Eindopdracht 1 | Procenten, breuken en verhoudingen

Reken uit zonder rekenmachine. Laat zien hoe je aan het antwoord komt.

a. 40% van de Nederlandse beroepsbevolking heeft een mbo-diploma.
Welk deel van de Nederlandse beroepsbevolking heeft een mbo-diploma?
Schrijf het antwoord als breuk en vereenvoudig zo ver mogelijk.

alles zit met elkaar geconnect

b.

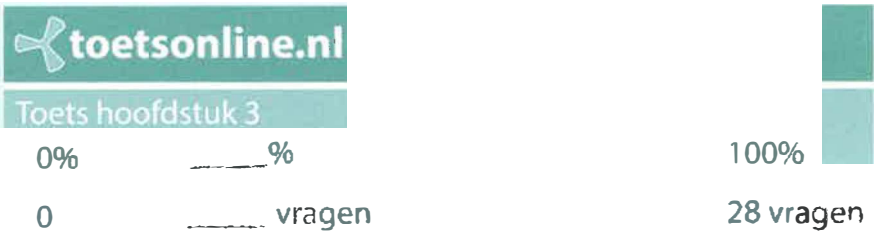

Izzy maakt een toets. Ze heeft 25% van de 28 vragen gemaakt.

Hoeveel vragen heeft Izzy gemaakt?

alles zit met elkaar geconnect

c.

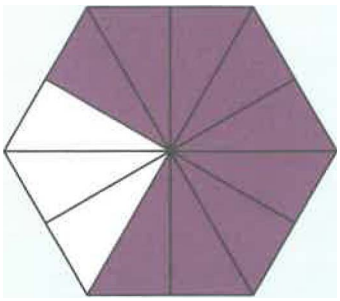

Schrijf onder de figuur welk deel van de figuur is gekleurd.
Schrijf het deel als breuk en als percentage.

3 deel = 3 %

d. Schrijf $\frac{3}{4}$ als percentage.

e. Schrijf 70% als breuk.

f. Schrijf 90% als verhouding.

Eindopdracht 2 | Terugkijken

a. Kijk **eindopdracht 1** na met het antwoordmodel op Studiereader.

b. Heb je fouten gemaakt? Vergelijk je berekeningen met de uitwerkingen in het antwoordmodel.
Schrijf zo precies mogelijk op wat er misging in je berekeningen.

alles zit met elkaar geconnect

c. Overleg met je docent of je de rekenvaardigheden in dit hoofdstuk voldoende beheerst. Als dat niet zo is, schrijf dan op wat je gaat doen voordat je verdergaat.

alles zit met elkaar geconnect