UNLP. Facultad de Informática.

Algoritmos y Estructuras de Datos

Cursada 2025

Ejercitación sobre Grafos

1)

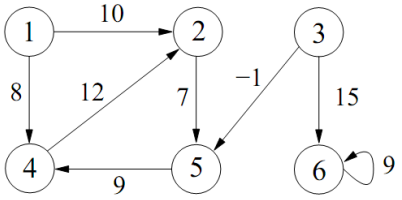

Figura 4

Aplicando el recorrido DFS al grafo dirigido de la Figura 4, cuáles son los vértices alcanzables desde el vértice 1 y en qué orden.
   b) Aplicando el recorrido BFS al grafo dirigido de la Figura 4, cuáles son los vértices alcanzables desde el vértice 1 y en qué orden.

2)

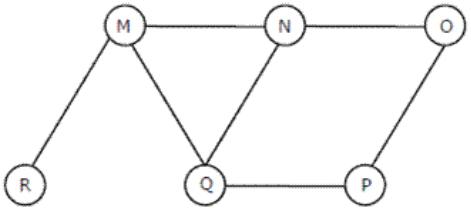

¿Cuál de los siguientes es un recorrido BFS válido para el grafo de la figura?

(a) MNOPQR (b) NQMPOR (c) QMNPRO (d) QMNPOR

3) El siguiente árbol, es el árbol que deriva de un recorrido **BFS** de un grafo dirigido G, ¿cuál de las siguientes aristas no puede estar en G?

ii)

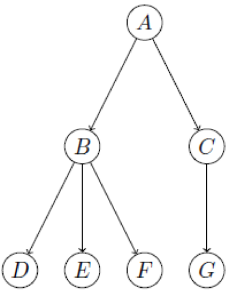

i) (F,C)

iii) (G,E)

Algoritmos y Estructuras de Datos - 2025

4)

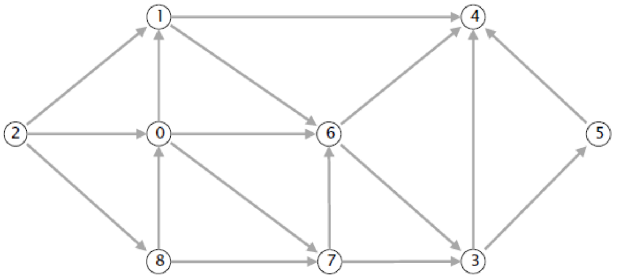

Se aplicó el recorrido DFS sobre el grafo dirigido de la siguiente figura, comenzando en el vértice 2. Asuma que las listas de adyacencias están ordenadas de menor a mayor.

¿Cuál de las siguientes opciones corresponde al listado **postorden** de los vértices del grafo?

(a)	2	0	6	4	3	5	7	1	8
(b)	4	5	3	6	7	0	1	8	2
(c)	4	5	3	6	1	7	0	8	2
(d)	2	0	1	8	6	7	4	3	5

5)

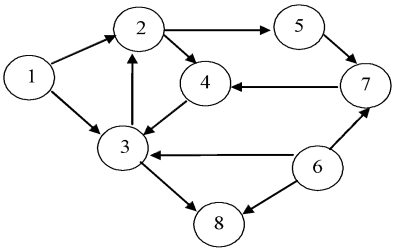

Dado el siguiente grafo dirigido, en el siguiente bosque abarcador del DFS realizado a partir del vértice (1): 1, 2, 4, 3, 8, 5, 7, 6, habrá …

(a) 1 arco de cruce,
(b) 2 arcos de cruce,
(c) más de 2 arcos de cruce
(d) Ninguna de las opciones

6)

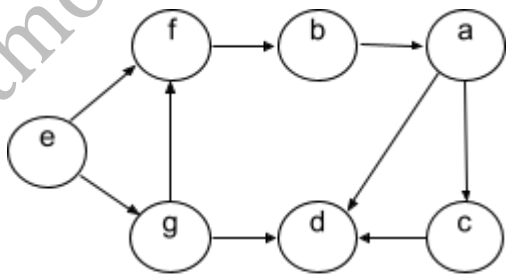

Figura 5

Dado el grafo de la Figura 5, indicar cuál de las siguientes posibilidades es una ordenación topológica válida.

i) e, g, d, f, b, a, c
ii) e, g, f, b, a, c, d
iii) Existe más de una posible ordenación topológica válida.
iv) Ninguna de las otras respuestas es correcta.

Algoritmos y Estructuras de Datos - 2025

7)

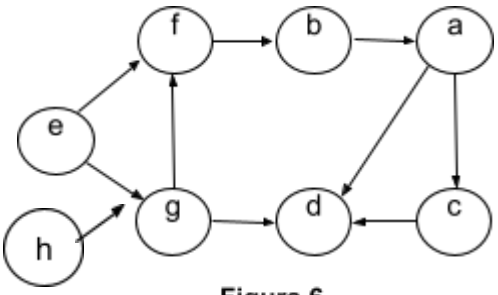

Figura 6

Dado el grafo de la Figura 6, indicar cuál de las siguientes posibilidades es una ordenación topológica válida.

v) e, h, g, d, f, b, a, c
vi) e, g, f, b, a, c, d, h
vii) Existe más de una posible ordenación topológica válida.
viii) Ninguna de las otras respuestas es correcta.

8)

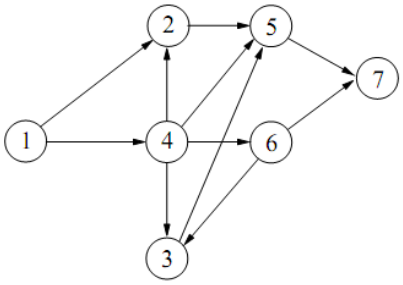

Figura 7

Aplique las versiones de ordenación topológicas vistas en clase. 1 (usando arreglo), 2 (usando Cola o Pila) y 3 (usando DFS) del algoritmo que permite obtener la ordenación topológica del DAG de la Figura 7.

9)

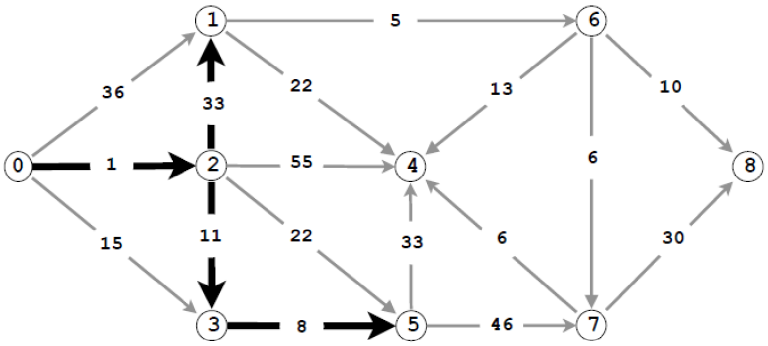

Se ejecuta el algoritmo de **Dijkstra** sobre el siguiente dígrafo pesado.

Algoritmos y Estructuras de Datos - 2025

a) La siguiente tabla contiene los valores luego de haberse procesado los vértices: 0, 2, 3, 5 y 1. Continúe la ejecución del algoritmo completando la tabla con los valores correspondientes.

Nro. de iteración del algoritmo	Vértices	Distancia (0,v)	Vért. Previo	Visitado
1º	**0**	**0**	**-**	**1**
5º	**1**	~~∞~~ ~~36~~ **34**	~~0~~ **2**	**1**
2º	**2**	~~∞~~ **1**	**0**	**1**
3º	**3**	~~∞~~ ~~15~~ **12**	~~0~~ **2**	**1**
	4	~~∞~~ ~~56~~ 53	~~2~~ 5	0
4º	**5**	~~∞~~ ~~22~~ **20**	~~0~~ ~~2~~ **3**	**1**
	6	~~∞~~ 39	1	0
	7	~~∞~~ 66	5	0
	8	∞	-	0

b) Complete la secuencia de vértices según el orden en el que el algoritmo de Dijkstra los toma (es decir, los considera "visitados"). Recuerde que la ejecución del algoritmo comenzó por el vértice "**0**".

0 2 3 5 1 _____ _____ _____ _____

c) Dibuje sobre el grafo, los arcos (con trazo más grueso) del árbol abarcador resultante.

d) Recupere los vértices que componen los caminos de costo mínimo obtenidos con el algoritmo de Dijkstra, para los siguientes pares:

(0,5) (0,7)

10)

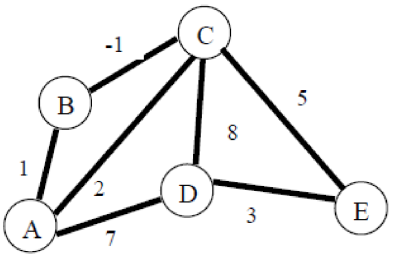

Dado el grafo pesado de la figura.

a.- ¿El algoritmo de Dijkstra funciona correctamente en este caso en particular, tomando como vértice origen a **A**?

b.- Si la respuesta es afirmativa, aplíquelo. Si la respuesta es negativa fundamente por qué no funciona el algoritmo.

Algoritmos y Estructuras de Datos - 2025

11)

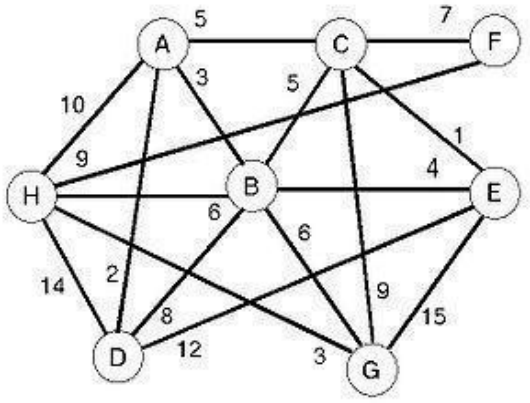

Dado el siguiente grafo, ejecute el algoritmo de Dijkstra, partiendo del vértice H

b) ¿Cuáles fueron **los costos** intermedios encontrados por el algoritmo para encontrar el camino mínimo a E?

- 14, 11
- 18, 10
- 18, 11, 10
- 12, 11, 10
- Ninguna de las anteriores

c) ¿Cuáles fueron **los vértices** intermedios encontrados por el algoritmo para encontrar el camino mínimo a E?

- A, C, B
- A, B, G
- G, B
- D, B
- A, C
- B

d) ¿En qué **Iteración** del algoritmo fue tomado el vértice C?

- 4°
- 5°
- 6°
- 7°
- 8°

12)

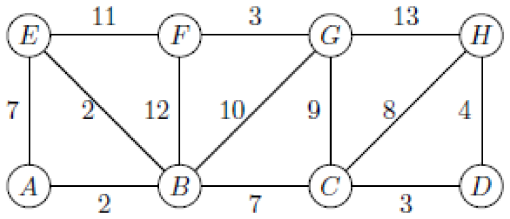

Ejecute el algoritmo de Prim en el siguiente grafo, partiendo del vértice A. ¿Cuál es la suma de los pesos de la primera, tercera y quinta arista seleccionadas según el algoritmo?

(a) 9 (b) 10 (c) 11 (d) 12 (e) 13

Algoritmos y Estructuras de Datos - 2025

13)

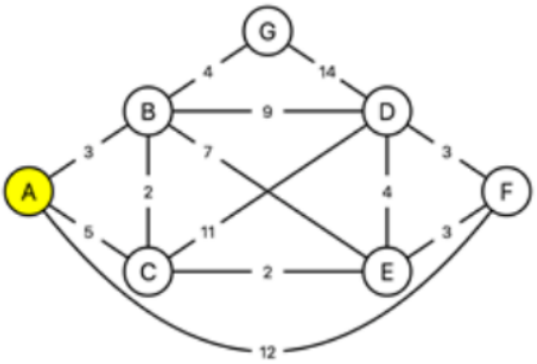

Obtener el árbol de expansión mínima utilizando el algoritmo de PRIM en el siguiente grafo comenzando del vértice A.

a.- Dibuje cómo evoluciona la construcción del árbol en cada paso.
b.- Muestre la ejecución del algoritmo en la tabla que aparece más abajo.
c.- Exprese el orden de ejecución del algoritmo (en cuanto a su eficiencia). Justifique su respuesta.

Iteración en que se toma Arista (v,w)	Vértice "v"	Costo (v,w)	Vértice "w"	Visitado
1˚	**A**	**0**	**-**	0 1
	B	∞		0
	C	∞		0
	D	∞		0
	E	∞		0
	F	∞		0
	G	∞		0

14) Obtener el árbol de expansión mínima utilizando el algoritmo de **Kruskal** en los siguientes grafos, dibujando cómo evoluciona la construcción del árbol en cada paso.
Exprese el orden de ejecución del algoritmo (en cuanto a su eficiencia). Justifique su respuesta.

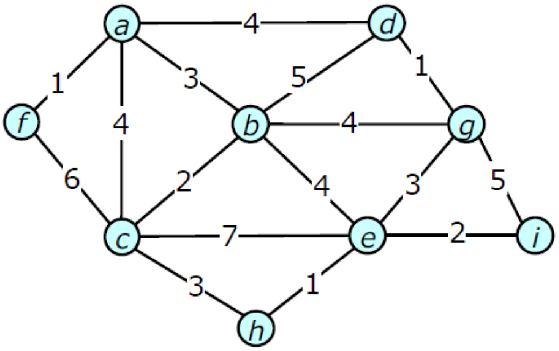

Grafo 1

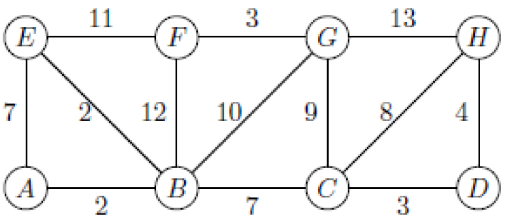

Grafo 2

Algoritmos y Estructuras de Datos - 2025

e) Complete la secuencia de arcos del árbol abarcador mínimo, según el orden en que el algoritmo los incluye en el árbol

Grafo 1: ___ ___ ___ ___ ____ ____ ____ ____

Grafo 2: ___ ___ ___ ___ ____ ____ ____

f) ¿Cuál es el costo del árbol abarcador resultante?

Grafo 1: _____

Grafo 2: _____

g) ¿Cuántos arcos fueron descartados durante el desarrollo del algoritmo hasta encontrar el árbol abarcador resultante?

Grafo 1: _____

Grafo 2: _____

15)

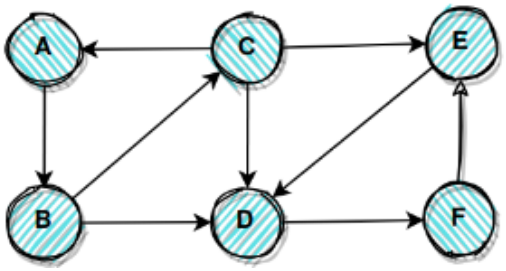

Indicar cuáles son las **componentes fuertemente conexas** para el siguiente grafo dirigido, utilizando el **algoritmo de Kosaraju** comenzando por el vértice "**A**" (tanto los vértices como los adyacentes se procesan alfabéticamente). Muestre paso a paso la ejecución del algoritmo.

Algoritmos y Estructuras de Datos - 2025