Soy: _____ Conjuntos Taller 8°

Para desarrollar en Clase.

1. Escribe la característica común de cada conjunto.

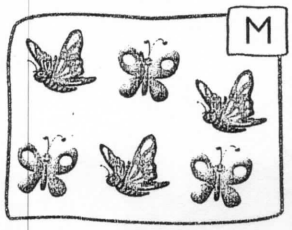

___ es un conjunto de _____

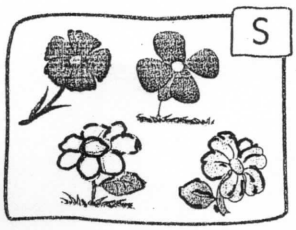

___ es un conjunto de _____

Cardinal de M___ y de S___

2. Dibuja los elementos de cada conjunto. y escribe el cardinal.

K= ____ F= ____

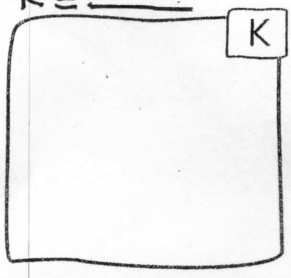

K es un conjunto de automóviles.

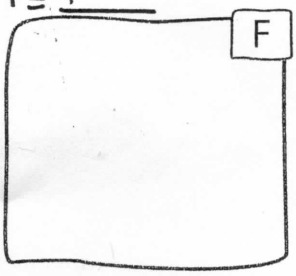

F es un conjunto de herramientas.

3.

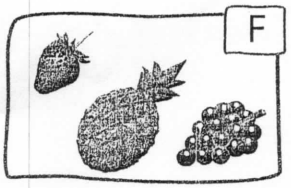

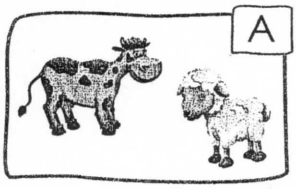

Escribe falso o verdadero.

- La piña ∈ al conjunto F ____
- La oveja ∈ al conjunto F ____
- Las uvas ∉ al conjunto A ____
- La vaca ∉ al conjunto F ____

4.

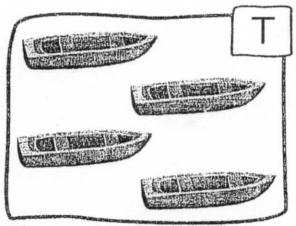

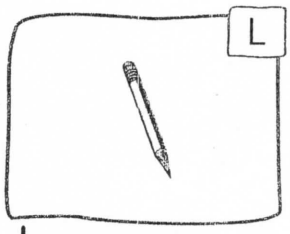

Dibuja los elementos que hacen falta en el conjunto L para que tengan tantos como el conjunto T.

Cardinal T___ y L___

5. Resuelve las sustracciones

$$\begin{array}{r} 981 \\ -\ 234 \\ \hline \end{array} \qquad \begin{array}{r} 843 \\ -\ 168 \\ \hline \end{array}$$

$$\begin{array}{r} 358 \\ -\ 147 \\ \hline \end{array} \qquad \begin{array}{r} 824 \\ -\ 429 \\ \hline \end{array}$$

6.

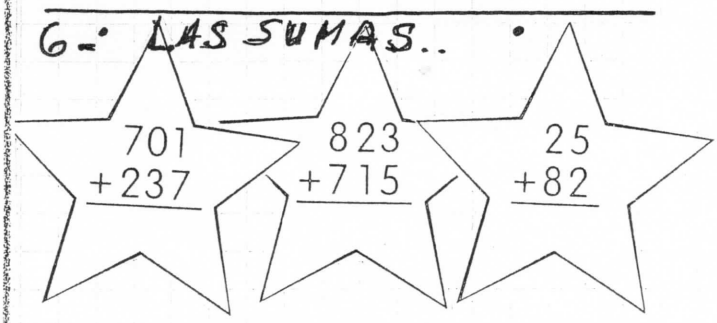

LAS SUMAS..

1- Escribo 5 resultados y como se leen:

2- ____

3- ____

4- ____

5- ____

6- ____

7. Represento 3 conjuntos de Juguetes

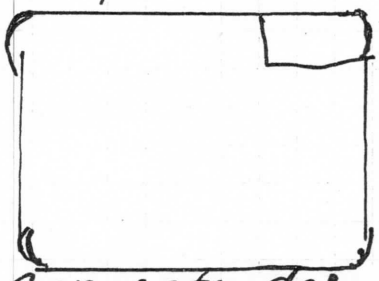

Conjunto de: _____

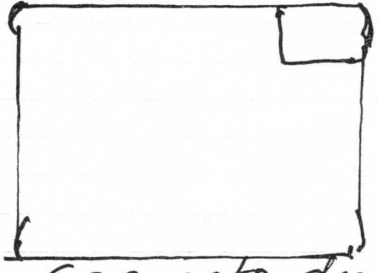

Conjunto de: _____

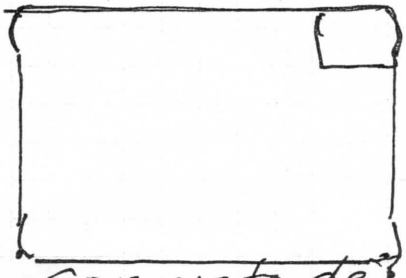

Conjunto de: _____