Тест начат	четверг, 30 ноября 2023, 22:17
Состояние	Завершены
Завершен	четверг, 30 ноября 2023, 22:17
Прошло времени	11 сек.
Баллы	0,00/52,00
Оценка	**0,00** из 10,00 (**0**%)

Вопрос 1

Нет ответа

Балл: 1,00

В каком из нижеперечисленных случаев скользящая средняя подает сигнал на покупку?:

Выберите один ответ:

- a. Цены пересекают скользящую среднюю снизу вверх;
- b. Цены пересекают скользящую среднюю сверху вниз;
- c. Цены находятся под скользящей средней;
- d. Цены находятся над скользящей средней;

Правильный ответ: Цены пересекают скользящую среднюю снизу вверх;

Вопрос 2

Нет ответа

Балл: 1,00

В каком из перечисленных ниже случаев MACD-гистограмма дает сигнал на продажу?:

Выберите один ответ:

- a. Гистограмма разворачивается вниз, находясь выше нулевой линии;
- b. Гистограмма разворачивается вверх, находясь ниже нулевой линии;
- c. Гистограмма пересекает нулевую линию снизу вверх;
- d. Гистограмма пересекает нулевую линию сверху вниз;

Правильный ответ: Гистограмма пересекает нулевую линию сверху вниз;

Вопрос 3

Нет ответа

Балл: 1,00

В чем отличие индикаторов тренда от осцилляторов?:

Выберите один ответ:

- a. Индикаторы более точные;
- b. Индикаторы показывают направление тренда, а осцилляторы – силу тренда;
- c. Осцилляторы более точные;
- d. Индикаторы являются запаздывающими, а осцилляторы – опережающими;

Правильный ответ: Индикаторы являются запаздывающими, а осцилляторы – опережающими;

Вопрос 4

Нет ответа

Балл: 1,00

Дивергенция вверх это:

Выберите один ответ:

- a. Цена движется вверх, а осциллятор вниз;
- b. Расхождение между направлением движения осциллятора и цены;
- c. Цена движется вниз, а осциллятор вверх;
- d. Расхождение между трендом и ценой;

Правильный ответ: Цена движется вниз, а осциллятор вверх;

Вопрос 5

Нет ответа

Балл: 1,00

Дивергенция вниз это:

Выберите один ответ:

- a. Расхождение между направлением движения осциллятора и цены;
- b. Цена движется вверх, а осциллятор вниз;
- c. Цена движется вниз, а осциллятор вверх;
- d. Расхождение между трендом и ценой;

Правильный ответ: Цена движется вверх, а осциллятор вниз;

Вопрос 6

Нет ответа

Балл: 1,00

Дивергенция дает наиболее сильный сигнал, когда:

Выберите один ответ:

- a. Линии МА направлены в другую сторону, чем сигнал, генерируемый дивергенцией;
- b. Индикатор выходит из зоны перезакупленности /перезапроданности.;
- c. Линии МА направлены в ту же сторону, куда и сигнал, генерируемый дивергенцией.;
- d. Когда сопровождается графической фигурой «двойная вершина(дно)».;

Правильный ответ: Когда сопровождается графической фигурой «двойная вершина(дно)».;

Вопрос 7

Нет ответа

Балл: 1,00

Дивергенция это:

Выберите один ответ:

- a. Расхождение между направлением движения осциллятора и цены;
- b. Пересечение ценой МА;
- c. Движение в одну сторону осциллятора и цены;
- d. Расхождение между трендом и ценой;

Правильный ответ: Расхождение между направлением движения осциллятора и цены;

Вопрос 8

Нет ответа

Балл: 1,00

Длительное нахождение цены над и под МА генерирует:

Выберите один ответ:

- a. Сигнал на удержание позиции;
- b. Ничего не означает;
- c. Сигнал к покупке, если МА направлены вверх, а цена находится над МА;
- d. Сигнал к продаже, если МА направлены вниз, а цена находится под МА;

Правильный ответ: Ничего не означает;

Вопрос 9

Нет ответа

Балл: 1,00

Для какой из перечисленных ниже целей применяется технический анализ?:

Выберите один ответ:

- a. Выбор времени покупки и продажи ценных бумаг;
- b. Прогнозирование значения рыночной цены на следующий день;
- c. Отбор ценных бумаг при формировании портфеля;
- d. Анализ рисков на фондовом рынке;

Правильный ответ: Выбор времени покупки и продажи ценных бумаг;

Вопрос 10

Нет ответа

Балл: 1,00

Если технический и фундаментальный анализ противоречат друг другу, на какой лучше опираться при принятии решений?:

Выберите один ответ:

- a. Таких ситуаций не бывает;
- b. На технический, он всегда первичен;
- c. Надо определить вес каждого из методов анализа в данной ситуации;
- d. На фундаментальный, он всегда первичен;

Правильный ответ: На фундаментальный, он всегда первичен;

Вопрос 11

Нет ответа

Балл: 1,00

Как меняются свойства МА с увеличением ее периода?:

Выберите один ответ:

- a. Увеличивается чувствительность к случайным выбросом цены;
- b. Уменьшается чувствительность к случайным выбросам цены;
- c. При использовании такой МА необходимо увеличить период осциллятора;
- d. Повышается точность прогнозов с использованием МА;

Правильный ответ: Уменьшается чувствительность к случайным выбросам цены;

Вопрос 12

Нет ответа

Балл: 1,00

Как называется фигура, образованная графиком изменения цен?:

Выберите один ответ:

- a. Линия поддержки;
- b. Линия сопротивления;
- c. «Перевернутые голова и плечи»;
- d. Возрастающий тренд;

Правильный ответ: «Перевернутые голова и плечи»;

Вопрос 13

Нет ответа

Балл: 1,00

Какая из перечисленных ниже фигур не относится к формациям продолжения?:

Выберите один ответ:

- a. Блюдце;
- b. Клин;
- c. Флаг;
- d. Треугольник;

Правильный ответ: Блюдце;

Вопрос 14

Нет ответа

Балл: 1,00

Какие из нижеприведенных утверждений не относятся к основным положениям технического анализа?:

Выберите один ответ:

- a. Рынок учитывает все;
- b. Цены на финансовых рынках изменяются случайным образом;
- c. В динамике цен на финансовых рынках проявляются устойчивые тенденции;
- d. Колебание цен на финансовых рынках имеет циклический характер;

Правильный ответ: Цены на финансовых рынках изменяются случайным образом;

Вопрос 15

Нет ответа

Балл: 1,00

Какие из указанных ниже линий выполняют функцию уровня поддержки? I. Линия нисходящего тренда; II. Линия восходящего тренда; III. Нижняя граница ценового коридора; IV. Верхняя граница ценового коридора; V. Линия шеи в формации «голова и плечи»; VI. Линия шеи в формации «перевернутые голова и плечи»:

Выберите один ответ:

- a. I, IV и VI;
- b. I, III и V;
- c. II, III и V;
- d. II, IV и VI;

Правильный ответ: II, III и V;

Вопрос 16

Нет ответа

Балл: 1,00

Какие из указанных ниже линий выполняют функцию уровня сопротивления? I. Линия нисходящего тренда; II. Линия восходящего тренда; III. Нижняя граница ценового коридора; IV. Верхняя граница ценового коридора; V. Линия шеи в формации “голова и плечи”; VI. Линия шеи в формации “перевернутые голова и плечи”:

Выберите один ответ:

- a. II, IV и VI;
- b. II, III и V;
- c. I, III и V;
- d. I, IV и VI;

Правильный ответ: I, IV и VI;

Вопрос 17

Нет ответа

Балл: 1,00

Какую дополнительную информацию показывают японские свечи по сравнению с барами?:

Выберите один ответ:

- a. Максимальную цену;
- b. Цену закрытия;
- c. Среднюю цену;
- d. Ничего из перечисленного;

Правильный ответ: Ничего из перечисленного;

Вопрос 18

Нет ответа

Балл: 1,00

На каких исходных положениях базируется технический анализ? I. Повторяемость моделей изменения цен; II. Инерционность показателей состояния рынка; III. Наличие всей информации, необходимой для принятия решений, в рыночной цене; IV. Существование объективных цен на финансовые инструменты:

Выберите один ответ:

- a. I, II и III;
- b. Все перечисленное;
- c. II, III и IV;
- d. I, III и IV;

Правильный ответ: I, II и III;

Вопрос 19

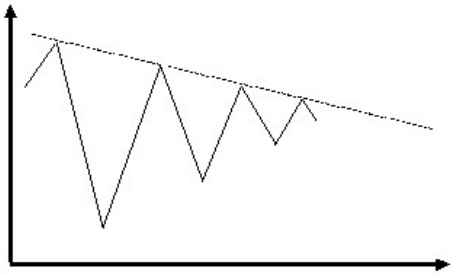

Нет ответа

Балл: 1,00

На рисунке изображен график изменения цен:

при этом пунктиром обозначена линия, которая называется:

Выберите один ответ:

- a. Убывающий тренд цен;
- b. Линия поддержки;
- c. Линия сопротивления;
- d. Ограничение цен;

Правильный ответ: Линия сопротивления;

Вопрос 20

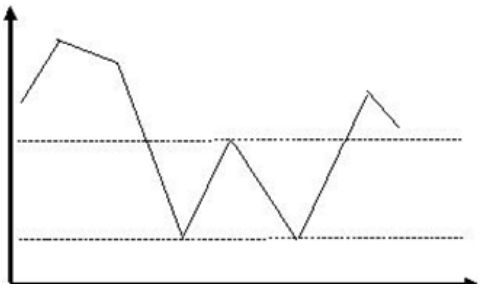

Нет ответа

Балл: 1,00

На рисунке изображена фигура, называемая:

Выберите один ответ:

- a. «Баттерфляй»;
- b. «Голова и плечи»;
- c. Локальный максимум;
- d. «Двойное дно»;

Правильный ответ: «Двойное дно»;

Вопрос 21

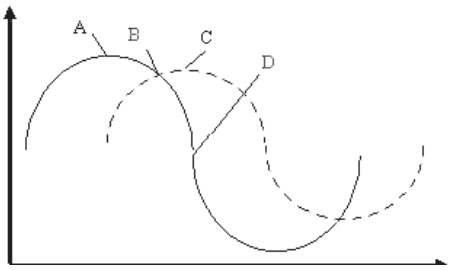

Нет ответа

Балл: 1,00

На рисунке изображены графики цен и скользящего среднего.

В какой из отмеченных точек имеется сигнал к продаже?:

Выберите один ответ:

- a. В точке A;
- b. В точке B;
- c. В точке C;
- d. В точке D;

Правильный ответ: В точке B;

Вопрос 22

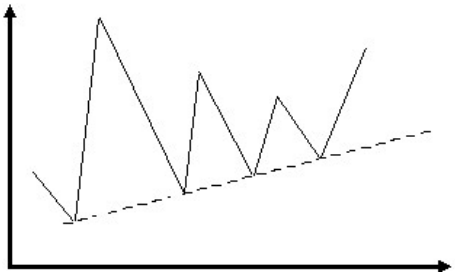

Нет ответа

Балл: 1,00

На рисунке сплошной линией изображен график изменения цен, при этом пунктиром обозначена линия, которая называется:

Выберите один ответ:

- a. Возрастающий тренд цен;
- b. Ограничение цен;
- c. Линия поддержки;
- d. Линия сопротивления;

Правильный ответ: Линия поддержки;

Вопрос 23

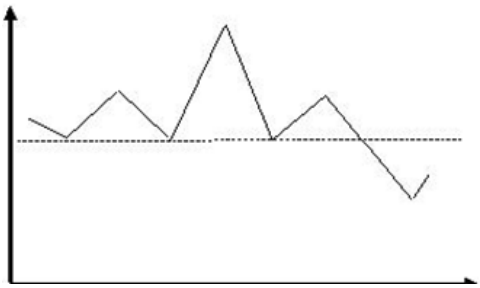

Нет ответа

Балл: 1,00

На рисунке: сплошной линией изображена фигура, называемая:

Выберите один ответ:

- a. «Голова и плечи»;
- b. «Перевернутые голова и плечи»;
- c. «Двойное дно»;
- d. «Убывающий тренд»;

Правильный ответ: «Голова и плечи»;

Вопрос 24

Нет ответа

Балл: 1,00

Наиболее распространенная стратегия использования фундаментального и технического анализа состоит в том, чтобы использовать: I. Фундаментальный анализ для выбора бумаг; II. Технический анализ для выбора момента покупки (продажи); III. Фундаментальный анализ для выбора момента покупки (продажи); IV. Технический анализ для выбора бумаг; V. Только один вид анализа; VI. Для одних бумаг технический анализ, а для других - фундаментальный анализ:

Выберите один ответ:

- a. VI;
- b. I и II;
- c. V;
- d. III и IV;

Правильный ответ: I и II;

Вопрос 25

Нет ответа

Балл: 1,00

Открывать позиции лучше всего:

Выберите один ответ:

- a. При уходе позиции в минус, открывать новые позиции;
- b. Не имеет значения;
- c. По тренду;
- d. Против тренда, тогда можно поймать начало нового тренда;

Правильный ответ: По тренду;

Вопрос 26

Нет ответа

Балл: 1,00

Открывать позиции при достижении ценой линий поддержки/сопротивления необходимо:

Выберите один ответ:

- a. На отскок от линии;
- b. Достижение ценой уровня не является торговым сигналом;
- c. Спустя 1 час, после достижения ценой линии;
- d. На пробой линии;

Правильный ответ: На отскок от линии;

Вопрос 27

Нет ответа

Балл: 1,00

Очень большой угол наклона тренда (чем круче тренд), чаще всего означает что:

Выберите один ответ:

- a. Ничего не означает.;
- b. Данное состояние неустойчиво, возможны коррекции;
- c. Тренд будет долго находиться в таком состоянии;
- d. Скоро начнется консолидация;

Правильный ответ: Данное состояние неустойчиво, возможны коррекции;

Вопрос 28

Нет ответа

Балл: 1,00

При использовании двух МА короткая находится под длинной. Что это означает?:

Выберите один ответ:

- a. Тренд вверх;
- b. Рейндж;
- c. Тренд вниз;
- d. Сигнал к смене тренда;

Правильный ответ: Тренд вниз;

Вопрос 29

Нет ответа

Балл: 1,00

При использовании двух МА расхождение между ними увеличивается. Что это означает?:

Выберите один ответ:

- a. Усиление тренда;
- b. Увеличение вероятности коррекции или смены тренда;
- c. Эта ситуация не является торговым сигналом;
- d. Без учета показаний осциллятора вывод сделать нельзя;

Правильный ответ: Увеличение вероятности коррекции или смены тренда;

Вопрос 30

Нет ответа

Балл: 1,00

При каком из приведенных ниже сигналов индекса относительной силы можно ожидать падения цен в ходе развития повышательного тренда?:

Выберите один ответ:

- a. Индекс образует «бычью» дивергенцию с графиком цен;
- b. Индекс достиг уровня сопротивления на отметке 50 %;
- c. Индекс поднялся выше 70 %-ной отметки;
- d. Индекс опустился ниже 30 %-ной отметки;

Правильный ответ: Индекс поднялся выше 70 %-ной отметки;

Вопрос 31

Нет ответа

Балл: 1,00

При открытии позиции на основание пересечений линий от индикатора MACD, критерий закрытия позиции это:

Выберите один ответ:

- a. Пересечение индикатором осевой линии;
- b. Гистограмма пошла на убыль;
- c. Изменение направления линий;
- d. Пересечение линий в обратную сторону;

Правильный ответ: Пересечение линий в обратную сторону;

Вопрос 32

Нет ответа

Балл: 1,00

При пробитии ценой линии поддержки:

Выберите один ответ:

- a. Цена проходит не менее 50 пунктов;
- b. Эта линия становится линией сопротивления;
- c. Линия теряет свое свойство;
- d. Линия становится линией тренда;

Правильный ответ: Эта линия становится линией сопротивления;

Вопрос 33

Нет ответа

Балл: 1,00

Применимы ли к осцилляторам понятие линии поддержки и сопротивления тренда?:

Выберите один ответ:

- a. Применимы, при условии их совпадения с графиком цены;
- b. Неприменимы, эти понятия относятся к графику цены;
- c. Неприменимы, если рынок находится в состоянии рейнджа;
- d. Применимы и используются также, как и в случае графика цены;

Правильный ответ: Применимы и используются также, как и в случае графика цены;

Вопрос 34

Нет ответа

Балл: 1,00

Пробой линии тренда означает:

Выберите один ответ:

- a. Не является торговым сигналом;
- b. Консолидацию цены;
- c. Окончание данного тренда;
- d. Скорое возвращение цены в старый тренд;

Правильный ответ: Окончание данного тренда;

Вопрос 35

Нет ответа

Балл: 1,00

Сколько технических индикаторов лучше использовать при анализе рынка?:

Выберите один ответ:

- a. Чем больше, тем лучше;
- b. Набор индикаторов зависит от торгуемого инструмента;
- c. Зависит от направления тренда;
- d. Две МА и четыре осциллятора;

Правильный ответ: Набор индикаторов зависит от торгуемого инструмента;

Вопрос 36

Нет ответа

Балл: 1,00

Технические индикаторы это:

Выберите один ответ:

- a. Методы анализа фигур;
- b. Методы измерения намерений участников рынка;
- c. Модели поведения макроэкономических индикаторов;
- d. Простейшая математическая обработка цены;

Правильный ответ: Простейшая математическая обработка цены;

Вопрос 37

Нет ответа

Балл: 1,00

Технический анализ изучает:

Выберите один ответ:

- a. Влияние макроэкономических индикаторов на поведение цены;
- b. Закономерности изменения цены вне зависимости от причин, вызывающих эти изменения;
- c. Технику совершения сделок;
- d. Причины, вызывающие изменения цены;

Правильный ответ: Закономерности изменения цены вне зависимости от причин, вызывающих эти изменения;

Вопрос 38

Нет ответа

Балл: 1,00

Технических индикаторов по разным оценкам создано более 100. Что это означает?:

Выберите один ответ:

- a. Так много необходимо для более точного моделирования;
- b. Технический анализ очень глубоко разработан;
- c. Для разных инструментов и тайм-фреймов одни индикаторы показывают результаты лучше, чем другие;
- d. Случайное совпадение;

Правильный ответ: Для разных инструментов и тайм-фреймов одни индикаторы показывают результаты лучше, чем другие;

Вопрос 39

Нет ответа

Балл: 1,00

Торговля на основе технического анализа называется:

Выберите один ответ:

- a. Спекуляцией;
- b. Арбитражем;
- c. Инвестированием;
- d. Хеджированием;

Правильный ответ: Спекуляцией;

Вопрос 40

Нет ответа

Балл: 1,00

Точка пересечения движущей средней (Moving Average, MA) с ценой:

Выберите один ответ:

- a. Опережает точку перегиба рынка;
- b. Запаздывает по отношению к реальной точке перегиба рынка;
- c. Совпадает по времени с точкой перегиба рынка;
- d. В зависимости от ситуации, может вести себя по разному;

Правильный ответ: Запаздывает по отношению к реальной точке перегиба рынка;

Вопрос 41

Нет ответа

Балл: 1,00

Укажите правильные утверждения в отношении осцилляторов, используемых в техническом анализе? I. Осцилляторы подают опережающие сигналы; II. Осцилляторы предупреждают о возможных моментах начала, замедления и перелома тренда; III. Осцилляторы эффективны в периоды консолидации цен:

Выберите один ответ:

- a. II;
- b. I и II;
- c. Все перечисленное;
- d. I;

Правильный ответ: Все перечисленное;

Вопрос 42

Нет ответа

Балл: 1,00

Фигуры продолжения это:

Выберите один ответ:

- a. Методы измерения длительности трендов;
- b. Фигуры, выходя из которых цена продолжает двигаться в ту же сторону, в какую она двигалась при входе в фигуру;
- c. Методы, позволяющие оценивать продолжительность данного ценового движения;
- d. Фигуры, после которых цена меняет направление движения;

Правильный ответ: Фигуры, выходя из которых цена продолжает двигаться в ту же сторону, в какую она двигалась при входе в фигуру;

Вопрос 43

Нет ответа

Балл: 1,00

Фигуры разворота – это:

Выберите один ответ:

- a. Фигуры, после которых цена меняет направление движения;
- b. Методы измерения длинны коррекции;
- c. Методы, позволяющие оценивать продолжительность данного ценового движения;
- d. Фигуры, выходя из которых, цена начинает двигаться в сторону противоположную, той, в которую она двигалась при входе в фигуру;

Правильный ответ: Фигуры, выходя из которых, цена начинает двигаться в сторону противоположную, той, в которую она двигалась при входе в фигуру;

Вопрос 44

Нет ответа

Балл: 1,00

Чем отличается спекуляция от инвестирования?: I. При инвестировании финансовый результат является следствием хозяйственной деятельности эмитента; II. При спекуляции, ориентируются на технический анализ; III. При инвестировании ориентируются на технический анализ;IV. При спекуляции анализируют финансовое положение эмитента:

Выберите один ответ:

- a. I, III и IV;
- b. I и II;
- c. II и III;
- d. I, II и IV;

Правильный ответ: I и II;

Вопрос 45

Нет ответа

Балл: 1,00

Что из нижеперечисленного позволяют определить индикаторы тренда? I. Вероятные моменты перелома ценового тренда; II. Вероятные моменты ослабления ценового тренда; III. Наличие ценового тренда и его направление:

Выберите один ответ:

- a. II;
- b. Все перечисленное;
- c. III;
- d. I;

Правильный ответ: III;

Вопрос 46

Нет ответа

Балл: 1,00

Что обычно происходит на рынке после образования формации «голова и плечи»?:

Выберите один ответ:

- a. Перелом повышательной тенденции;
- b. Консолидация цен;
- c. Усиление повышательной тенденции;
- d. Образование временной паузы в ходе роста цен;

Правильный ответ: Перелом повышательной тенденции;

Вопрос 47

Нет ответа

Балл: 1,00

Что отражает ценовой график - бары? I. Цены закрытия торгов; II. Максимальные и минимальные цены; III. Средние цены; IV. Цены открытия торгов; V. Чистое изменение цен:

Выберите один ответ:

- a. II и V;
- b. I, II и IV;
- c. III и V;
- d. Все перечисленное;

Правильный ответ: I, II и IV;

Вопрос 48

Нет ответа

Балл: 1,00

Что показывает изменение объема сделок при движении цены? I. Увеличение объема означает, что рынок поддерживает это движение; II. Уменьшение объема означает, что рынок поддерживает это движение; III. Уменьшение объема означает, что рынок не поддерживает это движение; IV. Увеличение объема означает, что рынок поддерживает это движении, при условии роста цены:

Выберите один ответ:

- a. I и IV;
- b. III и IV;
- c. I, IIи IV;
- d. I и III;

Правильный ответ: I и III;

Вопрос 49

Нет ответа

Балл: 1,00

Что соединяет на ценовом графике линия повышательного тренда?:

Выберите один ответ:

- a. Несколько зон консолидации цен;
- b. Несколько последовательных минимумов цен;
- c. Цены закрытия торгов;
- d. Несколько последовательных максимумов цен;

Правильный ответ: Несколько последовательных минимумов цен;

Вопрос 50

Нет ответа

Балл: 1,00

Что соединяет на ценовом графике линия поддержки нисходящего тренда?:

Выберите один ответ:

- a. Несколько зон консолидации цен;
- b. Несколько последовательных минимумов цен;
- c. Цены закрытия торгов;
- d. Несколько последовательных максимумов цен;

Правильный ответ: Несколько последовательных минимумов цен;

Вопрос 51

Нет ответа

Балл: 1,00

Что является более сильным фактором, который необходимо учитывать, при принятии решения, показания осцилляторов или направление тренда?:

Выберите один ответ:

- a. Направление тренда;
- b. Они дают одинаковые сигналы;
- c. Показание осциллятора;
- d. Нет взаимосвязи;

Правильный ответ: Направление тренда;

Вопрос 52

Нет ответа

Балл: 1,00

Что является предметом изучения в техническом анализе?:

Выберите один ответ:

- a. Психология участников рынка;
- b. Показатели доходности финансовых инструментов;
- c. Временные ряды цен сделок и объемов торгов;
- d. Конфиденциальная информация о деятельности компании;

Правильный ответ: Временные ряды цен сделок и объемов торгов;