IEL – protokol k projektu

Jméno, příjmení
login

4. října 2023

Obsah

1 Příklad 1 **2**

2 Příklad 2 **3**

3 Příklad 3 **4**

4 Příklad 4 **5**

5 Příklad 5 **6**

6 Shrnutí výsledků **7**

Příklad 1

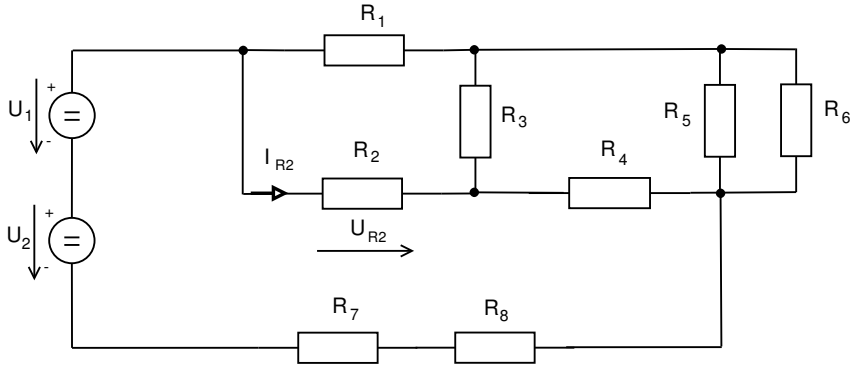

Stanovte napětí U_{R2} a proud I_{R2}. Použijte metodu postupného zjednodušování obvodu.

sk.	U_1 [V]	U_2 [V]	R_1 [Ω]	R_2 [Ω]	R_3 [Ω]	R_4 [Ω]	R_5 [Ω]	R_6 [Ω]	R_7 [Ω]	R_8 [Ω]
A	80	120	350	650	410	130	360	750	310	190

Příklad 2

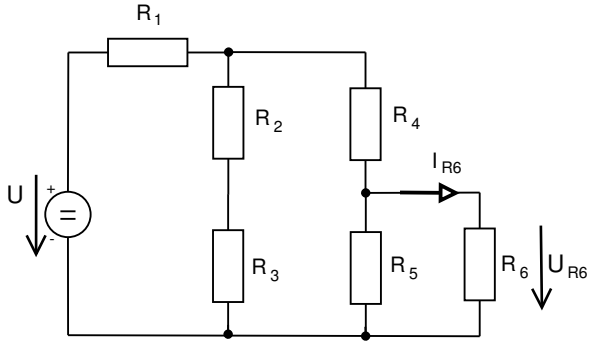

Stanovte napětí U_{R6} a proud I_{R6}. Použijte metodu Théveninovy věty.

sk.	U [V]	R_1 [Ω]	R_2 [Ω]	R_3 [Ω]	R_4 [Ω]	R_5 [Ω]	R_6 [Ω]
E	250	150	335	625	245	600	300

Příklad 3

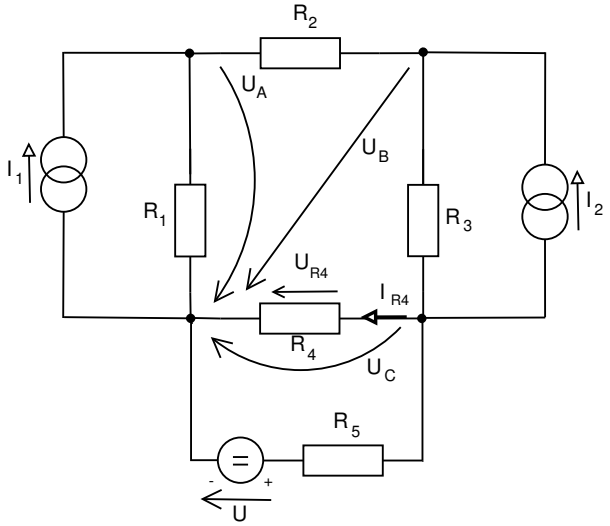

Stanovte napětí U_{R4} a proud I_{R4}. Použijte metodu uzlových napětí (U_A, U_B, U_C).

sk.	U [V]	I_1 [A]	I_2 [A]	R_1 [Ω]	R_2 [Ω]	R_3 [Ω]	R_4 [Ω]	R_5 [Ω]
E	135	0.55	0.65	52	42	52	42	21

Příklad 4

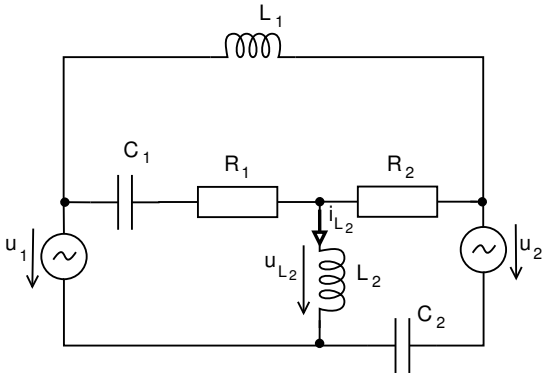

Pro napájecí napětí platí: $u_1 = U_1 \cdot \sin(2\pi f t)$, $u_2 = U_2 \cdot \sin(2\pi f t)$.
Ve vztahu pro napětí $u_{L_2} = U_{L_2} \cdot \sin(2\pi f t + \varphi_{L_2})$ určete $|U_{L_2}|$ a φ_{L_2}. Použijte metodu smyčkových proudů.

Pozn: Pomocné směry šipek napájecích zdrojů platí pro speciální časový okamžik ($t = \frac{\pi}{2\omega}$).

sk.	U_1 [V]	U_2 [V]	R_1 [Ω]	R_2 [Ω]	L_1 [mH]	L_2 [mH]	C_1 [µF]	C_2 [µF]	f [Hz]
B	2	4	11	15	100	85	220	95	80

Příklad 5

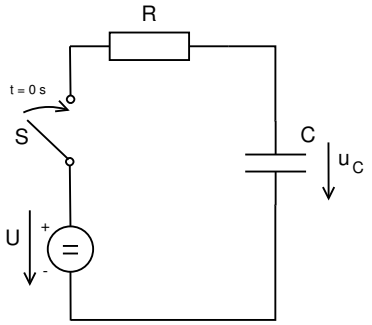

V obvodu na obrázku níže v čase $t = 0$ [s] sepne spínač S. Sestavte diferenciální rovnici popisující chování obvodu na obrázku, dále ji upravte dosazením hodnot parametrů. Vypočítejte analytické řešení $u_C = f(t)$. Proveďte kontrolu výpočtu dosazením do sestavené diferenciální rovnice.

sk.	U [V]	C [F]	R [Ω]	$u_C(0)$ [V]
F	22	10	5	8

Shrnutí výsledků

Příklad	**Skupina**	**Výsledky**	
1	A	$U_{R2} =$	$I_{R2} =$
2	E	$U_{R6} =$	$I_{R6} =$
3	E	$U_{R4} =$	$I_{R4} =$
4	B	$\lvert U_{L_2} \rvert =$	$\varphi_{L_2} =$
5	F	$u_C =$	