**6**

**6.1**

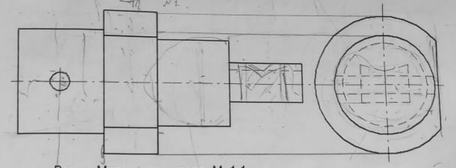

Задание: Выполнить главный вид и три сечения:

1. наложенное;
2. вынесенное на продолжение следа секущей плоскости;
3. вынесенное на свободное поле чертежа.

Проставить необходимые исполнительные размеры.

Валик. Материал: металл. М 1:1 .

**6.2.** Задание: Для данной симметричной детали выполнить три вида:

1. на главном виде совместить половину главного вида с половиной фронтального разреза;
2. на виде слева совместить половину вида слева с половиной профильного разреза.

Проставить необходимые исполнительные размеры.

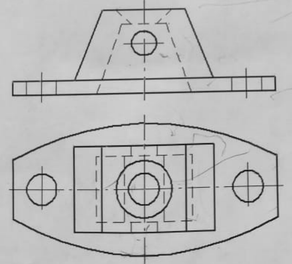

Основание. Материал: металл. М 1 :2.

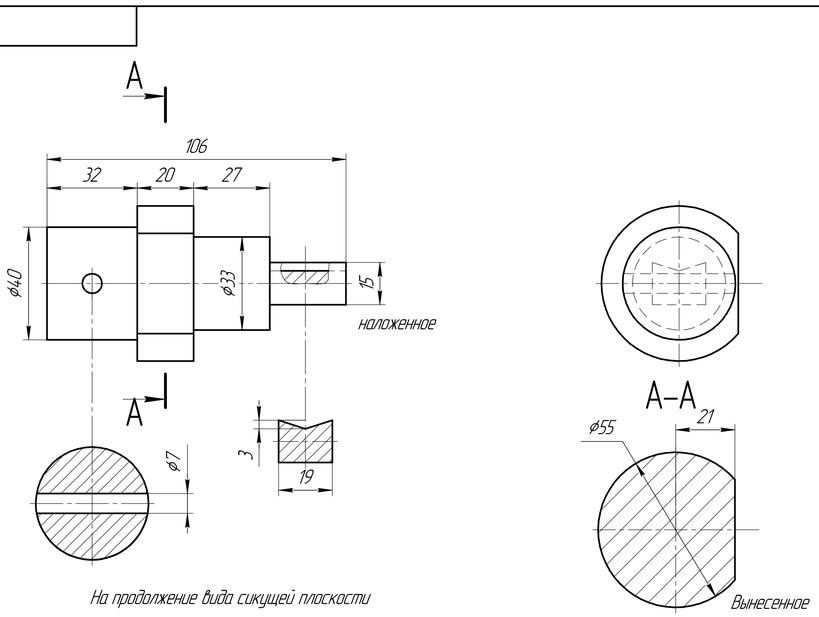


| | | | | | | | |
|---|---|---|---|---|---|---|---|
| Изм. | Лист | № докум. | Подп. | Дата | Деталь | Лит. | Масса | Масштаб |
| Разраб. | | | | | | | 0,89 | 1:1 |
| Пров. | | | | | | Лист | Листов 1 |
| Т.контр. | | | | | | | |
| Н.контр. | | | | | Сталь 10 ГОСТ 1050-2013 | | |
| Утв. | | | | | | | |

Перв. примен. | Справ. № | Подп. и дата | Инв. № дубл. | Взам. инв. № | Подп. и дата | Инв. № подл.

Копировал | Формат А3