NAMA : NAURA FIKAMELYALLA

NIM : L200180207

KELAS : G

TUGAS

1.

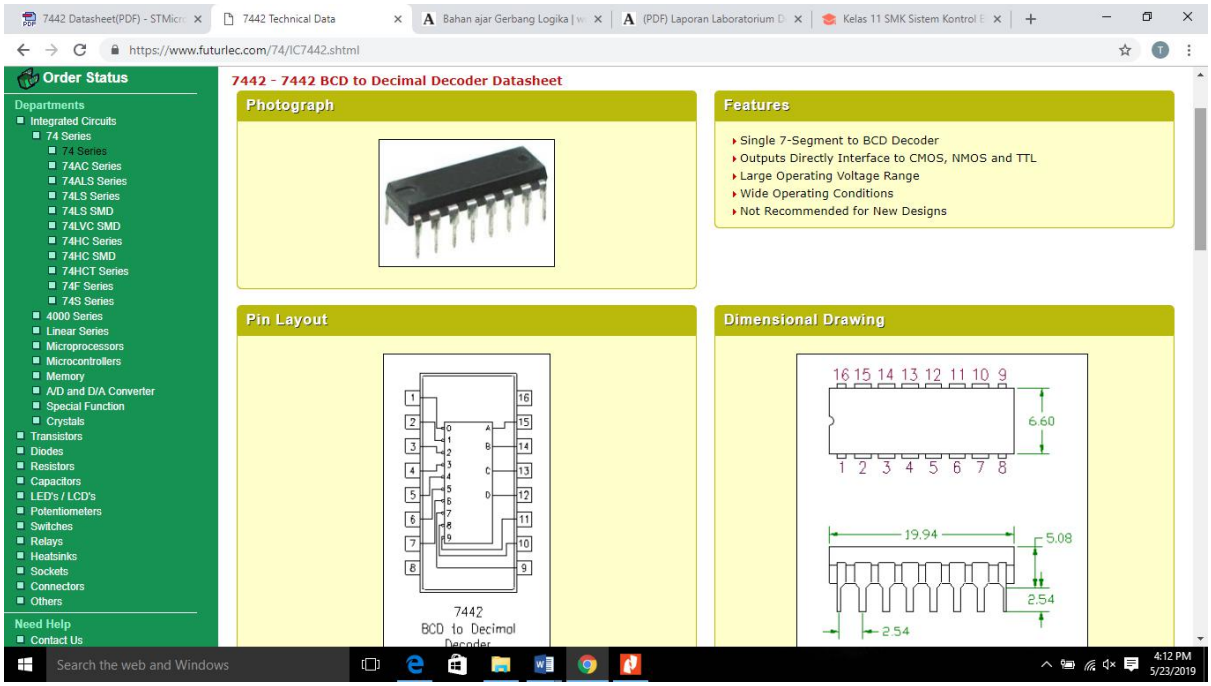

Carilah datasheet IC 7442! Cari schematic yang menunjukkan gerbang logika penyusun IC 7442!
   - Datasheet IC 7422

7442 Datasheet(PDF) - STMicr | 7442 Technical Data | Bahan ajar Gerbang Logika | w | (PDF) Laporan Laboratorium D | Kelas 11 SMK Sistem Kontrol E
https://www.futurlec.com/74/IC7442.shtml

Decoder

16-Pin DIP

Pin Description

Pin Number	Description
1	Decimal 0 Output
2	Decimal 1 Output
3	Decimal 2 Output
4	Decimal 3 Output
5	Decimal 4 Output
6	Decimal 5 Output
7	Decimal 6 Output
8	Ground
9	Decimal 7 Output
10	Decimal 8 Output
11	Decimal 9 Output
12	BCD D Input
13	BCD C Input
14	BCD B Input
15	BCD A Input
16	Vcc - Positive Supply

Search the web and Windows
4:12 PM
5/23/2019

7442 Datasheet(PDF) - STMicr | 7442 Technical Data | Bahan ajar Gerbang Logika | w | (PDF) Laporan Laboratorium D | Kelas 11 SMK Sistem Kontrol E
https://www.futurlec.com/74/IC7442.shtml

Technical Data

Absolute Maximum Ratings

Supply Voltage	7V
Input Voltage	5.5V
Operating Free Air Temperature	0°C to +70°C
Storage Temperature Range	-65°C to +150°C

Recommended Operating Conditions

Symbol	Parameter	Min	Typ	Max	Units
Vcc	Supply Votage	4.75	5	5.25	V
Vih	HIGH Level Input Voltage	2			V
Vil	LOW Level Input Voltage			0.8	V
Ioh	HIGH Level Output Current			-0.4	mA
Iol	LOW Level Output Current			16	mA
Ta	Free Air Operating Temperature	0		70	°C

Electrical Characteristics

Symbol	Parameter	Conditions	Min	Typ	Max	Units
Vi	Input Clamp Voltage	Vcc=Min Ii=-12mA			-1.5	V
Voh	HIGH Level Output Voltage	Vcc=Min Ioh=MAX Vil=MAX	2.4	3.4		V
Vol	LOW Level Output Voltage	Vcc=Min Iol=MAX Vih=MAX		0.2	0.4	V
Ii	Input Current@MAX Input Voltage	Vcc=Max Vi=5.5V			1	mA
Iih	HIGH Level Input Current	Vcc=Max Vi=2.4V			40	µA
Iil	LOW Level Input Current	Vcc=Max Vi=0.4V			-1.6	mA

Search the web and Windows
4:13 PM
5/23/2019

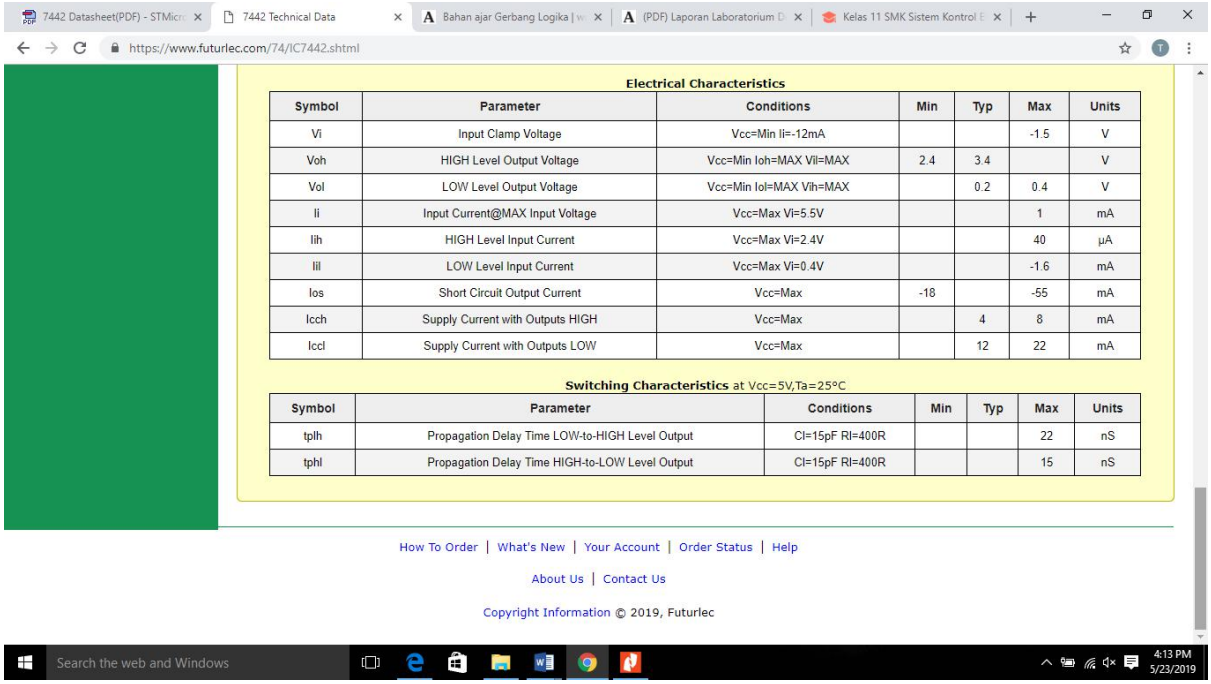

Electrical Characteristics

Symbol	Parameter	Conditions	Min	Typ	Max	Units
Vi	Input Clamp Voltage	Vcc=Min Ii=-12mA			-1.5	V
Voh	HIGH Level Output Voltage	Vcc=Min Ioh=MAX Vil=MAX	2.4	3.4		V
Vol	LOW Level Output Voltage	Vcc=Min Iol=MAX Vih=MAX		0.2	0.4	V
Ii	Input Current@MAX Input Voltage	Vcc=Max Vi=5.5V			1	mA
Iih	HIGH Level Input Current	Vcc=Max Vi=2.4V			40	µA
Iil	LOW Level Input Current	Vcc=Max Vi=0.4V			-1.6	mA
Ios	Short Circuit Output Current	Vcc=Max	-18		-55	mA
Icch	Supply Current with Outputs HIGH	Vcc=Max		4	8	mA
Iccl	Supply Current with Outputs LOW	Vcc=Max		12	22	mA

Switching Characteristics at Vcc=5V,Ta=25°C

Symbol	Parameter	Conditions	Min	Typ	Max	Units
tplh	Propagation Delay Time LOW-to-HIGH Level Output	Cl=15pF Rl=400R			22	nS
tphl	Propagation Delay Time HIGH-to-LOW Level Output	Cl=15pF Rl=400R			15	nS

How To Order | What's New | Your Account | Order Status | Help
About Us | Contact Us
Copyright Information © 2019, Futurlec

- Gerbang logika penyusun IC 7422

Pernahkah kamu melihat jenis-jenis IC digital yang dijual di pasaran?
Seperti :
IC 7447
IC 7442
IC 7473 dan IC 7390,

Semua IC di atas dibentuk dari berberapa gerbang logika dasar sebagai penyusunya!

Perhatikan soal-soal berikut ini.

1. 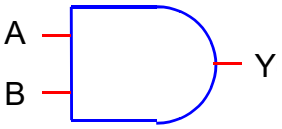

Buatlah tabel kebenaran dari gerbang logika di samping !

2. Gambarkan simbol dari gerbang OR!

Untuk menjawab pertanyaan di atas harus terlebih dahulu mempelajari Gerbang Logika dasar beserta fungsinya.

A. MACAM-MACAM GERBANG LOGIKA DASAR BESERTA FUNGSINYA

Kegiatan 1. Pemahaman

Gerbang logika merupakan dasar pembentuk sistem digital. Gerbang logika beroperasi pada bilangan biner 1 dan 0. Gerbang logika digunakan dalam berbagai rangkaian elektronik dengan sistem digital. Berkaitan dengan tegangan yang digunakan maka tegangan tinggi berarti 1 dan tegangan rendah adalah 0.

Semua sistem digital disusun hanya menggunakan tiga gerbang yaitu: *NOT, AND dan OR.*

1. Fungsi Gerbang *AND*

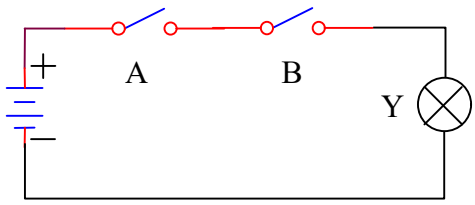

   Fungsi *AND* dapat digambarkan dengan rangkaian listrik menggunakan saklar seperti dibawah ini:

Keterangan:

A & B adalah saklar

Y adalah lampu

Jika saklar dibuka maka berlogika 0, jika saklar ditutup disebut berlogika 1. Fungsi logika yang dijalankan rangkaian *AND* adalah sebagai berikut:

1. Jika kedua saklar A & B dibuka maka lampu padam
2. Jika salah satu dalam keadaan tertutup maka lampu padam
3. Jika kedua saklar tertutup maka lampu nyala

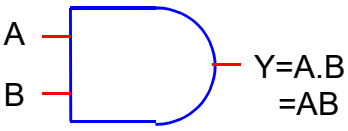

Simbol Gerbang AND

Tabel Kebenaran

INPUT		OUTPUT
A	B	Y
0	0	0
0	1	0
1	0	0
1	1	1

Gerbang AND merupakan gerbang yang digunakan untuk menghasilkan logika 1 jika semua masukan mempunyai logika 1, jika tidak maka akan dihasilkan logika 0.

2. **Fungsi Gerbang OR**

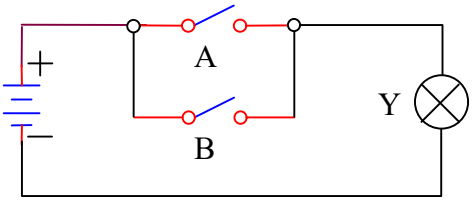

Fungsi OR dapat digambarkan dengan rangkaian seperti dibawah ini.

Keterangan:
A dan B =Saklar
Y= lampu

Jika saklar dibuka maka berlogika 0, jika saklar ditutup disebut berlogika 1.

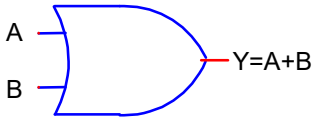

Simbol Gerbang OR

Tabel kebenaran

INPUT		OUTPUT
A	B	Y
0	0	0
0	1	1
1	0	1
1	1	1

Gerbang OR merupakan gerbang yang memberikan keluaran 1 jika salah satu dari masukannya pada keadaan 1. Jika diinginkan keluaran bernilai 0, maka semua masukan harus dalam keadaan 0.

3. **Fungsi Gerbang NOT**

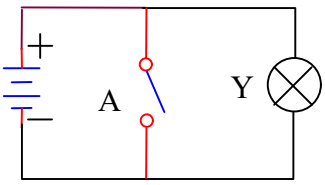

Fungsi NOT dapat digambarkan dengan rangkaian seperti gambar dibawah ini:

Jika saklar dibuka maka berlogika 0, jika saklar ditutup disebut berlogika 1.

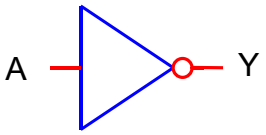

Simbol Fungsi NOT

Tabel Kebenaran

INPUT	OUTPUT
A	Y
0	1
1	0

Karakteristik: Jika adalah input, output adalah kebalikan dari input. Artinya Jika input berlogika 1 maka output akan berlogika 0 dan sebaliknya.

4. Fungsi Gerbang *NAND*

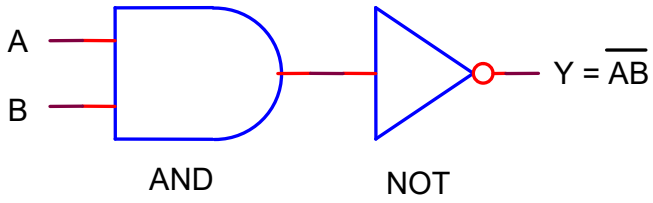

NAND adalah rangkaian dari *NOT AND*. Gerbang *NAND* merupakan gabungan dari *NOR* dan *AND* digambarkan sebagai berikut:

Menjadi:

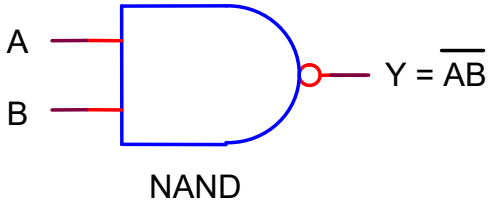

Fungsi NAND dapat digambarkan dengan rangkaian seperti gambar dibawah ini:

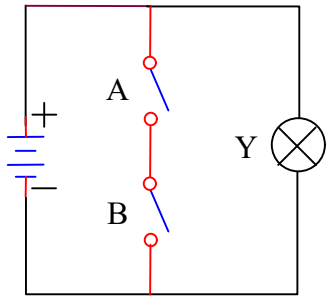

NAND sebagai sakelar

Dari Gambar d iatas dapat dibuat tabel kebenaran sebagai berikut:

C		Output
A	B	Y
0	0	1
0	1	1
1	0	1
1	1	0

Gerbang NAND merupakan gerbang yang mempunyai keluaran 0 bila semua masukan pada logika 1. Sebaliknya, jika ada sebuah logika 0 pada sembarang masukan pada gerbang NAND, maka keluarannya akan bernilai 1.

5. **Fungsi Gerbang NOR**

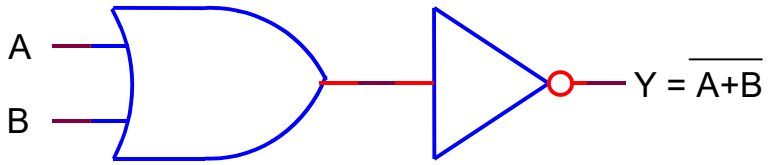

NOR adalah singkatan dari *NOT OR*. Gerbang *NOR* merupakan gabungan dari gerbang *NOT* dan *OR*. Digambarkan sebagai berikut:

menjadi:

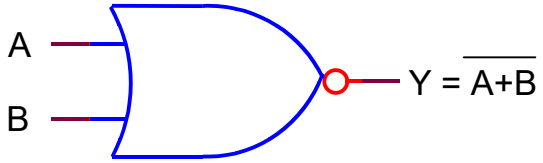

Fungsi NOR dapat digambarkan dengan rangkaian seperti gambar dibawah ini:

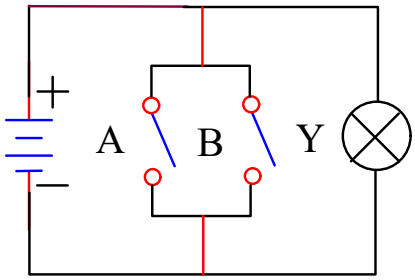

NOR dengan saklar

Dari rangkaian diatas dapat dibuat tabel kebenaran sebagai berikut:

Input	Output

A	B	Y
0	0	1
0	1	0
1	0	0
1	1	0

Gerbang NOR merupakan gerbang yang memberikan keluaran 0 jika salah satu dari masukanya pada keadaan 1. Atau output gerbang *NOR* merupakan kebalikannya output gerbang *OR*

6. Fungsi *EX-OR (Exlusive OR)*

Gerbang *X-OR* akan memberikan output berlogika 1 jika masukan-masukanya mempunyai keadaan yang berbeda. Rangkaian *EX-OR* disusun dengan menggunkan gerbang *AND, OR, NOT* seperti dibawah ini.

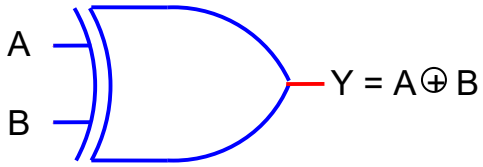

Simbol Gerbang *EX-OR*

Dari gambar diatas dapat dibuat tabel kebenaran sebagai berikut:

Input		Output
A	B	Y
0	0	0
0	1	1
1	0	1
1	1	0

7. Fungsi *EX-NOR*

Gerbang *X-NOR* akan memberikan output berlogika 0 jika masukan-masukanya mempunyai keadaan yang berbeda. Dan akan berlogika 1 jika kedua inputnya sama. Rangkaian *EX-NOR* disusun dengan menggunka gerbang *AND, OR, NOT* seperti dibawah ini.

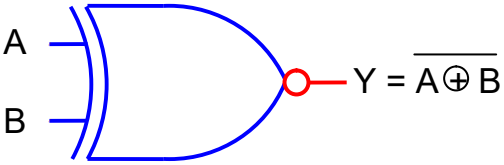

Simbol Gerbang *EX-NOR*

Dari gambar di atas dapat dibuat tabel kebenaran sebagai berikut:

Input		Output
A	B	Y
0	0	1
0	1	0
1	0	0
1	1	1

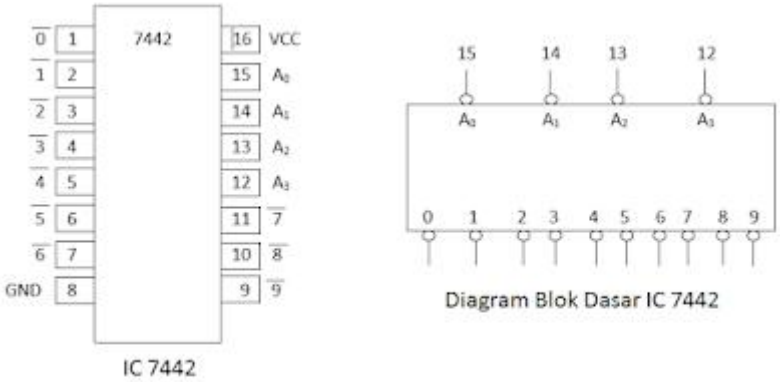

Gambar 5.2 "Bentuk dan Diagram Blok IC 7442."

A_3	A_2	A_1	A_0	0	1	2	3	4	5	6	7	8	9
L	L	L	L	L	H	H	H	H	H	H	H	H	H
L	L	L	H	H	L	H	H	H	H	H	H	H	H
L	L	H	L	H	H	L	H	H	H	H	H	H	H
L	L	H	H	H	H	H	L	H	H	H	H	H	H
L	H	L	L	H	H	H	H	L	H	H	H	H	H
L	H	L	H	H	H	H	H	H	L	H	H	H	H
L	H	H	L	H	H	H	H	H	H	L	H	H	H
L	H	H	H	H	H	H	H	H	H	H	L	H	H
H	L	L	L	L	H	H	H	H	H	H	H	L	H
H	L	L	H	H	H	H	H	H	H	H	H	H	L
H	L	H	L	H	H	H	H	H	H	H	H	H	H
H	L	H	H	H	H	H	H	H	H	H	H	H	H
H	H	L	L	H	H	H	H	H	H	H	H	H	H
H	H	L	H	H	H	H	H	H	H	H	H	H	H
H	H	H	L	H	H	H	H	H	H	H	H	H	H
H	H	H	H	H	H	H	H	H	H	H	H	H	H