Virginie Sans

Enoncés - Exercices sur les Arbres

1)

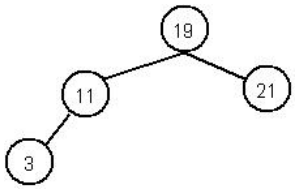

2)

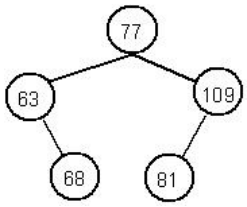

3)

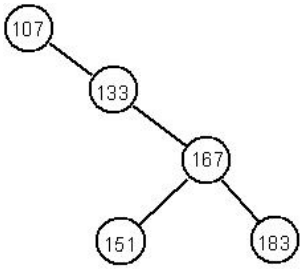

4)

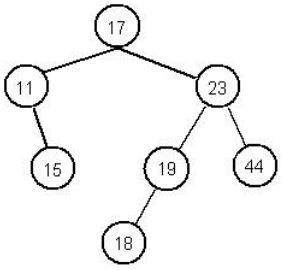

5)

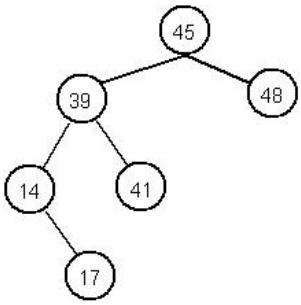

6)

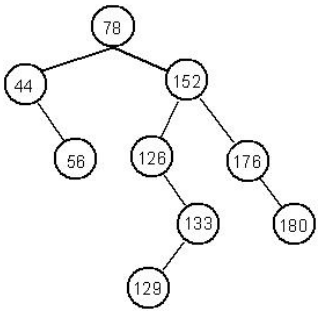

7)

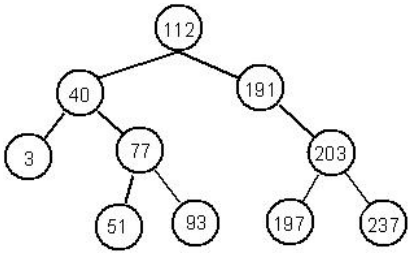

8)

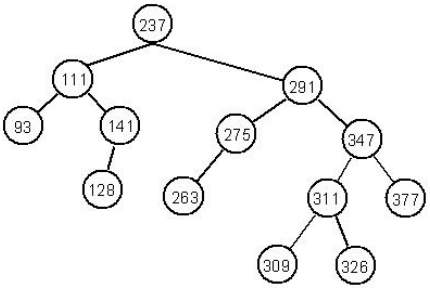

Pour chacun des arbres suivants, donnez :

- le parcours préfixe
- le parcours postfixe
- le parcours infixe
- la taille
- la hauteur
- la longueur de cheminement interne
- la longueur de cheminement externe
- la longueur de cheminement