LAPORAN

ALGORITMAN DAN PEMOGRAMAN

MODOL 1 DAN 2

NAMA:Lalu akbar ali huseyn ginaldi

NIM:24241036

FAKULTAS SAIS, TEKNOLODI DAN TERAPAN

PENDIDIKAN TEKNOLOGI INFORMASI

UNINERSITAS MANDALIKA

2024/2025

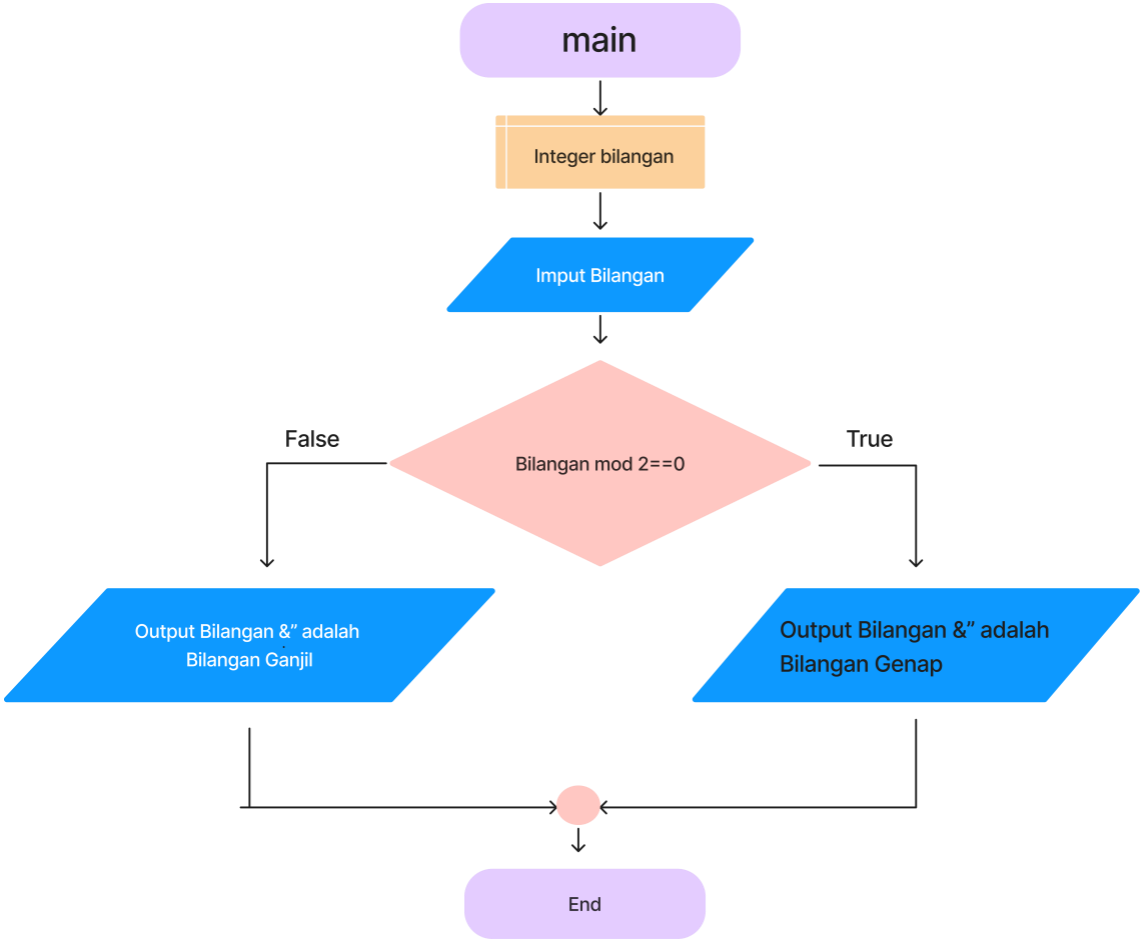

1.

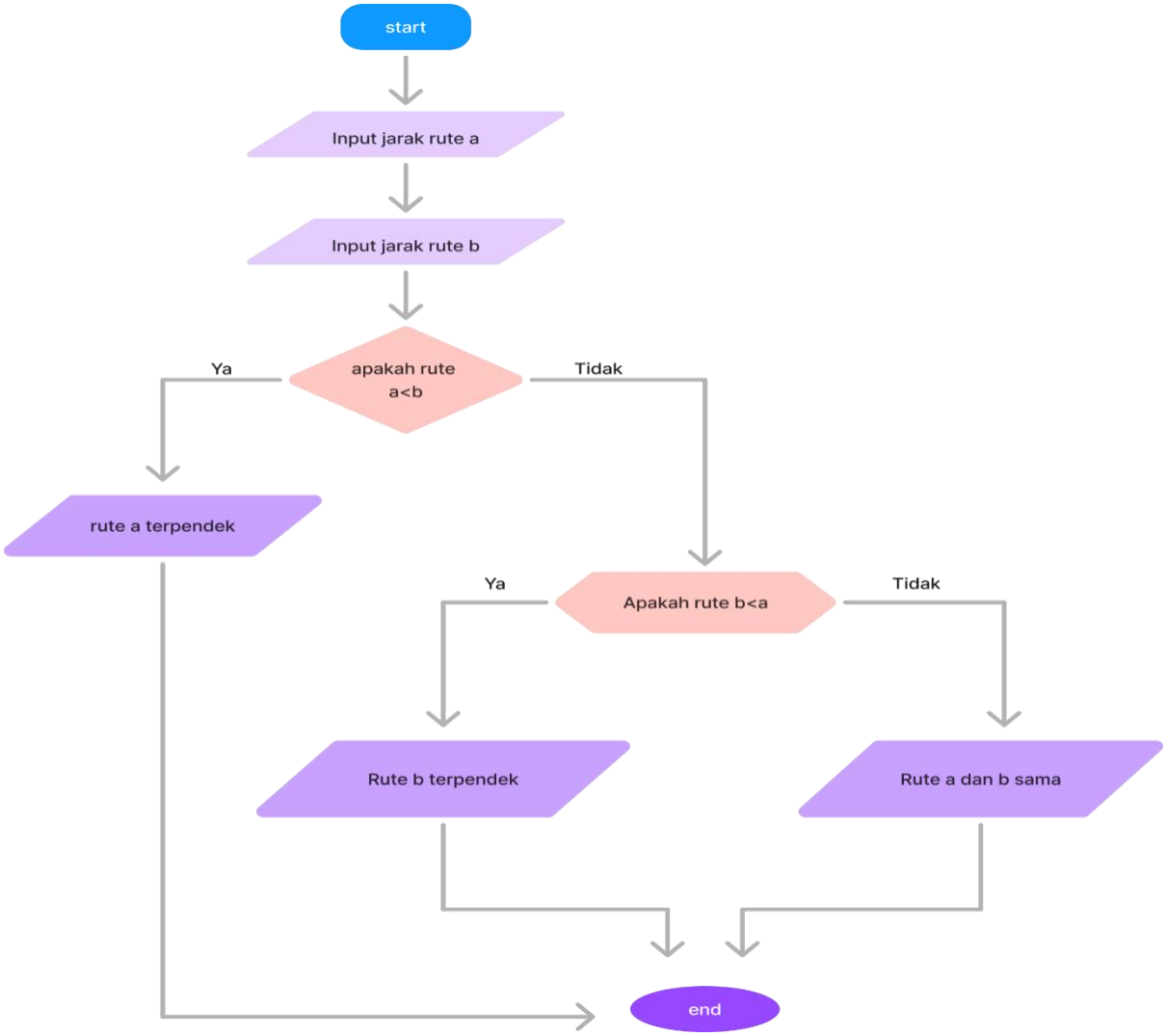

Apakah sebuah bilangan adalah bilangan genap atau ganjil

    1. Masukan dan Tentukan Bilangan
    2. Periksa bilangan jika di bagi 2 sama dengan 5
    3. Iya jika bilangan ganjil
    4. Tidak jika bilangan genap

2.

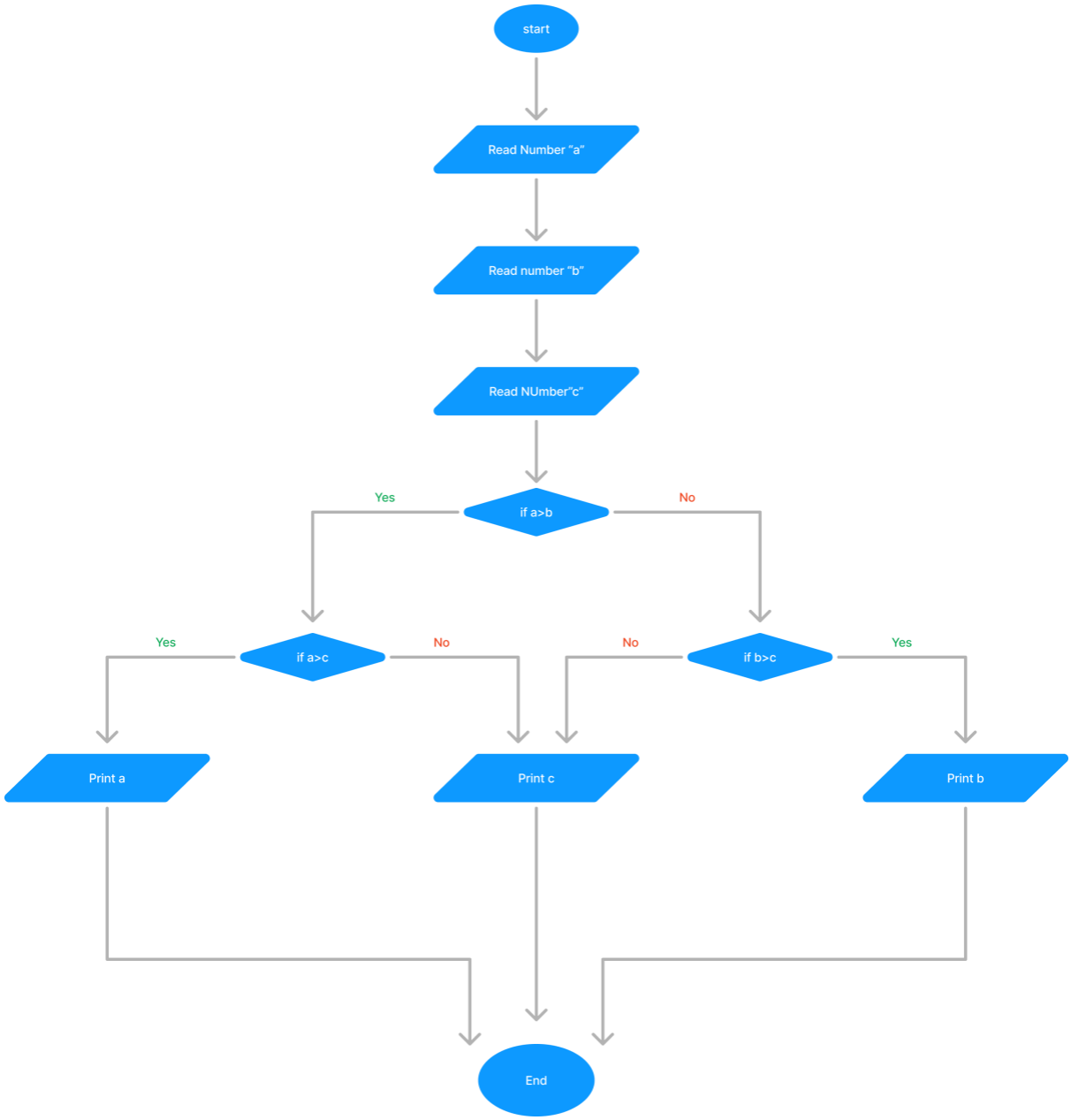

Mana rute dengan jalur terpendek,jika ada dua rute yang dibandingkan

Bahasa Alami

- Masukan jarak untuk rute A
- Masukan jarak untuk rute B
- Bandingkan apakah jarak rute A lebih pendek daripada rute B
  - Jika ya,maka rute A terpendek
  - Jika tidak,lanjut ke tahap berikutnya
- Bandingkan apakah jarak rute B lebih pendek dari rute A
  - Jika ya,rute B adalah terpendek
  - Jika tidak,kedua rute memiliki jarak yang sama

3. Mengurutkan 3 bilangan dari yang terkecil sampai yang terbesar

- Ambil tiga bilangan sebagai input.
- Bandingkan bilangan pertama dengan bilangan kedua.
  Jika bilangan pertama lebih besar,tukar posisi kedua bilangan.
- Bandingkan bilangan kedua dengan bilangan ketiga.
  Jika bilangan kedua lebih besar,tukar posisi kedua bilangan.
- Bandingkan bilangan pertama dengan bilangan dengan bilangan kedua lagi.
  Jika bilangan pertama lebih besar,tukar posisi kedua bilangan
- Sekarang,ketiga bilangan sudah terurut dari yang terkecil sampai yang terbesar.