TIPOS DE ÁNGULOS.

1.

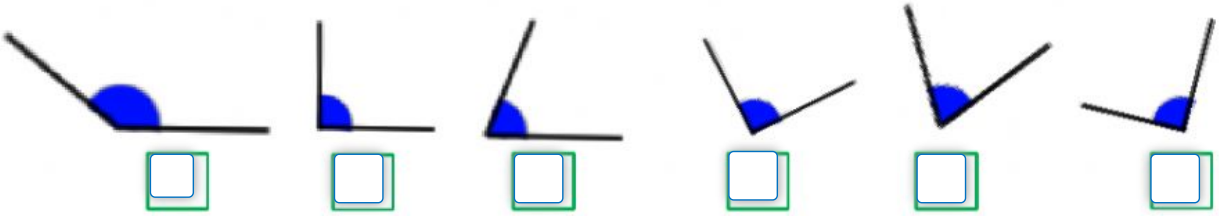

Marca los ángulos que son ángulos RECTOS:

2. Contesta a estas cuestiones:

Los ángulos que son mayores que los ángulos rectos se llaman: _____

Los ángulos que son menores que los ángulos rectos se llaman: _____

3.

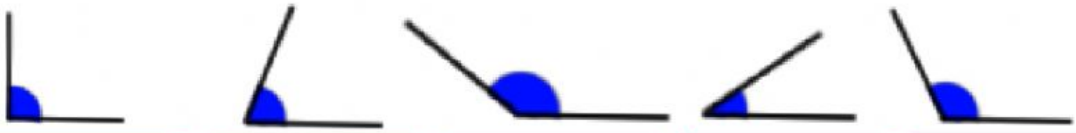

Indica si los ángulos son AGUDOS, RECTOS u OBTUSOS:

_____ _____ _____ _____ _____

4.

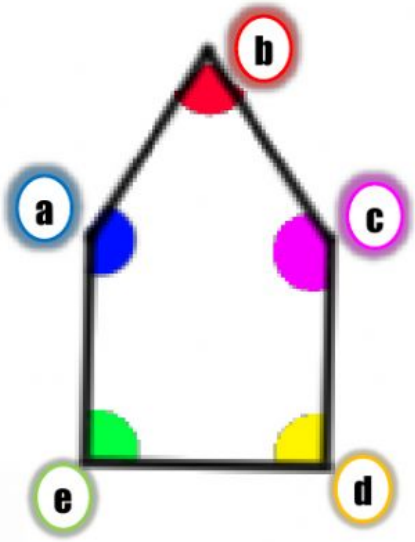

Clasifica los ángulos que hay en el interior de esta figura:

El ángulo a es un ángulo _____

El ángulo b es un ángulo _____

El ángulo c es un ángulo _____

El ángulo d es un ángulo _____

El ángulo e es un ángulo _____

Mario Regodón
LIVEWORKSHEETS

TIPOS DE ANGULOS

A	G	U	D	O	N	M	N	R
U	Y	C	W	G	M	C	A	E
L	H	O	C	A	B	C	R	C
L	O	B	T	U	S	O	O	T
A	P	L	L	Y	U	N	N	O
N	C	O	N	C	A	V	O	F
O	G	U	G	E	S	C	L	U
A	C	O	M	P	L	E	T	O
C	E	W	R	T	V	I	S	S

EJERCICIOS ANGULOS

RECUERDA….

SI DESEAS SABER EL TOTAL DEL ANGULO DEBES SUMAR

SI DESEAS SABER UNA PARTE DEL ANGULO DEBES RESTAR

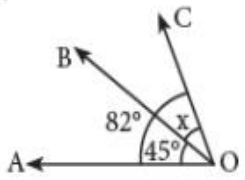

1 Calcula «x».

Resolución:

$45° + x = 82°$

$x = 82° - 45°$

$x = 37°$

2 Calcula «x».

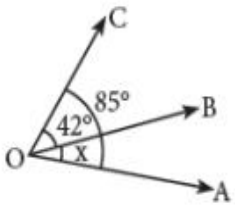

3 Calcula «x».

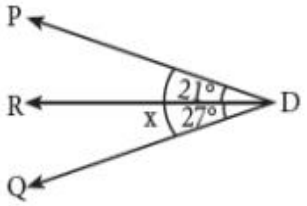

4 Calcula «x».

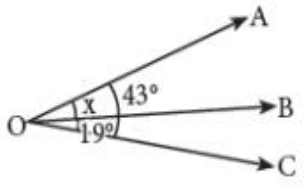

5

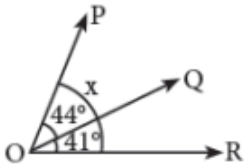

Calcula «x».

Resolución:

$x = 44° + 41°$

$x = 85°$

6

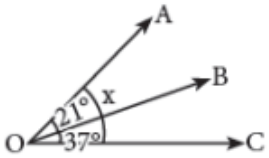

Calcula «x».

7

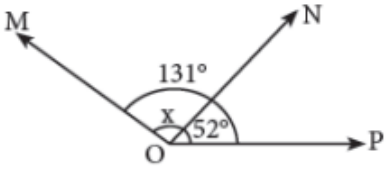

Calcula «x».

8

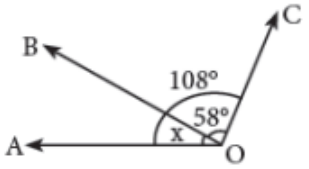

Calcula «x».