SOSIAL DASAR

“PENDUDUK, MASYARAKAT, DAN KEBUDAYAAN”

KELOMPOK 2 : - ALDON MANUEL (50418466)

- IBNU SHIYAM (53418194)

- KHAHLIL GIBRAN H (53418654)

- MIA ASDHAR (54418102)

KELAS : 1IA19

DAFTAR ISI

DAFTAR ISI..... 1

BAB 1 PERTUMBUHAN PENDUDUK..... 2

1.1. Mahasiswa dapat menuliskan perkembangan penduduk dunia dengan ..... menggunakan tabel..... 2

1.2. Mahasiswa dapat menuliskan penggandaan penduduk dunia dengan ..... meggunakan tabel..... 2

1.3. Mahasiswa dapat menyebutkan faktor-faktor demografi yang mempengaruhi .. penggadaan penduduk..... 2

1.4. Mahasiswa dapat menuliskan rumus tingakt kematian yang kasar..... 3

1.5. Mahasiswa dapat menuliskan tingkat rumus kematian khusus..... 3

1.6. Mahasiswa dapat menuliskan angka kelahhiran..... 3

1.7. Mahasiswa dapat menjelaskan pengertian migrasi..... 4

1.8. Mahasiswa dapat menyebutkan macam-macam migrasi..... 4

1.9. Mahasiswa dapat menyebbutkan proses migrasi..... 4

1.10. Mahasiswa dapat menjelaskan akibat migrasi..... 5

1.11. Mahasiswa dapat menyebutkan 3 jenis struktur penduduk..... 5

1.12. Mahasiswa dapat menuliskan bentuk piramida penduduk stasioner, muda, ... tua 6

1.13. Mahasiswa dapat menjelaskan pengertian rasio ketergantungan..... 7

BAB 2 KEBUDAYAAN DAN KEPRIBADIAN..... 8

2.1 Mahasiswa dapat menjelaskan pertumbuhan dan perkembangan kebudayaan di Indonesia..... 8

2.2. Mahasiswa dapat menjelaskan kebudayaan hindu ,budha dan islam..... 8

BAB 3 KEBUDAYAAN BARAT..... 10

3.1. Mahasiswa dapat menjelaskan kebudayaan barat..... 10

BAB 1

PERTUMBUHAN PENDUDUK

1.1. Mahasiswa dapat menuliskan perkembangan penduduk dunia dengan menggunakan tabel.

Pertumbuhan penduduk adalah Perubahan populasi sewaktu-waktu. yang dapat dihitung dengan adanya perubahan dalam setiap individu

No	Nama Negara	Jumlah penduduk
1	RRC	1.306.313.812 jiwa
2	India	1.103.600.000 jiwa
3	Amerika Serikat	298.186.698 jiwa
4	Indonesia	241.973.879 jiwa

1.2. Mahasiswa dapat menuliskan penggandaan penduduk dunia dengan meggunakan tabel.

Penggandaan penduduk adalah perubahan populasi atau jumlah kehidupan yang dibarengi dengan angka jumlah penduduk ada peningkatan maupun penurunan setiap 6 tahun sekali seperti yang saya tuliskan tabel dibwah ini.

No	Perkiraan penduduk dunia	Tahun
1	200 juta	1992
2	650 juta	1998
3	500 juta	2004
4	1 milyar	2010

1.3. Mahasiswa dapat menyebutkan faktor-faktor demografi yang mempengaruhi penggadaan penduduk.

Pada tabel penggandaan penduduk dunia diatas dapat didefinisikan bahwa jumlah kehidupan didunia setiap 6 tahun sekali ada peningkatan maupun penurunan. Faktor tersebut ialah:

- Banayaknya angka kematian
- Kelahiran
- Migrasi

1.4. Mahasiswa dapat menuliskan rumus tingkat kematian yang kasar.

Tingkat kematian kasar adalah tingkat kematian yang tidak dapat kita perkirakan setiap pertahunnya. Rumus tingkat kematian kasar :

$$CDR = \frac{M}{P} x 1.000$$

1.5. Mahasiswa dapat menuliskan tingkat rumus kematian khusus.

Tingkat kematian khusus adalah suatu aspek yang menjelaskan usia,jenis kelamin,pendidikan,pekerjaan. Rumus tingkat kematian khusus :

$$ASDR = \frac{Dr}{Pr} x 1.000$$

1.6 Mahasiswa dapat menuliskan angka kelahhiran.

Angka kelahiran di Indonesia terjadi sangat pesat tidak seimbang dengan jumlah kematian yang terjadi.

Angka kelahiran tersebut dapat dijabarkan dengan fertilitas atau yang seringkita kenal dengan sebutan pengukuran kelahiran hidup.

Pengukuran fertilitas terjadi karena disebabkan oleh beberapa alasan sebagai berikut :

- Sangat sulitnya memperoleh angka statistik lahir hidup karena banyak sekali bayi-bayi yang meninggal setelah dan sesaat melahirkan.\
- Wanita tua sudah tidak bisa melahirkan dan walupun terjadi semua itu sangat kecil kemungkinannnya untuk mendapatkan seorang anak.
- Pengukuran fertilasi akan melibatkan satu orang saja, karena tidak semua wanita mempunyai kemungkinan untuk melakukannya dengan dibarengi tingkat kesuburan wanita tersebut.

Fertility adalah jumlah kelahiran dari seorang wanita atau sekelompok wannita. Yang maksudya lahir hidup adalah kelahiran dengan tanda-tanda kehidupan misalnya, bernafas,bergerak,berteriak atau menangis. Ada denyutan jantung dan sebagainya. Angka kelahiran tersebut dapat dirumuskan :

$$CBR = \frac{L}{P} x 1000$$

.

1.7. Mahasiswa dapat menjelaskan pengertian migrasi.

Menurut kolompok kamu migrasi adalah perpindahan penduduk dari daerah/desa ke kota. Migrasi terjadi karena penduduk tersebut melihat keadaan lingkungan mereka yang kurang mguntungkan untuk melanjutkan hidupnya. Akibatnya, sulitnya mencari mata pencaharian atau nafkah,persediaan suber daya alam untuk menghidupi keluarganya dan itulah sebab dan akibatnya mereka melakukan migrasi ke kota.

1.8 Mahasiswa dapat menyebutkan macam-macam migrasi.

Pertama , Migrasi Internasional dibagi menjadi tiga , yaitu :

- Imigrasi => Masuknya penduduk ke suatu negara
- Emigrasi => Keluarnya penduduk ke negara lain
- Remigrasi => Kembalinya penduduk ke negara

Kedua , Migrasi Nasional dibagi menjadi empat , yaitu :

1. Urbanisasi => Dari Desa ke Kota
2. Transmigrasi => Dari Pulau ke Pulau
3. Ruralisasi => Dari Kota ke Desa
4. Evakuasi => Dari tempat yang tidak aman ke tempat yang aman

1.9. Mahasiswa dapat menyebutkan proses migrasi.

Migrasi ini adalah merupakan akibat dari keadaan lingknagan alam yang kurang menguntungkan. Sebagai akibat dan keadaan alam yang kurang menguntungkan menimbulkan terbatasnya sunber daya yang mendukung penduduk di daerah tersebut. Langkah-langkah seseorang melakukan migrasi karena mengetahui lebih dahulu faktor-faktor seperti:

– Persediaan sumber daya alam
– Lingkungan social budaya
– Potensi ekonomi
– Alat masa depan yang mengguntungkan

Selain memeikirkan faktor-faktor kepindahan mereka juga memikirkan rintangn yang dihadapi selama proses migrasi.

Model kaitan mekanisme migrasi dari lee.

0 + 0 – 0 + 0	0 – 0 – 0 + 0 –
0 – 0 + 0 – 0 –	– 0 + 0 + – 0 +
+ 0 – 0 – – + 0	0 – 0 + 0 – 0 +
0 – – 0 + 0 – 0	0 – 0 – + 0 – +
Arah	Sasaran

Dengan adanya intervening obstacles (rintangan antara) maka timbul dua proses migrasi yakni :

1. Migrasi bertahap
2. Migrasi langsung

1.10. Mahasiswa dapat menjelaskan akibat migrasi

Akibat migrasi dapat disebutkan karena adanya faktor seperti dibawah ini:

1. Urbanisasi adalah seorang yang migrasi dari desa ke kota. Walaupun urutannya sanagt kecil,namun dapat mempengaruhi pola distribusi penduduk secara keseluruhan.
2. Migrasi interregional di Indonesia kebanyakan dilaksanakan oleh mereka yang berumur produktif dan kreatifitas tinggi. Hal tersebut memungkinkan tingginya angka pertumbuhan penduduk serta tingkat laju pembangunan di luar jawa.
3. Migrasi antar Negara di Indonesia adalah sangat kecil dari hasil sensus penduduk pada tahun 1971 sampai 1980 migrasi masuk hanya ada 0.61% dan migrasi ke luar hanya sebesar 0.57% per tahun.

1.11. Mahasiswa dapat menyebbutkan 3 jenis struktur penduduk

Tiga jenis struktur penduduk :

1. Piramida penduduk muda

   Piramida ini menggambarkan komposisi penduduk dalam pertumbuhan dan sedang berkembang. Jumlah angka kelahiran lebih besar dari pada jumlah kematian, Bentuk umum seperti ini kita sering temui pada Negara-negara maju seperti : India,Brazilia,Indonesia.

2. Piramida stasioner

   Piramida ini menggambarkan keadaan penduduk yang tetap sebab tingkat kematian rendah dan tingkat kelahiran tidak begitu tinggi. Bentuk umum seperti ini kita sering temui pada Negara-negara maju seperti : Swedia,Belanda,Skandinavia.

3. Piramida penduduk tua

   Piramida ini menggambarkan adanya penurunan tingkat kelahiran yang sangat pesan dan tingkat kematian kecil sekali. Apabila angka kelahiran jenis kelamin pria besar, maka suatu Negara bisa kekurangan penduduk.negara yang bentuk piramida penduduknya seperti ini adalah Jerman,Inggris,Belgia,Perancis.

1.12. Mahasiswa dapat menuliskan bentuk piramida penduduk stasioner, muda, tua.

1.

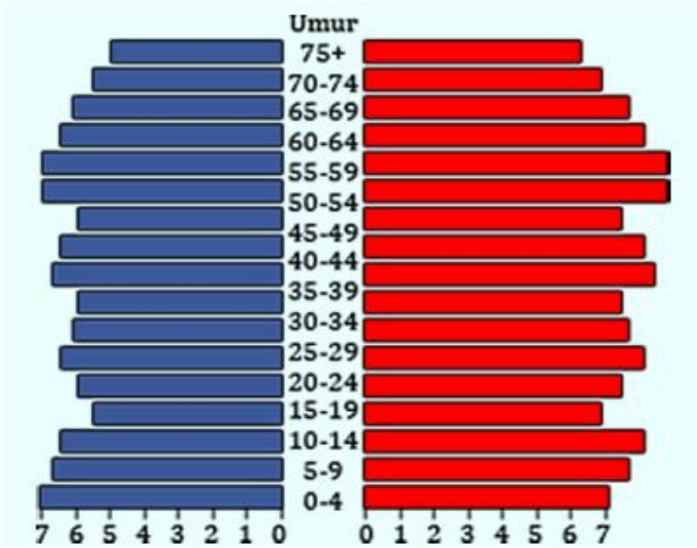

Bentuk Piramida penduduk stasioner:

2.

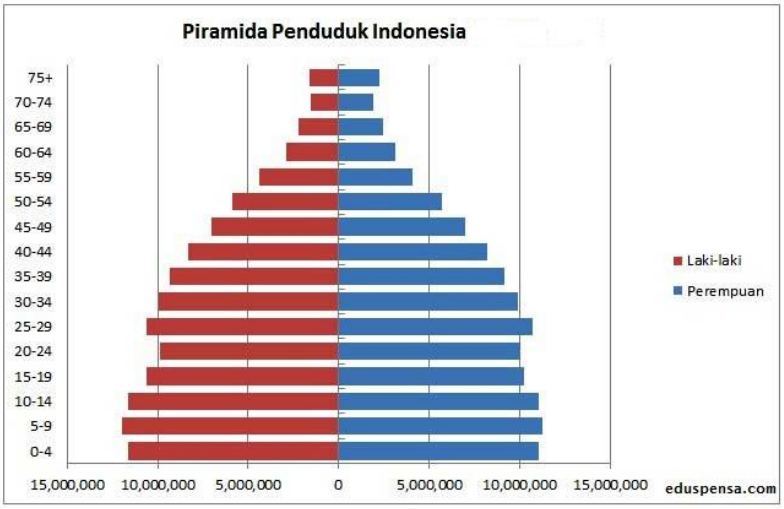

Bentuk Piramida penduduk muda:

3.

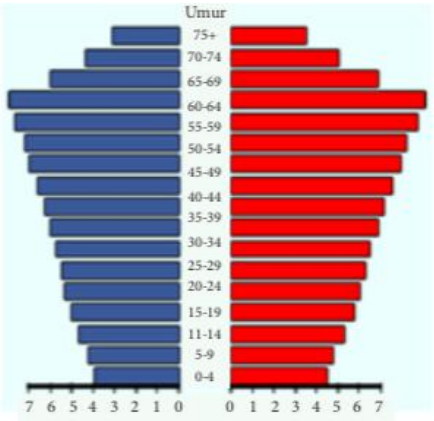

Bentuk Piramida penduduk Tua:

1.13. Mahasiswa dapat menjelaskan pengertian rasio ketergantungan.

Rasio ketergantungan adalah suatu angka yang menunjukkan perbandingan jumlah penduduk golongan umur yang sudah menghasilka dan yang belum menghasilkan atau kata lain produktif kerja lagi dengan jumlahpenduduk golongan umur produktif kerja. Dan biasanya dinyatakan dalam jenis persen.

BAB 2

KEBUDAYAAN DAN KEPRIBADIAN

2.1. Mahasiswa dapat menjelaskan pertumbuhan dan perkembangan kebudayaan di Indonesia.

Pada zaman batu dan zaman logam upaya menelusuri sejarah peradaban bangsa Indonesia,sungguh berliku-liku dan memerlukan waktu pembahasan yang sangt panjang. Berdasarkan pendapat-pendapat ahli prehistoric,ternyata bahw zaman batu itupun terbagi dalam :

- Zama batu tua (palaeolithikum)
- Zaman batu muda (neolithikum)

Alat-alat batu pada zaman batu tua, baik bentuk ataupun permukaan peralatan masih kasar misalnya kapak genggam. Kapak genggam sebelumnya kita kenal dari eropa,afrika,asia tengah sampai ke india, tapi kapak genggam semacam ini tidak didapati orang di Asia tenggara.berdasarkan penelitian para ahli prehistori, bangsa-bangsa proto Austronesia pembawa kebudayaan neolithikum berupa kapak batu besar maupun kecil bersegi=segi itu berasal dari cina selatan, menyabar kearah selatan dan sampai ke semenanjung malaka.

Pada zaman batu muda (neolitikum) benar-benar membawa revolusi dalam kehidupan manusia. Mereka,mulai hidup menetap, membuat rumah. Membentuk kelompok masyarakat desa.bertani dan berternak untuk dapat memenuhhi kebutuhan hidup. Paa zaman batu muda ini telah mengenal dan memiliki kepandaian mencairkan logam dari biji besi. Dan menuangkan ke dalam cetakan dan di dinginkan.oleh karena itu merekan dapat membuat aneka ragam senjata berburu dan berperang serta alat-alat lain yang mereka perlukan.

2.2. Mahasiswa dapat menjelaskan kebudayaan Hindu ,Budha dan Islam

1. Kebudayaan Hindu dan Budha.

   Pada ke-3 dan ke-4 agama Hindu masuk ke Indonesia, khususnya pulau jawa. Hindu yang berasal dari india itu berlangsung luwes dan mantap. Pada abad ke-5, ajaran budha masuk ke Indonesia, khusussnya ke sekitar pulau jawa.Agama budha dapat dikatakan berpandanagn lebih maju dari pada Hinduisme, sebab budha tidak menghendaki adanya kasta-kasta dalam kehidupan atu masyarakatnya.

   Dengan demikian,kedua agama tersebut khususnya di pulau jawa tumbuh dan berkembang berdampingann secara damai. Baik penganut hindu maupun budha melhirkan karya-karya budaya yang bernilai tinggi dalam seni bangunan atau arsitektur. Relief-relief yang diabadikan dalam candi –candi di jawa tengah ataupun jawa timur. Candi-candi tersebut

adalah Borobudur,prambanan,mendut,kalasan.badut,kidal,jago,singosari, dan disekitarnya. Antara jawa tengah dan jawa timur.

Dapat disimpulkan bahwa ajaran atau agama Hindu dan Budha cukup berkembang di daerah jawa.

2. Kebudayaan Islam

Pada abad ke-15 dan 16, agama Islam telah berkembang di Indonesia. Oleh para pemuka-pemuka atau tokoh-tokoh Islam yang sering kita dengar dengan sebutan Wali Songo. Titik sentral penyebaran agama Islam pada abad itu berada di pulau Jawa. Sebenarnya agama Islam masuk ke Indonesia. Khhususnya kepulau jawa sebelum abad ke-11 Sudah ada wanita Islam yang dimakam kan di kota Gresik. Masuknya agama Islam ke Indonesia, berlangsung secara damai da tentram tanpa ada yang syirik ayaupun dendam. Hal ini disebabkan karena Islam dimasukan ke Indonesia tidak dengan secara paksa. Melainkan dengan cara baik-baik. Disamping itu disebabkan oleh sikaf toleransi yang dimmiliki bangsa kita.

Agama Islam berkembang pesat di Indonesia dan menjadi agama yang mendapat penganut sebagian besar penduduk Indonesia. Tak dapat dipungkiri lagi, bahwa kebudayaan islam member sahan yang besar bagi perkembangn kebudayaan dan kepribadian bangsa Indonesia.

BAB 3

KEBUDAYAAN BARAT

3.1. Mahasiswa dapat menjelaskan kebudayaan barat

Menurut kami, kebudayaan barat diindonesia member warna terhadap corak lain dari kebudayaan dan kepribadian bangsa Indonesia. Awal kebudayaan barat masuk ke Negara tercinta republic Indonesia ketika kaum kolonilisme atau yang kita sering dengar dengan sebutan penjajah masuk ke Indonesia, terutama bangsa belanda yang pernah menjajah Negara kita ini. Kebudayaan barat seperti belanda mulai menguasai perdagangan di Indonesia. Berlanjut denag banyaknya pemerintahan colonials belanda, di kota-kota provinsi, dan munculnya bangunan dengan gaya arsitektur barat. Dalam kurun waktu itu jga, kota-kota pusat pemerintahan Indonesia semuanya dikuasai oleh belanda. Itu sebabnya mengapa adanya kebudayaan barat dinegeri kita ini.