Universidade Federal do Rio Grande do Norte
Centro de Tecnologia - CT
Departamento de Engenharia Elétrica - DEE

Disciplina:	ELE2715 - Circuitos Digitais	**Período:**	2018.1
Aluno:		**Data:**	19/02/2018

1 -

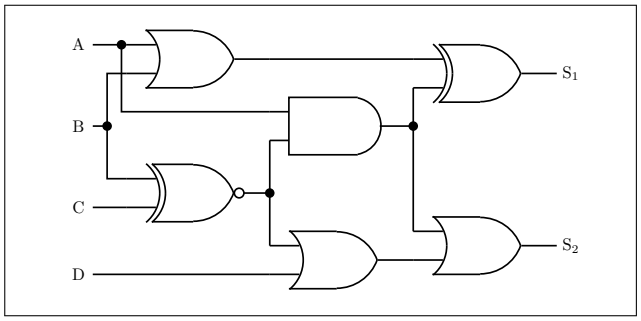

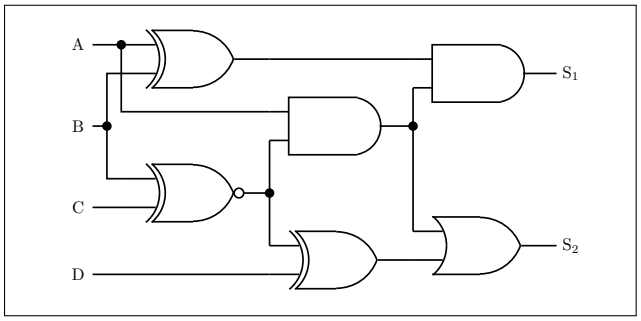

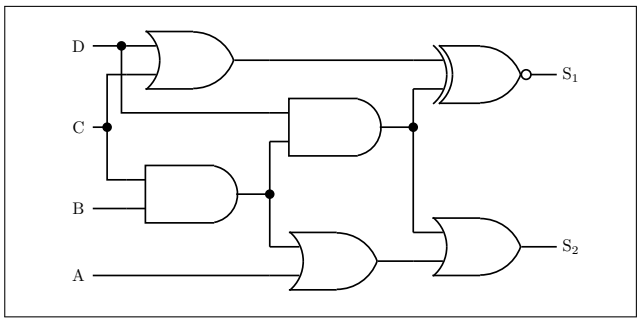

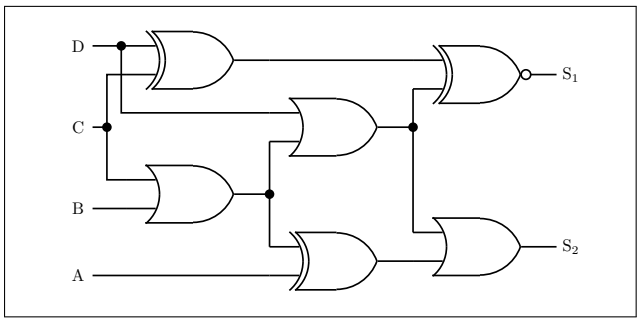

Implemente em VHDL os circuitos abaixo;

Observações

- Todos os alunos devem simular o circuito no ModelSim;
- A implementação deverá ser feita de forma estruturada;
- O aluno deverá forçar as entradas do sistema para comprovar que o seu projeto está funcionando;
- O aluno deverá apresentar o circuito funcionando corretamente no dia 26/02/2018;