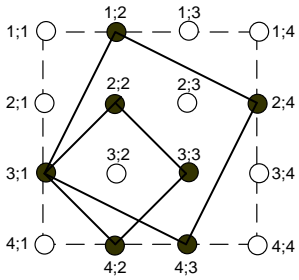

LD_1. Kvadratai kvadrate.

N × N (2 ≤ N ≤ 5) tuščiavidurių ir pilnavidurių skrituliukų sudaro kvadratą. Parenkite programą, išvedančią kvadratų, gautų sujungus pilnavidurius skrituliukus, viršūnių koordinates ir skaičiuojančią, kelis kvadratus galima sudaryti. Koordinačių pradžia (1; 1) – kairioji viršutinė didžiojo kvadrato viršūnė.

Pradiniai duomenys saugomi tekstiniame faile `U3.txt`. Pirmoje eilutėje įrašyta N reikšmė. Tolesnėse N eilučių įrašyta po N reikšmių eilutėje: nulis atitinka tuščiavidurį skrituliuką, vienetas – pilnavidurį. Reikšmės viena nuo kitos skiriamos tarpais.

Rezultatai išvedami į ekraną. Pirmiausia išvedamas susidarančių kvadratų skaičius. Jei nesusidaro nė vienas kvadratas, tuomet į ekraną išvedamas nulis. Po to išvedami kvadratai ir jų viršūnės. Vieno kvadrato viršūnėms skiriama viena eilutė. Kvadrato viršūnės turi būti išdėstytos eilučių (x) didėjimo tvarka. Jei eilutės sutampa, tuomet stulpelių (y) didėjimo tvarka. Kvadratai išvedami viršūnių koordinačių didėjimo tvarka. Jei dviejų ar daugiau kvadratų pirmosios viršūnės sutampa, tuomet lyginamos antrosios kiekvieno kvadrato viršūnės.

U3.txt	Ekranas	U3.txt	Ekranas
4 0 1 0 0 0 1 0 1 1 0 1 0 0 1 1 0	2 (1;2) ir (2;4) ir (3;1) ir (4;3) (2;2) ir (3;1) ir (3;3) ir (4;2) Pavyzdys atitinka paveikslėlį šalia uždavinio sąlygos.	3 1 1 1 1 1 1 1 1 1	6 (1;1) ir (1;2) ir (2;1) ir (2;2) (1;1) ir (1;3) ir (3;1) ir (3;3) (1;2) ir (1;3) ir (2;2) ir (2;3) (1;2) ir (2;1) ir (2;3) ir (3;2) (2;1) ir (2;2) ir (3;1) ir (3;2) (2;2) ir (2;3) ir (3;2) ir (3;3) 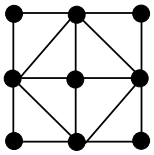

LD_2. Kryžiažodis.

Duota k žodžių, kurie surašyti n x m išmatavimų lentelėje – kryžiažodyje.

Parašykite programą, kuri padėtų kryžiažodžių sprendimo mėgėjui išspręsti kryžiažodį – surastų lentelėje duotus žodžius, vietoj kiekvieno surasto žodžio raidžių įrašytų žodžio eilės numerį. Ekrane pateikite kontrolines sumas: stulpeliuose surašytų skaičių sumas.

Duomenys įvedami iš tekstinio failo‘Kur3.txt’. Duomenų formatą studentas pasirenka ir suderina su savo dėstytoju. Rezultatai išvedami į ekraną. Rezultatuose pageidautinos spalvos.

L	A	J	I	N	I	K	S	A	1. KABINETAS
A	K	A	M	I	N	U	M	R	2. LAIVELIS
I	S	B	I	S	A	C	E	G	3. GIMINAITIS
V	I	I	G	A	I	S	I	I	4. CUKINIJA
E	L	N	E	T	T	I	K	S	5. KIEMSARGIS

Atsakymas:

2	4	4	4	4	4	4	5	5	1. KABINETAS
2	1	1	3	3	3	4	5	5	2. LAIVELIS
2	2	1	3	1	3	4	5	5	3. GIMINAITIS
2	2	1	3	1	3	3	5	5	4. CUKINIJA
2	2	1	1	1	3	3	5	5	5. KIEMSARGIS
10	11	10	14	10	16	18	25	25	Kontrolinės sumos teisingumui patikrinti

LD_3. Domino.

Imami 7 vieno domino rinkinio kauliukai. Vieną domino kauliuką sudaro dvi dalys, kurių kiekvienoje arba nieko nėra (baltas), arba juodi taškai, kurių yra nuo 1 iki 6. Kauliuką galima nusakyti kaip dviženklį skaičių, kurio pirmas skaitmuo nurodo pirmos dalies taškų skaičių, o antrasis – antros. Jeigu dalis tuščia, tai rašomas skaitmuo 0 (nulis). Parašykite programą, kuri sudarytų iš šių 7 kauliukų visas galimas grandines, kai jungiami kauliukai galais su vienodu taškų skaičiumi. Gali būti, kad tokios grandinės visai nėra. Sudarant grandines, kauliukas gali būti apsukamas, t.y. kauliukas 35 gali būti padėtas, kaip 53.

Kauliukų duomenys įvedami iš tekstinio failo‘Kur3.txt’. Čia vienoje eilutėje yra parašyti 7 (septyni) dviženkliai skaičiai. Rezultatus surašyti į tekstinį failą eilutėmis po vieną grandinę. Grandinę sudaro 7 kauliukai, tarp kiekvieno kauliuko (dviženklio skaičiaus) paliekamas vieno tarpo ženklas.

Kur3.txt	Rezultatas
13 01 02 24 14 12 25	31 10 02 24 41 12 25 52 21 14 42 20 01 13 31 12 24 41 10 02 25 52 20 01 14 42 21 13 ir t.t.

LD_4. Atilos žirgas.

Šachmatų lentoje stovi baltasis žirgas ir juodasis karalius. Kai kurie lentos laukai yra užimti. Žirgas privalo pasiekti karalių, jį kirsti ir sugrįžti į pradinę padėtį. Kaip žirgas gali eiti parodyta pavyzdyje. Jis negali eiti į užimtus langelius, o taip pat į jau vaikščiotus langelius Pavyzdžiui, šachmatų lenta, kur K – karalius, Z – žirgas, U – užimtas langelis. Atsakymo dalyje skaičiais pažymėti žirgo ėjimai, 3 nėra, nes tas ėjimas kerta karalių, ir nėra 6, nes tuo ėjimu žirgas grįžta į pradinę padėtį.

Duomenys

	K	U					
		U	U	U	U		
				Z			

Atsakymas

		2				
	K	U	1			
		U	U	U	U	
4				Z		
		5				

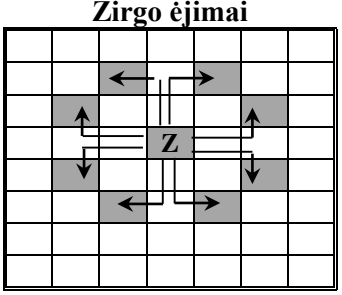

Žirgo ėjimai

Duomenys. Tekstiniame faile **U3.txt** yra 8x8 lentelė, kuri užpildyta simboliais: 0 – laisvas langelis, K – karalius, Z – žirgas, U – užimtas langelis. Simboliai skiriami vienu tarpu.

Rezultatai. Ekrane spausdinkite atsakymo lentelę, kurioje sunumeruokite žirgo ėjimus, kaip parodyta pavyzdyje. Kad lentelė būtų lengviau skaitoma vietoje nulių spausdinkite brūkšnelį. Stulpeliai vienas nuo kito skiriami vienu tarpu. Sunumeruokite stulpelius bei eilutes.

U3.txt	Rezultatas
0 0 0 0 0 0 0 0 0 0 0 0 0 0 0 0 0 K U 0 0 0 0 0 0 0 U U U U 0 0 0 0 0 0 Z 0 0 0 0 0 0 0 0 0 0 0 0 0 0 0 0 0 0 0 0 0 0 0 0 0 0 0	1 2 3 4 5 6 7 8 1 - - 2 - - - - - 2 - - - - - - - - 3 - K U 1 - - - - 4 - - U U U U - - 5 4 - - - Z - - - 6 - - 5 - - - - - 7 - - - - - - - - 8 - - - - - - - -

LD_5. Žodžių paieška.

Parašykite programą, kuri perskaitytų iš tekstinio failo "`Trecias.txt`" tekstą po vieną simbolį (1 < simbolių kiekis <= 2000) ir jais užpildytų masyvą A[n, n]. Į masyvą nerašomi eilutės pabaigos, naujos eilutės ir failo pabaigos simboliai. `n` parenkamas toks mažiausias, kad tekstas tilptų į kvadratinę matricą. Jei paskutinei eilutei trūksta simbolių, užpildote tarpais. Po to programa iš tekstinio failo "`Zodziai.txt`", kuriame kiekvienas žodis yra atskiroje eilutėje ir prasideda nuo 1 pozicijos, perskaito eilinį žodį, kurio ilgis `k <= n/2`. Reikia nustatyti, kiek kartų šis žodis kartojasi lentelėje A[n, n]. Paieška turėtų būti atliekama horizontaliai iš kairės į dešinę, vertikaliai iš viršaus žemyn ir pagal dešinę diagonalę žemyn ir į dešinę (ne tik pagrindinė diagonalė). Žodžiai iš eilutės (stulpelio) į eilutę (stulpelį) nekeliami. Žodžiai nepersidengia, bet trumpesnis žodis gali būti ilgesniojo žodžio dalimi.

Ekrane atspausdinkite parinktą `n` reikšmę ir kiekvieno žodžio pasikartojimų skaičių.

Trecias.txt	Matrica								
Berzas,sula;;sula;;klevu saldial lapasula	B	e	r	z	a	s	,	s	u
a aula, ar suart zemes vaikai du	l	a	;	;	s	u	l	a	;
Zodziai.txt	;	k	l	e	v	u		s	a
Sula	l	d	i	a	l		l	a	p
Alus	a	s	u	l	a			a	
Atsakymas			a	u	l	a	,		a
n = 9	r			s	u	a	r	t	
sula 3	z	e	m	e	s		v	a	i
alus 2	k	a	i		d	u			

LD_6. Apskritimas.

Turime kvadrato formos languoto popieriaus lapą. Į lapo centre esantį langelių linijų susikirtimą statoma skriestuvo kojelė. Brėžiamas apskritimas, siekiantis lapo kraštus. Sunumeruokite, pradedant nuo 1, languoto popieriaus lapo langelius, pilnai patenkančius į apskritimo vidų, o kitiems langeliams priskirkite po 0. Numeravimo tvarka nėra svarbi. Atvaizduokite languoto popieriaus lapą matrica.

Spindulio r ($r \in N$) dydis nurodomas langelių kiekiu. Pavyzdžiui, kai r yra 5, matrica gali būti užpildoma taip:

0	0	0	0	0	0	0	0	0	0
0	0	25	26	27	28	29	30	0	0
0	17	18	19	20	21	22	23	24	0
0	9	10	11	12	13	14	15	16	0
0	1	2	3	4	5	6	7	8	0
0	31	32	33	34	35	36	37	38	0
0	39	40	41	42	43	44	45	46	0
0	47	48	49	50	51	52	53	54	0
0	0	55	56	57	58	59	60	0	0
0	0	0	0	0	0	0	0	0	0

Duomenys. r įvedamas klaviatūra (`1 ≤ r ≤ 16`).

Rezultatai. Gautą matricą spausdinkite ekrane.

LD_7. Cilindras.

Matrica A(n, m) vaizduoja languoto popieriaus lapą. Iš lapo suklijavom n aukščio cilindrą. Cilindro klijavimui lapo langelių nepanaudojome. Į kiek gabaliukų subyrės cilindras, jei iš jo iškirpsime kai kuriuos langelius. Iškerpami langeliai matricoje žymimi 0.

Duomenys. Tekstinio failo '*U3.txt*' pirmoje eilutėje nurodyti dydžiai n ($2 \le n \le 30$) ir m ($2 \le m \le 30$), tolimesnėse eilutėse išdėstytos tvarkingai, skiriant vienu tarpu, matricos A(n, m) reikšmės.

Rezultatai. Į ekraną išveskite pradinius duomenis. Žemiau išveskite skaičių, į kiek gabaliukų subyrės cilindras.

U3.txt	**Ekranas**

`4 5`
`1 1 0 1 1`
`1 1 0 1 0`
`1 0 1 0 1`
`1 1 0 1 1`
	`Pradiniai duomenys:`
	`1 1 0 1 1`
	`1 1 0 1 0`
	`1 0 1 0 1`
	`1 1 0 1 1`
	
	`2 gabaliukai`

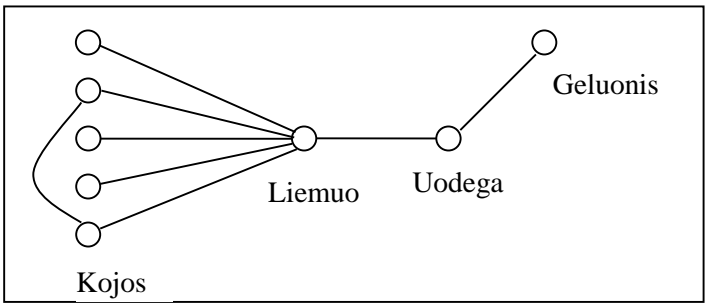

LD_8. Skorpionas.

Grafas – tai viršūnių ir jas jungiančių briaunų visuma. Tarp dviejų viršūnių gali būti tik viena briauna. Brėžiniuose grafo viršūnės dažnai vaizduojamos mažais apskritimais, o briaunos – linijomis, jungiančiomis šiuos apskritimus.

Grafas, turintis n viršūnių yra „skorpionas“, jei yra viena viršūnė (geluonis), sujungta viena briauna su kita viršūne (uodega). Uodega dar viena briauna turi būti sujungta su trečia viršūne (liemeniu). Viršūnė-liemuo jungiama su likusiomis viršūnėmis (kojomis) atskiromis briaunomis. Kai kurios viršūnės-kojos gali būti sujungtos tarpusavyje.

Duomenys surašyti tekstiniame faile 'U3.txt'. Pirmoje failo eilutėje yra parašytas sveikasis skaičius n ($5 \le n \le 50$). n nurodo grafo viršūnių skaičių. Toliau eilutėmis, kurių kiekvienoje yra n simbolių, užrašyta grafo matrica V(n,n). V[i,j]='-', jei tarp i-osios ir j-osios viršūnių nėra briaunos ir V[i,j]='+', jei tarp i-osios ir j-osios viršūnių yra briauna. V[i,i]='*'.

Rezultatai. Į ekraną išvesti pranešimą, ar įvestą matricą atitinkantis grafas yra „skorpionas“, ar ne. Jei taip, nurodyti, kuri viršūnė yra „geluonis“, kuri „uodega“, kuri „liemuo“, kurios viršūnės yra „kojos“.

U3.txt	Rezultatų ekrane pavyzdys
5 *+-+- +*--- --*+- +-+*+ ---+*	Grafas yra ”skorpionas” Geluonis: 2 virsune Uodega: 1 virsune Liemuo: 4 virsune 1 koja: 3 virsune 2 koja: 5 virsune

LD_9. Kurjeris.

Studentas įsidarbino kurjeriu firmoje, turinčioje n punktų, į kuriuos jis laiku privalo pristatyti gaminius. Kurjerio algos dydis yra pastovus ir nepriklauso nuo kelionės trukmės. Norėdamas įvertinti bendrą kelionių kainą, studentas apskaičiavo kelionės kainą tarp bet kurių dviejų punktų. Užduotis – surasti tokį kelionės maršrutą, kuris praeitų tik po vieną kartą pro kiekvieną punktą ir kurio bendra punktų apvažiavimo kaina būtų mažiausia, t.y. kad studentui daugiau liktų pelno. Studento kelionės pradžia visą laiką yra pirmasis punktas. Ten jis ir turi grįžti.

Duomenys surašyti tekstiniame faile `'U3.txt'`. Pirmoje failo eilutėje parašytas sveikasis skaičius `n` (`5 ≤ n ≤ 50`), nurodantis kvadratinės matricos dydį. Toliau eilutėmis užrašyta matrica `K(n,n)`, kurioje išvardinta kelionių kaina tarp atskirų punktų, kur `K[i,j]=K[j,i]` ir reiškia kelionės kaštus tarp punktų `i` ir `j`. Rezultatus išvesti į ekraną, kuriame būtų išvardinti punktai jų aplankymo eilės tvarka ir kelionės kaina.

U3.txt	Rezultatų pavyzdys
5 0 1 3 4 2 1 0 4 2 6 3 4 0 7 1 4 2 7 0 7 2 6 1 7 0	1, 5, 3, 2, 4, 1 = 13

LD_10.Kurmiai.

Pavasarį sode apsigyveno kurmiai. Kiekvienas kurmis išsirausė sau atskirą urvą. Suskaičiuokite, kiek kurmių apsigyveno sode ir koks yra kiekvieno kurmio išrausto urvo dydis.

Duomenys. Faile `U3.txt` yra pateikta sodo plokštuminė kurmių urvų schema – atvaizduota dvimačiu simbolių masyvu. Pirmoje failo eilutėje yra užrašytas schemos dydis: eilučių skaičius `n` (`5 ≤ n ≤ 500`) ir stulpelių skaičius `m` (`5≤ m ≤ 500`). Tolesnėse `n` eilučių yra užrašyta po `m` simbolių: `'z'` (žemė) arba `'u'` (urvas). Vienas simbolis atitinka `5` cm^2 plotą. Du urvo simboliai (`'u'`) priklauso tam pačiam urvui, jeigu jie yra greta toje pačioje eilutėje arba greta tame pačiame stulpelyje.

Rezultatai. Ekrane atskirose eilutėse spausdinkite sode apsigyvenusių kurmių skaičių ir kurmių urvų dydžius (cm^2) surikiuotus mažėjimo tvarka.

U3.txt	**Ekranas**	**Paaiškinimai**
6 15 zzzzzzzzzuzuzzz uuzuuzuuzuuuzzz zuzuzzuzuuzuzuz zuzuzzuzzuzuuuz zuuuuuuuzuzzzzz zzzzzuuuzzzzzzz	2 110 70	2 kurmiai 22 x 5 cm^2 = 110 14 x 5 cm^2= 70

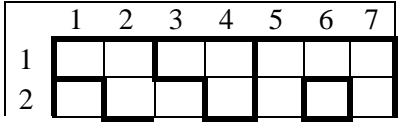

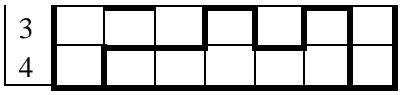

LD_11.Pilis.

Pilis yra suskirstyta į MxN (M≤50, N≤50) kvadratinių celių. Kiekviena celė gali turėti nuo 0 iki 4 sienų. Reikia surasti, kiek pilyje yra kambarių. Kambarys – tai erdvė, sudaryta iš vienos ar daugiau celių ir apribota iš visų keturių pusių sienomis.

Duomenys. Pilies planas yra tekstiniame faile ‘*U3.txt*’. Pirmasis skaičius – tai celių skaičius šiaurės-pietų kryptimi, antrasis skaičius – celių skaičius vakarų-rytų kryptimi, tolesnėse eilutėse kiekvienai celei pažymėti yra skirtas skaičius p (0≤p≤15). Šį skaičių sudaro tokių skaičių suma: 1 (jei celė turi vakarinę sieną), 2 (šiaurinę sieną), 4 (rytinę sieną), 8 (pietinę sieną). Vidinė siena priklauso abiem celėms. Piešinyje yra pilies planas pagal duomenų failo duomenis:

Rezultatai. Ekrane spausdinkite pradinius duomenis ir kambarių kiekį.

U3.txt	Rezultatas
4 7 11 6 11 6 3 10 6 7 9 6 13 5 15 5 1 10 12 7 13 7 5 13 11 10 8 10 12 13	11 6 11 6 3 10 6 7 9 6 13 5 15 5 1 10 12 7 13 7 5 13 11 10 8 10 12 13 Kambarių kiekis 5

LD_12.Žaidimas „Sudoku 6×6“.

Duota dalinai užpildyta lentelė su skaičiais nuo 1 iki 6. Lentelėje gali būti `n (1 ≤ n ≤ 9)` neužpildytų (tuščių) langelių. Žaidimo tikslas – pilnai užpildyti lentelę taip, kad bet kurioje eilutėje, stulpelyje ir bet kuriame stačiakampyje, įrėmintame dviguba linija, skaičiai nuo 1 iki 6 nesikartotų. Parašykite programą, kuri surastų trūkstamus lentelės skaičius.

Duomenys. Faile `U3.txt` yra surašyti žaidimo lentelės skaičiai – 6 eilutės. Kiekvienoje eilutėje po 6 skaičius. Tose vietose, kur lentelės langelis yra tuščias, faile yra užrašyta 0 (nulis).

Rezultatai. Ekrane spausdinkite pilnai užpildytos lentelės skaičius. Jeigu egzistuoja keli teisingi lentelės užpildymo variantai spausdinkite tik vieną variantą (Pastaba: visuomet bus bent vienas lentelės užpildymo variantas).

U3.txt	Ekranas	Duomenų pavyzdžio iliustracija
0 0 2 4 5 3 4 3 5 0 1 2 5 2 6 1 3 0 3 0 1 2 6 5 1 5 0 3 0 6 2 6 0 5 4 1	6 1 2 4 5 3 4 3 5 6 1 2 5 2 6 1 3 4 3 4 1 2 6 5 1 5 4 3 2 6 2 6 3 5 4 1	

		2	4	5	3
4	3	5		1	2
5	2	6	1	3	
3		1	2	6	5
1	5		3		6
2	6		5	4	1

LD_13.Sniego valymas.

Sniegas užklojo miesto gatves. Jas reikia valyti. Mieste yra N mazgų ir M vienos krypties kelių. Kiekvienas kelias jungia du skirtingus mazgus x_i ir y_i, kryptis yra iš x_i į y_i. Ant i-tojo kelio yra w_i tonų sniego. Kiekvieną dieną valymo mašina startuoja iš mazgo A, važiuoja iki mazgo B pagal kelių kryptis ir sustoja. Bet kurį mazgą (A ir B taip pat) galima pravažiuoti per dieną daug kartų. Vienu pravažiavimu nuvaloma viena tono sniego. Ten, kur sniego nėra, mašina važiuoti negali. Kai kurie keliai turi istorinę vertę, todėl juos nuvalyti būtina. Be to, iš mazgo A galima pasiekti bet kurį istorinės vertės kelią, važiuojant tik istorinės vertės keliais. Parašykite programą, kuri nurodytų, kokia tvarka reiktų valyti kelius, kad valymas vyktų kuo daugiau dienų ir būtų nuvalyti visi istorinės vertės keliai.

Duomenys. Tekstinio failo '*U3.txt*' pirmoje eilutėje nurodytas N ($2 \le N \le 100$) – mazgų kiekis, M ($0 \le M \le 1000$) – kelių kiekis, mazgai A ir B ($1 \le A, B \le N$; $A \ne B$). Tolesnėse M eilučių įvardinti vienos krypties keliai 4 sveikaisiais skaičius x_i (pradžios mazgas), y_i (pabaigos mazgas), w_i (sniego tonos), t_i (1 – istorinis kelias, 0 – ne) ($1 \le x_i, y_i \le N$, $x_i \ne y_i$, $0 \le w_i \le 100$, $0 \le t_i \le 1$).

Rezultatai. Į ekraną pirmoje eilutėje išveskite maksimalų dienų skaičių, o tolesnėse eilutėse – kiekvienos dienos kelius, išvardijant pravažiuojamus mazgus pagal kelio kryptį.

U3.txt	Ekranas
4 7 1 4 1 2 3 1 2 1 100 0 2 4 1 0 1 3 1 0 3 4 4 0 2 3 2 1 1 4 2 0	6 1 3 4 1 4 1 4 1 2 4 1 2 3 4 1 2 3 4
3 3 1 2 1 3 2 0	3 1 3 2

3 2 3 0 1 2 1 0	1 3 2 1 2

LD_14.Salos.

Robotas iš didelio aukščio nufotografavo stačiakampį Žemės paviršiaus plotą. Gautas vaizdas buvo sudalintas kvadratiniais langeliais n × m (1 ≤ n, m ≤ 100). Langelis tamsus, jeigu jis atitinka sausumos dalelę ir šviesus, jeigu atitinka vandens plotelį.

Parašykite programą, kuri suskaičiuotų, kiek yra salų ir kokio dydžio didžiausia sala. Sala – tai gretimų tamsių langelių visuma, iš visų pusių apribota šviesiais. Sala taip pat laikoma tamsių langelių visuma, esanti ant nufotografuoto ploto ribos (ne iš visų pusių supa vanduo).
Programa turi analizuoti k (1 ≤ k ≤ 10) tokių žemės plotų nuotraukų.

Duomenys surašyti tekstiniame faile **U3.txt**, kur pirmoje eilutėje yra k. Toliau – kiekvieno stačiakampio duomenys: pirmoje stačiakampio aprašo eilutėje yra n ir m reikšmės, o kitose eilutėse – stačiakampio langelių reikšmės eilutėmis. Tamsų langelį atitinka simbolis ‘**1**’, o šviesų ‘**0**‘.

Fotografijos pavyzdys	U3.txt	Ekrane
Fotografija 10 x 7 prieš ją koduojant skaitmenimis (faile trečia koduotė) 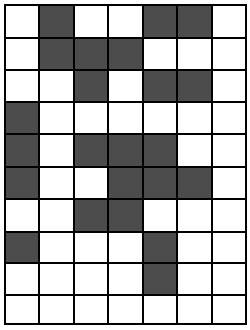	3 2 6 110100 000000 9 4 1000 1000 0110 1100 1100 0000 1010 1000 0000 10 7 0100110 0111000 0010110 1000000 1011100 1001110 0011000 1000100 0000100 0000000	2 2 3 8 4 10

Rezultatai. Ekrane spausdinti kiekvienoje eilutėje po du skaičius: kiekvieno paviršiaus ploto salų skaičių ir didžiausios salos langelių skaičių.

LD_15.Moduliai.

Studentas studijuoja informatiką universitete. Visi informatikos moduliai yra pasirenkami. Visus modulius reikia išklausyti. Kai kuriuos modulius galima rinktis tik tuomet, kai išklausyti jau tam tikri moduliai. Studentui reikia susidaryti nuosavą studijų programą, kurioje moduliai būtų išdėstyti į sąrašą, kuriame toliau stovintys moduliai būtų priklausomi tik nuo anksčiau stovinčių modulių. Parašykite programą, kuri sudarytų visus galimus modulių priklausomybės sąrašus.

Duomenys. Duomenų faile `U2.txt` yra informacija apie modulius. Pirmoje failo eilutėje nurodytas modulių kiekis N (1 ≤ N ≤ 50). Tolesnėse eilutėse informacija apie modulius: modulio kodas (4 simboliai), modulio pavadinimas (30 simbolių), kiekis modulių, nuo kurių priklauso šio modulio studijos, priklausomų modulių kodai. Eilutėje vienus duomenis nuo kitų skiria vienas tarpas

Rezultatai. Spausdinkite modulių priklausomybės sąrašus, kuriuose nurodysite modulio kodą ir modulio pavadinimą.

U2.txt	Vieno sąrašo rezultatai
9 IF01 Programavimo įvadas 0 IF02 Diskrečioji matematika 1 IF01 IF03 Duomenų struktūros 2 IF01 IF02 IF04 Skaitmeninė logika 0 IF05 Matematinė logika 1 IF04 IF06 Operacijų optimizavimas 1 IF05 IF07 Algoritmų analizė 2 IF03 IF06 IF08 Programavimo kalbų teorija 1 IF03 IF09 Operacinės sistemos 2 IF07 IF08	IF01 Programavimo įvadas IF04 Skaitmeninė logika IF02 Diskrečioji matematika IF03 Duomenų struktūros IF08 Programavimo kalbų teorija IF05 Matematinė logika IF06 Operacijų optimizavimas IF07 Algoritmų analizė IF09 Operacinės sistemos

LD_16.Pažintis.

Įvairių miesto mokyklų geriausi moksleiviai važiuoja į ekskursiją. Nors moksleiviai yra iš skirtingų mokyklų, tačiau yra tokių, kurie pažįsta vieni kitus. Moksleiviai nori užmegzti naujas pažintis, tačiau su nepažįstamu moksleiviu galima susipažinti tik tuomet, jeigu yra pažįstamų moksleivių grandinėlė (pirmas pažįsta antrą, antras pažįsta trečią, trečias pažįsta ketvirtą, tuomet pirmas gali susipažinti su ketvirtu), kuri veda iki nepažįstamo moksleivio. Pirmame tekstiniame faile ‘U31DUOM.TXT’ apie moksleivius pateikta tokia informacija: moksleivio vardas, jo pažįstamų moksleivių kiekis, pažįstamų moksleivių vardai. Kiekvienam

moksleiviui tekstiniame faile yra skirta po vieną eilutę. Antrame tekstiniame faile ‘U32DUOM.TXT’ vienoje eilutėje nurodyti dviejų moksleivių vardai. Tokių eilučių gali būti keletas. Abiejuose failuose moksleivių duomenys skiriami bent vienu tarpu.
Nustatykite kiekvienai moksleivių porai iš antrojo failo ar jie jau yra pažįstami, ar jie gali susipažinti (jeigu gali, reikia nurodyti visus bendrus pažįstamus moksleivius), ar jie negali susipažinti (bendro pažįstamo moksleivio neturi). Rezultatų faile ‘U3REZ.TXT’ reikia spausdinti poros vardus, šalia nurodant atsakymą, kaip žemiau pateiktame pavyzdyje.

Pirmasis duomenų failas ‘U31DUOM.TXT’:

```
Rūta     1 Arnoldas
Agnė     3 Nerijus Neda Antanas
Nerijus  1 Agnė
Antanas  2 Agnė Marius
Marius   2 Antanas  Neda
Neda     3 Marius Rūta Agnė
Arnoldas 1 Rūta
```

Antrasis duomenų failas ‘U32DUOM.TXT’:

```
Rūta       Nerijus
Agnė       Antanas
Neda       Nerijus
```

Rezultatų failas ‘U3REZ.TXT’:

```
Rūta       Nerijus    negali susipažinti
Agnė       Antanas    jau pažįstami
Neda       Nerijus    bendri pažįstami: Agnė
```

LD_17.Mozaika.
Turime daug vienodo dydžio kubelių, kurių kiekvienas šonas nudažytas kokia nors spalva: r (raudona), z (žalia), g (geltona). Kubeliai paberiami ant stalo ir sustumdomi taip, kad gulėtų vienu sluoksniu ir sudarytų stačiakampį NxM. Padaryti kubelių generatorių, kuris nuspalvotų kubelius ir juos sudėtų ant stalo NxM stačiakampiame plote. Čia N – eilučių skaičius, o M – stulpelių skaičius. Kubelių iš viso turi būti NxM. Čia $1 \le N \le 20$ ir $1 \le M \le 30$. N ir M įvedami klaviatūra.
Surasti didžiausią vienos spalvos plotą, kuriam priklauso visi kaimyniniai kubeliai, susieti ta pačia spalva viršuje ir apačioje. Kubelio kaimynu laikomas tas kubelis, kuris su juo liečiasi bent vienu tašku. Viršutinis spalvotas plotas ir apatinis spalvotas plotas laikomi vienu plotu, jeigu turi bent vieną kubelį, kurio viršus ir apačia tos pačios nagrinėjamos spalvos.
Ekrane vieną šalia kitos parodyti viršutinę ir apatinę stačiakampio puses. Surasto didžiausio vienos spalvos ploto langelius pažymėti žvaigždute *. Apačioje parašyti, iš kiek langelių sudarytas tas plotas: atskirai viršuje ir apačioje. Parašyti bent vieno kubelio, jungiančio tuos plotus (ta pati spalva viršuje ir apačioje) koordinates: eilutės numerį ir stulpelio numerį.

- Sugeneruoto lauko ir rezultato pavyzdys, kai N = 6 ir M = 10.

	1	2	3	4	5	6	7	8	9	10
1								*	*	*
2								*	*	*
3							*	*		
4		*					*	*		
5		*	*							
6		*	*	*	*	*	*	*		

	1	2	3	4	5	6	7	8	9	10
1						*				
2						*				
3	*	*	*	*	*	*	*	*	*	*
4			*			*	*			*
5			*							*
6							*			*

- Didžiausią plotą sudaro viršuje 20 ir apačioje 20 langelių. Langelis: 5 eil., 3 st.

LD_18.Miestas.
Esame mieste, kurio gatvės sudaro kvadratinį tinklelį. Mieste yra tam tikras skaičius gėlių parduotuvių. Visos parduotuvės išdėstytos gatvių kampuose. Viename iš gatvės kampų stovi vyras ir galvoja, ar nepadovanoti žmonai gėlių. Bet vyras yra alkanas ir vedęs jau daugelį metų, todėl gėles pirks tik tuo atveju, jei iki artimiausios parduotuvės reikės eiti ne daugiau kaip 5 kvartalus. Tačiau mieste vyksta gatvių remonto darbai, ir

kai kurie kvartalai nepraeinami. Kad nevaikščioti veltui, vyras skambina į miesto savivaldybės informacijos tarnybą ir klausia, ar toli nuo esamo taško yra gėlių parduotuvė. Jei netoli, tai kaip ją pasiekti. Parašykite programą, kuria galėtų naudotis savivaldybės informacijos tarnybos darbuotojas.
Duomenys tekstiniame faile "Duom3.txt" išdėstyti tokia tvarka:
pirmoji eilutė – matricos dydis (vienas skaičius <= 50), vyro koordinatės (du skaičiai), antroji ir tolimesnės eilutės - pati miesto matrica. Matricoje duomenys yra simboliai. Kvartalus skiria gatvės, kurios pažymėtos taškais. Vieną kvartalo kraštinę žymi 3 simboliai: pirmas gatvės kampas (G – yra gėlių parduotuvė, 0 – nėra gėlių parduotuvės), kliūtis (0 – nėra, 1 – yra), antras gatvės kampas (G – yra gėlių parduotuvė, 0 – nėra gėlių parduotuvės). Rezultatas turėtų būti atsakymas, ar yra tokia parduotuvė, iki kurios ne daugiau kaip 5 kvartalai. Jei yra tokia parduotuvė, tai reikia pažymėti bent vieną kelią iki jos. Rezultatą parodykite ekrane.
Pastabos. Praėjimas viena kvartalo kraštine laikomas kvartalo įveikimu. Negalima vaikščioti kiemais, nes ten gali būti plėšikų. Sankryžas galima kirsti tik stačiu kampu.
Pavyzdys:

"Duom3.txt"	Rezultatai
11 11 9 G00.000.000 010.010.010 G00.010.010 ..... G00.010.010 010.010.010 G00.010.010 ..... 000.000.000 010.010.010 000.000.000	Parduotuvė yra už 3 kvartalų. G00.000.000 010.010.010 G00.010.010 ..... G00.010.010 010.010.010 K00.010.010 K..... KKKKKKKKK00 010.010.K10 000.000.K00

LD_19. Dėmė.
Turime popieriaus lapą langeliais. Langelių eilutės ir stulpeliai sunumeruoti, pradedant vienetu. Numeracijos pradžia yra kairysis viršutinis langelis. Vaikas padažė teptuką dažuose ir krestelėjo virš lapo. Suskaičiuokite, kiek dėmių lape ir iš kiek langelių sudaryta didžiausia dėmė. Langeliai arba tušti, arba dažyti. Pusiau dažytų nėra. Tai pačiai dėmei priklauso visi dažyti langeliai, kurių bent viena koordinatė skiriasi vienetu nuo gretimo dažyto langelio. Reikia parašyti dėmių generatorių, kuris NxM lape nudažytų atsitiktinai trečdalį langelių, kai 1 N 20 ir 1 M 70. Čia N – eilučių skaičius, o M –stulpelių skaičius. N ir M reikšmės įvedamos klaviatūra. Ekrane parodykite dėmėmis išmargintą lapą. Tuščius langelius žymėkite tašku, dažytus langelius žymėkite žvaigždute * arba spalva. Apačioje parašykite, kiek yra dėmių, kiek langelių sudaro didžiausią dėmę ir didžiausios dėmės vieno bet kurio langelio koordinates: eilutės numerį ir stulpelio numerį.
Sugeneruoto lauko ir rezultatų pavyzdys, kai N 10 ir M 15.

```
     1   2   3   4   5   6   7   8   9   10  11  12  13  14  15
1    *   *   *   .   .   .   *   *   *   .   .   .   .   .   .
2    *   *   *   .   .   *   .   .   *   .   .   .   .   .   *
3    *   .   .   .   *   .   .   .   *   .   .   .   .   *   .
4    *   *   .   .   *   .   .   .   *   .   .   .   *   .   .
5    .   .   .   .   .   .   .   .   *   .   .   *   .   .   *
6    .   *   *   .   .   .   .   .   *   .   .   .   .   .   *
7    .   *   *   .   .   .   .   .   *   .   .   .   .   .   *
8    .   .   .   .   *   .   .   .   *   .   .   .   .   *   .
9    *   *   *   *   .   .   .   .   *   .   .   .   .   *   .
10   .   .   .   .   .   *   *   *   *   *   *   *   .   *   *
Dėmių skaičius: 6. Didžiausia dėmė: 21. Eilutė: 3. Stulpelis: 5.
```

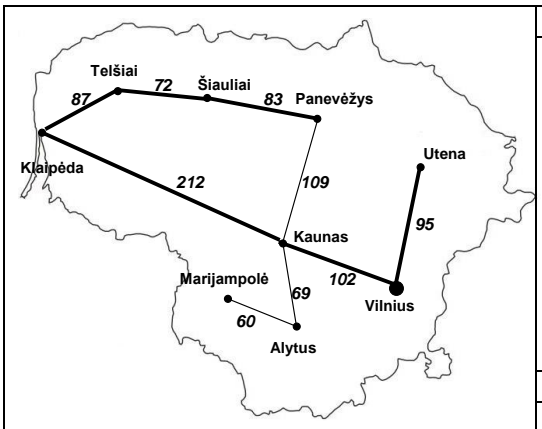

LD_20. Maršrutai.
Turizmo agentūra organizuoja kelionę po Lietuvą. Reikia parašyti programą, kuri pasiūlytų ilgiausios kelionės maršrutą iš nurodyto miesto. Tekstiniame faile 'U3.txt' surašyti duomenys apie kelius tarp miestų. Pirmoje failo eilutėje yra kelių skaičius n ($1 \le n \le 100$), antroje eilutėje miesto pavadinimas, iš kur prasideda kelionė. Sekančiose n failo eilučių surašyta: pirmojo miesto pavadinimas, antrojo miesto pavadinimas, kelio tarp pirmojo ir antrojo miesto ilgis kilometrais. Miesto pavadinimas ne ilgesnis kaip 15 simbolių.

Išvykus iš vieno miesto galima nukeliauti į bet kurį kitą miestą. Tarp miestų gali būti daugiau kaip vienas kelionės maršrutas. Kelionės metu tas pats miestas gali būti aplankytas tik vieną kartą. Maršrutas nebūtinai turi apimti visus duotus miestus. Atspausdinkite ekrane ilgiausios kelionės maršrutą ir jo ilgį kaip parodyta pavyzdyje.

U3.txt

```
9
Utena
Vilnius         Kaunas          102
Panevėžys       Šiauliai        83
Utena           Vilnius         95
Klaipėda        Kaunas          212
Marijampolė     Alytus          60
Telšiai         Šiauliai        72
Kaunas          Alytus          69
Klaipėda        Telšiai         87
Kaunas          Panevėžys       109
```

Rezultatų pavyzdys

```
Utena – Vilnius – Kaunas – Klaipėda – Telšiai
– Šiauliai - Panevėžys (651 km)
```

LD_21. Tvarkaraštis.

Mokslo metų pradžioje mokykloje sudaromas pamokų tvarkaraštis. Kūno kultūros pamokos į tvarkaraštį įtraukiamos vėliausiai, nes jos vyksta dviem klasėms vienu metu. Įtraukti kūno kultūros pamoką į tvarkaraštį nelengva, nes du kūno kultūros mokytojai tuo metu turi būti laisvi. Raskite, kada dviem klasėms gali vykti dvi kūno kultūros pamokos.

Pradiniai duomenys pateikiami trijuose tekstiniuose failuose:

- Faile `Klasės.txt` surašyti dviejų klasių tvarkaraščiai: klasė, diena, kelinta pamoka, dalykas. Jei kai kurios pamokos vykti negali, tuomet dalykas žymimas `x` simboliu.
- Faile `Mokytojai.txt` surašytas kūno kultūros mokytojų užimtumas: diena, kelinta pamoka, užimtumas (jei mokytojas turi pamoką, rašomas `1`, jei ne – `0`, jei mokytojas negali dirbti nurodytu laiku – `x`).

Rezultatus spausdinkite rezultatų faile `Tvarkaraštis.txt` ir parodykite ekrane tokiu pavidalu: klasė, diena, kelinta pamoka, dalykas. Pabaigoje spausdinkite kūno kultūros mokytojų tvarkaraštį.

Pasiūlykite ir realizuokite sudėtingesnes tvarkaraščio sudarymo taisykles (pvz., kad būtų galima keisti pamokas vietomis, papildžius pradinių duomenų failą `Mokytojai.txt` kitų dalykų mokytojų užimtumo duomenimis).

LD_22. Kelias tarp vietovių.

Gūdučių universiteto informatikos fakulteto I kurso studentai nutarė dalyvauti orientavimosi dviračiais varžybose. Jie sudarė komandą ir atvyko į vietovę Preivai, kur bus duotas startas. Buvo pranešta, kad finišas Balkuose. Kaip ir kitų komandų atstovai, jie gavo vietovės žemėlapį, kuriame pažymėti visi keliai ir surašyti kelių ilgiai. Padėkite studentams surasti trumpiausią kelią tarp nurodytų vietovių, jei žinoma, kad kelias tarp starto ir finišo vietovių gali būti tiesioginis (be tarpinių vietovių) arba tarpe jų gali būti ne daugiau kaip 5 tarpinės vietovės.

U3.txt

```
5 8
Preivai
Saukai
Salai
Rekai
Balkai

Preivai   Balkai

Preivai   Saukai    2
Preivai   Salai     8
Preivai   Balkai    10
Saukai    Balkai    7
Saukai    Rekai     2
Salai     Rekai     4
Salai     Balkai    6
```

Rezultatai

```
Minimalus atstumas tarp vietovių
Preivai ir Balkai  6 km
Trasa eina per vietoves:
Preivai
Saukai
Rekai
Balkai
```

Rekai Balkai 2	

Duomenys. Tekstinio failo ‘U3.txt’ pirmoje eilutėje nurodytas vietovių skaičius N (2≤N≤10) ir visų kelių kiekis M (1≤M≤50). Tolimesnėse N eilutėse surašytos visos galimos vietovės po vieną eilutėje. Po to eilutėje surašytos starto ir finišo vietovių pavadinimai. Šiai eilutei iš viršaus ir apačios palikta po vieną tuščią eilutę. Po antros tuščios eilutės M eilutėse surašyti visi keliai po vieną eilutėje. Tokios eilutės struktūra: pradinė vietovė, galinė vietovė, atstumas tarp jų. Vietovės pavadinimas – iki 10 simbolių.

Rezultatai. Rezultatus išveskite į ekraną, kuriame nurodykite trumpiausio kelio ilgį ir paeiliui išvardinkite visas vietoves, per kurias eis trasa.

LD_23.Parlamentas.

Naujosios Demokratijos saloje kiekvienas gyventojas įkūrė po partiją, kurios vadovu pats ir tapo. Kiekvienas salos gyventojas gali būti bet kurios kitos partijos nariu. Visų nustebimui net ir pačioje mažiausioje partijoje buvo ne mažiau 2 žmonių. Tačiau finansiniai sunkumai neleido įgyvendinti Konstitucijos projekto, pagal kurį į parlamentą turėjo būti išrinkti visų partijų vadovai. Pasitarę, salos gyventojai nusprendė, kad bus gerai, jei parlamente bus nors po vieną kiekvienos partijos atstovą. Nustatyti minimalaus dydžio parlamentą, kuriame bus atstovaujamos visos partijos.

Duomenys. Tekstinio failo ‘*U3.txt*’ pirmoje eilutėje nurodytas partijų skaičius N (2≤N≤30), tolimesnėse eilutėse – pirmasis skaičius nurodo partijos narių kiekį, toliau skaičiais nurodomi partijos nariai (partija ir jos vadovas turi tą patį numerį).

Rezultatai. Į ekraną išveskite pradinius duomenis, kur parlamentarų numeriai būtų surikiuoti didėjimo tvarka. Suskaičiuotus rezultatus išveskite taip pat į ekraną, kur išvardinsite parlamento narius numerių didėjimo tvarka.

U3.txt	**Ekranas**
4 4 1 2 3 4 2 2 3 4 3 1 4 2 2 4 2	Pradiniai surikiuoti duomenys: 1 2 3 4 2 3 1 2 3 4 2 4 Parlamentą sudaro: 2

LD_24.Susitikimas.

Grupė draugų nusprendė susitikti mieste, o po to kartu eiti valgyti picos. Bet tuomet jie susiginčijo, kur geriausia susitikti, ir kurioje picerijoje valgyti. Galiausiai draugai nusprendė, jog patogiausia išsirinkti tokią susitikimo vietą ir piceriją, kad jų nueitų kelių iki susitikimo vietos, po to iki picerijos ir atgal į pradinius taškus suma būtų mažiausia. Parašykite programą, kuri rastų patogiausią susitikimo vietą ir piceriją.

Duomenys. Pirmoje *„U3.txt“* eilutėje duoti du skaičiai *n* ir *m* — miesto žemėlapio aukštis ir plotis (2 ≤ *n*, *m* ≤ 10). Toliau pateiktas miesto žemėlapis — *n* eilučių, kiekvienoje jų – *m* simbolių. Galimi šie simboliai:

. — langelis **pereinamas**.

X — langelis **nepereinamas** (pastatas, tvora...)

P — picerija. Langelis **nepereinamas**, į piceriją galima įeiti iš gretimo langelio ir išeiti į bet kurį gretimą langelį. Įeiti galima tik į tą piceriją, kurioje bus valgoma pica.

S — susitikimo vieta. Langelis **pereinamas**.

D — vieno iš draugų pradinė buvimo vieta. Langelis **pereinamas**.

Judėti galima tik aukštyn, žemyn, į kairę arba į dešinę (ne įstrižai).

Rezultatai. Ekrane atskirose eilutėse atspausdinkite pradines draugų koordinates (koordinačių pradžia – apatinis kairysis langelis, numeruojama nuo 1, pirmiausiai nurodoma x koordinatė, po to - y). Atskirose eilutėse atspausdinkite: „Susitikimo vieta“ ir susitikimo vietos koordinates; „Picerija“ ir picerijos koordinates; „Nueita“ ir draugų nueitų kelių sumą. Jei susitikimo vietos ar picerijos, kurias visi draugai galėtų pasiekti, nėra, atspausdinkite žodį „Neįmanoma“.

U3.txt	**Ekranas**
5 5 P.X.P ..XS. S.X.. ..X.D D.X..	1 1 5 2 Neįmanoma
5 5 D...P XX... D.S.P XX... D.S..	1 1 1 3 1 5 Susitikimo vieta 3 3 Picerija 5 3 Nueita 32