Unitatea de învățământ:

Atestat Informatică 2018 – Biletul nr: 1.

Baze de date

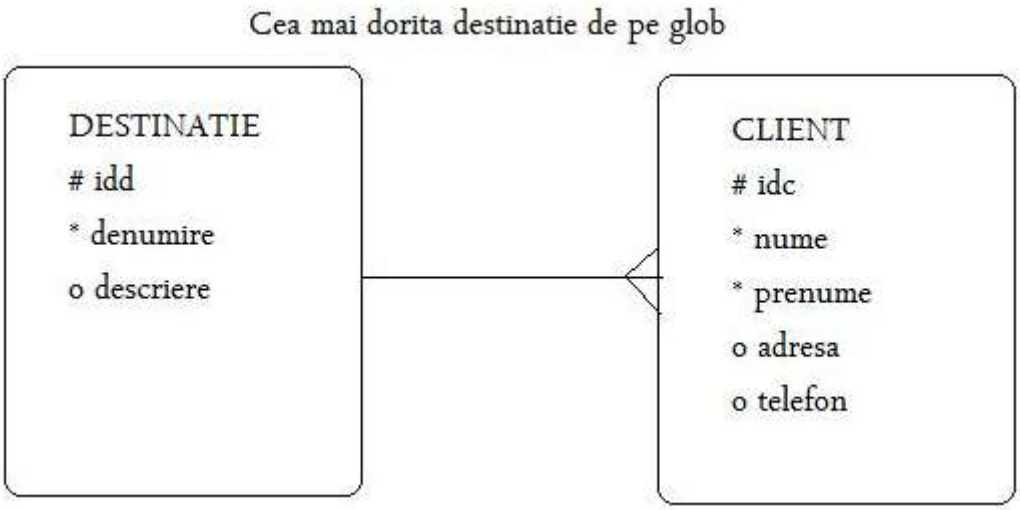

Se dă diagrama următoare şi se cere:

Pentru specializarea matematică–informatică:

1. Să se creeze tabelele corespunzătoare.
2. Să se creeze legătura.
3. Să se populeze tabelele (minim 3 destinaţii şi minim 5 clienţi).
4. Să se afişeze clienții cu prenumele Maria.

Pentru specializarea matematică–informatică intensiv informatică:

1. Să se creeze tabelele corespunzătoare.
2. Să se creeze legătura.
3. Să se populeze tabelele (minim 3 destinaţii şi minim 5 clienţi).
4. Să se afişeze clientii cu prenumele Maria.
5. Să se afişeze clientii cu destinatiile dorite
6. Să se afişeze pentru o destinație dată numărul de clienţi ce o preferă.

Programare

Fişierul *date.in* conţine pe prima linie o valoare naturală nenulă *n*, iar pe următoarele *n* linii, separate printr-un spaţiu, câte o pereche de numere naturale nenule reprezentând numărătorul, respectiv, numitorul unei fracţii ($2 \le n \le 10$). Să se determine suma acestor fracţii. Numărătorul şi numitorul fracţiei obţinute în forma ireductibilă (valori mai mici sau egale dacât 1000000000) vor fi scrise în fişierul *date.out* pe prima linie a acestuia separate printr-un spaţiu.

Ex.	*date.in*	*date.out*	Explicaţie
	4 7 6 1 3 1 4 2 5	43 20	$\frac{7}{6}+\frac{1}{3}+\frac{1}{4}+\frac{2}{5}=\frac{43}{20}$

Tehnologia Informației și a Comunicațiilor

Copiați fișierele **atestat.doc**, **atestat2018.xls** și **atestat.pptx** în directorul cu numele vostru, creat pe desktop.

A. – TEHNOREDACTARE Deschideți fișierul **atestat.doc,** efectuaţi modificările de mai jos şi salvaţi noul document cu numele **atestat1.doc**, păstrându-se şi documentul iniţial cu denumirea sa.

- Aliniaţi imaginea la centru;
- Stabiliţi formatul de pagină A4 şi marginile de 2 cm fiecare;
- Introduceţi la finalul documentului o reprezentare grafică de tip histogramă pentru mediile claselor a IX-a A, a IX-a B, a IX-a C şi a IX-a D la Limba română, Matematică şi Istorie.

B. – CALCUL TABELAR Deschideţi fişierul **atestat2018.xls**, fila **A** şi executaţi următoarele sarcini de lucru:

- Realizaţi o formatare condiţionată a datelor din coloana Preţ Euro astfel încât să se evidenţieze maximul dintre valorile din această coloană.
- Introduceţi o formulă în celula D5 pentru calcularea preţului în lei folosind adresarea absolută pentru celula C2. Copiaţi formula în celulele D6:D13.
- Calculaţi totalurile generale de pe rândul 14.

C. – PREZENTĂRI ELECTRONICE Deschideţi fişierul **atestat.pptx** din folderul de examen şi rezolvaţi următoarele cerinţe:

- Introduceţi numele vostru în caseta text pentru subtitlu din primul slide. Numele va fi scris cu font Arial, de dimensiune 35 pt;
- În slide-ul al doilea, stabiliţi marcatori de tip imagine pentru lista cu probele de examen;
- Inseraţi un hyperlink pe forma automată de pe ultimul slide, astfel încât la executarea unui click pe aceasta, să se deschidă primul slide.

Director,

Unitatea de învățământ:

Atestat Informatică 2018 – Biletul nr: 2.

Baze de date

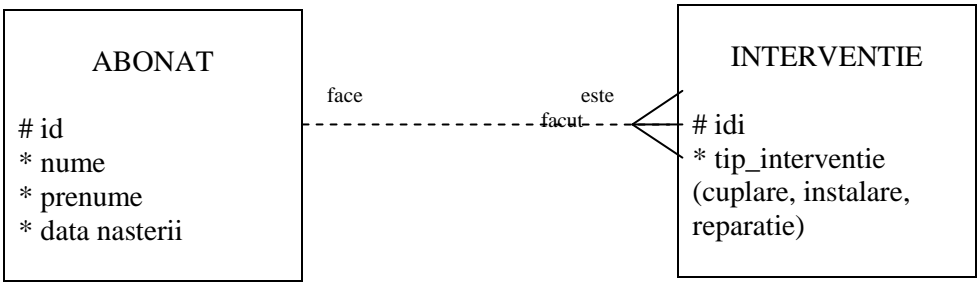

Se dă diagrama următoare şi se cere:

Pentru specializarea matematică–informatică:

1. Să se creeze tabelele corespunzătoare.
2. Să se creeze legătura.
3. Să se populeze tabelele (minim 3 abonați și minim 5 intervenții).
4. Să se afișeze abonații care își sărbătoresc ziua de naștere azi (ziua curentă).

Pentru specializarea matematică–informatică intensiv informatică:

1. Să se creeze tabelele corespunzătoare.
2. Să se creeze legătura.
3. Să se populeze tabelele (minim 3 abonați și minim 5 intervenții).
4. Să se afișeze abonații care își sărbătoresc ziua de naștere azi (ziua curentă).
5. Să se afișeze numărul de intervenții de fiecare tip.
6. Să se afișeze pentru un abonat al cărui nume se dă de la tastatură toate intervențiile făcute.

Programare

Fişierul *date.in* conţine pe unica sa linie un număr natural n ($n \leq 1000000000$). Să se determine „cifra de control” a acestui număr, efectuând suma cifrelor sale, apoi suma cifrelor acestei sume, etc., până se obţine o sumă formată dintr-o singură cifră. Rezultatul obţinut va fi scris în fişierul *date.out*.

Ex.	*date.in*	*date.out*	Explicaţie
	1971	9	1971→18→9

Tehnologia Informației și a Comunicațiilor

Copiați fișierele **atestat.doc**, **atestat2018.xls** și **atestat.pptx** în directorul cu numele vostru, creat pe desktop.

A. – TEHNOREDACTARE Deschideţi fişierul **atestat.doc,** efectuaţi modificările de mai jos şi salvaţi noul document cu numele **atestat1.doc**, păstrându-se şi documentul iniţial cu denumirea sa.

- Aliniaţi imaginea la dreapta;
- Stabiliţi pentru pagină orientarea portret şi marginile 2.5 cm fiecare;
- Introduceţi la finalul documentului o reprezentare grafică de tip sector de cerc pentru numărul de elevi corigenţi, numărul de elevi promovaţi cu medii între 5-6.99, numărul de elevi promovaţi cu medii între 7-8.99 şi numărul de elevi promovaţi cu medii între 9-10.

B. – CALCUL TABELAR Deschideţi fişierul **atestat2018.xls**, fila **B** şi executaţi următoarele sarcini de lucru:

- Folosind opţiunea Îngheţare panouri fixaţi pe ecran rândul doi.

- Introduceţi în celula G3 o funcţie care să afişeze textul „merit” dacă numărul din celula F3 este mai mare sau egal cu 9.00 sau textul studiu în caz contrar. Copiaţi formula în celulele G4:G12.
- Introduceţi în celula F14 o formulă care să calculeze media aritmetică a valorilor din domeniul F3:F12.

C. – PREZENTĂRI ELECTRONICE Deschideţi fişierul **atestat.pptx** din folderul de examen şi rezolvaţi următoarele cerinţe:

- Introduceţi textul „Atestat 2018” în forma automată de pe ultimul slide;
- Stabiliţi culoarea de fundal pentru toate diapozitivele: albastru în gradient;
- Pe ultimul slide, inseraţi un tabel cu 4 linii şi 2 coloane, pe care să îl completaţi ca şi în imagine, apoi formataţi textul astfel: antetul tabelului scris cu font Tahoma şi îngroşat, iar informaţia scrisă cu font Arial. Culoarea de fundal pentru tabel va fi verde, iar textul va avea culoare albastră.

Numele	**Vârsta**
Pop Ioan	37
Popescu Vasile	56
Ionescu Vlad	32

Director,

Unitatea de învățământ:

Atestat Informatică 2018 – Biletul nr: 3.

Baze de date

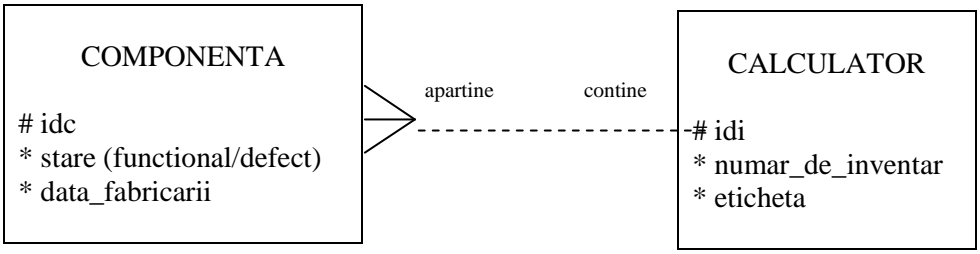

Se dă diagrama următoare şi se cere:

Pentru specializarea matematică–informatică:

1. Să se creeze tabelele corespunzătoare.
2. Să se creeze legătura.
3. Să se populeze tabelele (minim 3 calculatoare şi minim 5 componente).
4. Ştiind că termenul de garanție este de 2 ani, să se afișeze toate componentele ce au depășit acest termen.

Pentru specializarea matematică–informatică intensiv informatică:

1. Să se creeze tabelele corespunzătoare.
2. Să se creeze legătura.
3. Să se populeze tabelele (minim 3 calculatoare şi minim 5 componente).
4. Să se afișeze numărul de inventar al calculatoarelor ce au o etichetă citită de la tastatură, împreună cu toate componentele sale.
5. Ştiind că termenul de garanție este de 2 ani, să se afișeze toate componentele ce au depășit acest termen.
6. Să se afișeze calculatoarele ce au componentele defecte.

Programare

Fişierul *date.in* conţine pe unica sa linie, separate prin spaţii, trei numere naturale nenule, *a*, *b* şi *n*, $0 \le a < b \le 10000$, $0 < n \le 10000$. Să se determine primele *n* zecimale ale fracţiei *a/b*. Cifrele determinate vor fi scrise în fişierul *date.out* pe o singură linie.

Ex.	*date.in*	*date.out*	Explicaţie
	5 23 5	21739	$\frac{5}{23} = 0.21739...$

Tehnologia Informației și a Comunicațiilor

Copiați fișierele **atestat.doc**, **atestat2018.xls** și **atestat.pptx** în directorul cu numele vostru, creat pe desktop.

A. – TEHNOREDACTARE Deschideți fișierul **atestat.doc,** efectuaţi modificările de mai jos şi salvaţi noul document cu numele **atestat1.doc**, păstrându-se şi documentul iniţial cu denumirea sa.

- Copiaţi imaginea la sfârşitul documentului;
- Stabiliţi fontul celui de-al doilea paragraf din text Arial mărimea 14 şi aliniaţi-l la stânga;
- Introduceţi la finalul documentului o reprezentare grafică de tip histogramă pentru vânzările înregistrate de magazinele Albinuţa, Bobocelul, Căsuţa şi Diamantul la 4 produse alimentare.

B. – CALCUL TABELAR Deschideţi fişierul **atestat2018.xls**, fila **C** şi executaţi următoarele sarcini de lucru:

- Introduceţi celula E4 o formulă care să afişeze M (masculin) sau F (feminin) în funcţie de prima cifră a CNP-ului. Copiaţi formula în celulele E5:E13.
- Introduceţi în celulele D15 şi D16 formule care să afişeze, pe baza tabelului B3:E13, valorile solicitate.
- Sortaţi tabelul B3:E13 ascendent după coloana **Nume prenume**.

C. – PREZENTĂRI ELECTRONICE Deschideţi fişierul **atestat.pptx** din folderul de examen şi rezolvaţi următoarele cerinţe:

- Inhibaţi afişarea celui de-al doilea slide;
- Stabiliţi ca imagine de fundal pentru toate diapozitivele o imagine din memoria calculatorului la care susţineţi proba;
- Inseraţi un nou slide, pe care să introduceţi o diagramă de tip coloană, corespunzătoare tabelului de mai jos. Alegeţi pentru titlul diagramei textul „Persoane” şi coloraţi fundalul acesteia cu albastru în gradient.

Numele	**Vârsta**
Pop Ioan	37
Popescu Vasile	56
Ionescu Vlad	32

Director,

Unitatea de învățământ:

Atestat Informatică 2018 – Biletul nr: 4.

Baze de date

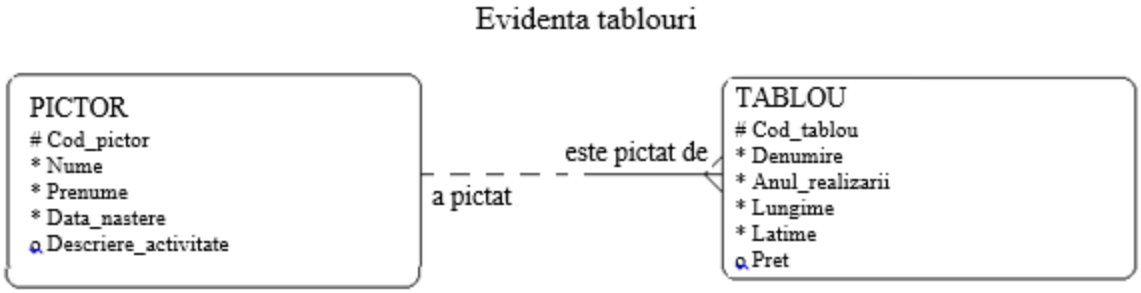

Se dă diagrama următoare şi se cere:

Pentru specializarea matematică–informatică:

1. Să se creeze tabelele corespunzătoare.
2. Să se creeze legătura.
3. Să se populeze tabelele (minim 3 pictori şi minim 5 tablouri).
4. Să se afişeze vârsta în ani împliniţi a celui mai tânăr pictor.

Pentru specializarea matematică–informatică intensiv informatică:

1. Să se creeze tabelele corespunzătoare.
2. Să se creeze legătura.
3. Să se populeze tabelele (minim 3 pictori şi minim 5 tablouri).
4. Să se afişeze toţi pictorii a căror aniversare este în luna curentă.
5. Să se afişeze numele şi prenumele celui mai tânăr pictor.
6. Să se afişeze datele despre tablouri şi pictorii lor grupate alfabetic după numele si prenumele pictorilor. Tablourile unui pictor se vor ordona descrescător după dimensiunea tabloului.

Programare

Să se determine toate numerele naturale prime de trei cifre care citite invers sunt tot numere prime. Rezultatele obţinute vor fi scrise în fişierul *date.out*, câte unul pe fiecare linie a fişierului.

Ex.	*date.out*	Explicaţie
	101	două astfel de numere sunt 101 şi 167
	…	
	167	
	…	

Tehnologia Informației și a Comunicațiilor

Copiați fișierele **atestat.doc**, **atestat2018.xls** și **atestat.pptx** în directorul cu numele vostru, creat pe desktop.

A. – TEHNOREDACTARE Deschideţi fişierul **atestat.doc,** efectuaţi modificările de mai jos şi salvaţi noul document cu numele **atestat1.doc**, păstrându-se şi documentul iniţial cu denumirea sa.

- Mutaţi imaginea la sfârşitul documentului;
- Stabiliţi culoarea roşie pentru ultimul paragraf din text şi aliniaţi-l la dreapta;
- Introduceţi la finalul documentului o reprezentare grafică de tip sector de cerc pentru vânzările înregistrate de un magazin la 5 produse electronice.

B. – CALCUL TABELAR Deschideţi fişierul **atestat2018.xls**, fila **D** şi executaţi următoarele sarcini de lucru:

- Aplicaţi o bordură îngroşată de culoare roşie în partea de jos a celulelor A5:L5.
- Introduceţi în celula D19 o formulă pentru calculul valorii medii a veniturilor din trimestrul I.
- Introduceţi în celulele D20 şi F20 formule care să afişeze cheltuielile totale (lunare) maxime respectiv luna în care s-au înregistrat acele cheltuieli.

C. – PREZENTĂRI ELECTRONICE Deschideţi fişierul **atestat.pptx** din folderul de examen şi rezolvaţi următoarele cerinţe:

- Aplicaţi un sunet de aplauze pe primul slide;
- Aplicaţi un efect de animaţie de ieşire pe forma automată de pe ultimul slide;
- Inseraţi un hyperlink pe titlul celui de-al doilea slide, astfel încât la executarea unui click pe aceasta, să se acceseze adresa https://www.google.ro/.

Director,

Unitatea de învățământ:

Atestat Informatică 2018 – Biletul nr: 5.

Baze de date

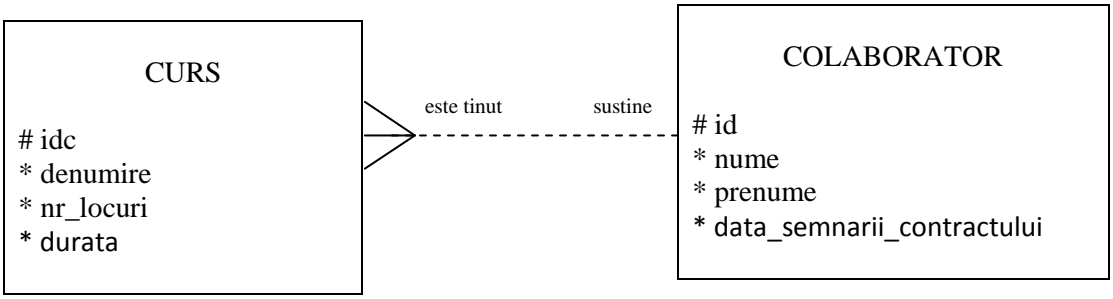

Se dă diagrama următoare şi se cere:

Pentru specializarea matematică–informatică:

1. Să se creeze tabelele corespunzătoare.
2. Să se creeze legătura.
3. Să se populeze tabelele (minim 3 colaboratori şi minim 5 cursuri).
4. Să se afişeze durata totală a tuturor cursurilor în zile de formare, ştiind că o zi de formare are 8 ore.

Pentru specializarea matematică–informatică intensiv informatică:

1. Să se creeze tabelele corespunzătoare.
2. Să se creeze legătura.
3. Să se populeze tabelele (minim 3 colaboratori şi minim 5 cursuri).
4. Să se afişeze durata totală a tuturor cursurilor în zile de formare, ştiind că o zi de formare are 8 ore.
5. Să se afişeze cel mai lung curs al fiecărui colaborator.
6. Să se afişeze toate cursurile cu mai mult de 5 locuri ale unui colaborator a cărui nume se citeşte de la tastatură.

Programare

Un număr natural *n* este deosebit dacă există un număr natural *m* cu proprietatea că adunând acest număr *m* cu suma cifrelor numărului *m* se obţine numărul *n*. Fişierul *date.in* conţine pe unica sa linie un număr natural *n* ($n \leq 1000000000$). Să se verifice dacă acest număr este deosebit. Rezultatul verificării va fi scris în fişierul *date.out* pe unica linie a acestui fişier sub forma unui mesaj corespunzător (DA sau NU după cum numărul are proprietatea respectivă sau nu).

Ex.	*date.in*	*date.out*	Explicaţie
	1235	DA	1235 poate fi scris ca 1225+10

date.in	*date.out*
20	NU

Tehnologia Informației și a Comunicațiilor

Copiați fișierele **atestat.doc**, **atestat2018.xls** și **atestat.pptx** în directorul cu numele vostru, creat pe desktop.

A. – TEHNOREDACTARE Deschideţi fişierul **atestat.doc,** efectuaţi modificările de mai jos şi salvaţi noul document cu numele **atestat1.doc**, păstrându-se şi documentul iniţial cu denumirea sa.

- Poziţionaţi imaginea în spatele textului;
- Stabiliţi fontul Comic Sans MS mărimea 12 pentru titlu şi aliniaţi-l la centru;
- Introduceţi la finalul documentului o reprezentare grafică de tip histogramă pentru numărul de goluri marcate de cele 5 echipe participante la campionatul de fotbal al şcolii.

B. – CALCUL TABELAR Deschideţi fişierul **atestat2018.xls**, fila **E** şi executaţi următoarele sarcini de lucru:

- Introduceţi în celula I7 o formulă care să afişeze **Da**, dacă persoana este restanţieră la plata cheltuielilor, respectiv, **Nu** în caz contrar.
- Sortaţi tabelul ascendent după coloana **Total de plată**.
- Completaţi celulele D18:F18, G20 şi H22 cu formule care să calculeze valorile solicitate.

C. – PREZENTĂRI ELECTRONICE Deschideţi fişierul **atestat.pptx** din folderul de examen şi rezolvaţi următoarele cerinţe:

- Realizaţi numerotarea automată a listei de pe al doilea slide;
- Schimbaţi culoarea de fundal a formei automate din ultimul slide;

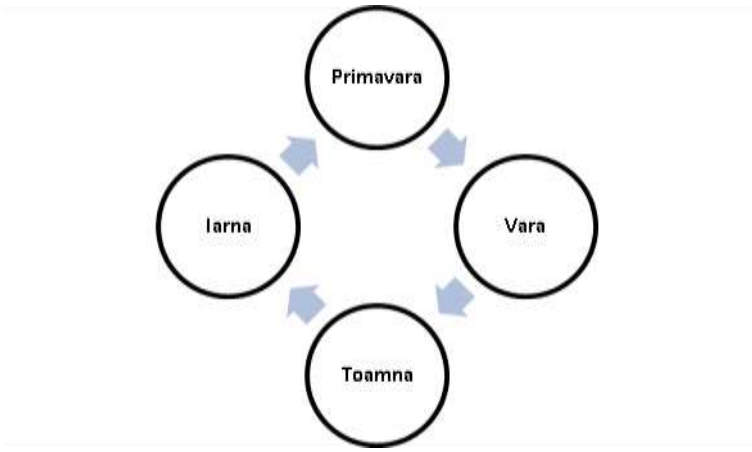

- Inseraţi un nou slide, în care să introduceţi organigrama de tip cliclic din imaginea de mai jos. Coloraţi cu portocaliu fundalul fiecărei componente şi textul cu negru.

Director,

Unitatea de învățământ:

Atestat Informatică 2018 – Biletul nr: 6.

Baze de date

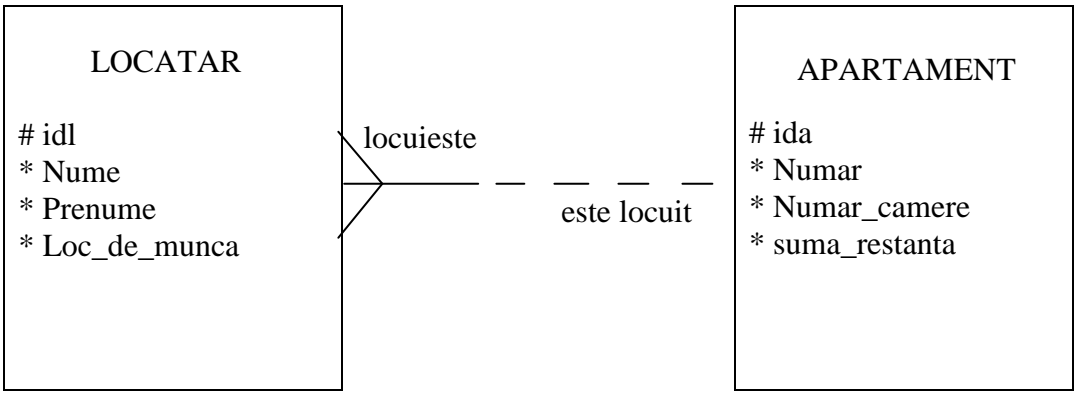

Se dă diagrama următoare şi se cere:

Pentru specializarea matematică–informatică:

1. Să se creeze tabelele corespunzătoare.
2. Să se creeze legătura.
3. Să se populeze tabelele (minim 3 apartamente şi minim 5 locatari).
4. Câți locatari au restanțe?

Pentru specializarea matematică–informatică intensiv informatică:

1. Să se creeze tabelele corespunzătoare.
2. Să se creeze legătura.
3. Să se populeze tabelele (minim 3 apartamente şi minim 5 locatari).
4. Câți locatari au restanțe?
5. Care este cea mai mare datorie și care sunt persoanele ce locuiesc în acest/aceste apartamente?
6. Să se afișeze locatarii şi numărul apartamentului lor, care lucrează în același loc de muncă cu cel citit de la tastatură.

Programare

Fişierul *date.in* conţine pe unica sa linie un număr natural nenul *n* reprezentând numărul de pagini ale unei cărţi ($20 \le n \le 10000$). Să se determine câte cifre au fost folosite la paginarea cărţii. Rezultatul obţinut va fi scris în fişierul *date.out*.

Ex.	*date.in*	*date.out*
	100	192
	date.in	*date.out*
	15	21

Tehnologia Informației și a Comunicațiilor

Copiați fișierele **atestat.doc**, **atestat2018.xls** și **atestat.pptx** în directorul cu numele vostru, creat pe desktop.

A. – TEHNOREDACTARE Deschideți fișierul **atestat.doc,** efectuaţi modificările de mai jos şi salvaţi noul document cu numele **atestat1.doc**, păstrându-se şi documentul iniţial cu denumirea sa.

- Încadraţi imaginea cu un chenar la alegere;

- Spaţiaţi rândurile din al doilea paragraf la 1.5 rânduri şi stabiliţi spaţiul înainte şi după paragraf la 6 puncte;
- Introduceţi la finalul documentului o reprezentare grafică de tip sector de cerc pentru voturile obţinute de candidaţii Alina, Bogdan, Corina, Daniel şi Elvira în alegerile pentru Consiliul Şcolar al Elevilor.

B. – CALCUL TABELAR Deschideţi fişierul **atestat2018.xls**, fila **F** şi executaţi următoarele sarcini de lucru:
- Formataţi grupul de celule E7:H16 astfel încât să prezinte simbolul monetar lei şi 2 zecimale.
- Introduceţi în celula G7 o formulă pentru a calcula 52% din valoarea înscrisă în celula E7. Copiaţi formula în celulele G8:G16.
- Introduceţi în celula E20 o funcţie care să afişeze textul **Da** dacă numărul din celula E19 este mai mic decât 8000 sau textul **Nu** în caz contrar.

C. – PREZENTĂRI ELECTRONICE Deschideţi fişierul **atestat.pptx** din folderul de examen şi rezolvaţi următoarele cerinţe:
- Umpleţi forma automată de pe ultimul slide cu o textură la alegere;
- Realizaţi numerotarea automată a slide-urilor. Numărul de ordine al primului slide nu va fi afişat;

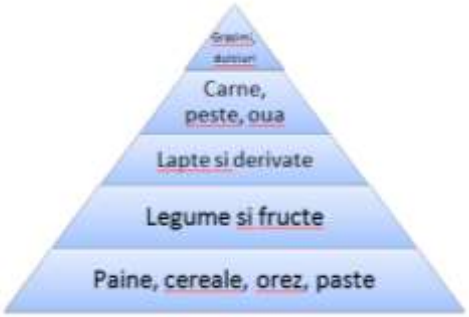

- Inseraţi un nou slide, în care să reprezentaţi „Piramida alimentelor” utilizând o organigramă adecvată. Formataţi dimensiunea textului, astfel încât să se încadreze în interiorul fiecărei forme. Coloraţi fundalul formelor cu albastru în gradient, iar textul cu negru.

Director,

Unitatea de învățământ:

Atestat Informatică 2018 – Biletul nr: 7.

Baze de date

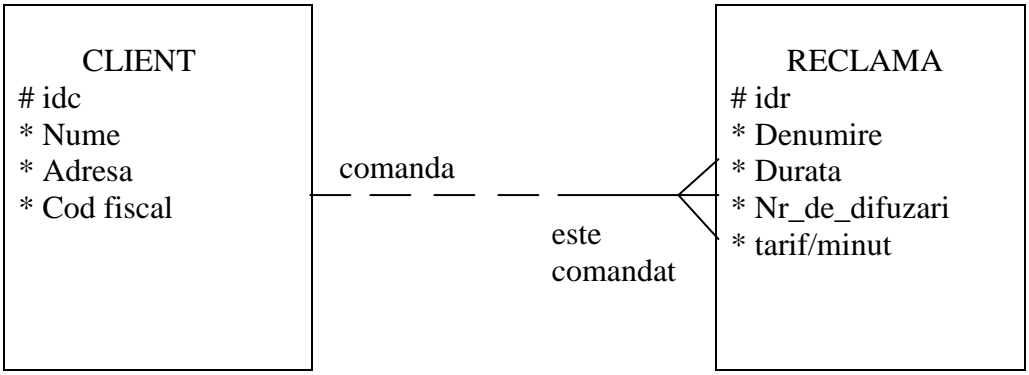

Se dă diagrama următoare şi se cere:

Pentru specializarea matematică–informatică:

1. Să se creeze tabelele corespunzătoare.
2. Să se creeze legătura.
3. Să se populeze tabelele (minim 3 clienţi şi minim 5 reclame).
4. Să se afişeze reclamele cu durata mai scurtă de 5 minute.

Pentru specializarea matematică–informatică intensiv informatică:

1. Să se creeze tabelele corespunzătoare.
2. Să se creeze legătura.
3. Să se populeze tabelele (minim 3 clienţi şi minim 5 reclame).
4. Să se afişeze pentru un client citit de la tastatură denumirile tuturor reclamelor comandate precum și prețul pe care l-a plătit pentru difuzarea lor.
5. Să se afişeze reclama cea mai lungă (va fi unică).
6. Să se afişeze reclama cea mai ieftină pe minut, comandată, ce corespunde fiecărui cod fiscal.

Programare

Fişierul *date.in* conţine pe unica sa linie, separate printr-un spaţiu, două numere naturale nenule, a şi b ($1 \leq a,b \leq 1000000000$). Să se verifice dacă aceste numere pot fi termeni consecutivi ai şirului Fibonacci (1,1,2,3,5,8,…). Rezultatul verificării va fi scris în fişierul *date.out* pe unica linie a acestui fişier sub forma unui mesaj corespunzător (DA sau NU după cum cele două numere sunt termeni consecutivi ai şirului Fibonacci sau nu).

Ex.

date.in	*date.out*
2 3	DA

date.in	*date.out*
89 55	DA

date.in	*date.out*
4 5	NU

Tehnologia Informației și a Comunicațiilor

Copiaţi fişierele **atestat.doc**, **atestat2018.xls** şi **atestat.pptx** în directorul cu numele vostru, creat pe desktop.

A. – TEHNOREDACTARE Deschideţi fişierul **atestat.doc,** efectuaţi modificările de mai jos şi salvaţi noul document cu numele **atestat1.doc**, păstrându-se şi documentul iniţial cu denumirea sa.

- Formataţi imaginea în tonuri de gri;
- Aliniaţi titlul la centru şi spaţiaţi caracterele acestuia la 5 puncte;
- Introduceţi la finalul documentului o reprezentare grafică de tip histogramă pentru numărul de absenţe înregistrat de elevii claselor a XII-a A, a XII-a B, a XII-a C şi a XII-a D.

.

B. – CALCUL TABELAR Deschideţi fişierul **atestat2018.xls**, fila **G** şi executaţi următoarele sarcini de lucru:

- Introduceţi în celulele G9 şi M9 formule pentru calculul sumei valorilor din celulele C9:F9, respectiv I9:L9. Copiaţi formula în celulele G10:G19 şi M10:M19.
- Introduceţi un comentariu celulei G7, care să conţină textul: **Vânzări lunare totale**.
- Selectaţi grupul de celule B9:M19 şi sortaţi datele ascendent în funcţie de coloana **Tip Maşină**.

C. – PREZENTĂRI ELECTRONICE Deschideţi fişierul **atestat.pptx** din folderul de examen şi rezolvaţi următoarele cerinţe:

- Stabiliţi un efect de tranziţie pentru slide-ul al doilea;
- Pe primul slide, inseraţi data curentă;

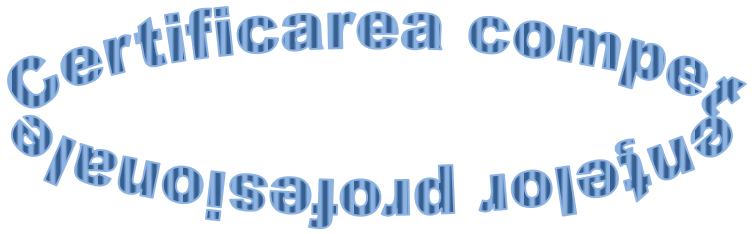

- Introduceţi textul „Certificarea competţentelor profesionale” pe ultimul slide, utilizând scriere artistică de culoare albastră. Aplicaţi textului setările necesare pentru a arăta aproximativ ca cel din imagine.

Director,

Unitatea de învățământ:

Atestat Informatică 2018 – Biletul nr: 8.

Baze de date

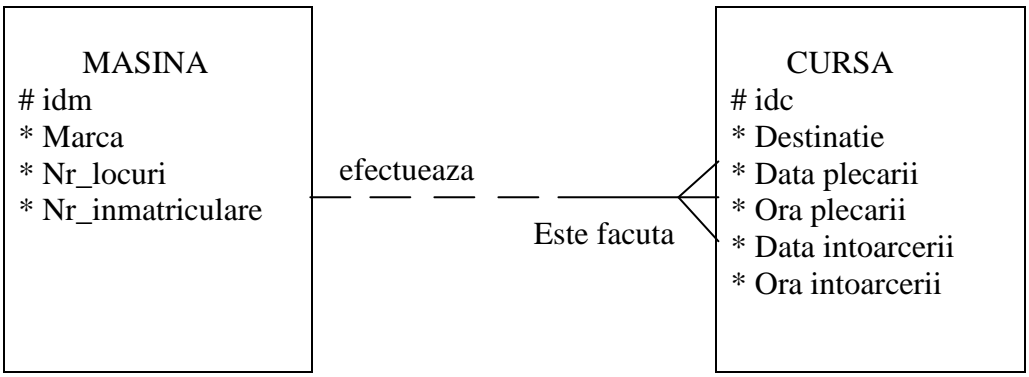

Se dă diagrama următoare şi se cere:

Pentru specializarea matematică–informatică:

1. Să se creeze tabelele corespunzătoare.
2. Să se creeze legătura.
3. Să se populeze tabelele (minim 3 masini şi minim 5 curse).
4. Să se afişeze cursele ce durează mai mult de o zi.

Pentru specializarea matematică–informatică intensiv informatică:

1. Să se creeze tabelele corespunzătoare.
2. Să se creeze legătura.
3. Să se populeze tabelele (minim 3 masini şi minim 5 curse).
4. Să se afişeze cursele ce durează mai mult de o zi.
5. Să se afișeze mașinile având o marcă citită de la tastatură împreună cu toate cursele făcute.
6. Câte persoane ar fi putut transporta o mașină având numărul de înmatriculare dat?

Programare

Fişierul *date.in* conţine pe unica sa linie un număr natural n ($n \leq 1000000000$). Să se determine toate reprezentările posibile ale acestui număr ca sumă de numere naturale nenule consecutive. Aceste reprezentări vor fi scrise în fişierul *date.out*, câte una pe fiecare linie a fişierului; numerele din cadrul fiecărei reprezentări vor fi separate prin spaţii.

Ex.

date.in	*date.out*
15	1 2 3 4 5 4 5 6 7 8

date.in	*date.out*
50	8 9 10 11 12 11 12 13 14

Tehnologia Informației și a Comunicațiilor

Copiați fișierele **atestat.doc**, **atestat2018.xls** și **atestat.pptx** în directorul cu numele vostru, creat pe desktop.

A. – TEHNOREDACTARE Deschideți fișierul **atestat.doc,** efectuaţi modificările de mai jos şi salvaţi noul document cu numele **atestat1.doc**, păstrându-se şi documentul iniţial cu denumirea sa.

- Aliniaţi imaginea la centru;
- Stabiliţi pentru pagină orientarea portret şi marginile 2.5 cm fiecare;
- Introduceţi la finalul documentului o reprezentare grafică de tip histogramă pentru vânzările înregistrate de magazinele Albinuţa, Bobocelul, Căsuţa şi Diamantul la 4 produse alimentare.

B. – CALCUL TABELAR Deschideţi fişierul **atestat2018.xls**, fila **A1** şi executaţi următoarele sarcini de lucru:

- Realizaţi o formatare condiţionată a datelor din coloana Preţ Euro astfel încât să se evidenţieze maximul dintre valorile din această coloană.
- Introduceţi în celula D5 o funcţie care să afişeze textul „scump” dacă numărul din celula C3 este mai mare sau egal cu 200 sau textul „normal” în caz contrar. Copiaţi formula în celulele D6:D13.
- Sortaţi tabelul A4:D13 ascendent după coloana **Produs**.

C. – PREZENTĂRI ELECTRONICE Deschideţi fişierul **atestat.pptx** din folderul de examen şi rezolvaţi următoarele cerinţe:

- Introduceţi numele vostru în caseta text pentru subtitlu din primul slide. Numele va fi scris cu font Arial, de dimensiune 35 pt;
- Stabiliţi culoarea de fundal pentru toate diapozitivele: albastru în gradient;
- Inseraţi un nou slide, pe care să introduceţi o diagramă de tip coloană, corespunzătoare tabelului de mai jos. Alegeţi pentru titlul diagramei textul „Persoane” şi coloraţi fundalul acesteia cu albastru în gradient.

Numele	**Vârsta**
Pop Ioan	37
Popescu Vasile	56
Ionescu Vlad	32

Director,

Unitatea de învățământ:

Atestat Informatică 2018 – Biletul nr: 9.

Baze de date

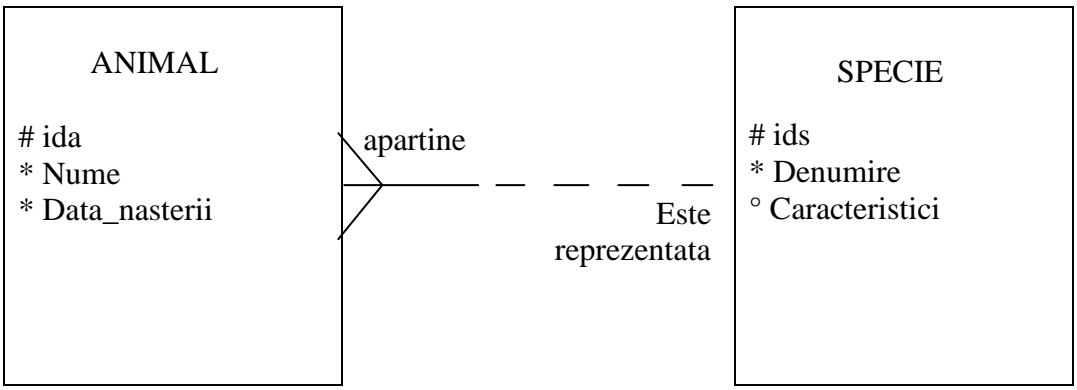

Se dă diagrama următoare şi se cere:

Pentru specializarea matematică–informatică:

1. Să se creeze tabelele corespunzătoare.
2. Să se creeze legătura.
3. Să se populeze tabelele (minim 3 specii şi minim 5 animale).
4. Care este cel mai vârstnic urs din grădina zoologică?

Pentru specializarea matematică–informatică intensiv informatică:

1. Să se creeze tabelele corespunzătoare.
2. Să se creeze legătura.
3. Să se populeze tabelele (minim 3 specii şi minim 5 animale).
4. Care este cel mai vârstnic urs din grădina zoologică?
5. Să se afişeze numele și vârsta în ani împliniți ale animalelor grupate pe specii în ordine decrescătoare a vârstelor lor.
6. Să se afişeze toate animalele dintr-o specie a cărei denumire se dă de la tastatură.

Programare

Un număr natural se numeşte „super prim” dacă numărul respectiv şi toate prefixele acestuia sunt numere prime. Fişierul *date.in* conţine pe unica sa linie un număr natural n ($n \leq 1000000000$). Să se verifice dacă acest număr este „super prim” şi, în caz afirmativ, să se determine prefixele sale. Rezultatul verificării va fi scris în fişierul *date.out* pe prima linie a acestui fişier sub forma unui mesaj corespunzător (DA sau NU după cum numărul este „super prim” sau nu); dacă numărul este „super prim”, fiecare următoare linie a fişierului va conţine câte un prefix al numărului respectiv.

Ex.	*date.in*	*date.out*	Explicaţie
	239	DA 2 23	numărul 239 este prim; prefixele sale (2 şi 23) sunt numere prime

date.in	*date.out*	Explicaţie
17	NU	numărul 17 este prim; prefixul său (1) nu este prim

Tehnologia Informației și a Comunicațiilor

Copiați fișierele **atestat.doc**, **atestat2018.xls** și **atestat.pptx** în directorul cu numele vostru, creat pe desktop.

A. – TEHNOREDACTARE Deschideți fișierul **atestat.doc,** efectuaţi modificările de mai jos şi salvaţi noul document cu numele **atestat1.doc**, păstrându-se şi documentul iniţial cu denumirea sa.

- Aliniaţi imaginea la dreapta;
- Stabiliţi fontul celui de-al doilea paragraf din text Arial mărimea 14 şi aliniaţi-l la stânga;
- Introduceţi la finalul documentului o reprezentare grafică de tip sector de cerc pentru vânzările înregistrate de un magazin la 5 produse electronice.

B. – CALCUL TABELAR Deschideţi fişierul **atestat2018.xls**, fila **B1** şi executaţi următoarele sarcini de lucru:

- Folosind opţiunea Îngheţare panouri fixaţi pe ecran rândul doi.
- Introduceţi în celula F14 o formulă care să afişeze media generală a bursierilor.
- Introduceţi în celulele F15 şi F16 formule care să afişeze media minimă respectiv media maximă a burselor acordate.

C. – PREZENTĂRI ELECTRONICE Deschideţi fişierul **atestat.pptx** din folderul de examen şi rezolvaţi următoarele cerinţe:

- Introduceţi textul „Atestat 2018” în forma automată de pe ultimul slide;
- Stabiliţi ca imagine de fundal pentru toate diapozitivele o imagine din memoria calculatorului la care susţineţi proba;
- Inseraţi un hyperlink pe titlul celui de-al doilea slide, astfel încât la executarea unui click pe aceasta, să se acceseze adresa https://www.google.ro/.

Director,

Unitatea de învățământ:

Atestat Informatică 2018 – Biletul nr: 10.

Baze de date

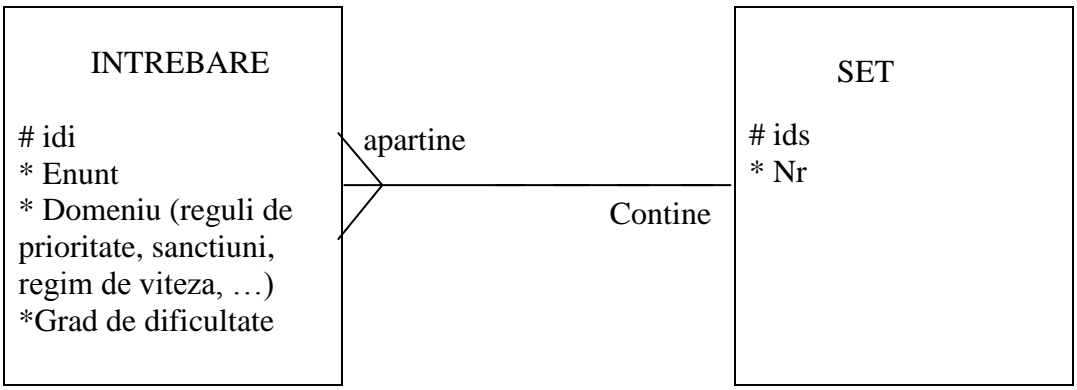

Se dă diagrama următoare şi se cere:

Pentru specializarea matematică–informatică:

1. Să se creeze tabelele corespunzătoare.
2. Să se creeze legătura.
3. Să se populeze tabelele (minim 3 seturi şi minim 5 întrebări).
4. Să se afișeze toate întrebările pentru un domeniu și un grad de dificultate dat de la tastatură.

Pentru specializarea matematică–informatică intensiv informatică:

1. Să se creeze tabelele corespunzătoare.
2. Să se creeze legătura.
3. Să se populeze tabelele (minim 3 seturi şi minim 5 întrebări).
4. Să se afișeze toate întrebările pentru un domeniu și un grad de dificultate dat de la tastatură.
5. Pentru a verifica dacă fiecare set are același număr de întrebări să se afișeze toate seturile cu numărul de întrebări corespunzătoare.
6. Să se afișeze enunțurile unui set dat.

Programare

Fişierul *date.in* conţine pe unica sa linie un număr natural n ($n \leq 1000000000$). Să se determine cel mai apropiat număr prim faţă de n. Programul va conţine cel puţin un subprogram, iar rezultatul obţinut va fi scris în fişierul *date.out*. Dacă sunt două numere prime egal departate de n, se poate afişa oricare dintre ele.

Ex.	*date.in*	*date.out*	Explicaţie
	1400	1399	1399 este numărul prim cel mai apropiat de 1400

	date.in	*date.out*	Explicaţie
	3019	3019	3019 este număr prim

	date.in	*date.out*	Explicaţie
	3000	3001	3001 şi 2099 sunt numere prime egal depărtate de numărul 3000

Tehnologia Informației și a Comunicațiilor

Copiați fișierele **atestat.doc**, **atestat2018.xls** și **atestat.pptx** în directorul cu numele vostru, creat pe desktop.

A. – TEHNOREDACTARE Deschideţi fişierul **atestat.doc,** efectuaţi modificările de mai jos şi salvaţi noul document cu numele **atestat1.doc**, păstrându-se şi documentul iniţial cu denumirea sa.

- Copiaţi imaginea la sfârşitul documentului;
- Stabiliţi culoarea roşie pentru ultimul paragraf din text şi aliniaţi-l la dreapta;
- Introduceţi la finalul documentului o reprezentare grafică de tip histogramă pentru numărul de goluri marcate de cele 5 echipe participante la campionatul de fotbal al şcolii.

B. – CALCUL TABELAR Deschideţi fişierul **atestat2018.xls**, fila **C1** şi executaţi următoarele sarcini de lucru:

- Introduceţi celula E4 o formulă care să afişeze M (masculin) sau F (feminin) în funcţie de prima cifră a CNP-ului. Copiaţi formula în celulele E5:E13.
- Introduceţi în celula D15 o formulă pentru calculul numărului de elevi.
- Completaţi celulele D16 o formulă pentru calculul numărului de fete.

C. – PREZENTĂRI ELECTRONICE Deschideţi fişierul **atestat.pptx** din folderul de examen şi rezolvaţi următoarele cerinţe:

- Inhibaţi afişarea celui de-al doilea slide;
- Aplicaţi un efect de animaţie de ieşire pe forma automată de pe ultimul slide;

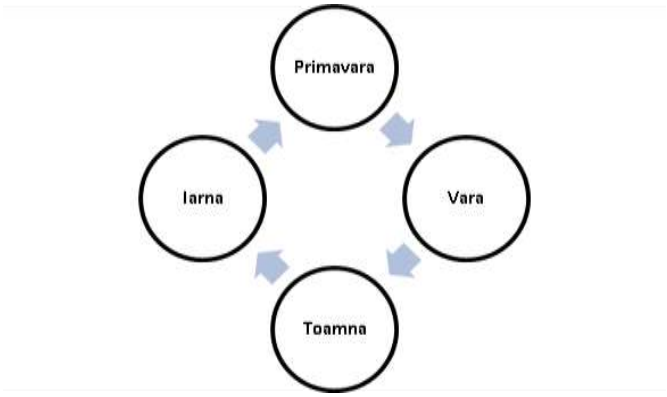

- Inseraţi un nou slide, în care să introduceţi organigrama de tip cliclic din imaginea de mai jos. Coloraţi cu portocaliu fundalul fiecărei componente şi textul cu negru.

Director,

Unitatea de învățământ:

Atestat Informatică 2018 – Biletul nr: 11.

Baze de date

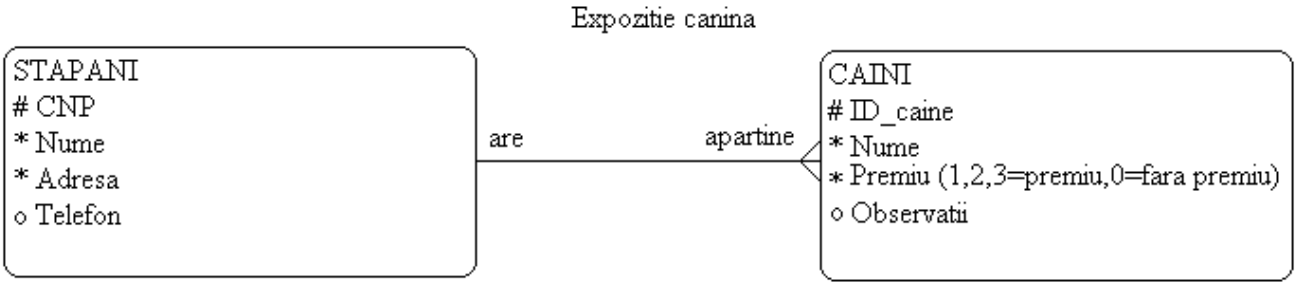

Se dă diagrama următoare şi se cere:

Pentru specializarea matematică–informatică:

1. Să se creeze tabelele corespunzătoare.
2. Să se creeze legătura.
3. Să se populeze tabelele (minim 3 stăpâni şi minim 5 câini).
4. Să se afişeze câinii cu numele citit de la tastatură.

Pentru specializarea matematică–informatică intensiv informatică:

1. Să se creeze tabelele corespunzătoare.
2. Să se creeze legătura.
3. Să se populeze tabelele (minim 3 stăpâni şi minim 5 câini).
4. Să se afişeze câinii cu numele citit de la tastatură.
5. Să se afişeze lista stăpânilor cu numărul de câini ai fiecăruia.
6. Să se afişeze lista câinilor pe categorii de premii, împreună cu numele stăpânilor.

Programare

Fişierul *date.in* conţine pe prima sa linie un număr natural n ($1 \le n \le 100$), iar pe următoarea linie, separate prin spaţii, cele n elemente ale unui vector de numere naturale. Să se determine câte din elementele vectorului dat sunt numere Fibonacci. Rezultatul obţinut va fi scris în fişierul *date.out*.

Ex.	*date.in*	*date.out*	Explicaţie
	10 5 10 1 7 9 8 1 6 55 19	5	sunt cinci numere Fibonacci în vectorul dat; acestea sunt: 5, 1, 8, 1, 55

Tehnologia Informației și a Comunicațiilor

Copiați fișierele **atestat.doc**, **atestat2018.xls** și **atestat.pptx** în directorul cu numele vostru, creat pe desktop.

A. – TEHNOREDACTARE Deschideți fișierul **atestat.doc,** efectuaţi modificările de mai jos şi salvaţi noul document cu numele **atestat1.doc**, păstrându-se şi documentul iniţial cu denumirea sa.

- Mutaţi imaginea la sfârşitul documentului;
- Stabiliţi fontul Comic Sans MS mărimea 12 pentru titlu şi aliniaţi-l la centru;

- Introduceţi la finalul documentului o reprezentare grafică de tip sector de cerc pentru voturile obţinute de candidaţii Alina, Bogdan, Corina, Daniel şi Elvira în alegerile pentru Consiliul Şcolar al Elevilor.

B. – CALCUL TABELAR Deschideţi fişierul **atestat2018.xls**, fila **D1** şi executaţi următoarele sarcini de lucru:

- Aplicaţi o bordură îngroşată de culoare albastră în partea de jos a celulelor A5:L5.
- Aplicaţi o formatare condiţională pentru celulele din zona A8:L12 astfel încât să coloraţi cu roşu fundalul celulelor care conţin numere cu cel puţin 3 cifre.
- Introduceţi în celula A21 o formulă care să afişeze textul „Da” dacă totalul cheltuielilor de întreţinere este mai mare decât totalul cheltuielilor cu energia electrică respectiv „Nu” în caz contrar.

C. – PREZENTĂRI ELECTRONICE Deschideţi fişierul **atestat.pptx** din folderul de examen şi rezolvaţi următoarele cerinţe:

- Aplicaţi un sunet de aplauze pe primul slide;
- Schimbaţi culoarea de fundal a formei automate din ultimul slide;

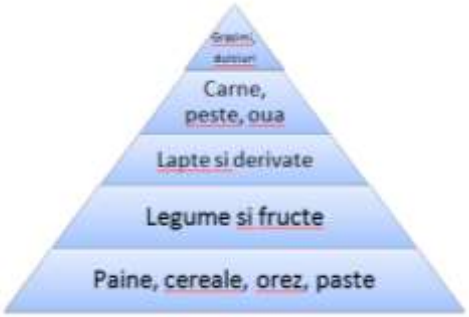

- Inseraţi un nou slide, în care să reprezentaţi „Piramida alimentelor” utilizând o organigramă adecvată. Formataţi dimensiunea textului, astfel încât să se încadreze în interiorul fiecărei forme. Coloraţi fundalul formelor cu albastru în gradient, iar textul cu negru.

Director,

Unitatea de învățământ:

Atestat Informatică 2018 – Biletul nr: 12.

Baze de date

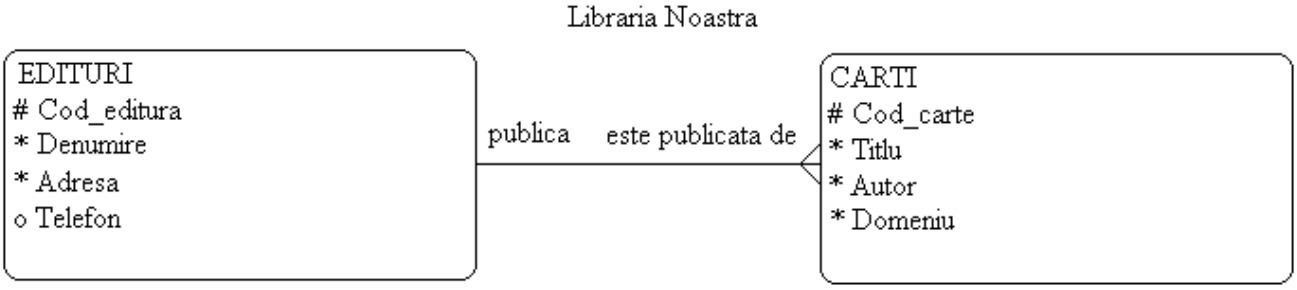

Se dă diagrama următoare şi se cere:

Pentru specializarea matematică–informatică:

1. Să se creeze tabelele corespunzătoare.
2. Să se creeze legătura.
3. Să se populeze tabelele (minim 3 edituri şi minim 5 cărţi).
4. Să se afişeze cărţile dintr-un domeniu citit de la tastatură.

Pentru specializarea matematică–informatică intensiv informatică:

1. Să se creeze tabelele corespunzătoare.
2. Să se creeze legătura.
3. Să se populeze tabelele (minim 3 edituri şi minim 5 cărţi).
4. Să se afişeze cărţile dintr-un domeniu citit de la tastatură.
5. Să se afişeze lista editurilor cu cărţile apărute la fiecare dintre acestea.
6. Să se afişeze lista cărţilor pe domenii, împreună cu editurile la care sunt publicate.

Programare

Fişierul *date.in* conţine pe prima sa linie un număr natural n ($1 \le n \le 100$), iar pe următoarea linie, separate prin spaţii, cele n elemente ale unui vector de numere naturale. Să se verifice dacă vectorul dat este o mulţime (în sensul cunoscut din matematică), dacă nu, să se transforme acest vector în mod corespunzător. Elementele vectorului rezultat se vor afişa pe prima linie a fişierului *date.out*, separate prin spaţii.

Ex.	*date.in*	*date.out*	Explicaţie
	10 1 2 9 4 2 6 5 1 20 3	1 2 9 4 6 5 20 3	elementele vectorului iniţial nu sunt două câte două distincte
	date.in	*date.out*	Explicaţie
	7 1 2 9 4 6 5 3	1 2 9 4 6 5 3	elementele vectorului iniţial sunt două câte două distincte

Tehnologia Informației și a Comunicațiilor

Copiați fișierele **atestat.doc**, **atestat2018.xls** și **atestat.pptx** în directorul cu numele vostru, creat pe desktop.

A. – TEHNOREDACTARE Deschideţi fişierul **atestat.doc,** efectuaţi modificările de mai jos şi salvaţi noul document cu numele **atestat1.doc**, păstrându-se şi documentul iniţial cu denumirea sa.

- Poziţionaţi imaginea în spatele textului;
- Spaţiaţi rândurile din al doilea paragraf la 1.5 rânduri şi stabiliţi spaţiul înainte şi după paragraf la 6 puncte;
- Introduceţi la finalul documentului o reprezentare grafică de tip histogramă pentru numărul de absenţe înregistrat de elevii claselor a XII-a A, a XII-a B, a XII-a C şi a XII-a D.

B. – CALCUL TABELAR Deschideţi fişierul **atestat2018.xls**, fila **E1** şi executaţi următoarele sarcini de lucru:

- Introduceţi în celula I7 o formulă care să afişeze **Da**, dacă persoana este restanţieră la plata cheltuielilor, respectiv, **Nu** în caz contrar şi apoi copiaţi formula pentru celelalte persoane.
- Introduceţi în celula J7 introduceţi o formulă care să calculeze procentul din totalul de plată achitat şi apoi copiaţi formula pentru celelalte persoane.
- Sortaţi datele ascendent după coloanele **Nume** şi **Prenume**.

C. – PREZENTĂRI ELECTRONICE Deschideţi fişierul **atestat.pptx** din folderul de examen şi rezolvaţi următoarele cerinţe:

- Realizaţi numerotarea automată a listei de pe al doilea slide;
- Realizaţi numerotarea automată a slide-urilor. Numărul de ordine al primului slide nu va fi afişat;

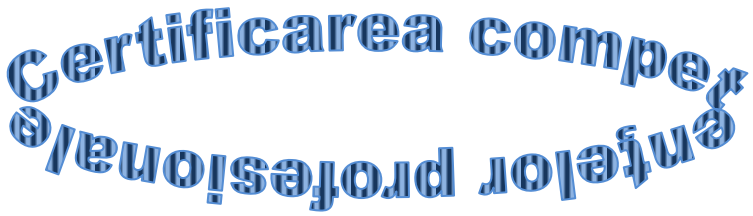

- Introduceţi textul „Certificarea competentelor profesionale” pe ultimul slide, utilizând scriere artistică de culoare albastră. Aplicaţi textului setările necesare pentru a arăta aproximativ ca cel din imagine.

Director,

Unitatea de învăţământ:

Atestat Informatică 2018 – Biletul nr: 13.

Baze de date

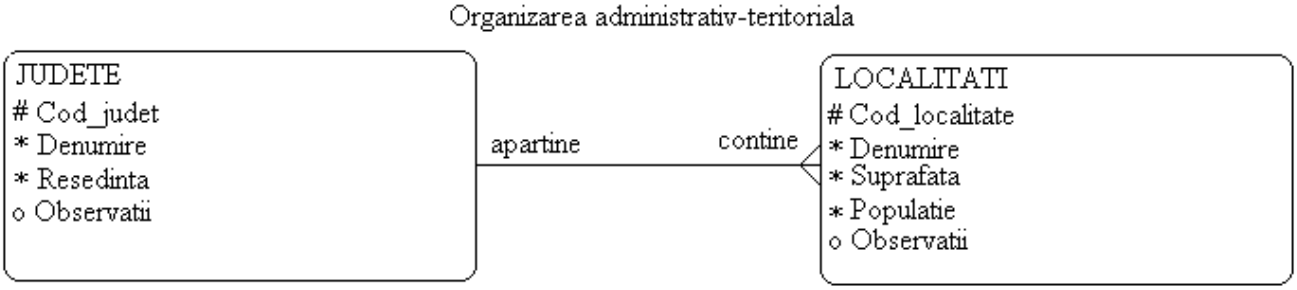

Se dă diagrama următoare şi se cere:

Pentru specializarea matematică–informatică:

1. Să se creeze tabelele corespunzătoare.
2. Să se creeze legătura.
3. Să se populeze tabelele (minim 3 judete şi minim 5 localitati).
4. Să se afişeze localităţile dintr-un judeţ citit de la tastatură.

Pentru specializarea matematică–informatică intensiv informatică:

1. Să se creeze tabelele corespunzătoare.
2. Să se creeze legătura.
3. Să se populeze tabelele (minim 3 judete şi minim 5 localitati).
4. Să se afişeze localităţile dintr-un judeţ citit de la tastatură.
5. Să se afişeze lista judeţelor cu numărul de localităţi, suprafaţa şi populaţia totală a fiecăruia.
6. Să se afişeze lista localităţilor împreună cu judeţele din care fac parte.

Programare

Fişierul *date.in* conţine: pe prima sa linie un număr natural n ($1 \le n \le 100$), pe a doua linie, separate prin spaţii, cele n elemente ale unui vector a de numere întregi, pe a treia linie un număr natural m ($1 \le m \le 100$), iar pe a patra linie, separate prin spaţii, cele m elemente ale unui vector b de numere întregi. Să se afişeze pe prima linie a fişierului *date.out* câte din elementele vectorului b sunt strict mai mici decât toate elementele vectorului a.

Ex.	*date.in*	*date.out*	Explicaţie
	10 -3 2 9 4 2 6 -5 -1 20 3 8 6 -5 0 -6 20 2 -18 -6	3	în al doilea vector sunt trei elemente strict mai mici decât toate elementele primului vector; acestea sunt: -6, -18, -6

Tehnologia Informației și a Comunicațiilor

Copiaţi fişierele **atestat.doc**, **atestat2018.xls** şi **atestat.pptx** în directorul cu numele vostru, creat pe desktop.

A. – TEHNOREDACTARE Deschideţi fişierul **atestat.doc,** efectuaţi modificările de mai jos şi salvaţi noul document cu numele **atestat1.doc**, păstrându-se şi documentul iniţial cu denumirea sa.

- Încadraţi imaginea cu un chenar la alegere;

- Aliniaţi titlul la centru şi spaţiaţi caracterele acestuia la 5 puncte;
- Introduceţi la finalul documentului o reprezentare grafică de tip histogramă pentru mediile claselor a IX-a A, a IX-a B, a IX-a C şi a IX-a D la Limba română, Matematică şi Istorie.

B. – CALCUL TABELAR Deschideţi fişierul **atestat2018.xls**, fila **F1** şi executaţi următoarele sarcini de lucru:

- Formataţi grupul de celule E7:H16 astfel încât să prezinte simbolul monetar lei şi 2 zecimale.
- Introduceţi în celulele din zona H7:H16 formule pentru calculul salariilor nete ale persoanelor.
- Introduceţi în celula H19 o formulă pentru calculul totalului salariilor nete.

C. – PREZENTĂRI ELECTRONICE Deschideţi fişierul **atestat.pptx** din folderul de examen şi rezolvaţi următoarele cerinţe:

- Umpleţi forma automată de pe ultimul slide cu o textură la alegere;
- Pe primul slide, inseraţi data curentă;
- Inseraţi un hyperlink pe forma automată de pe ultimul slide, astfel încât la executarea unui click pe aceasta, să se deschidă primul slide.

Director,

Unitatea de învățământ:

Atestat Informatică 2018 – Biletul nr: 14.

Baze de date

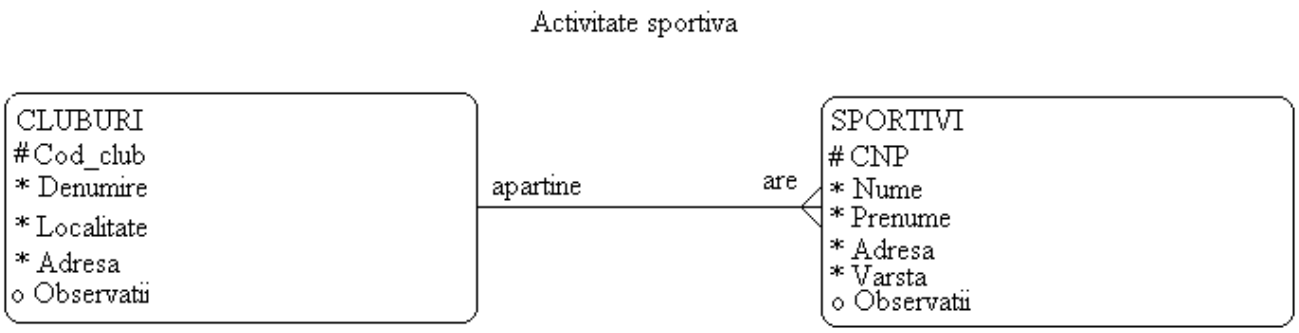

Se dă diagrama următoare şi se cere:

Pentru specializarea matematică–informatică:

1. Să se creeze tabelele corespunzătoare.
2. Să se creeze legătura.
3. Să se populeze tabelele (minim 3 cluburi şi minim 5 sportivi).
4. Să se afişeze sportivii de la clubul cu denumirea citită de la tastatură.

Pentru specializarea matematică–informatică intensiv informatică:

1. Să se creeze tabelele corespunzătoare.
2. Să se creeze legătura.
3. Să se populeze tabelele (minim 3 cluburi şi minim 5 sportivi).
4. Să se afişeze sportivii de la clubul cu denumirea citită de la tastatură.
5. Să se afişeze lista cluburilor cu media vârstelor sportivilor fiecăruia.
6. Să se afişeze lista sportivilor care au vârsta citită de la tastatură împreună cu cluburile lor.

Programare

În fişierul *date.in* se găsesc două numere mari (care pot avea mai mult de 10 cifre), câte unul pe o linie. Să se afişeze pe prima linie a fişierului *date.out* suma celor două numere.

Ex.	*date.in*	*date.out*
	45899200768797 50999867	45899251768664

Tehnologia Informației și a Comunicațiilor

Copiați fișierele **atestat.doc**, **atestat2018.xls** și **atestat.pptx** în directorul cu numele vostru, creat pe desktop.

A. – TEHNOREDACTARE Deschideţi fişierul **atestat.doc,** efectuaţi modificările de mai jos şi salvaţi noul document cu numele **atestat1.doc**, păstrându-se şi documentul iniţial cu denumirea sa.

- Formataţi imaginea în tonuri de gri;
- Stabiliţi formatul de pagină A4 şi marginile de 2 cm fiecare;
- Introduceţi la finalul documentului o reprezentare grafică de tip sector de cerc pentru numărul de elevi corigenţi, numărul de elevi promovaţi cu medii între 5-6.99, numărul de elevi promovaţi cu medii între 7-8.99 şi numărul de elevi promovaţi cu medii între 9-10.

B. – CALCUL TABELAR Deschideţi fişierul **atestat2018.xls**, fila **G1** şi executaţi următoarele sarcini de lucru:

- Introduceţi în celulele G9 şi M9 formule pentru calculul sumei valorilor din celulele C9:F9, respectiv I9:L9. Copiaţi formula în celulele G10:G19 şi M10:M19.
- Introduceţi în celulele din zonele G9:G19 şi M9:M19 formule pentru calculul vânzărilor totale pe lunile ianuarie şi februarie.
- Introduceţi în celulele din zonele C20:F20 şi I20:L20 formule pentru calculul vânzărilor medii în fiecare dintre regiunile geografice din tabel.

C. – PREZENTĂRI ELECTRONICE Deschideţi fişierul **atestat.pptx** din folderul de examen şi rezolvaţi următoarele cerinţe:

- Stabiliţi un efect de tranziţie pentru slide-ul al doilea;
- În slide-ul al doilea, stabiliţi marcatori de tip imagine pentru lista cu probele de examen;
- Pe ultimul slide, inseraţi un tabel cu 4 linii şi 2 coloane, pe care să îl completaţi ca şi în imagine, apoi formataţi textul astfel: antetul tabelului scris cu font Tahoma şi îngroşat, iar informaţia scrisă cu font Arial. Culoarea de fundal pentru tabel va fi verde, iar textul va avea culoare albastră.

Numele	**Vârsta**
Pop Ioan	37
Popescu Vasile	56
Ionescu Vlad	32

Director,

Unitatea de învățământ:

Atestat Informatică 2018 – Biletul nr: 15.

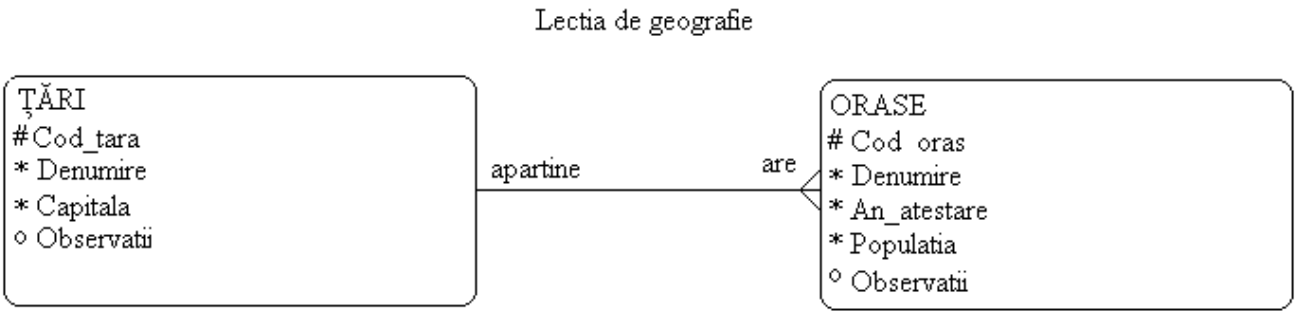

Baze de date

Se dă diagrama următoare şi se cere:

Pentru specializarea matematică–informatică:

1. Să se creeze tabelele corespunzătoare.
2. Să se creeze legătura.
3. Să se populeze tabelele (minim 3 ţări şi minim 5 oraşe).
4. Să se afişeze oraşele dintr-o ţară cu numele citit de la tastatură.

Pentru specializarea matematică–informatică intensiv informatică:

1. Să se creeze tabelele corespunzătoare.
2. Să se creeze legătura.
3. Să se populeze tabelele (minim 3 ţări şi minim 5 oraşe).
4. Să se afişeze oraşele dintr-o ţară cu numele citit de la tastatură.
5. Să se afişeze lista ţărilor cu oraşele cele mai populate din fiecare dintre acestea.
6. Să se afişeze datele oraşelor cu populaţia minimă şi maximă.

Programare

Fişierul *date.in* conţine pe prima sa linie un număr natural n ($1 \le n \le 100$), iar pe următoarea linie, separate prin spaţii, cele n elemente ale unui vector de numere întregi. Ştiind că vectorul este format din două subsecvenţe de numere ordonate crescător, să se ordoneze întregul vector prin interclasarea celor două subsecvenţe. Elementele vectorului rezultat se vor afişa pe prima linie a fişierului *date.out*, separate prin câte un spaţiu.

Ex. *date.in*
14
-3 2 4 5 9 14 -12 -6 -5 1 2 5 14 25

date.out
-12 -6 -5 -3 1 2 2 4 5 5 9 14 14 25

Tehnologia Informației și a Comunicațiilor

Copiați fișierele **atestat.doc**, **atestat2018.xls** și **atestat.pptx** în directorul cu numele vostru, creat pe desktop.

A. – TEHNOREDACTARE Deschideţi fişierul **atestat.doc,** efectuaţi modificările de mai jos şi salvaţi noul document cu numele **atestat1.doc**, păstrându-se şi documentul iniţial cu denumirea sa.

- Aliniaţi imaginea la dreapta;
- Stabiliţi fontul celui de-al doilea paragraf din text Arial mărimea 14 şi aliniaţi-l la stânga;

- Introduceţi la finalul documentului o reprezentare grafică de tip sector de cerc pentru vânzările înregistrate de un magazin la 5 produse electronice.

B. – CALCUL TABELAR Deschideţi fişierul **atestat2018.xls**, fila **A2** şi executaţi următoarele sarcini de lucru:

- Realizaţi o formatare condiţionată a datelor din coloana Preţ Euro astfel încât să se evidenţieze maximul dintre valorile din această coloană.
- Introduceţi o formulă în celula D5 pentru calcularea preţului în lei folosind adresarea absolută pentru celula C2. Copiaţi formula în celulele D6:D13.
- Introduceţi în celula C14 totalul general din celulele C5:C13 şi în celula D14 o formulă care să afişeze valoarea maximă a preţului în lei din celulele D5:D13.

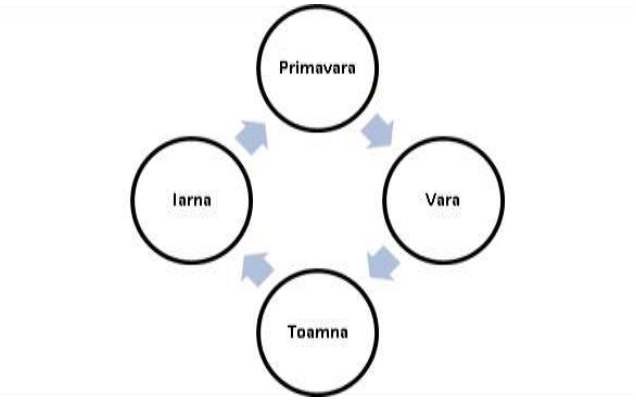

C. – PREZENTĂRI ELECTRONICE Deschideţi fişierul **atestat.pptx** din folderul de examen şi rezolvaţi următoarele cerinţe:

- Introduceţi numele vostru în caseta text pentru subtitlu din primul slide. Numele va fi scris cu font Arial, de dimensiune 35 pt;
- Stabiliţi ca imagine de fundal pentru toate diapozitivele o imagine din memoria calculatorului la care susţineţi proba;
- Inseraţi un nou slide, în care să introduceţi organigrama de tip cliclic din imaginea de mai jos. Coloraţi cu portocaliu fundalul fiecărei componente şi textul cu negru.

Director,

Unitatea de învățământ:

Atestat Informatică 2018 – Biletul nr: 16.

Baze de date

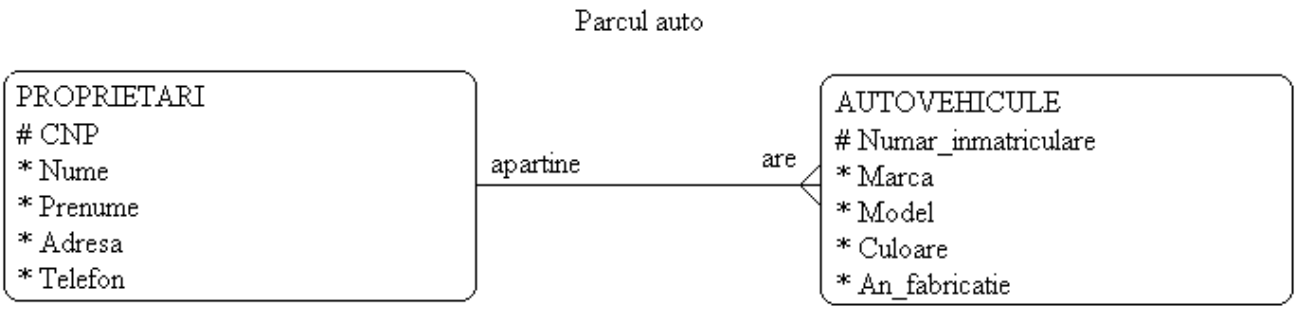

Se dă diagrama următoare şi se cere:

Pentru specializarea matematică–informatică:

1. Să se creeze tabelele corespunzătoare.
2. Să se creeze legătura.
3. Să se populeze tabelele (minim 3 proprietari şi minim 5 autovehicule).
4. Să se afişeze autovehiculele unei mărci citite de la tastatură.

Pentru specializarea matematică–informatică intensiv informatică:

1. Să se creeze tabelele corespunzătoare.
2. Să se creeze legătura.
3. Să se populeze tabelele (minim 3 proprietari şi minim 5 autovehicule).
4. Să se afişeze autovehiculele unei mărci citite de la tastatură.
5. Să se afişeze lista proprietarilor cu autovehiculele al căror an de fabricaţie este cuprins între doi ani specificaţi de la tastatură.
6. Să se afişeze pentru fiecare marcă de automobil cel mai nou şi cel mai vechi automobil.

Programare

Fişierul *date.in* conţine pe prima sa linie un număr natural n ($1 \le n \le 100$), iar pe următoarea linie, separate prin spaţii, cele n elemente ale unui vector de numere întregi. Să se afişeze, separate prin spaţii, pe prima linie a fişierului *date.out* elementul (elementele) care apare (apar) de cele mai multe ori în vectorul dat.

Ex.	*date.in*	*date.out*	Explicaţie
	14 3 2 14 5 9 14 12 -6 5 1 12 5 14 2	14 5	elementele 14 şi 5 apar fiecare de trei ori în vector

Tehnologia Informației și a Comunicațiilor

Copiați fișierele **atestat.doc**, **atestat2018.xls** și **atestat.pptx** în directorul cu numele vostru, creat pe desktop.

A. – TEHNOREDACTARE Deschideți fișierul **atestat.doc,** efectuaţi modificările de mai jos şi salvaţi noul document cu numele **atestat1.doc**, păstrându-se şi documentul iniţial cu denumirea sa.

- Copiaţi imaginea la sfârşitul documentului;
- Stabiliţi culoarea roşie pentru ultimul paragraf din text şi aliniaţi-l la dreapta;

- Introduceţi la finalul documentului o reprezentare grafică de tip histogramă pentru numărul de goluri marcate de cele 5 echipe participante la campionatul de fotbal al şcolii.

B. – CALCUL TABELAR Deschideţi fişierul **atestat2018.xls**, fila **B2** şi executaţi următoarele sarcini de lucru:

- Folosind opţiunea Îngheţare panouri fixaţi pe ecran rândul doi.
- Introduceţi în celula A15 o formulă pentru calculul numărului elevilor din clasa 9A.
- Realizaţi o reprezentare grafică a datelor din coloanele Nume, Prenume şi Medie bursă.

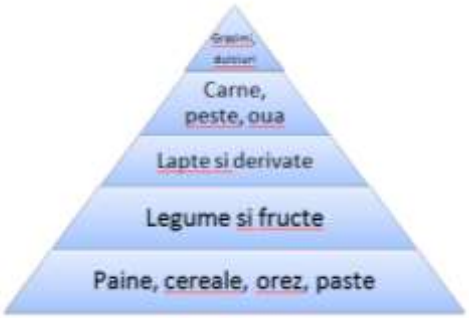

C. – PREZENTĂRI ELECTRONICE Deschideţi fişierul **atestat.pptx** din folderul de examen şi rezolvaţi următoarele cerinţe:

- Introduceţi textul „Atestat 2018” în forma automată de pe ultimul slide;
- Aplicaţi un efect de animaţie de ieşire pe forma automată de pe ultimul slide;
- Inseraţi un nou slide, în care să reprezentaţi „Piramida alimentelor” utilizând o organigramă adecvată. Formataţi dimensiunea textului, astfel încât să se încadreze în interiorul fiecărei forme. Coloraţi fundalul formelor cu albastru în gradient, iar textul cu negru.

Director,

Unitatea de învăţământ:

Atestat Informatică 2018 – Biletul nr: 17.

Baze de date

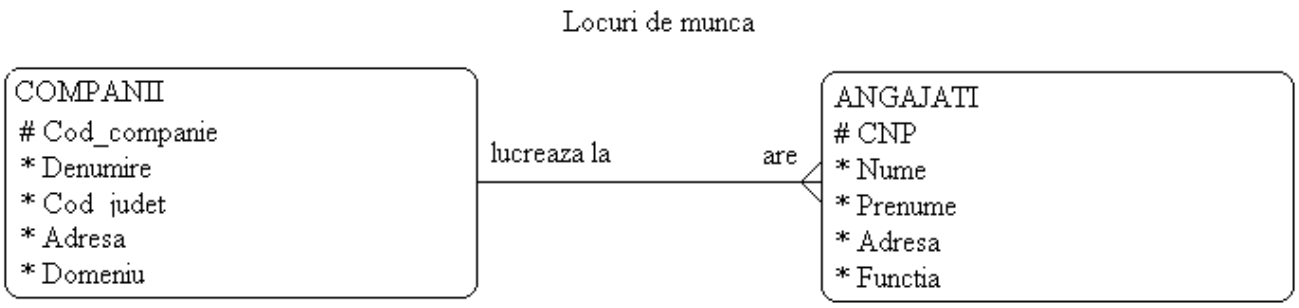

Se dă diagrama următoare şi se cere:

Pentru specializarea matematică–informatică:

1. Să se creeze tabelele corespunzătoare.
2. Să se creeze legătura.
3. Să se populeze tabelele (minim 3 companii şi minim 5 angajaţi).
4. Să se afişeze companiile cu activitate într-un domeniu dat de la tastatură.

Pentru specializarea matematică–informatică intensiv informatică:

1. Să se creeze tabelele corespunzătoare.
2. Să se creeze legătura.
3. Să se populeze tabelele (minim 3 companii şi minim 5 angajaţi).
4. Să se afişeze companiile cu activitate într-un domeniu dat de la tastatură.
5. Să se afişeze lista companiilor pe judeţe cu numărul de angajaţi având o funcţie dată de la tastatură.
6. Să se afişeze pentru fiecare judeţ numărul total de angajaţi.

Programare

Fişierul *date.in* conţine pe prima sa linie un număr natural n ($1 \le n \le 100$), iar pe următoarea linie, separate prin spaţii, cele n elemente ale vectorului v de numere întregi. Să se construiască un vector w, astfel încât $w[i]$=numărul de apariţii ale lui $v[i]$ în vectorul v, $1 \le i \le n$. Să se afişeze cei doi vectori, fiecare pe câte o linie a fişierului *date.out*. La afişare, elementele fiecărui vector vor fi separate prin câte un spaţiu.

Ex.	*date.in*	*date.out*	Explicaţie
	10 3 2 14 5 9 14 2 -6 2 -6	3 2 14 5 9 14 2 -6 2 -6 1 3 2 1 1 2 3 2 3 2	elementul 3 apare o dată., elementul 2 de trei ori etc.

Tehnologia Informației și a Comunicațiilor

Copiaţi fişierele **atestat.doc**, **atestat2018.xls** şi **atestat.pptx** în directorul cu numele vostru, creat pe desktop.

A. – TEHNOREDACTARE Deschideţi fişierul **atestat.doc,** efectuaţi modificările de mai jos şi salvaţi noul document cu numele **atestat1.doc**, păstrându-se şi documentul iniţial cu denumirea sa.

- Mutaţi imaginea la sfârşitul documentului;
- Stabiliţi fontul Comic Sans MS mărimea 12 pentru titlu şi aliniaţi-l la centru;

- Introduceţi la finalul documentului o reprezentare grafică de tip sector de cerc pentru voturile obţinute de candidaţii Alina, Bogdan, Corina, Daniel şi Elvira în alegerile pentru Consiliul Şcolar al Elevilor.

B. – CALCUL TABELAR Deschideţi fişierul **atestat2018.xls**, fila **C2** şi executaţi următoarele sarcini de lucru:

- Introduceţi celula E4 o formulă care să afişeze M (masculin) sau F (feminin) în funcţie de prima cifră a CNP-ului. Copiaţi formula în celulele E5:E13.
- Sortaţi tabelul ascendent după coloana CNP.
- Introduceţi un filtru pentru coloana Sex.

C. – PREZENTĂRI ELECTRONICE Deschideţi fişierul **atestat.pptx** din folderul de examen şi rezolvaţi următoarele cerinţe:

- Inhibaţi afişarea celui de-al doilea slide;
- Schimbaţi culoarea de fundal a formei automate din ultimul slide;

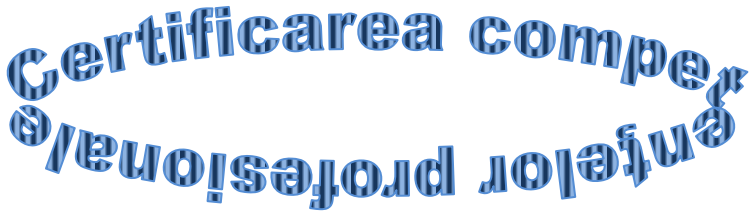

- Introduceţi textul „Certificarea competentelor profesionale” pe ultimul slide, utilizând scriere artistică de culoare albastră. Aplicaţi textului setările necesare pentru a arăta aproximativ ca cel din imagine.

Director,

Unitatea de învăţământ:

Atestat Informatică 2018 – Biletul nr: 18.

Baze de date

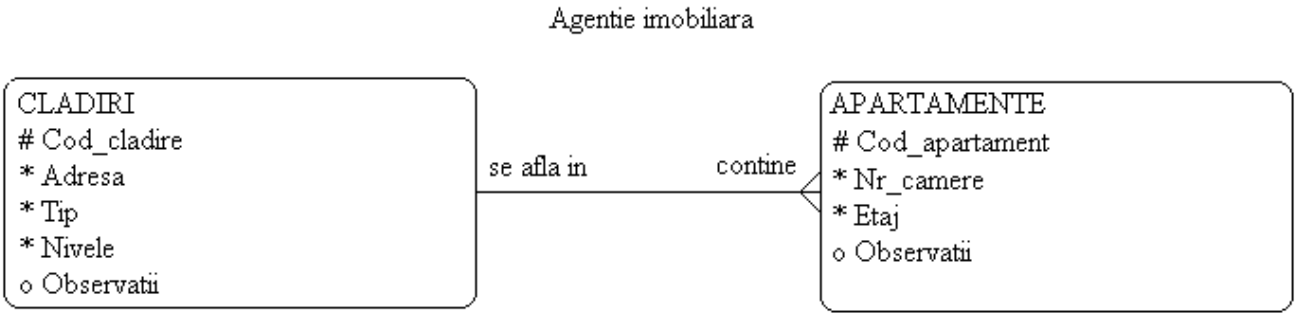

Se dă diagrama următoare şi se cere:

Pentru specializarea matematică–informatică:

1. Să se creeze tabelele corespunzătoare.
2. Să se creeze legătura.
3. Să se populeze tabelele (minim 3 clădiri şi minim 5 apartamente).
4. Să se afişeze clădirile cu numărul de nivele dat de la tastatură.

Pentru specializarea matematică–informatică intensiv informatică:

1. Să se creeze tabelele corespunzătoare.
2. Să se creeze legătura.
3. Să se populeze tabelele (minim 3 clădiri şi minim 5 apartamente).
4. Să se afişeze clădirile cu numărul de nivele dat de la tastatură.
5. Să se afişeze lista clădirilor grupate pe tipuri cu numărul de apartamente ale fiecăreia.
6. Să se afişeze pentru fiecare adresă numărul mediu de camere al apartamentelor.

Programare

Din fişierul *date.in* se citeşte n număr natural, $1 \le n \le 20$. Să se construiască o matrice cu n linii şi n coloane ce se completează cu termenii şirului lui Fibonacci. Completarea se va face pe linii, de la stânga la dreapta. Nu se vor folosi structuri de date auxiliare. Matricea obţinută se va scrie în fişierul *date.out*, fiecare linie a matricei pe câte o linie a fişierului, elementele afişate pe o linie separate prin spaţii.

Ex.	*date.in*	*date.out*			Explicaţie
	3	1	1	2	primii 9 termeni ai şirului lui Fibonacci sunt: 1, 1, 2, 3, 5, 8, 13, 21 şi 34
		3	5	8	
		13	21	34	

Tehnologia Informației și a Comunicațiilor

Copiați fișierele **atestat.doc**, **atestat2018.xls** și **atestat.pptx** în directorul cu numele vostru, creat pe desktop.

A. – TEHNOREDACTARE Deschideţi fişierul **atestat.doc,** efectuaţi modificările de mai jos şi salvaţi noul document cu numele **atestat1.doc**, păstrându-se şi documentul iniţial cu denumirea sa.

- Mutaţi imaginea la sfârşitul documentului;
- Spaţiaţi rândurile din al doilea paragraf la 1.5 rânduri şi stabiliţi spaţiul înainte şi după paragraf la 6 puncte;

- Introduceţi la finalul documentului o reprezentare grafică de tip histogramă pentru numărul de absenţe înregistrat de elevii claselor a XII-a A, a XII-a B, a XII-a C şi a XII-a D.

B. – CALCUL TABELAR Deschideţi fişierul **atestat2018.xls**, fila **D2** şi executaţi următoarele sarcini de lucru:

- Aplicaţi o bordură îngroşată de culoare verde în partea de jos a celulelor A5:L5.
- Introduceţi în celula A25 o formulă pentru calculul totalului de cheltuieli cu serviciile de telefonie în perioada ianuarie-martie
- Introduceţi în celula A26 o formulă pentru calculul valorii medii a economiilor lunare pe parcursul trimestrului.

C. – PREZENTĂRI ELECTRONICE Deschideţi fişierul **atestat.pptx** din folderul de examen şi rezolvaţi următoarele cerinţe:

- Aplicaţi un sunet de aplauze pe primul slide;
- Realizaţi numerotarea automată a slide-urilor. Numărul de ordine al primului slide nu va fi afişat;
- Inseraţi un hyperlink pe forma automată de pe ultimul slide, astfel încât la executarea unui click pe aceasta, să se deschidă primul slide.

Director,

Unitatea de învățământ:

Atestat Informatică 2018 – Biletul nr: 19.

Baze de date

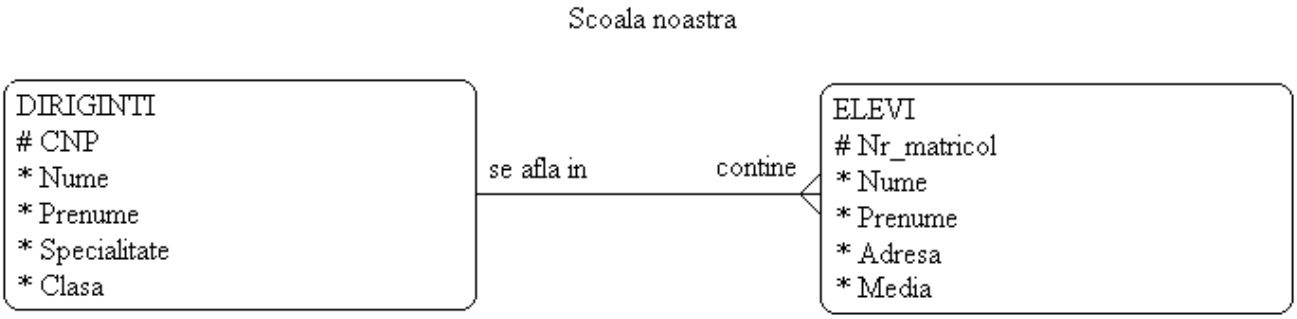

Se dă diagrama următoare şi se cere:

Pentru specializarea matematică–informatică:

1. Să se creeze tabelele corespunzătoare.
2. Să se creeze legătura.
3. Să se populeze tabelele (minim 3 diriginţi şi minim 5 elevi).
4. Să se afişeze diriginţii cu specialitatea citită de la tastatură.

Pentru specializarea matematică–informatică intensiv informatică:

1. Să se creeze tabelele corespunzătoare.
2. Să se creeze legătura.
3. Să se populeze tabelele (minim 3 diriginţi şi minim 5 elevi).
4. Să se afişeze diriginţii cu specialitatea citită de la tastatură.
5. Să se afişeze lista diriginţilor cu mediile minime şi maxime de la clasele lor.
6. Să se afişeze numărul de elevilor cu medii peste 8.

Programare

De pe prima linie a fişierului *date.in* se citeşte n număr natural, $1 \le n \le 20$, iar de pe următoarele n linii se citesc câte n numere întregi reprezentând elementele unei matrici. Se consideră că diagonalele matricei împart matricea în 4 zone: nord, sud, vest şi est. Se cere să se calculeze suma elementelor impare din zona de nord a matricei (exclusiv elementele de pe diagonalele matricei) şi să afişeze suma obţinută în fişierul *date.out*.

Ex.	*date.in*	*date.out*	Explicaţie
	5 45 2 63 8 10 3 5 1 0 9 1 11 12 15 7 13 8 -1 41 19 -2 23 18 3 4	64	elementele impare din zona de nord a matricei sunt 63 şi 1

Tehnologia Informației și a Comunicațiilor

Copiați fișierele **atestat.doc**, **atestat2018.xls** și **atestat.pptx** în directorul cu numele vostru, creat pe desktop.

A. – TEHNOREDACTARE Deschideți fișierul **atestat.doc,** efectuaţi modificările de mai jos şi salvaţi noul document cu numele **atestat1.doc**, păstrându-se şi documentul iniţial cu denumirea sa.

- Poziţionaţi imaginea în spatele textului;
- Aliniaţi titlul la centru şi spaţiaţi caracterele acestuia la 5 puncte;
- Introduceţi la finalul documentului o reprezentare grafică de tip sector de cerc pentru numărul de elevi corigenţi, numărul de elevi promovaţi cu medii între 5-6.99, numărul de elevi promovaţi cu medii între 7-8.99 şi numărul de elevi promovaţi cu medii între 9-10.

B. – CALCUL TABELAR Deschideţi fişierul **atestat2018.xls**, fila **E2** şi executaţi următoarele sarcini de lucru:

- Introduceţi în celula I7 o formulă care să afişeze **Da**, dacă persoana este restanţieră la plata cheltuielilor, respectiv, **Nu** în caz contrar.
- Introduceţi în celulele D18:F18 formule pentru calculul valorilor medii ale consumului de apă rece şi apă caldă pe apartament.
- Introduceţi în H23 şi H24 formule pentru determinarea valorilor minime şi maxime a sumelor achitate de către locatari.

C. – PREZENTĂRI ELECTRONICE Deschideţi fişierul **atestat.pptx** din folderul de examen şi rezolvaţi următoarele cerinţe:

- Realizaţi numerotarea automată a listei de pe al doilea slide;
- Pe primul slide, inseraţi data curentă;
- Pe ultimul slide, inseraţi un tabel cu 4 linii şi 2 coloane, pe care să îl completaţi ca şi în imagine, apoi formataţi textul astfel: antetul tabelului scris cu font Tahoma şi îngroşat, iar informaţia scrisă cu font Arial. Culoarea de fundal pentru tabel va fi verde, iar textul va avea culoare albastră.

Numele	**Vârsta**
Pop Ioan	37
Popescu Vasile	56
Ionescu Vlad	32

Director,

Unitatea de învățământ:

Atestat Informatică 2018 – Biletul nr: 20.

Baze de date

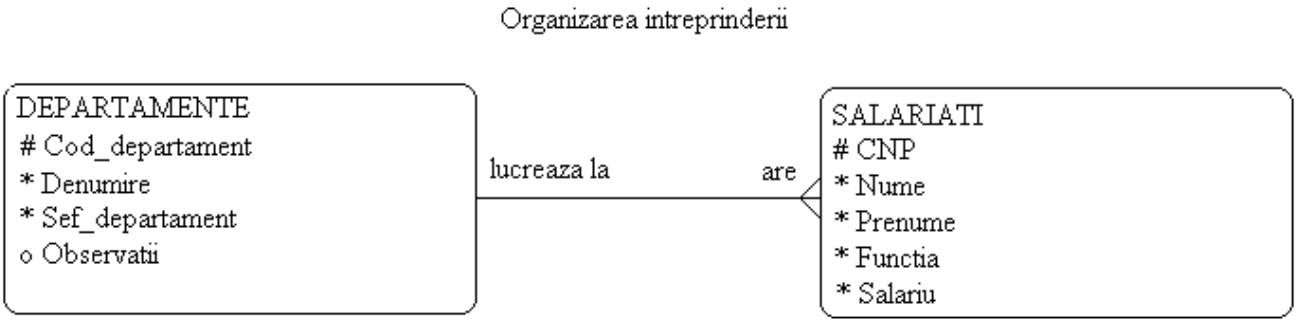

Se dă diagrama următoare şi se cere:

Pentru specializarea matematică–informatică:

1. Să se creeze tabelele corespunzătoare.
2. Să se creeze legătura.
3. Să se populeze tabelele (minim 3 departamente şi minim 5 salariaţi).
4. Să se afişeze lista departamentelor cu şefii acestora.

Pentru specializarea matematică–informatică intensiv informatică:

1. Să se creeze tabelele corespunzătoare.
2. Să se creeze legătura.
3. Să se populeze tabelele (minim 3 departamente şi minim 5 salariaţi).
4. Să se afişeze lista departamentelor cu şefii acestora.
5. Să se afişeze lista departamentelor cu fondul de salarii corespunzător fiecărei funcţii din departament.
6. Să se afişeze salariul mediu la fiecare departament.

Programare

Se citeşte din fişierul *date.in* un cuvânt de lungime cel mult 20 de caractere, format numai din litere mari. Să se afişeze în fişierul *date.out*, câte unul pe linie, toate cuvintele distincte ce se pot forma prin eliminarea câte unui singur caracter din cuvântul dat.

Ex	*date.in*	*date.out*	Explicaţie
	ACCES	CCES ACES ACCS ACCE	nu contează ordinea în care se vor afişa cuvintele

Tehnologia Informației și a Comunicațiilor

Copiați fișierele **atestat.doc**, **atestat2018.xls** și **atestat.pptx** în directorul cu numele vostru, creat pe desktop.

A. – TEHNOREDACTARE Deschideți fișierul **atestat.doc,** efectuaţi modificările de mai jos şi salvaţi noul document cu numele **atestat1.doc**, păstrându-se şi documentul iniţial cu denumirea sa.

- Încadraţi imaginea cu un chenar la alegere;
- Stabiliţi formatul de pagină A4 şi marginile de 2 cm fiecare;

- Introduceţi la finalul documentului o reprezentare grafică de tip histogramă pentru vânzările înregistrate de magazinele Albinuţa, Bobocelul, Căsuţa şi Diamantul la 4 produse alimentare.

B. – CALCUL TABELAR Deschideţi fişierul **atestat2018.xls**, fila **F2** şi executaţi următoarele sarcini de lucru:

- Formataţi grupul de celule E7:H16 astfel încât să prezinte simbolul monetar lei şi 2 zecimale.
- Introduceţi o formulă în celula D17 pentru calculul vechimii medii a angajaţilor.
- Sortaţi datele ascendent după coloanele Nume şi Prenume.

C. – PREZENTĂRI ELECTRONICE Deschideţi fişierul **atestat.pptx** din folderul de examen şi rezolvaţi următoarele cerinţe:

- Umpleţi forma automată de pe ultimul slide cu o textură la alegere;
- În slide-ul al doilea, stabiliţi marcatori de tip imagine pentru lista cu probele de examen;
- Inseraţi un nou slide, pe care să introduceţi o diagramă de tip coloană, corespunzătoare tabelului de mai jos. Alegeţi pentru titlul diagramei textul „Persoane” şi coloraţi fundalul acesteia cu albastru în gradient.

Numele	**Vârsta**
Pop Ioan	37
Popescu Vasile	56
Ionescu Vlad	32

Director,

Unitatea de învățământ:

Atestat Informatică 2018 – Biletul nr: 21.

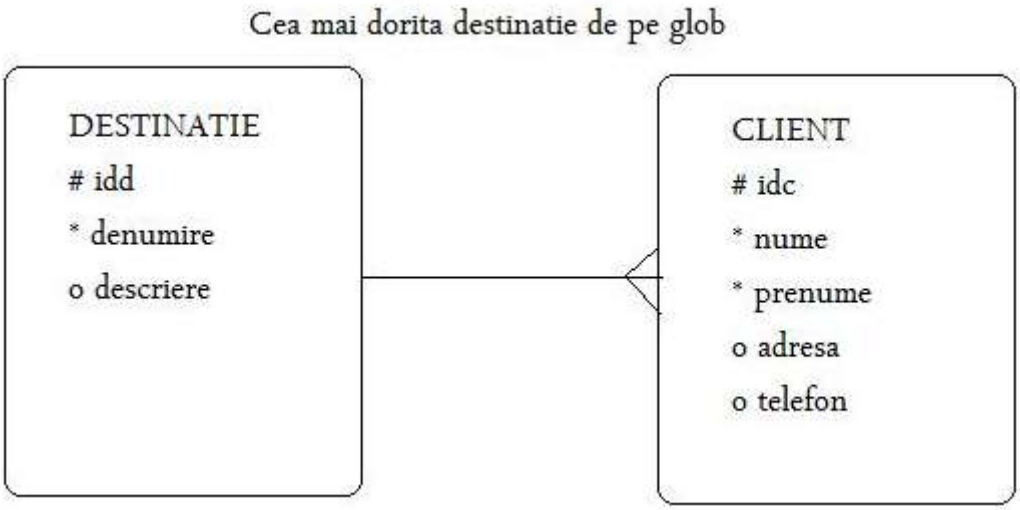

Baze de date

Se dă diagrama următoare şi se cere:

Pentru specializarea matematică–informatică:

1. Să se creeze tabelele corespunzătoare.
2. Să se creeze legătura.
3. Să se populeze tabelele (minim 3 destinaţii şi minim 5 clienţi).
4. Să se afişeze clienții cu prenumele Maria.

Pentru specializarea matematică–informatică intensiv informatică:

1. Să se creeze tabelele corespunzătoare.
2. Să se creeze legătura.
3. Să se populeze tabelele (minim 3 destinaţii şi minim 5 clienţi).
4. Să se afişeze clientii cu prenumele Maria.
5. Să se afişeze clientii cu destinatiile dorite
6. Să se afişeze pentru o destinație dată numărul de clienţi ce o preferă.

Programare

Se citeşte din fişierul *date.in* un număr natural cu cel mult 9 cifre. Să se afişeze în fişierul *date.out* cel mai mare număr care se poate forma cu cifrele distincte ale numărului dat.

Ex	*date.in*	*date.out*	Explicaţie
	269363	9632	mulţimea cifrelor distincte este {2, 3, 6, 9}

Tehnologia Informației și a Comunicațiilor

Copiaţi fişierele **atestat.doc**, **atestat2018.xls** şi **atestat.pptx** în directorul cu numele vostru, creat pe desktop.

A. – TEHNOREDACTARE Deschideţi fişierul **atestat.doc,** efectuaţi modificările de mai jos şi salvaţi noul document cu numele **atestat1.doc**, păstrându-se şi documentul iniţial cu denumirea sa.

- Formataţi imaginea în tonuri de gri;
- Stabiliţi pentru pagină orientarea portret şi marginile 2.5 cm fiecare;

- Introduceţi la finalul documentului o reprezentare grafică de tip sector de cerc pentru vânzările înregistrate de un magazin la 5 produse electronice.

B. – CALCUL TABELAR Deschideţi fişierul **atestat2018.xls**, fila **G2** şi executaţi următoarele sarcini de lucru:

- Introduceţi în celulele G9 şi M9 formule pentru calculul sumei valorilor din celulele C9:F9, respectiv I9:L9. Copiaţi formula în celulele G10:G19 şi M10:M19.
- Introduceţi în celulele din zona C20:F20 formule pentru calculul mediei vânzărilor din cele 4 regiuni.
- Introduceţi în celula A25 o formulă pentru calculul totalului vânzărilor din lunile ianuarie şi februarie.

C. – PREZENTĂRI ELECTRONICE Deschideţi fişierul **atestat.pptx** din folderul de examen şi rezolvaţi următoarele cerinţe:

- Stabiliţi un efect de tranziţie pentru slide-ul al doilea;
- Stabiliţi culoarea de fundal pentru toate diapozitivele: albastru în gradient;
- Inseraţi un hyperlink pe titlul celui de-al doilea slide, astfel încât la executarea unui click pe aceasta, să se acceseze adresa https://www.google.ro/.

Director,

Unitatea de învățământ:

Atestat Informatică 2018 – Biletul nr: 22.

Baze de date

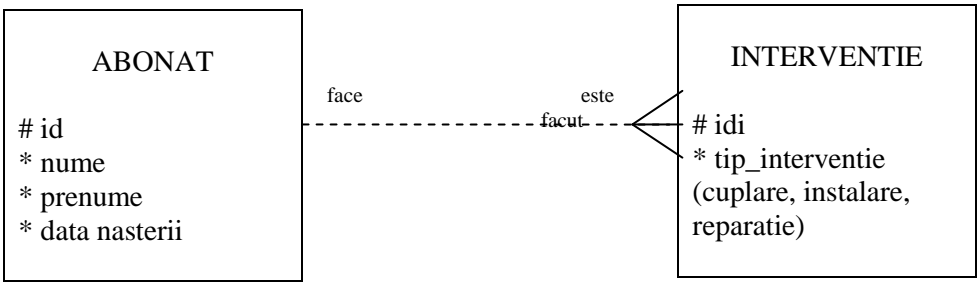

Se dă diagrama următoare şi se cere:

Pentru specializarea matematică–informatică:

1. Să se creeze tabelele corespunzătoare.
2. Să se creeze legătura.
3. Să se populeze tabelele (minim 3 abonaţi şi minim 5 intervenţii).
4. Să se afișeze abonații care își sărbătoresc ziua de naștere azi (ziua curentă).

Pentru specializarea matematică–informatică intensiv informatică:

1. Să se creeze tabelele corespunzătoare.
2. Să se creeze legătura.
3. Să se populeze tabelele (minim 3 abonaţi şi minim 5 intervenţii).
4. Să se afișeze abonații care își sărbătoresc ziua de naștere azi (ziua curentă).
5. Să se afișeze numărul de intervenții de fiecare tip.
6. Să se afișeze pentru un abonat al cărui nume se dă de la tastatură toate intervențiile făcute.

Programare

Scrieţi un program care citeşte de pe prima linie a fişierului *date.in* două numere naturale n, m cu $n < m$ şi scrie în fişierul *date.out* toate numerele prime din intervalul deschis (n,m). Numerele se scriu în ordine crescătoare, câte 10 numere pe fiecare linie a fişierului, numerele dintr-o linie fiind despărţite între ele prin câte un spaţiu. Dacă nu există niciun număr prim se va scrie un mesajul „Niciun număr prim” pe prima linie a fişierului.

Ex.	*date.in*	*date.out*	Explicaţie
	87 162	89 97 101 103 107 109 113 127 131 137 139 149 151 157	89 este primul număr prim mai mare decât 87, iar 157 este cel mai mare număr prim mai mic decât 162

date.in	*date.out*	Explicaţie
23 28	Niciun număr prim	în intervalul (23, 28) nu sunt numere prime

Tehnologia Informației și a Comunicațiilor

Copiați fișierele **atestat.doc**, **atestat2018.xls** și **atestat.pptx** în directorul cu numele vostru, creat pe desktop.

A. – TEHNOREDACTARE Deschideţi fişierul **atestat.doc,** efectuaţi modificările de mai jos şi salvaţi noul document cu numele **atestat1.doc**, păstrându-se şi documentul iniţial cu denumirea sa.

- Aliniaţi imaginea la centru;
- Stabiliţi formatul de pagină A4 şi marginile de 2 cm fiecare;

- Introduceţi la finalul documentului o reprezentare grafică de tip histogramă pentru mediile claselor a IX-a A, a IX-a B, a IX-a C şi a IX-a D la Limba română, Matematică şi Istorie.

B. – CALCUL TABELAR Deschideţi fişierul **atestat2018.xls**, fila **A** şi executaţi următoarele sarcini de lucru:

- Realizaţi o formatare condiţionată a datelor din coloana Preţ Euro astfel încât să se evidenţieze maximul dintre valorile din această coloană.
- Introduceţi o formulă în celula D5 pentru calcularea preţului în lei folosind adresarea absolută pentru celula C2. Copiaţi formula în celulele D6:D13.
- Calculaţi totalurile generale de pe rândul 14.

C. – PREZENTĂRI ELECTRONICE Deschideţi fişierul **atestat.pptx** din folderul de examen şi rezolvaţi următoarele cerinţe:

- Introduceţi numele vostru în caseta text pentru subtitlu din primul slide. Numele va fi scris cu font Arial, de dimensiune 35 pt;
- În slide-ul al doilea, stabiliţi marcatori de tip imagine pentru lista cu probele de examen;
- Inseraţi un hyperlink pe forma automată de pe ultimul slide, astfel încât la executarea unui click pe aceasta, să se deschidă primul slide.

Director,

Unitatea de învățământ:

Atestat Informatică 2018 – Biletul nr: 23.

Baze de date

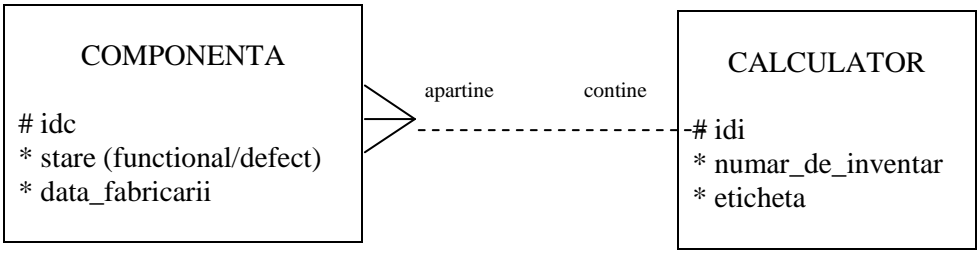

Se dă diagrama următoare şi se cere:

Pentru specializarea matematică–informatică:

1. Să se creeze tabelele corespunzătoare.
2. Să se creeze legătura.
3. Să se populeze tabelele (minim 3 calculatoare şi minim 5 componente).
4. Știind că termenul de garanție este de 2 ani, să se afișeze toate componentele ce au depășit acest termen.

Pentru specializarea matematică–informatică intensiv informatică:

1. Să se creeze tabelele corespunzătoare.
2. Să se creeze legătura.
3. Să se populeze tabelele (minim 3 calculatoare şi minim 5 componente).
4. Să se afișeze numărul de inventar al calculatoarelor ce au o etichetă citită de la tastatură, împreună cu toate componentele sale.
5. Știind că termenul de garanție este de 2 ani, să se afișeze toate componentele ce au depășit acest termen.
6. Să se afișeze calculatoarele ce au componentele defecte.

Programare

Se citeşte din fişierul *date.in* un număr natural *n* cu cel mult 9 cifre ($n \geq 2$). Să se afişeze în fişierul *date.out* descompunerea numărului *n* în factori primi. Se va folosi cel puţin un subprogram în rezolvarea cerinţei. Afişarea fiecărui factor şi a puterii corespunzătoare lui se face pe câte un rând al fişierului, conform exemplului de mai jos.

Ex	*date.in*	*date.out*	Explicaţie
	48	factorul 2 la puterea 4 factorul 3 la puterea 1	$48=2^4*3$

Tehnologia Informației și a Comunicațiilor

Copiați fișierele **atestat.doc**, **atestat2018.xls** și **atestat.pptx** în directorul cu numele vostru, creat pe desktop.

A. – TEHNOREDACTARE Deschideţi fişierul **atestat.doc,** efectuaţi modificările de mai jos şi salvaţi noul document cu numele **atestat1.doc**, păstrându-se şi documentul iniţial cu denumirea sa.

- Aliniaţi imaginea la dreapta;
- Stabiliţi pentru pagină orientarea portret şi marginile 2.5 cm fiecare;
- Introduceţi la finalul documentului o reprezentare grafică de tip sector de cerc pentru numărul de elevi corigenţi, numărul de elevi promovaţi cu medii între 5-6.99, numărul de elevi promovaţi cu medii între 7-8.99 şi numărul de elevi promovaţi cu medii între 9-10.

B. – CALCUL TABELAR Deschideţi fişierul **atestat2018.xls**, fila **B** şi executaţi următoarele sarcini de lucru:

- Folosind opţiunea Îngheţare panouri fixaţi pe ecran rândul doi.
- Introduceţi în celula G3 o funcţie care să afişeze textul „merit” dacă numărul din celula F3 este mai mare sau egal cu 9.00 sau textul studiu în caz contrar. Copiaţi formula în celulele G4:G12.
- Introduceţi în celula F14 o formulă care să calculeze media aritmetică a valorilor din domeniul F3:F12.

C. – PREZENTĂRI ELECTRONICE Deschideţi fişierul **atestat.pptx** din folderul de examen şi rezolvaţi următoarele cerinţe:

- Introduceţi textul „Atestat 2018” în forma automată de pe ultimul slide;
- Stabiliţi culoarea de fundal pentru toate diapozitivele: albastru în gradient;
- Pe ultimul slide, inseraţi un tabel cu 4 linii şi 2 coloane, pe care să îl completaţi ca şi în imagine, apoi formataţi textul astfel: antetul tabelului scris cu font Tahoma şi îngroşat, iar informaţia scrisă cu font Arial. Culoarea de fundal pentru tabel va fi verde, iar textul va avea culoare albastră.

Numele	**Vârsta**
Pop Ioan	37
Popescu Vasile	56
Ionescu Vlad	32

Director,

Unitatea de învățământ:

Atestat Informatică 2018 – Biletul nr: 24.

Baze de date

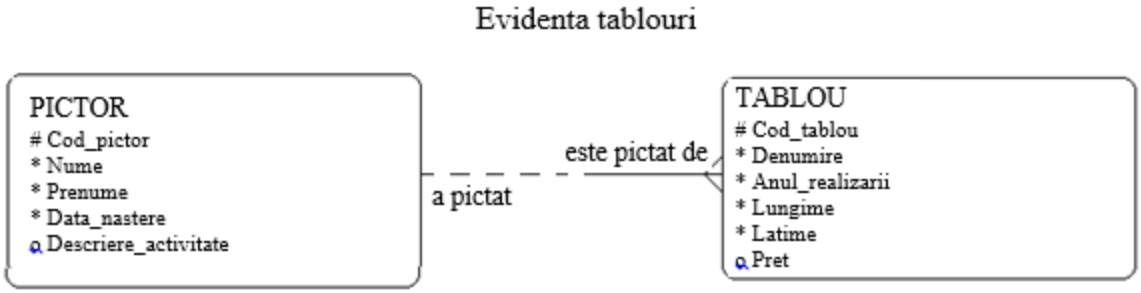

Se dă diagrama următoare şi se cere:

Pentru specializarea matematică–informatică:

1. Să se creeze tabelele corespunzătoare.
2. Să se creeze legătura.
3. Să se populeze tabelele (minim 3 pictori şi minim 5 tablouri).
4. Să se afişeze vârsta în ani împliniţi a celui mai tânăr pictor.

Pentru specializarea matematică–informatică intensiv informatică:

1. Să se creeze tabelele corespunzătoare.
2. Să se creeze legătura.
3. Să se populeze tabelele (minim 3 pictori şi minim 5 tablouri).
4. Să se afişeze toţi pictorii a căror aniversare este în luna curentă.
5. Să se afişeze numele şi prenumele celui mai tânăr pictor.
6. Să se afişeze datele despre tablouri şi pictorii lor grupate alfabetic după numele si prenumele pictorilor. Tablourile unui pictor se vor ordona descrescător după dimensiunea tabloului.

Programare

De pe prima linie a fişierlui *date.in* se citeşte n număr natural, $1 \le n \le 20$. Să se construiască recursiv triunghiul de numere ca în exemplul de mai jos fără a folosi nicio instrucţiune repetitivă. Afişarea triunghiului se va face în fişierul *date.out*, conform exemplului.

Ex	*date.in*	*date.out*
	5	1
		1 2
		1 2 3
		1 2 3 4
		1 2 3 4 5

Tehnologia Informației și a Comunicațiilor

Copiați fișierele **atestat.doc**, **atestat2018.xls** și **atestat.pptx** în directorul cu numele vostru, creat pe desktop.

A. – TEHNOREDACTARE Deschideţi fişierul **atestat.doc,** efectuaţi modificările de mai jos şi salvaţi noul document cu numele **atestat1.doc**, păstrându-se şi documentul iniţial cu denumirea sa.

- Copiaţi imaginea la sfârşitul documentului;
- Stabiliţi fontul celui de-al doilea paragraf din text Arial mărimea 14 şi aliniaţi-l la stânga;
- Introduceţi la finalul documentului o reprezentare grafică de tip histogramă pentru vânzările înregistrate de magazinele Albinuţa, Bobocelul, Căsuţa şi Diamantul la 4 produse alimentare.

B. – CALCUL TABELAR Deschideţi fişierul **atestat2018.xls**, fila **C** şi executaţi următoarele sarcini de lucru:

- Introduceţi celula E4 o formulă care să afişeze M (masculin) sau F (feminin) în funcţie de prima cifră a CNP-ului. Copiaţi formula în celulele E5:E13.
- Introduceţi în celulele D15 şi D16 formule care să afişeze, pe baza tabelului B3:E13, valorile solicitate.
- Sortaţi tabelul B3:E13 ascendent după coloana **Nume prenume**.

C. – PREZENTĂRI ELECTRONICE Deschideţi fişierul **atestat.pptx** din folderul de examen şi rezolvaţi următoarele cerinţe:

- Inhibaţi afişarea celui de-al doilea slide;
- Stabiliţi ca imagine de fundal pentru toate diapozitivele o imagine din memoria calculatorului la care susţineţi proba;
- Inseraţi un nou slide, pe care să introduceţi o diagramă de tip coloană, corespunzătoare tabelului de mai jos. Alegeţi pentru titlul diagramei textul „Persoane” şi coloraţi fundalul acesteia cu albastru în gradient.

Numele	**Vârsta**
Pop Ioan	37
Popescu Vasile	56
Ionescu Vlad	32

Director,

Unitatea de învățământ:

Atestat Informatică 2018 – Biletul nr: 25.

Baze de date

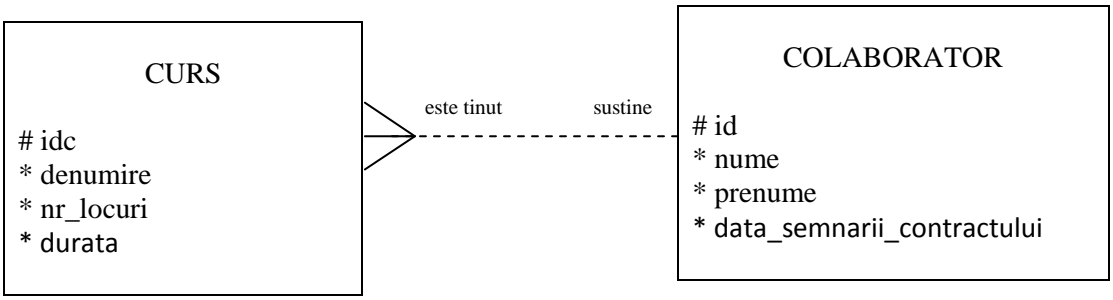

Se dă diagrama următoare şi se cere:

Pentru specializarea matematică–informatică:

1. Să se creeze tabelele corespunzătoare.
2. Să se creeze legătura.
3. Să se populeze tabelele (minim 3 colaborator şi minim 5 cursuri).
4. Să se afişeze durata totală a tuturor cursurilor în zile de formare, ştiind că o zi de formare are 8 ore.

Pentru specializarea matematică–informatică intensiv informatică:

1. Să se creeze tabelele corespunzătoare.
2. Să se creeze legătura.
3. Să se populeze tabelele (minim 3 colaborator şi minim 5 cursuri).
4. Să se afişeze durata totală a tuturor cursurilor în zile de formare, ştiind că o zi de formare are 8 ore.
5. Să se afişeze cel mai lung curs al fiecărui colaborator.
6. Să se afişeze toate cursurile cu mai mult de 5 locuri ale unui colaborator a cărui nume se citeşte de la tastatură.

Programare

De pe prima linie a fişierului *date.in* se citeşte n număr natural, $1 \le n \le 50$, de pe a doua linie se citesc n numere reale distincte ordonate crescător reprezentând elementele tabloului unidimensional v, iar de pe a treia linie un număr real x. Să se afişeze în fişierul *date.out* pe ce poziţie din tabloul v se găseşte numărul x. Dacă valoarea x nu se găseşte în tabloul v atunci se va afişa valoarea 0. Se va folosi o metodă eficientă de căutare.

Ex.	*date.in*	*date.out*	Explicaţie
	5 12 14 20 24 45 45	5	valoarea 45 se găseşte pe poziţia a 5-a in vectorul v

	date.in	*date.out*	Explicaţie
	4 50 65 88 89 13	0	valoarea 13 nu se găseşte în vectorul v

Tehnologia Informației și a Comunicațiilor

Copiați fișierele **atestat.doc**, **atestat2018.xls** și **atestat.pptx** în directorul cu numele vostru, creat pe desktop.

A. – TEHNOREDACTARE Deschideți fișierul **atestat.doc,** efectuaţi modificările de mai jos şi salvaţi noul document cu numele **atestat1.doc**, păstrându-se şi documentul iniţial cu denumirea sa.

- Mutaţi imaginea la sfârşitul documentului;
- Stabiliţi culoarea roşie pentru ultimul paragraf din text şi aliniaţi-l la dreapta;
- Introduceţi la finalul documentului o reprezentare grafică de tip sector de cerc pentru vânzările înregistrate de un magazin la 5 produse electronice.

B. – CALCUL TABELAR Deschideţi fişierul **atestat2018.xls**, fila **D** şi executaţi următoarele sarcini de lucru:

- Aplicaţi o bordură îngroşată de culoare roşie în partea de jos a celulelor A5:L5.
- Introduceţi în celula D19 o formulă pentru calculul valorii medii a veniturilor din trimestrul I.
- Introduceţi în celulele D20 şi F20 formule care să afişeze cheltuielile totale (lunare) maxime respectiv luna în care s-au înregistrat acele cheltuieli.

C. – PREZENTĂRI ELECTRONICE Deschideţi fişierul **atestat.pptx** din folderul de examen şi rezolvaţi următoarele cerinţe:

- Aplicaţi un sunet de aplauze pe primul slide;
- Aplicaţi un efect de animaţie de ieşire pe forma automată de pe ultimul slide;
- Inseraţi un hyperlink pe titlul celui de-al doilea slide, astfel încât la executarea unui click pe aceasta, să se acceseze adresa https://www.google.ro/.

Director,

Unitatea de învățământ:

Atestat Informatică 2018 – Biletul nr: 26.

Baze de date

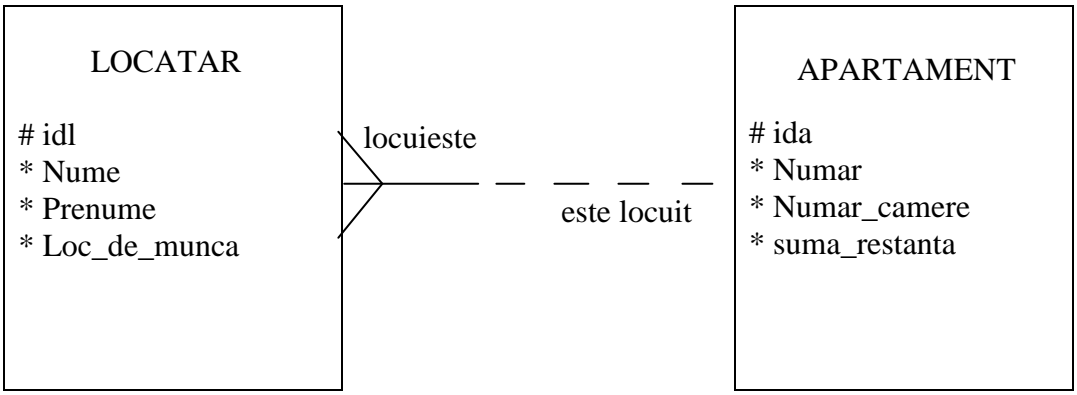

Se dă diagrama următoare şi se cere:

Pentru specializarea matematică–informatică:

1. Să se creeze tabelele corespunzătoare.
2. Să se creeze legătura.
3. Să se populeze tabelele (minim 3 apartamente şi minim 5 locatari).
4. Câți locatari au restanțe?

Pentru specializarea matematică–informatică intensiv informatică:

1. Să se creeze tabelele corespunzătoare.
2. Să se creeze legătura.
3. Să se populeze tabelele (minim 3 apartamente şi minim 5 locatari).
4. Câți locatari au restanțe?
5. Care este cea mai mare datorie și care sunt persoanele ce locuiesc în acest/aceste apartamente?
6. Să se afișeze locatarii și numărul apartamentului lor, care lucrează în același loc de muncă cu cel citit de la tastatură.

Programare

Fişierul *date.in* conţine pe prima linie o valoare naturală nenulă *n*, iar pe următoarele *n* linii, separate printr-un spaţiu, câte o pereche de numere naturale nenule reprezentând numărătorul, respectiv, numitorul unei fracţii ($2 \le n \le 10$). Să se determine suma acestor fracţii. Numărătorul şi numitorul fracţiei obţinute în forma ireductibilă (valori mai mici sau egale dacât 1000000000) vor fi scrise în fişierul *date.out* pe prima linie a acestuia separate printr-un spaţiu.

Ex.	*date.in*	*date.out*	Explicaţie
	4 7 6 1 3 1 4 2 5	43 20	$\frac{7}{6}+\frac{1}{3}+\frac{1}{4}+\frac{2}{5}=\frac{43}{20}$

Tehnologia Informației și a Comunicațiilor

Copiați fișierele **atestat.doc**, **atestat2018.xls** și **atestat.pptx** în directorul cu numele vostru, creat pe desktop.

A. – TEHNOREDACTARE Deschideți fișierul **atestat.doc,** efectuaţi modificările de mai jos şi salvaţi noul document cu numele **atestat1.doc**, păstrându-se şi documentul iniţial cu denumirea sa.

- Poziţionaţi imaginea în spatele textului;
- Stabiliţi fontul Comic Sans MS mărimea 12 pentru titlu şi aliniaţi-l la centru;
- Introduceţi la finalul documentului o reprezentare grafică de tip histogramă pentru numărul de goluri marcate de cele 5 echipe participante la campionatul de fotbal al şcolii.

B. – CALCUL TABELAR Deschideţi fişierul **atestat2018.xls**, fila **E** şi executaţi următoarele sarcini de lucru:

- Introduceţi în celula I7 o formulă care să afişeze **Da**, dacă persoana este restanţieră la plata cheltuielilor, respectiv, **Nu** în caz contrar.
- Sortaţi tabelul ascendent după coloana **Total de plată**.
- Completaţi celulele D18:F18, G20 şi H22 cu formule care să calculeze valorile solicitate.

C. – PREZENTĂRI ELECTRONICE Deschideţi fişierul **atestat.pptx** din folderul de examen şi rezolvaţi următoarele cerinţe:

- Realizaţi numerotarea automată a listei de pe al doilea slide;
- Schimbaţi culoarea de fundal a formei automate din ultimul slide;

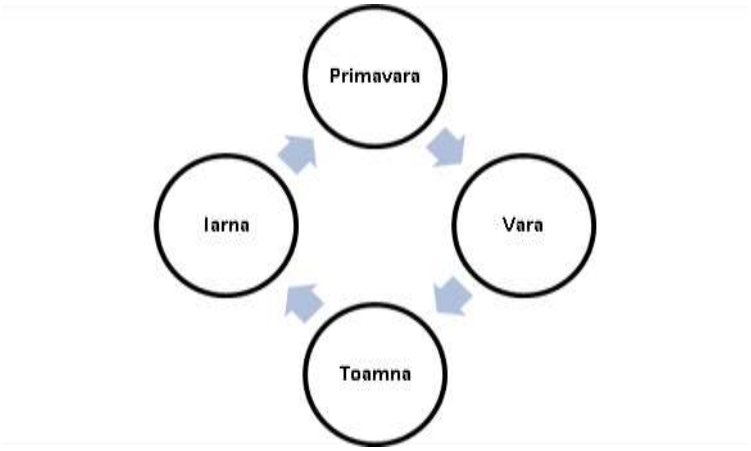

- Inseraţi un nou slide, în care să introduceţi organigrama de tip cliclic din imaginea de mai jos. Coloraţi cu portocaliu fundalul fiecărei componente şi textul cu negru.

Director,

Unitatea de învățământ:

Atestat Informatică 2018 – Biletul nr: 27.

Baze de date

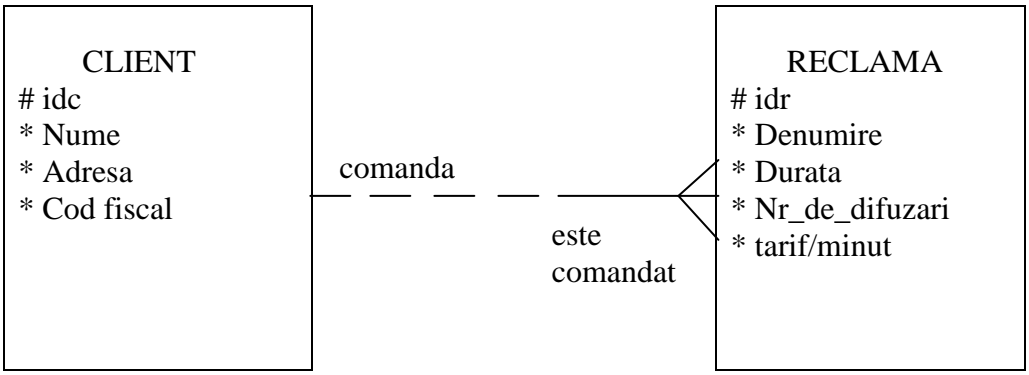

Se dă diagrama următoare şi se cere:

Pentru specializarea matematică–informatică:

1. Să se creeze tabelele corespunzătoare.
2. Să se creeze legătura.
3. Să se populeze tabelele (minim 3 clienţi şi minim 5 reclame).
4. Să se afişeze reclamele cu durata mai scurtă de 5 minute.

Pentru specializarea matematică–informatică intensiv informatică:

1. Să se creeze tabelele corespunzătoare.
2. Să se creeze legătura.
3. Să se populeze tabelele (minim 3 clienţi şi minim 5 reclame).
4. Să se afişeze pentru un client citit de la tastatură denumirile tuturor reclamelor comandate precum și prețul pe care l-a plătit pentru difuzarea lor.
5. Să se afişeze reclama cea mai lungă (va fi unică).
6. Să se afişeze reclama cea mai ieftină pe minut, comandată, ce corespunde fiecărui cod fiscal.

Programare

Fişierul *date.in* conţine pe unica sa linie un număr natural n ($n \leq 1000000000$). Să se determine „cifra de control” a acestui număr, efectuând suma cifrelor sale, apoi suma cifrelor acestei sume, etc., până se obţine o sumă formată dintr-o singură cifră. Rezultatul obţinut va fi scris în fişierul *date.out*.

Ex.	*date.in*	*date.out*	Explicaţie
	1971	9	1971→18→9

Tehnologia Informației și a Comunicațiilor

Copiați fișierele **atestat.doc**, **atestat2018.xls** și **atestat.pptx** în directorul cu numele vostru, creat pe desktop.

A. – TEHNOREDACTARE Deschideţi fişierul **atestat.doc,** efectuaţi modificările de mai jos şi salvaţi noul document cu numele **atestat1.doc**, păstrându-se şi documentul iniţial cu denumirea sa.

- Încadraţi imaginea cu un chenar la alegere;
- Spaţiaţi rândurile din al doilea paragraf la 1.5 rânduri şi stabiliţi spaţiul înainte şi după paragraf la 6 puncte;
- Introduceţi la finalul documentului o reprezentare grafică de tip sector de cerc pentru voturile obţinute de candidaţii Alina, Bogdan, Corina, Daniel şi Elvira în alegerile pentru Consiliul Şcolar al Elevilor.

B. – CALCUL TABELAR Deschideţi fişierul **atestat2018.xls**, fila **F** şi executaţi următoarele sarcini de lucru:

- Formataţi grupul de celule E7:H16 astfel încât să prezinte simbolul monetar lei şi 2 zecimale.
- Introduceţi în celula G7 o formulă pentru a calcula 52% din valoarea înscrisă în celula E7. Copiaţi formula în celulele G8:G16.
- Introduceţi în celula E20 o funcţie care să afişeze textul **Da** dacă numărul din celula E19 este mai mic decât 8000 sau textul **Nu** în caz contrar.

C. – PREZENTĂRI ELECTRONICE Deschideţi fişierul **atestat.pptx** din folderul de examen şi rezolvaţi următoarele cerinţe:

- Umpleţi forma automată de pe ultimul slide cu o textură la alegere;
- Realizaţi numerotarea automată a slide-urilor. Numărul de ordine al primului slide nu va fi afişat;

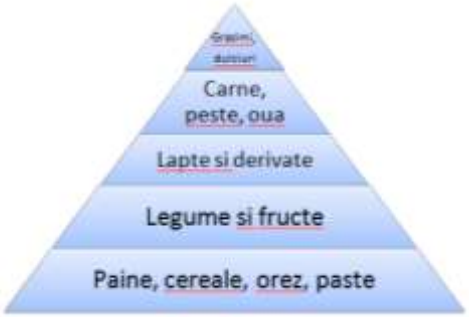

- Inseraţi un nou slide, în care să reprezentaţi „Piramida alimentelor” utilizând o organigramă adecvată. Formataţi dimensiunea textului, astfel încât să se încadreze în interiorul fiecărei forme. Coloraţi fundalul formelor cu albastru în gradient, iar textul cu negru.

Director,

Unitatea de învățământ:

Atestat Informatică 2018 – Biletul nr: 28.

Baze de date

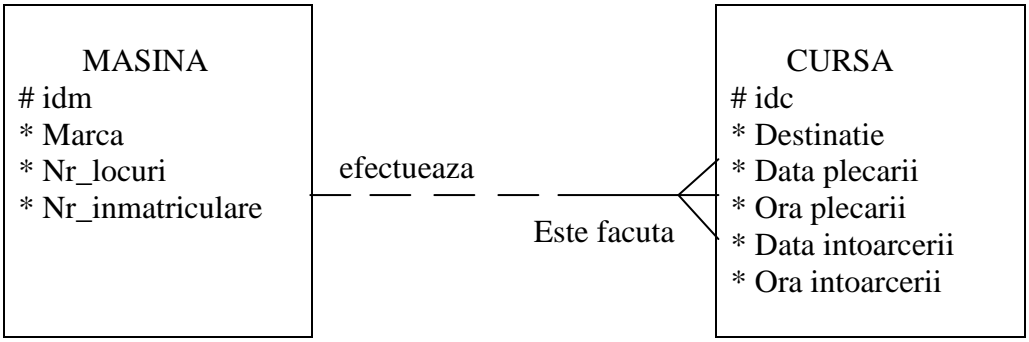

Se dă diagrama următoare şi se cere:

Pentru specializarea matematică–informatică:

1. Să se creeze tabelele corespunzătoare.
2. Să se creeze legătura.
3. Să se populeze tabelele (minim 3 masini şi minim 5 curse).
4. Să se afişeze cursele ce durează mai mult de o zi.

Pentru specializarea matematică–informatică intensiv informatică:

1. Să se creeze tabelele corespunzătoare.
2. Să se creeze legătura.
3. Să se populeze tabelele (minim 3 masini şi minim 5 curse).
4. Să se afişeze cursele ce durează mai mult de o zi.
5. Să se afișeze mașinile având o marcă citită de la tastatură împreună cu toate cursele făcute.
6. Câte persoane ar fi putut transporta o mașină având numărul de înmatriculare dat?

Programare

Fişierul *date.in* conţine pe unica sa linie, separate prin spaţii, trei numere naturale nenule, *a*, *b* şi *n*, $0 \le a < b \le 10000$, $0 < n \le 10000$. Să se determine primele *n* zecimale ale fracţiei *a/b*. Cifrele determinate vor fi scrise în fişierul *date.out* pe o singură linie.

Ex.	*date.in*	*date.out*	Explicaţie
	5 23 5	21739	$\frac{5}{23} = 0.21739...$

Tehnologia Informației și a Comunicațiilor

Copiați fișierele **atestat.doc**, **atestat2018.xls** și **atestat.pptx** în directorul cu numele vostru, creat pe desktop.

A. – TEHNOREDACTARE Deschideţi fişierul **atestat.doc,** efectuaţi modificările de mai jos şi salvaţi noul document cu numele **atestat1.doc**, păstrându-se şi documentul iniţial cu denumirea sa.

- Formataţi imaginea în tonuri de gri;
- Aliniaţi titlul la centru şi spaţiaţi caracterele acestuia la 5 puncte;
- Introduceţi la finalul documentului o reprezentare grafică de tip histogramă pentru numărul de absenţe înregistrat de elevii claselor a XII-a A, a XII-a B, a XII-a C şi a XII-a D.

.

B. – CALCUL TABELAR Deschideţi fişierul **atestat2018.xls**, fila **G** şi executaţi următoarele sarcini de lucru:

- Introduceţi în celulele G9 şi M9 formule pentru calculul sumei valorilor din celulele C9:F9, respectiv I9:L9. Copiaţi formula în celulele G10:G19 şi M10:M19.
- Introduceţi un comentariu celulei G7, care să conţină textul: **Vânzări lunare totale**.
- Selectaţi grupul de celule B9:M19 şi sortaţi datele ascendent în funcţie de coloana **Tip Maşină**.

C. – PREZENTĂRI ELECTRONICE Deschideţi fişierul **atestat.pptx** din folderul de examen şi rezolvaţi următoarele cerinţe:

- Stabiliţi un efect de tranziţie pentru slide-ul al doilea;
- Pe primul slide, inseraţi data curentă;

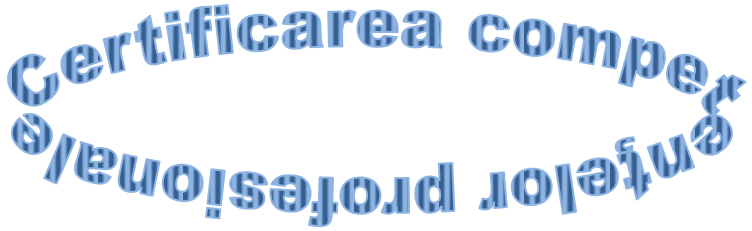

- Introduceţi textul „Certificarea compeţentelor profesionale” pe ultimul slide, utilizând scriere artistică de culoare albastră. Aplicaţi textului setările necesare pentru a arăta aproximativ ca cel din imagine.

Director,

Unitatea de învățământ:

Atestat Informatică 2018 – Biletul nr: 29.

Baze de date

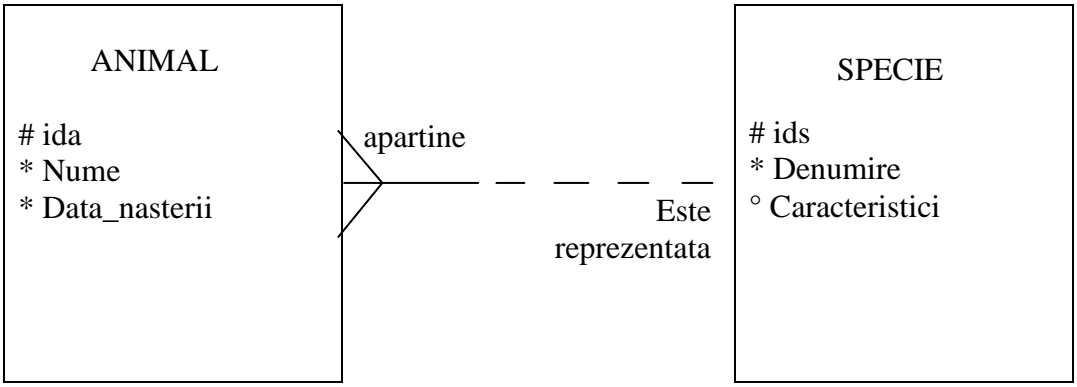

Se dă diagrama următoare şi se cere:

Pentru specializarea matematică–informatică:

1. Să se creeze tabelele corespunzătoare.
2. Să se creeze legătura.
3. Să se populeze tabelele (minim 3 specii şi minim 5 animale).
4. Care este cel mai vârstnic urs din grădina zoologică?

Pentru specializarea matematică–informatică intensiv informatică:

1. Să se creeze tabelele corespunzătoare.
2. Să se creeze legătura.
3. Să se populeze tabelele (minim 3 specii şi minim 5 animale).
4. Care este cel mai vârstnic urs din grădina zoologică?
5. Să se afișeze numele și vârsta în ani impliniți ale animalelor grupate pe specii în ordine decrescătoare a vârstelor lor.
6. Să se afișeze toate animalele dintr-o specie a cărei denumire se dă de la tastatură.

Programare

Să se determine toate numerele naturale prime de trei cifre care citite invers sunt tot numere prime. Rezultatele obţinute vor fi scrise în fişierul *date.out*, câte unul pe fiecare linie a fişierului.

Ex.	*date.out*	Explicaţie
	101	două astfel de numere sunt 101 şi 167
	…	
	167	
	…	

Tehnologia Informației și a Comunicațiilor

Copiați fișierele **atestat.doc**, **atestat2018.xls** și **atestat.pptx** în directorul cu numele vostru, creat pe desktop.

A. – TEHNOREDACTARE Deschideți fișierul **atestat.doc,** efectuaţi modificările de mai jos şi salvaţi noul document cu numele **atestat1.doc**, păstrându-se şi documentul iniţial cu denumirea sa.

- Aliniaţi imaginea la centru;
- Stabiliţi pentru pagină orientarea portret şi marginile 2.5 cm fiecare;

- Introduceţi la finalul documentului o reprezentare grafică de tip histogramă pentru vânzările înregistrate de magazinele Albinuţa, Bobocelul, Căsuţa şi Diamantul la 4 produse alimentare.

B. – CALCUL TABELAR Deschideţi fişierul **atestat2018.xls**, fila **A1** şi executaţi următoarele sarcini de lucru:

- Realizaţi o formatare condiţionată a datelor din coloana Preţ Euro astfel încât să se evidenţieze maximul dintre valorile din această coloană.
- Introduceţi în celula D5 o funcţie care să afişeze textul „scump” dacă numărul din celula C3 este mai mare sau egal cu 200 sau textul „normal” în caz contrar. Copiaţi formula în celulele D6:D13.
- Sortaţi tabelul A4:D13 ascendent după coloana **Produs**.

C. – PREZENTĂRI ELECTRONICE Deschideţi fişierul **atestat.pptx** din folderul de examen şi rezolvaţi următoarele cerinţe:

- Introduceţi numele vostru în caseta text pentru subtitlu din primul slide. Numele va fi scris cu font Arial, de dimensiune 35 pt;
- Stabiliţi culoarea de fundal pentru toate diapozitivele: albastru în gradient;
- Inseraţi un nou slide, pe care să introduceţi o diagramă de tip coloană, corespunzătoare tabelului de mai jos. Alegeţi pentru titlul diagramei textul „Persoane” şi coloraţi fundalul acesteia cu albastru în gradient.

Numele	**Vârsta**
Pop Ioan	37
Popescu Vasile	56
Ionescu Vlad	32

Director,

Unitatea de învățământ:

Atestat Informatică 2018 – Biletul nr: 30.

Baze de date

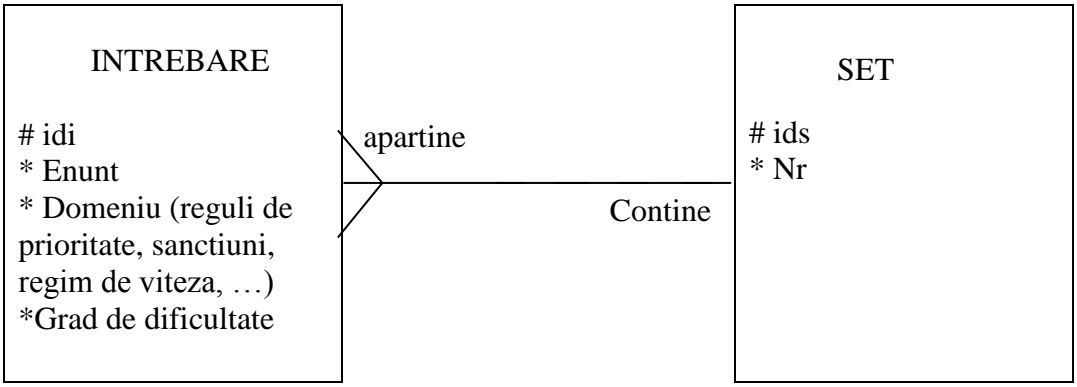

Se dă diagrama următoare şi se cere:

Pentru specializarea matematică–informatică:

1. Să se creeze tabelele corespunzătoare.
2. Să se creeze legătura.
3. Să se populeze tabelele (minim 3 seturi şi minim 5 întrebări).
4. Să se afişeze toate întrebările pentru un domeniu şi un grad de dificultate dat de la tastatură.

Pentru specializarea matematică–informatică intensiv informatică:

1. Să se creeze tabelele corespunzătoare.
2. Să se creeze legătura.
3. Să se populeze tabelele (minim 3 seturi şi minim 5 întrebări).
4. Să se afişeze toate întrebările pentru un domeniu şi un grad de dificultate dat de la tastatură.
5. Pentru a verifica dacă fiecare set are acelaşi număr de întrebări să se afişeze toate seturile cu numărul de întrebări corespunzătoare.
6. Să se afişeze enunţurile unui set dat.

Programare

Un număr natural *n* este deosebit dacă există un număr natural *m* cu proprietatea că adunând acest număr *m* cu suma cifrelor numărului *m* se obţine numărul *n*. Fişierul *date.in* conţine pe unica sa linie un număr natural *n* ($n \leq 1000000000$). Să se verifice dacă acest număr este deosebit. Rezultatul verificării va fi scris în fişierul *date.out* pe unica linie a acestui fişier sub forma unui mesaj corespunzător (DA sau NU după cum numărul are proprietatea respectivă sau nu).

Ex.

date.in	*date.out*	Explicaţie
1235	DA	1235 poate fi scris ca 1225+10

date.in	*date.out*
20	NU

Tehnologia Informației și a Comunicațiilor

Copiați fișierele **atestat.doc**, **atestat2018.xls** și **atestat.pptx** în directorul cu numele vostru, creat pe desktop.

A. – TEHNOREDACTARE Deschideți fișierul **atestat.doc,** efectuaţi modificările de mai jos şi salvaţi noul document cu numele **atestat1.doc**, păstrându-se şi documentul iniţial cu denumirea sa.

- Aliniaţi imaginea la dreapta;
- Stabiliţi fontul celui de-al doilea paragraf din text Arial mărimea 14 şi aliniaţi-l la stânga;
- Introduceţi la finalul documentului o reprezentare grafică de tip sector de cerc pentru vânzările înregistrate de un magazin la 5 produse electronice.

B. – CALCUL TABELAR Deschideţi fişierul **atestat2018.xls**, fila **B1** şi executaţi următoarele sarcini de lucru:

- Folosind opţiunea Îngheţare panouri fixaţi pe ecran rândul doi.
- Introduceţi în celula F14 o formulă care să afişeze media generală a bursierilor.
- Introduceţi în celulele F15 şi F16 formule care să afişeze media minimă respectiv media maximă a burselor acordate.

C. – PREZENTĂRI ELECTRONICE Deschideţi fişierul **atestat.pptx** din folderul de examen şi rezolvaţi următoarele cerinţe:

- Introduceţi textul „Atestat 2018” în forma automată de pe ultimul slide;
- Stabiliţi ca imagine de fundal pentru toate diapozitivele o imagine din memoria calculatorului la care susţineţi proba;
- Inseraţi un hyperlink pe titlul celui de-al doilea slide, astfel încât la executarea unui click pe aceasta, să se acceseze adresa https://www.google.ro/.

Director,

Unitatea de învățământ:

Atestat Informatică 2018 – Biletul nr: 31.

Baze de date

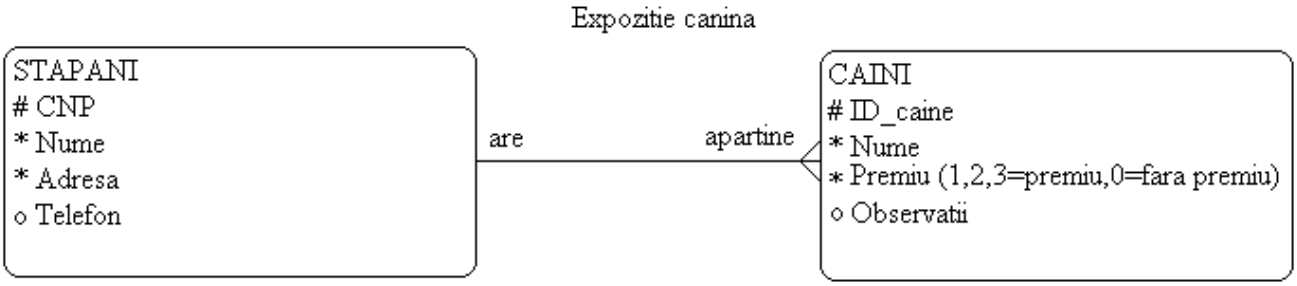

Se dă diagrama următoare şi se cere:

Pentru specializarea matematică–informatică:

1. Să se creeze tabelele corespunzătoare.
2. Să se creeze legătura.
3. Să se populeze tabelele (minim 3 stăpâni şi minim 5 câini).
4. Să se afişeze câinii cu numele citit de la tastatură.

Pentru specializarea matematică–informatică intensiv informatică:

1. Să se creeze tabelele corespunzătoare.
2. Să se creeze legătura.
3. Să se populeze tabelele (minim 3 stăpâni şi minim 5 câini).
4. Să se afişeze câinii cu numele citit de la tastatură.
5. Să se afişeze lista stăpânilor cu numărul de câini ai fiecăruia.
6. Să se afişeze lista câinilor pe categorii de premii, împreună cu numele stăpânilor.

Programare

Fişierul *date.in* conţine pe unica sa linie un număr natural nenul *n* reprezentând numărul de pagini ale unei cărţi ($20 \le n \le 10000$). Să se determine câte cifre au fost folosite la paginarea cărţii. Rezultatul obţinut va fi scris în fişierul *date.out*.

Ex.	*date.in*	*date.out*
	100	192
	date.in	*date.out*
	15	21

Tehnologia Informației și a Comunicațiilor

Copiați fișierele **atestat.doc**, **atestat2018.xls** și **atestat.pptx** în directorul cu numele vostru, creat pe desktop.

A. – TEHNOREDACTARE Deschideți fișierul **atestat.doc,** efectuaţi modificările de mai jos şi salvaţi noul document cu numele **atestat1.doc**, păstrându-se şi documentul iniţial cu denumirea sa.

- Copiaţi imaginea la sfârşitul documentului;
- Stabiliţi culoarea roşie pentru ultimul paragraf din text şi aliniaţi-l la dreapta;

- Introduceţi la finalul documentului o reprezentare grafică de tip histogramă pentru numărul de goluri marcate de cele 5 echipe participante la campionatul de fotbal al şcolii.

B. – CALCUL TABELAR Deschideţi fişierul **atestat2018.xls**, fila **C1** şi executaţi următoarele sarcini de lucru:

- Introduceţi celula E4 o formulă care să afişeze M (masculin) sau F (feminin) în funcţie de prima cifră a CNP-ului. Copiaţi formula în celulele E5:E13.
- Introduceţi în celula D15 o formulă pentru calculul numărului de elevi.
- Completaţi celulele D16 o formulă pentru calculul numărului de fete.

C. – PREZENTĂRI ELECTRONICE Deschideţi fişierul **atestat.pptx** din folderul de examen şi rezolvaţi următoarele cerinţe:

- Inhibaţi afişarea celui de-al doilea slide;
- Aplicaţi un efect de animaţie de ieşire pe forma automată de pe ultimul slide;

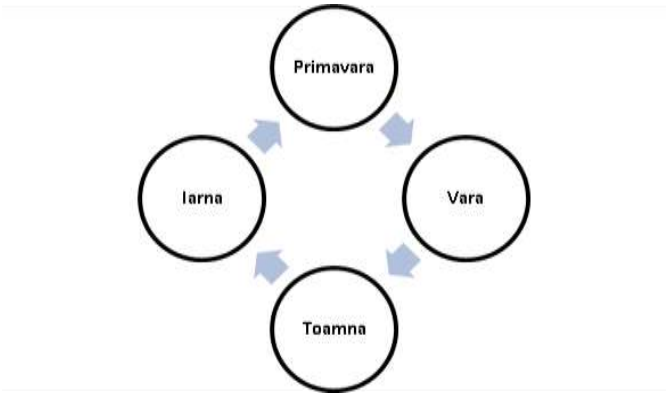

- Inseraţi un nou slide, în care să introduceţi organigrama de tip cliclic din imaginea de mai jos. Coloraţi cu portocaliu fundalul fiecărei componente şi textul cu negru.

Director,

Unitatea de învățământ:

Atestat Informatică 2018 – Biletul nr: 32.

Baze de date

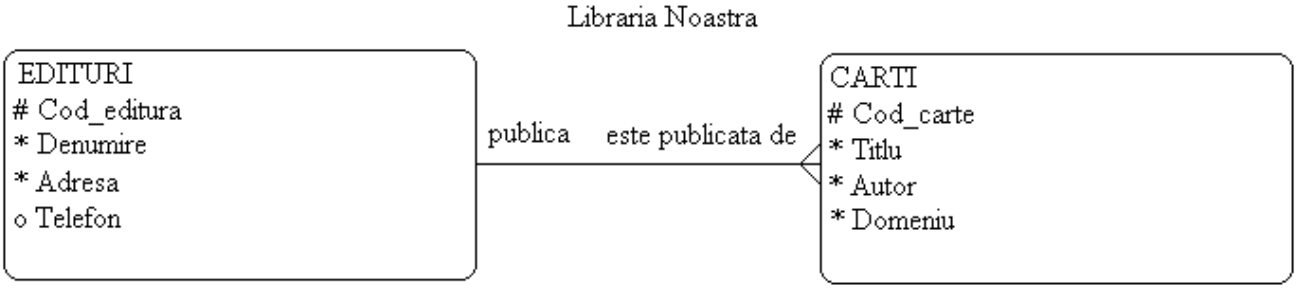

Se dă diagrama următoare şi se cere:

Pentru specializarea matematică–informatică:

1. Să se creeze tabelele corespunzătoare.
2. Să se creeze legătura.
3. Să se populeze tabelele (minim 3 edituri şi minim 5 cărţi).
4. Să se afişeze cărţile dintr-un domeniu citit de la tastatură.

Pentru specializarea matematică–informatică intensiv informatică:

1. Să se creeze tabelele corespunzătoare.
2. Să se creeze legătura.
3. Să se populeze tabelele (minim 3 edituri şi minim 5 cărţi).
4. Să se afişeze cărţile dintr-un domeniu citit de la tastatură.
5. Să se afişeze lista editurilor cu cărţile apărute la fiecare dintre acestea.
6. Să se afişeze lista cărţilor pe domenii, împreună cu editurile la care sunt publicate.

Programare

Fişierul *date.in* conţine pe unica sa linie, separate printr-un spaţiu, două numere naturale nenule, a şi b ($1 \le a,b \le 1000000000$). Să se verifice dacă aceste numere pot fi termeni consecutivi ai şirului Fibonacci (1,1,2,3,5,8,…). Rezultatul verificării va fi scris în fişierul *date.out* pe unica linie a acestui fişier sub forma unui mesaj corespunzător (DA sau NU după cum cele două numere sunt termeni consecutivi ai şirului Fibonacci sau nu).

Ex.

date.in	*date.out*
2 3	DA

date.in	*date.out*
89 55	DA

date.in	*date.out*
4 5	NU

Tehnologia Informației și a Comunicațiilor

Copiați fișierele **atestat.doc**, **atestat2018.xls** și **atestat.pptx** în directorul cu numele vostru, creat pe desktop.

A. – TEHNOREDACTARE Deschideți fișierul **atestat.doc,** efectuaţi modificările de mai jos şi salvaţi noul document cu numele **atestat1.doc**, păstrându-se şi documentul iniţial cu denumirea sa.

- Mutaţi imaginea la sfârşitul documentului;
- Stabiliţi fontul Comic Sans MS mărimea 12 pentru titlu şi aliniaţi-l la centru;
- Introduceţi la finalul documentului o reprezentare grafică de tip sector de cerc pentru voturile obţinute de candidaţii Alina, Bogdan, Corina, Daniel şi Elvira în alegerile pentru Consiliul Şcolar al Elevilor.

B. – CALCUL TABELAR Deschideţi fişierul **atestat2018.xls**, fila **D1** şi executaţi următoarele sarcini de lucru:

- Aplicaţi o bordură îngroşată de culoare albastră în partea de jos a celulelor A5:L5.
- Aplicaţi o formatare condiţională pentru celulele din zona A8:L12 astfel încât să coloraţi cu roşu fundalul celulelor care conţin numere cu cel puţin 3 cifre.
- Introduceţi în celula A21 o formulă care să afişeze textul „Da” dacă totalul cheltuielilor de întreţinere este mai mare decât totalul cheltuielilor cu energia electrică respectiv „Nu” în caz contrar.

C. – PREZENTĂRI ELECTRONICE Deschideţi fişierul **atestat.pptx** din folderul de examen şi rezolvaţi următoarele cerinţe:

- Aplicaţi un sunet de aplauze pe primul slide;
- Schimbaţi culoarea de fundal a formei automate din ultimul slide;

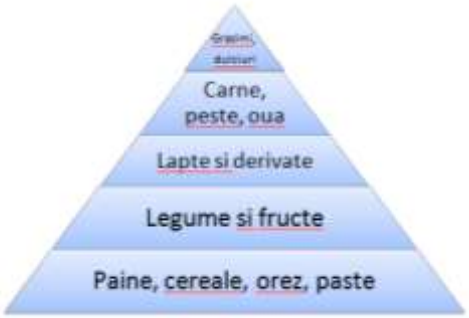

- Inseraţi un nou slide, în care să reprezentaţi „Piramida alimentelor” utilizând o organigramă adecvată. Formataţi dimensiunea textului, astfel încât să se încadreze în interiorul fiecărei forme. Coloraţi fundalul formelor cu albastru în gradient, iar textul cu negru.

Director,

Unitatea de învăţământ:

Atestat Informatică 2018 – Biletul nr: 33.

Baze de date

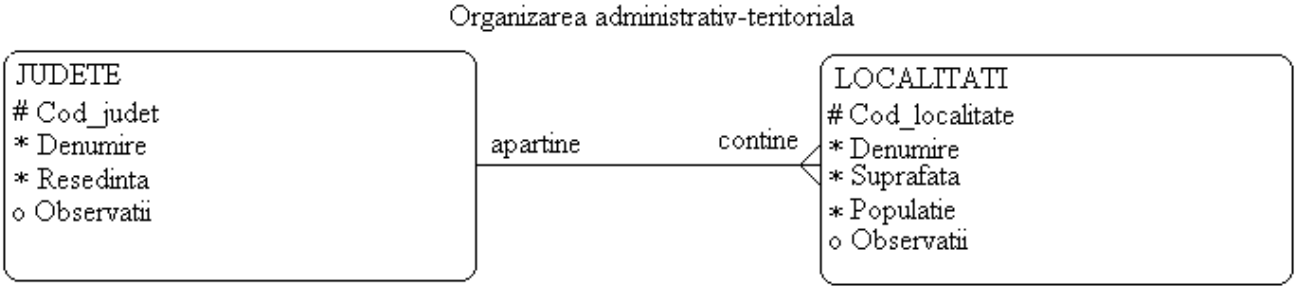

Se dă diagrama următoare şi se cere:

Pentru specializarea matematică–informatică:

1. Să se creeze tabelele corespunzătoare.
2. Să se creeze legătura.
3. Să se populeze tabelele (minim 3 judete şi minim 5 localitati).
4. Să se afişeze localităţile dintr-un judeţ citit de la tastatură.

Pentru specializarea matematică–informatică intensiv informatică:

1. Să se creeze tabelele corespunzătoare.
2. Să se creeze legătura.
3. Să se populeze tabelele (minim 3 judete şi minim 5 localitati).
4. Să se afişeze localităţile dintr-un judeţ citit de la tastatură.
5. Să se afişeze lista judeţelor cu numărul de localităţi, suprafaţa şi populaţia totală a fiecăruia.
6. Să se afişeze lista localităţilor împreună cu judeţele din care fac parte.

Programare

Fişierul *date.in* conţine pe unica sa linie un număr natural n ($n \leq 1000000000$). Să se determine toate reprezentările posibile ale acestui număr ca sumă de numere naturale nenule consecutive. Aceste reprezentări vor fi scrise în fişierul *date.out*, câte una pe fiecare linie a fişierului; numerele din cadrul fiecărei reprezentări vor fi separate prin spaţii.

Ex.

date.in	*date.out*
15	1 2 3 4 5 4 5 6 7 8

date.in	*date.out*
50	8 9 10 11 12 11 12 13 14

Tehnologia Informației și a Comunicațiilor

Copiați fișierele **atestat.doc**, **atestat2018.xls** și **atestat.pptx** în directorul cu numele vostru, creat pe desktop.

A. – TEHNOREDACTARE Deschideți fișierul **atestat.doc,** efectuaţi modificările de mai jos şi salvaţi noul document cu numele **atestat1.doc**, păstrându-se şi documentul iniţial cu denumirea sa.

- Poziţionaţi imaginea în spatele textului;
- Spaţiaţi rândurile din al doilea paragraf la 1.5 rânduri şi stabiliţi spaţiul înainte şi după paragraf la 6 puncte;
- Introduceţi la finalul documentului o reprezentare grafică de tip histogramă pentru numărul de absenţe înregistrat de elevii claselor a XII-a A, a XII-a B, a XII-a C şi a XII-a D.

B. – CALCUL TABELAR Deschideţi fişierul **atestat2018.xls**, fila **E1** şi executaţi următoarele sarcini de lucru:

- Introduceţi în celula I7 o formulă care să afişeze **Da**, dacă persoana este restanţieră la plata cheltuielilor, respectiv, **Nu** în caz contrar şi apoi copiaţi formula pentru celelalte persoane.
- Introduceţi în celula J7 introduceţi o formulă care să calculeze procentul din totalul de plată achitat şi apoi copiaţi formula pentru celelalte persoane.
- Sortaţi datele ascendent după coloanele **Nume** şi **Prenume**.

C. – PREZENTĂRI ELECTRONICE Deschideţi fişierul **atestat.pptx** din folderul de examen şi rezolvaţi următoarele cerinţe:

- Realizaţi numerotarea automată a listei de pe al doilea slide;
- Realizaţi numerotarea automată a slide-urilor. Numărul de ordine al primului slide nu va fi afişat;

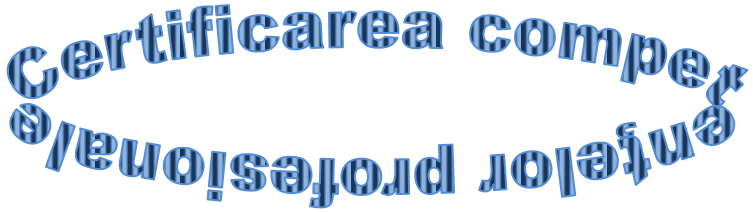

- Introduceţi textul „Certificarea competentelor profesionale” pe ultimul slide, utilizând scriere artistică de culoare albastră. Aplicaţi textului setările necesare pentru a arăta aproximativ ca cel din imagine.

Director,

Unitatea de învățământ:

Atestat Informatică 2018 – Biletul nr: 34.

Baze de date

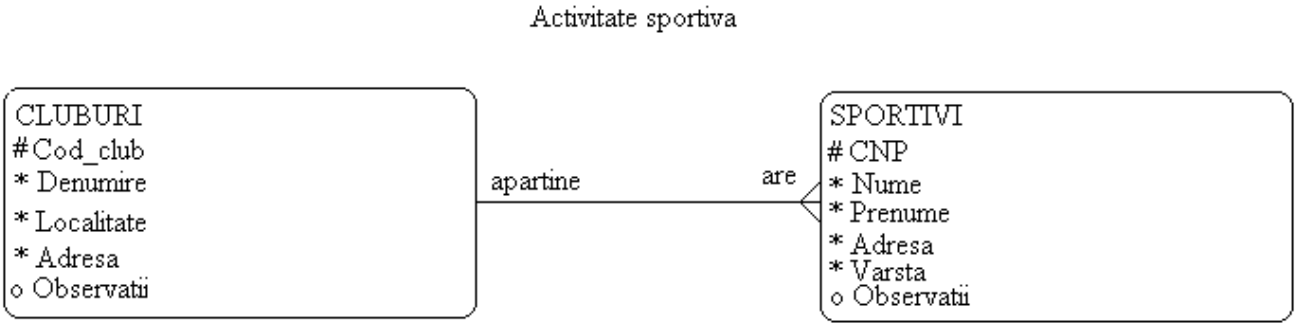

Se dă diagrama următoare şi se cere:

Pentru specializarea matematică–informatică:

1. Să se creeze tabelele corespunzătoare.
2. Să se creeze legătura.
3. Să se populeze tabelele (minim 3 cluburi şi minim 5 sportivi).
4. Să se afişeze sportivii de la clubul cu denumirea citită de la tastatură.

Pentru specializarea matematică–informatică intensiv informatică:

1. Să se creeze tabelele corespunzătoare.
2. Să se creeze legătura.
3. Să se populeze tabelele (minim 3 cluburi şi minim 5 sportivi).
4. Să se afişeze sportivii de la clubul cu denumirea citită de la tastatură.
5. Să se afişeze lista cluburilor cu media vârstelor sportivilor fiecăruia.
6. Să se afişeze lista sportivilor care au vârsta citită de la tastatură împreună cu cluburile lor.

Programare

Un număr natural se numeşte „super prim” dacă numărul respectiv şi toate prefixele acestuia sunt numere prime. Fişierul *date.in* conţine pe unica sa linie un număr natural n ($n \leq 1000000000$). Să se verifice dacă acest număr este „super prim” şi, în caz afirmativ, să se determine prefixele sale. Rezultatul verificării va fi scris în fişierul *date.out* pe prima linie a acestui fişier sub forma unui mesaj corespunzător (DA sau NU după cum numărul este „super prim” sau nu); dacă numărul este „super prim”, fiecare următoare linie a fişierului va conţine câte un prefix al numărului respectiv.

Ex.

date.in	*date.out*	Explicaţie
239	DA 2 23	numărul 239 este prim; prefixele sale (2 şi 23) sunt numere prime

date.in	*date.out*	Explicaţie
17	NU	numărul 17 este prim; prefixul său (1) nu este prim

Tehnologia Informației și a Comunicațiilor

Copiați fișierele **atestat.doc**, **atestat2018.xls** și **atestat.pptx** în directorul cu numele vostru, creat pe desktop.

A. – TEHNOREDACTARE Deschideți fișierul **atestat.doc,** efectuaţi modificările de mai jos şi salvaţi noul document cu numele **atestat1.doc**, păstrându-se şi documentul iniţial cu denumirea sa.

- Încadraţi imaginea cu un chenar la alegere;
- Aliniaţi titlul la centru şi spaţiaţi caracterele acestuia la 5 puncte;
- Introduceţi la finalul documentului o reprezentare grafică de tip histogramă pentru mediile claselor a IX-a A, a IX-a B, a IX-a C şi a IX-a D la Limba română, Matematică şi Istorie.

B. – CALCUL TABELAR Deschideţi fişierul **atestat2018.xls**, fila **F1** şi executaţi următoarele sarcini de lucru:

- Formataţi grupul de celule E7:H16 astfel încât să prezinte simbolul monetar lei şi 2 zecimale.
- Introduceţi în celulele din zona H7:H16 formule pentru calculul salariilor nete ale persoanelor.
- Introduceţi în celula H19 o formulă pentru calculul totalului salariilor nete.

C. – PREZENTĂRI ELECTRONICE Deschideţi fişierul **atestat.pptx** din folderul de examen şi rezolvaţi următoarele cerinţe:

- Umpleţi forma automată de pe ultimul slide cu o textură la alegere;
- Pe primul slide, inseraţi data curentă;
- Inseraţi un hyperlink pe forma automată de pe ultimul slide, astfel încât la executarea unui click pe aceasta, să se deschidă primul slide.

Director,

Unitatea de învăţământ:

Atestat Informatică 2018 – Biletul nr: 35.

Baze de date

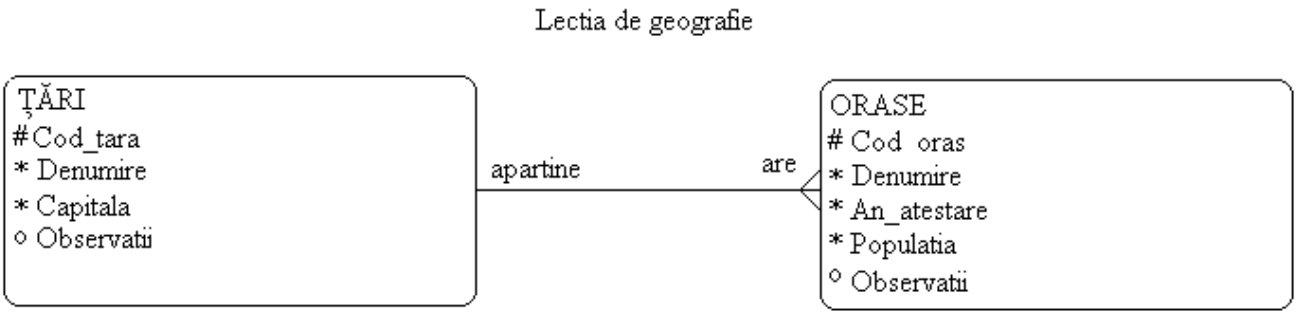

Se dă diagrama următoare şi se cere:

Pentru specializarea matematică–informatică:

1. Să se creeze tabelele corespunzătoare.
2. Să se creeze legătura.
3. Să se populeze tabelele (minim 3 ţări şi minim 5 oraşe).
4. Să se afişeze oraşele dintr-o ţară cu numele citit de la tastatură.

Pentru specializarea matematică–informatică intensiv informatică:

1. Să se creeze tabelele corespunzătoare.
2. Să se creeze legătura.
3. Să se populeze tabelele (minim 3 ţări şi minim 5 oraşe).
4. Să se afişeze oraşele dintr-o ţară cu numele citit de la tastatură.
5. Să se afişeze lista ţărilor cu oraşele cele mai populate din fiecare dintre acestea.
6. Să se afişeze datele oraşelor cu populaţia minimă şi maximă.

Programare

Fişierul *date.in* conţine pe unica sa linie un număr natural n ($n \leq 1000000000$). Să se determine cel mai apropiat număr prim faţă de n. Programul va conţine cel puţin un subprogram, iar rezultatul obţinut va fi scris în fişierul *date.out*. Dacă sunt două numere prime egal departate de n, se poate afişa oricare dintre ele.

Ex.

date.in	*date.out*	Explicaţie
1400	1399	1399 este numărul prim cel mai apropiat de 1400

date.in	*date.out*	Explicaţie
3019	3019	3019 este număr prim

date.in	*date.out*	Explicaţie
3000	3001	3001 şi 2099 sunt numere prime egal depărtate de numărul 3000

Tehnologia Informației și a Comunicațiilor

Copiați fișierele **atestat.doc**, **atestat2018.xls** și **atestat.pptx** în directorul cu numele vostru, creat pe desktop.

A. – TEHNOREDACTARE Deschideți fișierul **atestat.doc,** efectuaţi modificările de mai jos şi salvaţi noul document cu numele **atestat1.doc**, păstrându-se şi documentul iniţial cu denumirea sa.

- Formataţi imaginea în tonuri de gri;
- Stabiliţi formatul de pagină A4 şi marginile de 2 cm fiecare;
- Introduceţi la finalul documentului o reprezentare grafică de tip sector de cerc pentru numărul de elevi corigenţi, numărul de elevi promovaţi cu medii între 5-6.99, numărul de elevi promovaţi cu medii între 7-8.99 şi numărul de elevi promovaţi cu medii între 9-10.

B. – CALCUL TABELAR Deschideţi fişierul **atestat2018.xls**, fila **G1** şi executaţi următoarele sarcini de lucru:

- Introduceţi în celulele G9 şi M9 formule pentru calculul sumei valorilor din celulele C9:F9, respectiv I9:L9. Copiaţi formula în celulele G10:G19 şi M10:M19.
- Introduceţi în celulele din zonele G9:G19 şi M9:M19 formule pentru calculul vânzărilor totale pe lunile ianuarie şi februarie.
- Introduceţi în celulele din zonele C20:F20 şi I20:L20 formule pentru calculul vânzărilor medii în fiecare dintre regiunile geografice din tabel.

C. – PREZENTĂRI ELECTRONICE Deschideţi fişierul **atestat.pptx** din folderul de examen şi rezolvaţi următoarele cerinţe:

- Stabiliţi un efect de tranziţie pentru slide-ul al doilea;
- În slide-ul al doilea, stabiliţi marcatori de tip imagine pentru lista cu probele de examen;
- Pe ultimul slide, inseraţi un tabel cu 4 linii şi 2 coloane, pe care să îl completaţi ca şi în imagine, apoi formataţi textul astfel: antetul tabelului scris cu font Tahoma şi îngroşat, iar informaţia scrisă cu font Arial. Culoarea de fundal pentru tabel va fi verde, iar textul va avea culoare albastră.

Numele	**Vârsta**
Pop Ioan	37
Popescu Vasile	56
Ionescu Vlad	32

Director,

Unitatea de învățământ:

Atestat Informatică 2018 – Biletul nr: 36.

Baze de date

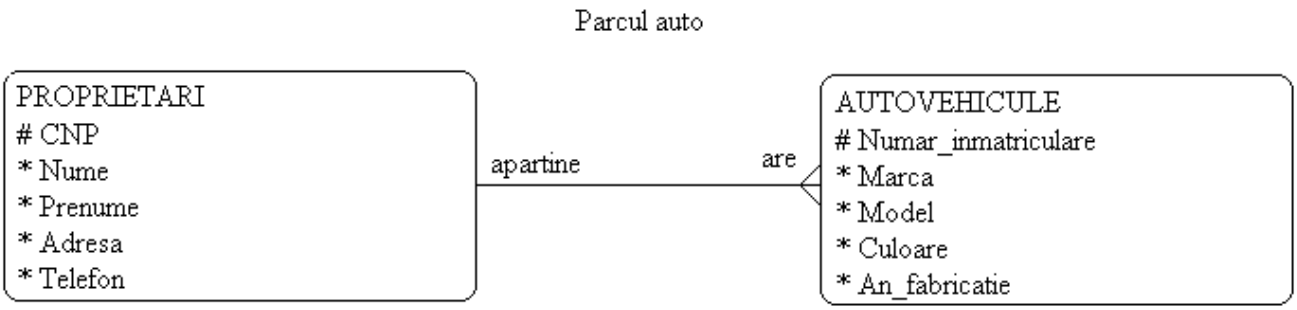

Se dă diagrama următoare şi se cere:

Pentru specializarea matematică–informatică:

1. Să se creeze tabelele corespunzătoare.
2. Să se creeze legătura.
3. Să se populeze tabelele (minim 3 proprietari şi minim 5 autovehicule).
4. Să se afişeze autovehiculele unei mărci citite de la tastatură.

Pentru specializarea matematică–informatică intensiv informatică:

1. Să se creeze tabelele corespunzătoare.
2. Să se creeze legătura.
3. Să se populeze tabelele (minim 3 proprietari şi minim 5 autovehicule).
4. Să se afişeze autovehiculele unei mărci citite de la tastatură.
5. Să se afişeze lista proprietarilor cu autovehiculele al căror an de fabricaţie este cuprins între doi ani specificaţi de la tastatură.
6. Să se afişeze pentru fiecare marcă de automobil cel mai nou şi cel mai vechi automobil.

Programare

Fişierul *date.in* conţine pe prima sa linie un număr natural n ($1 \le n \le 100$), iar pe următoarea linie, separate prin spaţii, cele n elemente ale unui vector de numere naturale. Să se determine câte din elementele vectorului dat sunt numere Fibonacci. Rezultatul obţinut va fi scris în fişierul *date.out*.

Ex.	*date.in*	*date.out*	Explicaţie
	10 5 10 1 7 9 8 1 6 55 19	5	sunt cinci numere Fibonacci în vectorul dat; acestea sunt: 5, 1, 8, 1, 55

Tehnologia Informației și a Comunicațiilor

Copiați fișierele **atestat.doc**, **atestat2018.xls** și **atestat.pptx** în directorul cu numele vostru, creat pe desktop.

A. – TEHNOREDACTARE Deschideți fișierul **atestat.doc,** efectuaţi modificările de mai jos şi salvaţi noul document cu numele **atestat1.doc**, păstrându-se şi documentul iniţial cu denumirea sa.

- Aliniaţi imaginea la dreapta;
- Stabiliţi fontul celui de-al doilea paragraf din text Arial mărimea 14 şi aliniaţi-l la stânga;

- Introduceţi la finalul documentului o reprezentare grafică de tip sector de cerc pentru vânzările înregistrate de un magazin la 5 produse electronice.

B. – CALCUL TABELAR Deschideţi fişierul **atestat2018.xls**, fila **A2** şi executaţi următoarele sarcini de lucru:

- Realizaţi o formatare condiţionată a datelor din coloana Preţ Euro astfel încât să se evidenţieze maximul dintre valorile din această coloană.
- Introduceţi o formulă în celula D5 pentru calcularea preţului în lei folosind adresarea absolută pentru celula C2. Copiaţi formula în celulele D6:D13.
- Introduceţi în celula C14 totalul general din celulele C5:C13 şi în celula D14 o formulă care să afişeze valoarea maximă a preţului în lei din celulele D5:D13.

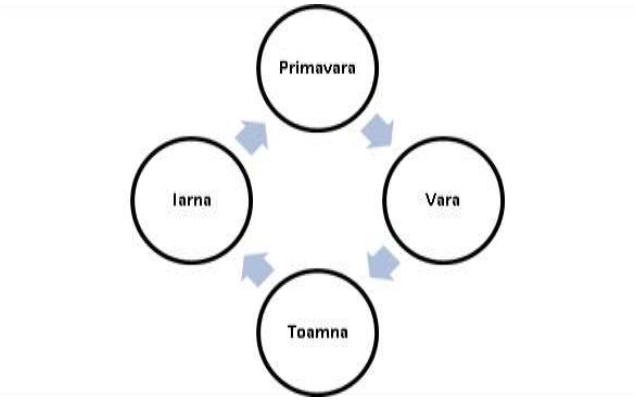

C. – PREZENTĂRI ELECTRONICE Deschideţi fişierul **atestat.pptx** din folderul de examen şi rezolvaţi următoarele cerinţe:

- Introduceţi numele vostru în caseta text pentru subtitlu din primul slide. Numele va fi scris cu font Arial, de dimensiune 35 pt;
- Stabiliţi ca imagine de fundal pentru toate diapozitivele o imagine din memoria calculatorului la care susţineţi proba;
- Inseraţi un nou slide, în care să introduceţi organigrama de tip cliclic din imaginea de mai jos. Coloraţi cu portocaliu fundalul fiecărei componente şi textul cu negru.

Director,

Unitatea de învățământ:

Atestat Informatică 2018 – Biletul nr: 37.

Baze de date

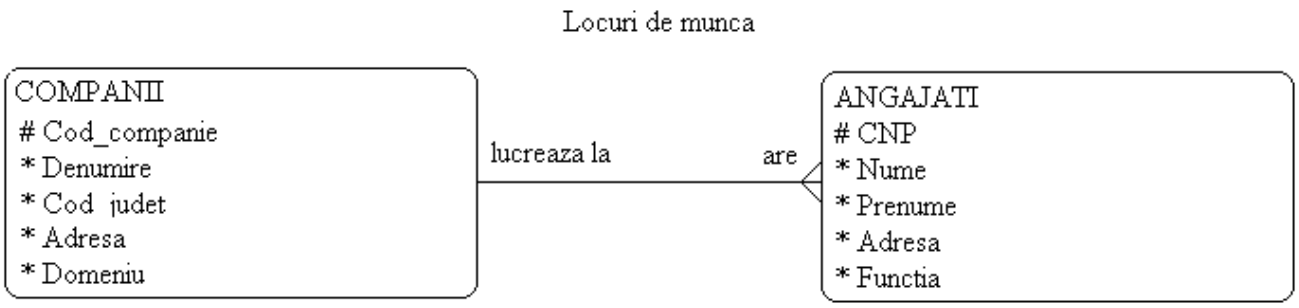

Se dă diagrama următoare şi se cere:

Pentru specializarea matematică–informatică:

1. Să se creeze tabelele corespunzătoare.
2. Să se creeze legătura.
3. Să se populeze tabelele (minim 3 companii şi minim 5 angajaţi).
4. Să se afişeze companiile cu activitate într-un domeniu dat de la tastatură.

Pentru specializarea matematică–informatică intensiv informatică:

1. Să se creeze tabelele corespunzătoare.
2. Să se creeze legătura.
3. Să se populeze tabelele (minim 3 companii şi minim 5 angajaţi).
4. Să se afişeze companiile cu activitate într-un domeniu dat de la tastatură.
5. Să se afişeze lista companiilor pe judeţe cu numărul de angajaţi având o funcţie dată de la tastatură.
6. Să se afişeze pentru fiecare judeţ numărul total de angajaţi.

Programare

Fişierul *date.in* conţine pe prima sa linie un număr natural n ($1 \le n \le 100$), iar pe următoarea linie, separate prin spaţii, cele n elemente ale unui vector de numere naturale. Să se verifice dacă vectorul dat este o mulţime (în sensul cunoscut din matematică), dacă nu, să se transforme acest vector în mod corespunzător. Elementele vectorului rezultat se vor afişa pe prima linie a fişierului *date.out*, separate prin spaţii.

Ex.	*date.in*	*date.out*	Explicaţie
	10 1 2 9 4 2 6 5 1 20 3	1 2 9 4 6 5 20 3	elementele vectorului iniţial nu sunt două câte două distincte
	date.in	*date.out*	Explicaţie
	7 1 2 9 4 6 5 3	1 2 9 4 6 5 3	elementele vectorului iniţial sunt două câte două distincte

Tehnologia Informației și a Comunicațiilor

Copiați fișierele **atestat.doc**, **atestat2018.xls** și **atestat.pptx** în directorul cu numele vostru, creat pe desktop.

A. – TEHNOREDACTARE Deschideți fișierul **atestat.doc,** efectuaţi modificările de mai jos şi salvaţi noul document cu numele **atestat1.doc**, păstrându-se şi documentul iniţial cu denumirea sa.

- Copiaţi imaginea la sfârşitul documentului;
- Stabiliţi culoarea roşie pentru ultimul paragraf din text şi aliniaţi-l la dreapta;
- Introduceţi la finalul documentului o reprezentare grafică de tip histogramă pentru numărul de goluri marcate de cele 5 echipe participante la campionatul de fotbal al şcolii.

B. – CALCUL TABELAR Deschideţi fişierul **atestat2018.xls**, fila **B2** şi executaţi următoarele sarcini de lucru:

- Folosind opţiunea Îngheţare panouri fixaţi pe ecran rândul doi.
- Introduceţi în celula A15 o formulă pentru calculul numărului elevilor din clasa 9A.
- Realizaţi o reprezentare grafică a datelor din coloanele Nume, Prenume şi Medie bursă.

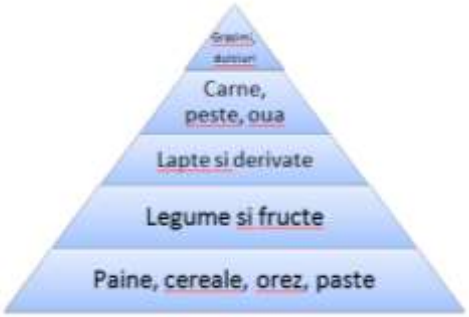

C. – PREZENTĂRI ELECTRONICE Deschideţi fişierul **atestat.pptx** din folderul de examen şi rezolvaţi următoarele cerinţe:

- Introduceţi textul „Atestat 2018” în forma automată de pe ultimul slide;
- Aplicaţi un efect de animaţie de ieşire pe forma automată de pe ultimul slide;
- Inseraţi un nou slide, în care să reprezentaţi „Piramida alimentelor” utilizând o organigramă adecvată. Formataţi dimensiunea textului, astfel încât să se încadreze în interiorul fiecărei forme. Coloraţi fundalul formelor cu albastru în gradient, iar textul cu negru.

Director,

Unitatea de învăţământ:

Atestat Informatică 2018 – Biletul nr: 38.

Baze de date

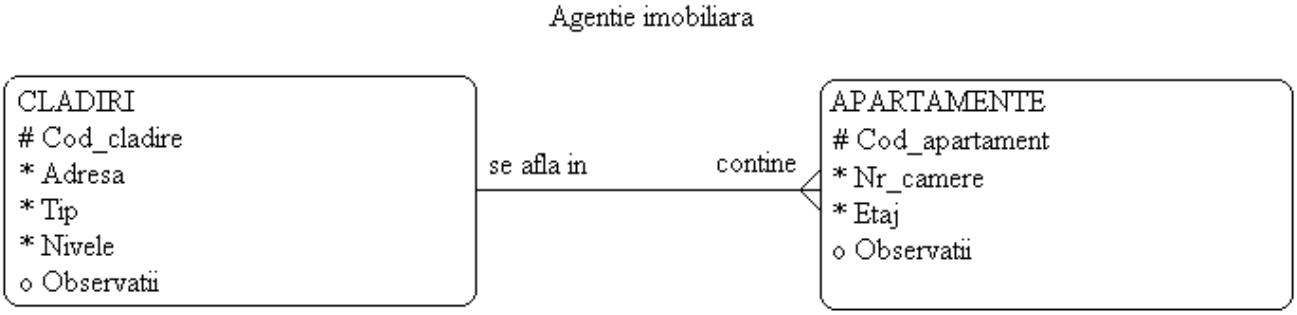

Se dă diagrama următoare şi se cere:

Pentru specializarea matematică–informatică:

1. Să se creeze tabelele corespunzătoare.
2. Să se creeze legătura.
3. Să se populeze tabelele (minim 3 clădiri şi minim 5 apartamente).
4. Să se afişeze clădirile cu numărul de nivele dat de la tastatură.

Pentru specializarea matematică–informatică intensiv informatică:

1. Să se creeze tabelele corespunzătoare.
2. Să se creeze legătura.
3. Să se populeze tabelele (minim 3 clădiri şi minim 5 apartamente).
4. Să se afişeze clădirile cu numărul de nivele dat de la tastatură.
5. Să se afişeze lista clădirilor grupate pe tipuri cu numărul de apartamente ale fiecăreia.
6. Să se afişeze pentru fiecare adresă numărul mediu de camere al apartamentelor.

Programare

Fişierul *date.in* conţine: pe prima sa linie un număr natural n ($1 \le n \le 100$), pe a doua linie, separate prin spaţii, cele n elemente ale unui vector a de numere întregi, pe a treia linie un număr natural m ($1 \le m \le 100$), iar pe a patra linie, separate prin spaţii, cele m elemente ale unui vector b de numere întregi. Să se afişeze pe prima linie a fişierului *date.out* câte din elementele vectorului b sunt strict mai mici decât toate elementele vectorului a.

Ex.	*date.in*	*date.out*	Explicaţie
	10 -3 2 9 4 2 6 -5 -1 20 3 8 6 -5 0 -6 20 2 -18 -6	3	în al doilea vector sunt trei elemente strict mai mici decât toate elementele primului vector; acestea sunt: -6, -18, -6

Tehnologia Informației și a Comunicațiilor

Copiaţi fişierele **atestat.doc**, **atestat2018.xls** şi **atestat.pptx** în directorul cu numele vostru, creat pe desktop.

A. – TEHNOREDACTARE Deschideţi fişierul **atestat.doc,** efectuaţi modificările de mai jos şi salvaţi noul document cu numele **atestat1.doc**, păstrându-se şi documentul iniţial cu denumirea sa.

- Mutaţi imaginea la sfârşitul documentului;

- Stabiliţi fontul Comic Sans MS mărimea 12 pentru titlu şi aliniaţi-l la centru;
- Introduceţi la finalul documentului o reprezentare grafică de tip sector de cerc pentru voturile obţinute de candidaţii Alina, Bogdan, Corina, Daniel şi Elvira în alegerile pentru Consiliul Şcolar al Elevilor.

B. – CALCUL TABELAR Deschideţi fişierul **atestat2018.xls**, fila **C2** şi executaţi următoarele sarcini de lucru:

- Introduceţi celula E4 o formulă care să afişeze M (masculin) sau F (feminin) în funcţie de prima cifră a CNP-ului. Copiaţi formula în celulele E5:E13.
- Sortaţi tabelul ascendent după coloana CNP.
- Introduceţi un filtru pentru coloana Sex.

C. – PREZENTĂRI ELECTRONICE Deschideţi fişierul **atestat.pptx** din folderul de examen şi rezolvaţi următoarele cerinţe:

- Inhibaţi afişarea celui de-al doilea slide;
- Schimbaţi culoarea de fundal a formei automate din ultimul slide;

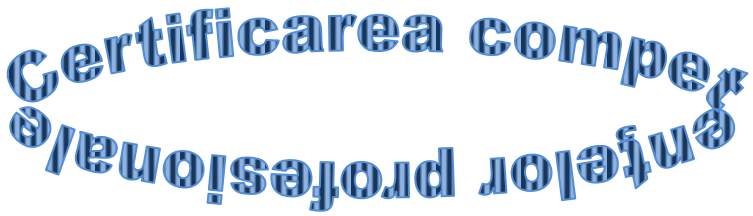

- Introduceţi textul „Certificarea competentelor profesionale” pe ultimul slide, utilizând scriere artistică de culoare albastră. Aplicaţi textului setările necesare pentru a arăta aproximativ ca cel din imagine.

Director,

Unitatea de învățământ:

Atestat Informatică 2018 – Biletul nr: 39.

Baze de date

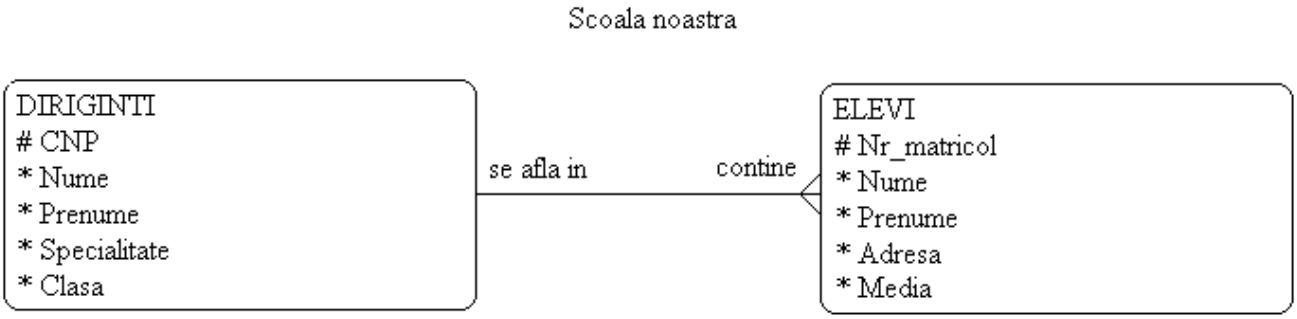

Se dă diagrama următoare şi se cere:

Pentru specializarea matematică–informatică:

1. Să se creeze tabelele corespunzătoare.
2. Să se creeze legătura.
3. Să se populeze tabelele (minim 3 diriginţi şi minim 5 elevi).
4. Să se afişeze diriginţii cu specialitatea citită de la tastatură.

Pentru specializarea matematică–informatică intensiv informatică:

1. Să se creeze tabelele corespunzătoare.
2. Să se creeze legătura.
3. Să se populeze tabelele (minim 3 diriginţi şi minim 5 elevi).
4. Să se afişeze diriginţii cu specialitatea citită de la tastatură.
5. Să se afişeze lista diriginţilor cu mediile minime şi maxime de la clasele lor.
6. Să se afişeze numărul de elevilor cu medii peste 8.

Programare

În fişierul *date.in* se găsesc două numere mari (care pot avea mai mult de 10 cifre), câte unul pe o linie. Să se afişeze pe prima linie a fişierului *date.out* suma celor două numere.

Ex.	*date.in*	*date.out*
	45899200768797	45899251768664
	50999867	

Tehnologia Informației și a Comunicațiilor

Copiați fișierele **atestat.doc**, **atestat2018.xls** și **atestat.pptx** în directorul cu numele vostru, creat pe desktop.

A. – TEHNOREDACTARE Deschideţi fişierul **atestat.doc,** efectuaţi modificările de mai jos şi salvaţi noul document cu numele **atestat1.doc**, păstrându-se şi documentul iniţial cu denumirea sa.

- Mutaţi imaginea la sfârşitul documentului;
- Spaţiaţi rândurile din al doilea paragraf la 1.5 rânduri şi stabiliţi spaţiul înainte şi după paragraf la 6 puncte;
- Introduceţi la finalul documentului o reprezentare grafică de tip histogramă pentru numărul de absenţe înregistrat de elevii claselor a XII-a A, a XII-a B, a XII-a C şi a XII-a D.

B. – CALCUL TABELAR Deschideţi fişierul **atestat2018.xls**, fila **D2** şi executaţi următoarele sarcini de lucru:

- Aplicaţi o bordură îngroşată de culoare verde în partea de jos a celulelor A5:L5.
- Introduceţi în celula A25 o formulă pentru calculul totalului de cheltuieli cu serviciile de telefonie în perioada ianuarie-martie
- Introduceţi în celula A26 o formulă pentru calculul valorii medii a economiilor lunare pe parcursul trimestrului.

C. – PREZENTĂRI ELECTRONICE Deschideţi fişierul **atestat.pptx** din folderul de examen şi rezolvaţi următoarele cerinţe:

- Aplicaţi un sunet de aplauze pe primul slide;
- Realizaţi numerotarea automată a slide-urilor. Numărul de ordine al primului slide nu va fi afişat;
- Inseraţi un hyperlink pe forma automată de pe ultimul slide, astfel încât la executarea unui click pe aceasta, să se deschidă primul slide.

Director,

Unitatea de învățământ:

Atestat Informatică 2018 – Biletul nr: 40.

Baze de date

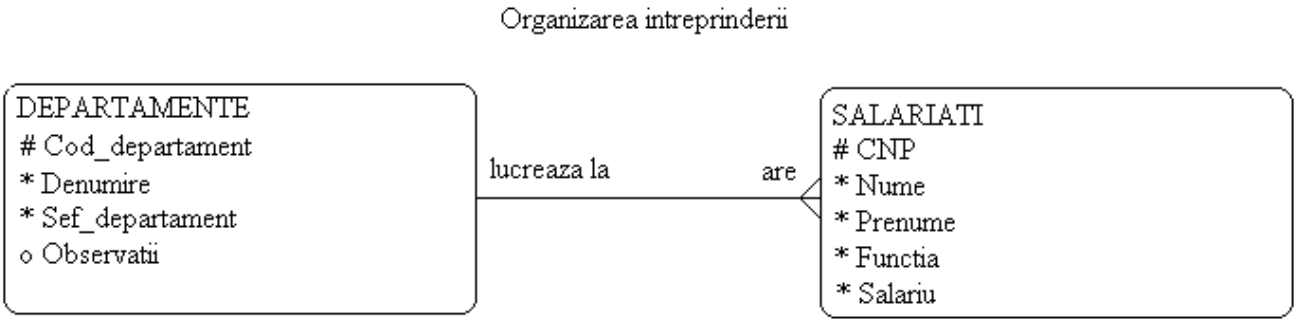

Se dă diagrama următoare şi se cere:

Pentru specializarea matematică–informatică:

1. Să se creeze tabelele corespunzătoare.
2. Să se creeze legătura.
3. Să se populeze tabelele (minim 3 departamente şi minim 5 salariaţi).
4. Să se afişeze lista departamentelor cu şefii acestora.

Pentru specializarea matematică–informatică intensiv informatică:

1. Să se creeze tabelele corespunzătoare.
2. Să se creeze legătura.
3. Să se populeze tabelele (minim 3 departamente şi minim 5 salariaţi).
4. Să se afişeze lista departamentelor cu şefii acestora.
5. Să se afişeze lista departamentelor cu fondul de salarii corespunzător fiecărei funcţii din departament.
6. Să se afişeze salariul mediu la fiecare departament.

Programare

Fişierul *date.in* conţine pe prima sa linie un număr natural n ($1 \le n \le 100$), iar pe următoarea linie, separate prin spaţii, cele n elemente ale unui vector de numere întregi. Ştiind că vectorul este format din două subsecvenţe de numere ordonate crescător, să se ordoneze întregul vector prin interclasarea celor două subsecvenţe. Elementele vectorului rezultat se vor afişa pe prima linie a fişierului *date.out*, separate prin câte un spaţiu.

Ex. *date.in*
14
-3 2 4 5 9 14 -12 -6 -5 1 2 5 14 25

date.out
-12 -6 -5 -3 1 2 2 4 5 5 9 14 14 25

Tehnologia Informației și a Comunicațiilor

Copiați fișierele **atestat.doc**, **atestat2018.xls** și **atestat.pptx** în directorul cu numele vostru, creat pe desktop.

A. – TEHNOREDACTARE Deschideţi fişierul **atestat.doc,** efectuaţi modificările de mai jos şi salvaţi noul document cu numele **atestat1.doc**, păstrându-se şi documentul iniţial cu denumirea sa.

- Poziţionaţi imaginea în spatele textului;
- Aliniaţi titlul la centru şi spaţiaţi caracterele acestuia la 5 puncte;

- Introduceţi la finalul documentului o reprezentare grafică de tip sector de cerc pentru numărul de elevi corigenţi, numărul de elevi promovaţi cu medii între 5-6.99, numărul de elevi promovaţi cu medii între 7-8.99 şi numărul de elevi promovaţi cu medii între 9-10.

B. – CALCUL TABELAR Deschideţi fişierul **atestat2018.xls**, fila **E2** şi executaţi următoarele sarcini de lucru:

- Introduceţi în celula I7 o formulă care să afişeze **Da**, dacă persoana este restanţieră la plata cheltuielilor, respectiv, **Nu** în caz contrar.
- Introduceţi în celulele D18:F18 formule pentru calculul valorilor medii ale consumului de apă rece şi apă caldă pe apartament.
- Introduceţi în H23 şi H24 formule pentru determinarea valorilor minime şi maxime a sumelor achitate de către locatari.

C. – PREZENTĂRI ELECTRONICE Deschideţi fişierul **atestat.pptx** din folderul de examen şi rezolvaţi următoarele cerinţe:

- Realizaţi numerotarea automată a listei de pe al doilea slide;
- Pe primul slide, inseraţi data curentă;
- Pe ultimul slide, inseraţi un tabel cu 4 linii şi 2 coloane, pe care să îl completaţi ca şi în imagine, apoi formataţi textul astfel: antetul tabelului scris cu font Tahoma şi îngroşat, iar informaţia scrisă cu font Arial. Culoarea de fundal pentru tabel va fi verde, iar textul va avea culoare albastră.

Numele	**Vârsta**
Pop Ioan	37
Popescu Vasile	56
Ionescu Vlad	32

Director,

Unitatea de învățământ:

Atestat Informatică 2018 – Biletul nr: 41.

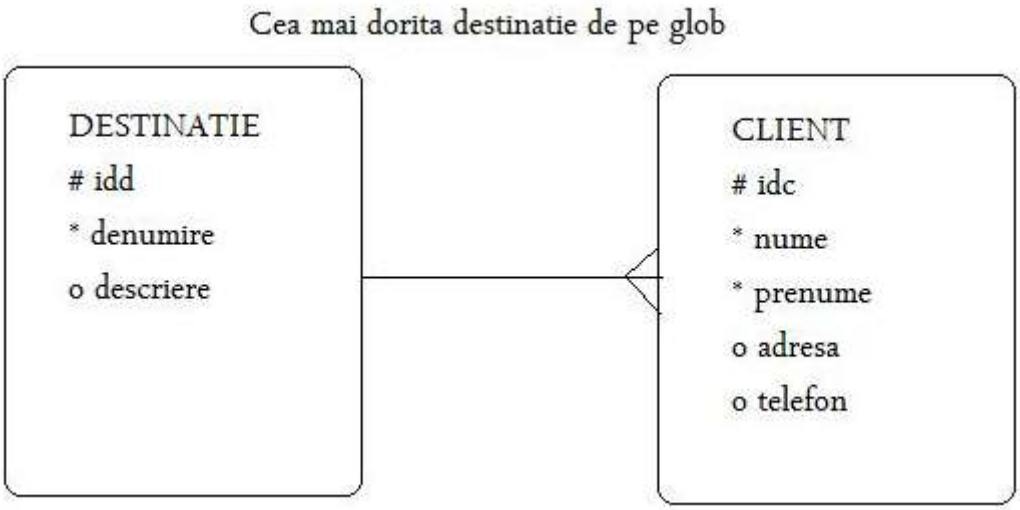

Baze de date

Se dă diagrama următoare şi se cere:

Pentru specializarea matematică–informatică:

1. Să se creeze tabelele corespunzătoare.
2. Să se creeze legătura.
3. Să se populeze tabelele (minim 3 destinaţii şi minim 5 clienţi).
4. Să se afişeze clienții cu prenumele Maria.

Pentru specializarea matematică–informatică intensiv informatică:

1. Să se creeze tabelele corespunzătoare.
2. Să se creeze legătura.
3. Să se populeze tabelele (minim 3 destinaţii şi minim 5 clienţi).
4. Să se afişeze clientii cu prenumele Maria.
5. Să se afişeze clientii cu destinatiile dorite
6. Să se afişeze pentru o destinație dată numărul de clienţi ce o preferă.

Programare

Fişierul *date.in* conţine pe prima sa linie un număr natural n ($1 \le n \le 100$), iar pe următoarea linie, separate prin spaţii, cele n elemente ale unui vector de numere întregi. Să se afişeze, separate prin spaţii, pe prima linie a fişierului *date.out* elementul (elementele) care apare (apar) de cele mai multe ori în vectorul dat.

Ex.	*date.in*	*date.out*	Explicaţie
	14 3 2 14 5 9 14 12 -6 5 1 12 5 14 2	14 5	elementele 14 şi 5 apar fiecare de trei ori în vector

Tehnologia Informației și a Comunicațiilor

Copiați fișierele **atestat.doc**, **atestat2018.xls** și **atestat.pptx** în directorul cu numele vostru, creat pe desktop.

A. – TEHNOREDACTARE Deschideți fișierul **atestat.doc,** efectuaţi modificările de mai jos şi salvaţi noul document cu numele **atestat1.doc**, păstrându-se şi documentul iniţial cu denumirea sa.

- Încadraţi imaginea cu un chenar la alegere;

- Stabiliţi formatul de pagină A4 şi marginile de 2 cm fiecare;
- Introduceţi la finalul documentului o reprezentare grafică de tip histogramă pentru vânzările înregistrate de magazinele Albinuţa, Bobocelul, Căsuţa şi Diamantul la 4 produse alimentare.

B. – CALCUL TABELAR Deschideţi fişierul **atestat2018.xls**, fila **F2** şi executaţi următoarele sarcini de lucru:

- Formataţi grupul de celule E7:H16 astfel încât să prezinte simbolul monetar lei şi 2 zecimale.
- Introduceţi o formulă în celula D17 pentru calculul vechimii medii a angajaţilor.
- Sortaţi datele ascendent după coloanele Nume şi Prenume.

C. – PREZENTĂRI ELECTRONICE Deschideţi fişierul **atestat.pptx** din folderul de examen şi rezolvaţi următoarele cerinţe:

- Umpleţi forma automată de pe ultimul slide cu o textură la alegere;
- În slide-ul al doilea, stabiliţi marcatori de tip imagine pentru lista cu probele de examen;
- Inseraţi un nou slide, pe care să introduceţi o diagramă de tip coloană, corespunzătoare tabelului de mai jos. Alegeţi pentru titlul diagramei textul „Persoane” şi coloraţi fundalul acesteia cu albastru în gradient.

Numele	**Vârsta**
Pop Ioan	37
Popescu Vasile	56
Ionescu Vlad	32

Director,

Unitatea de învățământ:

Atestat Informatică 2018 – Biletul nr: 42.

Baze de date

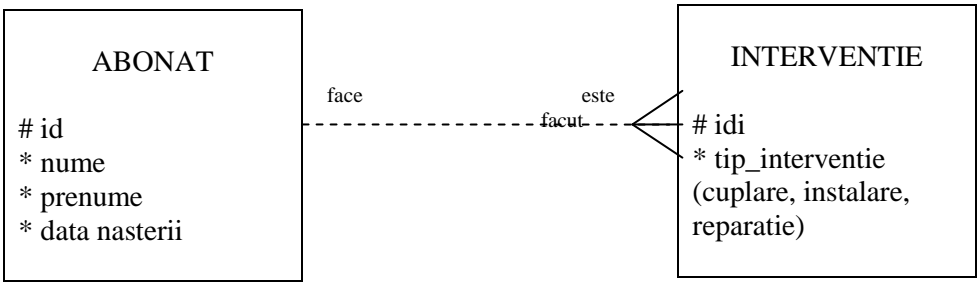

Se dă diagrama următoare şi se cere:

Pentru specializarea matematică–informatică:

1. Să se creeze tabelele corespunzătoare.
2. Să se creeze legătura.
3. Să se populeze tabelele (minim 3 abonaţi şi minim 5 intervenţii).
4. Să se afişeze abonații care își sărbătoresc ziua de naștere azi (ziua curentă).

Pentru specializarea matematică–informatică intensiv informatică:

1. Să se creeze tabelele corespunzătoare.
2. Să se creeze legătura.
3. Să se populeze tabelele (minim 3 abonaţi şi minim 5 intervenţii).
4. Să se afişeze abonații care își sărbătoresc ziua de naștere azi (ziua curentă).
5. Să se afișeze numărul de intervenții de fiecare tip.
6. Să se afișeze pentru un abonat al cărui nume se dă de la tastatură toate intervențiile făcute.

Programare

Fişierul *date.in* conţine pe prima sa linie un număr natural n ($1 \le n \le 100$), iar pe următoarea linie, separate prin spaţii, cele n elemente ale vectorului v de numere întregi. Să se construiască un vector w, astfel încât $w[i]$=numărul de apariţii ale lui $v[i]$ în vectorul v, $1 \le i \le n$. Să se afişeze cei doi vectori, fiecare pe câte o linie a fişierului *date.out*. La afişare, elementele fiecărui vector vor fi separate prin câte un spaţiu.

Ex.	*date.in*	*date.out*	Explicaţie
	10 3 2 14 5 9 14 2 -6 2 -6	3 2 14 5 9 14 2 -6 2 -6 1 3 2 1 1 2 3 2 3 2	elementul 3 apare o dată., elementul 2 de trei ori etc.

Tehnologia Informației și a Comunicațiilor

Copiați fișierele **atestat.doc**, **atestat2018.xls** și **atestat.pptx** în directorul cu numele vostru, creat pe desktop.

A. – TEHNOREDACTARE Deschideţi fişierul **atestat.doc,** efectuaţi modificările de mai jos şi salvaţi noul document cu numele **atestat1.doc**, păstrându-se şi documentul iniţial cu denumirea sa.

- Formataţi imaginea în tonuri de gri;
- Stabiliţi pentru pagină orientarea portret şi marginile 2.5 cm fiecare;
- Introduceţi la finalul documentului o reprezentare grafică de tip sector de cerc pentru vânzările înregistrate de un magazin la 5 produse electronice.

B. – CALCUL TABELAR Deschideţi fişierul **atestat2018.xls**, fila **G2** şi executaţi următoarele sarcini de lucru:

- Introduceţi în celulele G9 şi M9 formule pentru calculul sumei valorilor din celulele C9:F9, respectiv I9:L9. Copiaţi formula în celulele G10:G19 şi M10:M19.
- Introduceţi în celulele din zona C20:F20 formule pentru calculul mediei vânzărilor din cele 4 regiuni.
- Introduceţi în celula A25 o formulă pentru calculul totalului vânzărilor din lunile ianuarie şi februarie.

C. – PREZENTĂRI ELECTRONICE Deschideţi fişierul **atestat.pptx** din folderul de examen şi rezolvaţi următoarele cerinţe:

- Stabiliţi un efect de tranziţie pentru slide-ul al doilea;
- Stabiliţi culoarea de fundal pentru toate diapozitivele: albastru în gradient;
- Inseraţi un hyperlink pe titlul celui de-al doilea slide, astfel încât la executarea unui click pe aceasta, să se acceseze adresa https://www.google.ro/.

Director,

Unitatea de învățământ:

Atestat Informatică 2018 – Biletul nr: 43.

Baze de date

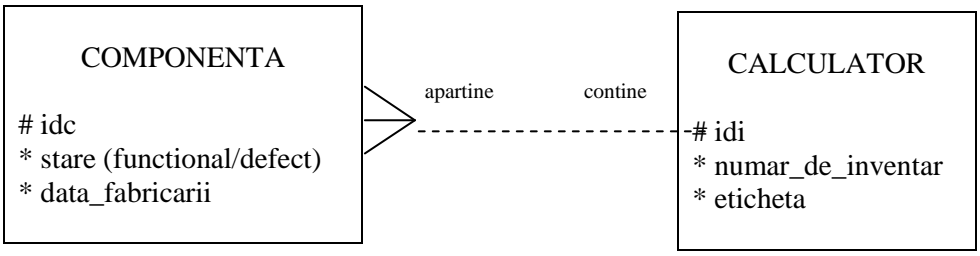

Se dă diagrama următoare şi se cere:

Pentru specializarea matematică–informatică:

1. Să se creeze tabelele corespunzătoare.
2. Să se creeze legătura.
3. Să se populeze tabelele (minim 3 calculatoare şi minim 5 componente).
4. Ştiind că termenul de garanție este de 2 ani, să se afișeze toate componentele ce au depășit acest termen.

Pentru specializarea matematică–informatică intensiv informatică:

1. Să se creeze tabelele corespunzătoare.
2. Să se creeze legătura.
3. Să se populeze tabelele (minim 3 calculatoare şi minim 5 componente).
4. Să se afișeze numărul de inventar al calculatoarelor ce au o etichetă citită de la tastatură, împreună cu toate componentele sale.
5. Ştiind că termenul de garanție este de 2 ani, să se afișeze toate componentele ce au depășit acest termen.
6. Să se afișeze calculatoarele ce au componentele defecte.

Programare

Din fişierul *date.in* se citeşte n număr natural, $1 \le n \le 20$. Să se construiască o matrice cu n linii şi n coloane ce se completează cu termenii şirului lui Fibonacci. Completarea se va face pe linii, de la stânga la dreapta. Nu se vor folosi structuri de date auxiliare. Matricea obţinută se va scrie în fişierul *date.out*, fiecare linie a matricei pe câte o linie a fişierului, elementele afişate pe o linie separate prin spaţii.

Ex.	*date.in*	*date.out*			Explicaţie
	3	1	1	2	primii 9 termeni ai şirului lui Fibonacci sunt: 1, 1, 2, 3, 5, 8, 13, 21 şi 34
		3	5	8	
		13	21	34	

Tehnologia Informației și a Comunicațiilor

Copiați fișierele **atestat.doc**, **atestat2018.xls** și **atestat.pptx** în directorul cu numele vostru, creat pe desktop.

A. – TEHNOREDACTARE Deschideţi fişierul **atestat.doc,** efectuaţi modificările de mai jos şi salvaţi noul document cu numele **atestat1.doc**, păstrându-se şi documentul iniţial cu denumirea sa.

- Aliniaţi imaginea la centru;
- Stabiliţi formatul de pagină A4 şi marginile de 2 cm fiecare;
- Introduceţi la finalul documentului o reprezentare grafică de tip histogramă pentru mediile claselor a IX-a A, a IX-a B, a IX-a C şi a IX-a D la Limba română, Matematică şi Istorie.

B. – CALCUL TABELAR Deschideţi fişierul **atestat2018.xls**, fila **A** şi executaţi următoarele sarcini de lucru:

- Realizaţi o formatare condiţionată a datelor din coloana Preţ Euro astfel încât să se evidenţieze maximul dintre valorile din această coloană.
- Introduceţi o formulă în celula D5 pentru calcularea preţului în lei folosind adresarea absolută pentru celula C2. Copiaţi formula în celulele D6:D13.
- Calculaţi totalurile generale de pe rândul 14.

C. – PREZENTĂRI ELECTRONICE Deschideţi fişierul **atestat.pptx** din folderul de examen şi rezolvaţi următoarele cerinţe:

- Introduceţi numele vostru în caseta text pentru subtitlu din primul slide. Numele va fi scris cu font Arial, de dimensiune 35 pt;
- În slide-ul al doilea, stabiliţi marcatori de tip imagine pentru lista cu probele de examen;
- Inseraţi un hyperlink pe forma automată de pe ultimul slide, astfel încât la executarea unui click pe aceasta, să se deschidă primul slide.

Director,

Unitatea de învățământ:

Atestat Informatică 2018 – Biletul nr: 44.

Baze de date

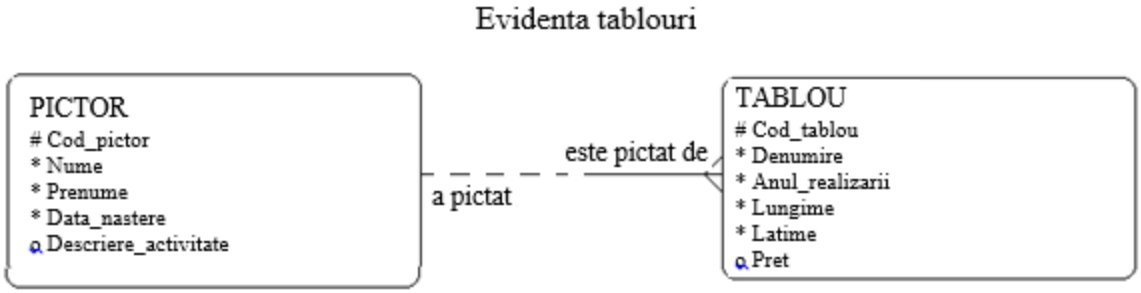

Se dă diagrama următoare şi se cere:

Pentru specializarea matematică–informatică:

1. Să se creeze tabelele corespunzătoare.
2. Să se creeze legătura.
3. Să se populeze tabelele (minim 3 pictori şi minim 5 tablouri).
4. Să se afişeze vârsta în ani împliniţi a celui mai tânăr pictor.

Pentru specializarea matematică–informatică intensiv informatică:

1. Să se creeze tabelele corespunzătoare.
2. Să se creeze legătura.
3. Să se populeze tabelele (minim 3 pictori şi minim 5 tablouri).
4. Să se afişeze toţi pictorii a căror aniversare este în luna curentă.
5. Să se afişeze numele şi prenumele celui mai tânăr pictor.
6. Să se afişeze datele despre tablouri şi pictorii lor grupate alfabetic după numele si prenumele pictorilor. Tablourile unui pictor se vor ordona descrescător după dimensiunea tabloului.

Programare

De pe prima linie a fişierului *date.in* se citeşte n număr natural, $1 \le n \le 20$, iar de pe următoarele n linii se citesc câte n numere întregi reprezentând elementele unei matrici. Se consideră că diagonalele matricei împart matricea în 4 zone: nord, sud, vest şi est. Se cere să se calculeze suma elementelor impare din zona de nord a matricei (exclusiv elementele de pe diagonalele matricei) şi să afişeze suma obţinută în fişierul *date.out*.

Ex.	*date.in*	*date.out*	Explicaţie
	5 45 2 63 8 10 3 5 1 0 9 1 11 12 15 7 13 8 -1 41 19 -2 23 18 3 4	64	elementele impare din zona de nord a matricei sunt 63 şi 1

Tehnologia Informației și a Comunicațiilor

Copiați fișierele **atestat.doc**, **atestat2018.xls** și **atestat.pptx** în directorul cu numele vostru, creat pe desktop.

A. – TEHNOREDACTARE Deschideți fișierul **atestat.doc,** efectuaţi modificările de mai jos şi salvaţi noul document cu numele **atestat1.doc**, păstrându-se şi documentul iniţial cu denumirea sa.

- Aliniaţi imaginea la dreapta;
- Stabiliţi pentru pagină orientarea portret şi marginile 2.5 cm fiecare;

- Introduceţi la finalul documentului o reprezentare grafică de tip sector de cerc pentru numărul de elevi corigenţi, numărul de elevi promovaţi cu medii între 5-6.99, numărul de elevi promovaţi cu medii între 7-8.99 şi numărul de elevi promovaţi cu medii între 9-10.

B. – CALCUL TABELAR Deschideţi fişierul **atestat2018.xls**, fila **B** şi executaţi următoarele sarcini de lucru:

- Folosind opţiunea Îngheţare panouri fixaţi pe ecran rândul doi.
- Introduceţi în celula G3 o funcţie care să afişeze textul „merit" dacă numărul din celula F3 este mai mare sau egal cu 9.00 sau textul studiu în caz contrar. Copiaţi formula în celulele G4:G12.
- Introduceţi în celula F14 o formulă care să calculeze media aritmetică a valorilor din domeniul F3:F12.

C. – PREZENTĂRI ELECTRONICE Deschideţi fişierul **atestat.pptx** din folderul de examen şi rezolvaţi următoarele cerinţe:

- Introduceţi textul „Atestat 2018" în forma automată de pe ultimul slide;
- Stabiliţi culoarea de fundal pentru toate diapozitivele: albastru în gradient;
- Pe ultimul slide, inseraţi un tabel cu 4 linii şi 2 coloane, pe care să îl completaţi ca şi în imagine, apoi formataţi textul astfel: antetul tabelului scris cu font Tahoma şi îngroşat, iar informaţia scrisă cu font Arial. Culoarea de fundal pentru tabel va fi verde, iar textul va avea culoare albastră.

Numele	**Vârsta**
Pop Ioan	37
Popescu Vasile	56
Ionescu Vlad	32

Director,

Unitatea de învățământ:

Atestat Informatică 2018 – Biletul nr: 45.

Baze de date

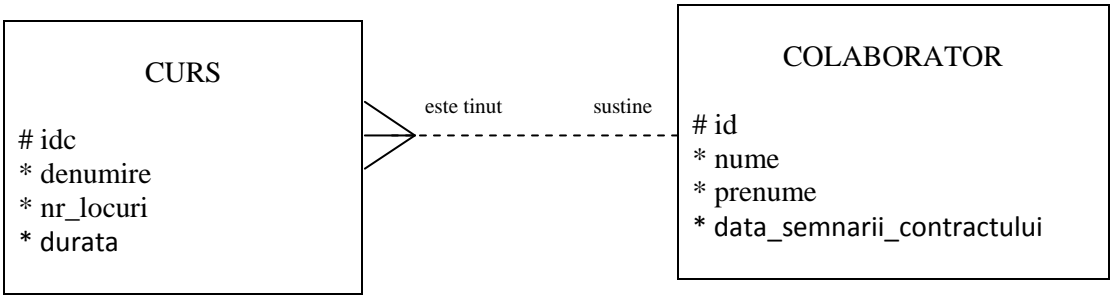

Se dă diagrama următoare şi se cere:

Pentru specializarea matematică–informatică:

1. Să se creeze tabelele corespunzătoare.
2. Să se creeze legătura.
3. Să se populeze tabelele (minim 3 colaborator şi minim 5 cursuri).
4. Să se afişeze durata totală a tuturor cursurilor în zile de formare, ştiind că o zi de formare are 8 ore.

Pentru specializarea matematică–informatică intensiv informatică:

1. Să se creeze tabelele corespunzătoare.
2. Să se creeze legătura.
3. Să se populeze tabelele (minim 3 colaborator şi minim 5 cursuri).
4. Să se afişeze durata totală a tuturor cursurilor în zile de formare, știind că o zi de formare are 8 ore.
5. Să se afişeze cel mai lung curs al fiecărui colaborator.
6. Să se afişeze toate cursurile cu mai mult de 5 locuri ale unui colaborator a cărui nume se citește de la tastatură.

Programare

Se citeşte din fişierul *date.in* un cuvânt de lungime cel mult 20 de caractere, format numai din litere mari. Să se afişeze în fişierul *date.out*, câte unul pe linie, toate cuvintele distincte ce se pot forma prin eliminarea câte unui singur caracter din cuvântul dat.

Ex	*date.in*	*date.out*	Explicaţie
	ACCES	CCES ACES ACCS ACCE	nu contează ordinea în care se vor afişa cuvintele

Tehnologia Informației și a Comunicațiilor

Copiați fișierele **atestat.doc**, **atestat2018.xls** și **atestat.pptx** în directorul cu numele vostru, creat pe desktop.

A. – TEHNOREDACTARE Deschideţi fişierul **atestat.doc,** efectuaţi modificările de mai jos şi salvaţi noul document cu numele **atestat1.doc**, păstrându-se şi documentul iniţial cu denumirea sa.

- Copiaţi imaginea la sfârşitul documentului;
- Stabiliţi fontul celui de-al doilea paragraf din text Arial mărimea 14 şi aliniaţi-l la stânga;
- Introduceţi la finalul documentului o reprezentare grafică de tip histogramă pentru vânzările înregistrate de magazinele Albinuţa, Bobocelul, Căsuţa şi Diamantul la 4 produse alimentare.

B. – CALCUL TABELAR Deschideţi fişierul **atestat2018.xls**, fila **C** şi executaţi următoarele sarcini de lucru:

- Introduceţi celula E4 o formulă care să afişeze M (masculin) sau F (feminin) în funcţie de prima cifră a CNP-ului. Copiaţi formula în celulele E5:E13.
- Introduceţi în celulele D15 şi D16 formule care să afişeze, pe baza tabelului B3:E13, valorile solicitate.
- Sortaţi tabelul B3:E13 ascendent după coloana **Nume prenume**.

C. – PREZENTĂRI ELECTRONICE Deschideţi fişierul **atestat.pptx** din folderul de examen şi rezolvaţi următoarele cerinţe:

- Inhibaţi afişarea celui de-al doilea slide;
- Stabiliţi ca imagine de fundal pentru toate diapozitivele o imagine din memoria calculatorului la care susţineţi proba;
- Inseraţi un nou slide, pe care să introduceţi o diagramă de tip coloană, corespunzătoare tabelului de mai jos. Alegeţi pentru titlul diagramei textul „Persoane” şi coloraţi fundalul acesteia cu albastru în gradient.

Numele	**Vârsta**
Pop Ioan	37
Popescu Vasile	56
Ionescu Vlad	32

Director,

Unitatea de învățământ:

Atestat Informatică 2018 – Biletul nr: 46.

Baze de date

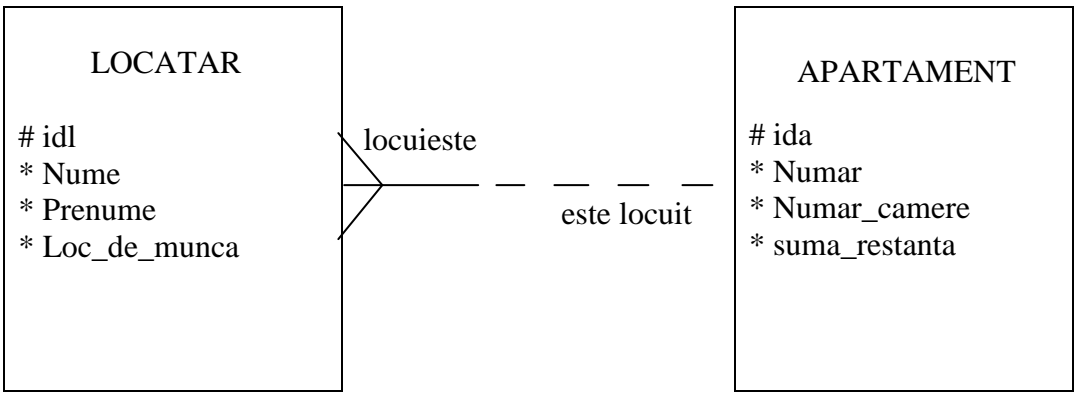

Se dă diagrama următoare şi se cere:

Pentru specializarea matematică–informatică:

1. Să se creeze tabelele corespunzătoare.
2. Să se creeze legătura.
3. Să se populeze tabelele (minim 3 apartamente şi minim 5 locatari).
4. Câți locatari au restanțe?

Pentru specializarea matematică–informatică intensiv informatică:

1. Să se creeze tabelele corespunzătoare.
2. Să se creeze legătura.
3. Să se populeze tabelele (minim 3 apartamente şi minim 5 locatari).
4. Câți locatari au restanțe?
5. Care este cea mai mare datorie și care sunt persoanele ce locuiesc în acest/aceste apartamente?
6. Să se afișeze locatarii și numărul apartamentului lor, care lucrează în același loc de muncă cu cel citit de la tastatură.

Programare

Se citeşte din fişierul *date.in* un număr natural cu cel mult 9 cifre. Să se afişeze în fişierul *date.out* cel mai mare număr care se poate forma cu cifrele distincte ale numărului dat.

Ex	*date.in*	*date.out*	Explicaţie
	269363	9632	mulţimea cifrelor distincte este {2, 3, 6, 9}

Tehnologia Informației și a Comunicațiilor

Copiați fișierele **atestat.doc**, **atestat2018.xls** și **atestat.pptx** în directorul cu numele vostru, creat pe desktop.

A. – TEHNOREDACTARE Deschideţi fişierul **atestat.doc,** efectuaţi modificările de mai jos şi salvaţi noul document cu numele **atestat1.doc**, păstrându-se şi documentul iniţial cu denumirea sa.

- Mutaţi imaginea la sfârşitul documentului;
- Stabiliţi culoarea roşie pentru ultimul paragraf din text şi aliniaţi-l la dreapta;
- Introduceţi la finalul documentului o reprezentare grafică de tip sector de cerc pentru vânzările înregistrate de un magazin la 5 produse electronice.

B. – CALCUL TABELAR Deschideţi fişierul **atestat2018.xls**, fila **D** şi executaţi următoarele sarcini de lucru:

- Aplicaţi o bordură îngroşată de culoare roşie în partea de jos a celulelor A5:L5.

- Introduceţi în celula D19 o formulă pentru calculul valorii medii a veniturilor din trimestrul I.
- Introduceţi în celulele D20 şi F20 formule care să afişeze cheltuielile totale (lunare) maxime respectiv luna în care s-au înregistrat acele cheltuieli.

C. – PREZENTĂRI ELECTRONICE Deschideţi fişierul **atestat.pptx** din folderul de examen şi rezolvaţi următoarele cerinţe:

- Aplicaţi un sunet de aplauze pe primul slide;
- Aplicaţi un efect de animaţie de ieşire pe forma automată de pe ultimul slide;
- Inseraţi un hyperlink pe titlul celui de-al doilea slide, astfel încât la executarea unui click pe aceasta, să se acceseze adresa https://www.google.ro/.

Director,

Unitatea de învățământ:

Atestat Informatică 2018 – Biletul nr: 47.

Baze de date

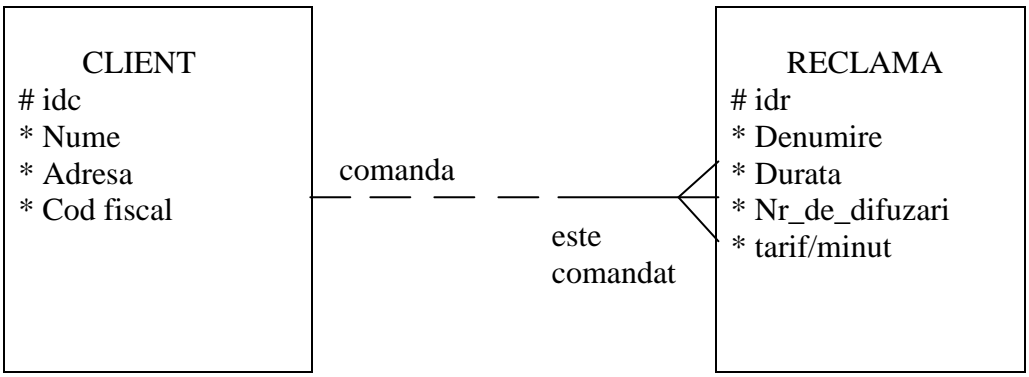

Se dă diagrama următoare şi se cere:

Pentru specializarea matematică–informatică:

1. Să se creeze tabelele corespunzătoare.
2. Să se creeze legătura.
3. Să se populeze tabelele (minim 3 clienţi şi minim 5 reclame).
4. Să se afişeze reclamele cu durata mai scurtă de 5 minute.

Pentru specializarea matematică–informatică intensiv informatică:

1. Să se creeze tabelele corespunzătoare.
2. Să se creeze legătura.
3. Să se populeze tabelele (minim 3 clienţi şi minim 5 reclame).
4. Să se afişeze pentru un client citit de la tastatură denumirile tuturor reclamelor comandate precum și prețul pe care l-a plătit pentru difuzarea lor.
5. Să se afişeze reclama cea mai lungă (va fi unică).
6. Să se afişeze reclama cea mai ieftină pe minut, comandată, ce corespunde fiecărui cod fiscal.

Programare

Scrieţi un program care citeşte de pe prima linie a fişierului *date.in* două numere naturale *n*, *m* cu $n < m$ şi scrie în fişierul *date.out* toate numerele prime din intervalul deschis (*n*,*m*). Numerele se scriu în ordine crescătoare, câte 10 numere pe fiecare linie a fişierului, numerele dintr-o linie fiind despărţite între ele prin câte un spaţiu. Dacă nu există niciun număr prim se va scrie un mesajul „Niciun număr prim” pe prima linie a fişierului.

Ex.	*date.in*	*date.out*	Explicaţie
	87 162	89 97 101 103 107 109 113 127 131 137 139 149 151 157	89 este primul număr prim mai mare decât 87, iar 157 este cel mai mare număr prim mai mic decât 162

date.in	*date.out*	Explicaţie
23 28	Niciun număr prim	în intervalul (23, 28) nu sunt numere prime

Tehnologia Informației și a Comunicațiilor

Copiați fișierele **atestat.doc**, **atestat2018.xls** și **atestat.pptx** în directorul cu numele vostru, creat pe desktop.

A. – TEHNOREDACTARE Deschideți fișierul **atestat.doc,** efectuaţi modificările de mai jos şi salvaţi noul document cu numele **atestat1.doc**, păstrându-se şi documentul iniţial cu denumirea sa.

- Poziţionaţi imaginea în spatele textului;
- Stabiliţi fontul Comic Sans MS mărimea 12 pentru titlu şi aliniaţi-l la centru;
- Introduceţi la finalul documentului o reprezentare grafică de tip histogramă pentru numărul de goluri marcate de cele 5 echipe participante la campionatul de fotbal al şcolii.

B. – CALCUL TABELAR Deschideţi fişierul **atestat2018.xls**, fila **E** şi executaţi următoarele sarcini de lucru:

- Introduceţi în celula I7 o formulă care să afişeze **Da**, dacă persoana este restanţieră la plata cheltuielilor, respectiv, **Nu** în caz contrar.
- Sortaţi tabelul ascendent după coloana **Total de plată**.
- Completaţi celulele D18:F18, G20 şi H22 cu formule care să calculeze valorile solicitate.

C. – PREZENTĂRI ELECTRONICE Deschideţi fişierul **atestat.pptx** din folderul de examen şi rezolvaţi următoarele cerinţe:

- Realizaţi numerotarea automată a listei de pe al doilea slide;
- Schimbaţi culoarea de fundal a formei automate din ultimul slide;

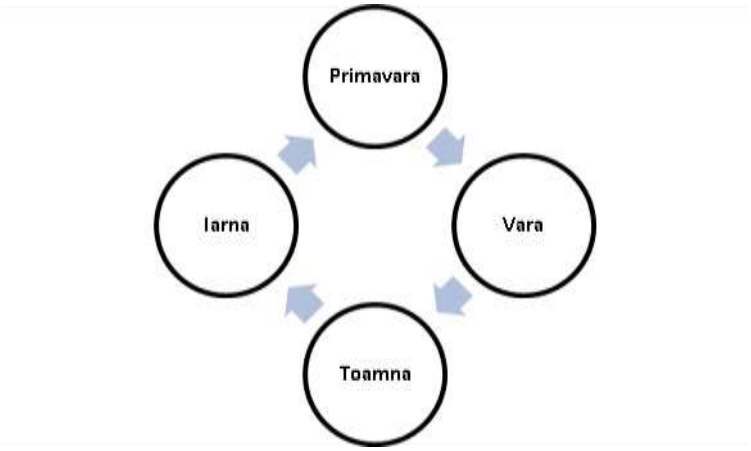

- Inseraţi un nou slide, în care să introduceţi organigrama de tip cliclic din imaginea de mai jos. Coloraţi cu portocaliu fundalul fiecărei componente şi textul cu negru.

Director,

Unitatea de învățământ:

Atestat Informatică 2018 – Biletul nr: 48.

Baze de date

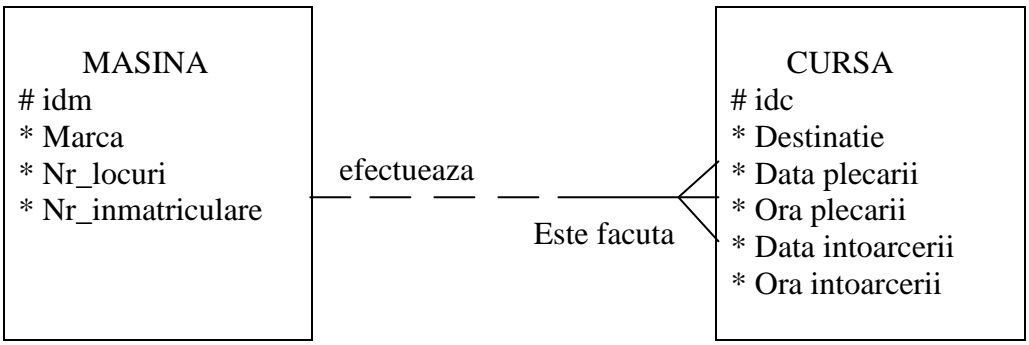

Se dă diagrama următoare şi se cere:

Pentru specializarea matematică–informatică:

1. Să se creeze tabelele corespunzătoare.
2. Să se creeze legătura.
3. Să se populeze tabelele (minim 3 masini şi minim 5 curse).
4. Să se afişeze cursele ce durează mai mult de o zi.

Pentru specializarea matematică–informatică intensiv informatică:

1. Să se creeze tabelele corespunzătoare.
2. Să se creeze legătura.
3. Să se populeze tabelele (minim 3 masini şi minim 5 curse).
4. Să se afişeze cursele ce durează mai mult de o zi.
5. Să se afișeze mașinile având o marcă citită de la tastatură împreună cu toate cursele făcute.
6. Câte persoane ar fi putut transporta o mașină având numărul de înmatriculare dat?

Programare

Se citeşte din fişierul *date.in* un număr natural *n* cu cel mult 9 cifre ($n \geq 2$). Să se afişeze în fişierul *date.out* descompunerea numărului *n* în factori primi. Se va folosi cel puţin un subprogram în rezolvarea cerinţei. Afişarea fiecărui factor şi a puterii corespunzătoare lui se face pe câte un rând al fişierului, conform exemplului de mai jos.

Ex	*date.in*	*date.out*	Explicaţie
	48	factorul 2 la puterea 4 factorul 3 la puterea 1	$48=2^4*3$

Tehnologia Informației și a Comunicațiilor

Copiați fișierele **atestat.doc**, **atestat2018.xls** și **atestat.pptx** în directorul cu numele vostru, creat pe desktop.

A. – TEHNOREDACTARE Deschideţi fişierul **atestat.doc,** efectuaţi modificările de mai jos şi salvaţi noul document cu numele **atestat1.doc**, păstrându-se şi documentul iniţial cu denumirea sa.

- Încadraţi imaginea cu un chenar la alegere;
- Spaţiaţi rândurile din al doilea paragraf la 1.5 rânduri şi stabiliţi spaţiul înainte şi după paragraf la 6 puncte;
- Introduceţi la finalul documentului o reprezentare grafică de tip sector de cerc pentru voturile obţinute de candidaţii Alina, Bogdan, Corina, Daniel şi Elvira în alegerile pentru Consiliul Şcolar al Elevilor.

B. – CALCUL TABELAR Deschideţi fişierul **atestat2018.xls**, fila **F** şi executaţi următoarele sarcini de lucru:

- Formataţi grupul de celule E7:H16 astfel încât să prezinte simbolul monetar lei şi 2 zecimale.
- Introduceţi în celula G7 o formulă pentru a calcula 52% din valoarea înscrisă în celula E7. Copiaţi formula în celulele G8:G16.
- Introduceţi în celula E20 o funcţie care să afişeze textul **Da** dacă numărul din celula E19 este mai mic decât 8000 sau textul **Nu** în caz contrar.

C. – PREZENTĂRI ELECTRONICE Deschideţi fişierul **atestat.pptx** din folderul de examen şi rezolvaţi următoarele cerinţe:

- Umpleţi forma automată de pe ultimul slide cu o textură la alegere;
- Realizaţi numerotarea automată a slide-urilor. Numărul de ordine al primului slide nu va fi afişat;

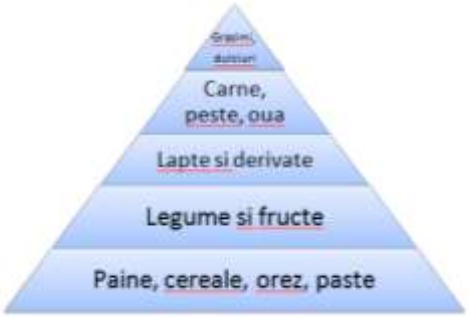

- Inseraţi un nou slide, în care să reprezentaţi „Piramida alimentelor” utilizând o organigramă adecvată. Formataţi dimensiunea textului, astfel încât să se încadreze în interiorul fiecărei forme. Coloraţi fundalul formelor cu albastru în gradient, iar textul cu negru.

Director,

Unitatea de învățământ:

Atestat Informatică 2018 – Biletul nr: 49.

Baze de date

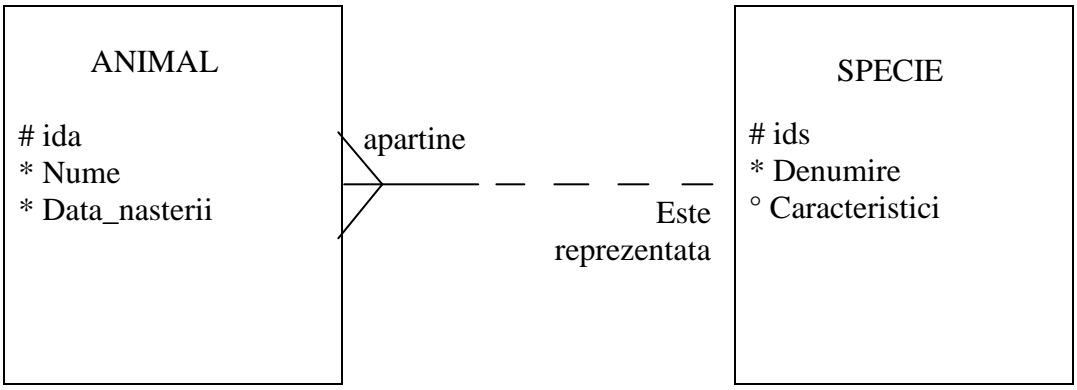

Se dă diagrama următoare şi se cere:

Pentru specializarea matematică–informatică:

1. Să se creeze tabelele corespunzătoare.
2. Să se creeze legătura.
3. Să se populeze tabelele (minim 3 specii şi minim 5 animale).
4. Care este cel mai vârstnic urs din grădina zoologică?

Pentru specializarea matematică–informatică intensiv informatică:

1. Să se creeze tabelele corespunzătoare.
2. Să se creeze legătura.
3. Să se populeze tabelele (minim 3 specii şi minim 5 animale).
4. Care este cel mai vârstnic urs din grădina zoologică?
5. Să se afişeze numele și vârsta în ani impliniți ale animalelor grupate pe specii în ordine decrescătoare a vârstelor lor.
6. Să se afişeze toate animalele dintr-o specie a cărei denumire se dă de la tastatură.

Programare

De pe prima linie a fişierlui *date.in* se citeşte *n* număr natural, $1 \le n \le 20$. Să se construiască recursiv triunghiul de numere ca în exemplul de mai jos fără a folosi nicio instrucţiune repetitivă. Afişarea triunghiului se va face în fişierul *date.out*, conform exemplului.

Ex	*date.in*	*date.out*
	5	1
		1 2
		1 2 3
		1 2 3 4
		1 2 3 4 5

Tehnologia Informației și a Comunicațiilor

Copiați fişierele **atestat.doc**, **atestat2018.xls** și **atestat.pptx** în directorul cu numele vostru, creat pe desktop.

A. – TEHNOREDACTARE Deschideţi fişierul **atestat.doc,** efectuaţi modificările de mai jos şi salvaţi noul document cu numele **atestat1.doc**, păstrându-se şi documentul iniţial cu denumirea sa.

- Formataţi imaginea în tonuri de gri;
- Aliniaţi titlul la centru şi spaţiaţi caracterele acestuia la 5 puncte;

- Introduceţi la finalul documentului o reprezentare grafică de tip histogramă pentru numărul de absenţe înregistrat de elevii claselor a XII-a A, a XII-a B, a XII-a C şi a XII-a D.

.

B. – CALCUL TABELAR Deschideţi fişierul **atestat2018.xls**, fila **G** şi executaţi următoarele sarcini de lucru:

- Introduceţi în celulele G9 şi M9 formule pentru calculul sumei valorilor din celulele C9:F9, respectiv I9:L9. Copiaţi formula în celulele G10:G19 şi M10:M19.
- Introduceţi un comentariu celulei G7, care să conţină textul: **Vânzări lunare totale**.
- Selectaţi grupul de celule B9:M19 şi sortaţi datele ascendent în funcţie de coloana **Tip Maşină**.

C. – PREZENTĂRI ELECTRONICE Deschideţi fişierul **atestat.pptx** din folderul de examen şi rezolvaţi următoarele cerinţe:

- Stabiliţi un efect de tranziţie pentru slide-ul al doilea;
- Pe primul slide, inseraţi data curentă;

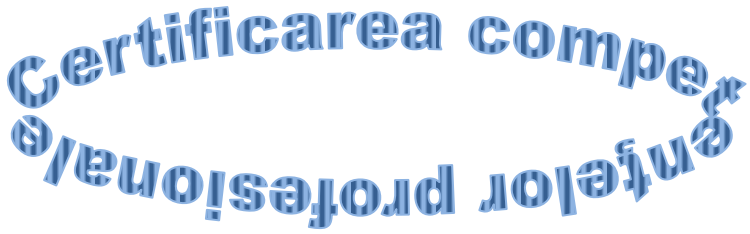

- Introduceţi textul „Certificarea compeţentelor profesionale” pe ultimul slide, utilizând scriere artistică de culoare albastră. Aplicaţi textului setările necesare pentru a arăta aproximativ ca cel din imagine.

Director,

Unitatea de învățământ:

Atestat Informatică 2018 – Biletul nr: 50.

Baze de date

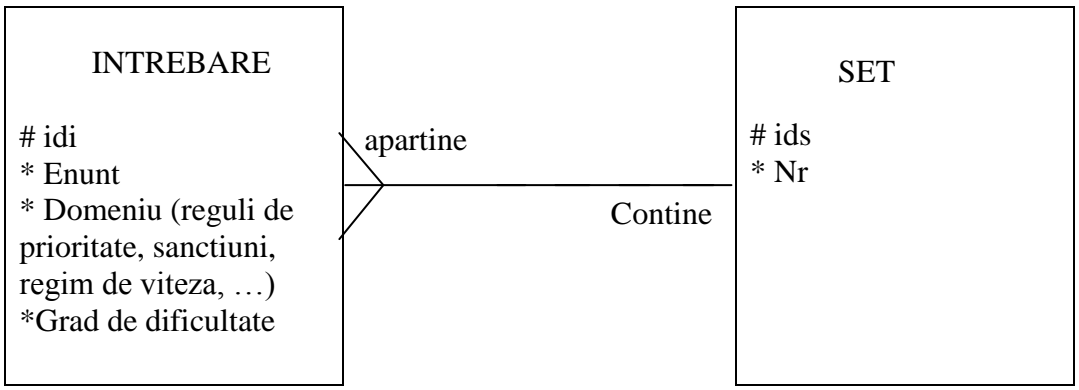

Se dă diagrama următoare şi se cere:

Pentru specializarea matematică–informatică:

1. Să se creeze tabelele corespunzătoare.
2. Să se creeze legătura.
3. Să se populeze tabelele (minim 3 seturi şi minim 5 întrebări).
4. Să se afişeze toate întrebările pentru un domeniu și un grad de dificultate dat de la tastatură.

Pentru specializarea matematică–informatică intensiv informatică:

1. Să se creeze tabelele corespunzătoare.
2. Să se creeze legătura.
3. Să se populeze tabelele (minim 3 seturi şi minim 5 întrebări).
4. Să se afişeze toate întrebările pentru un domeniu și un grad de dificultate dat de la tastatură.
5. Pentru a verifica dacă fiecare set are același număr de întrebări să se afișeze toate seturile cu numărul de întrebări corespunzătoare.
6. Să se afișeze enunțurile unui set dat.

Programare

De pe prima linie a fişierului *date.in* se citeşte n număr natural, $1 \le n \le 50$, de pe a doua linie se citesc n numere reale distincte ordonate crescător reprezentând elementele tabloului unidimensional v, iar de pe a treia linie un număr real x. Să se afişeze în fişierul *date.out* pe ce poziţie din tabloul v se găseşte numărul x. Dacă valoarea x nu se găseşte în tabloul v atunci se va afişa valoarea 0. Se va folosi o metodă eficientă de căutare.

Ex.	*date.in*	*date.out*	Explicaţie
	5 12 14 20 24 45 45	5	valoarea 45 se găseşte pe poziţia a 5-a in vectorul v
	date.in	*date.out*	Explicaţie
	4 50 65 88 89 13	0	valoarea 13 nu se găseşte în vectorul v

Tehnologia Informației și a Comunicațiilor

Copiați fișierele **atestat.doc**, **atestat2018.xls** și **atestat.pptx** în directorul cu numele vostru, creat pe desktop.

A. – TEHNOREDACTARE Deschideți fișierul **atestat.doc,** efectuaţi modificările de mai jos şi salvaţi noul document cu numele **atestat1.doc**, păstrându-se şi documentul iniţial cu denumirea sa.

- Aliniaţi imaginea la centru;
- Stabiliţi pentru pagină orientarea portret şi marginile 2.5 cm fiecare;
- Introduceţi la finalul documentului o reprezentare grafică de tip histogramă pentru vânzările înregistrate de magazinele Albinuţa, Bobocelul, Căsuţa şi Diamantul la 4 produse alimentare.

B. – CALCUL TABELAR Deschideţi fişierul **atestat2018.xls**, fila **A1** şi executaţi următoarele sarcini de lucru:

- Realizaţi o formatare condiţionată a datelor din coloana Preţ Euro astfel încât să se evidenţieze maximul dintre valorile din această coloană.
- Introduceţi în celula D5 o funcţie care să afişeze textul „scump” dacă numărul din celula C3 este mai mare sau egal cu 200 sau textul „normal” în caz contrar. Copiaţi formula în celulele D6:D13.
- Sortaţi tabelul A4:D13 ascendent după coloana **Produs**.

C. – PREZENTĂRI ELECTRONICE Deschideţi fişierul **atestat.pptx** din folderul de examen şi rezolvaţi următoarele cerinţe:

- Introduceţi numele vostru în caseta text pentru subtitlu din primul slide. Numele va fi scris cu font Arial, de dimensiune 35 pt;
- Stabiliţi culoarea de fundal pentru toate diapozitivele: albastru în gradient;
- Inseraţi un nou slide, pe care să introduceţi o diagramă de tip coloană, corespunzătoare tabelului de mai jos. Alegeţi pentru titlul diagramei textul „Persoane” şi coloraţi fundalul acesteia cu albastru în gradient.

Numele	**Vârsta**
Pop Ioan	37
Popescu Vasile	56
Ionescu Vlad	32

Director,

Unitatea de învățământ:

Atestat Informatică 2018 – Biletul nr: 51.

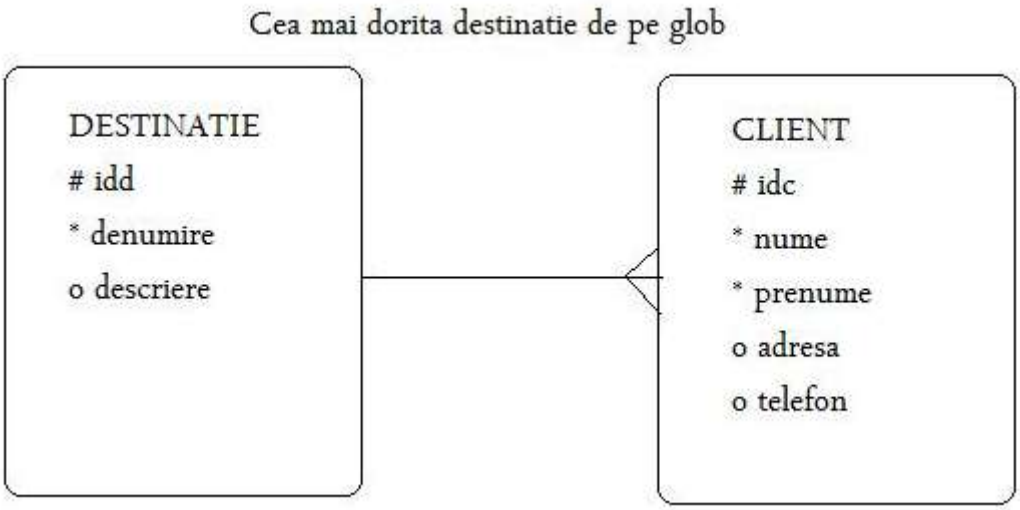

Baze de date

Se dă diagrama următoare şi se cere:

Pentru specializarea matematică–informatică:

1. Să se creeze tabelele corespunzătoare.
2. Să se creeze legătura.
3. Să se populeze tabelele (minim 3 destinaţii şi minim 5 clienţi).
4. Să se afişeze clienții cu prenumele Maria.

Pentru specializarea matematică–informatică intensiv informatică:

1. Să se creeze tabelele corespunzătoare.
2. Să se creeze legătura.
3. Să se populeze tabelele (minim 3 destinaţii şi minim 5 clienţi).
4. Să se afişeze clientii cu prenumele Maria.
5. Să se afişeze clientii cu destinatiile dorite
6. Să se afișeze pentru o destinație dată numărul de clienţi ce o preferă.

Programare

Fişierul *date.in* conţine pe unica sa linie un număr natural n ($n \leq 1000000000$). Să se determine cel mai apropiat număr prim faţă de n. Programul va conţine cel puţin un subprogram, iar rezultatul obţinut va fi scris în fişierul *date.out*. Dacă sunt două numere prime egal departate de n, se poate afişa oricare dintre ele.

Ex.	*date.in*	*date.out*	Explicaţie
	1400	1399	1399 este numărul prim cel mai apropiat de 1400
	date.in	*date.out*	Explicaţie
	3019	3019	3019 este număr prim
	date.in	*date.out*	Explicaţie
	3000	3001	3001 şi 2099 sunt numere prime egal depărtate de numărul 3000

Tehnologia Informației și a Comunicațiilor

Copiați fișierele **atestat.doc**, **atestat2018.xls** și **atestat.pptx** în directorul cu numele vostru, creat pe desktop.

A. – TEHNOREDACTARE Deschideți fișierul **atestat.doc,** efectuaţi modificările de mai jos şi salvaţi noul document cu numele **atestat1.doc**, păstrându-se şi documentul iniţial cu denumirea sa.

- Aliniaţi imaginea la dreapta;
- Stabiliţi fontul celui de-al doilea paragraf din text Arial mărimea 14 şi aliniaţi-l la stânga;
- Introduceţi la finalul documentului o reprezentare grafică de tip sector de cerc pentru vânzările înregistrate de un magazin la 5 produse electronice.

B. – CALCUL TABELAR Deschideţi fişierul **atestat2018.xls**, fila **B1** şi executaţi următoarele sarcini de lucru:

- Folosind opţiunea Îngheţare panouri fixaţi pe ecran rândul doi.
- Introduceţi în celula F14 o formulă care să afişeze media generală a bursierilor.
- Introduceţi în celulele F15 şi F16 formule care să afişeze media minimă respectiv media maximă a burselor acordate.

C. – PREZENTĂRI ELECTRONICE Deschideţi fişierul **atestat.pptx** din folderul de examen şi rezolvaţi următoarele cerinţe:

- Introduceţi textul „Atestat 2018” în forma automată de pe ultimul slide;
- Stabiliţi ca imagine de fundal pentru toate diapozitivele o imagine din memoria calculatorului la care susţineţi proba;
- Inseraţi un hyperlink pe titlul celui de-al doilea slide, astfel încât la executarea unui click pe aceasta, să se acceseze adresa https://www.google.ro/.

Director,

Unitatea de învățământ:

Atestat Informatică 2018 – Biletul nr: 52.

Baze de date

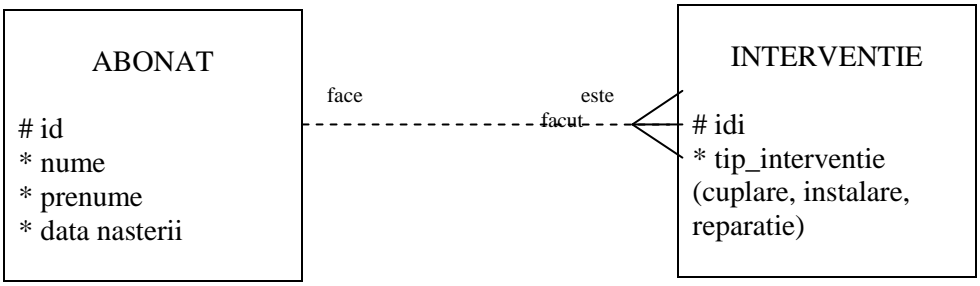

Se dă diagrama următoare şi se cere:

Pentru specializarea matematică–informatică:

1. Să se creeze tabelele corespunzătoare.
2. Să se creeze legătura.
3. Să se populeze tabelele (minim 3 abonaţi şi minim 5 intervenţii).
4. Să se afişeze abonații care își sărbătoresc ziua de naștere azi (ziua curentă).

Pentru specializarea matematică–informatică intensiv informatică:

1. Să se creeze tabelele corespunzătoare.
2. Să se creeze legătura.
3. Să se populeze tabelele (minim 3 abonaţi şi minim 5 intervenţii).
4. Să se afişeze abonații care își sărbătoresc ziua de naștere azi (ziua curentă).
5. Să se afișeze numărul de intervenții de fiecare tip.
6. Să se afișeze pentru un abonat al cărui nume se dă de la tastatură toate intervențiile făcute.

Programare

Un număr natural se numeşte „super prim” dacă numărul respectiv şi toate prefixele acestuia sunt numere prime. Fişierul *date.in* conţine pe unica sa linie un număr natural n ($n \leq 1000000000$). Să se verifice dacă acest număr este „super prim” şi, în caz afirmativ, să se determine prefixele sale. Rezultatul verificării va fi scris în fişierul *date.out* pe prima linie a acestui fişier sub forma unui mesaj corespunzător (DA sau NU după cum numărul este „super prim” sau nu); dacă numărul este „super prim”, fiecare următoare linie a fişierului va conţine câte un prefix al numărului respectiv.

Ex.	*date.in*	*date.out*	Explicaţie
	239	DA 2 23	numărul 239 este prim; prefixele sale (2 şi 23) sunt numere prime

	date.in	*date.out*	Explicaţie
	17	NU	numărul 17 este prim; prefixul său (1) nu este prim

Tehnologia Informației și a Comunicațiilor

Copiați fișierele **atestat.doc**, **atestat2018.xls** și **atestat.pptx** în directorul cu numele vostru, creat pe desktop.

A. – TEHNOREDACTARE Deschideți fișierul **atestat.doc,** efectuaţi modificările de mai jos şi salvaţi noul document cu numele **atestat1.doc**, păstrându-se şi documentul iniţial cu denumirea sa.

- Copiaţi imaginea la sfârşitul documentului;
- Stabiliţi culoarea roşie pentru ultimul paragraf din text şi aliniaţi-l la dreapta;

- Introduceţi la finalul documentului o reprezentare grafică de tip histogramă pentru numărul de goluri marcate de cele 5 echipe participante la campionatul de fotbal al şcolii.

B. – CALCUL TABELAR Deschideţi fişierul **atestat2018.xls**, fila **C1** şi executaţi următoarele sarcini de lucru:

- Introduceţi celula E4 o formulă care să afişeze M (masculin) sau F (feminin) în funcţie de prima cifră a CNP-ului. Copiaţi formula în celulele E5:E13.
- Introduceţi în celula D15 o formulă pentru calculul numărului de elevi.
- Completaţi celulele D16 o formulă pentru calculul numărului de fete.

C. – PREZENTĂRI ELECTRONICE Deschideţi fişierul **atestat.pptx** din folderul de examen şi rezolvaţi următoarele cerinţe:

- Inhibaţi afişarea celui de-al doilea slide;
- Aplicaţi un efect de animaţie de ieşire pe forma automată de pe ultimul slide;

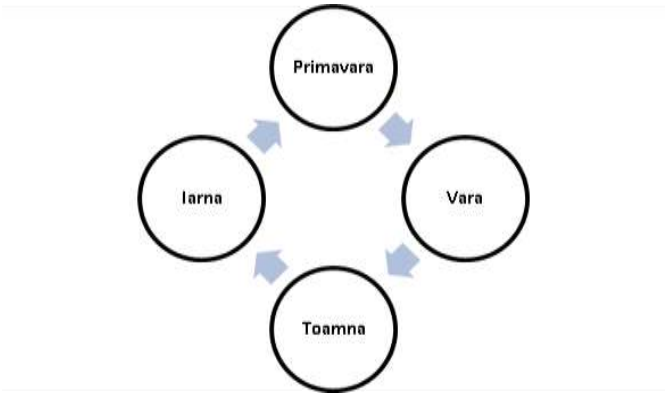

- Inseraţi un nou slide, în care să introduceţi organigrama de tip cliclic din imaginea de mai jos. Coloraţi cu portocaliu fundalul fiecărei componente şi textul cu negru.

Director,

Unitatea de învățământ:

Atestat Informatică 2018 – Biletul nr: 53.

Baze de date

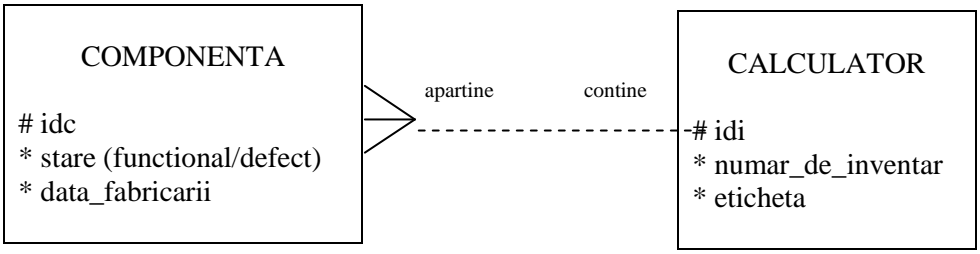

Se dă diagrama următoare şi se cere:

Pentru specializarea matematică–informatică:

1. Să se creeze tabelele corespunzătoare.
2. Să se creeze legătura.
3. Să se populeze tabelele (minim 3 calculatoare şi minim 5 componente).
4. Ştiind că termenul de garanție este de 2 ani, să se afișeze toate componentele ce au depășit acest termen.

Pentru specializarea matematică–informatică intensiv informatică:

1. Să se creeze tabelele corespunzătoare.
2. Să se creeze legătura.
3. Să se populeze tabelele (minim 3 calculatoare şi minim 5 componente).
4. Să se afișeze numărul de inventar al calculatoarelor ce au o etichetă citită de la tastatură, împreună cu toate componentele sale.
5. Ştiind că termenul de garanție este de 2 ani, să se afișeze toate componentele ce au depășit acest termen.
6. Să se afișeze calculatoarele ce au componentele defecte.

Programare

Fişierul *date.in* conţine pe unica sa linie un număr natural n ($n \leq 1000000000$). Să se determine toate reprezentările posibile ale acestui număr ca sumă de numere naturale nenule consecutive. Aceste reprezentări vor fi scrise în fişierul *date.out*, câte una pe fiecare linie a fişierului; numerele din cadrul fiecărei reprezentări vor fi separate prin spaţii.

Ex.

date.in	*date.out*
15	1 2 3 4 5 4 5 6 7 8

date.in	*date.out*
50	8 9 10 11 12 11 12 13 14

Tehnologia Informației și a Comunicațiilor

Copiați fișierele **atestat.doc**, **atestat2018.xls** și **atestat.pptx** în directorul cu numele vostru, creat pe desktop.

A. – TEHNOREDACTARE Deschideți fișierul **atestat.doc,** efectuaţi modificările de mai jos şi salvaţi noul document cu numele **atestat1.doc**, păstrându-se şi documentul iniţial cu denumirea sa.

- Mutaţi imaginea la sfârşitul documentului;

- Stabiliţi fontul Comic Sans MS mărimea 12 pentru titlu şi aliniaţi-l la centru;
- Introduceţi la finalul documentului o reprezentare grafică de tip sector de cerc pentru voturile obţinute de candidaţii Alina, Bogdan, Corina, Daniel şi Elvira în alegerile pentru Consiliul Şcolar al Elevilor.

B. – CALCUL TABELAR Deschideţi fişierul **atestat2018.xls**, fila **D1** şi executaţi următoarele sarcini de lucru:

- Aplicaţi o bordură îngroşată de culoare albastră în partea de jos a celulelor A5:L5.
- Aplicaţi o formatare condiţională pentru celulele din zona A8:L12 astfel încât să coloraţi cu roşu fundalul celulelor care conţin numere cu cel puţin 3 cifre.
- Introduceţi în celula A21 o formulă care să afişeze textul „Da” dacă totalul cheltuielilor de întreţinere este mai mare decât totalul cheltuielilor cu energia electrică respectiv „Nu” în caz contrar.

C. – PREZENTĂRI ELECTRONICE Deschideţi fişierul **atestat.pptx** din folderul de examen şi rezolvaţi următoarele cerinţe:

- Aplicaţi un sunet de aplauze pe primul slide;
- Schimbaţi culoarea de fundal a formei automate din ultimul slide;

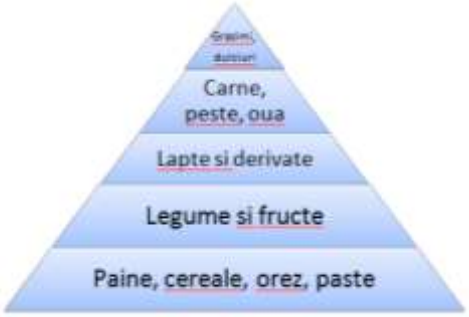

- Inseraţi un nou slide, în care să reprezentaţi „Piramida alimentelor” utilizând o organigramă adecvată. Formataţi dimensiunea textului, astfel încât să se încadreze în interiorul fiecărei forme. Coloraţi fundalul formelor cu albastru în gradient, iar textul cu negru.

Director,

Unitatea de învățământ:

Atestat Informatică 2018 – Biletul nr: 54.

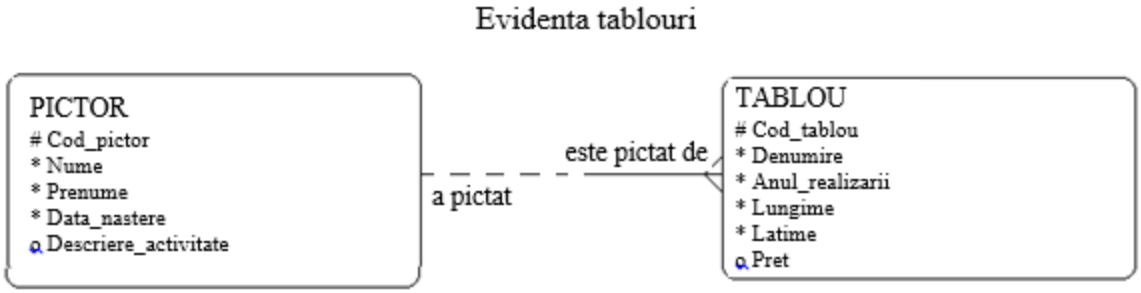

Baze de date

Se dă diagrama următoare şi se cere:

Pentru specializarea matematică–informatică:

1. Să se creeze tabelele corespunzătoare.
2. Să se creeze legătura.
3. Să se populeze tabelele (minim 3 pictori şi minim 5 tablouri).
4. Să se afişeze vârsta în ani împliniţi a celui mai tânăr pictor.

Pentru specializarea matematică–informatică intensiv informatică:

1. Să se creeze tabelele corespunzătoare.
2. Să se creeze legătura.
3. Să se populeze tabelele (minim 3 pictori şi minim 5 tablouri).
4. Să se afişeze toţi pictorii a căror aniversare este în luna curentă.
5. Să se afişeze numele şi prenumele celui mai tânăr pictor.
6. Să se afişeze datele despre tablouri şi pictorii lor grupate alfabetic după numele si prenumele pictorilor. Tablourile unui pictor se vor ordona descrescător după dimensiunea tabloului.

Programare

Fişierul *date.in* conţine pe unica sa linie, separate printr-un spaţiu, două numere naturale nenule, *a* şi *b* ($1 \le a,b \le 1000000000$). Să se verifice dacă aceste numere pot fi termeni consecutivi ai şirului Fibonacci (1,1,2,3,5,8,…). Rezultatul verificării va fi scris în fişierul *date.out* pe unica linie a acestui fişier sub forma unui mesaj corespunzător (DA sau NU după cum cele două numere sunt termeni consecutivi ai şirului Fibonacci sau nu).

Ex.

date.in	*date.out*
2 3	DA

date.in	*date.out*
89 55	DA

date.in	*date.out*
4 5	NU

Tehnologia Informației și a Comunicațiilor

Copiaţi fişierele **atestat.doc**, **atestat2018.xls** şi **atestat.pptx** în directorul cu numele vostru, creat pe desktop.

A. – TEHNOREDACTARE Deschideţi fişierul **atestat.doc,** efectuaţi modificările de mai jos şi salvaţi noul document cu numele **atestat1.doc**, păstrându-se şi documentul iniţial cu denumirea sa.

- Poziţionaţi imaginea în spatele textului;

- Spaţiaţi rândurile din al doilea paragraf la 1.5 rânduri şi stabiliţi spaţiul înainte şi după paragraf la 6 puncte;
- Introduceţi la finalul documentului o reprezentare grafică de tip histogramă pentru numărul de absenţe înregistrat de elevii claselor a XII-a A, a XII-a B, a XII-a C şi a XII-a D.

B. – CALCUL TABELAR Deschideţi fişierul **atestat2018.xls**, fila **E1** şi executaţi următoarele sarcini de lucru:

- Introduceţi în celula I7 o formulă care să afişeze **Da**, dacă persoana este restanţieră la plata cheltuielilor, respectiv, **Nu** în caz contrar şi apoi copiaţi formula pentru celelalte persoane.
- Introduceţi în celula J7 introduceţi o formulă care să calculeze procentul din totalul de plată achitat şi apoi copiaţi formula pentru celelalte persoane.
- Sortaţi datele ascendent după coloanele **Nume** şi **Prenume**.

C. – PREZENTĂRI ELECTRONICE Deschideţi fişierul **atestat.pptx** din folderul de examen şi rezolvaţi următoarele cerinţe:

- Realizaţi numerotarea automată a listei de pe al doilea slide;
- Realizaţi numerotarea automată a slide-urilor. Numărul de ordine al primului slide nu va fi afişat;

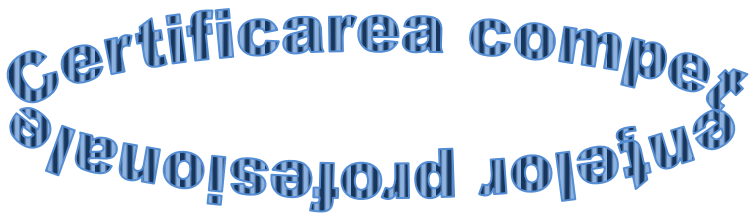

- Introduceţi textul „Certificarea competentelor profesionale” pe ultimul slide, utilizând scriere artistică de culoare albastră. Aplicaţi textului setările necesare pentru a arăta aproximativ ca cel din imagine.

Director,

Unitatea de învățământ:

Atestat Informatică 2018 – Biletul nr: 55.

Baze de date

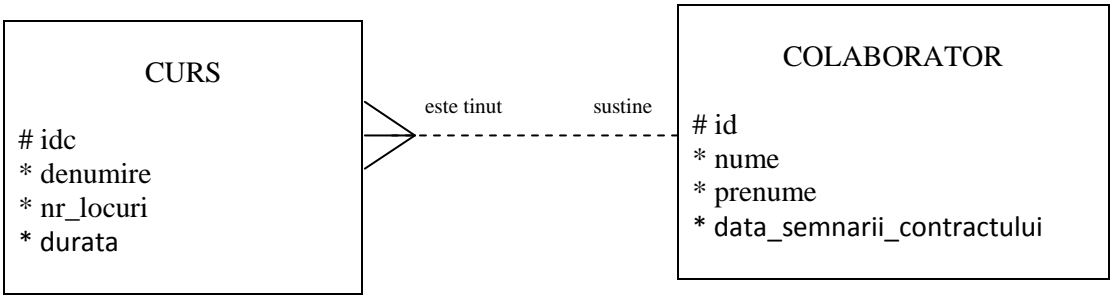

Se dă diagrama următoare şi se cere:

Pentru specializarea matematică–informatică:

1. Să se creeze tabelele corespunzătoare.
2. Să se creeze legătura.
3. Să se populeze tabelele (minim 3 colaborator şi minim 5 cursuri).
4. Să se afişeze durata totală a tuturor cursurilor în zile de formare, ştiind că o zi de formare are 8 ore.

Pentru specializarea matematică–informatică intensiv informatică:

1. Să se creeze tabelele corespunzătoare.
2. Să se creeze legătura.
3. Să se populeze tabelele (minim 3 colaborator şi minim 5 cursuri).
4. Să se afişeze durata totală a tuturor cursurilor în zile de formare, ştiind că o zi de formare are 8 ore.
5. Să se afişeze cel mai lung curs al fiecărui colaborator.
6. Să se afişeze toate cursurile cu mai mult de 5 locuri ale unui colaborator a cărui nume se citește de la tastatură.

Programare

Fişierul *date.in* conţine pe unica sa linie un număr natural nenul *n* reprezentând numărul de pagini ale unei cărţi ($20 \le n \le 10000$). Să se determine câte cifre au fost folosite la paginarea cărţii. Rezultatul obţinut va fi scris în fişierul *date.out*.

Ex.	*date.in*	*date.out*
	100	192

	date.in	*date.out*
	15	21

Tehnologia Informației și a Comunicațiilor

Copiați fișierele **atestat.doc**, **atestat2018.xls** și **atestat.pptx** în directorul cu numele vostru, creat pe desktop.

A. – TEHNOREDACTARE Deschideţi fişierul **atestat.doc,** efectuaţi modificările de mai jos şi salvaţi noul document cu numele **atestat1.doc**, păstrându-se şi documentul iniţial cu denumirea sa.

- Încadraţi imaginea cu un chenar la alegere;
- Aliniaţi titlul la centru şi spaţiaţi caracterele acestuia la 5 puncte;
- Introduceţi la finalul documentului o reprezentare grafică de tip histogramă pentru mediile claselor a IX-a A, a IX-a B, a IX-a C şi a IX-a D la Limba română, Matematică şi Istorie.

B. – CALCUL TABELAR Deschideţi fişierul **atestat2018.xls**, fila **F1** şi executaţi următoarele sarcini de lucru:

- Formataţi grupul de celule E7:H16 astfel încât să prezinte simbolul monetar lei şi 2 zecimale.
- Introduceţi în celulele din zona H7:H16 formule pentru calculul salariilor nete ale persoanelor.
- Introduceţi în celula H19 o formulă pentru calculul totalului salariilor nete.

C. – PREZENTĂRI ELECTRONICE Deschideţi fişierul **atestat.pptx** din folderul de examen şi rezolvaţi următoarele cerinţe:

- Umpleţi forma automată de pe ultimul slide cu o textură la alegere;
- Pe primul slide, inseraţi data curentă;
- Inseraţi un hyperlink pe forma automată de pe ultimul slide, astfel încât la executarea unui click pe aceasta, să se deschidă primul slide.

Director,

Unitatea de învățământ:

Atestat Informatică 2018 – Biletul nr: 56.

Baze de date

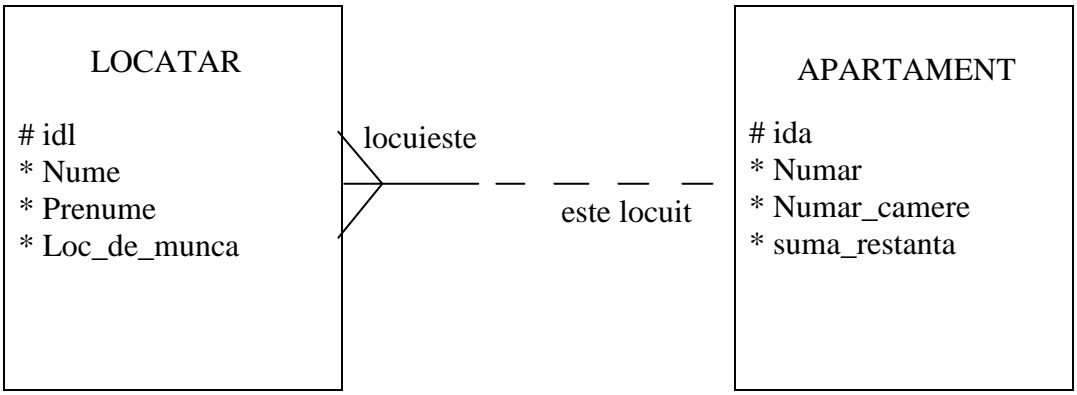

Se dă diagrama următoare şi se cere:

Pentru specializarea matematică–informatică:

1. Să se creeze tabelele corespunzătoare.
2. Să se creeze legătura.
3. Să se populeze tabelele (minim 3 apartamente şi minim 5 locatari).
4. Câți locatari au restanțe?

Pentru specializarea matematică–informatică intensiv informatică:

1. Să se creeze tabelele corespunzătoare.
2. Să se creeze legătura.
3. Să se populeze tabelele (minim 3 apartamente şi minim 5 locatari).
4. Câți locatari au restanțe?
5. Care este cea mai mare datorie și care sunt persoanele ce locuiesc în acest/aceste apartamente?
6. Să se afișeze locatarii și numărul apartamentului lor, care lucrează în același loc de muncă cu cel citit de la tastatură.

Programare

Un număr natural *n* este deosebit dacă există un număr natural *m* cu proprietatea că adunând acest număr *m* cu suma cifrelor numărului *m* se obţine numărul *n*. Fişierul *date.in* conţine pe unica sa linie un număr natural *n* ($n \leq 1000000000$). Să se verifice dacă acest număr este deosebit. Rezultatul verificării va fi scris în fişierul *date.out* pe unica linie a acestui fişier sub forma unui mesaj corespunzător (DA sau NU după cum numărul are proprietatea respectivă sau nu).

Ex.	*date.in*	*date.out*	Explicaţie
	1235	DA	1235 poate fi scris ca 1225+10

date.in	*date.out*
20	NU

Tehnologia Informației și a Comunicațiilor

Copiați fișierele **atestat.doc**, **atestat2018.xls** și **atestat.pptx** în directorul cu numele vostru, creat pe desktop.

A. – TEHNOREDACTARE Deschideţi fişierul **atestat.doc,** efectuaţi modificările de mai jos şi salvaţi noul document cu numele **atestat1.doc**, păstrându-se şi documentul iniţial cu denumirea sa.

- Formataţi imaginea în tonuri de gri;
- Stabiliţi formatul de pagină A4 şi marginile de 2 cm fiecare;
- Introduceţi la finalul documentului o reprezentare grafică de tip sector de cerc pentru numărul de elevi corigenţi, numărul de elevi promovaţi cu medii între 5-6.99, numărul de elevi promovaţi cu medii între 7-8.99 şi numărul de elevi promovaţi cu medii între 9-10.

B. – CALCUL TABELAR Deschideţi fişierul **atestat2018.xls**, fila **G1** şi executaţi următoarele sarcini de lucru:

- Introduceţi în celulele G9 şi M9 formule pentru calculul sumei valorilor din celulele C9:F9, respectiv I9:L9. Copiaţi formula în celulele G10:G19 şi M10:M19.
- Introduceţi în celulele din zonele G9:G19 şi M9:M19 formule pentru calculul vânzărilor totale pe lunile ianuarie şi februarie.
- Introduceţi în celulele din zonele C20:F20 şi I20:L20 formule pentru calculul vânzărilor medii în fiecare dintre regiunile geografice din tabel.

C. – PREZENTĂRI ELECTRONICE Deschideţi fişierul **atestat.pptx** din folderul de examen şi rezolvaţi următoarele cerinţe:

- Stabiliţi un efect de tranziţie pentru slide-ul al doilea;
- În slide-ul al doilea, stabiliţi marcatori de tip imagine pentru lista cu probele de examen;
- Pe ultimul slide, inseraţi un tabel cu 4 linii şi 2 coloane, pe care să îl completaţi ca şi în imagine, apoi formataţi textul astfel: antetul tabelului scris cu font Tahoma şi îngroşat, iar informaţia scrisă cu font Arial. Culoarea de fundal pentru tabel va fi verde, iar textul va avea culoare albastră.

Numele	**Vârsta**
Pop Ioan	37
Popescu Vasile	56
Ionescu Vlad	32

Director,

Unitatea de învățământ:

Atestat Informatică 2018 – Biletul nr: 57.

Baze de date

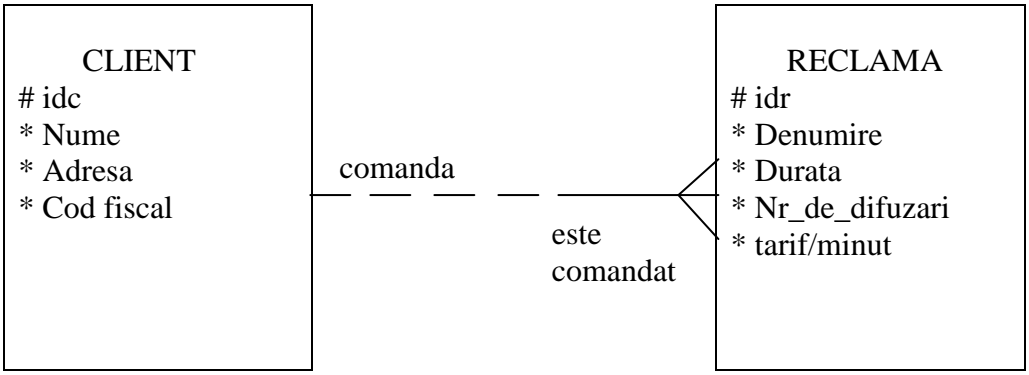

Se dă diagrama următoare şi se cere:

Pentru specializarea matematică–informatică:

1. Să se creeze tabelele corespunzătoare.
2. Să se creeze legătura.
3. Să se populeze tabelele (minim 3 clienţi şi minim 5 reclame).
4. Să se afişeze reclamele cu durata mai scurtă de 5 minute.

Pentru specializarea matematică–informatică intensiv informatică:

1. Să se creeze tabelele corespunzătoare.
2. Să se creeze legătura.
3. Să se populeze tabelele (minim 3 clienţi şi minim 5 reclame).
4. Să se afișeze pentru un client citit de la tastatură denumirile tuturor reclamelor comandate precum și prețul pe care l-a plătit pentru difuzarea lor.
5. Să se afișeze reclama cea mai lungă (va fi unică).
6. Să se afișeze reclama cea mai ieftină pe minut, comandată, ce corespunde fiecărui cod fiscal.

Programare

Să se determine toate numerele naturale prime de trei cifre care citite invers sunt tot numere prime. Rezultatele obţinute vor fi scrise în fişierul *date.out*, câte unul pe fiecare linie a fişierului.

Ex.	*date.out*	Explicaţie
	101	două astfel de numere sunt 101 şi 167
	…	
	167	
	…	

Tehnologia Informației și a Comunicațiilor

Copiați fișierele **atestat.doc**, **atestat2018.xls** și **atestat.pptx** în directorul cu numele vostru, creat pe desktop.

A. – TEHNOREDACTARE Deschideți fișierul **atestat.doc,** efectuaţi modificările de mai jos şi salvaţi noul document cu numele **atestat1.doc**, păstrându-se şi documentul iniţial cu denumirea sa.

- Aliniaţi imaginea la dreapta;
- Stabiliţi fontul celui de-al doilea paragraf din text Arial mărimea 14 şi aliniaţi-l la stânga;

- Introduceţi la finalul documentului o reprezentare grafică de tip sector de cerc pentru vânzările înregistrate de un magazin la 5 produse electronice.

B. – CALCUL TABELAR Deschideţi fişierul **atestat2018.xls**, fila **A2** şi executaţi următoarele sarcini de lucru:

- Realizaţi o formatare condiţionată a datelor din coloana Preţ Euro astfel încât să se evidenţieze maximul dintre valorile din această coloană.
- Introduceţi o formulă în celula D5 pentru calcularea preţului în lei folosind adresarea absolută pentru celula C2. Copiaţi formula în celulele D6:D13.
- Introduceţi în celula C14 totalul general din celulele C5:C13 şi în celula D14 o formulă care să afişeze valoarea maximă a preţului în lei din celulele D5:D13.

C. – PREZENTĂRI ELECTRONICE Deschideţi fişierul **atestat.pptx** din folderul de examen şi rezolvaţi următoarele cerinţe:

- Introduceţi numele vostru în caseta text pentru subtitlu din primul slide. Numele va fi scris cu font Arial, de dimensiune 35 pt;
- Stabiliţi ca imagine de fundal pentru toate diapozitivele o imagine din memoria calculatorului la care susţineţi proba;

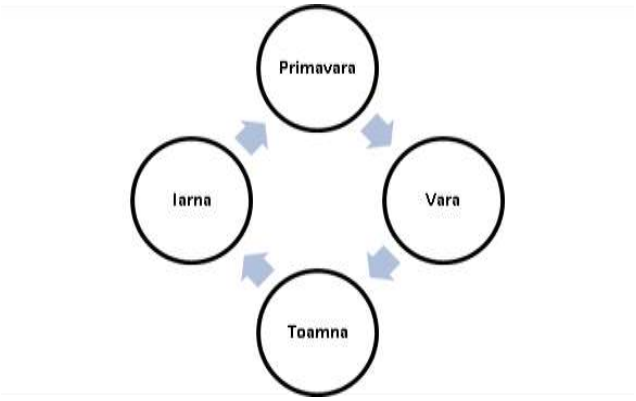

- Inseraţi un nou slide, în care să introduceţi organigrama de tip cliclic din imaginea de mai jos. Coloraţi cu portocaliu fundalul fiecărei componente şi textul cu negru.

Director,

Unitatea de învățământ:

Atestat Informatică 2018 – Biletul nr: 58.

Baze de date

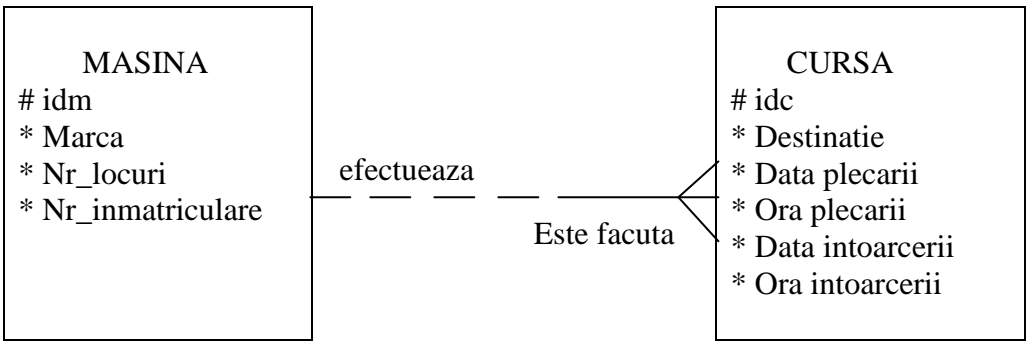

Se dă diagrama următoare şi se cere:

Pentru specializarea matematică–informatică:

1. Să se creeze tabelele corespunzătoare.
2. Să se creeze legătura.
3. Să se populeze tabelele (minim 3 maşini şi minim 5 curse).
4. Să se afişeze cursele ce durează mai mult de o zi.

Pentru specializarea matematică–informatică intensiv informatică:

1. Să se creeze tabelele corespunzătoare.
2. Să se creeze legătura.
3. Să se populeze tabelele (minim 3 masini şi minim 5 curse).
4. Să se afişeze cursele ce durează mai mult de o zi.
5. Să se afişeze maşinile având o marcă citită de la tastatură împreună cu toate cursele făcute.
6. Câte persoane ar fi putut transporta o maşină având numărul de înmatriculare dat?

Programare

Fişierul *date.in* conţine pe unica sa linie, separate prin spaţii, trei numere naturale nenule, *a*, *b* şi *n*, $0 \le a < b \le 10000$, $0 < n \le 10000$. Să se determine primele *n* zecimale ale fracţiei *a/b*. Cifrele determinate vor fi scrise în fişierul *date.out* pe o singură linie.

Ex.	*date.in*	*date.out*	Explicaţie
	5 23 5	21739	$\frac{5}{23} = 0.21739...$

Tehnologia Informației și a Comunicațiilor

Copiați fișierele **atestat.doc**, **atestat2018.xls** și **atestat.pptx** în directorul cu numele vostru, creat pe desktop.

A. – TEHNOREDACTARE Deschideţi fişierul **atestat.doc,** efectuaţi modificările de mai jos şi salvaţi noul document cu numele **atestat1.doc**, păstrându-se şi documentul iniţial cu denumirea sa.

- Copiaţi imaginea la sfârşitul documentului;
- Stabiliţi culoarea roşie pentru ultimul paragraf din text şi aliniaţi-l la dreapta;
- Introduceţi la finalul documentului o reprezentare grafică de tip histogramă pentru numărul de goluri marcate de cele 5 echipe participante la campionatul de fotbal al şcolii.

B. – CALCUL TABELAR Deschideţi fişierul **atestat2018.xls**, fila **B2** şi executaţi următoarele sarcini de lucru:

- Folosind opţiunea Îngheţare panouri fixaţi pe ecran rândul doi.
- Introduceţi în celula A15 o formulă pentru calculul numărului elevilor din clasa 9A.
- Realizaţi o reprezentare grafică a datelor din coloanele Nume, Prenume şi Medie bursă.

C. – PREZENTĂRI ELECTRONICE Deschideţi fişierul **atestat.pptx** din folderul de examen şi rezolvaţi următoarele cerinţe:

- Introduceţi textul „Atestat 2018” în forma automată de pe ultimul slide;
- Aplicaţi un efect de animaţie de ieşire pe forma automată de pe ultimul slide;

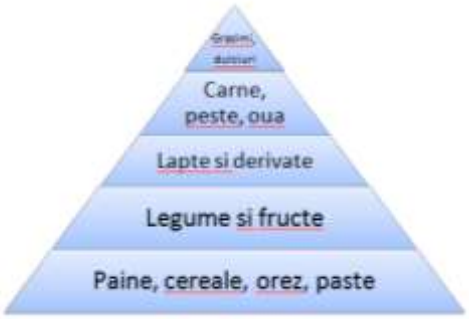

- Inseraţi un nou slide, în care să reprezentaţi „Piramida alimentelor” utilizând o organigramă adecvată. Formataţi dimensiunea textului, astfel încât să se încadreze în interiorul fiecărei forme. Coloraţi fundalul formelor cu albastru în gradient, iar textul cu negru.

Director,

Unitatea de învățământ:

Atestat Informatică 2018 – Biletul nr: 59.

Baze de date

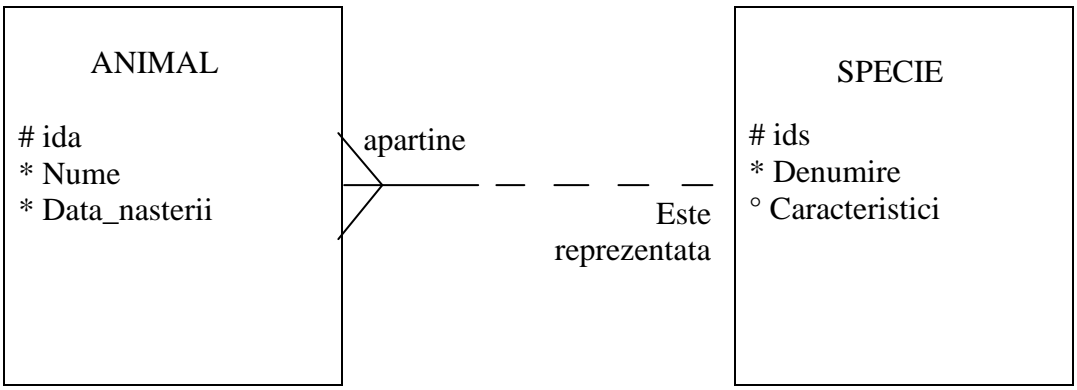

Se dă diagrama următoare şi se cere:

Pentru specializarea matematică–informatică:

1. Să se creeze tabelele corespunzătoare.
2. Să se creeze legătura.
3. Să se populeze tabelele (minim 3 specii şi minim 5 animale).
4. Care este cel mai vârstnic urs din grădina zoologică?

Pentru specializarea matematică–informatică intensiv informatică:

1. Să se creeze tabelele corespunzătoare.
2. Să se creeze legătura.
3. Să se populeze tabelele (minim 3 specii şi minim 5 animale).
4. Care este cel mai vârstnic urs din grădina zoologică?
5. Să se afișeze numele și vârsta în ani împliniți ale animalelor grupate pe specii în ordine decrescătoare a vârstelor lor.
6. Să se afișeze toate animalele dintr-o specie a cărei denumire se dă de la tastatură.

Programare

Fişierul *date.in* conţine pe unica sa linie un număr natural n ($n \leq 1000000000$). Să se determine „cifra de control” a acestui număr, efectuând suma cifrelor sale, apoi suma cifrelor acestei sume, etc., până se obţine o sumă formată dintr-o singură cifră. Rezultatul obţinut va fi scris în fişierul *date.out*.

Ex.	*date.in*	*date.out*	Explicaţie
	1971	9	1971→18→9

Tehnologia Informației și a Comunicațiilor

Copiați fișierele **atestat.doc**, **atestat2018.xls** și **atestat.pptx** în directorul cu numele vostru, creat pe desktop.

A. – TEHNOREDACTARE Deschideți fișierul **atestat.doc,** efectuaţi modificările de mai jos şi salvaţi noul document cu numele **atestat1.doc**, păstrându-se şi documentul iniţial cu denumirea sa.

- Mutaţi imaginea la sfârşitul documentului;
- Stabiliţi fontul Comic Sans MS mărimea 12 pentru titlu şi aliniaţi-l la centru;
- Introduceţi la finalul documentului o reprezentare grafică de tip sector de cerc pentru voturile obţinute de candidaţii Alina, Bogdan, Corina, Daniel şi Elvira în alegerile pentru Consiliul Şcolar al Elevilor.

B. – CALCUL TABELAR Deschideţi fişierul **atestat2018.xls**, fila **C2** şi executaţi următoarele sarcini de lucru:

- Introduceţi celula E4 o formulă care să afişeze M (masculin) sau F (feminin) în funcţie de prima cifră a CNP-ului. Copiaţi formula în celulele E5:E13.
- Sortaţi tabelul ascendent după coloana CNP.
- Introduceţi un filtru pentru coloana Sex.

C. – PREZENTĂRI ELECTRONICE Deschideţi fişierul **atestat.pptx** din folderul de examen şi rezolvaţi următoarele cerinţe:

- Inhibaţi afişarea celui de-al doilea slide;
- Schimbaţi culoarea de fundal a formei automate din ultimul slide;

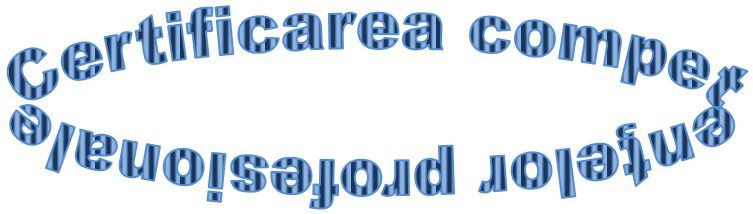

- Introduceţi textul „Certificarea competentelor profesionale” pe ultimul slide, utilizând scriere artistică de culoare albastră. Aplicaţi textului setările necesare pentru a arăta aproximativ ca cel din imagine.

Director,

Unitatea de învățământ:

Atestat Informatică 2018 – Biletul nr: 60.

Baze de date

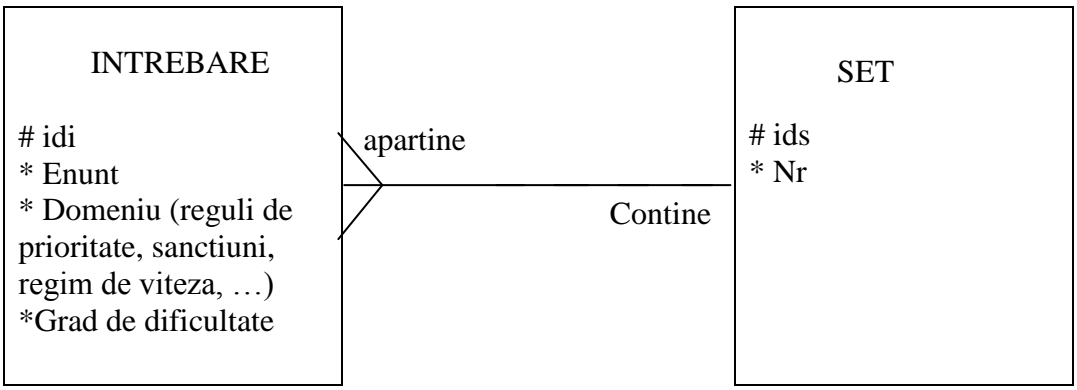

Se dă diagrama următoare şi se cere:

Pentru specializarea matematică–informatică:

1. Să se creeze tabelele corespunzătoare.
2. Să se creeze legătura.
3. Să se populeze tabelele (minim 3 seturi şi minim 5 întrebări).
4. Să se afişeze toate întrebările pentru un domeniu și un grad de dificultate dat de la tastatură.

Pentru specializarea matematică–informatică intensiv informatică:

1. Să se creeze tabelele corespunzătoare.
2. Să se creeze legătura.
3. Să se populeze tabelele (minim 3 seturi şi minim 5 întrebări).
4. Să se afişeze toate întrebările pentru un domeniu și un grad de dificultate dat de la tastatură.
5. Pentru a verifica dacă fiecare set are același număr de întrebări să se afișeze toate seturile cu numărul de întrebări corespunzătoare.
6. Să se afișeze enunțurile unui set dat.

Programare

Fişierul *date.in* conţine pe prima linie o valoare naturală nenulă *n*, iar pe următoarele *n* linii, separate printr-un spaţiu, câte o pereche de numere naturale nenule reprezentând numărătorul, respectiv, numitorul unei fracţii ($2 \le n \le 10$). Să se determine suma acestor fracţii. Numărătorul şi numitorul fracţiei obţinute în forma ireductibilă (valori mai mici sau egale dacât 1000000000) vor fi scrise în fişierul *date.out* pe prima linie a acestuia separate printr-un spaţiu.

Ex.	*date.in*	*date.out*	Explicaţie
	4 7 6 1 3 1 4 2 5	43 20	$\frac{7}{6}+\frac{1}{3}+\frac{1}{4}+\frac{2}{5}=\frac{43}{20}$

Tehnologia Informației și a Comunicațiilor

Copiați fișierele **atestat.doc**, **atestat2018.xls** și **atestat.pptx** în directorul cu numele vostru, creat pe desktop.

A. – TEHNOREDACTARE Deschideţi fişierul **atestat.doc,** efectuaţi modificările de mai jos şi salvaţi noul document cu numele **atestat1.doc**, păstrându-se şi documentul iniţial cu denumirea sa.

- Mutaţi imaginea la sfârşitul documentului;
- Spaţiaţi rândurile din al doilea paragraf la 1.5 rânduri şi stabiliţi spaţiul înainte şi după paragraf la 6 puncte;
- Introduceţi la finalul documentului o reprezentare grafică de tip histogramă pentru numărul de absenţe înregistrat de elevii claselor a XII-a A, a XII-a B, a XII-a C şi a XII-a D.

B. – CALCUL TABELAR Deschideţi fişierul **atestat2018.xls**, fila **D2** şi executaţi următoarele sarcini de lucru:

- Aplicaţi o bordură îngroşată de culoare verde în partea de jos a celulelor A5:L5.
- Introduceţi în celula A25 o formulă pentru calculul totalului de cheltuieli cu serviciile de telefonie în perioada ianuarie-martie
- Introduceţi în celula A26 o formulă pentru calculul valorii medii a economiilor lunare pe parcursul trimestrului.

C. – PREZENTĂRI ELECTRONICE Deschideţi fişierul **atestat.pptx** din folderul de examen şi rezolvaţi următoarele cerinţe:

- Aplicaţi un sunet de aplauze pe primul slide;
- Realizaţi numerotarea automată a slide-urilor. Numărul de ordine al primului slide nu va fi afişat;
- Inseraţi un hyperlink pe forma automată de pe ultimul slide, astfel încât la executarea unui click pe aceasta, să se deschidă primul slide.

Director,