شرح المستوى الإحداثي:

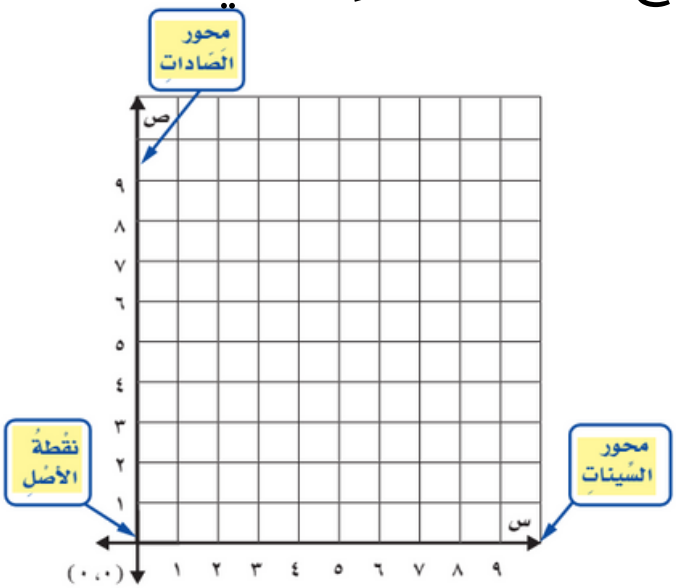

النُّقْطَةُ (٢،٦) مِثالٌ عَلَى الزَّوْجِ المُرَتَّبِ، وَتُسَمَّى الأَعْدادُ فِي الزَّوْجِ المُرَتَّبِ الإِحْداثِيّاتِ. وتحدِّدُ هذه الإحْداثِيّاتُ مَوْقِعَ النُّقْطَةِ.

الإحْداثِيُّ الصّادِيُّ (٢،٦) الإحْداثِيُّ السّينِيُّ

مثال:

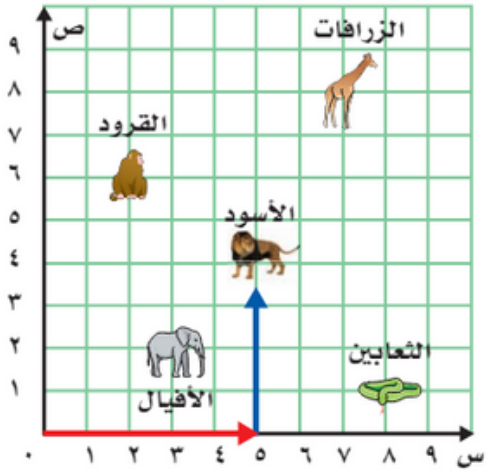

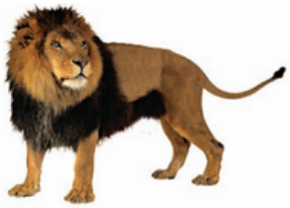

حَدِيقَةُ الحيوانِ: يُبَيِّنُ الشَّكْلُ خَريطَةَ حَديقَةِ الحَيَواناتِ. ما الحيوانُ الذِي يقعُ عندَ (٥ ، ٤) .

لِتَجِدَ (٥ ، ٤)، ابْدَأْ مِنْ (٠،٠)، وَتَحَرَّكْ إِلَى اليَمينِ ٥ وَحَداتٍ، ثُمَّ تَحَرَّكْ ٤ وَحَداتٍ إِلَى الأَعْلى. الزَّوْجُ المُرَتَّبُ (٥ ، ٤) يُحَدِّدُ مَوْقِعَ الأَسَدِ.

شرح درس المستوى الإحداثي للصف الرابع عن طريق اليوتيوب للاستاذ عبدالله سالم القرني:

https://youtu.be/MU2kYwWjCsw?si=osG6OZLfioElFKSR

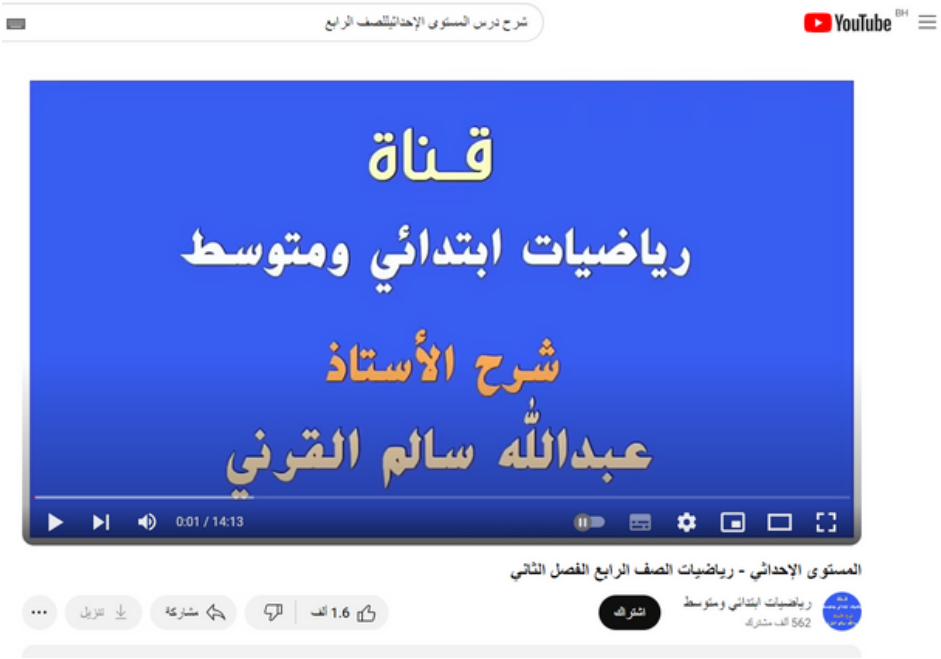

نشاط

مملكة البحرين

وزارة التربية والتعليم

كلية البحرين للمعلمين

الاسم : .....

الصف : .....

التاريخ : .....

السؤال الأول:

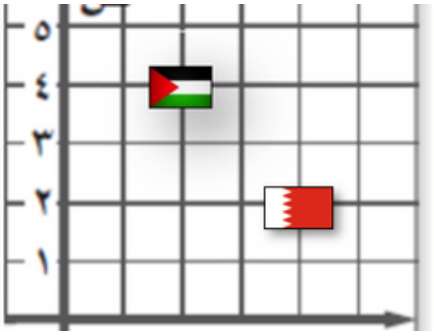

أيُ علمٍ يمثل الزوج المرتب (٤،٢)؟

(الربط بالمواطنة المحلية والعالمية)

١) علم البحرين

٢) علم فلسطين

السؤال الثاني:

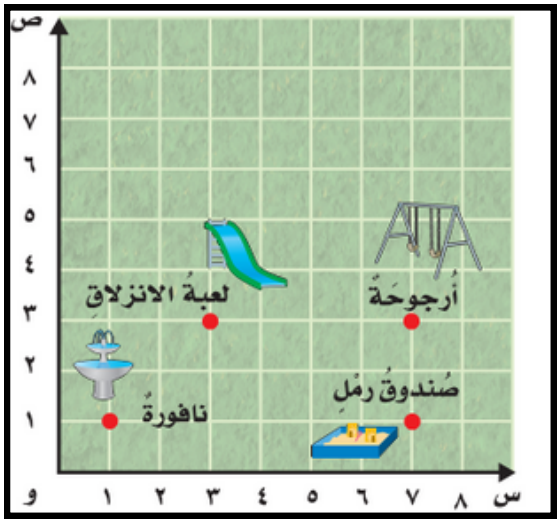

اكتب الزوج المرتب لكل مما يأتي:

- الأرجوحة: .....
- النافورة: .....
- صندوق الرمل: .....

السؤال الخامس:

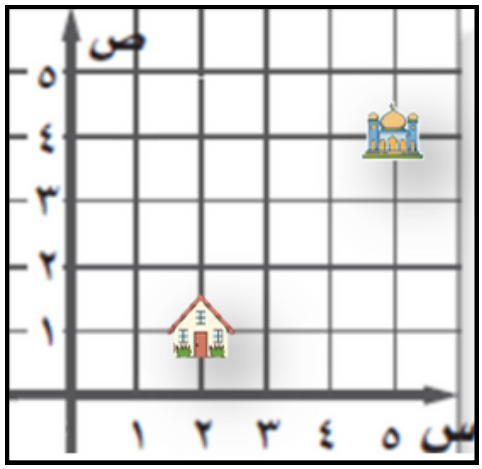

يريد محمد أن ينتقل من منزله إلى المسجد لأداء صلاة العصر، صف كيف يمكنه الانتقال المنزل إلى المسجد.