TTT4280 Sensorer og instrumentering
Laboppgave 2 Akustikk: Mikrofonarray for å finne retning til en lydkilde

En mikrofon er en sensor som omformer et lydsignal til en elektrisk spenning: utgangssignalet er proporsjonalt med lydtrykket ved mikrofonens membran over et bredt frekvensområde. Mikrofoner er «*ubiquitous*», «allestedsnærværende», da alt utstyr for talekommunikasjon bruker mikrofoner, og telefoner står derfor for et enormt marked for mikrofoner.

Den absolutt vanligste mikrofontypen er omnidireksjonal, men anvendelsesområdet for mikrofoner øker betraktelig når man kobler sammen mer enn én mikrofon i et «array». Med et array kan man f.eks lage en direktiv mikrofon hvilket kan gi mye bedre signalkvalitet ved at lyd fra uønskede retninger undertrykkes. I tillegg kan man detektere hvor en lydbølge kommer fra, og dette er temaet for denne laboppgaven.

Det finnes ulike måter å detektere hvor en lydbølge kommer fra. En rettfram måte er å bruke krysskorrelasjon mellom par av mikrofonsignaler for å finne ut tidsforsinkelsen. Dette kan da brukes for å finne retning til en lydkilde. Det kan også finnes begrensede muligheter for å finne posisjon, og ikke kun retning for en lydkilde.

I denne oppgaven skal dere lage et array med tre små omnidireksjonale mikrofoner som skal monteres slik at dere kan detektere retning i et horisontalt plan.

Se teorikapittelet for gjennomgang av hvordan man bestemmer effektiv tidsforsinkelse ved hjelp av krysskorrelasjon, og hvordan man finner retning ut fra effektiv tidsforsinkelse.

Innhold

1 Teori **2**
- 1.1 Krysskorrelasjon . . . 2
- 1.2 Deteksjon av innfallsretning . . . 4
- 1.3 Hva om lydkilden ikke er langt vekk (dvs ikke en planbølge)? . . . 8

2 Forberedelsoppgaver til laben **9**
- 2.1 Forberedelsesoppgave 1 . . . 9
- 2.2 Forberedelsesoppgave 2 . . . 10

3 Laboppgave **11**

4 Appendix - løsning av lign. (9) via matriseinvertering **12**
- 4.1 Numerisk eksempel . . . 12

1 Teori

1.1 Krysskorrelasjon

Hvis vi har to diskrete tidssignaler, $x(n)$ og $y(n)$, så er krysskorrelasjonsfunksjonen, r_{xy}, definert som[1]

$$r_{xy}(l) = \sum_{n=-\infty}^{\infty} x(n)y(n+l), \quad l = 0, \pm 1, \pm 2, \pm 3, \ldots \tag{1}$$

Denne funksjonen gir altså et tall, r_{xy}, for hver verdi på tidsforskyvingen l (uttrykkt i antall sampler). Hvis krysskorrelasjonsfunksjonen har en høy verdi så betyr det at de to signalene er meget like; en lav verdi betyr at signalet har et stokastisk forhold - for noen n er produktet $x(n+l)y(n)$ positivt; for andre n er det negativt.

Retningen har betydning: hvis x er meget lik y, men x er forskyvet m sampler til venstre, så vil $r_{xy}(m)$ gi en høy verdi. Og, hvis x er meget lik y, men x er forskyvet m sampler til *høyre*, så vil $r_{xy}(-m)$ å gi en høy verdi.

Her har vi da grunnideen for å finne en tidsforskyving mellom to signaler: beregn $r_{xy}(l)$, og finn for hvilken verdi på l som $|r_{xy}(l)|$ har et maksimum! Tidsforsinkelsen gis da av $\Delta t = l/f_s$, hvor f_s er samplingsfrekvensen.

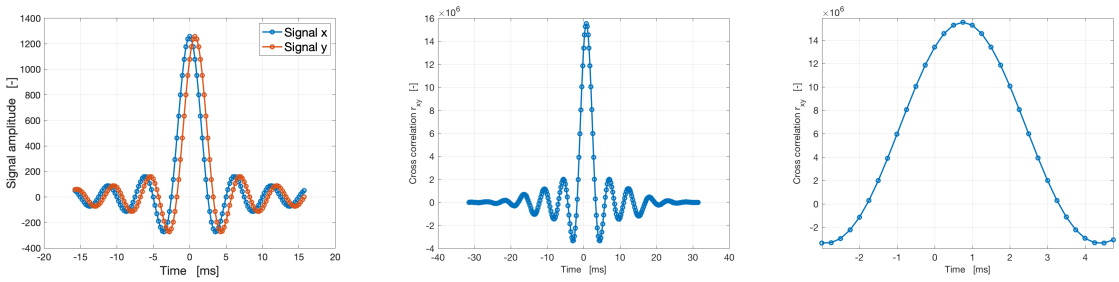

I figur 1a ser vi et eksempel på to identiske signaler, hvor x er forskyvet til venstre, med eksakt tre sampler. Samplingsfrekvensen er 4000 Hz, hvilket tilsvarer at det er 0,25 ms mellom hvert sampel. I figur 1b ser vi krysskorrelasjonsfunksjonen, og i figur 1c en forstørret versjon. I den siste figuren, 1c, kan vi se en topp ved tidsforskyvingen 0,75 ms. Symmetrien omkring toppen gjør at vi innser at maks av r_{xy} skal være på nøyaktig 0,75 ms.

(a) (b) (c)

Figur 1: (a) To signaler som er identisk, men forskyvet med eksakt tre sampler. (b) Krysskorrelasjonsfunksjonen mellom de to signalene i (a). (c) En forstørret versjon av diagrammet i (b).

Nå ser vi på et eksempel til, hvor vi har laget en forsinkelse som er på 0,25 sampel (dvs 0,25·0,25 ms = 62,5 μs)! Vi viser kun den forstørrede versjonen i figur 2a, og innser at når vi søker maks, så kommer vi ikke å kunne avlese toppverdien bedre enn hele sampelverdier. Da får vi altså en feil i deteksjonen av effektiv tidsforsinkelse som er maks. ±0,5 sampel = ±0,5·0,25ms = 125 μs.

[1] I noen bøker er denne funksjonen definert motsatt, slik at «$n+l$» står i argumentet for x. I Python er funksjonen `numpy.correlate` definert på denne alternative måten.

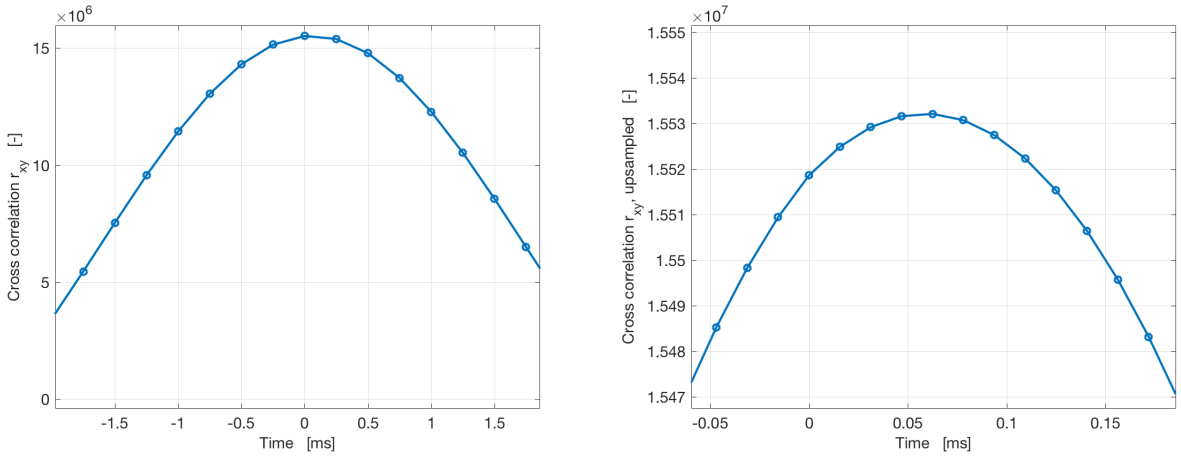

Det er dog mulig å oppsample signalet, og figur 2b viser at med 16 gangers oppsampling, til f_s = 64 kHz, så kan vi avlese toppen med en feil på ±0,5 sampel = 7,8 μs.

(a) (b)

Figur 2: (a) Krysskorrelasjonsfunksjonen mellom to signaler som er identisk, foruten en forskyving på 0,25 sampler, f_s = 4000 Hz. (b) En oppsamplet versjon av funksjonen i (a), med Pythons `numpy.interp`-funksjon og 16 gangers oppsampling, dvs f_s=64000 Hz.

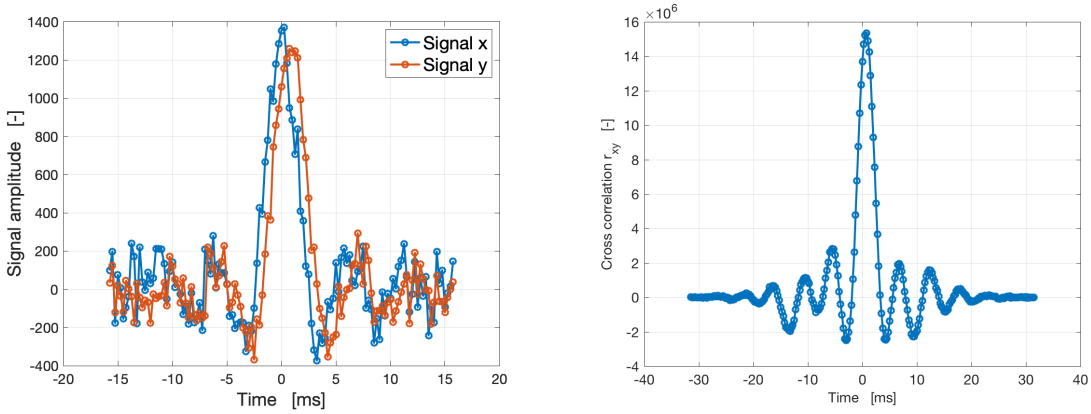

Et siste eksempel: nå går vi tilbake til eksemplet i figur 1, men legger mye (gaussisk) støy på begge signalene, se figur 3 (det er uavhengige støysignaler som har blitt lagt på de to signalene). Hvis man zoomer inn rundt toppen i figur 3b, finner man at toppen fortsatt er på 3 sampler. Med litt mer støy, så hadde toppen kunnet vippet over til 2 eller 4 sampler. Det kan hjelpe å båndpassfiltrere signalet (før man gjør krysskorrelasjonen), men kun om nyttesignalet har et mer smalbåndet spektrum enn støysignalet!

(a) (b)

Figur 3: (a) To signaler som er identisk, men forskyvet med eksakt tre sampler, og med gaussisk støy addert. (b) Krysskorrelasjonsfunksjonen mellom de to signalene i (a).

1.2 Deteksjon av innfallsretning

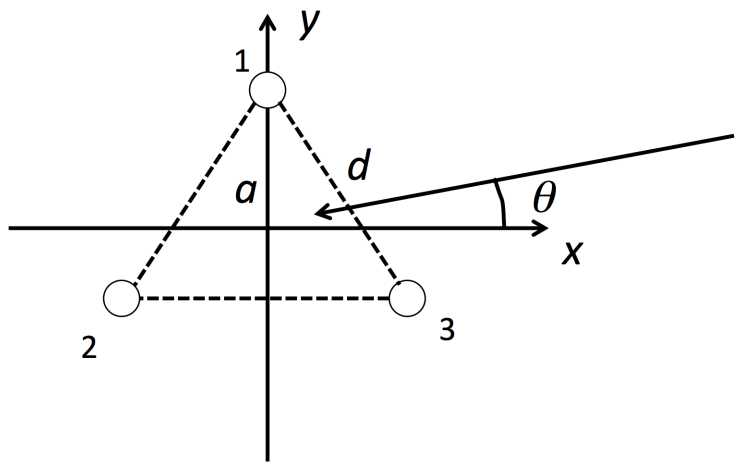

Figur 4: Et array med tre mikrofoner/sensorer plassert i et likesidet triangel, med sidelengde d.

Vi tenker oss tre mikrofoner plassert som i figur 4.

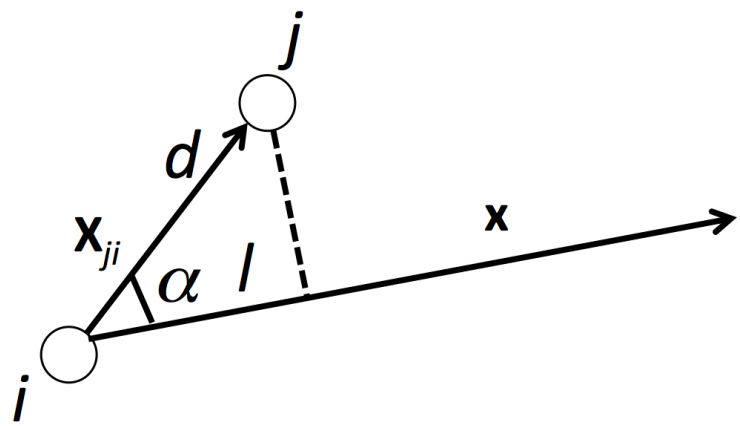

En innfallende plan lydbølge med vinkelen θ mot x-aksen vil gi forskjellig ankomsttid til de tre sensorene. Vi er spesielt interessert i *tidsdifferansen* mellom ankomsttidene til hvert av de tre parene av sensorer. Derfor ser vi på et eneste par, med sensor i og j, som i figur 5.

Figur 5: Et par av sensorer, og en innfallende bølge som propagerer i retning -$\mathbf{x}$ (som er ukjent). Vektoren $\mathbf{x}_{ji}$ går fra sensor i til sensor j.

Der innfører vi to vektorer:

- $\mathbf{x}$ = den ukjente vektoren for innfallende bølge. NB: propageringsretningen for bølgen = $-\mathbf{x}$.
- $\mathbf{x}_{ji}$ = vektoren fra sensor i til sensor j ($\mathbf{x}_{ji} = \mathbf{x}_{\text{sensor},j} - \mathbf{x}_{\text{sensor},i}$); denne vektoren er kjent, og har lengden d.

Vi antar at vi har gjort en måling og funnet ut forsinkelsen fra sensor i til sensor j, τ_{ji} (med krysskorrelasjon). Den forsinkelsen tilsvarer en gangveisforskjell, l: $\tau_{ij} = -l/c$ hvor lengden l vises i

figur 5. Det blir et minustegn fordi vi har en bølge som utbreder seg i retningen $-\mathbf{x}$, og da må τ_{ji} (tiden fra sensor i til sensor j) være negativ.

Lengden l er altså kjent, og henger sammen med den ukjente vinkelen α som

$$l = d\cos\alpha = |\mathbf{x}_{ji}|\cos\alpha \tag{2}$$

dvs vi kan uttrykke den ukjente vinkelen som

$$\cos\alpha = \frac{l}{d} = \frac{l}{|\mathbf{x}_{ji}|} = \frac{-c\tau_{ji}}{|\mathbf{x}_{ji}|} \tag{3}$$

Med to sensorer kan vi tydeligen finne vinkelen α - men den vinkelen er tvetydig fordi det er to innfallsvinkler som oppfyller ligning (3)[2]. I figur 5 kan vi «speile» vektoren $\mathbf{x}$ rundt vektoren $\mathbf{x}_{ji}$ (slik at $\mathbf{x}$ peker nesten rett opp), og vinkelen mellom vektorene $\mathbf{x}$ og $\mathbf{x}_{ji}$ vil fortsatt være α. For å finne hvilken av de to mulige løsningene som er riktig så trenger vi en sensor til. Da viser det seg å være praktisk å finne vektoren $\mathbf{x}$ heller enn vinkelen α (fordi $\mathbf{x}$ vil være felles for alle tre mikrofonparene, men vinkelen α vil være forskjellig), og vi kan finne forholdet mellom dem fra prikkproduktet for de to vektorene:

$$\mathbf{x}_{ji}\cdot\mathbf{x} = |\mathbf{x}_{ji}||\mathbf{x}|\cos\alpha \tag{4}$$

Setter vi nå inn (3) i (4) så får vi

$$\mathbf{x}_{ji}\cdot\mathbf{x} = |\mathbf{x}_{ji}||\mathbf{x}|\frac{(-c\tau_{ji})}{|\mathbf{x}_{ji}|} \tag{5}$$

$$\Rightarrow c\tau_{ji} = -\frac{\mathbf{x}_{ji}\cdot\mathbf{x}}{|\mathbf{x}|} \tag{6}$$

Nå kan vi velge å definere $\mathbf{x}$ slik at $|\mathbf{x}| = 1$: $\mathbf{x} = [\cos\theta, \sin\theta]$ (se figur 4) og da er

$$\mathbf{x}_{ji}\cdot\mathbf{x} + c\tau_{ji} = 0 \tag{7}$$

Denne likningen kunne vi skrevet ut som

$$x_{ji}\cos\theta + y_{ji}\sin\theta + c\tau_{ji} = 0 \tag{8}$$

og her har vi jo én ukjent og burde kunne løse likningen - men den gir, som kommentert over, ikke en entydig løsning. To innfallsretninger, speilet rundt vektoren $\mathbf{x}_{ji}$ gir samme tidsforsinkelse τ_{ji}!

Da setter vi opp tre sensorer som i figur 4, og innfører tre vektorer fra sensor til sensor: $\mathbf{x}_{21}$, $\mathbf{x}_{31}$, $\mathbf{x}_{32}$ og tre tilsvarende forsinkelser: τ_{21}, τ_{31}, τ_{32}. Hvis vi nå setter opp tre likninger som i (7), får vi isteden et overbestemt ligningssystem (tre likninger og en ukjent, θ):

$$\mathbf{x}_{ji}\cdot\mathbf{x} + c\tau_{ji} = 0, \quad ji = 21, 31, 32 \tag{9}$$

Overbestemte systemer er faktisk bra fordi da kan vi håndtere at:

- våre målinger av τ_{ji} ikke er perfekte (støy, andre målefeil, mer enn en bølge,...)
- innfallende bølge kanskje har en innfallsretning som ikke er i samme plan som sensorene!

[2]Hvis vi har kun to sensorer så vil vinkelen α i 3D tilsvare ikke bare to vinkler men en *kon* av innfallsvinkler.

Men hvordan skal vi løse ligningssettet (9)? Jo, med minste kvadraters metode, «*Least mean squares*». På samme måte som da vi utleder linjetilpassing til et set med datapunkter så innfører vi et feilmål, ε, som forteller hvor dårlig vårt estimat av x, y passer til måleverdiene τ_{21}, τ_{31}, τ_{32}. Det målet definerer vi slik (idealt skal ε være 0):

$$\varepsilon^2 = \sum_{ji} (\mathbf{x}_{ji} \cdot \mathbf{x} + c\tau_{ji})^2 = \sum_{ji} (x_{ji}x + y_{ji}y + c\tau_{ji})^2 \tag{10}$$

Målet er å finne de to verdiene x og y slik at ε^2 minimeres! Her er da den søkte vinkelen θ skjult i x og y slik at på slutten, når vi har funnet x og y så får vi θ som:

$$\tan\theta = \frac{y}{x}, \quad \theta = \operatorname{atan}\frac{y}{x} \tag{11}$$

For å minimere ε^2 så skal vi da derivere ε^2 med avseende på x, og med avseende på y, og sette de derivataene til 0:

$$\begin{cases} \frac{\partial \varepsilon^2}{\partial x} = \frac{\partial}{\partial x} \sum_{ji} (x_{ji}x + y_{ji}y + c\tau_{ji})^2 = \sum_{ji} 2(x_{ji}x + y_{ji}y + c\tau_{ji})x_{ji} = 0 \\ \frac{\partial \varepsilon^2}{\partial y} = \frac{\partial}{\partial y} \sum_{ji} (x_{ji}x + y_{ji}y + c\tau_{ji})^2 = \sum_{ji} 2(x_{ji}x + y_{ji}y + c\tau_{ji})y_{ji} = 0 \end{cases} \implies \tag{12}$$

$$\begin{cases} x \sum_{ji} 2(x_{ji}^2) + y \sum_{ji} 2(x_{ji}y_{ji}) + \sum_{ji} 2(c\tau_{ji}x_{ji}) = 0 \\ x \sum_{ji} 2(x_{ji}y_{ji}) + y \sum_{ji} 2(y_{ji}^2) + \sum_{ji} 2(c\tau_{ji}y_{ji}) = 0 \end{cases} \implies \begin{cases} xA + yB + C = 0 \\ xB + yD + E = 0 \end{cases} \tag{13}$$

Dette kan man løse:

$$x = \frac{CD + BE}{AD - B^2}, \quad y = -\frac{BC + AE}{AD - B^2} \tag{14}$$

Nå kan vi sette inn verdier på A, B, C, D og E fordi vi kan se i figur 4 hvor sensorene plasseres:

$$\mathbf{x}_{\text{sensor},1} = [0, 1]a \tag{15}$$

$$\mathbf{x}_{\text{sensor},2} = [-\sqrt{3}/2, -0.5]a \tag{16}$$

$$\mathbf{x}_{\text{sensor},3} = [\sqrt{3}/2, -0.5]a \tag{17}$$

slik at vektorene $\mathbf{x}_{ji}$ blir

$$\mathbf{x}_{21} = \mathbf{x}_{\text{sensor},2} - \mathbf{x}_{\text{sensor},1} = \left[-\frac{\sqrt{3}}{2}, -\frac{3}{2}\right] a \tag{18}$$

$$\mathbf{x}_{31} = \mathbf{x}_{\text{sensor},3} - \mathbf{x}_{\text{sensor},1} = \left[\frac{\sqrt{3}}{2}, -\frac{3}{2}\right] a \tag{19}$$

$$\mathbf{x}_{32} = \mathbf{x}_{\text{sensor},3} - \mathbf{x}_{\text{sensor},2} = \left[\sqrt{3}, 0\right] a \tag{20}$$

Da får vi

$$A = 2\sum (x_{ji})^2 = 9a^2 \tag{21}$$

$$B = 2\sum (x_{ji}y_{ji}) = 0 \tag{22}$$

$$D = 2\sum (y_{ji})^2 = 9a^2 \tag{23}$$

Symmetrien gjorde tydeligvis at $B = 0$, så vi får enklere uttrykk enn i (14):

$$x = \frac{C}{A}, \quad y = -\frac{E}{D} \tag{24}$$

og når vi setter inn uttykkene for A, C, D og E:

$$x = c\frac{\sum x_{ji}\tau_{ji}}{9a^2/2} = \frac{2c}{9a^2}\sum x_{ji}\tau_{ji}, \quad y = -c\frac{\sum y_{ji}\tau_{ji}}{9a^2/2} = -\frac{2c}{9a^2}\sum y_{ji}\tau_{ji} \tag{25}$$

Her kan vi sette inn verdier for x_{ji} og y_{ji} for vår spesifike arraygeometri, fra lign. (18)-(20):

$$x_{21} = -\frac{\sqrt{3}}{2}a, \quad x_{31} = \frac{\sqrt{3}}{2}a, \quad x_{32} = \sqrt{3}a$$

$$y_{21} = -\frac{3}{2}a, \quad y_{31} = -\frac{3}{2}a, \quad y_{32} = 0$$

og da blir

$$x = \frac{2c}{9a}\left(-\frac{\sqrt{3}}{2}\tau_{21} + \frac{\sqrt{3}}{2}\tau_{31} + \sqrt{3}\tau_{32}\right) = \frac{c}{3\sqrt{3}a}\left(-\tau_{21} + \tau_{31} + 2\tau_{32}\right) \tag{26}$$

$$y = -\frac{2c}{9a}\left(-\frac{3}{2}\tau_{21} - \frac{3}{2}\tau_3 1\right) = \frac{c}{3a}\left(\tau_{21} + \tau_{31}\right) \tag{27}$$

Så setter vi inn disse uttrykkene for x og y i (11):

$$\boxed{\theta = \text{atan}\frac{\frac{c}{3a}\left(\tau_{21} + \tau_{31}\right)}{\frac{c}{3\sqrt{3}a}\left(-\tau_{21} + \tau_{31} + 2\tau_{32}\right)} = \text{atan}\left(\sqrt{3}\frac{\tau_{21} + \tau_{31}}{\tau_{21} - \tau_{31} - 2\tau_{32}}\right) \qquad (28)}$$

Vi må være litt forsiktig med atan-funksjonen fordi $\text{atan}(1/1) = \text{atan}(-1/-1)$, hvilket leder til at atan kun gir oss vinkler i intervallet $\theta \in [-90°, 90°]$. Hvis vi ønsker å detektere vinkler fra alle retninger så må vi gå tilbake til uttrykkene for x og y i lign. (26) og (27): hvis $x < 0$ så skal vi legge til π til θ-estimatet fra lign. (28). Vi kan notere at fortegnet på x gis av fortegnet på $(-\tau_{21} + \tau_{31} + 2\tau_{32})$.

I en praktisk implementering vil vi bruke samplede signaler, og tidsforsinkelsene, τ_{ji}, vil beregnes fra topper i korrelasjonsfunksjoner ved hele antall sampler, n_{ji} slik at $\tau_{ji} = n_{ji}/f_S$. Da kan vi like gjerne bruke forsinkelser uttrykkt direkte i sampler:

$$\boxed{\theta = \text{atan}\left(\sqrt{3}\frac{n_{21} + n_{31}}{n_{21} - n_{31} - 2n_{32}}\right) \qquad (29)}$$

Igjen må vi legge til π til θ-estimatet hvis $x < 0$, dvs hvis $(-n_{21} + n_{31} + 2n_{32}) < 0$. Vi kan også innse at heltallene n_{ji} kun kan ha et begrenset antall forskjellige verdier: $[\pm n_{max}, \pm(n_{max} - 1), ...0]$. Det betyr at kun et begrenset antall vinkler kan estimeres av lign. (29)! Vi kan få en høyere verdi på n_{max} ved å øke størrelsen på arrayet, d, og/eller ved å øke samplingsfrekvensen, f_S.

1.3 Hva om lydkilden ikke er langt vekk (dvs ikke en planbølge)?

La oss nå se på hvordan uttrykket i lign. (28) fungerer hvis kilden ikke er langt vekk. Vi kan gjøre en enkel evaluering ved å plassere en kilde i forskjellig avstand, r_{source}, men altid med vinkel θ, dvs

$$\mathbf{x}_{\text{source}} = r_{\text{source}}[\cos\theta, \sin\theta] \tag{30}$$

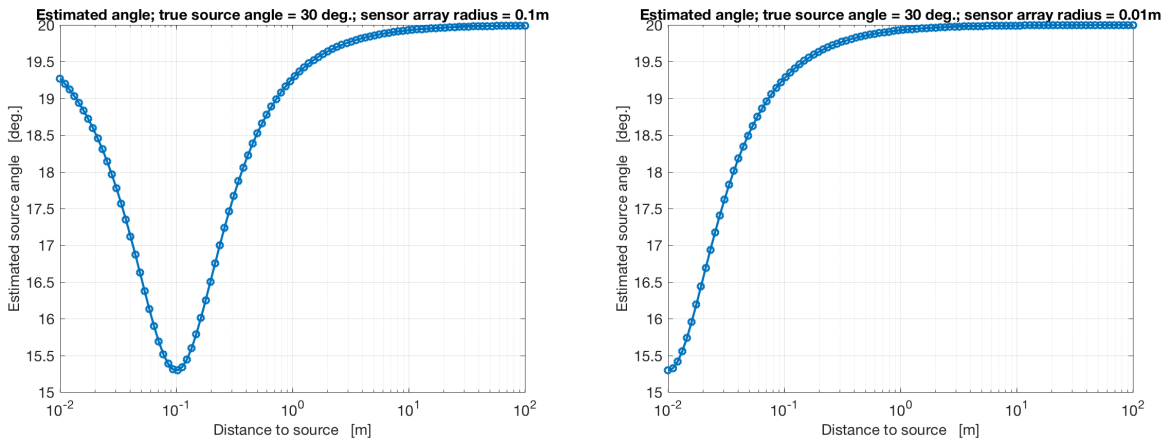

Figur 6: Estimert vinkel til en lydkilde i virkelig retning 20 grader (tittelen på grafen er feil: 30 grader skal altså være 20 grader).

Da er det rett frem å beregne τ_1, τ_2 og τ_3 som funksjon av r_{source}. Vi har gjort det for en kilderetning $\theta = 20$ grader, og to forskjellige sensorarraystørrelser, og de vises i Figur 6.

Så, hvis kilden er minst 1 m fra sentrum av sensorarrayet så er feilen i kildevinkelestimatet mindre enn 0.8 grader, for 10cm-arrayet, og mindre enn 0.1 grader for 1cm-arrayet.

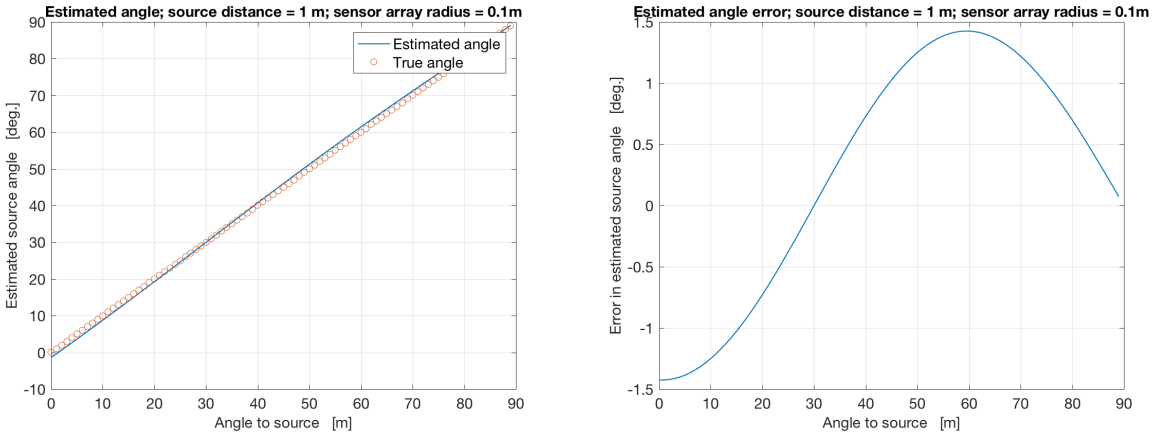

Figur 7: Estimert vinkel til en lydkilde for forskjellige innfallsretninger (venstre), og tilsvarende feil i estimatet (høyre).

Vi kan også se på feilen på en annen måte; hvor stor er feilen for forskjellige retninger til den virkelige kilden? Vi velger å studere avstandet fra kilden til 1 m, og med arrayet som har $a = 10$ cm. Resultatene vises i Figur 7.

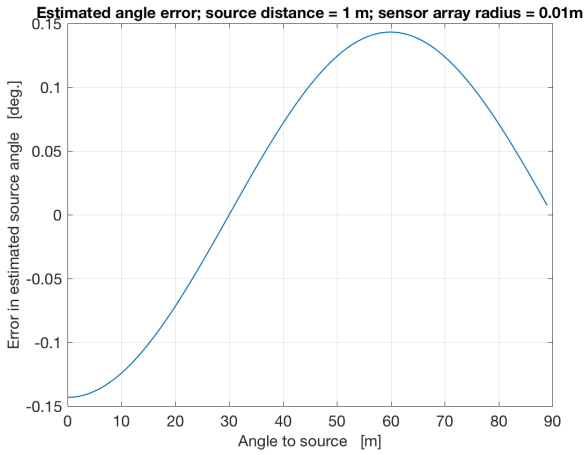

Figur 8: Feil i estimert vinkel til en lydkilde for forskjellige innfallsretninger for en liten array.

Feilen i vinkelestimatet er tydelig avhengig av hvilken vinkel det er til kilden. For vinkelen 30 grader så viser det seg at feilen er 0, uavhengig hva avstanden er til kilden! Så kan vi igjen se hva som skjer når vi har et ti ganger så lite array, med $a = 1$cm, se Figur 8.

Feilen i vinkelestimat ser ut å være nesten presis 10 ganger mindre hvis arrayet er 10 ganger mindre.

Det ser jo ut som om det er mye bedre med et lite array! Er det noen ulempe med et mindre array? Ja, en gitt tidsdifferanse tilsvarer mye mindre fasedifferanse med et mindre array! Og, sensorene har ikke perfekt fasemålingsnøyaktighet. I tillegg, vi må jo plassere sensorene perfekt symmetrisk, og det blir mer vanskelig jo mindre arrayet er.

Til sist, som ble påpekt etter lign. (29), jo mindre arrayet er, jo mindre er n_{max}, og jo færre antall vinkler kan estimeres.

2 Forberedelsoppgaver til laben

Gjøres før laboppgaven.

2.1 Forberedelsesoppgave 1

Beskriv med Python-kode hvordan krysskorrelasjon kan brukes for å finne effektiv forsinkelse mellom to lydsignaler som har samplingsfrekvensen f_s.

Hint: du skal finne for hvilken forsinkelse som `numpy.abs(krysskorrelasjonsfunksjonen)` har maksimum.

2.2 Forberedelsesoppgave 2

(a) Hvis du har et triangelformet array som i figur 4, med sidelengde d, og samplingfrekvensen er f_s; hva er maksimalt antall sampler med forsinkelse som kan oppstå?

(b) Kan du detektere fler forskjellige innfallsvinkler om maksimal forsinkelse mellom to mikrofoner er 2 sampel eller 4 sampel? *Hint*: Et litet vinkelområde kommer å gi samme kombinasjon av tre forsinkelser, n_{21}, n_{31} og n_{32} grunnet avrunding til helt antall sampel!

3 Laboppgave

1. Lag et mikrofonarray med geometri som i Fig. 4. Velg d slik at alle mikrofonene får plass på koblingsbrettet.

2. Gjør et opptak av et lydsignal med de tre mikrofonene, og vis at de tre signalene ser ut som kan forventes, dvs amplituden skal variere rundt 0[3], og avhengig av hvilket signal du brukte skal alle tre se ut som sinustoner, impulslyder, støysignaler, eller et slikt signal som du brukte.

3. Implementer en krysskorrelasjonsberegning for de tre mikrofonsignalene. Finn tidsforsinkelse fra toppen av krysskorrelasjonen, uttrykkt i antall sampler og vis de tre krysskorrelasjonssignalene. Du må også vise et eksempel på et autokorrelasjonssignal[4] - sjekk at du får en topp for eksakt 0 sampels «lag».[5]

   Er toppen for disse krysskorrelasjonssignalene innenfor et intervall som kan forventes, dvs innenfor $\pm n_{max}$, hvor n_{max} gis av avstand mellom mikrofonene, samplingfrekvensen og lydhastigheten?

4. Beregn innfallsvinkel (i planet som de tre mikrofonene er plassert) fra de tre tidsforsinkelsene. Vis at du kan detektere innfallsvinkel fra -180 til +180 grader.

5. Gjør en systematisk variasjon av estimert innfallsvinkel for minst 10 innfallsvinkler. Gjør flere gjentatte målinger for samme innfallsvinkel for å få et mål på usikkerheten.

Tips: Best resultat fra krysskorrelasjon oppnås ved å bruke et signal med mange frekvenskomponenter (feks støysignal, eller et impulslignende signal). Husk også å fjerne DC-komponenten fra rådataene (etter digitaliseringen).

Tips: Et båndpassfilter (i Python) før krysskorreleringen kan forbedre signal-til-støy-forholdet - men da må du vite i hvilket frekvensområde du har nyttesignal.

[3] dvs du *må* fjerne DC-komponenten fra signalene!

[4] autokorrelasjonsfunksjon = krysskorrelasjon mellom to identiske signaler

[5] Ved en implementering av krysskorrelasjon så kan det være lett å få feil «lag» med -1 eller +1 sampel. Testen med autokorrelasjon er meget bra fordi vi vet at den *altid* skal ha en topp ved 0 sampels «lag».

4 Appendix - løsning av lign. (9) via matriseinvertering

Ligning (9) representerer 3 ligninger:

$$\mathbf{x}_{21} \cdot \mathbf{x} + c\tau_{21} = 0 \tag{31}$$
$$\mathbf{x}_{31} \cdot \mathbf{x} + c\tau_{31} = 0 \tag{32}$$
$$\mathbf{x}_{32} \cdot \mathbf{x} + c\tau_{32} = 0 \tag{33}$$

hvor den ukjente er $\mathbf{x} = [x, y]$ (som altså er en vektor av størrelse (1,2)), og vektorene $\mathbf{x}_{ji} = [x_{ji}, y_{ji}]$ (også vektorer av størrelse (1,2)) beskriver hvor sensorene er i forhold til hverandre. Disse tre ligningene kan sammenfattes i en matriseligning

$$\mathbf{X}_{ij}\mathbf{x}^T = -c\boldsymbol{\tau} \tag{34}$$

hvor

$$\boldsymbol{\tau} = [\tau_{21}, \tau_{31}, \tau_{32}]^T, \text{hvilket er en kolonnevektor av størrelse (3, 1)} \tag{35}$$
$$\mathbf{X}_{ji} = [\mathbf{x}_{21}^T, \mathbf{x}_{31}^T, \mathbf{x}_{32}^T]^T, \text{hvilket er en matrise av størrelse (3, 2)} \tag{36}$$

Denne måten å beskrive en matrise kan se tungvint ut; i Python ville vi skrive, etter `import numpy as np`,

```
>>> Xmatrise = np.array([[x21, y21], [x31, y31], [x32, y32]])
```

Som nevnt i hovedteksten så er (34) et overbestemt ligningssystem, hvilket kan løses med minste kvadraters metode. Dette kan gjøres elegant og effektivt ved å bruke pseudo-inversen til matrisen $\mathbf{X}_{ji}$ (Python-funksjonen `numpy.linalg.pinv` implementerer den såkalte Moore-Penrose pseudoinversen til en ikke-kvadratisk matrise):

$$\mathbf{x}^T = -c\mathbf{X}_{ji}^{\dagger}\boldsymbol{\tau} \tag{37}$$

hvor $\mathbf{X}^{\dagger}$ oppfyller

$$\mathbf{X}_{ji}\mathbf{X}_{ji}^{\dagger}\mathbf{X}_{ji} = \mathbf{X}_{ji} \tag{38}$$

4.1 Numerisk eksempel

Vi har et mikrofonarray som i figur 4, med $a = 0.1$m. En plan lydbølge har infallsvinkelen $\theta = 20$ grader. Da får vi tidsforsinkelser

```
>>> t_matrix = 1e-3*np.array([0.386367, -0.087589, -0.473957])
```

og sensorene er plassert i

```
>>> Xmatrix = np.array([[-0.086603, -0.15], [0.086603, -0.15], [0.173205, 0]])
```

Med metoden i hovedteksten får vi ut θ som:

$$\theta = \arctan\left(\sqrt{3}\frac{\tau_1 + \tau_2}{\tau_1 - \tau_2 - 2\tau_3}\right) = \arctan\left(\sqrt{3}\frac{0.386367 - 0.087589}{0.386367 + 0.087589 + 2 \cdot 0.473957}\right) \tag{39}$$
$$= 0.349054\,\text{rad} \approx 20.00\,\text{grader} \tag{40}$$

Med matriseinvertering:

```
>>> xvector = -343.4 * np.linalg.pinv(Xmatrix)@t_matrix
```

så får vi løsningen

```
>>> xvector
array([0.93967499, 0.34200122])
```

og

```
>>> theta = np.arctan(xvector[1]/xvector[0])
>>> print(f"{theta:.4f}")
0.3491
```

Dvs, de to metodene gir samme resultat. Vi kan også notere at i matriseligning (34) så er det enkelt å innføre en tredje dimensjon! Vi trenger kun å la

$$\mathbf{x} = [x, y, z] \tag{41}$$

og så spesifisere differansen mellom z-koordinatene for de tre sensorene i

$$\mathbf{x}_{ji} = [x_{ji}, y_{ji}, z_{ji}] \tag{42}$$

Så blir matriseligningen fortsatt lik - men vi oppdager at selv om kilden ikke er i planet, så kommer vi altid å få løsningen $z = 0$. Da virker det jo som om en slik tre-sensorarray ikke kan oppdage en elevasjonsvinkel"? Det kan den, men vi må gå via en sjekk av lengden på vektoren $\mathbf{x}$. Lengden skal være 1, men med innfall-elevasjonsvinkel, så kommer lengden $||\mathbf{x}||$ ikke å være 1. Da kan vi få frem elevasjonsvinkelen, ϕ (`phi`) via

```
>>> phi = np.arcsin(np.linalg.norm(xvector))
```

Vi kan dog konstatere at et flat mikrofonarray ikke kan detektere om bølgen kommer ovenfra eller underfra.