GRUPO Nº: DISFRAZ/BANDERA: HORA LLEGADA: ORDEN:
COMPONENTES:

LOCALIZACIÓN	LUGAR/PREGUNTA	RESPUESTA	FOTO	RESPUESTA	PRUEBA
TODA ALMERÍA	**PRUEBA 1:** Fotografíate con: 1 cura o monja, 1 policía, 1 asiático/a, 1 pelirrojo/a, 1 camarero calvo y 1 anciano/a con pelo blanco. (- 3 MINUTOS CADA FOTO)	**6 fotos**			**X**
A *Punto llegada*	**PLAZA DEL AYUNTAMIENTO** **PRUEBA 2: BRÚJULAS** Indica el rumbo desde el punto A hacia B, B hacia C Y C hacia D (Instrucciones en los carteles)	**Pepe, Antonia y Luis** **235º SW, 70ºNE Y 335ºNW**			**X**
B	**ALCAZABA** **PRUEBA 3: VISITA GUIADA** **PRUEBA 4:** Foto original con los cañones de la torre de la pólvora (castillo cristiano) **Preguntas:** - 2º recinto (aljibe califal siglo X): Una parte del suministro procedía de las aguas de escorrentías superficiales próximas. En este caso ¿Por dónde pasaba el agua antes de deslizarse al interior del aljibe? - 2º recinto (exposición permanente de casas árabes): En la reproducción del ajuar doméstico andalusí de los siglos XI y XII ¿Qué artículo es el nº17?	**Alberto y Adrián** **ALBERQUILLAS O PILETAS DE DECANTACIÓN** **ANAFE**			**X** **X**
C	**MUSEO DE ALMERÍA:** **PRUEBA 5 HISTÓRICA**	**Fernanda y Victoria** **ENCONTRAR EL BAJORRELIEVE**			**X**
D	**PLAZA DE LAS FLORES** **PRUEBA 6 EN INGLÉS**	**MªJose y MªMar** **COMPLETAR CANCIONES EN INGLÉS**			**X**
E	**PATIO DE LOS NARANJOS** **PRUEBA 7: LATÍN** **PRUEBA 8: MATEMÁTICAS**	**Manuel Alles y Carmen** **REPRESENTACIÓN TEATRAL Y ACERTIJOS MATEMÁTICOS**			**X** **X**
F	**PLAZA DE TOROS:** **PRUEBA 9 FOTOGRÁFICA**: Realiza una foto artística junto a "relampaguito" escenificando una situación taurina. **PRUEBA 10 DIBUJO:** Dibuja los dos anagramas que hay a los lados de la cabeza de toro del arco interior de la puerta grande. En una placa de la plaza se conmemora una efeméride centenaria de este torero ¿Cuál es?	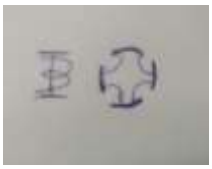 **Centenario de su toma de alternativa** **2007**			**X** **X**
G	**PLAZA SAN SEBASTIAN:** **PRUEBA 11 FÍSICA:** **PRUEBA 12 TEÓRICA:** Resuelve el problema de educación física. ¿Cuánto pesa la estatua? Pregunta a los monitores los datos para resolver el problema.	**Alumnos 2ºbch** **(7 u 8)** **SALTAR A LA COMBA CANTANDO** **135KG (Mide 1,50 IMC 60)**			**X** **X**
I	**ANTIGUA ESTACIÓN DE TREN:** ¿Qué librería hay debajo de la Virgen del Mar? En un museo cercano a la estación hay una exposición sobre una "Carmen". Dime el nombre del museo y de la exposición. 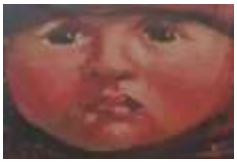	**Librería de Ferrocarriles** **Centro de arte La mirada de Carmen**			

J	**MERCADO CENTRAL:** ¿Cuánto cuesta el kilo de aceituna malagueña en el puesto de José Rumí?	**5,90 euros**			
L	**FUENTE DE LOS 102 PUEBLOS**. Adivina la palabra que te deja pasar a la siguiente prueba y que se puede construir ordenando de una manera concreta las sílabas siguientes: - 1ª sílaba del pueblo nº37. - 1ª sílaba del pueblo nº73. - 1ª sílaba del pueblo nº86. - 2ª sílaba del pueblo nº99	**DALIAS, PECHINA, SUFLÍ, VERA.** **SUPERADA**			
M	**PLAZA CAMPOAMOR**: Realiza una foto original con un beso de grupo. **PRUEBA 13: HABILIDAD**	**Ex-alumnos** **Maria Bonilla (3)** **Abrir candados**			**X**
N	**CATEDRAL:** **PRUEBA 14 : PALABRAS**	**Ex–alumnos** **María Marzá (3)** **JUEGO DEL SCATERGORIES**			**X**
Ñ	**IES CELIA VIÑAS:** ¿Cuántos huecos en el muro de la fachada para ventana podemos contar en las dos plantas superiores si miramos el edificio desde la rambla? ¿Cuál es el malecón del IES Celia Viñas?	**99 huecos de ventana** **Malecón Carlos López Redondo**			
O	**BANDERA OLÍMPICA :** Realiza una foto junto a la bandera en la que aparezca una figura de acrosport que en total tenga: 4 apoyos de piernas, 4 apoyos de manos y 1 integrante representando un deporte olímpico.	**Mirar foto**			
P	**CALLE DE LAS TIENDAS:** Busca con quién y en qué fechas se produjo el reinado de mayor esplendor de Almería.	**Al Mutasín** **1037 1091**			
Q	**ESCUELA DE ARTES:** Realiza una foto en la que se pueda ver el lugar donde aparece la fecha de finalización de las obras del antiguo convento de las dominicas.	**Foto arco 1728**			
R	**CENTRO ANDALUZ DE FOTOGRAFÍA** ¿Qué tipo de cámara solía usar Manuel Falcés?	**Cámara polaroid gigante**			
S	**21 CHORROS AGUA** **PRUEBA 15 ACUÁTICA**	**Maxim, Teimu, Andy, Concha y Patricia** **LLENAR UN CUBO DE 10L USANDO VASOS ROTOS O LA BOCA**			**X**
T	**HOSPITAL PROVINCIAL:** ¿Quién vivió de niño en una casa cercana? ¿Quién fue su maestro?	**Federico Garcia-Lorca** **Antonio Rodríguez Espinosa**			
U	**BIBLIOTECA VILLAESPESA:** ¿Qué televisión nacional tiene su sede muy cerca? ¿Qué simbolizan las papeleras cilíndricas de la calle?	**TVE** **ALCAZABA**			
V	**CALLE GERONA:** ¿Qué establecimiento tiene nombre de una canción de David Bisbal?	**CAFETERÍA** **BULERÍA**			
No está en el mapa	**PRUEBA 16 DE BÚSQUEDA SIN MAPA** ¿En qué plaza está? ¿En cuantos idiomas podemos leer LUZ Y SOL? 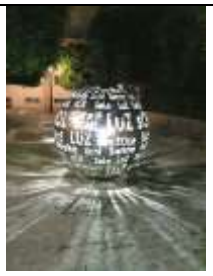	**PLAZA CAREAGA** **5 IDIOMAS**			**X**

La Tahona
RESTAURANTE
Reyes Católicos – Plaza Vieja