Nama : Mar'atus Shalihah

Nim : 200209500018

Kelas : PTIK C 2020

<u>SOAL :</u>

1. Buatlah histogram citra 3 bit dibawah ini !

1	**3**	**4**	**5**
1	2	1	1
3	3	4	7
2	1	1	7

2. Cari distribusi Komulatifnya (Grafiknya ditampilkan)!
3. Lakukan proses histogram equalisasi (tuliskan matriks citra hasil equalasinya!

Jawaban :

1. Histogram

w	Frekuensi
1	6
2	2
3	3
4	2
5	1
7	2

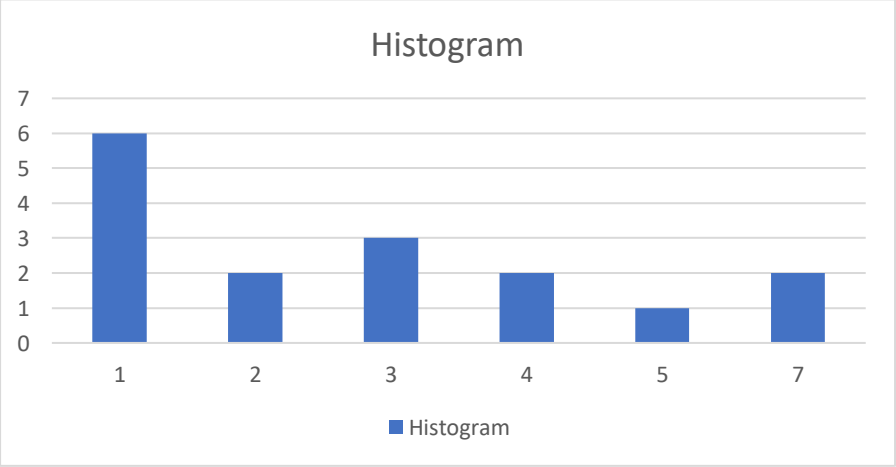

Hsitogram :

2. Distribusi Komulatif

W	Frekuensi	fk (cw)
1	6	6
2	2	8
3	3	11
4	2	13
5	1	14
7	2	16

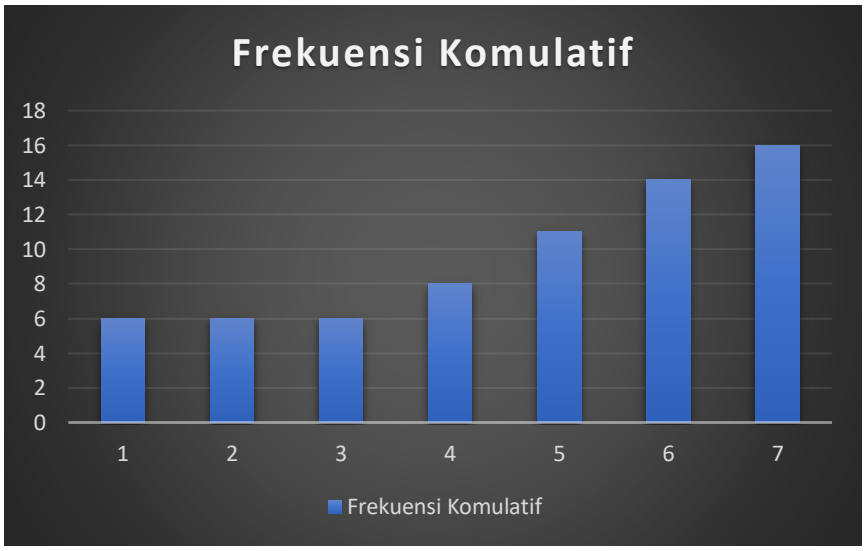

Frekuensi Komulatif

3.

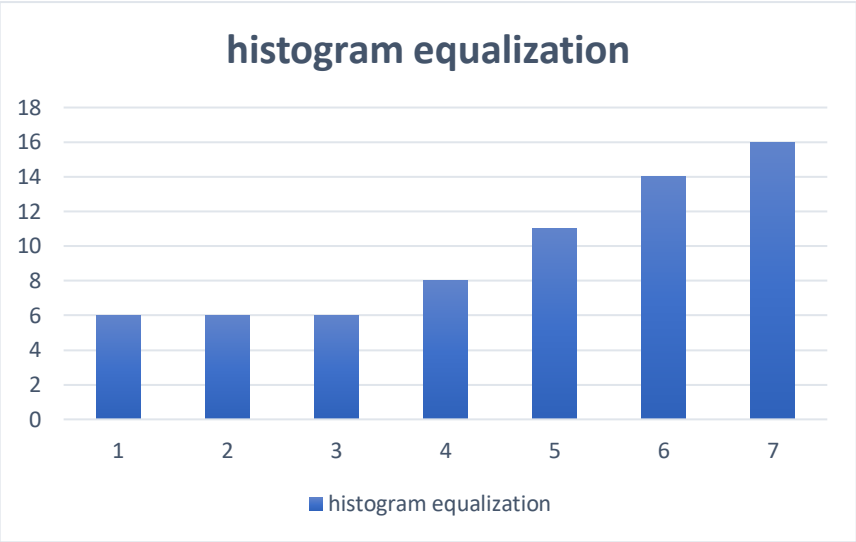

Histogram Equalization

W	Frekuensi	w baru
1	6	3
2	6	4
3	11	5
4	13	6
5	14	6
7	16	7

Citra equalization

3	**5**	**4**	**6**
3	4	3	3
5	5	6	7
4	3	3	7