# LÓGICA DE PROGRAMAÇÃO Fluxogramas e Teste de Mesa

Prof. Cíntia Pinho e Anderson Vanin

# DESENVOLVENDO ALGORITMOS

- Algoritmo

"Algoritmo é um conjunto finito de regras, bem definidas, para a solução de um problema em um tempo finito e com um número finito de passos."

# DESENVOLVENDO ALGORITMOS

- Características do Algoritmo
  - **Finitude**: um algoritmo tem de terminar ao fim de um número finito de passos.
  - **Definitude**: cada passo do algoritmo tem de ser definido com precisão.
  - **Entrada**: um algoritmo pode ter zero ou mais entradas.
  - **Saídas**: um algoritmo tem uma ou mais saídas.
  - **Eficácia**: todas as operações feitas por um algoritmo têm de ser básicas.

# MONTAGEM DO ALGORITMO

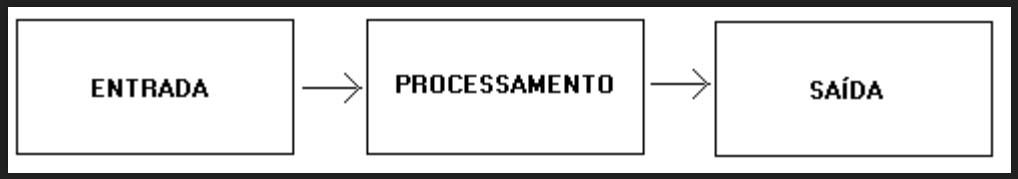


ENTRADA➔ São os dados de entrada do algoritmo.

PROCESSAMENTO➔ São os procedimentos utilizados para chegar ao resultado final.

SAÍDA➔São os dados já processados.

# DESENVOLVENDO ALGORITMOS

## Exemplo:

- Os alunos farão 2 provas: P1 e P2.
- Calcular a média dos alunos do 1º ano:
- (P1+P2) / 2
- Quais os dados de entrada?
- Qual o processamento?
- Qual o dado de saída?

# DESENVOLVENDO ALGORITMOS

- O Algoritmo

Algoritmo

Receba a nota da prova1

Receba a nota de prova2

Faça (PROVA1+PROVA2) / 2 e coloque o resultado em Media

Mostre Media

# DESENVOLVENDO ALGORITMOS

- Teste de Mesa
- Após desenvolver um algoritmo ele deverá sempre ser testado. Este teste é chamado de ***TESTE DE MESA, que significa, seguir as instruções do algoritmo de maneira precisa para*** verificar se o procedimento utilizado está correto ou não.
- Utilize a tabela abaixo:

| P1 | P2 | MÉDIA |
|---|---|---|
| | | |
| | | |

# Introdução à Lógica de Programação

## EXERCÍCIOS

1) Identifique os dados de entrada, processamento e saída no algoritmo abaixo

- Receba Valor da peça (VALOR) Receba Quantidade de peças (QTDE) Entrada
- Calcule o valor total da peça (VT) (VT = QTDE * VALOR) P
- Mostre o seu valor total (VT) Saída

2) Faça um algoritmo para "Calcular o estoque médio de uma peça", sendo que

- ESTOQUEMEDIO = (QUANTIDADE_MINIMA + QUANTIDADE_MAXIMA) /2

QTDEMIN, QMAXIMA (Entrada)

ESTOQUEMEDIO = (QUANTIDADE_MINIMA + QUANTIDADE_MAXIMA) /2

(Processamento)

ESTOQUEMEDIO (Saída)

3) Teste o algoritmo anterior com dados definidos por você.

# DESENVOLVENDO ALGORITMOS

- **Diagrama de Blocos ou Fluxograma**
- O diagrama de blocos é uma forma padronizada e eficaz para representar os passos lógicos de um determinado processamento.
- Com o diagrama podemos definir uma seqüência de símbolos, com significado bem definido, portanto, sua principal função é a de facilitar a visualização dos passos de um processamento.

# ALGORITMO – FLUXOGRAMA / DIAGRAMA DE BLOCOS

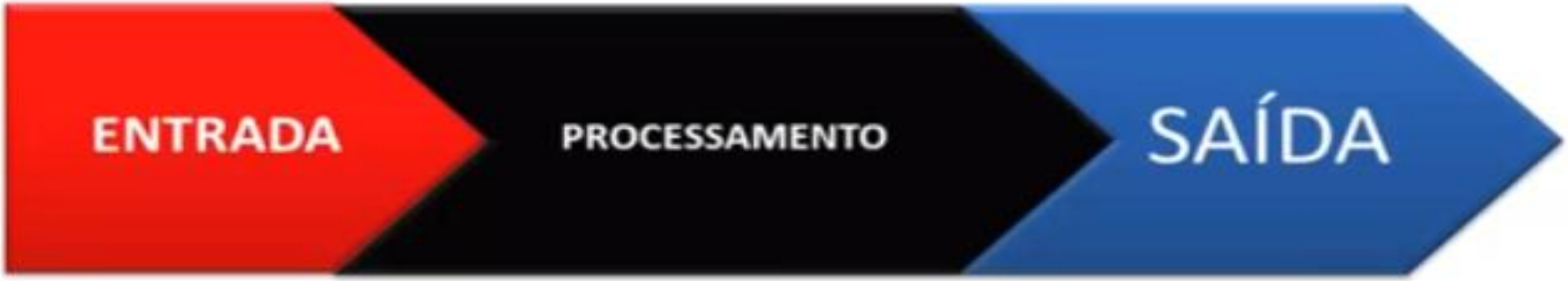

**Revisão: estrutura básica de um sistema computacional:**

# ALGORITMO – FLUXOGRAMA / DIAGRAMA DE BLOCOS

**Utiliza símbolos gráficos para representar o algoritmo.**

**Vantagens: É simples, pois utiliza de gráficos e pouca escrita.**

**Desvantagens: É necessário conhecer o significado de cada gráfico.**
**Se for muito grande, o fluxograma fica difícil de entender.**

## Simbologia

Início / Fim

Fluxo de Dados

Decisão

Entrada

**IEC 5807:1985**

Saída

**Processamento**

# ALGORITMO – FLUXOGRAMA / DIAGRAMA DE BLOCOS

## Exemplo 1: Somar 3 números

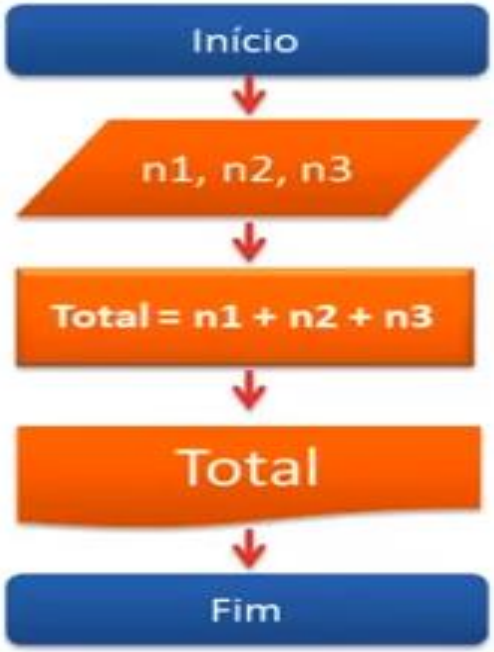

# ALGORITMO – FLUXOGRAMA / DIAGRAMA DE BLOCOS

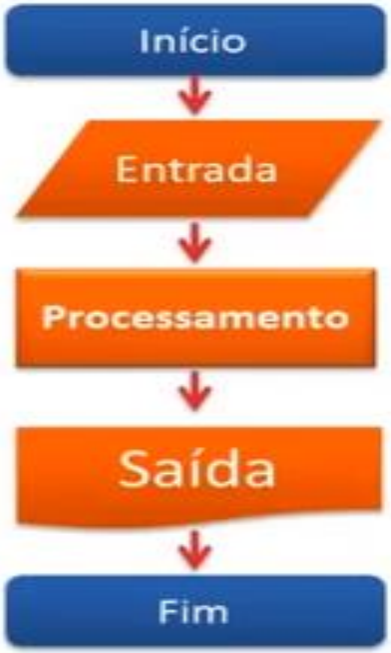

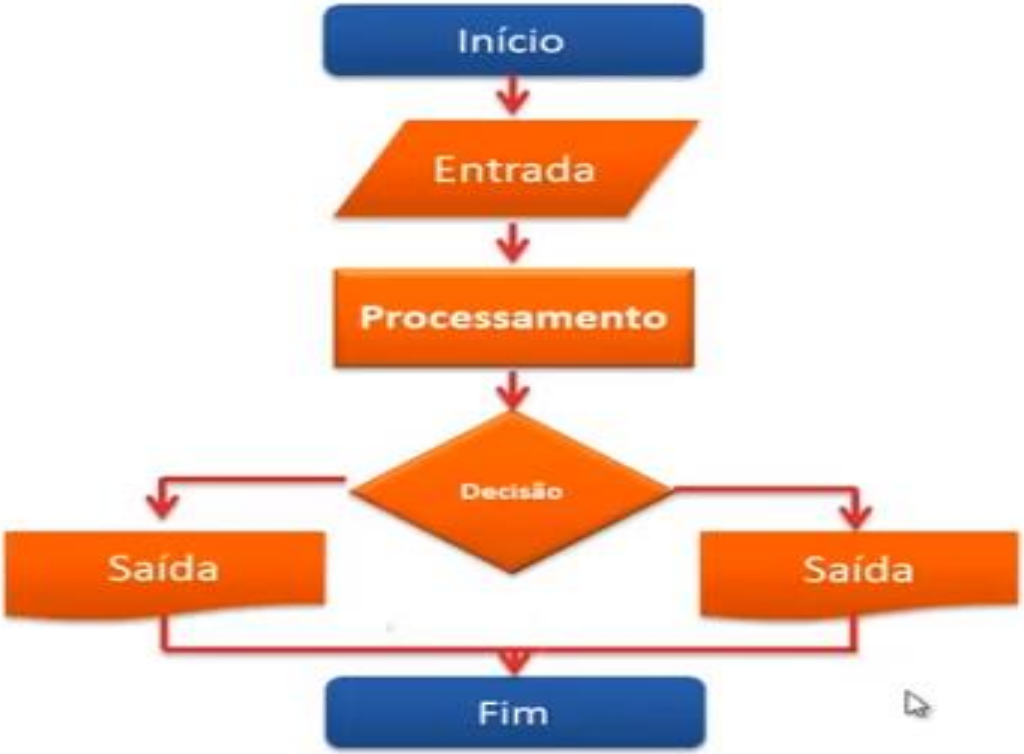

**Normalmente, os diagrama de blocos computacionais possuem as seguintes estruturas:**

# ALGORITMO – FLUXOGRAMA / DIAGRAMA DE BLOCOS

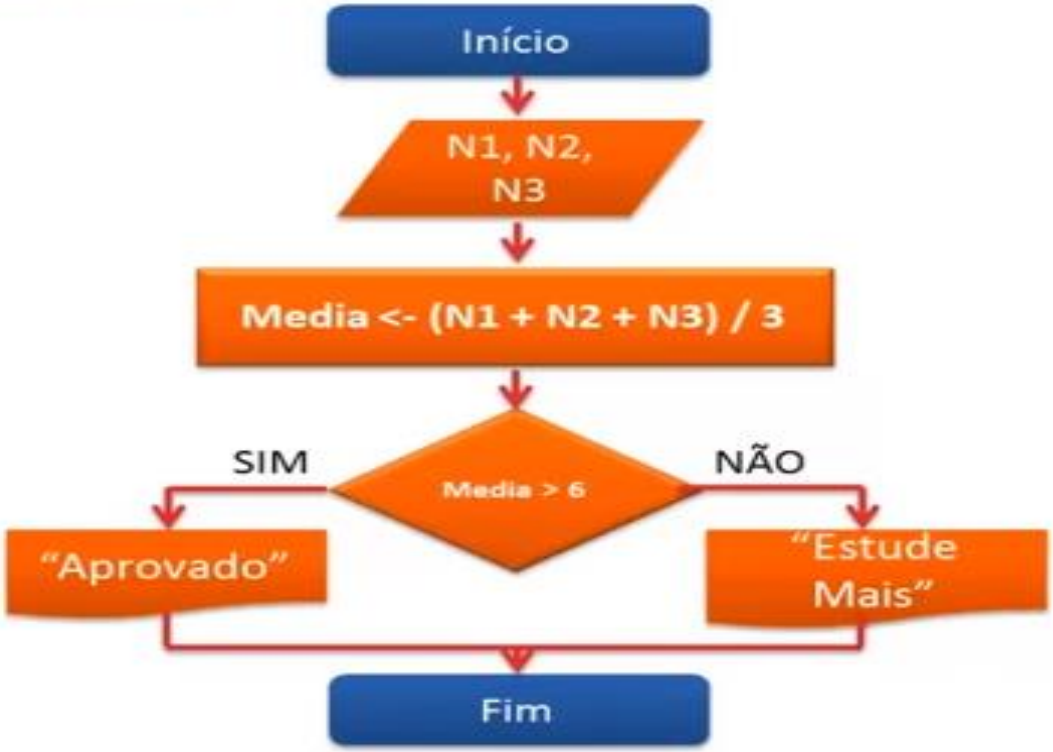

**Exemplo 2:** Tirar a média de 3 notas e dizer se o aluno está aprovado ou não.

# DESENVOLVENDO ALGORITMOS

- Diagrama de Blocos

| Símbolo | Função |
|---|---|
| TERMINAL | Indica o INICIO ou FIM de um processamento.<br>Exemplo: Inicio do algoritmo |
| PROCESSAMENTO | Processamento em geral.<br>Exemplo: Cálculo de dois números |
| ENTRADA DE DADO MANUAL | Indica entrada de dados através do Teclado.<br>Exemplo: Digite a nota da P1 |
| EXIBIR | Mostra Informações ou resultados.<br>Exemplo: Mostre o resultado do cálculo |
| DECISÃO | Testa um resultado para verificar se é VERDADEIRO ou FALSO.<br>Exemplo: O resultado da Média calculada é igual a 7 é preciso testar se esse valor é maior ou igual a 7. |

# DESENVOLVENDO ALGORITMOS

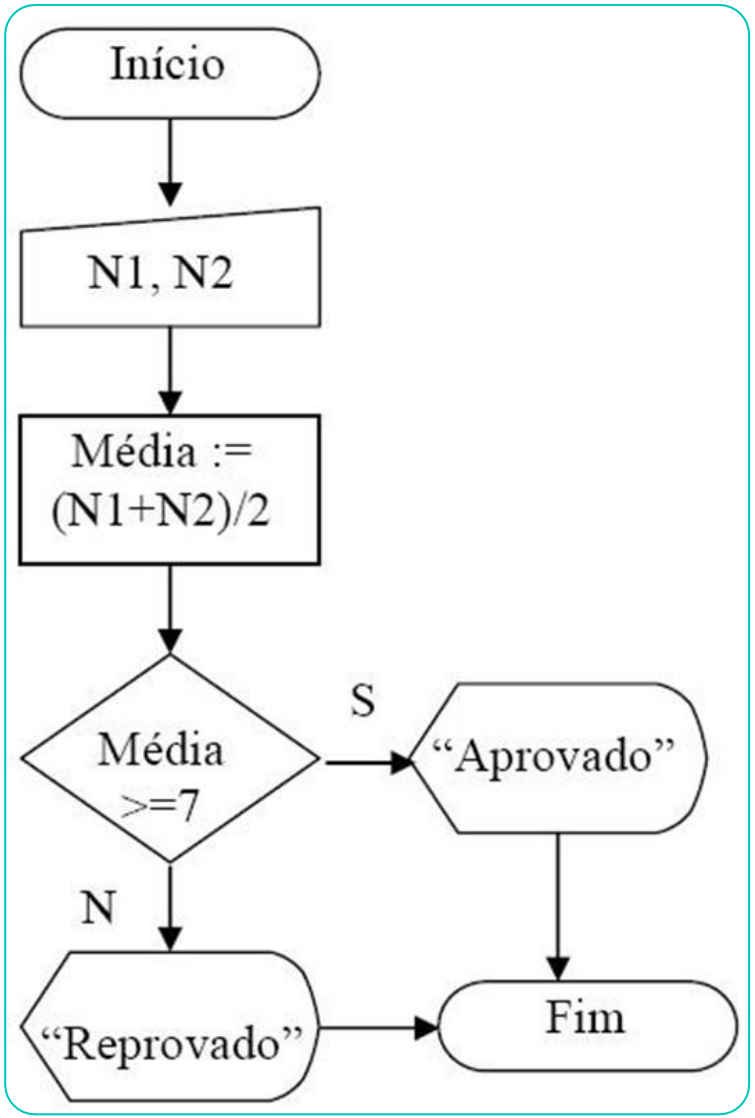

- Fluxograma Condicional

# DESENVOLVENDO ALGORITMOS

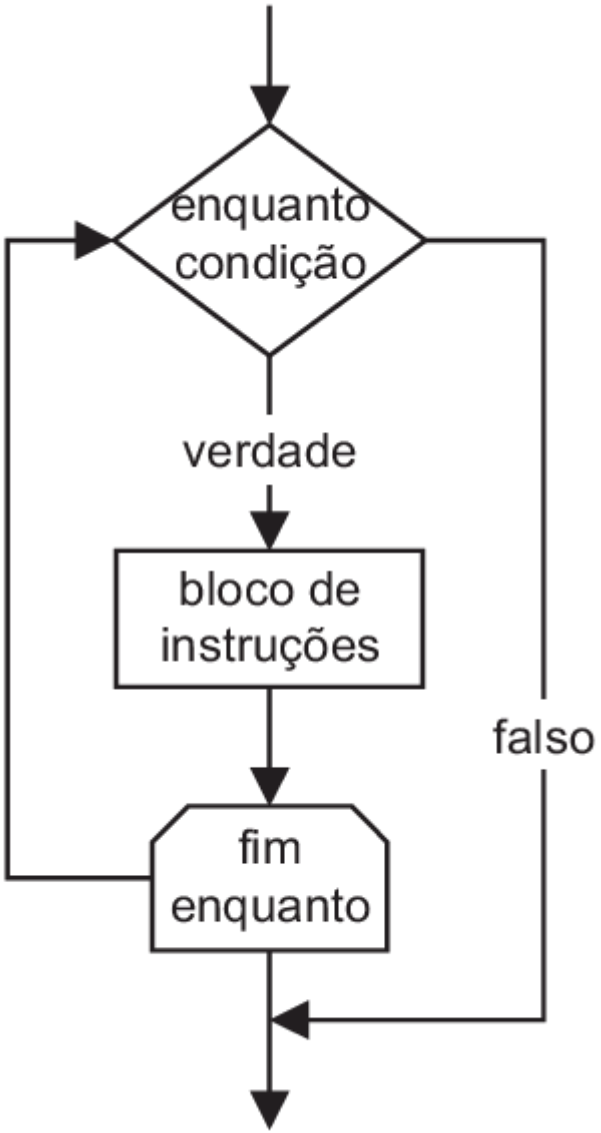

- Exemplo fluxograma com Laço de repetição

# DESENVOLVENDO ALGORITMOS

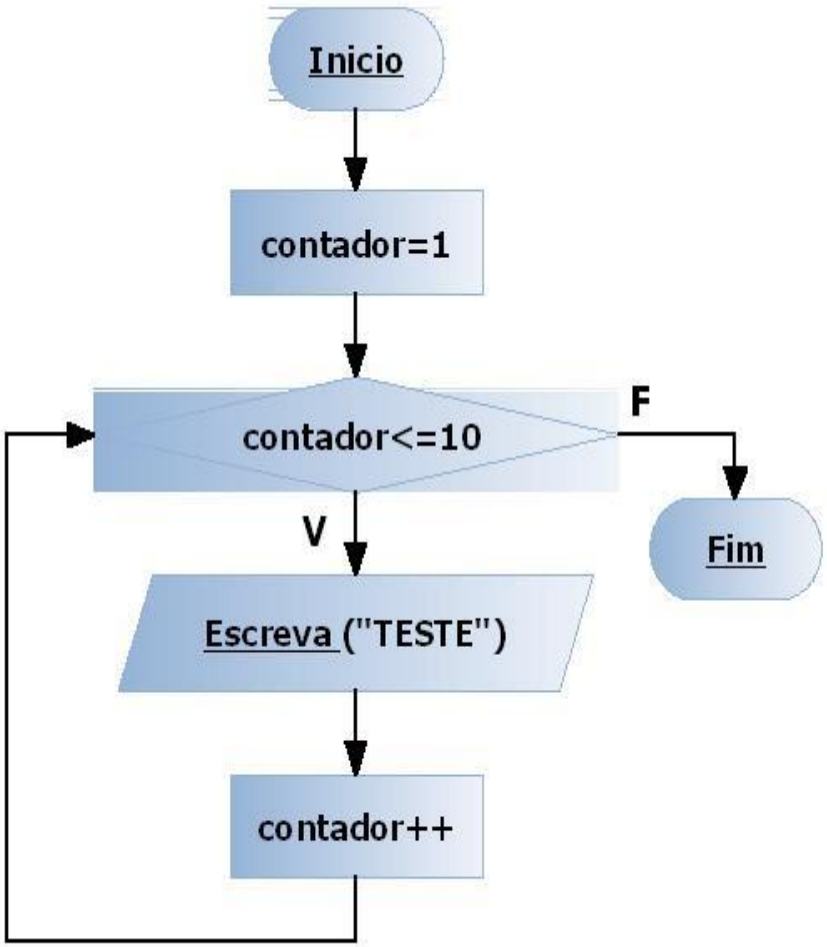

- Exemplo fluxograma com Laço de repetição

# DESENVOLVENDO ALGORITMOS

- **Exercícios (faça o diagrama de blocos no VISIO e depois os pseudocódigos no VisualG, faça também o teste de mesa de todos os exercícios)**

1) Construa um programa que :

· Leia a cotação do dólar. Ex: R$4,5

· Leia o valor que quer converter em dolar Ex: R$100,00

· Converta esse valor para dolar. Ex .Resposta: $22,22

· Mostre o resultado

2) Desenvolva um programa que:

· Leia 4 (quatro) números. Ex: 2, 4, 5 e 6

· Calcule o quadrado para cada um. Ex, resp: 4, 16, 25 e 36.

· Somem todos. Ex. 4+16+25+36

· Mostre o resultado Ex. Resposta: 81

# DESENVOLVENDO ALGORITMOS

- **Exercícios(cont)**

3) Construa um algoritmo para pagamento de comissão de vendedores de peças, levando-se em consideração que sua comissão será de 5% do total da venda e que você precisará dos seguintes dados:

· Preço unitário da peça **Ex: R$2.5**

· Quantidade vendida **Ex: 200**

. Após isso, calcular a comissão do vendedor e mostrar na tela

**Exemplo: Resposta: R$ 500 de venda e R$ 25,00 de comissão(5%)**

5. O custo ao consumidor de um carro novo é a soma do custo de fábrica com a percentagem do distribuidor e dos impostos (aplicados, primeiro os impostos sobre o custo de fábrica, e depois a percentagem do distribuidor sobre o resultado). Supondo que a percentagem do distribuidor seja de 28% e os impostos 45%. Escrever um algoritmo que leia o custo de fábrica de um carro e informe o custo ao consumidor do mesmo.

**Exemplo: Custo de fábrica do carro: R$25.000,00**

**Impostos: 45% = R$11.250 (Total R$36.250,00)**

**Distribuição 28% = R$10.150 (Total R$ 46.400,00)**

**Para o consumidor: R$ 46.400,00**

# Desafio

- Lista de Exercícios:

1) Faça um algoritmo que faça conversão de minutos e horas em segundos. Solicite ao usuário a hora e os minutos separado.

- Por exemplo 4h23 minutos equivale a 4.38 para fazer cálculos matemáticos
- Para chegar a essa conclusão: 23/60 = 0,38 ➔ 4+0,38 = 4,38
- Para o Teste de Mesa

  3h40 = 3.67

  1h32 = 1.52

2) Continuando do exercício anterior, um funcionário trabalha em determinada empresa e quer saber quanto irá ganhar de hora extra. Você deverá fazer um algoritmo que solicite quantas horas e quantos minutos ele trabalhou, solicite horas e minutos de forma separada. Depois pergunte quanto ele ganha por hora e informe quanto ele irá ganhar. Sabendo que nessa empresa o funcionário ganha 70% a mais pelas horas trabalhadas.

Ex. Trabalhei neste mês 15h45min == 15.75

Ganho R$ 25 reais por hora

Resultado tem que ser = R$ 669,37 com os 70% amais

Outro teste de mesa: Se trabalhei 20h, devo ganhar R$ 850,00

# Desafio

- Lista de Exercícios:

**3) Faça um algoritmo que calcule quanto o usuário irá gastar de gasolina em uma viagem, solicitando os seguinte dados:**

**Kilometros a percorrer: Ex. 450km**

**Quanto Seu carro consome de Gasolina: Ex. 10km por litro**

**Preço Médio da Gasolina: Ex. R$ 4,50**

**Ao final o sistema deverá responder ao usuário nesse caso que ele gastará em média: R$ 202,00 para ida ou R$ 404,00 para ida e volta.**

**4) Faça um algoritmo para prever a velocidade média de um carro, sabendo que futuramente esse programa irá calcular também o valor da multa, se ele tiver acima da velocidade, para isso solicite os seguintes dados: Obs. A velocidade máxima dessa estrada é 110Km/h**

**Qual o percurso percorrido: Ex. 150km**

**Qual o tempo gasto nesse percurso: Ex. 1h13**

**O Resultado deverá ser: 122km/h**

Neste caso o exercício irá parar por aqui no entanto o assunto das próximas aulas incluirão operadores relacionais, lógicos e condições onde iremos calcular o valor da multa.

# Desafio

- Vocês irão fazer os algoritmos e;
- Faça os Fluxogramas de cada Exercício.