Домаћи задатак 3

- Да би се открило присуство COVID-19 вируса као и за потребе проналажења лека за исти, потребно је урадити секвенцирање његовог дезоксирибонуклеинске киселине тј. ДНК. Секвенцу ДНК чине 4 азотне базе:
  - Аденин
  - Цитозин
  - Гуанин
  - Тимин

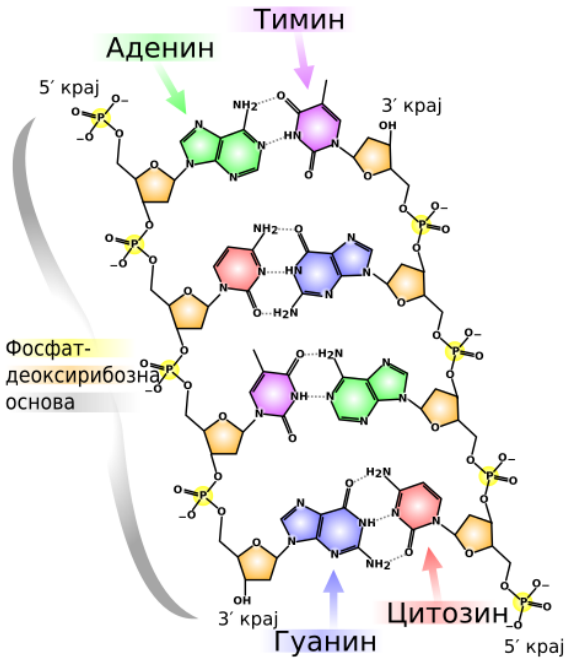

  Означавају се скраћено са првим словом из назива: A, C, G, T. Слика 1а приказује хемијски изглед ДНК ланца са 4 базе.

(а) Хемијска структура ДНК

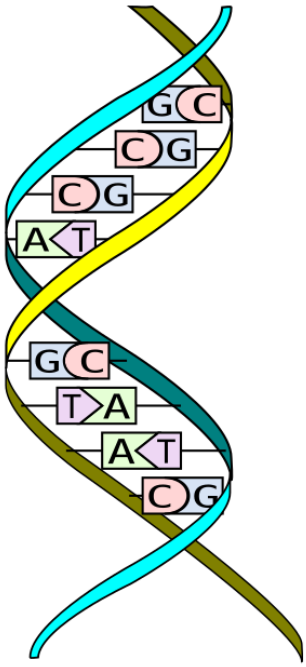

(б) ДНК секвенца

Слика 1: Изглед ДНК

На Слици 1б је пример једне ДНК секвенце. Ако пратимо ланац са плавкастом траком који почиње из горњег десног ћошка слике секвенца је GCCACATG. У овој секвенци се даље могу тражити подсеквенце. Тако на пример, ако се траже подсеквенце CC и CA, биће пронађена једна CC и две CA. Проналажење ове две подсеквенце се може извести путем аутомата. На улазе `i_base` се доводи секвенца GCCACATG, по једна база у сваком такту, а стања прате подсеквенце.

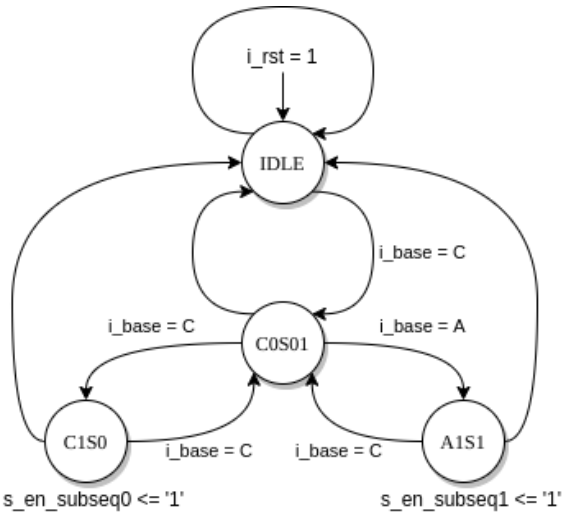

Слика 2: Аутомат претраге ДНК секвенце

Слика 2 приказује аутомат за горепоменуте подсеквенце CC и CA. На почетку се креће из `IDLE` стања. Обе подсеквенце почињу истим стањем `C0S01`. Овде `C` означава базу, `0` иза њега означава редни број у подсеквенци, `S12` означава да се исто стање користи у претраги 0. и 1. подсеквенце, односно CC и CA. После се врши грањање у два стања: `C1S0` за 0. подсеквенцу CC и `A1S1` за 1. подсеквенцу CA. У излазној функцији, два горепоменута стања ће биће постављени одговарајући сигнали дозволе бројања, тако да ће бројачи подсеквенци моћи избројати појаве одговарајуће секвенце. У случају новог C одмах се покреће нова претрага, док у случају појаве неке базе ван тражених подсеквенци, претрага почиње из почетка из `IDLE` стања.

- Спецификација је следећа:

  1. Направити аутомат са коначним бројем стања за проналажење подсеквенци:
     - Аутомат треба да детектује следеће подсеквенце:
       (а) `CAA`
       (б) `CAC`
       (в) `CGA`
     - Сигнал стања аутомата назвати `s_state`, а следећег стања `s_next_state`.
     - Као улаз у аутомат користити `s_base`.
     - Имена стања дефинисати по узору на пример дат горе.
     - Користити заједничка стања за заједничке делове подсеквенци.
     - У излазној функцији, крајњим стањима подсеквенце активирати један од сигнала дозволе бројања (`s_en_subseq0`, `s_en_subseq1` или `s_en_subseq2`), како би одговарајући бројач избројао подсеквенцу.
     - Излазна и прелазна функција треба бити комбинациона. Никако не реализовати прелазну функцију у секвенцијалном процесу.
     - Користити синхрони ресет.
  2. Направити бројач 0. подсеквенце:
     - Сигнал бројача назвати `s_cnt_subseq0`.
     - Користити `s_en_subseq0` као сигнал дозволе бројања.
     - Бројати по модулу 8.
     - Број бита је 4.
     - Користити синхрони ресет.
  3. Направити бројач 1. подсеквенце:
     - Сигнал бројача назвати `s_cnt_subseq1`.
     - Користити `s_en_subseq1` као сигнал дозволе бројања.
     - Бројати по модулу 7.
     - Број бита је 4.
     - Користити синхрони ресет.
  4. Направити бројач 2. подсеквенце:
     - Сигнал бројача назвати `s_cnt_subseq2`.
     - Користити `s_en_subseq2` као сигнал дозволе бројања.
     - Бројати по модулу 5.
     - Број бита је 4.
     - Користити асинхрони ресет.
  5. Направити излазни мултиплексер за селекцију излаза са бројача:
     - Реализовати мултиплексер преко `when-else`.
     - Користити `i_cnt_subseq_sel` сигнал као селекциони.
     - Користити `o_cnt_subseq` као излаз из мултиплексера.
     - Улази ће наравно бити `s_cnt_subseq0`...
  6. Направити улазни мултиплексер за селекцију базе која ће ући у аутомат:
     - Реализовати мултиплексер преко `when-else`.
     - Користити `i_base_src_sel` сигнал као селекциони.
       * Ако је селекциони улаз `'0'` селектовати `i_base`.
       * Ако је селекциони улаз `'1'` селектовати `s_sh_base`.
     - Користити `s_base` као излаз из мултиплексера.
  7. Направити померачки регистар који ће једну по једну базу из секвенце послати на аутомат:
     - Реализовати комбинациону мрежу померачког регистара преко `process-case`.
     - Користити `s_sh_reg` као сигнал регистара.

    - Када је `i_load_sequence` на 1 уписати `i_sequence` у регистар.
    - У противном померати регистар удесно.
  - За излаз `s_sh_base` узимати из `s_sh_reg` 2 бита најмање вредности.
  - Користити асинхрони ресет.

- На основу спецификације нацртати дијаграм стања аутомата. Дијаграм назвати `FSM.png` или `FSM.jpg`, који је већ формат слике у питању, и ставити га у `LPRS1_Homework3_PR_158_2020_Solution` фолдер.

- Реализовати систем у VHDL-у по горепоменутој спецификацији и дијаграму стања аутомата. Реализацију урадити у `LPRS1_Homework3_PR_158_2020_Solution/lprs1_homework3.vhd` фајлу.
  - Кодовање база у VHDL-у је дефинисано константама.
  - Изнад кода сваке компоненте у коментару написати име описане компоненте.

- Проверити исправност решења путем симулације у тестбенч фајлу `LPRS1_Homework3_PR_158_2020_Solution/lprs1_homework3_tb.vhd`. Следи пример једног тестбенча:
  1. На улаз `i_base` довести следеће секвенце:
     (а) `CGGT TACG ACGG GATC CCCG TCCT GTCT CGCT`
     (б) `GTCA CCGT GTAA GATT GGTA GTAC ATGC CTAG`
  2. Ресетовати систем и након 3.25 тактова отпустити ресет.
  3. 0. секвенцу слати базу по базу на `i_base` улаз.
     (а) За сваку базу држати на улазу `i_base` у дужини једне периоде такта.
     (б) Не заборавити селектовати одговарајућу извор базе са `i_base_src_sel`.
  4. 1. секвенцу слати базу по базу на `i_base` улаз.
     (а) Поставити секвенцу на `i_sequence` и учитати је активацијом `i_load_sequence`.
     (б) Гледајући у интерне сигнале одредити колико је периода такта неопходно потребно да би се свака база секвенце послала на аутомат.
     (в) Не заборавити селектовати одговарајућу извор базе са `i_base_src_sel`.
  5. Пре сваке секвенце у коментару написати секвенцу.
  6. Пре сваке секвенце држати ресет активан 14 тактова.
  7. Након краја секвенце оставити сачекати 1 такт, како би се бројач инкрементирао.
  8. Ишчитати вредности бројача излазног мултиплексерана на `o_cnt_subseq` излазу, по једна вредност `i_cnt_subseq_sel` по периоди такта.
  9. На крају оставити систем у ресету.

- **На крају, зиповати фолдер** `LPRS1_Homework3_PR_158_2020_Solution` **у зип фајл** `LPRS1_Homework3_PR_158_2020_Solution.zip`**.** Не треба зиповати фајлове из `LPRS1_Homework3_PR_158_2020_Solution`, већ баш фолдер са фајловима. Не треба зиповати фолдер целог пројеката, него само `LPRS1_Homework3_PR_158_2020_Solution` фолдер. Ако се пошаље нешто друго, рецимо цео пројекат, рад неће бити гледан и резултоваће са **оценом D односно 0 бодова**.

- Решење (.зип датотеку) поставити на СОВУ у делу `ЗАДАТАК 3`, у своју додељену групу.