12 June 2021

République du Cameroun
*Paix- Travail-Patrie*

Ministère des Transports

Secrétariat Général

Direction des Transports Routiers

REPUBLIQUE DU CAMEROUN
REPUBLIC OF CAMEROON

Republic of Cameroon
*Peace-Work-Fatherland*

Ministry of Transport

Secretariat General

Department of Road Transport

# EXAMEN DU PERMIS DE CONDUIRE CATEGORIE B
## *CATEGORY B DRIVING TEST*

NOM / *SURNAME* _____

PRENOMS / *GIVEN NAMES* _____

NE(E) LE / *BORN ON* _____ A / *AT* _____

SESSION DU / *SESSION OF* _____

CENTRE D'EXAMEN / *TEST CENTRE* _____

**N° de Table / *Table No.***

Réservé à l'administration
*For Official use only*

_____
Signature du surveillant
*Invigilator's signature*

N° _____

*No.* _____

**NOTES / *MARKS*** **/40**

**Noms des correcteurs / *Names of Examiners:***

1. M _____

2. *M* _____

**Instructions**

*Cette épreuve est divisée en deux parties : A et B. La partie A contient 20 questions à choix multiples sans images. La partie B contient 20 questions à choix multiples qui portent sur l'interprétation des images. Dans les deux cas, les candidats doivent encercler, parmi celles proposées, une lettre correspondante à la bonne réponse.*

*Une annulation de la réponse par le candidat sera sanctionnée par le retrait d'un point.*

*Toutes les questions sont notées sur un (1) point.*

**Instructions**

*This test paper has been divided into two parts: A and B. Part A contains 20 multiple choice questions without images. Part B contains 20 multiple choice questions and is concerned with the interpretation of images. In both cases, candidates have to encircle, among those proposed, the letter corresponding to the correct answer.*

*The cancellation of the answer by the candidate will be punished by the withdrawal of one mark.*

*Each question carries one (1) mark.*

*

*

1. **Le ralentir lors d'un croisement permet :**
   a. de maîtriser la trajectoire
   b. de maîtriser la route
   c. d'éviter un accident
   d. de garantir la sécurité

2. **Les panneaux qui indiquent les itinéraires autoroutiers sont de couleur :**
   a- Bleu
   b- Verte
   c- Blanche

3. **En présence d'une balise d'intersection J3, je respecte :**
   a- La priorité de passage ;
   b- La signalisation qui s'y trouve ;
   c- La priorité à droite ;

4. **En cas de visibilité réduite à 50m, je dois rouler à :**
   a- 50km/h maximum
   b- 50km/h minimum
   c- 30km/h maximum

5. **Les principales parties d'une route sont :**
   a- Voie ; Trottoir/Accotement
   b- Piste cyclable ; Chaussée
   c- Chaussée ; Trottoir/Accotement.

6. **La batterie a pour rôle de :**
   a- Produire l'électricité
   b- Accumuler l'électricité
   c- distribuer le courant electrique
   d- Aucune

7. **L'arrêt et le stationnement sont interdits sur les "zébras" :**
   a- Vrai
   b- Faux

8. **Les lignes de rive sur route ordinaire et sur autoroute sont identiques :**
   a- Vrai
   b- Faux
   c- A droite seulement

1. **Slowing down during a crossing makes it possible:**
   a. to control the trajectory
   b. to control the road
   c. to avoid an accident
   d. to guarantee security

2. **Road signs that signal motorway itineraries have the color:**
   a- Blue;
   b- Green;
   c- White

3. **In front of the intersection beacon J3, I respect:**
   a- The priority to pass;
   b- The road sign that is there;
   c- The priority to the right;

4. **In case the visibility is reduced to 50m, I have to drive at :**
   a- 50km/h maximum
   b- 50km/h minimum
   c- 30km/h maximum

5. **The main parts of the road are:**
   a- Lane, sidewalk/verge
   b- Cycle track, carriageway
   c- Carriageway, sidewalk/verge

6. **The role of the battery is to:**
   a- Produce electricity
   b- Store electricity
   c- Distribute electric current
   d- None

7. **Stopping and parking are prohibited on painted islands:**
   a- True
   b- False

8. **The edge lines on an ordinary road are the same as on motorway:**
   a- True
   b- False
   c- At the right only

9. **Les lignes d'avertissement et les lignes de dissuasion ont la même forme :**
   a- Vrai
   b- Faux

10. **Par combien l'énergie cinétique est-elle multipliée quand la vitesse double ?**
   a- 2 fois
   b- 3 fois
   c- 4 fois

11. **Quel temps suit le temps d'admission ?**
   a- L'explosion
   b- L'échappement
   c- La compression

12. **Un dispositif de sécurité sur la route est**
   a- Une glissière de sécurité
   b- Un caniveau
   c- Une ligne continue

13. **Pourquoi est-il important de bien régler son volant ? Citez deux exemples.**
   a- Le confort de conduite
   b- L'accessibilité aux commandes
   c- La visibilité du tableau de bord
   d- L'efficacité des airbags

14. **Nul ne peut faire marche arrière sur un chemin à accès limité (autoroute)**
   a- Vrai
   b- Faux

15. **Peut-on circuler sur une propriété privée pour éviter de se conformer à une signalisation ?**
   a- Non, la loi le défend
   b- Oui si cela accélère la circulation
   c- Non, sauf s'il y a embouteillage

16- **Conduire à des moments calmes signifie que vous:**
   a- Aurez un voyage plus agréable
   b- Prendrez plus de temps pour atteindre votre destination
   c- Serez capable de conduire à une vitesse supérieure à la limite de vitesse
   d- Aucune

9. **Warning lines and dissuasion lines have the same form:**
   a- True
   b- False

10. **The kinetic energy is multiplied by how many times when the speed double?**
   a- 2 times
   b- 3 times
   c- 4 times

11. **What stroke does the admission stroke follow?**
   a- Explosion
   b- Exhaust
   c- Compression

12. **A security feature on the road is**
   a- A guard rail or traffic barrier
   b- A gutter
   c- A continuous line

13. **Why is it important to properly adjust your steering wheel? Name two examples.**
   a- Driving Comfort
   b- Accessibility to the controls
   c- The visibility of the dashboard
   d- The effectiveness of air bags

14. **No one can reverse on a limited access road (highway)**
   a- True
   b- False

15. **Can you drive on a private property to avoid respecting a road sign?**
   a- No, the law forbids it
   b- Yes if this speeds up traffic
   c- No, only if there is a traffic jam

16. **Driving at quiet times means that you :**
   a- Will have a more pleasant journey
   b- Will take longer to get to your destination
   c- Will be able to drive above the speed limit
   d- None

17. **Les rétroviseurs latéraux sont souvent convexes (légèrement courbés). Pourquoi ?**
   a- Pour donner un champ de vision plus large
   b- Pour donner un vrai reflet de ce qui est derrière
   c- Aucun des deux

18. **Perdre sa concentration est plus probable quand vous conduisez et utilisez:**
   a- Vos miroirs
   b- Votre radio
   c- Votre téléphone portable

19. **Signaler votre intention ne vous donne pas le droit de priorité**
   a- Vrai
   b- Faux

20. **Quand est-il permis de freiner d'urgence?**
   a- Pour éviter un accident qu'il n'aurait pas été possible d'éviter d'une autre manière
   b- Uniquement après avoir fait un signal de détresse au véhicule qui est derrière vous
   c- Quand la route est en mauvais état
   d- Aucune

17. **The side mirrors are often convex (slightly curved). Why is this?**
   a- To give a wider field of vision
   b- To give a true reflection of what's behind
   c- None of them

18. **Losing concentration is more likely when driving and using**
   a- Your mirrors
   b- Your radio
   c- Your mobile phone

19. **Signaling does not give you the right of way**
   a- True
   b- False

20. **When is it permitted to perform an emergency stop?**
   a- In order to prevent a road accident that cannot be prevented in any other way.
   b- Only after having made a distress signal to the vehicle which is behind you
   c- When the road is in the bad state
   d- None

21-

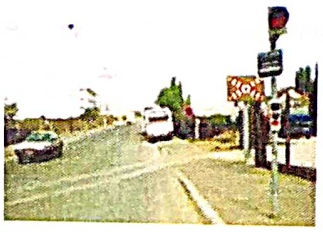

**Sur cette rue, je vais rencontrer :**
a. Un carrefour à sens giratoire
b. Un passage à niveau
c. Une voie sans issue

21- **On this street, I will encounter :**
a. A roundabout
b. A level-crossing
c. A dead end

22-

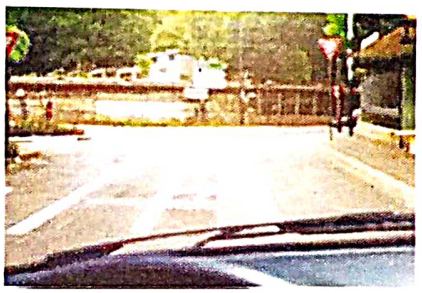

**Dans cette intersection, le panneau cédez le passage concerne les véhicules qui vont à :**
a. Gauche
b. Droite
c. Les deux

22- **In this intersection, the sign "Give Way" is meant for vehicles moving to:**
a. To the left
b. The right
c. Both

23-

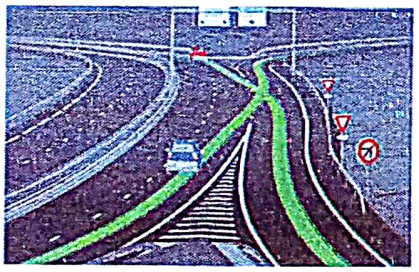

**Comment appelle t- on les voies peintes en verte:**
a. Une bifurcation
b. Une voie d'accès
c. Aucun

23- **How are called the green painted lanes?**
a. A fork
b. An access lane
c. None

24-

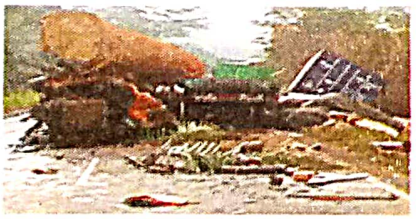

**En cas d'accident le balisage de la route permet de rendre la route plus libre**
a. Vrai
b. Faux

24- **In case of an accident the markings of the road helps to make the road more free.**
a. True
b. False

25-

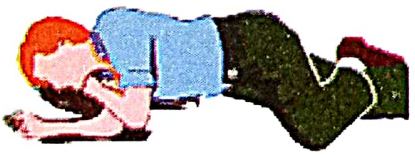

**En secourisme cette victime d'un accident est placé en :**
a. Position de repos
b. Position de choqué
c. Position latérale de sécurité

25- **In first aid, this accident victim is in a**
a. Resting position
b. Chock position
c. Lateral safety position

26-

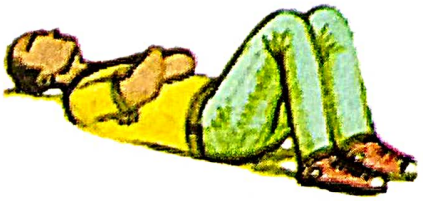

**En secourisme cette victime d'un accident est placé en :**
a. Position latérale de sécurité
b. Position de choque
c. Aucune des deux

26- **In first aid, this accident victim is in a**
a. Lateral safety position
b. Chock position
c. None of them

27-

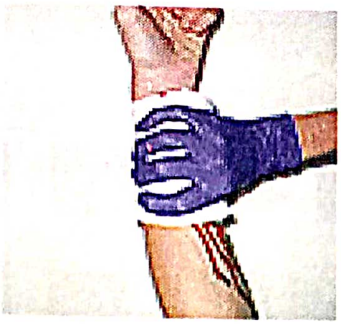

En secourisme ceci représente une compression manuelle directe
a. Vrai
b. Faux

27- In first aid this is a manual compression
a. True
b. False

28-

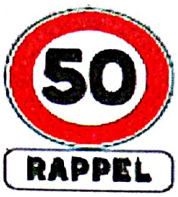

Ce panonceau d'indication diverse me rappelle que :
a. La vitesse est limitée à 50 km/h avant et après le panneau
b. La vitesse est limitée à 50 km/h avant le panneau uniquement
c. Aucune des deux

28- This diverse indication tab sign reminds me that:
a. The speed limit is 50 km/h before and after the sign
b. The speed limit is 50 km/h before the sign only
c. None of the above

29-

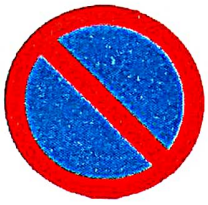

Quelle est la signification de ce panneau?
a. A partir de là, le stationnement est autorisé
b. Fin de zone de routes urbaines
c. aucune des deux

29- What is the meaning of the following traffic sign?
a. From here on parking is permitted
b. End of urban area
c. None of them

30- Selon ce panneau, une moto a-t-elle le droit de doubler un véhicule de passagers privé?
a. Non
b. Oui

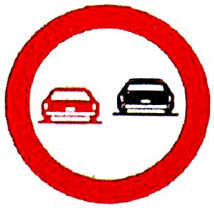

30- According to the following road sign, is a motorcycle permitted to overtake a private passenger car?
a. No
b. Yes

31- Quel panneau placé sur une route, informe d'un changement du nombre de voies sur la chaussée?
a. 622
b. Tous les quatre panneaux
c. 145
d. 109

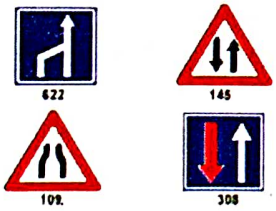


31- Which of the following traffic signs informs about a change in the number of lanes?
a. 622
b. All four
c. 145
d. 109

32- Quel panneau prévient que la chaussée où vous roulez rejoint une autre chaussée?
a. 620
b. 145
c. 307
d. 124

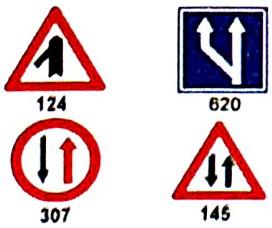


32- Which of the following traffic signs alerts that another road is about to merge with the roadway in which you are driving?
a. 620
b. 145
c. 307
d. 124

## INTERPRETATION DE L'IMAGE :

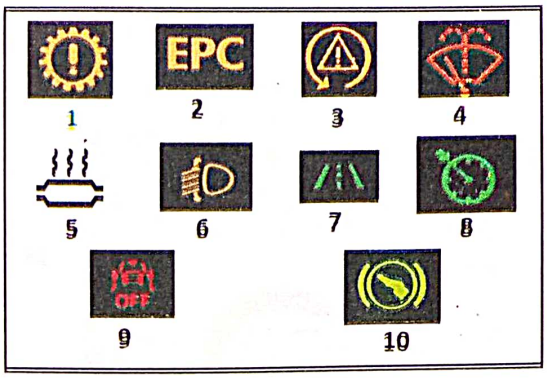

**Connaissance du tableau de bord**
**(pour questions 33 à 36)**

## INTERPRETATION OF IMAGE :
**Knowing the dashboard**
**(for questions 33 to 36)**

**33 - 36 Ecrivez les numéros correspondants**

A. Indicateur du système de verouillage automatique _____
B. Témoin indicateur de dysfonctionnement du contrôle de la traction _____
C. Témoin indicateur du correcteur de site des projecteurs _____
D. Indicateur de liquide de lave-glace _____

**33 - 36 Write the corresponding numbers**

A. Automatic shift-lock indicator _____
B. Traction control malfunction indicator _____
C. Headlight range-control warning light _____
D. Washer fluid indicator _____

## INTERPRETATION DE L'IMAGE :

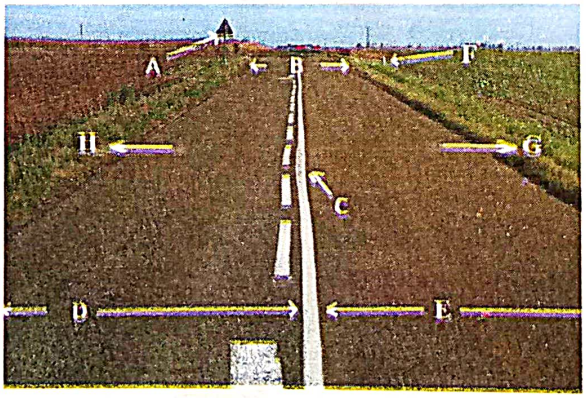

**(pour questions 37 à 40)**

## INTERPRETATION OF IMAGE :
**(for questions 37 to 40)**

**37 - 40 Ecrivez les lettres correspondantes**

1. Chaussée _____
2. Voie _____
3. Signalisation vertical _____
4. Signalisation horizontal _____

**37 - 40 Match each letter to the corresponding number on the board**

1. Carriageway _____
2. Lane _____
3. Vertical road sign _____
4. Horizontal road marking _____