Aluno: ----------

MULTIPLICAR É A OPERAÇÃO EM QUE JUNTAMOS OU ADICIONAMOS A MESMA QUANTIDADE VÁRIAS VEZES.

A REPRESENTAÇÃO GRÁFICA DA MULTIPLICAÇÃO É O SINAL: **.** OU **X**

3 + 3 + 3 + 3 = 12 OU SEJA 3 X 4 = 12

DENOMINAÇÃO DOS TERMOS DA MULTIPLICAÇÃO:

2 - MULTIPLICANDO

X 3 - MULTIPLICADOR

6 - PRODUTO

EXERCÍCIOS

1) ARME E EFETUE AS MULTIPLICAÇÕES ABAIXO:

A) 6 X 2 =

B) 5 X 3 =

D) 4 X 6 =

E) 7 X 2 =

Pulando até a Lagoa

Leve o sapinho até a lagoa.

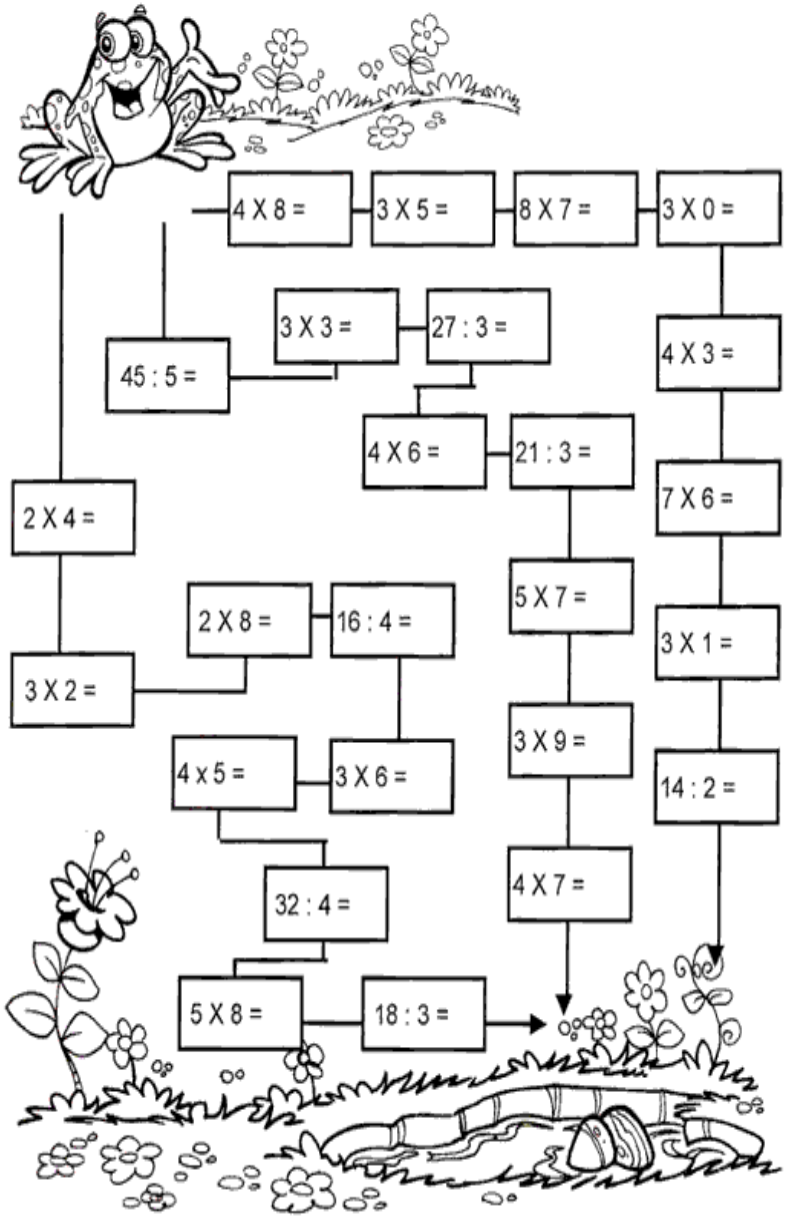

♦ Calcule os fatos e pinte o caminho em que todos os resultados sejam pares:

ATIVIDADES DE MATEMÁTICA

1) COMPLETE PARA CALCULAR O TOTAL

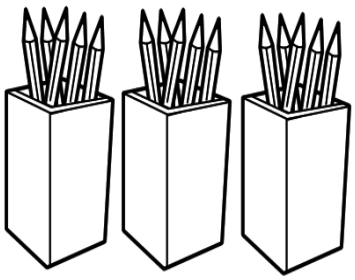

A. QUANTOS LÁPIS TEM NO TOTAL?

ADIÇÃO: ☐ + ☐ + ☐ = ☐

MULTIPLICAÇÃO: ☐ X ☐ = ☐

TOTAL DE LÁPIS: ☐

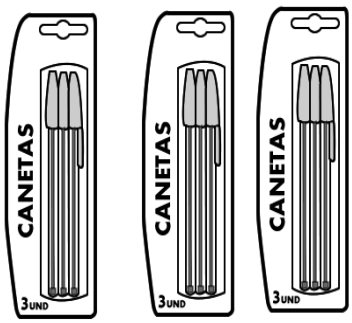

B. QUANTAS CANETAS TEM NO TOTAL?

ADIÇÃO: ☐ + ☐ + ☐ = ☐

MULTIPLICAÇÃO: ☐ X ☐ = ☐

TOTAL DE LÁPIS: ☐

2)

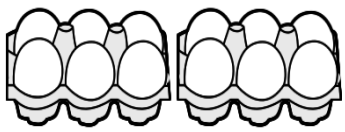

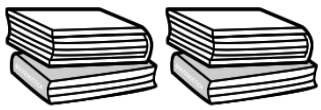

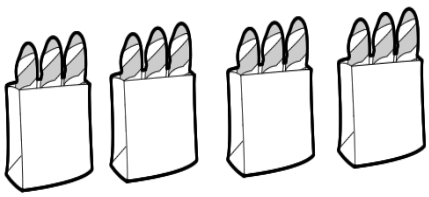

LIGUE CADA MULTIPLICAÇÃO COM A FIGURA CORRESPONDENTE

4 X 3 •

2 X 2 •

6 X 2 •