Universidade Católica de Santos
Ciências da Computação

Professores: Walter Oliveira e Vitor Kuribara
walter.oliveira@unisantos.com
Disciplina: Circuitos Digitais

Prática 4: Somadores e Subtratores

Nesta prática tem como o objetivo de estudar os circuitos somadores e subtratores, assim como o instanciamento e conexão de diversos módulos.

1 Circuito Somador

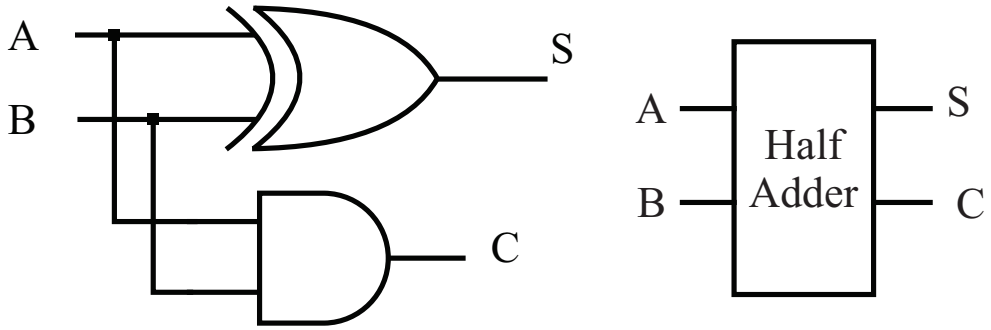

Figura 1: Meio Somador

A figura 1 ilustra o circuito Meio Somador. No meio somador não consideramos o caso em que temos o carry na entrada.

As expressões lógicas para a saída do Meio Somador são:

$$S = A \oplus B$$

$$C = AB$$

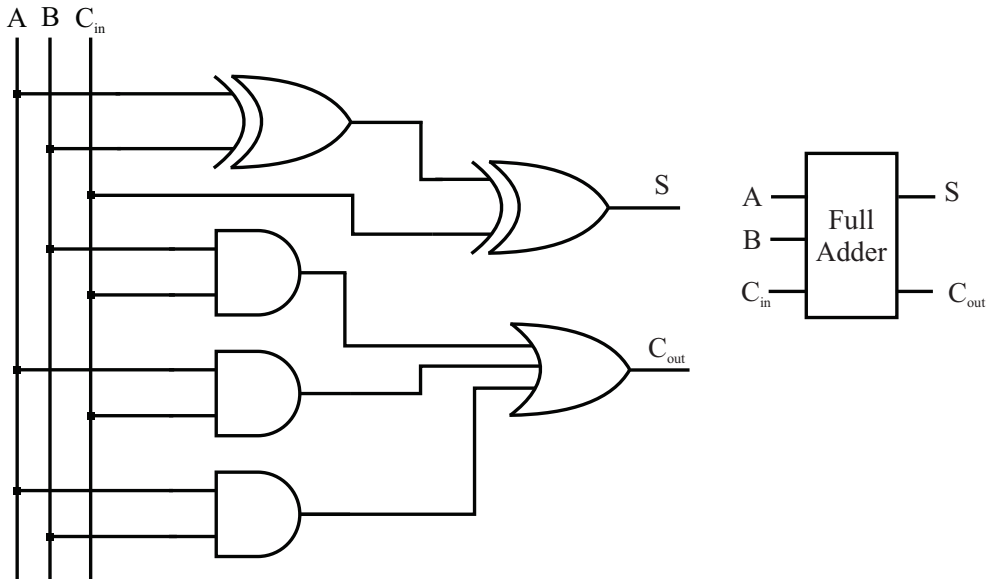

Figura 2: Somador Completo

Considerando o carry de entrada, têm-se o circuito somador completo, cujo esquemático é ilustrado na figura 2.

As expressões lógicas para a saída do Somador Completo são:

$$S = A \oplus B \oplus C_{in}$$

$$C_{out} = BC_{in} + AC_{in} + AB$$

(2)

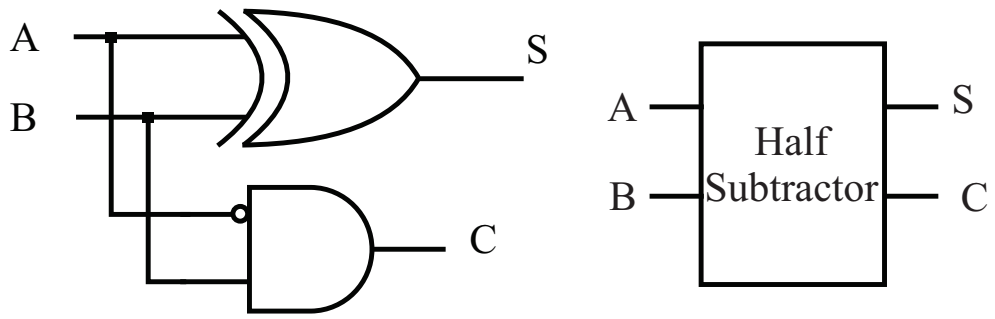

Figura 3: Meio Subtrator

Circuito Subtrator A figura 3 ilustra o circuito Meio Subtrator. No meio somador não consideramos o caso em que temos o carry na entrada.

As expressões lógicas para a saída do Meio Subtrator são:

$$S = A \oplus B$$

$$C = \bar{A}B$$

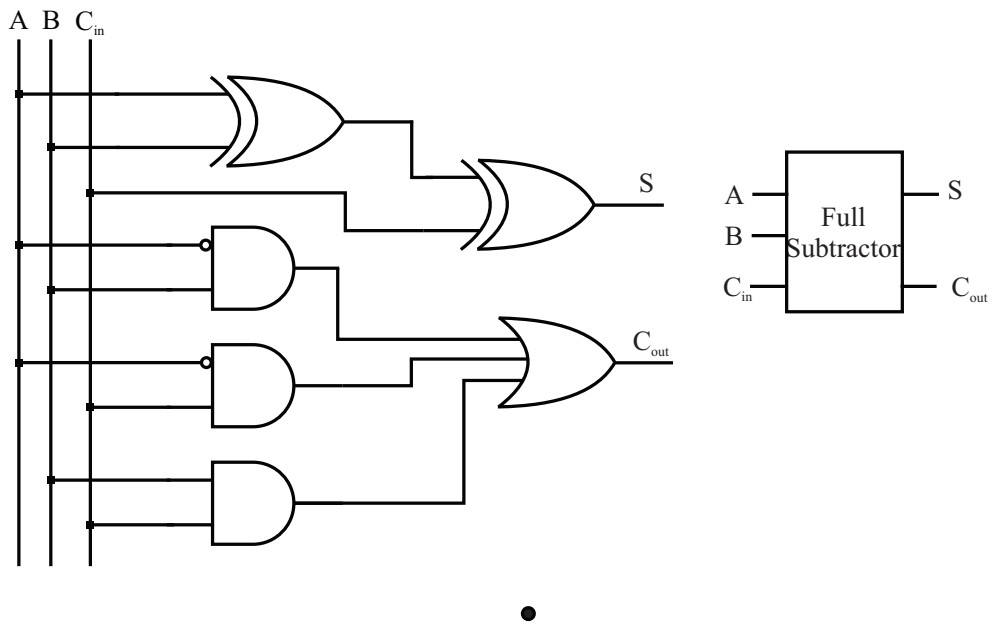

Figura 4: Subtrator Completo

Considerando o carry de entrada, têm-se o circuito somador completo, cujo esquemático é ilustrado na figura 4.

As expressões lógicas para a saída do Subtrator Completo são:

$$S = A \oplus B \oplus C_{in}$$

$$C_{out} = \bar{A}B + \bar{A}C_{in} + BC_{in}$$

3 Somadores e Subtratores de n bits:

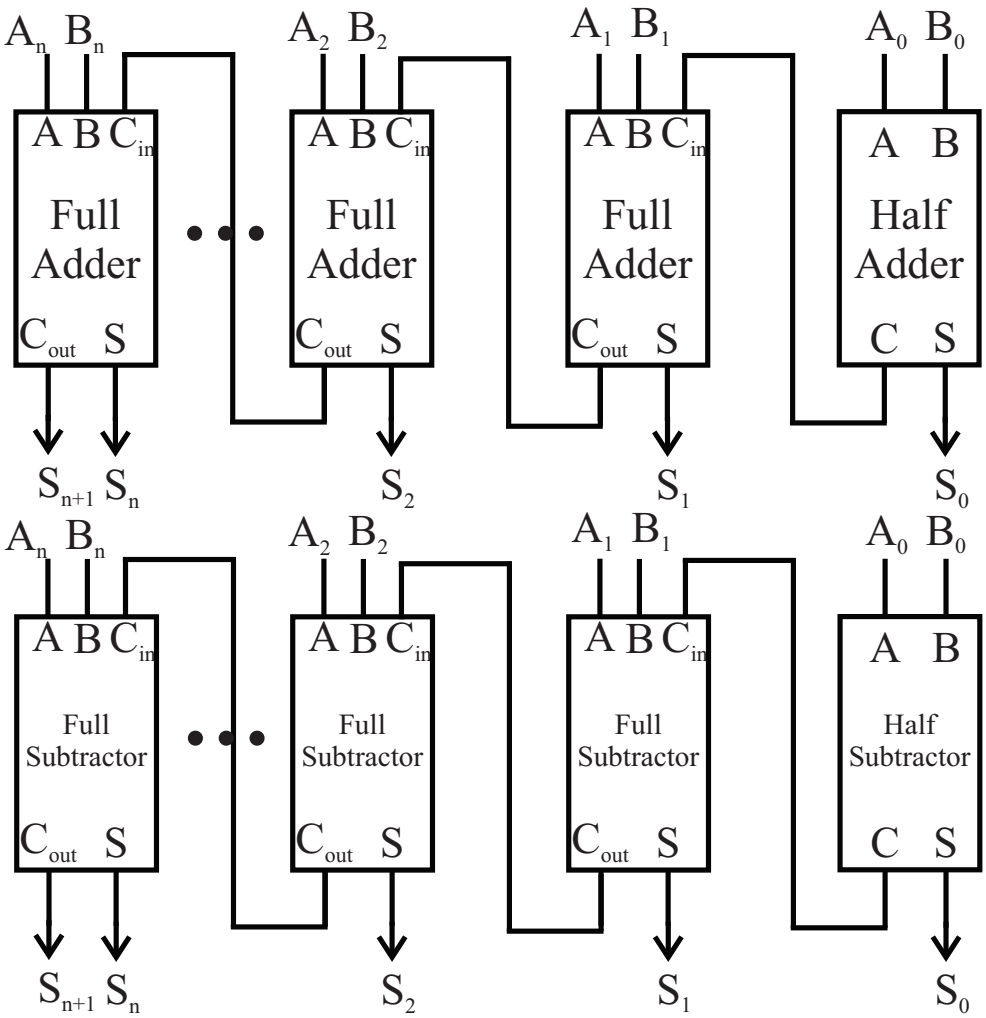

Figura 5: Somador e Subtrator de n bits

Utilizando os blocos descritos acima, é posível realizar a soma/subtração de n bits, como ilustrado na figura 5.

4 Tarefas:

1.) Desenvolva os módulos em Verilog dos circuitos Meio Somador, Somador Completo, Meio Subtrator, Subtrator Completo.

2.) Teste cada um desses módulos individualmente.

3.) Crie um módulo que instancie diversos desses módulos para realizar uma Soma/Subtração com 8 bits.

4.) Submeta os arquivos Verilog desenvolvidos, assim como as formas de ondas obtidas em todos os testes.