Hafta2 Cevapları

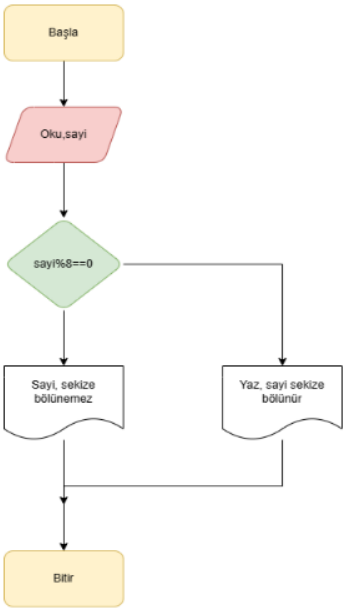

Tasarlayıcı 1: Aşağıda klavyeden girilen sayının çift olduğunu belirleyen programın akış şeması verilmiştir. Bu algoritma girilen sayının 8 ile bölünüp bölünmediğini gösterseydi, şema nasıl değişirdi?

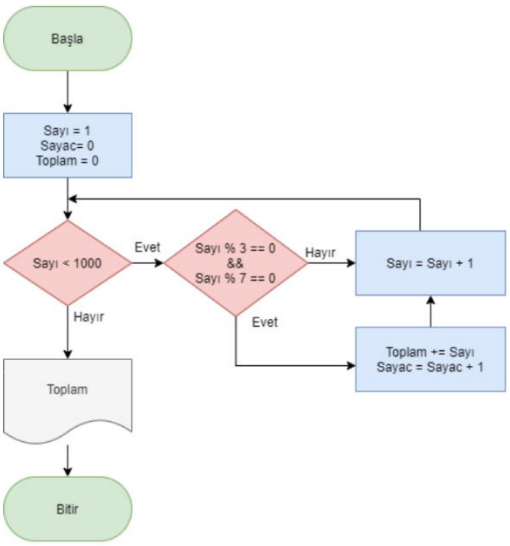

Tasarlayıcı 2: Aşağıdaki algoritma üç ve yedi ile tam bölünen 1000'den küçük sayıların toplamını yazdırıyor olsaydı, şema nasıl değişirdi?

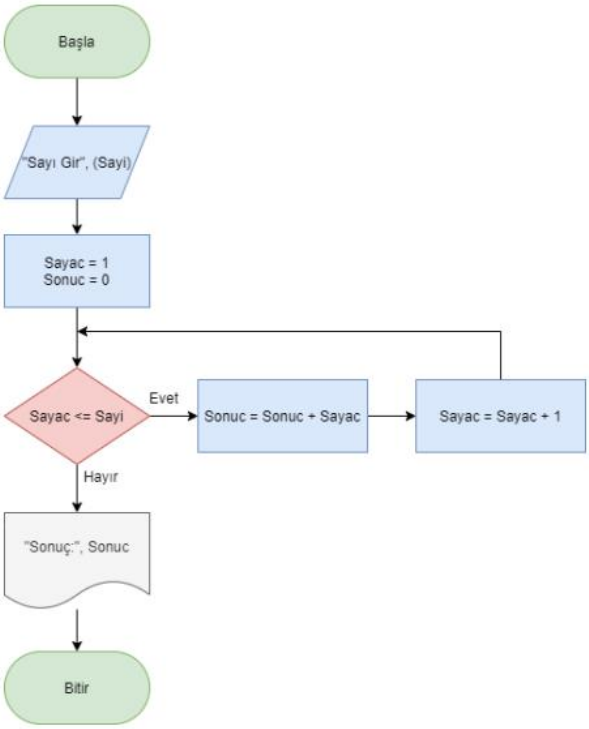

Analizci: Akış şeması verilen algoritmanın temel problemini tahmin edin. Sayı=5 için çıktı nedir?

Yanıt: 1'den Klavyeden girilen sayıya kadar olan tüm sayıları toplar. Sayı 5 için , Sonuc = 1 + 2 + 3 + 4 + 5 = 15 olur.

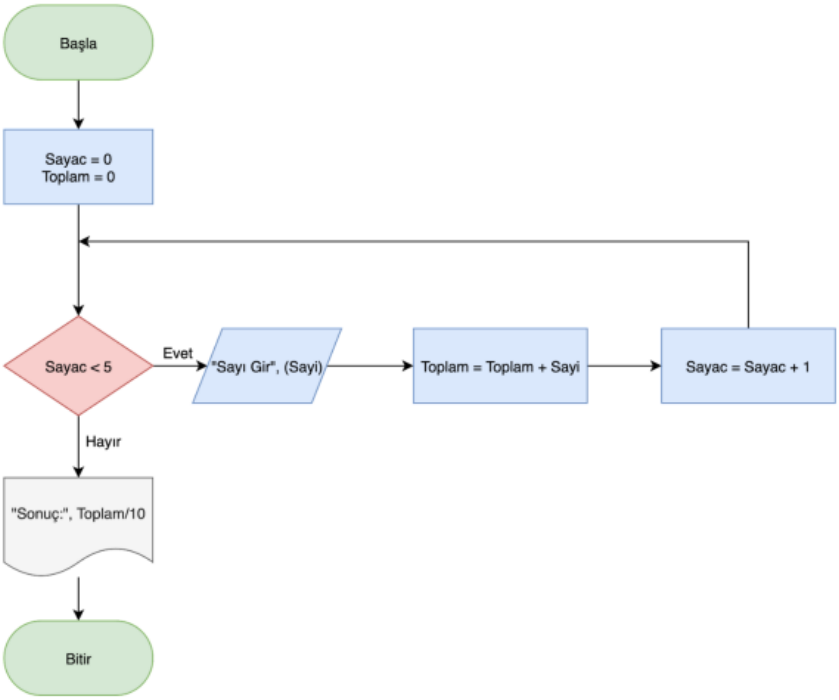

Denetleyici: Akış şeması verilen algoritmanın ekran çıktısını (4,6,8,4,2) için tahmin edin

Yanıt: 4+6+8+4+2 = 24
Çıktı = 24/10 = 2.4 olur.