ДЗ № 1: Регулярные языки и конечные автоматы.

Никогосян Шираз. Группа А-13б-19.

1 Задание № 1. Построить конечный автомат, распознающий язык.

Ответом на данное задание является конечный автомат, распознающий описанный язык. Автомат должен быть детерминированным.

1.

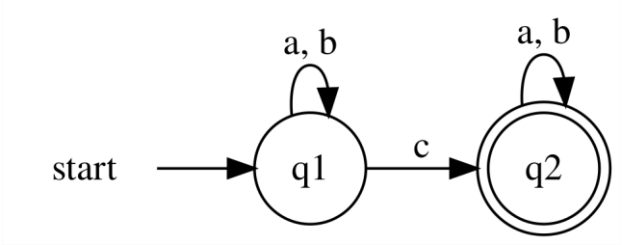

Рис. 1: Задание № 1.1.

$$L = \{\omega \in \{a, b, c\}^* \mid |\omega|_c = 1\}$$

2.

$$L = \{\omega \in \{a, b\}^* \mid |\omega|_a \leq 2, |\omega|_b \geq 2\}$$

Данный язык состоит из слов, в которых могут встретиться 1 или 2 буквы «a» и бесконечное количество букв «b», начиная с 2-х. Рассмотрим каждое из условий по отдельности.

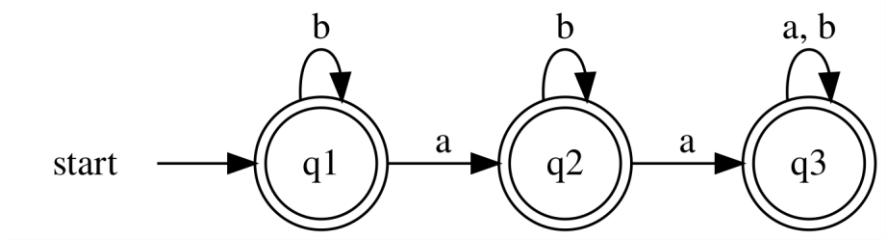

Рис. 2: Задание № 1.2. Автомат A.

Пусть автомат A распознает следующий язык: $L_1 = \{\omega \in \{a, b\}^* \mid |\omega|_a \leq 2\}$

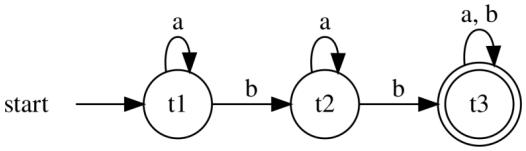

Рис. 3: Задание № 1.2. Автомат B.

Пусть автомат B распознает следующий язык: $L_2 = \{\omega \in \{a, b\}^* \mid |\omega|_b \geq 2\}$

Автомат A: $\Sigma_1 = \{a, b\}$, $Q_1 = \{q1, q2, q3\}$, q1 - н.ч., $T_1 = \{q1, q2, q3\}$, δ_1 - ф.п.

Автомат B: $\Sigma_2 = \{a, b\}$, $Q_2 = \{t1, t2, t3\}$, t1 - н.ч., $T_2 = \{t3\}$, δ_2 - ф.п.

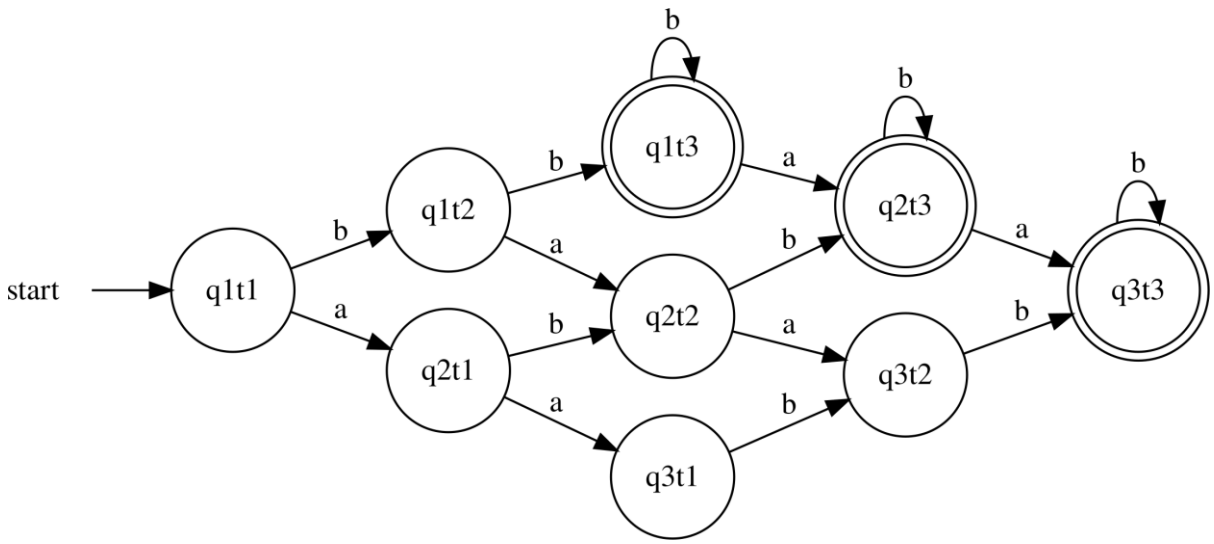

Рис. 4: Задание № 1.2. Итоговый автомат.

Рассмотрим прямое произведение 2-х автоматов.

$\Sigma = \{a, b\}$

$Q = \{q1t1, q1t2, q1t3, q2t1, q2t2, q2t3, q3t1, q3t2, q3t3\}$

Начальное состояние = q1t1

$T = \{q1t3, q2t3, q3t3\}$

	a	b
q1t1	q2t1	q1t2
q1t2	q2t2	q1t3
q1t3	q2t3	q1t3
q2t1	q3t1	q2t2
q2t2	q3t2	q2t3
q2t3	q3t3	q2t3
q3t1	-	q3t2
q3t2	-	q3t3
q3t3	-	q3t3

3.

$$L = \{\omega \in \{a, b\}^* \mid |\omega|_a = |\omega|_b\}$$

Этот язык нельзя описать с помощью ДКА, т.к. для распознования данного языка требуется запоминать количество символов. Язык L является не регулярным языком.

4.

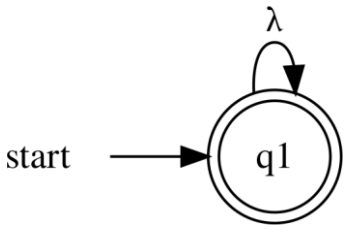

Рис. 5: Задание № 1.4.

$$L = \{\omega \in \{a, b\}^* \mid \omega\omega = \omega\omega\omega\}$$

Данных язык состоит только из пустых слов.

2 Задание № 2. Построить конечный автомат, используя прямое произведение.

Ответом на данное задание является конечный автомат, распознающий описанный язык. Требуется, чтобы он был построен при помощи прямого произведения ДКА и его свойств.

1.

$$L_1 = \{\omega \in \{a, b\}^* \mid |\omega|_a \geq 2 \wedge |\omega|_b \geq 2\}$$

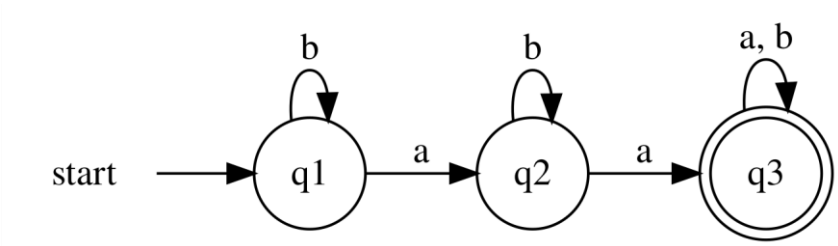

Рис. 6: Задание № 2.1. Автомат A.

Пусть автомат A распознает следующий язык: $L_{11} = \{\omega \in \{a, b\}^* \mid |\omega|_a \geq 2\}$

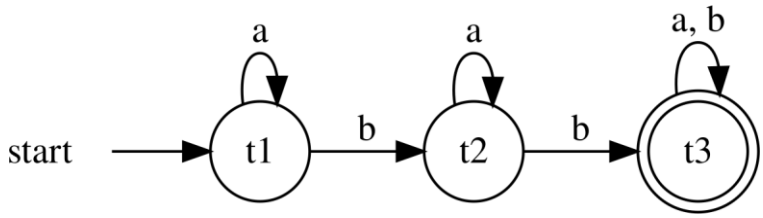

Рис. 7: Задание № 2.1. Автомат B.

Пусть автомат B распознает следующий язык: $L_{12} = \{\omega \in \{a, b\}^* \mid |\omega|_b \geq 2\}$

Автомат A: $\Sigma_1 = \{a, b\}$, $Q_1 = \{q1, q2, q3\}$, q1 - н.ч., $T_1 = \{q3\}$, δ_1 - ф.п.

Автомат B: $\Sigma_2 = \{a, b\}$, $Q_2 = \{t1, t2, t3\}$, t1 - н.ч., $T_2 = \{t3\}$, δ_2 - ф.п.

Рассмотрим прямое произведение 2-х автоматов.

$\Sigma = \{a, b\}$

$Q = \{q1t1, q1t2, q1t3, q2t1, q2t2, q2t3, q3t1, q3t2, q3t3\}$

Начальное состояние = q1t1

$T = \{q3t3\}$

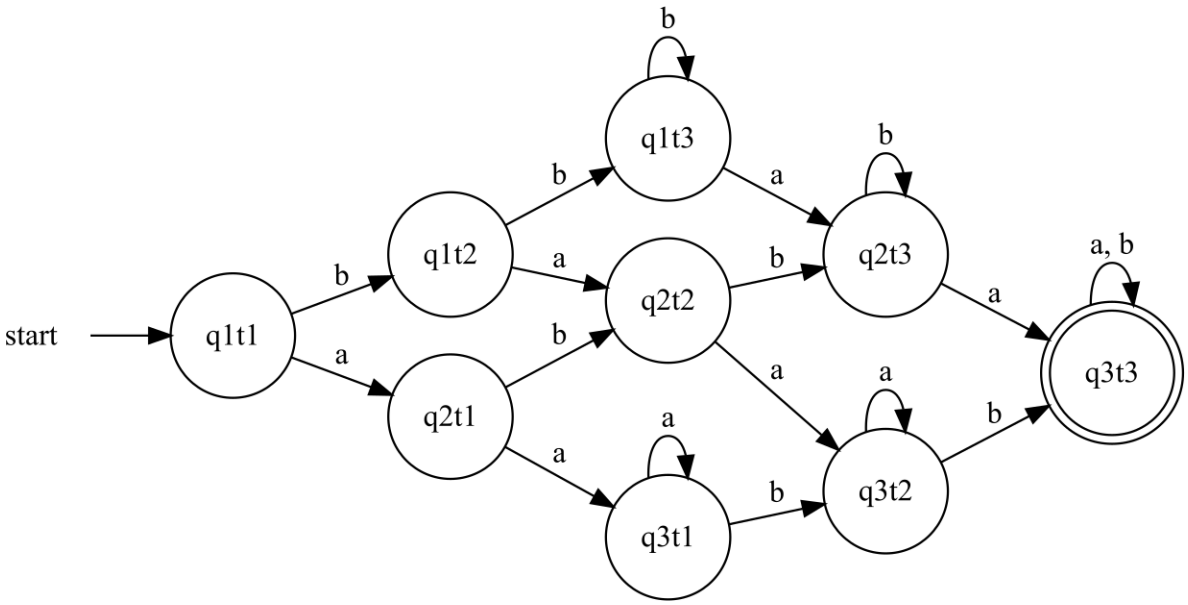

Рис. 8: Задание № 2.1. Итоговый автомат.

	a	b
q1t1	q2t1	q1t2
q1t2	q2t2	q1t3
q1t3	q2t3	q1t3
q2t1	q3t1	q2t2
q2t2	q3t2	q2t3
q2t3	q3t3	q2t3
q3t1	q3t1	q3t2
q3t2	q3t2	q3t3
q3t3	q3t3	q3t3

2.

$$L_2 = \{\omega \in \{a, b\}^* \mid |\omega| \geq 3 \wedge |\omega| \text{ нечётное}\}$$

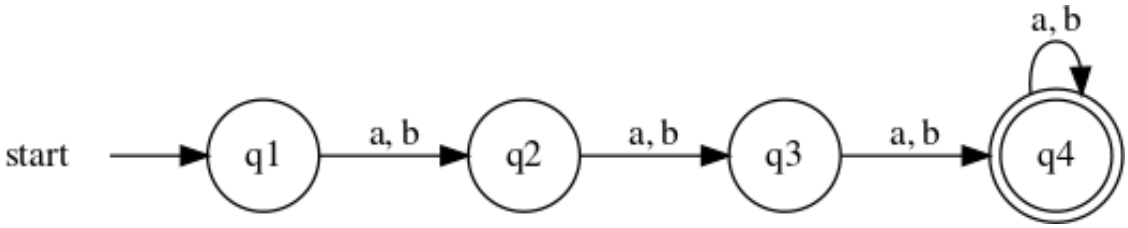

Рис. 9: Задание № 2.2. Автомат A.

Пусть автомат A распознает следующий язык: $L_{21} = \{\omega \in \{a, b\}^* \mid |\omega| \geq 3\}$

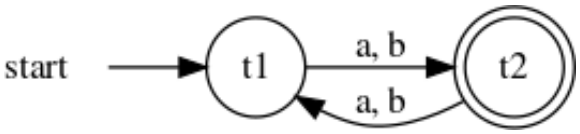

Рис. 10: Задание № 2.2. Автомат B.

Пусть автомат B распознает следующий язык: $L_{22} = \{\omega \in \{a, b\}^* \mid |\omega| \text{ нечётное}\}$

Автомат A: $\Sigma_1 = \{a, b\}$, $Q_1 = \{q1, q2, q3, q4\}$, q1 - н.ч., $T_1 = \{q4\}$, δ_1 - ф.п.

Автомат B: $\Sigma_2 = \{a, b\}$, $Q_2 = \{t1, t2\}$, t1 - н.ч., $T_2 = \{t2\}$, δ_2 - ф.п.

Рассмотрим прямое произведение 2-х автоматов.

$\Sigma = \{a, b\}$

$Q = \{q1t1, q1t2, q2t1, q2t2, q3t1, q3t2, q4t1, q4t2\}$

Начальное состояние = q1t1

$T = \{q4t2\}$

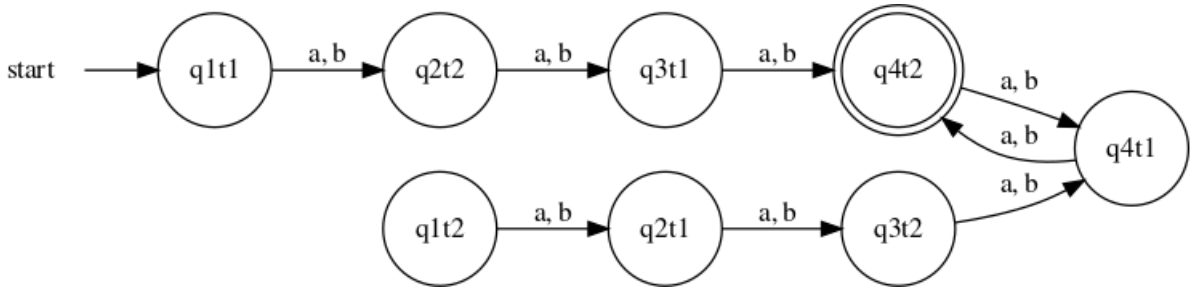

Рис. 11: Задание № 2.2. Итоговый автомат.

	a	b
q1t1	q2t2	q2t2
q1t2	q2t1	q2t1
q2t1	q3t2	q3t2
q2t2	q3t1	q3t1
q3t1	q4t2	q4t2
q3t2	q4t1	q4t1
q4t1	q4t2	q4t2
q4t2	q4t1	q4t1

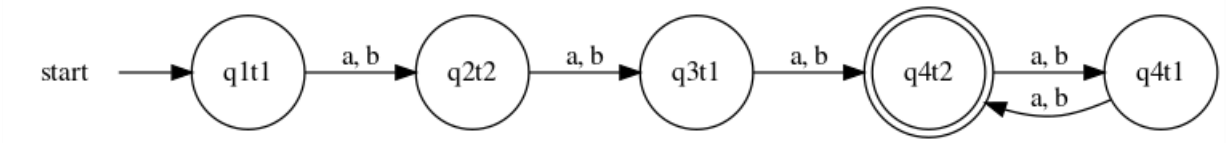

Рис. 12: Задание № 2.2. Итоговый автомат (Упрощенный вариант).

Начальное состояние в узле «q1t1», поэтому невозможно попасть в узел «q1t2», соответственно невозможно попасть в узлы «q2t1» и «q3t2». Можем упростить данный ДКА.

3.

$$L_3 = \{\omega \in \{a, b\}^* \mid |\omega|_a \text{ чётно} \wedge |\omega|_b \text{ кратно трём}\}$$

Рассмотрим каждое из условий по отдельности.

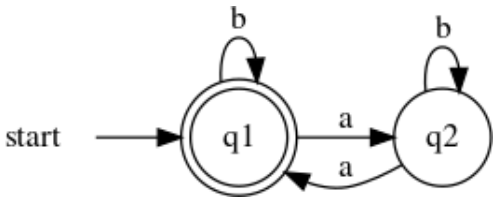

Рис. 13: Задание № 2.3. Автомат A.

Пусть автомат A распознает следующий язык: $L_{31} = \{\omega \in \{a, b\}^* \mid |\omega|_a \text{ чётно}\}$

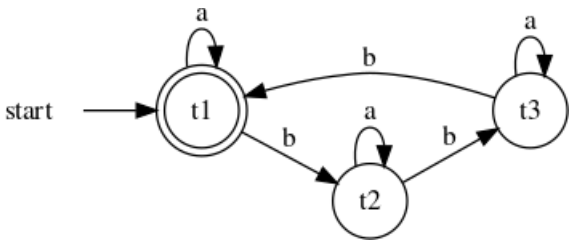

Рис. 14: Задание № 2.3. Автомат B.

Пусть автомат B распознает следующий язык: $L_{32} = \{\omega \in \{a, b\}^* \mid |\omega|_b \text{ кратно трём}\}$

Автомат A: $\Sigma_1 = \{a, b\}$, $Q_1 = \{q1, q2\}$, q1 - н.ч., $T_1 = \{q1\}$, δ_1 - ф.п.

Автомат B: $\Sigma_2 = \{a, b\}$, $Q_2 = \{t1, t2, t3\}$, t1 - н.ч., $T_2 = \{t1\}$, δ_2 - ф.п.

Рассмотрим прямое произведение 2-х автоматов.

$\Sigma = \{a, b\}$

$Q = \{q1t1, q1t2, q1t3, q2t1, q2t2, q2t3\}$

Начальное состояние = q1t1

$T = \{q1t1\}$

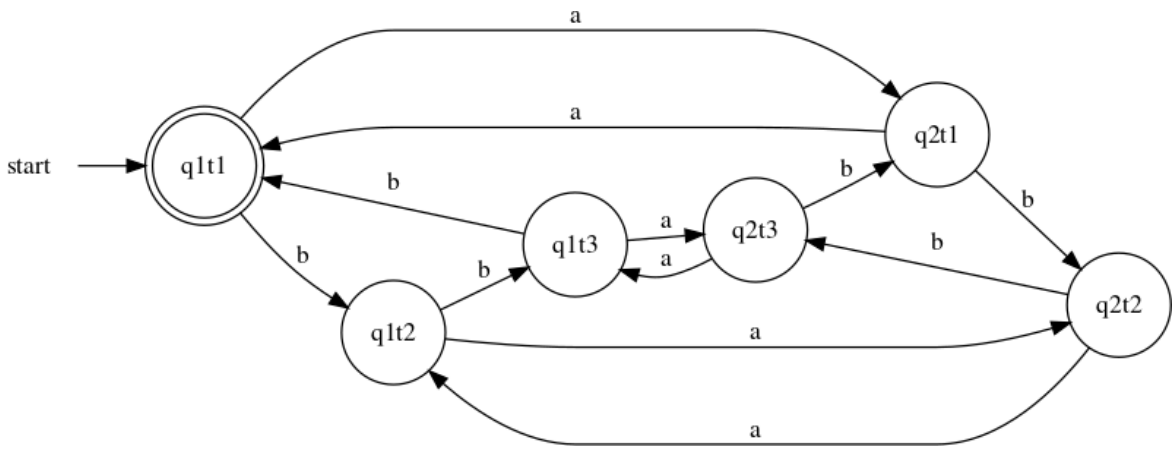

Рис. 15: Задание № 2.3. Итоговый автомат.

	a	b
q1t1	q2t1	q1t2
q1t2	q2t2	q1t3
q1t3	q2t3	q1t1
q2t1	q1t1	q2t2
q2t2	q1t2	q2t3
q2t3	q1t3	q2t1

4.

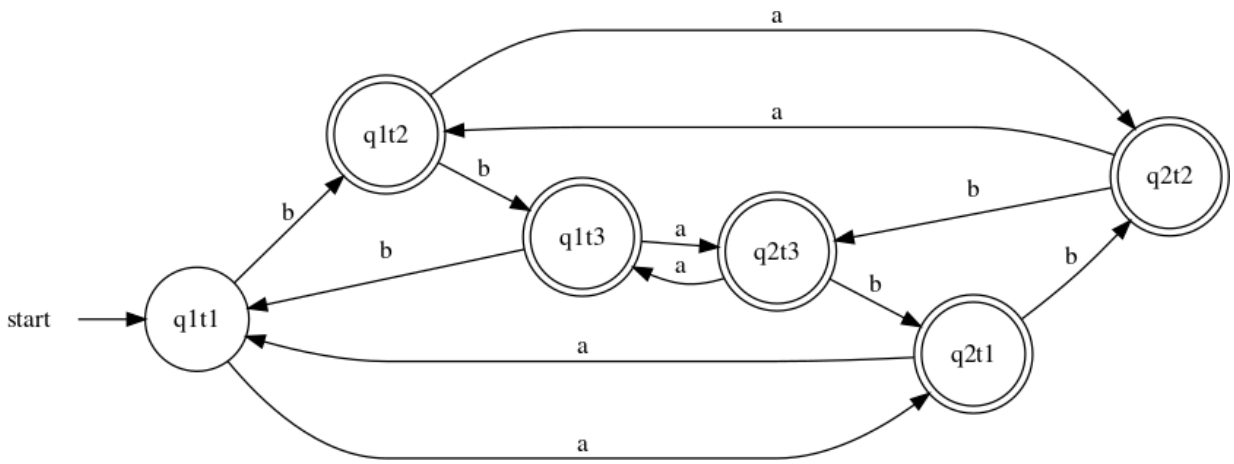

Рис. 16: Задание № 2.4. Итоговый автомат.

$$L_4 = \overline{L_3}$$

$\Sigma = \{a, b\}$

$Q = \{q1t1, q1t2, q1t3, q2t1, q2t2, q2t3\}$

Начальное состояние = q1t1

$T = \{q1t2, q1t3, q2t1, q2t2, q2t3\}$

	a	b
q1t1	q2t1	q1t2
q1t2	q2t2	q1t3
q1t3	q2t3	q1t1
q2t1	q1t1	q2t2
q2t2	q1t2	q2t3
q2t3	q1t3	q2t1

5.

$$L_5 = L_2 \setminus L_3$$

$$L_5 = L_2 \setminus L_3 = L_2 \cap \overline{L_3} = L_2 \cap L_4$$

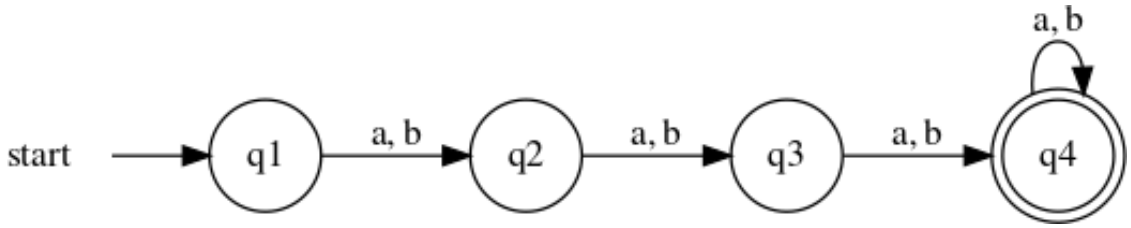

Рис. 17: Задание № 2.5. Автомат A.

Пусть автомат A распознает язык L_2.

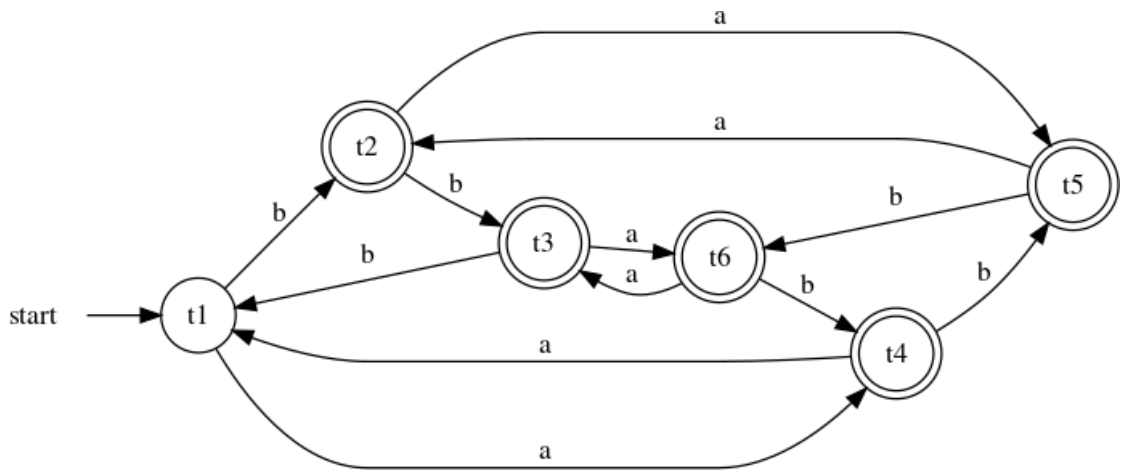

Рис. 18: Задание № 2.5. Автомат B.

Пусть автомат B распознает язык L_4.

Автомат A: $\Sigma_1 = \{a, b\}$, $Q_1 = \{q1, q2, q3, q4\}$, q1 - н.ч., $T_1 = \{q4\}$, δ_1 - ф.п.

Автомат B: $\Sigma_2 = \{a, b\}$, $Q_2 = \{t1, t2, t3.t4.t5.t6\}$, t1 - н.ч., $T_2 = \{t2, t3, t4, t5, t6\}$, δ_2 - ф.п.

Рассмотрим прямое произведение 2-х автоматов.

Σ = {*a, b*}

Q = {*q*1*t*1, *q*1*t*2, *q*1*t*3, *q*1*t*4, *q*1*t*5, *q*1*t*6, *q*2*t*1, *q*2*t*2, *q*2*t*3, *q*2*t*4, *q*2*t*5, *q*2*t*6, *q*3*t*1, *q*3*t*2, *q*3*t*3, *q*3*t*4, *q*3*t*5, *q*3*t*6, *q*4*t*1, *q*4*t*2, *q*4*t*3, *q*4*t*4, *q*4*t*5, *q*4*t*6}

Начальное состояние = q1t1

T = {*q*4*t*2, *q*4*t*3, *q*4*t*4, *q*4*t*5, *q*4*t*6}

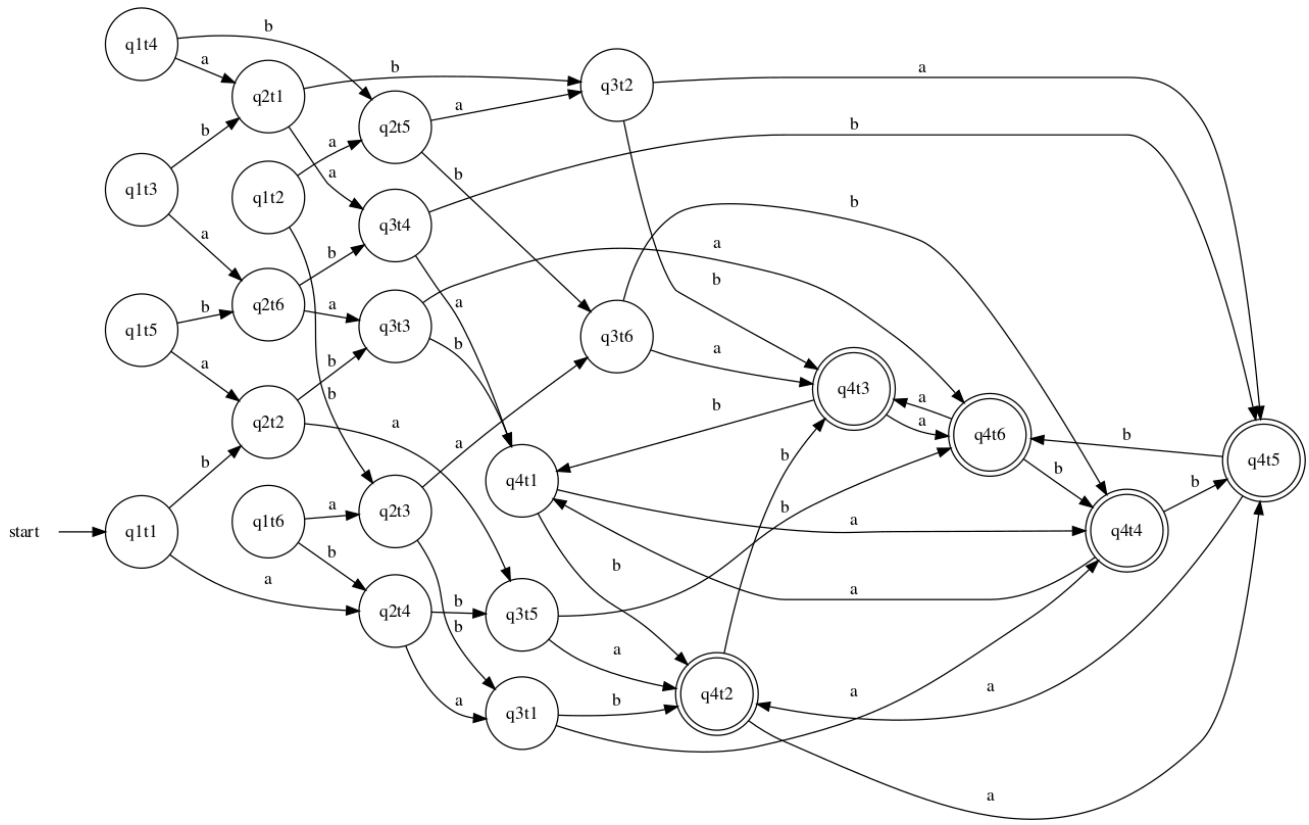

Рис. 19: Задание № 2.5. Итоговый автомат.

	a	b
q1t1	q2t4	q2t2
q1t2	q2t5	q2t3
q1t3	q2t6	q2t1
q1t4	q2t1	q2t5
q1t5	q2t2	q2t6
q1t6	q2t3	q2t4
q2t1	q3t4	q3t2
q2t2	q3t5	q3t3
q2t3	q3t6	q3t1
q2t4	q3t1	q3t5
q2t5	q3t2	q3t6
q2t6	q3t3	q3t4
q3t1	q4t4	q4t2
q3t2	q4t5	q4t3
q3t3	q4t6	q4t1
q3t4	q4t1	q4t5
q3t5	q4t2	q4t6
q3t6	q4t3	q4t4
q4t1	q4t4	q4t2
q4t2	q4t5	q4t3
q4t3	q4t6	q4t1
q4t4	q4t1	q4t5
q4t5	q4t2	q4t6
q4t6	q4t3	q4t4

3 Задание № 3. Построить минимальный ДКА по регулярному выражению.

Ответом на данное задание является минимальный ДКА, который допускает тот же язык, что описывается регулярным выражением.

1. $(ab + aba)^*a$

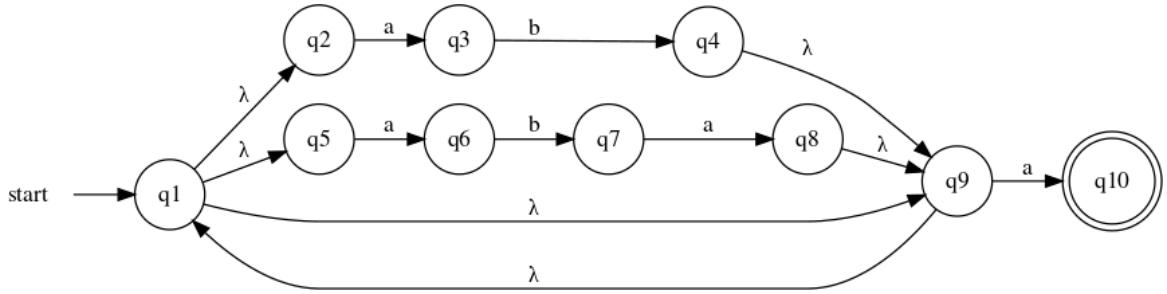

Рис. 20: Задание № 3.1. НКА.

   Построим НКА:

Построим ДКА:

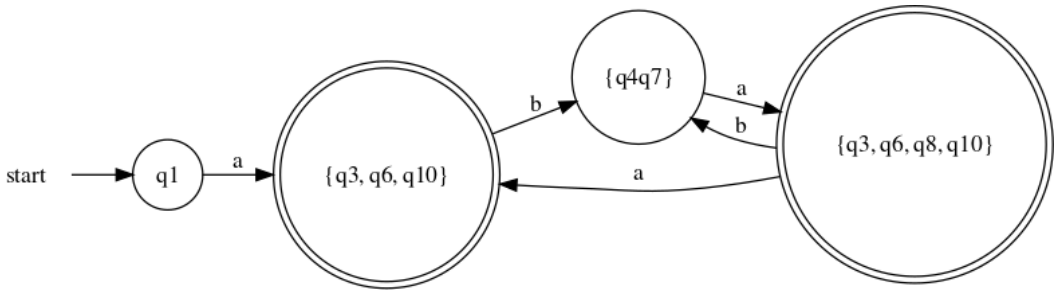

Рис. 21: Задание № 3.1. ДКА.

	a	b
{q1}	{q3, q6, q10}	∅
{q3, q6, q10}	∅	{q4, q7}
{q4, q7}	{q3, q6, q8, q10}	∅
{q3, q6, q8, q10}	{q3, q6, q10}	{q4, q7}

Полученный ДКА является минимальным.

2.

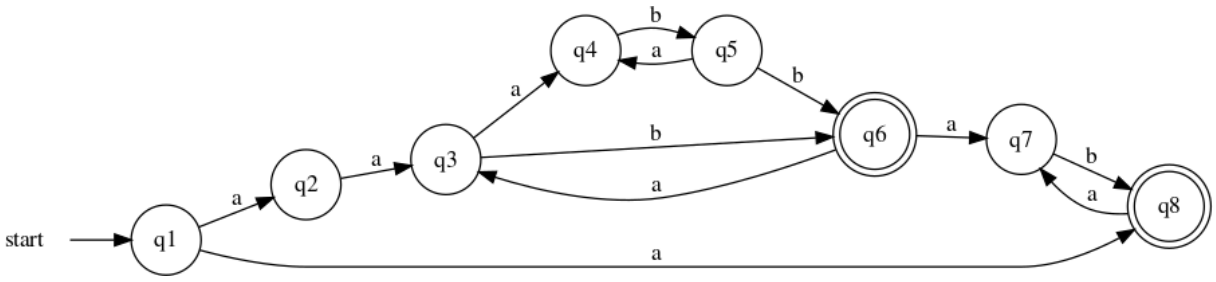

Рис. 22: Задание № 3.2. НКА.

$a(a(ab)^*b)^*(ab)^*$

Построим НКА:

	a	b
{q1}	{q2, q8}	∅
{q2, q8}	{q3, q7}	∅
{q3, q7}	{q4}	{q6, q8}
{q4}	∅	{q5}
{q6, q8}	{q3, q7}	∅
{q5}	{q4}	{q6}
{q6}	{q3, q7}	∅

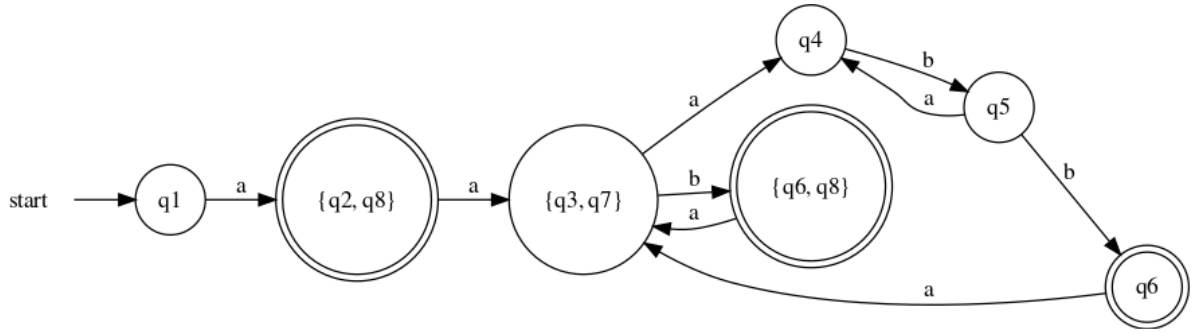

Рис. 23: Задание № 3.2. ДКА.

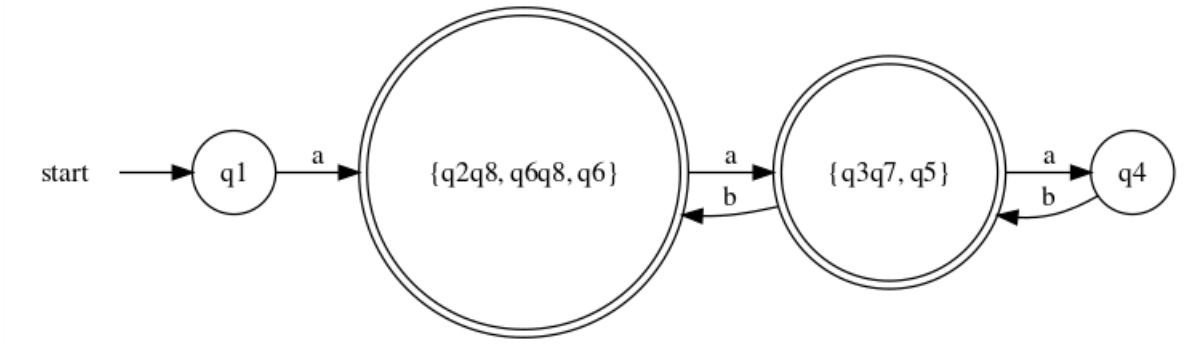

Рис. 24: Задание № 3.2. Минимальный ДКА.

Построим минимальный ДКА:

0 эквивалентность: (q1, q3q7, q4, q5), (q2q8, q6q8, q6)

1 эквивалентность: (q1), (q3q7, q5), (q4), (q2q8, q6q8, q6)

3.

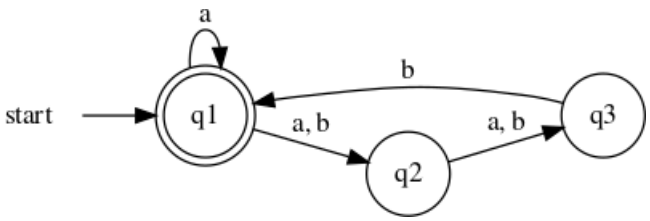

Рис. 25: Задание № 3.3. НКА.

$(a + (a + b)(a + b)b)^*$

Построим НКА:

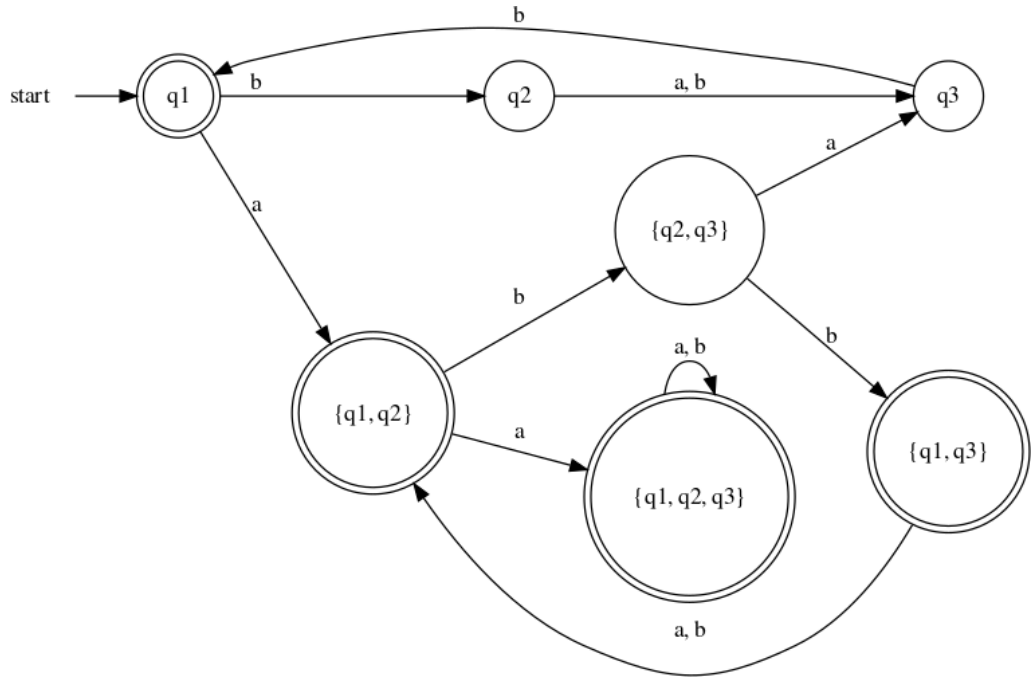

Рис. 26: Задание № 3.3. ДКА.

	a	b
{q1}	{q1, q2}	{q2}
{q1, q2}	{q1, q2, q3}	{q2, q3}
{q2}	{q3}	{q3}
{q1, q2, q3}	{q1, q2, q3}	{q1, q2, q3}
{q2, q3}	{q3}	{q1, q3}
{q3}	∅	{q1}
{q1, q3}	{q1, q2}	{q1, q2}

Полученный ДКА является минимальным.

4.

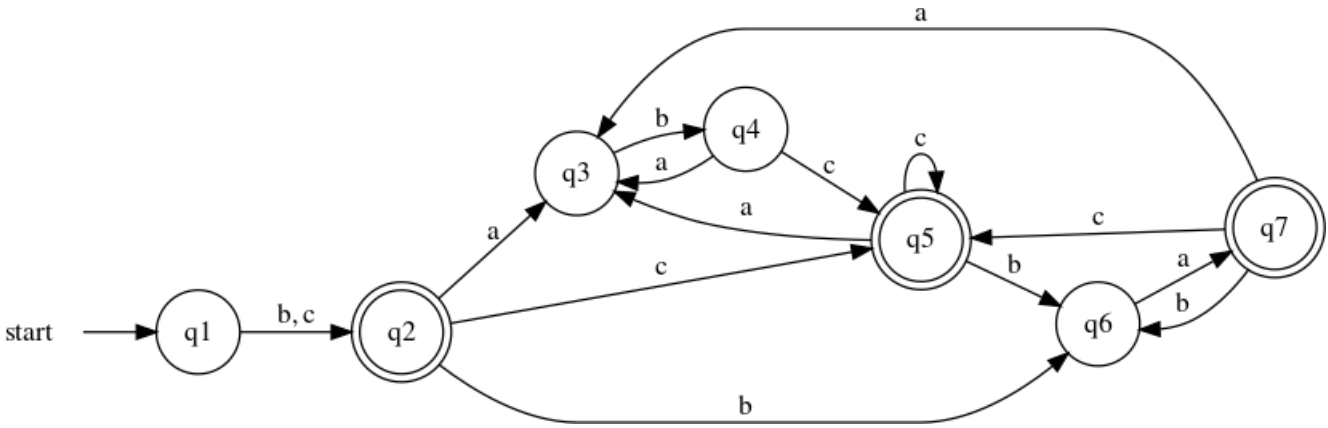

Рис. 27: Задание № 3.4. ДКА.

$(b + c)((ab)^*c + (ba)^*)^*$

Построим ДКА:

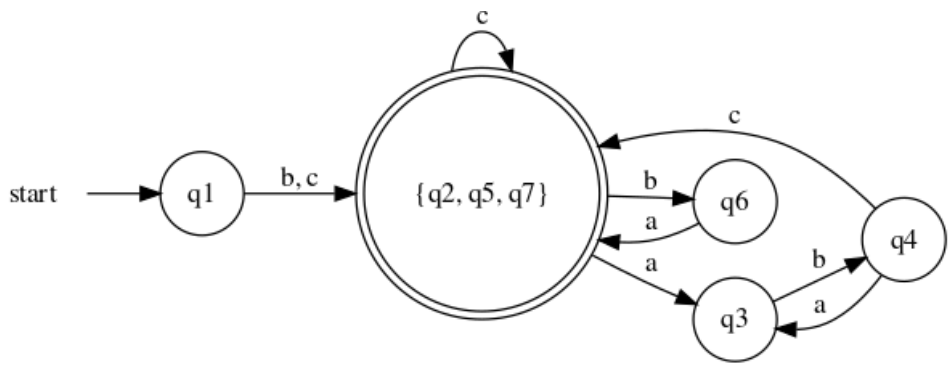

Рис. 28: Задание № 3.4. Минимальный ДКА.

Построим минимальный ДКА:

0 эквивалентность: (q1, q3, q4, q6), (q2, q5, q7)

1 эквивалентность: (q1) (q4), (q3), (q6), (q2q5q7)

5. $(a+b)^+(aa+bb+abab+baba)(a+b)^+$

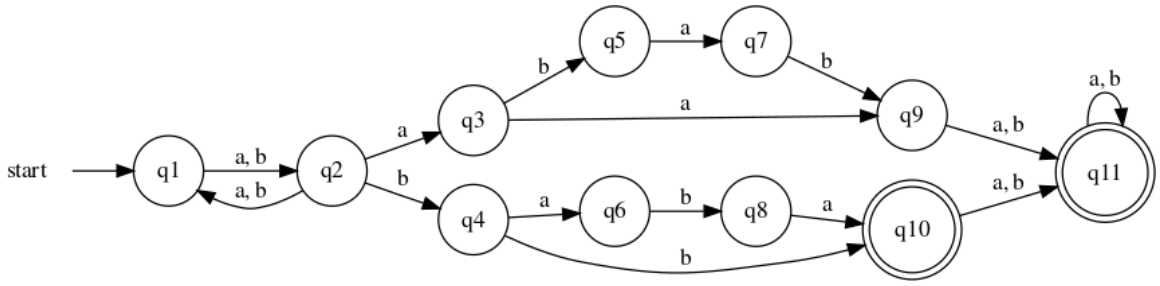

Рис. 29: Задание № 3.5. НКА.

   Построим НКА:

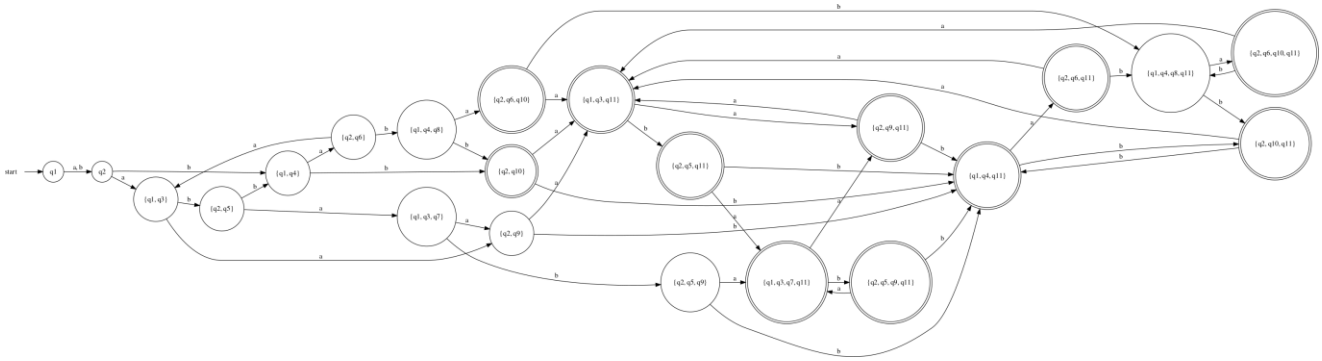

Рис. 30: Задание № 3.5. ДКА.

	a	b
{q1}	{q2}	{q2}
{q2}	{q1, q3}	{q1, q4}
{q1, q3}	{q2, q9}	{q2, q5}
{q1, q4}	{q2, q6}	{q2, q10}
{q2, q9}	{q1, q3, q11}	{q1, q4, q11}
{q2, q5}	{q1, q3, q7}	{q1, q4}
{q2, q6}	{q1, q3}	{q1, q4, q8}
{q2, q10}	{q1, q3, q11}	{q1, q4, q11}
{q1, q3, q11}	{q2, q9, q11}	{q2, q5, q11}
{q1, q4, q11}	{q2, q6, q11}	{q2, q10, q11}
{q1, q3, q7}	{q2, q9}	{q2, q5, q9}
{q1, q4, q8}	{q2, q6, q10}	{q2, q10}
{q2, q9, q11}	{q1, q3, q11}	{q1, q4, q11}
{q2, q5, q11}	{q1, q3, q7, q11}	{q1, q4, q11}
{q2, q6, q11}	{q1, q3, q11}	{q1, q4, q8, q11}
{q2, q10, q11}	{q1, q3, q11}	{q1, q4, q11}
{q2, q5, q9}	{q1, q3, q7, q11}	{q1, q4, q11}
{q2, q6, q10}	{q1, q3, q11}	{q1, q4, q8, q11}
{q1, q3, q7, q11}	{q2, q9, q11}	{q2, q5, q9, q11}
{q1, q4, q8, q11}	{q2, q6, q10, q11}	{q2, q10, q11}
{q2, q5, q9, q11}	{q1, q3, q7, q11}	{q1, q4, q11}
{q2, q6, q10, q11}	{q1, q3, q11}	{q1, q4, q8, q11}

0 эквивалентность: (q1, q2, q1q3, q1q4, q2q9, q2q5, q2q6, q1q3q7, q1q4q8, q2q5q9),(q2q10, q1q3q11, q1q4q11, q2q9q11, q2q5q11, q2q6q11, q2q10q11, q2q6q10, q1q3q7q11, q1q4q8q11, q2q5q9q11, q2q6q10q11)

4 Задание № 4. Определить, является ли язык регулярным или нет.

Ответом на данное задание является конечный автомат, если язык регулярен, либо доказательство нерегулярности языка при помощи леммы о разрастании.

1.

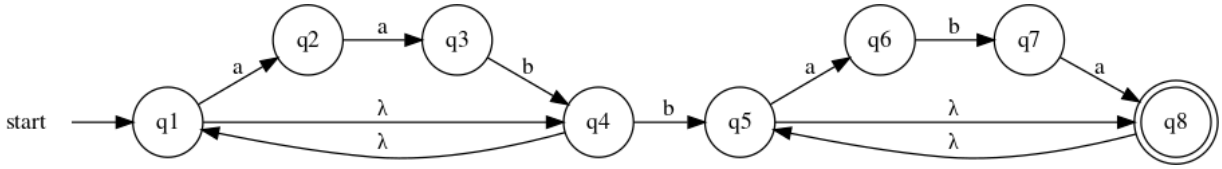

Рис. 31: Задание № 4.1. Конечный автомат.

$$L = \{(aab)^n b(aba)^m \mid n \geq 0, m \geq 0\}$$

Данный язык является регулярным.

2.

$$L = \{uaav \mid u \in \{a, b\}^*, v \in \{a, b\}^*, |u|_b \geq |v|_a\}$$

Используем лемму о разрастании.

Пусть L - это регулярный язык. Тогда

$\exists n \, \forall w \in L, |w| \geq n \, \exists x, y, z \; w = xyz \; |xy| \leq n \; y \quad \varepsilon \, \forall i \geq 0 \; xy^i z \in L.$

Отрицание:

$\forall n \, \exists w \in L, |w| \geq n \, \forall x, y, z \; w = xyz \; |xy| \leq n \; y \neq \varepsilon \, \exists i \geq 0 \; xy^i z \notin L.$

Рассмотрим слово: $\omega = b^n aaa^n, |\omega| \geq n$

$$\omega = xyz$$

$$x = b^i, \quad y = b^j \quad i + j \leq n \quad j > 0$$

$$|xy| \leq n \quad |y| > 0$$

$$z = b^{n-i-j} aaa^n$$

$$xy^0 z = b^i b^{n-i-j} aaa^n = b^{n-j} aaa^n \notin L$$

Ч.т.д. Язык является не регулярным языком.

3.

$$L = \{a^m w \mid w \in \{a, b\}^*, 1 \leq |w|_b \leq m\}$$

Рассмотрим слово: $\omega = a^m b^m, |\omega| \geq m$

$$\omega = xyz$$

$$x = a^i, \quad y = a^j \quad i + j \leq m \quad j > 0$$

$$|xy| \leq m \quad |y| > 0$$

$$a^{m-i-j} b^m$$

$$xy^0z = a^i a^{m-i-j} b^m = a^{m-j} b^m \notin L, \text{ т.к. } j \quad 0$$

Ч.т.д. Язык является не регулярным языком.

4.

$$L = \{a^k b^m a^n \mid k = n \vee m > 0\}$$

Рассмотрим слово: $\omega = a^n b a^n$, $|\omega| \geq n$

$$\omega = xyz$$

$$x = a^i, \quad y = a^j \quad i + j \leq n \quad j > 0$$

$$|xy| \leq n \quad |y| > 0$$

$$z = a^{n-i-j} b a^n$$

$$xy^2z = a^i a^{2j} a^{n-i-j} b a^n = a^{n+j} b a^n \notin L, \text{ т.к. } j \neq 0$$

Ч.т.д. Язык является не регулярным языком.

5.

$$L = \{ucv \mid u \in \{a, b\}^*, v \in \{a, b\}^*, u \quad v^R\}$$

Рассмотрим слово: $\omega = (ab)^n c (ab)^n$, $|\omega| \geq n$

$$\omega = (ab)^n c (ab)^n = \alpha_1 \alpha_2 \ldots \alpha_{4n+1}, \ |\omega| \geq n$$

$$\omega = xyz$$

$$x = \alpha_1 \alpha_2 \ldots \alpha_i, \quad y = \alpha_{i+1} \alpha_{i+2} \ldots \alpha_{i+j} \quad i + j \leq n \quad j > 0$$

$$|xy| \leq n \quad |y| > 0$$

$$z = \alpha_{i+j+1} \alpha_{i+j+2} \ldots \alpha_{2n} c (ab)^n$$

$$xy^kz = \alpha_1 \ldots \alpha_i (\alpha_{i+1} \ldots \alpha_{i+j})^k \alpha_{i+j+1} \ldots \alpha_{2n} c (ab)^n \notin L \quad \forall k > 1$$

Ч.т.д. Язык является не регулярным языком.