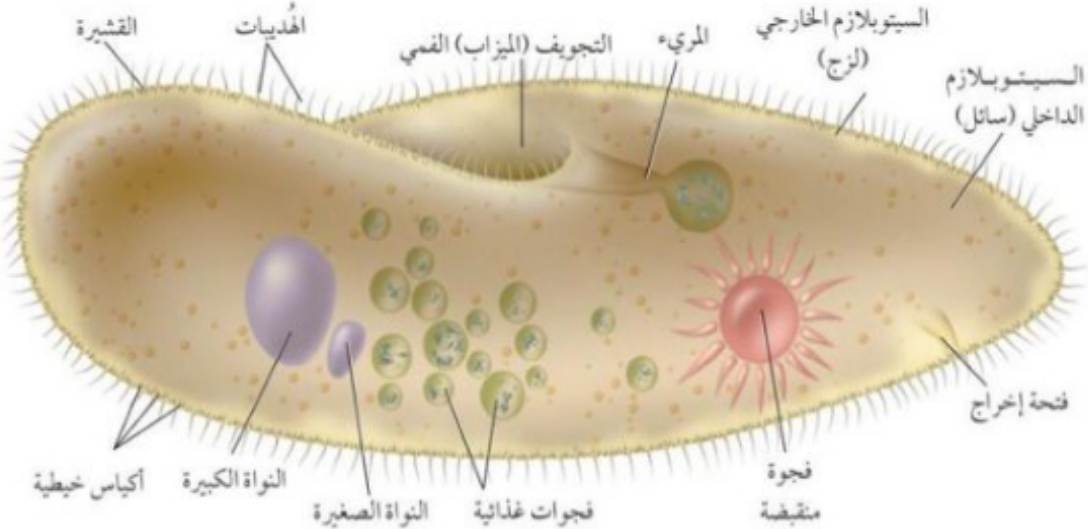

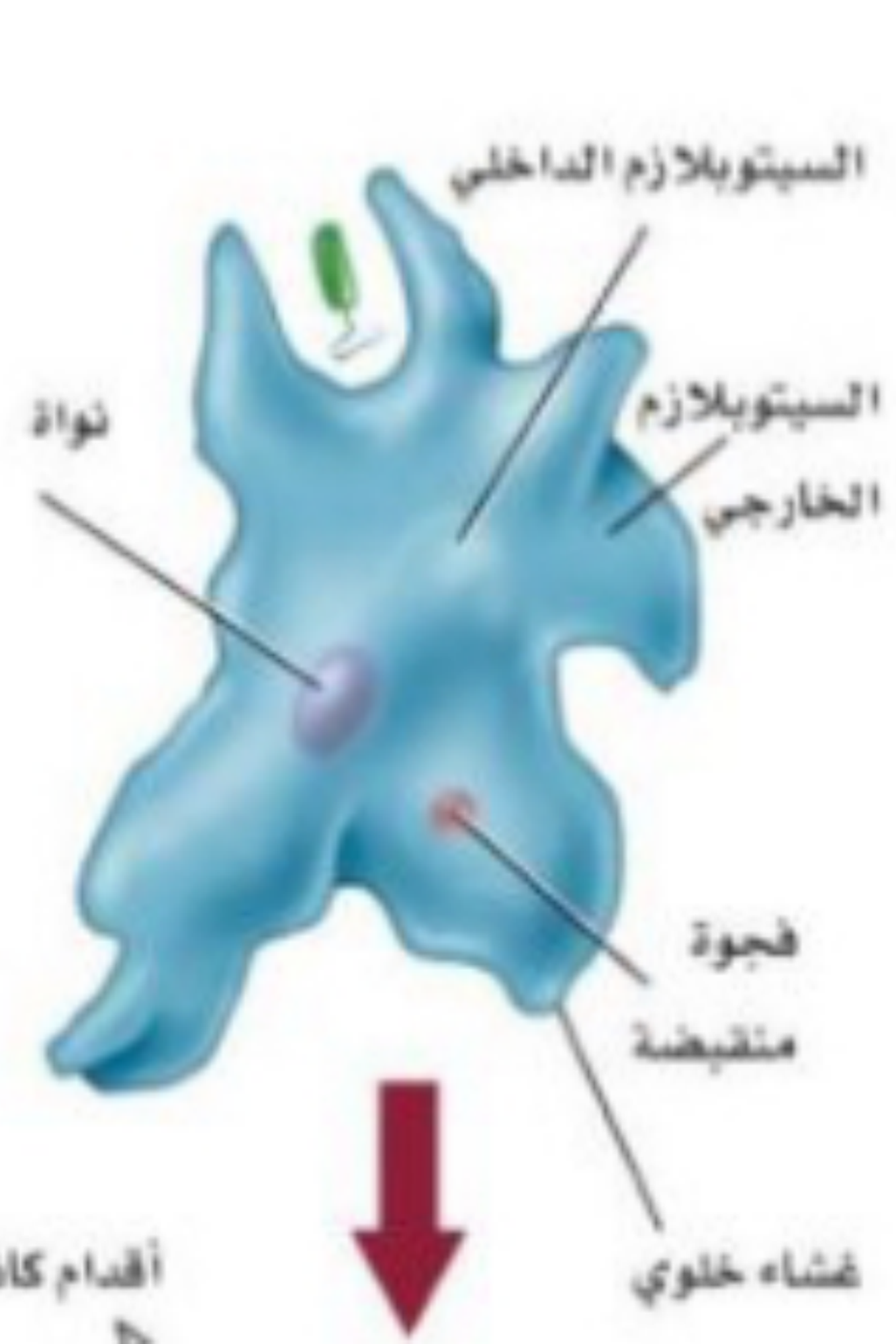

القشيرة
الهُديبات
التجويف (الميزاب) الفمي
المريء
السيتوبلازم الخارجي (لزج)
السيتوبلازم الداخلي (سائل)
فتحة إخراج
أكياس خيطية
النواة الكبيرة
النواة الصغيرة
فجوات غذائية
فجوة منقبضة

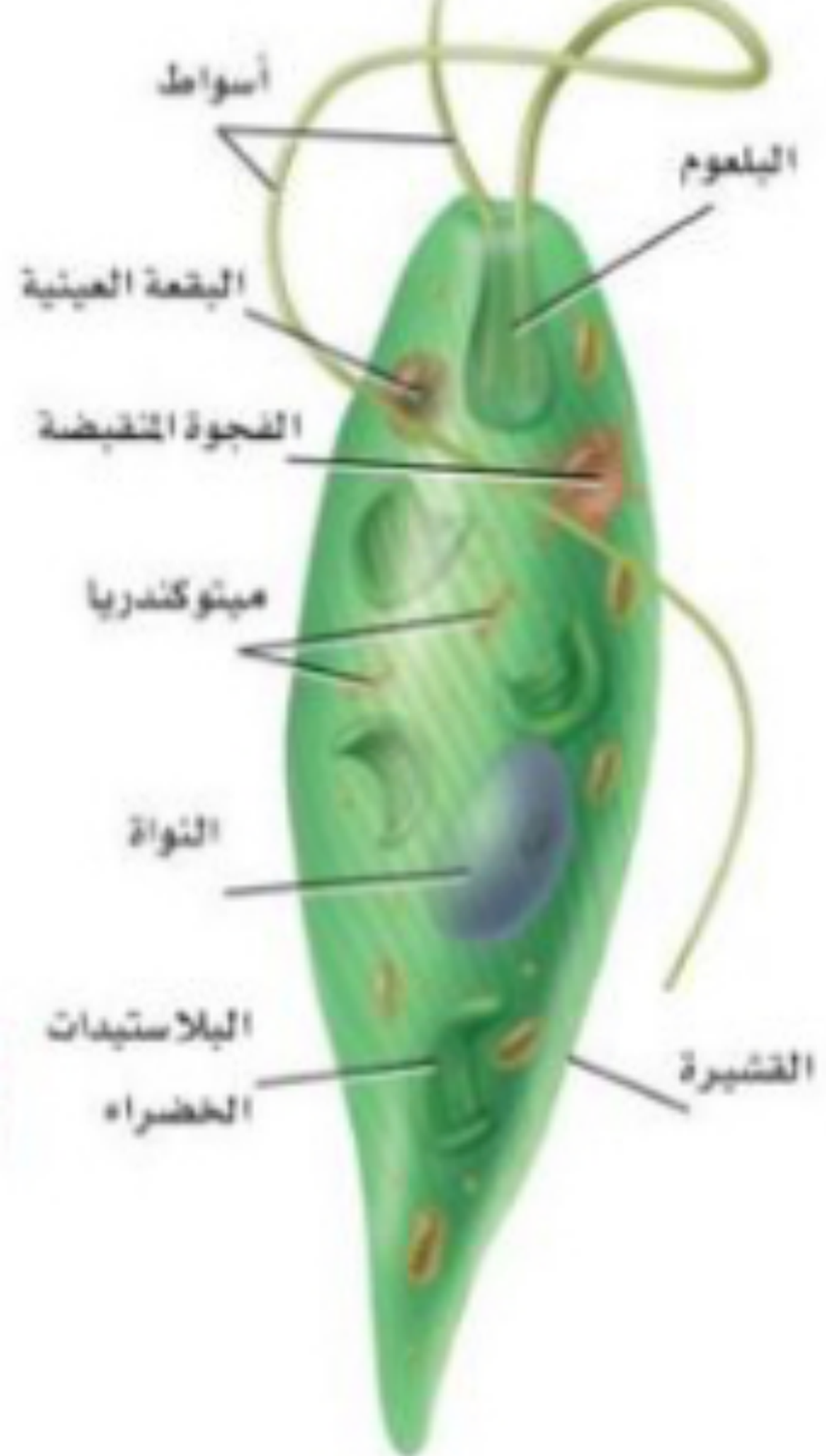

السيتوبلازم الداخلي
السيتوبلازم
الخارجي
نواة
فجوة
منقبضة
غشاء خلوي

أسواط
البلعوم
البقعة العينية
الفجوة المنقبضة
ميتوكندريا
النواة
البلاستيدات
الخضراء
القشيرة

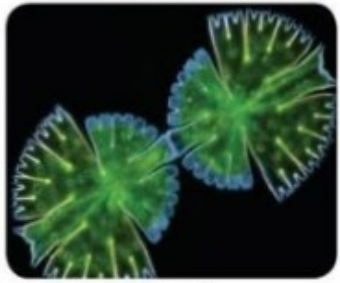

الدسميد

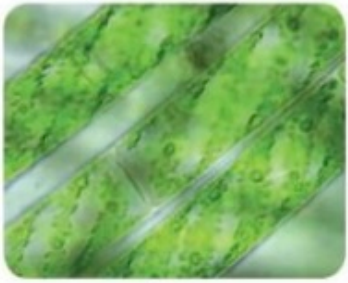

سبيروجيرا

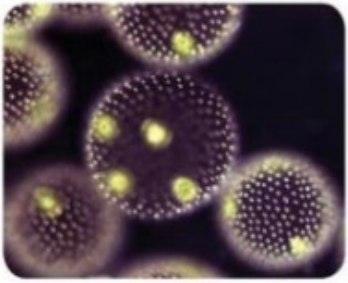

فولفكس

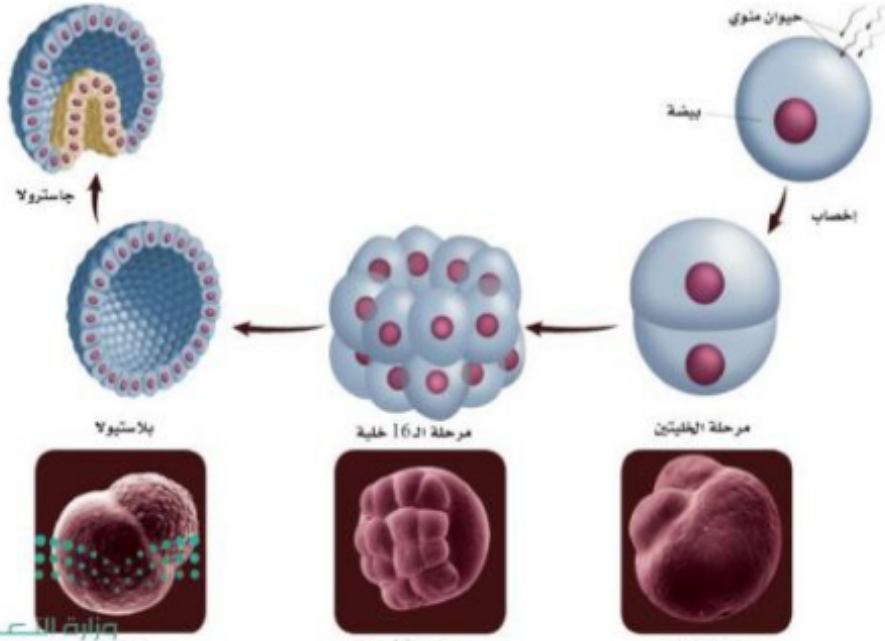

وزارة التعليم
Ministry of Education
2021 - 1443

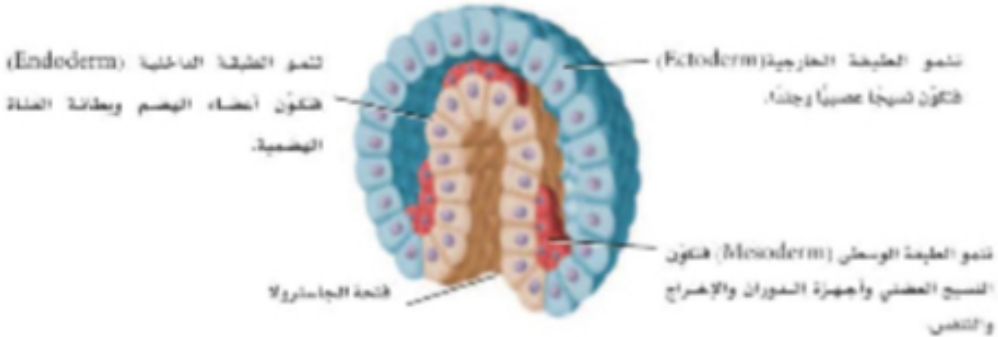

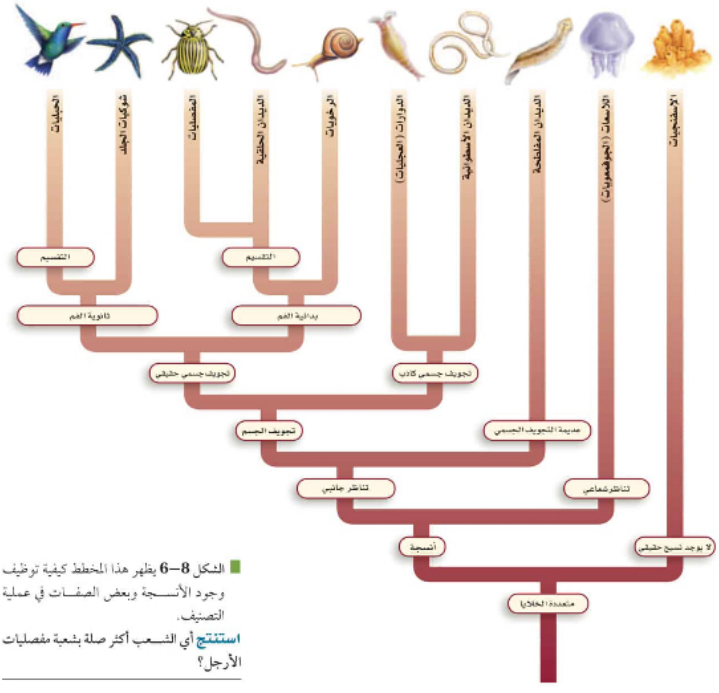

تنمو الطبقة الداخلية (Endoderm)
فتكوّن أعضاء الهضم وبطانة القناة الهضمية.
تنمو الطبقة الخارجية (Ectoderm)
فتكوّن نسيجًا عصبيًا وجلدًا.
تنمو الطبقة الوسطى (Mesoderm) فتكوّن
النسيج العضلي وأجهزة الدوران والإخراج
والتناسل.
فتحة الجاستروليا

الشكل 8–6 يظهر هذا المخطط كيفية توظيف وجود الأنسجة وبعض الصفات في عملية التصنيف.

استنتج أي الشعب أكثر صلة بشعبة مفصليات الأرجل؟

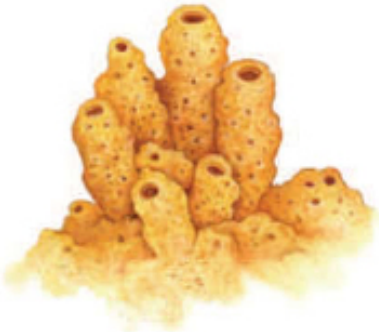

الإسفنج- عديم التناظر

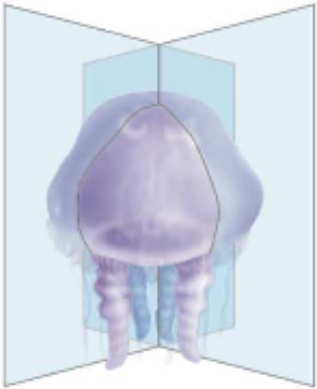

قنديل البحر - تناظر شعاعي

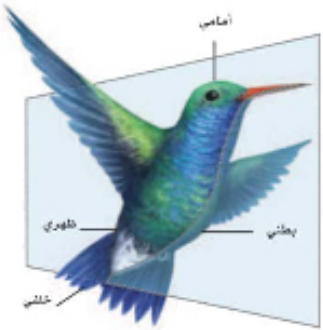

طائر الطنان - تناظر جانبي

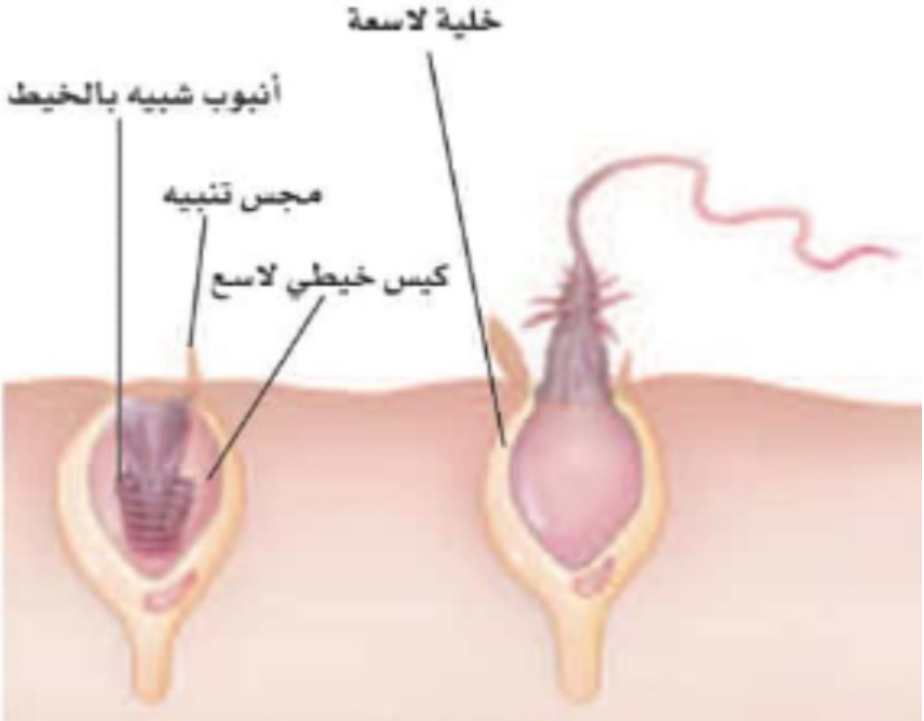
خلية لاسعة
أنبوب شبيه بالخيط
مجس تنبيه
كيس خيطي لاسع

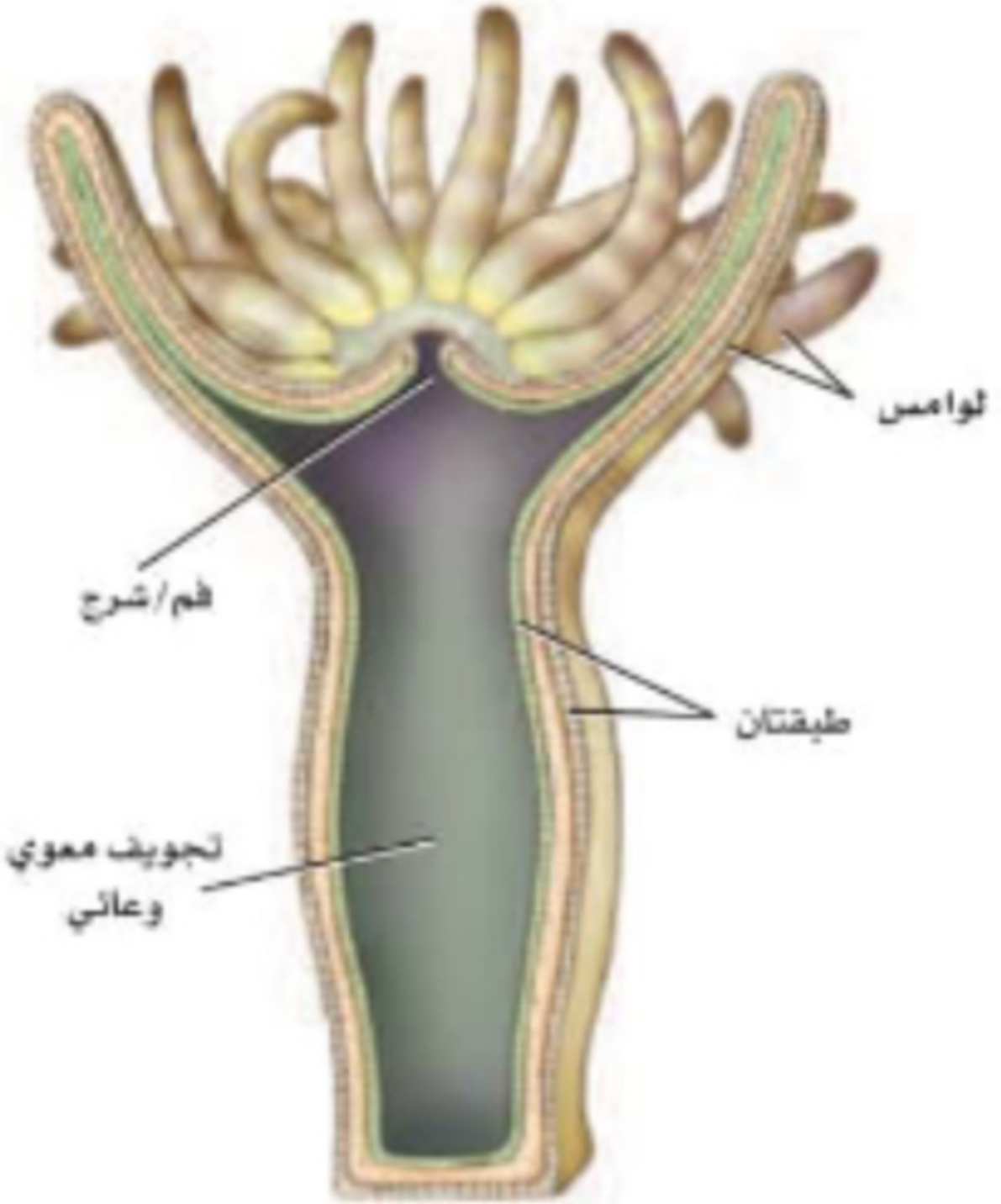
لوامس
فم/شرج
طبقتان
تجويف معوي
وعائي