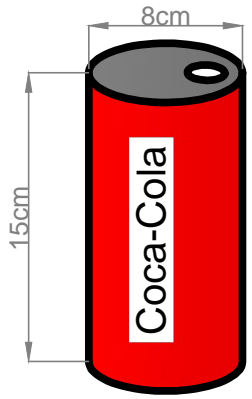

Una lata de refresco tiene una altura de 15 cm y el
åã { ^d[Åå^Áæåæ^Á•Åå^ÅÁ&{ ÈÁ Ô˜ ı |Á•Á|Áç[|˜ { ^} Åå^Áæ
|ææÑÁÙãÁ˘ ^¦^{ [•Á} çæ•æ¦Á÷€€€Á|Åå^Á^÷¦^•&[ÈÁ &˘ ı } æ•
latas necesitamos?

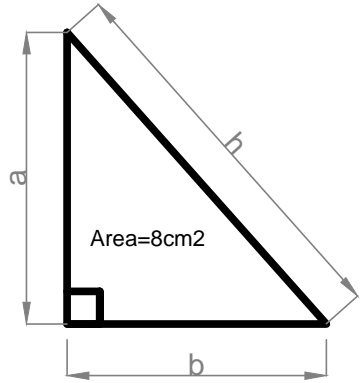

Ö^Á} d^Ás[å[•Á[•Á¦ã } &˘ |[•Á^&d } *˘ |[•Åå^Á¦^æÅÁ&{ GÁÅå^d^¦{ ã æÁæ•
dimensiones del que tiene la hipotenusa de menor longitud

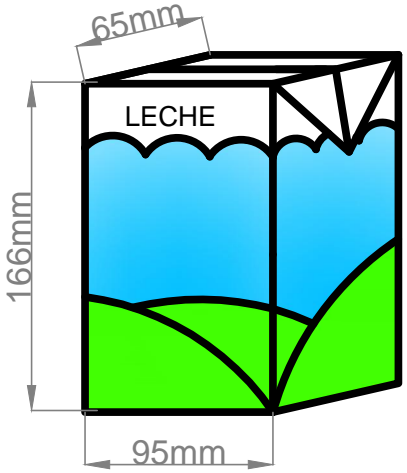

Los bricks de leche miden 166 mm, 95 mm
ˆÂÍ Á{ { Á &˘ ı |Á•Á|Áç[|˘ { ^} Á} Á&{ HÑ

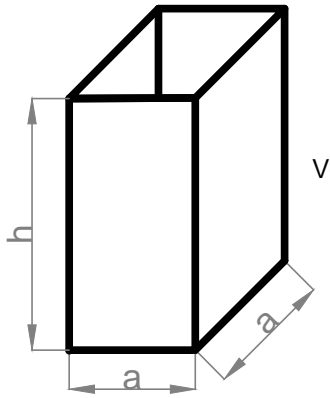

Ù^Á˘ ã¦^Á&[} •d˘ ãÁ} Åå^] 5•ã[Áæèã¦d[Åå^Åæ•^Á&˘ æå¦æåæ
y paredes verticales con capacidad para 13.5 m3. Para
ello se dispone de una chapa de acero de grosor
˘} ã[¦{ ^ÈÁÔæ¦&˘ |æÁæ• Åæã[^} •ã} ^•Åå^|Åå^] 5•ã[Á¦æ¦æÁ˘ ^
^|Á æ•d[Á} Á&@æ] æÁ^æÁ|Á{ ð ã[[Á¦[•ãæ|^

Volumen=13,5m3