Universidade Federal de Minas Gerais

Homework 4

A.P. Braga

September 30, 2016

Exercício Adaline

O objetivo dos exercícios dessa semana é aprender um pouco mais sobre o comportamento da *Adaline* visto em sala de aula. Para isso os alunos deverão realizar os dois exercícios a seguir.

Exercício 1

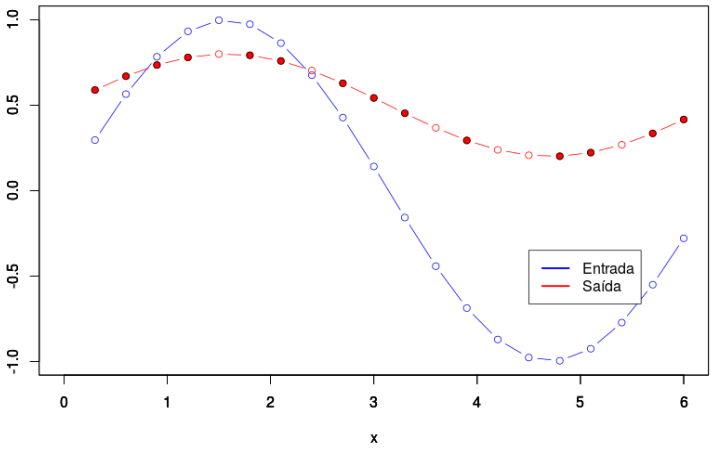

Figure 1: Amostras preenchidas foram usadas para treinamento

Um estudante de engenharia estava fazendo o estudo de um sistema e durante um intervalo de tempo ele observou na entrada (x) uma senoide diferente daquela encontrada na saída (y), o aluno concluiu que aquela senoide da entrada havia sido multiplicada por um termo e somada a outro de forma que $y = a + b * x$. O estudante então pediu a você para encontrar estes parâmetros utilizando os conceitos da *Adaline* que você aprendeu. Para isso ele te forneceu o tempo de amostragem $Ex1_t$, os pontos de entrada $Ex1_x$ e a saída $Ex1_y$. Para achar os parâmetros você deverá usar 70% dos dados para treinamento e 30% para teste. Calcule o erro médio quadrático para as amostras de teste e plote o gráfico da saída, considerando os parâmetros encontrados, para todos os pontos da entrada. Quais são os parâmetros do modelo?
Obs: Use as mesmas amostras que as Figuras a seguir usaram para treinamento e teste.

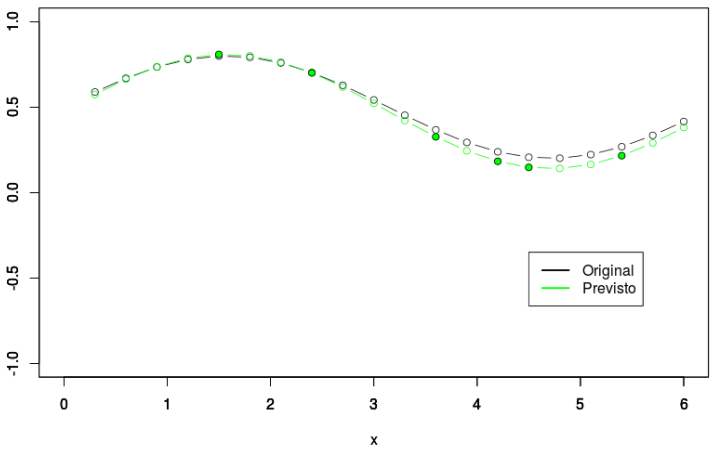

Figure 2: Amostras preenchidas foram usadas para teste

Exercício 2

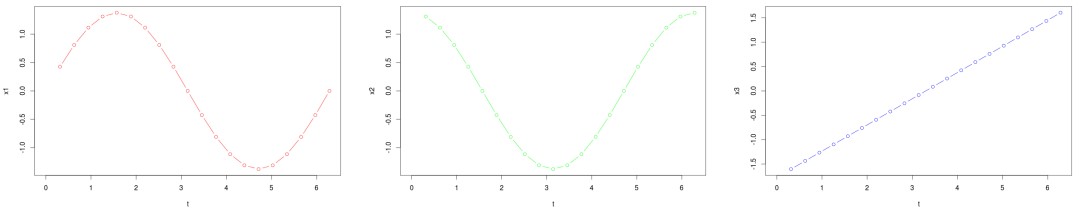

Figure 3: Sinais de entrada x_1, x_2 e x_3

O mesmo estudante de engenharia ficou admirado com seus conhecimentos técnicos sobre *Adaline* e resolveu pedir mais um favor. Ele observou que o novo sistema que ele estava trabalhando era constituído de três sinais na entrada e que a saída era uma mistura destes sinais da entrada mais um ganho. Mas este estudante não sabia muito bem como era esta mistura de sinais, a única coisa que ele sabia era que: $y = a + b*x_1 + c*x_2 + d*x3$. O aluno amostrou então os sinais na entrada e na saída para o intervalo de $[0.1\pi/ : 2\pi]$ e os armazenou nas variáveis t (tempos amostrais), x (entradas) e y (saída). Sendo que a primeira coluna de x é o sinal x_1, a segunda x_2 e a terceira x_3. Para achar os parâmetros você deverá usar 70% dos dados para treinamento e 30% para teste. Calcule o erro médio quadrático para as amostras de teste e plote o gráfico da saída, considerando os parâmetros encontrados, para todos os pontos da entrada. Quais são os parâmetros do modelo?
Obs: Use as mesmas amostras que as Figuras a seguir usaram para treinamento e teste.

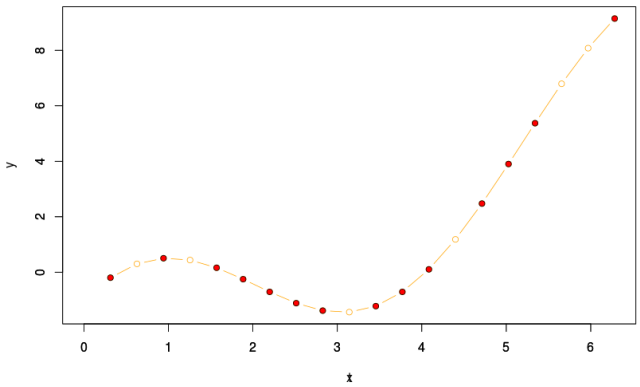

Figure 4: Saída original - amostras preenchidas foram usadas para treinamento

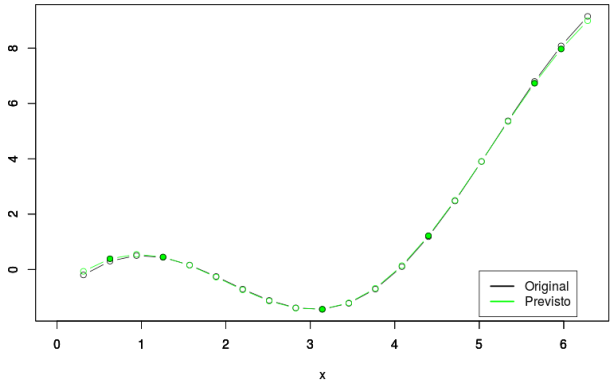

Figure 5: Amostras preenchidas foram usadas para teste

Dica

Para ler os arquivos fornecidos pelo aluno de engenharia dos exercícios use o comando.

```
variavel<-as.matrix(read.table('nomearquivodavariavel'))
```