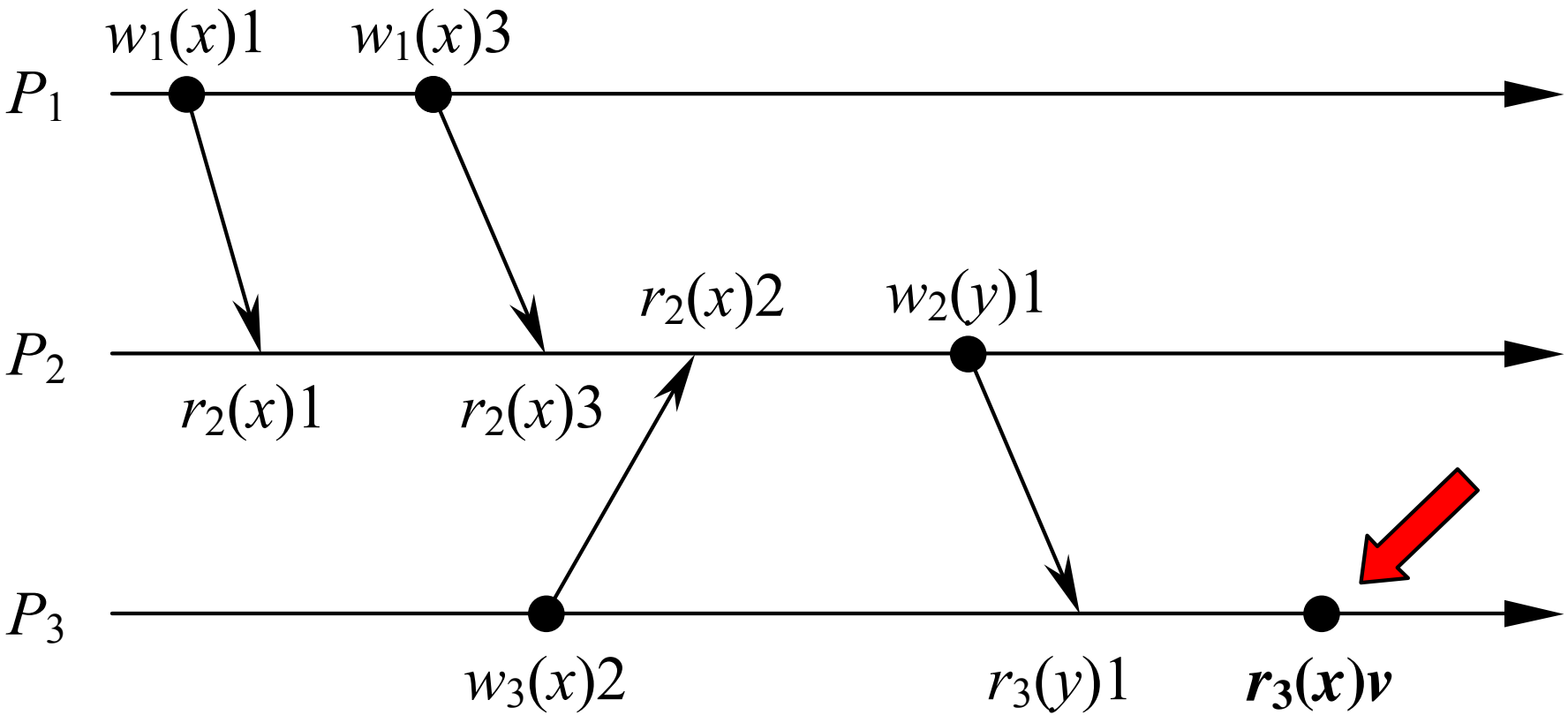

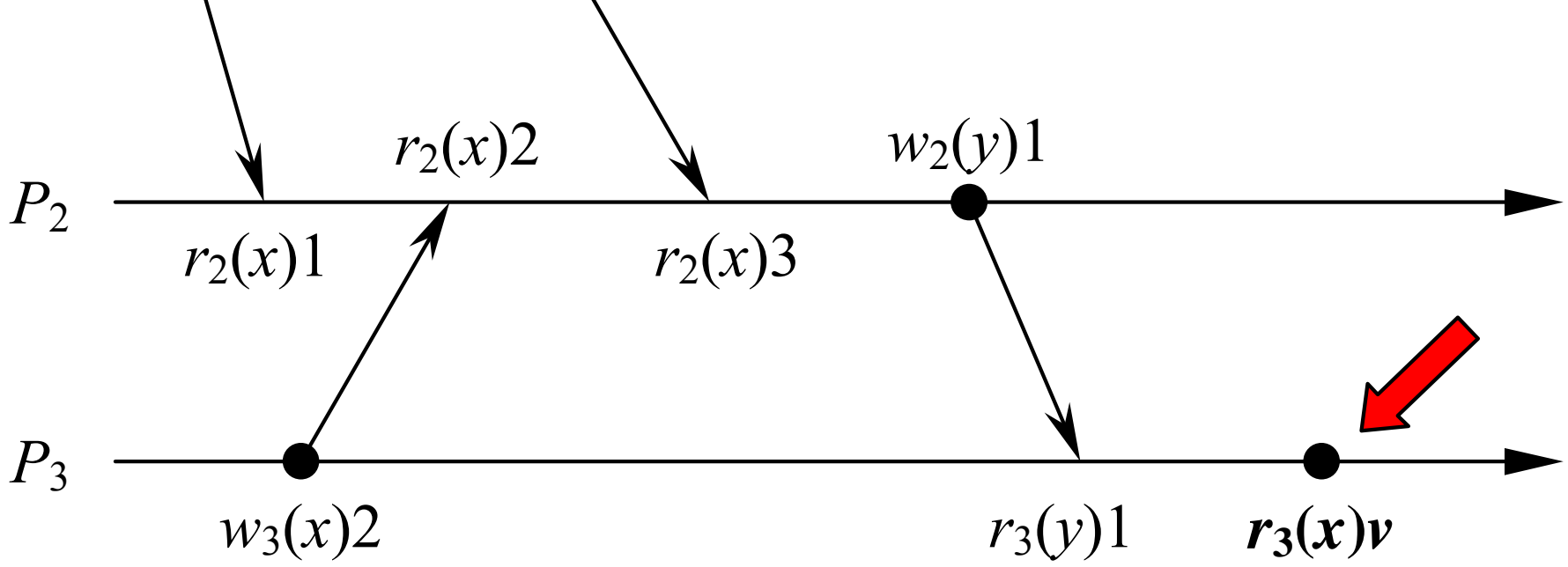

$w_1(x)1$
$w_1(x)3$
P_1
$r_2(x)2$
$w_2(y)1$
P_2
$r_2(x)1$
$r_2(x)3$
P_3
$w_3(x)2$
$r_3(y)1$
$\boldsymbol{r_3(x)v}$

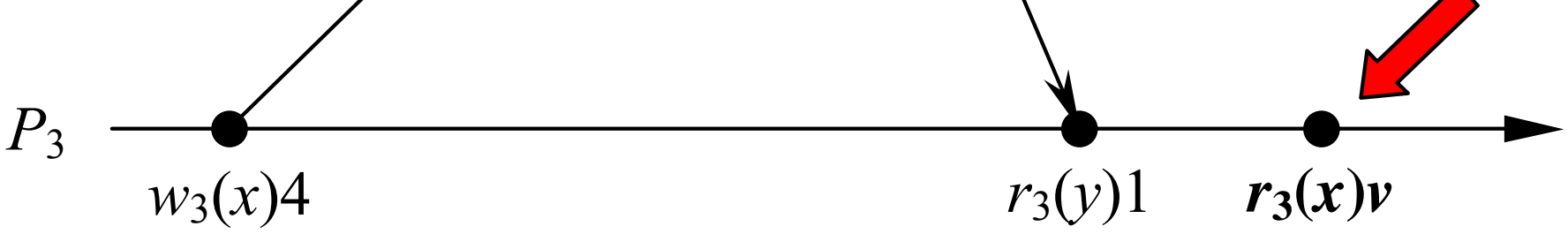

Poniższy diagram przedstawia przebieg przetwarzania w s
obiektów x i y. Proszę podać wartość zwróconą przez operację $r_4($

Zadania – gwarancje sesji

1.

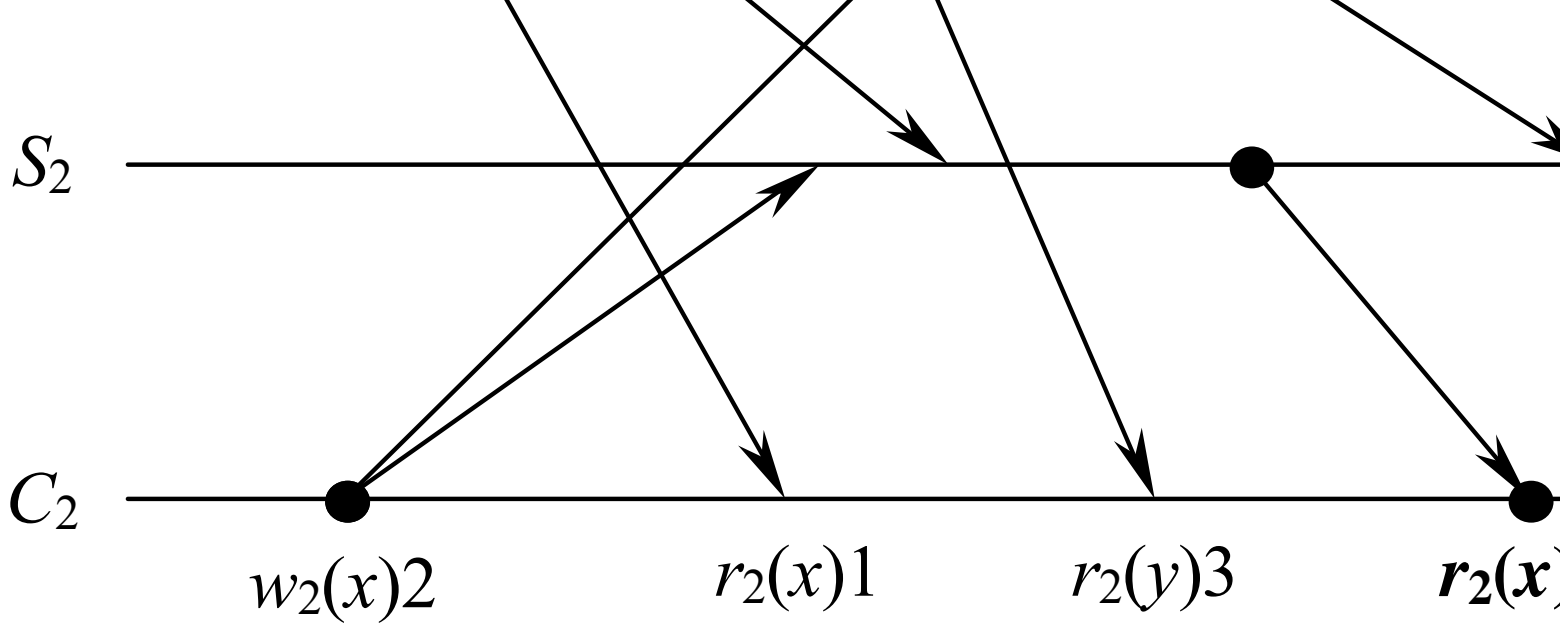

Na podstawie poniższego diagramu przestrzenno-czasowego pr
zwracaną przez operację odczytu $r_2(x)v$, która naruszy gwa
odczytów (zaznaczyć strzałką na diagramie sposób wykonania t

3.

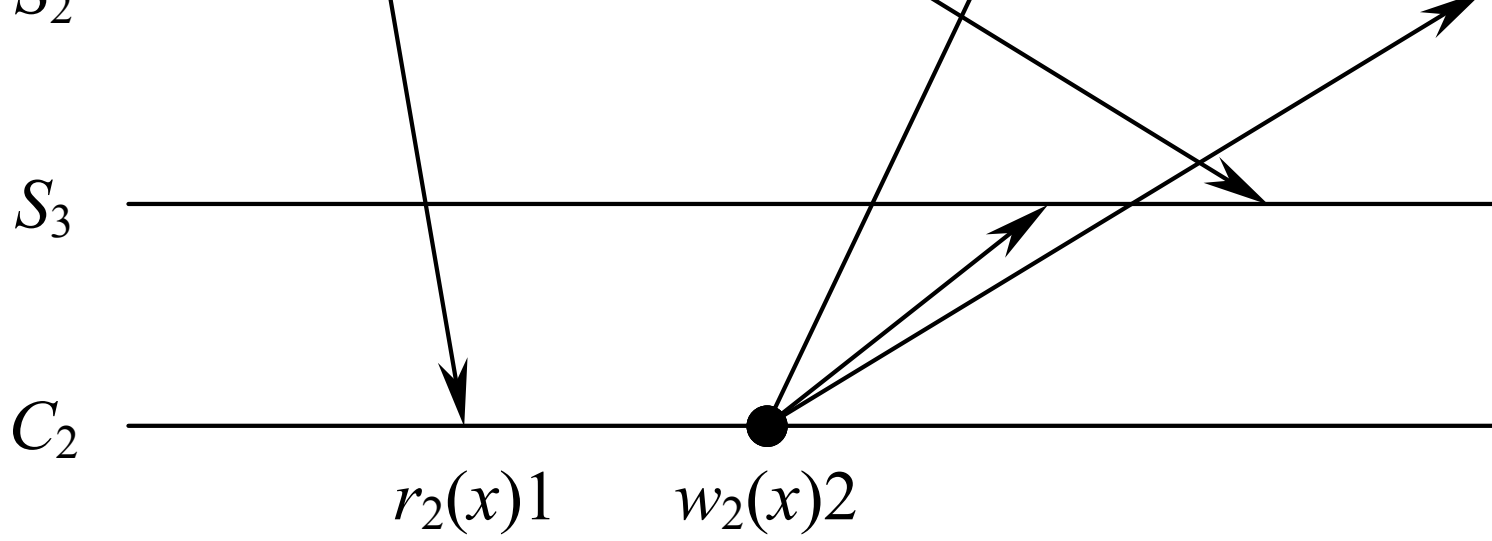

Która z gwarancji sesji dla klienta nie jest zachowana w przedst

5. Studentka *Maria Nowak* miała konto w systemie informatycznym
informacje przechowywane są na serwerze głównym oraz kilku
wyjściu za mąż za Jana Kowalskiego zmieniła nazwisko i po