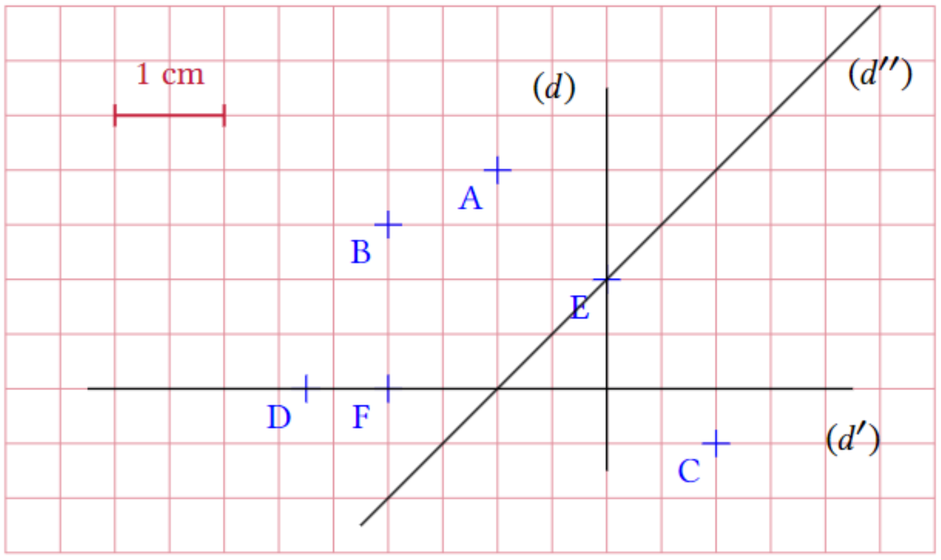

Exercice:

En s'apuyant sur la figure ci-dessous, compléter les phrases suivantes :

1. Le point A est situé à ..... cm de la droite (d).
2. La distance du point B à la droite ..... vaut 2cm.
3. Le point B est à la distance BF de la droite ..... .
4. La distance du point A à la droite (d'') est ..... .
5. Le point D est situé à ..... cm de la droite (d').
6. Parmi les points A,B, C et D, le point le plus proche de (d'') est ..... .

éducmat ←

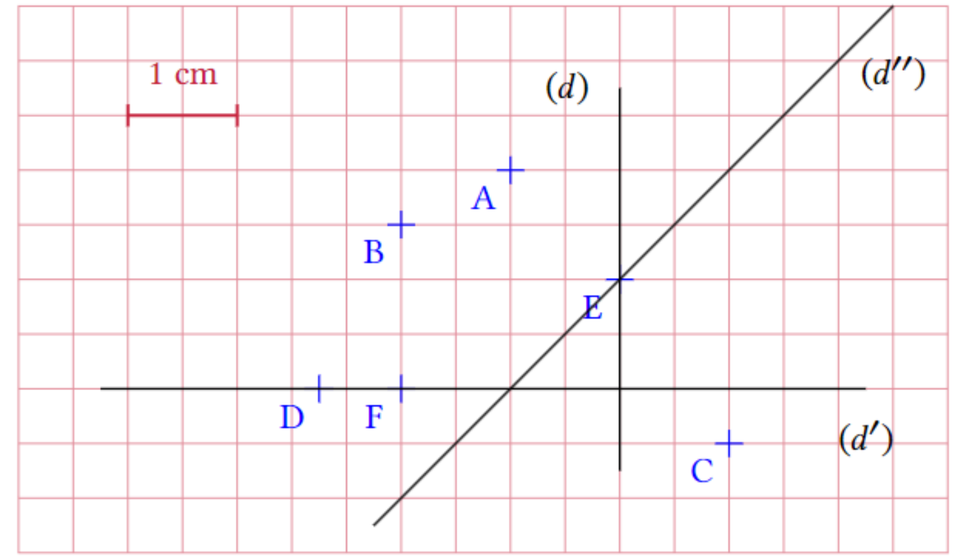

Exercice:

En s'apuyant sur la figure ci-dessous, compléter les phrases suivantes :

1. Le point A est situé à ..... cm de la droite (d).
2. La distance du point B à la droite ..... vaut 2cm.
3. Le point B est à la distance BF de la droite ..... .
4. La distance du point A à la droite (d'') est ..... .
5. Le point D est situé à ..... cm de la droite (d').
6. Parmi les points A,B, C et D, le point le plus proche de (d'') est ..... .

éducmat ←

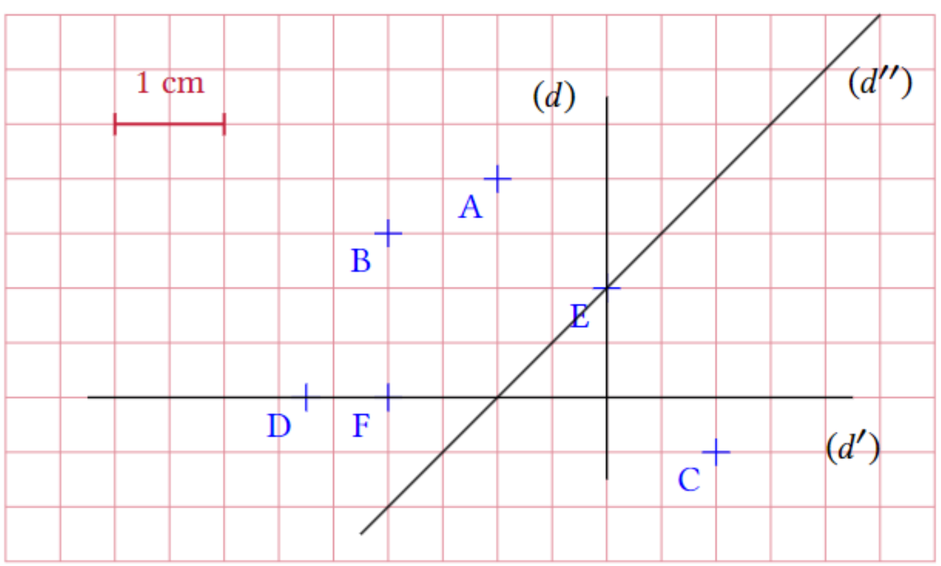

Exercice:

En s'apuyant sur la figure ci-dessous, compléter les phrases suivantes :

1. Le point A est situé à ..... cm de la droite (d).
2. La distance du point B à la droite ..... vaut 2cm.
3. Le point B est à la distance BF de la droite ..... .
4. La distance du point A à la droite (d'') est ..... .
5. Le point D est situé à ..... cm de la droite (d').
6. Parmi les points A,B, C et D, le point le plus proche de (d'') est ..... .

éducmat ←

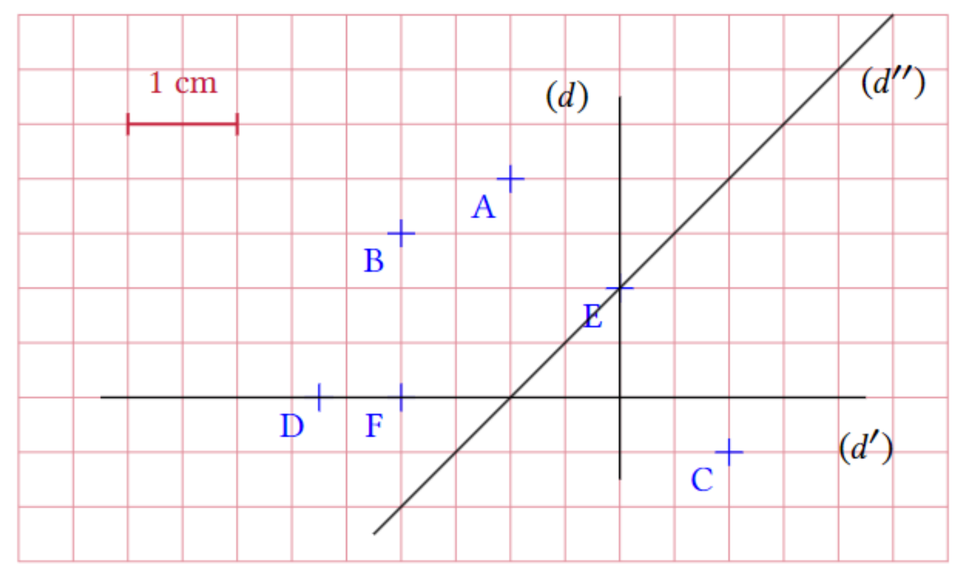

Exercice:

En s'apuyant sur la figure ci-dessous, compléter les phrases suivantes :

1. Le point A est situé à ..... cm de la droite (d).
2. La distance du point B à la droite ..... vaut 2cm.
3. Le point B est à la distance BF de la droite ..... .
4. La distance du point A à la droite (d'') est ..... .
5. Le point D est situé à ..... cm de la droite (d').
6. Parmi les points A,B, C et D, le point le plus proche de (d'') est ..... .

éducmat ←