Модель распространения рекламы

Хизриева Рисалат Махачевна НФИбд-02-18[1]

МатМод–2021, 25 марта, 2021, Москва, Россия

[1]Российский Университет Дружбы Народов

Цели и задачи работы

Цель лабораторной работы

Изучить модель эффективности рекламы

Задание к лабораторной работе

1. Изучить модель эфеективности рекламы
2. Построить графики распространения рекламы в заданных случайх
3. Определить для случая 2 момент времени, в который скорость распространения рекламы будет максимальной

Процесс выполнения лабораторной работы

Теоретический материал

$\frac{dn}{dt}$ - скорость изменения со временем числа потребителей, узнавших о товаре и готовых его купить,

t - время, прошедшее с начала рекламной кампании,

N - общее число потенциальных платежеспособных покупателей,

$n(t)$ - число уже информированных клиентов.

Теоретический материал

Величина $n(t)$ пропорциональна числу покупателей, еще не знающих о нем, это описывается следующим образом $\alpha_1(t)(N - n(t))$, где $\alpha_1 > 0$ - характеризует интенсивность рекламной кампании. Помимо этого, узнавшие о товаре потребители также распространяют полученную информацию среди потенциальных покупателей, не знающих о нем. Этот вклад в рекламу описывается величиной $\alpha_2(t)n(t)(N - n(t))$. эта величина увеличивается с увеличением потребителей узнавших о товаре.

Теоретический материал

Математическая модель распространения рекламы описывается уравнением:

$$\frac{dn}{dt} = (\alpha_1(t) + \alpha_2(t)n(t))(N - n(t))$$

Теоретический материал

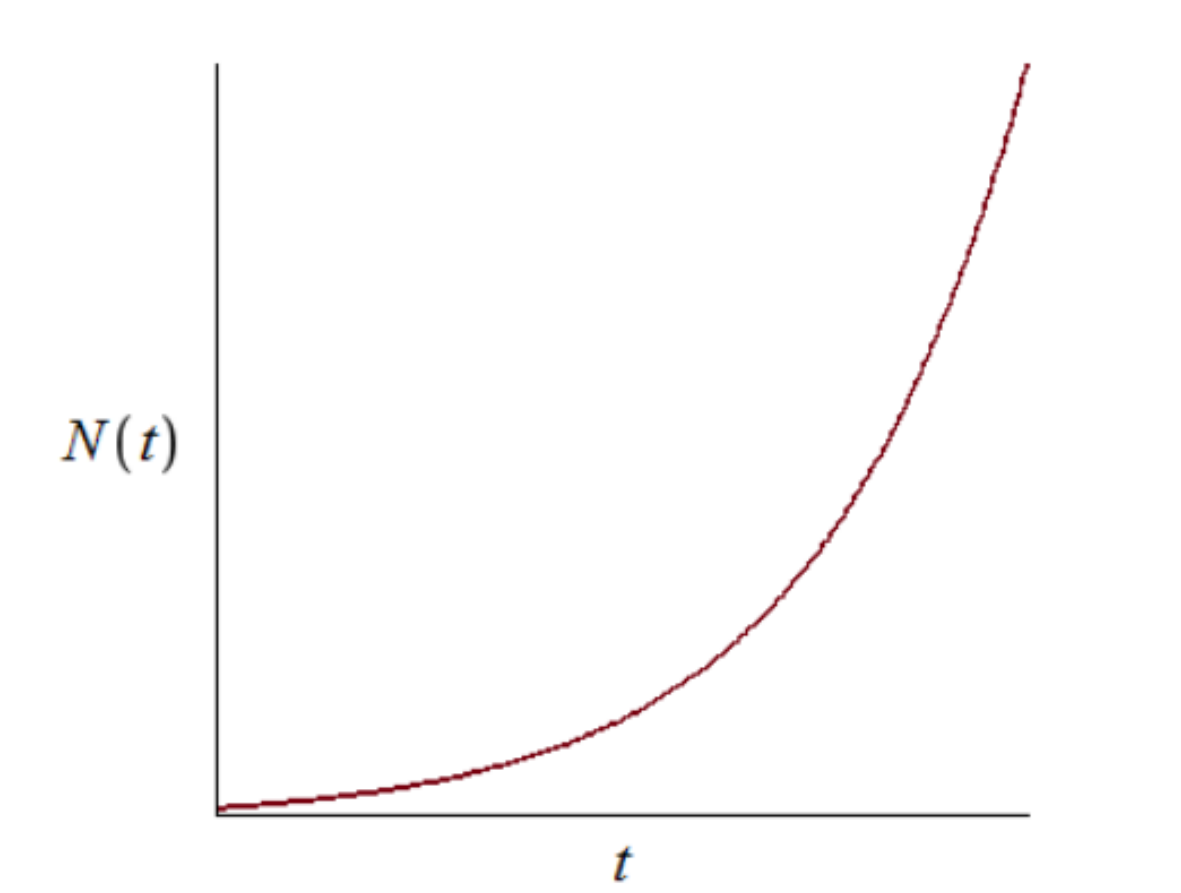

Figure 1: График решения уравнения модели Мальтуса

При $\alpha_1(t) >> \alpha_2(t)$ получается модель типа модели Мальтуса, решение которой имеет вид

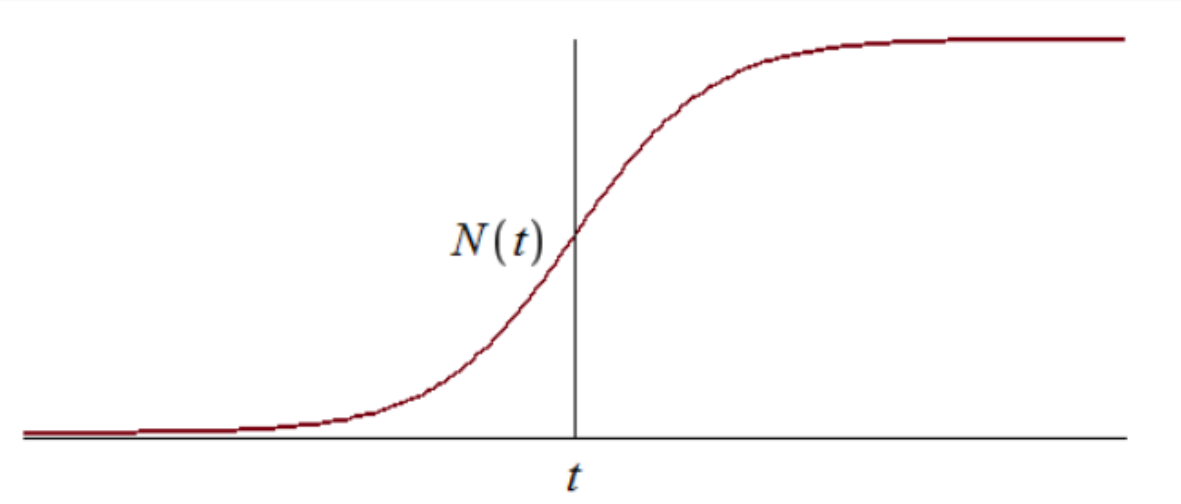

Figure 2: График логистической кривой

В обратном случае $\alpha_1(t) << \alpha_2(t)$ получаем уравнение логистической кривой

Условие задачи

Постройте график распространения рекламы, математическая модель которой описывается следующим уравнением:

1. $\frac{dn}{dt} = (0.12 + 0.000039n(t))(N - n(t))$
2. $\frac{dn}{dt} = (0.000012 + 0.29n(t))(N - n(t))$
3. $\frac{dn}{dt} = (0.12\cos(t) + 0.29\cos(t)n(t))(N - n(t))$

При этом объем аудитории $N = 1600$, в начальный момент о товаре знает 13 человек.

Для случая 2 определите в какой момент времени скорость распространения рекламы будет иметь максимальное значение.

График в первом случае

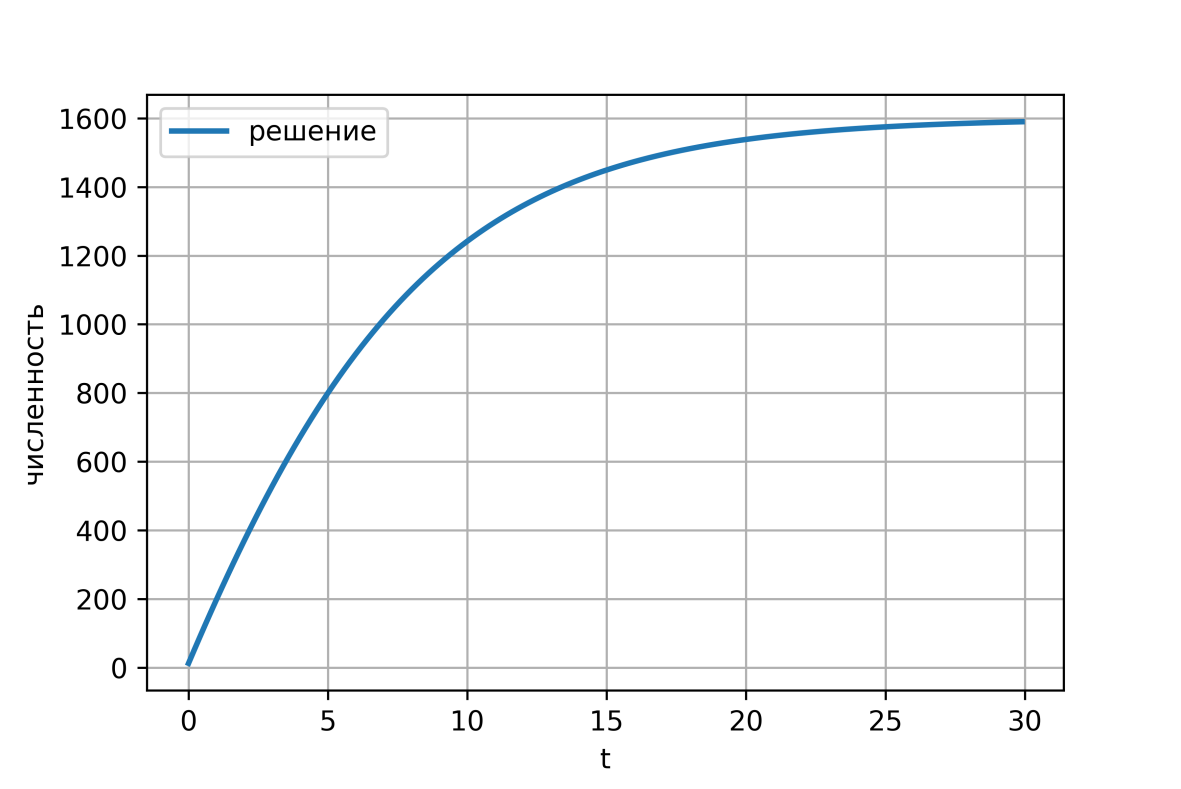

Figure 3: График для случая 1

График во втором случае

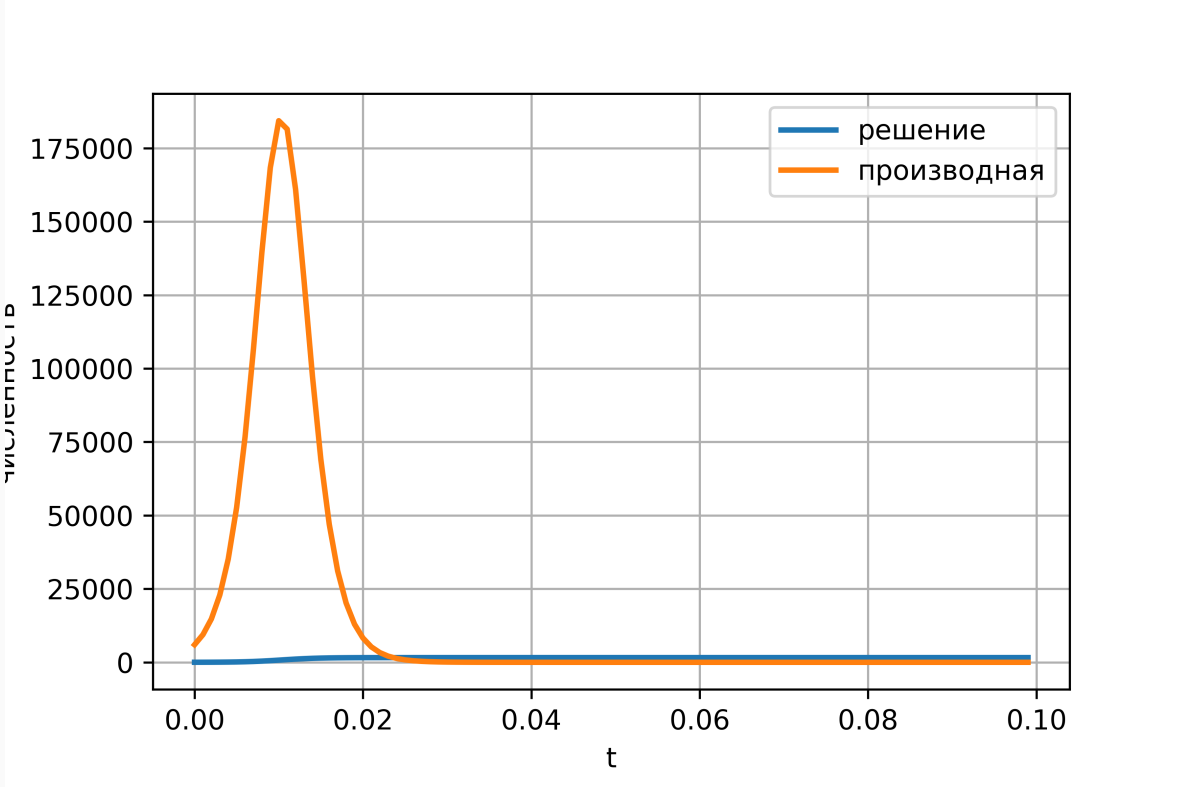

Figure 4: График для случая 2

максимальная скорость распространения при $t = 0.01$

График в третьем случае

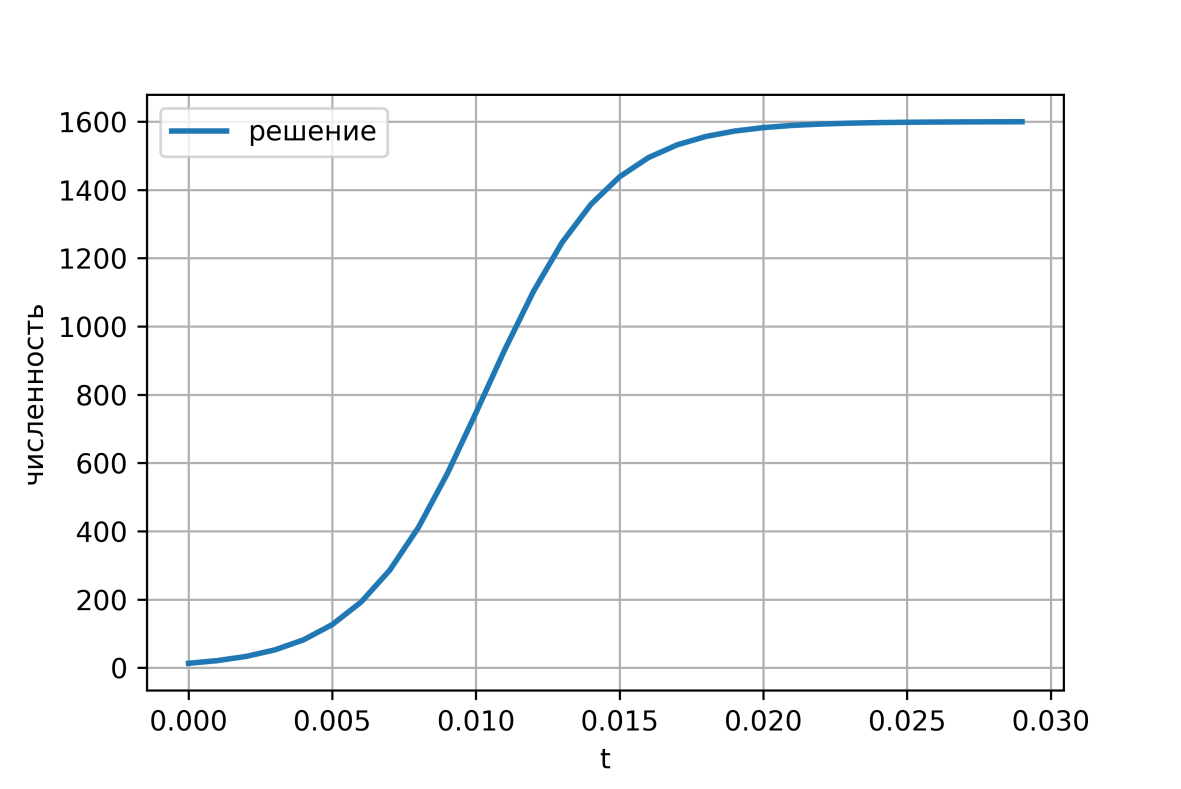

Figure 5: График для случая 3

Выводы по проделанной работе

Вывод

В ходе выполнения лабораторной работы была изучена модель эффективности рекламы и построены графики.