GOSTARIA DE BAIXAR TODAS AS LISTAS DO PROJETO MEDICINA DE UMA VEZ?

CLIQUE AQUI

ACESSE

WWW.PROJETOMEDICINA.COM.BR/PRODUTOS

Projeto Medicina

Estatística no ENEM

Questões de Estatística que caíram em anos anteriores do ENEM de 2009 a 2015.

01 - (ENEM/2009)

A tabela mostra alguns dados da emissão de dióxido de carbono de uma fábrica, em função do número de toneladas produzidas.

Produção (em toneladas)	Emissão de dióxido de carbono (em partes por milhão - ppm)
1,1	2,14
1,2	2,30
1,3	2,46
1,4	2,64
1,5	2,83
1,6	3,03
1,7	3,25
1,8	3,48
1,9	3,73
2,0	4,00

Cadernos do Gestar II, Matemática TP3.

Disponível em: www.mec.gov.br. Acesso em: 14 jul. 2009.

Os dados na tabela indicam que a taxa média de variação entre a emissão de dióxido de carbono (em ppm) e a produção (em toneladas) é

a) inferior a 0,18.
b) superior a 0,18 e inferior a 0,50.
c) superior a 0,50 e inferior a 1,50.
d) superior a 1,50 e inferior a 2,80.
e) superior a 2,80.

02 - (ENEM/2009)

Brasil e França têm relações comerciais há mais de 200 anos. Enquanto a França é a 5ª nação mais rica do planeta, o Brasil é a 10ª, e ambas se destacam na economia mundial. No entanto, devido a uma série de restrições, o comércio entre esses dois países ainda não é adequadamente explorado, como mostra a tabela seguinte, referente ao período 2003-2007.

Investimentos Bilaterais (em milhões de dólares)		
Ano	Brasil na França	França no Brasil
2003	367	825
2004	357	485
2005	354	1.458
2006	539	744
2007	280	1.214

Disponível em: www.cartacapital.com.br.
Acesso em: 7 jul. 2009.

Os dados da tabela mostram que, no período considerado, os valores médios dos investimentos da França no Brasil foram maiores que os investimentos do Brasil na França em um valor

a) inferior a 300 milhões de dólares.
b) superior a 300 milhões de dólares, mas inferior a 400 milhões de dólares.
c) superior a 400 milhões de dólares, mas inferior a 500 milhões de dólares.
d) superior a 500 milhões de dólares, mas inferior a 600 milhões de dólares.
e) superior a 600 milhões de dólares.

03 - (ENEM/2009)

Suponha que a etapa final de uma gincana escolar consista em um desafio de conhecimentos. Cada equipe escolheria 10 alunos para realizar uma prova objetiva, e a pontuação da equipe seria dada pela mediana das notas obtidas pelos alunos. As provas valiam, no máximo, 10 pontos cada. Ao final, a vencedora foi a equipe Ômega, com 7,8 pontos, seguida pela equipe Delta, com 7,6 pontos. Um dos alunos da equipe Gama, a qual ficou na terceira e última colocação, não pôde comparecer, tendo recebido nota zero na prova. As notas obtidas pelos 10 alunos da equipe Gama foram 10; 6,5; 8; 10; 7; 6,5; 7; 8; 6; 0.

Se o aluno da equipe Gama que faltou tivesse comparecido, essa equipe

a) teria a pontuação igual a 6,5 se ele obtivesse nota 0.
b) seria a vencedora se ele obtivesse nota 10.
c) seria a segunda colocada se ele obtivesse nota 8.
d) permaneceria na terceira posição, independentemente da nota obtida pelo aluno.
e) empataria com a equipe Ômega na primeira colocação se o aluno obtivesse nota 9.

04 - (ENEM/2009)

Na tabela, são apresentados dados da cotação mensal do ovo extra branco vendido no atacado, em Brasília, em reais, por caixa de 30 dúzias de ovos, em alguns meses dos anos 2007 e 2008.

Mês	Cotação	Ano
Outubro	R$ 83,00	2007
Novembro	R$ 73,10	2007
Dezembro	R$ 81,60	2007
Janeiro	R$ 82,00	2008
Fevereiro	R$ 85,30	2008
Março	R$ 84,00	2008
Abril	R$ 84,60	2008

De acordo com esses dados, o valor da mediana das cotações mensais do ovo extra branco nesse período era igual a

a) R$ 73,10.
b) R$ 81,50.
c) R$ 82,00.
d) R$ 83,00.
e) R$ 85,30.

05 -

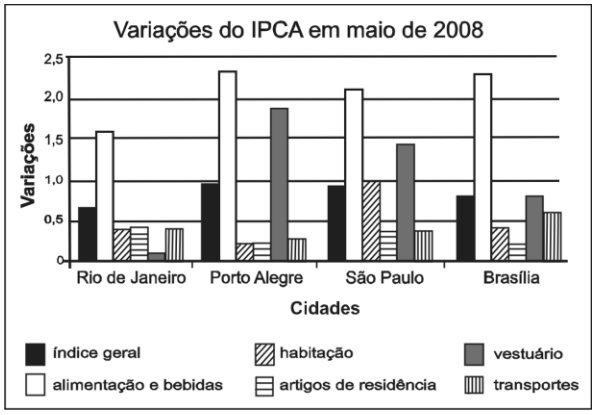

(ENEM/2009)

Para o cálculo da inflação, utiliza-se, entre outros, o Índice Nacional de Preços ao Consumidor Amplo (IPCA), que toma como base os gostos das famílias residentes nas áreas urbanas, com rendimentos mensais compreendidos entre um e quarenta salários mínimos. O gráfico a seguir mostra as variações do IPCA de quatro capitais brasileiras no mês de maio de 2008.

Disponível em: http://www.ibge.gov.br.
Acesso em: 05 jul. 2008 (adaptado).

Com base no gráfico, qual item foi determinante para a inflação de maio de 2008?

a) alimentação e bebidas.
b) artigos de residência

c) habitação
d) vestuário
e) transportes

06 -

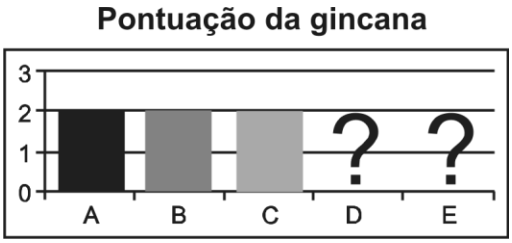

(ENEM/2009)

Cinco equipes A, B, C, D e E disputaram uma prova de gincana na qual as pontuações recebidas podiam ser 0, 1, 2 ou 3. A média das cinco equipes foi de 2 pontos.

As notas das equipes foram colocadas no gráfico a seguir, entretanto esqueceram de representar as notas da equipe D e da equipe E.

Mesmo sem aparecer as notas das equipes D e E, pode-se concluir que os valores da moda e da mediana são, respectivamente,

a) 1,5 e 2,0
b) 2,0 e 1,5
c) 2,0 e 2,0
d) 2,0 e 3,0
e) 3,0 e 2,0

07 -

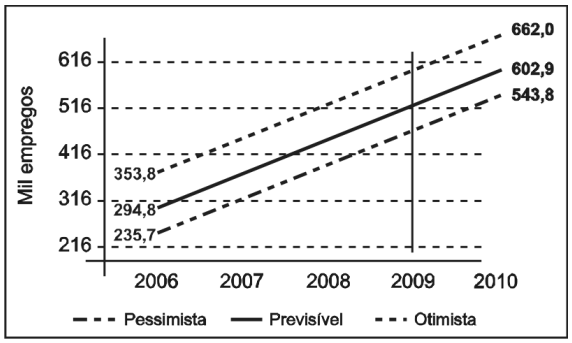

(ENEM/2009)

A importância do desenvolvimento da atividade turística no Brasil relaciona-se especialmente com os possíveis efeitos na redução da pobreza e das desigualdades por meio da geração de novos postos de trabalho e da contribuição para o desenvolvimento sustentável regional.
No gráfico são mostrados três cenários – pessimista, previsível, otimista – a respeito da geração de empregos pelo desenvolvimento de atividades turísticas.

De acordo com o gráfico, em 2009, o número de empregos gerados pelo turismo será superior a

a) 602.900 no cenário previsível
b) 660.000 no cenário otimista.
c) 316.000 e inferior a 416.000 no cenário previsível
d) 235.700 e inferior a 352.800 no cenário pessimista
e) 516.000 e inferior a 616.000 no cenário otimista

08 -

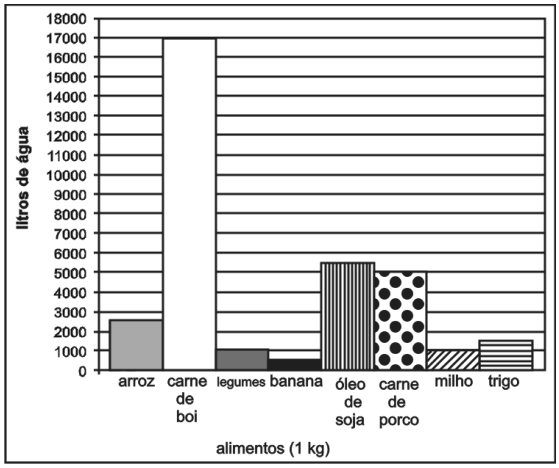

(ENEM/2009)

Nos últimos anos, o aumento da população, aliado ao crescente consumo de água, tem gerado inúmeras preocupações, incluindo o uso desta na produção de alimentos. O gráfico mostra a quantidade de litros de água necessária para a produção de 1 kg de alguns alimentos.

Com base no gráfico, para a produção de 100 kg de milho, 100 kg de trigo, 100 kg de arroz, 100 kg de carne de porco e 600 kg de carne de boi, a quantidade média necessária de água, por quilograma de alimento produzido, é aproximadamente igual a

a) 415 litros por quilograma
b) 11.200 litros por quilograma

c) 27.000 litros por quilograma
d) 2.240.000 litros por quilograma
e) 2.700.000 litros por quilograma

09 - (ENEM/2009)

Depois de jogar um dado em forma de cubo e de faces numeradas de 1 a 6, por 10 vezes consecutivas, e anotar o número obtido em cada jogada, constituiu-se a seguinte tabela de distribuição de frequências.

NÚMERO OBTIDO	FREQUÊNCIA
1	4
2	1
4	2
5	2
6	1

A média, mediana e moda dessa distribuição de frequências são, respectivamente

a) 3, 2 e 1
b) 3, 3 e 1
c) 3, 4 e 2
d) 5, 4 e 2
e) 6, 2 e 4

10 -

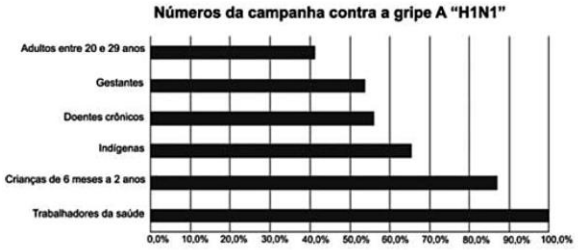

(ENEM/2010)

O gráfico expõe alguns números da gripe A-H1N1. Entre as categorias que estão em processo de imunização, uma já está completamente imunizada, a dos trabalhadores da saúde.

Época. 26 de abr. 2010 (adaptado).

De acordo com o gráfico, entre as demais categorias, a que está mais exposta ao vírus da gripe A-H1N1 é a categoria de

a) indígenas.
b) gestantes.
c) doentes crônicos.
d) adultos entre 20 e 29 anos.
e) crianças de 6 meses a 2 anos.

11 - (ENEM/2010)

Em uma corrida de regularidade, a equipe campeã é aquela em que o tempo dos participantes mais se aproxima do tempo fornecido pelos organizadores em cada etapa. Um campeonato foi organizado em 5 etapas, e o tempo médio de prova indicado pelos organizadores foi de 45 minutos por prova. No quadro, estão representados os dados estatísticos das cinco equipes mais bem classificadas.

Dados estatísticos das equipes mais bem classificadas (em minutos)

Equipes	Média	Moda	Desvio-padrão
Equipe I	45	40	5
Equipe II	45	41	4
Equipe III	45	44	1
Equipe IV	45	44	3
Equipe V	45	47	2

Utilizando os dados estatísticos do quadro, a campeã foi a equipe

a) I.
b) II.
c) III.
d) IV.
e) V.

12 - (ENEM/2010)

A classificação de um país no quadro de medalhas nos Jogos Olímpicos depende do número de medalhas de ouro que obteve na competição, tendo como critérios de desempate o número de medalhas de prata seguido do número de medalhas de bronze conquistados. Nas Olimpíadas de 2004, o Brasil foi o décimo sexto colocado no quadro de medalhas, tendo obtido 5 medalhas de ouro, 2 de prata e 3 de bronze. Parte desse quadro de medalhas é reproduzida a seguir.

Classificação	País	Medalhas de ouro	Medalhas de prata	Medalhas de bronze	Total de medalhas
8º	Itália	10	11	11	32
9º	Coreia do Sul	9	12	9	30
10º	Grã-Bretanha	9	9	12	30
11º	Cuba	9	7	11	27
12º	Ucrânia	9	5	9	23
13º	Hungria	8	6	3	17

Disponível em: http://www.quadroademedalhas.com.br.
Acesso em: 05 abr. 2010 (adaptado).

Se o Brasil tivesse obtido mais 4 medalhas de ouro, 4 de prata e 10 de bronze, sem alteração no número de medalhas dos demais países mostrados no quadro, qual teria sido a classificação brasileira no quadro de medalhas das Olimpíadas de 2004?

a) 13º
b) 12º
c) 11º
d) 10º
e) 9º

13 -

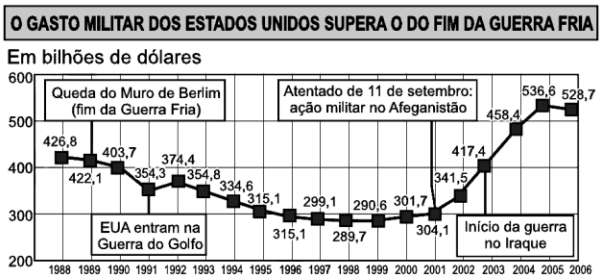

(ENEM/2010)

O gráfico a seguir apresenta o gasto militar dos Estados Unidos, no período de 1988 a 2006.

Almanaque Abril 2008. Editora Abril.

Com base no gráfico, o gasto militar no início da guerra no Iraque foi de

a) U$ 4.174.000,00.
b) U$ 41.740.000,00.
c) U$ 417.400.000,00.
d) U$ 41.740.000.000,00.
e) U$ 417.400.000.000,00.

14 -

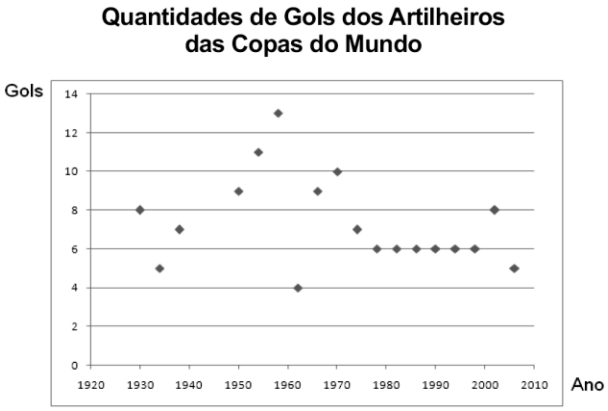

(ENEM/2010)

O gráfico apresenta a quantidade de gols marcados pelos artilheiros das Copas do Mundo desde a Copa de 1930 até a de 2006.

Disponível em: http://www.suapesquisa.com. Acesso em: 23 abr. 2010 (adaptado).

A partir dos dados apresentados, qual a mediana das quantidades de gols marcados pelos artilheiros das Copas do Mundo?

a) 6 gols
b) 6,5 gols
c) 7 gols
d) 7,3 gols
e) 8,5 gols

15 - (ENEM/2010)

Marco e Paulo foram classificados em um concurso. Para a classificação no concurso o candidato deveria obter média aritmética na pontuação igual ou superior a 14. Em caso de empate na média, o desempate seria em favor da pontuação mais regular. No quadro a seguir são apresentados os pontos obtidos nas provas de Matemática, Português e Conhecimentos Gerais, a média, a mediana e o desvio padrão dos dois candidatos.

Dados dos candidatos no concurso

	Matemática	Português	Conhecimentos Gerais	Média	Mediana	Desvio Padrão
Marco	14	15	16	15	15	0,32
Paulo	8	19	18	15	18	4,97

O candidato com pontuação mais regular, portanto mais bem classificado no concurso, é

a) Marco, pois a média e a mediana são iguais.
b) Marco, pois obteve menor desvio padrão.

c) Paulo, pois obteve a maior pontuação da tabela, 19 em Português.
d) Paulo, pois obteve maior mediana.
e) Paulo, pois obteve maior desvio padrão.

16 - (ENEM/2010)

O quadro seguinte mostra o desempenho de um time de futebol no último campeonato. A coluna da esquerda mostra o número de gols marcados e a coluna da direita informa em quantos jogos o time marcou aquele número de gols.

Gols marcados	Quantidade de partidas
0	5
1	3
2	4
3	3
4	2
5	2
6	1

Se X, Y e Z são, respectivamente, a média, a mediana e a moda desta distribuição, então

a) X = Y < Z.
b) Z < X = Y.
c) Y < Z < X.
d) Z < X < Y.
e) Z < Y < X.

17 -

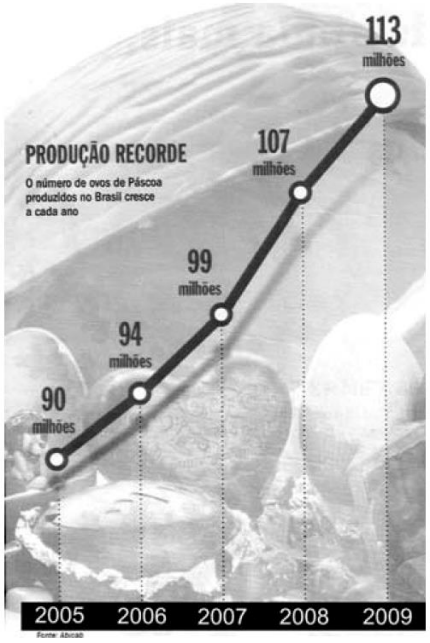

(ENEM/2010)

Para conseguir chegar a um número recorde de produção de ovos de Páscoa, as empresas brasileiras começam a se planejar para esse período com um ano de antecedência. O gráfico a seguir mostra o número de ovos de Páscoa produzidos no Brasil no período de 2005 a 2009.

Revista Veja. São Paulo: Abril, ed. 2107, nº 14, ano 42.

De acordo com o gráfico, o biênio que apresentou maior produção acumulada foi

a) 2004-2005.
b) 2005-2006.
c) 2006-2007.
d) 2007-2008.
e) 2008-2009.

18 - (ENEM/2011)

Uma equipe de especialistas do centro meteorológico de uma cidade mediu a temperatura do ambiente, sempre no mesmo horário, durante 15 dias intercalados, a partir do primeiro dia de um mês. esse tipo de procedimento é frequente, uma vez que os dados coletados servem de referência para estudos e verificação de tendências climáticas ao longo dos meses e anos.

As medições ocorridas nesse período estão indicadas no quadro:

Dia do mês	Temperatura (em °C)
1	15,5
3	14
5	13,5
7	18
9	19,5
11	20
13	13,5
15	13,5
17	18
19	20
21	18,5
23	13,5
25	21,5
27	20
29	16

Em relação à temperatura, os valores da média, mediana e moda são, respectivamente, iguais a

a) 17 °C, 17 °C e 13,5 °C.
b) 17 °C, 18 °C e 13,5 °C.
c) 17 °C, 13,5 °C e 18 °C.
d) 17 °C, 18 °C e 21,5 °C.
e) 17 °C, 13,5 °C e 21,5 °C.

19 - (ENEM/2011)

A participação dos estudantes na Olimpíada Brasileira de Matemática das Escolas Públicas (OBMEP) aumenta a cada ano. O quadro indica o percentual de medalhistas de ouro, por região, nas edições da OBMEP de 2005 a 2009:

Região	2005	2006	2007	2008	2009
Norte	2%	2%	1%	2%	1%
Nordeste	18%	19%	21%	15%	19%
Centro-Oeste	5%	6%	7%	8%	9%
Sudeste	55%	61%	58%	66%	60%
Sul	21%	12%	13%	9%	11%

Disponível em: http://www.obmep.org.br. Acesso em: abr. 2010 (adaptado).

Em relação às edições de 2005 a 2009 da OBMEP, qual o percentual médio de medalhistas de ouro da região Nordeste?

a) 14,6%
b) 18,2%

c) 18,4%
d) 19,0%
e) 21,0%

20 -

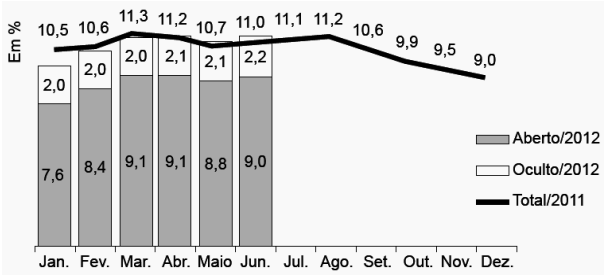

(ENEM/2014)

O gráfico apresenta as taxas de desemprego durante o ano de 2011 e o primeiro semestre de 2012 na região metropolitana de São Paulo. A taxa de desemprego total é a soma das taxas de desemprego aberto e oculto.

Suponha que a taxa de desemprego oculto do mês de dezembro de 2012 tenha sido a metade da mesma taxa em junho de 2012 e que a taxa de desemprego total em dezembro de 2012 seja igual a essa taxa em dezembro de 2011.

Disponível em: www.dieese.org.br.
Acesso em: 1 ago. 2012 (fragmento).

Nesse caso, a taxa de desemprego aberto de dezembro de 2012 teria sido, em termos percentuais, de

a) 1,1.
b) 3,5.
c) 4,5.
d) 6,8.
e) 7,9.

21 -

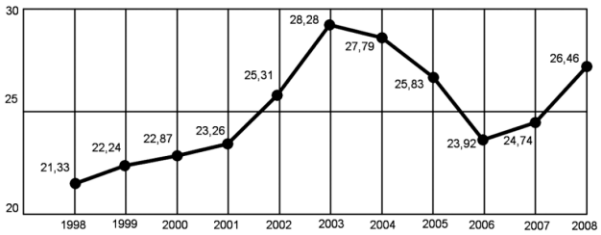

(ENEM/2011)

O termo agronegócio não se refere apenas à agricultura e à pecuária, pois as atividades ligadas a essa produção incluem fornecedores de equipamentos, serviços para a zona rural, industrialização e comercialização dos produtos.

O gráfico seguinte mostra a participação percentual do agronegócio no PIB brasileiro:

Centro de Estudos Avançados em Economia Aplicada (CEPEA). **Almanaque abril 2010**. São Paulo: Abril, ano 36 (adaptado).

Esse gráfico foi usado em uma palestra na qual o orador ressaltou uma queda da participação do agronegócio no PIB brasileiro e a posterior recuperação dessa participação, em termos percentuais.

Segundo o gráfico, o período de queda ocorreu entre os anos de

a) 1998 e 2001.
b) 2001 e 2003.
c) 2003 e 2006.
d) 2003 e 2007.
e) 2003 e 2008.

22 - (ENEM/2012)

A tabela a seguir mostra a evolução da receita bruta anual nos três últimos anos de cinco microempresas (ME) que se encontram à venda.

ME	2009 (em milhares) de reais	2010 (em milhares) de reais	2011 (em milhares) de reais
AlfinetesV	200	220	240
BalasW	200	230	200
ChocolatesX	250	210	215
PizzariaY	230	230	230
TecelagemZ	160	210	245

Um investidor deseja comprar duas das empresas listadas na tabela. Para tal, ele calcula a média da receita bruta anual dos últimos três anos (de 2009 até 2011) e escolhe as duas empresas de maior média anual.

As empresas que este investidor escolhe comprar são

a) Balas W e Pizzaria Y.
b) Chocolates X e Tecelagem Z.
c) Pizzaria Y e Alfinetes V.

d) Pizzaria Y e Chocolates X.
e) Tecelagem Z e Alfinetes V.

23 - (ENEM/2012)

Um produtor de café irrigado em Minas Gerais recebeu um relatório de consultoria estatística, constando, entre outras informações, o desvio padrão das produções de uma safra dos talhões de suas propriedades. Os talhões têm a mesma área de 30 000 m^2 e o valor obtido para o desvio padrão foi de 90 kg/talhão. O produtor deve apresentar as informações sobre a produção e a variância dessas produções em sacas de 60 kg por hectare (10 000 m^2).

A variância das produções dos talhões expressa em $(\text{sacas/hectare})^2$ e

a) 20,25.
b) 4,50.
c) 0,71
d) 0,50.
e) 0,25.

24 -

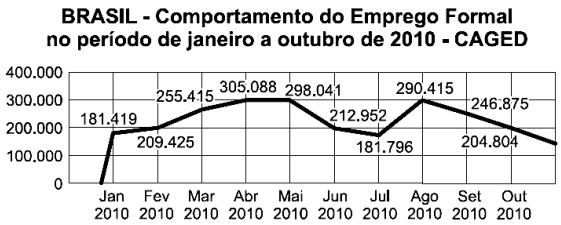

(ENEM/2012)

O gráfico apresenta o comportamento de emprego formal surgido, segundo o CAGED, no período de janeiro de 2010 a outubro de 2010.

Disponível em: www.mte.gov.br. Acesso em: 28 fev. 2012 (adaptado)

Com base no gráfico, o valor da parte inteira da mediana dos empregos formais surgidos no período é

a) 212 952.
b) 229 913.
c) 240 621.
d) 255 496.
e) 298 041.

25 - (ENEM/2013)

Cinco empresas de gêneros alimentícios encontram-se à venda. Um empresário, almejando ampliar os seus investimentos, deseja comprar uma dessas empresas. Para escolher qual delas irá comprar, analisa o lucro (em milhões de reais) de cada uma delas, em função de seus tempos (em anos) de existência, decidindo comprar a empresa que apresente o maior lucro médio anual.

O quadro apresenta o lucro (em milhões de reais) acumulado ao longo do tempo (em anos) de existência de cada empresa.

Empresa	Lucro (em milhões de reais)	Tempo (em anos)
F	24	3,0
G	24	2,0
H	25	2,5
M	15	1,5
P	9	1,5

O empresário decidiu comprar a empresa

a) F.
b) G.
c) H.
d) M.
e) P.

26 - (ENEM/2014)

Os candidatos K, L, M, N e P estão disputando uma única vaga de emprego em uma empresa e fizeram provas de português, matemática, direito e informática. A tabela apresenta as notas obtidas pelos cinco candidatos.

Candidatos	Português	Matemática	Direito	Informática
K	33	33	33	34
L	32	39	33	34
M	35	35	36	34
N	24	37	40	35
P	36	16	26	41

Segundo o edital de seleção, o candidato aprovado será aquele para o qual a mediana das notas obtidas por ele nas quatro disciplinas for a maior.

O candidato aprovado será

a) K.
b) L.
c) M.
d) N.

e) P.

27 - (ENEM/2014)

Ao final de uma competição de ciências em uma escola, restaram apenas três candidatos. De acordo com as regras, o vencedor será o candidato que obtiver a maior média ponderada entre as notas das provas finais nas disciplinas química e física, considerando, respectivamente, os pesos 4 e 6 para elas. As notas são sempre números inteiros. Por questões médicas, o candidato II ainda não fez a prova final de química. No dia em que sua avaliação for aplicada, as notas dos outros dois candidatos, em ambas as disciplinas, já terão sido divulgadas.

O quadro apresenta as notas obtidas pelos finalistas nas provas finais.

Candidato	Química	Física
I	20	23
II	x	25
III	21	18

A menor nota que o candidato II deverá obter na prova final de química para vencer a competição é

a) 18.
b) 19.
c) 22.
d) 25.
e) 26.

28 - (ENEM/2014)

Uma loja que vende sapatos recebeu diversas reclamações de seus clientes relacionadas à venda de sapatos de cor branca ou preta. Os donos da loja anotaram as numerações dos sapatos com defeito e fizeram um estudo estatístico com o intuito de reclamar com o fabricante.

A tabela contém a média, a mediana e a moda desses dados anotados pelos donos.

Estatísticas sobre as numerações dos sapatos com defeito			
	Média	Mediana	Moda
Numerações dos sapatos com defeito	36	37	38

Para quantificar os sapatos pela cor, os donos representaram a cor branca pelo número 0 e a cor preta pelo número 1. Sabe-se que a média da distribuição desses zeros e uns é igual a 0,45.

Os donos da loja decidiram que a numeração dos sapatos com maior número de reclamações e a cor com maior número de reclamações não serão mais vendidas.

A loja encaminhou um ofício ao fornecedor dos sapatos, explicando que não serão mais encomendados os sapatos de cor

a) branca e os de número 38.
b) branca e os de número 37.
c) branca e os de número 36.
d) preta e os de número 38.
e) preta e os de número 37.

29 - (ENEM/2014)

Um pesquisador está realizando várias séries de experimentos com alguns reagentes para verificar qual o mais adequado para a produção de um determinado produto. Cada série consiste em avaliar um dado reagente em cinco experimentos diferentes. O pesquisador está especialmente interessado naquele reagente que apresentar a maior quantidade dos resultados de seus experimentos acima da média encontrada para aquele reagente. Após a realização de cinco séries de experimentos, o pesquisador encontrou os seguintes resultados:

	Reagente 1	Reagente 2	Reagente 3	Reagente 4	Reagente 5
Experimento 1	1	0	2	2	1
Experimento 2	6	6	3	4	2
Experimento 3	6	7	8	7	9
Experimento 4	6	6	10	8	10
Experimento 5	11	5	11	12	11

Levando-se em consideração os experimentos feitos, o reagente que atende às expectativas do pesquisador é o

a) 1.
b) 2.
c) 3.
d) 4.
e) 5.

30 -

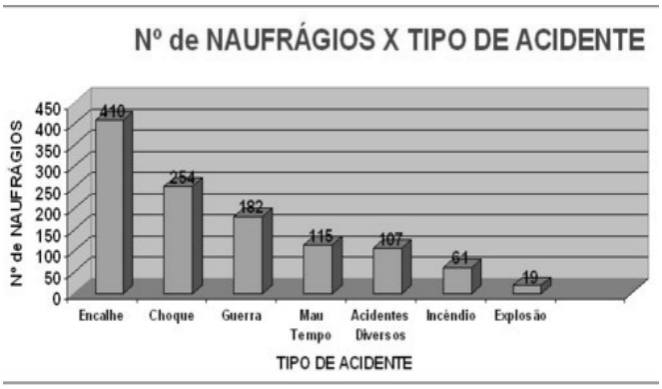

(ENEM/2009)

Tragédias, causadas pelas forças da natureza ou pelo homem, acontecem em todo lugar. Na maioria das vezes, nem há como prevê-las, mas muitas vezes elas acontecem pela falta de recursos para evitá-las, pela falta de infraestrutura para minorar suas consequências ou simplesmente por ignorância da população e falta de uma política de segurança mais rígida.

A seguir, tem-se um gráfico que mostra a estatística de naufrágios de navios nas costas brasileiras.

Dados extraídos em 01.2005 - 1905 naufrágios no SINAU
Disponível em: <http://www.naufragiosdobrasil.com.br/estatistica.htm>.
Acesso em 24 abr 2009

Observando o gráfico, é correto afirmar que os tipos de acidentes que estão acima da média de acidentes são

a) guerra, mau tempo e acidentes diversos.
b) acidentes diversos, incêndios e explosão.
c) encalhe, choque e guerra.
d) encalhe, choque, guerra e mau tempo.
e) incêndio e explosão.

31 -

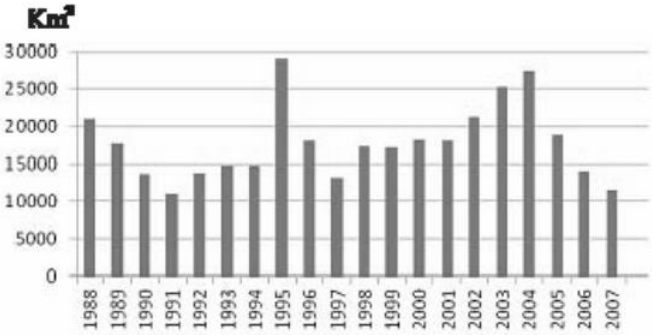

(ENEM/2009)

Nas últimas décadas, desencadeou-se uma discussão quanto ao papel da Amazônia no equilíbrio da biosfera e sobre as consequências que sua devastação poderá trazer para o clima do planeta. No gráfico a seguir, está representada, em quilômetros quadrados, a evolução da área que foi desmatada na floresta amazônica entre 1988 e 2007.

Disponível em: <http://www.inpe.br>.
Acesso em 10 out. 2008. (com adaptações).

De acordo com os dados, o biênio em que ocorreu o maior desmatamento acumulado foi

a) 1988–1989.
b) 1994–1995.
c) 1995–1996.
d) 2000–2001.
e) 2003–2004.

32 - (ENEM/2009)

Em uma fazenda com 24 porcas matrizes na segunda gestação, todas de mesma idade e reproduzindo, foram obtidos os seguintes dados com relação ao número de porquinhos nascido vivos.

10	13	11	12
11	11	12	10
10	10	10	12

A média ME e a moda MO, dessa distribuição, do número de porquinhos por matriz, são

a) ME = 11 e MO =10.
b) ME = 11 e MO =13.
c) ME = 11,5 e MO =10.
d) ME = 11,5 e MO =13.
e) ME = 11 e MO =11.

33 -

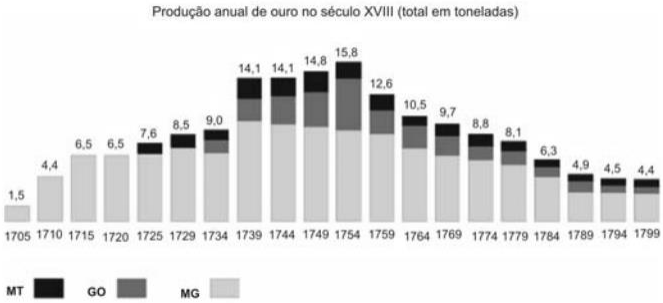

(ENEM/2009)

No período do Brasil Colônia, a Coroa Portuguesa desenvolveu várias políticas de exploração do seu território. Ao longo de trezentos anos, foram realizadas muitas atividades exploratórias. No século XVIII, movida pelas expedições Bandeiras e pela expansão territorial, a província de Minas Gerais alcançou o auge na mineração de ouro.

O gráfico a seguir mostra a evolução da produção de ouro nos estados de Mato Grosso (MT), Goiás (GO) e Minas Gerais (MG) entre os anos de 1705 e 1799.

IstoÉ Brasil 500 Anos. Atlas Histórico. São Paulo: Três, 2000. p. 28.

O apogeu da mineração de ouro no Brasil ocorreu no período 1739-1754. A taxa média de crescimento anual neste período foi de

a) 3,92%.
b) 11,3%.
c) 14,7%.
d) 42,5%.
e) 56,7%.

34 - (ENEM/2009)

O quadro a seguir apresenta dados sobre a frota de veículos, e as estatísticas de acidentes de trânsito no Brasil no período compreendido entre 2003 e 2006.

	2003	2004	2005	2006
frota de veículos	36.658.501	39.240.875	42.071.961	45.400.000
acidentes com vítimas	333.592	344.927	383.276	dados não disponíveis
veículos por 100 habitantes	20,7	21,6	22,8	24,3
acidentes com vítimas a cada 10.000 veículos	91,0	87,9	91,1	dados não disponíveis

Anuário Estatístico de Acidentes de Trânsito.
DENATRAN/RENAEST, 2006 (com adaptações).

Suponha que, em 2006, o indicador relativo à quantidade de acidentes com vítimas a cada 10.000 veículos tenha sido a média dos valores correspondentes a esse indicador nos anos de 2003 a 2005. Nesse caso, o total de acidentes com vítimas ocorridos em 2006 foi igual a

a) 353.932.
b) 399.066.
c) 408.600.
d) 413.594.
e) 433.053.

35 - (ENEM/2011)

Os alunos da 3ª série do ensino médio da escola Z fizeram dois simulados de matemática, cada um com 8 questões de múltipla escolha, no valor de 0,5 ponto cada. Há apenas uma alternativa correta por questão. O quadro mostra o percentual de alunos que acertaram cada questão, em cada um dos simulados.

	Q1	Q2	Q3	Q4	Q5	Q6	Q7	Q8
SIMULADO A	60%	50%	80%	30%	20%	60%	30%	10%
SIMULADO B	80%	30%	60%	30%	40%	90%	10%	10%

Sabendo-se que o número de alunos que fizeram os simulados foi o mesmo, a média geral da turma, considerando as notas dos dois simulados, mais aproximada, é de,

a) 7,4.
b) 3,7.
c) 3,4.
d) 1,9.
e) 1,7.

36 - (ENEM/2011)

Uma universidade decidiu promover uma coleta de informações que fornecesse dados para implementar ações destinadas à recuperação de estudantes que consumiam drogas no *campus*, cujo objetivo era reabilitar os usuários. O resultado dessa coleta é apresentado no quadro:

Tipos diferentes de drogas utilizadas	Quantidade de estudantes	Frequência relativa acumulada
0	140	0,14
1	100	0,24
2	400	0,64
3	80	0,72
4	180	0,90
5	50	0,95
6	50	1,00
Total	1 000	

A universidade tinha como objetivo que o programa atingisse, no mínimo, metade dos usuários de drogas. No entanto, antes de verificar os dados da coleta, decidiu que abriria um grupo de apoio apenas para estudantes que consumissem mais de dois tipos diferentes de droga.

De acordo com as informações anteriores, a universidade atingiu seu objetivo?

a) Sim, porque o grupo de apoio trabalharia com 88% dos alunos envolvidos com drogas.
b) Sim, porque o grupo de apoio trabalharia com 58% dos alunos envolvidos com drogas.
c) Não, porque o grupo de apoio trabalharia apenas com 40% dos alunos envolvidos com drogas.
d) Não, porque o grupo de apoio trabalharia apenas com 38% dos alunos envolvidos com drogas.
e) Não, porque o grupo de apoio trabalharia apenas com 36% dos alunos envolvidos com drogas.

37 - (ENEM/2011)

O quadro indica a quantidade de pontos marcados, em quatro partidas, por cinco jogadores de uma mesma equipe de basquete.

jogador	1ª partida	2ª partida	3ª partida	4ª partida
A	31	22	18	9
B	15	25	25	15
C	20	23	19	18
D	18	22	24	16
E	17	19	20	24

Como todos os jogadores obtiveram a mesma média de pontos por partida, para definir quem, entre os cinco atletas, foi o de melhor rendimento, o técnico da equipe resolveu escolher aquele de maior regularidade.

Dessa forma, ele escolheu o jogador

a) A.
b) B.
c) C.
d) D.
e) E.

38 - (ENEM/2012)

O consumo de energia elétrica, nos últimos meses, na casa de uma família, é mostrado nas seguintes tabelas.

	set./2011	out./2011	nov./2011
Consumo (kwh)	292	284	301

	dez./2011	jan./2012	fev./2012
Consumo (kwh)	292	281	242

A média do consumo mensal de energia elétrica na casa dessa família, de setembro de 2011 a fevereiro de 2012, é

a) 280.
b) 282.

c) 284.
d) 288.
e) 292.

39 - (ENEM/2012)

Acidentes banais como escorregões, quedas e tropeços se tornaram a segunda maior causa de morte na humanidade. A tabela a seguir mostra alguns tipos de acidentes e sua incidência, em milhares, no ano de 2009, nos EUA.

Tipos de acidentes	Machucados em 2009
Andando a cavalo	80
Andando de bicicleta	400
Acidentes na cama	500
Acidentes na piscina	160
Acidentes no banheiro	400
Jogando futebol	200

SOLEIRO, R. et al. Os novos jeitos de morrer.
Superinteressante, dez. 2011 (adaptado).

Considerando os dados apresentados, a média de machucados em 2009, em milhares, nos EUA, foi igual a

a) 200.
b) 268.
c) 290.
d) 300.
e) 330.

40 - (ENEM/2012)

Uma aluna registrou as notas de matemática obtidas nos 3 primeiros bimestres do ano letivo e seus respectivos pesos no quadro a seguir.

Bimestre	Nota	Peso
1	2,5	1
2	5,8	2
3	7,4	3

Ela ainda não sabe qual será sua nota de matemática no quarto bimestre, mas sabe que o peso dessa nota na média final é 4. As notas variam de zero a dez, sendo permitida apenas uma casa na parte decimal (caso contrário a nota será arredondada, usando como critério "se o algarismo da segunda casa decimal é maior ou igual a 5, então o algarismo na primeira casa decimal será acrescido de uma unidade"). A média final mínima para aprovação na escola dessa aluna é 7. Se ela obtiver média final inferior a 7, precisará realizar uma outra prova que substitua a menor das notas bimestrais, de modo a alcançar a média 7 (mantidos os mesmos pesos anteriores).

Se essa aluna precisar realizar uma prova para substituir a nota que obteve no primeiro bimestre, e tal nota precisar ser igual a 4,8, é porque a nota que ela obteve no quarto bimestre foi

a) 2,3.
b) 7,3.
c) 7,9.
d) 9,2.
e) 10,0.

41 - (ENEM/2013)

Uma escola da periferia de São Paulo está com um projeto em parceria com as universidades públicas. Nesse projeto piloto, cada turma encaminhará um aluno que esteja apresentando dificuldades de aprendizagem para um acompanhamento especializado. Para isso, em cada turma, foram aplicadas 7 avaliações diagnósticas. Os resultados obtidos em determinada turma foram os seguintes:

	Aluno 1	Aluno 2	Aluno 3	Aluno 4	Aluno 5
Avaliação 1	4,2	8	8	9	6
Avaliação 2	4,2	2,5	5	3,5	8
Avaliação 3	3,2	1	0,5	5	4
Avaliação 4	3,2	4	3	8,5	7
Avaliação 5	3,5	3	2,5	3,5	9
Avaliação 6	4,2	4	4,6	7	7
Avaliação 7	3,2	8	8,6	6	6

Sabendo que o projeto visa atender o aluno que apresentar a menor média nas avaliações, deverá ser encaminhado o aluno

a) 1.
b) 2.
c) 3.
d) 4.
e) 5.

42 -

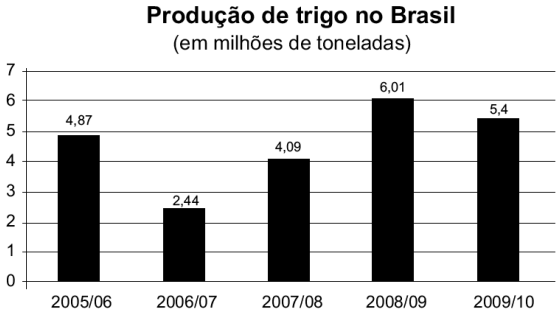

(ENEM/2013)

O gráfico mostra estimativas da produção brasileira de trigo em safras recentes:

Globo Rural, São Paulo, jun. 2009 (adaptado).

A média da produção brasileira de trigo de 2005/06 a 2009/10, em milhões de toneladas, é de

a) 4,87.
b) 4,70.
c) 4,56.
d) 4,49.
e) 4,09.

43 - (ENEM/2014)

A tabela apresenta uma estimativa da evolução da população brasileira por faixa etária, em milhões de pessoas, para 2020, 2030 e 2045.

Ano / Faixa etária	2020	2030	2045
Até 14 anos	49	48	48
De 15 a 49 anos	111	112	110
De 50 anos ou mais	50	63	78
Total	**210**	**223**	**236**

STEFANO, F. Mais velho e mais rico: os ganhos da maturidade.
Exame, ed. 1 003, ano 45, n. 21, 2 nov. 2011 (adaptado).

Com base na tabela, o valor que mais se aproxima da média dos percentuais da população brasileira na faixa etária até 14 anos, nos anos de 2020, 2030 e 2045, é

a) 21,5.
b) 21,7.
c) 48,0.
d) 48,3.
e) 48,5.

44 - (ENEM/2014)

Os sistemas de cobrança dos serviços de táxi nas cidades A e B são distintos. Uma corrida de táxi na cidade A é calculada pelo valor fixo da bandeirada, que é de R$ 3,45, mais R$ 2,05 por quilômetro rodado. Na cidade B, a corrida é calculada pelo valor fixo da bandeirada, que é R$ 3,60, mais R$ 1,90 por quilômetro rodado.

Uma pessoa utilizou o serviço de táxi nas duas cidades para percorrer a mesma distância de 6 km.

Qual o valor que mais se aproxima da diferença, em reais, entre as médias do custo por quilômetro rodado ao final das duas corridas?

a) 0,75
b) 0,45
c) 0,38
d) 0,33
e) 0,13

45 - (ENEM/2014)

Os salários, em reais, dos funcionários de uma empresa são distribuídos conforme o quadro:

Valor do salário (R$)	622,00	1 244,00	3 110,00	6 220,00
Número de funcionários	24	1	20	3

A mediana dos valores dos salários dessa empresa é, em reais,

a) 622,00.
b) 933,00.
c) 1 244,00.
d) 2 021,50.
e) 2 799,00.

46 - (ENEM/2014)

Para as pessoas que não gostam de correr grandes riscos no mercado financeiro, a aplicação em caderneta de poupança é indicada, pois, conforme a tabela (período 2005 até 2011), a rentabilidade apresentou pequena variação.

Ano	Rentabilidade (%)
2005	7,0
2006	4,9
2007	6,4
2008	6,2
2009	7,2
2010	6,8
2011	7,0

Com base nos dados da tabela, a mediana dos percentuais de rentabilidade, no período observado, é igual a

a) 6,2.
b) 6,5.
c) 6,6.
d) 6,8.
e) 7,0.

47 - (ENEM/2014)

O quadro a seguir indica a quantidade de medalhas obtidas por atletas brasileiros nos Jogos Olímpicos de 1976 a 2008.

Ano	Número de medalhas
1976	2
1980	4
1984	8
1988	6
1992	3
1996	15
2000	12
2004	10
2008	15

A mediana e a média do número de medalhas obtidas pelos atletas brasileiros nos Jogos Olímpicos de 1976 a 2008 são, respectivamente, iguais a

a) 7 e 7,5.
b) 7 e 8,3.
c) 8 e 7,5.
d) 8 e 8,3.
e) 15 e 8,3.

48 - (ENEM/2014)

O Índice Nacional de Preços ao Consumidor Amplo (IPCA) mede a variação dos custos dos gastos no período do primeiro ao último dia de cada mês de referência. O quadro a seguir mostra informações sobre o IPCA dos meses de janeiro a outubro de 2011.

Mês/ano	Índice do mês (em %)
Out./2011	0,43
Set./2011	0,53
Ago./2011	0,37
Jul./2011	0,16
Jun./2011	0,15
Maio/2011	0,47
Abr./2011	0,77
Mar./2011	0,79
Fev./2011	0,80
Jan./2011	0,83

Índice Nacional de Preços ao Consumidor Amplo. 2011.
Disponível em www.portalbrasil/ipca.htm

De acordo com as informações dadas, a mediana e a média aritmética do ICPA, de janeiro a outubro de 2011, são, respectivamente,

a) 0,53 e 0,50.
b) 0,50 e 0,53.
c) 0,50 e 0,49.
d) 0,49 e 0,50.
e) 0,49 e 0,53.

49 - (ENEM/2014)

O ibope entrevistou 100 pessoas que assistiram à estreia da versão 2011 do Rock in Rio, no dia 23 de setembro de 2011, sendo que os entrevistados atribuíram uma nota de 0 (zero) a 10 (dez) para o dia da estreia do evento. A média das notas dos entrevistados foi 9,3 e 64 pessoas derem nota 10 ao evento no dia de estreia.

Disponível em: http://g1.globo.com.
Acesso em: 12 nov. 2011 (adaptado).

Desta forma, a melhor aproximação para a média das demais notas (diferentes de 10) do dia de estreia foi

a) 8,05.
b) 8,60.
c) 9,30.
d) 9,65.
e) 9,75.

50 -

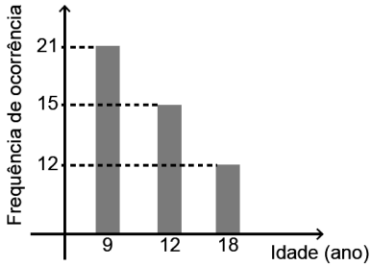

(ENEM/2015)

Uma pessoa, ao fazer uma pesquisa com alguns alunos de um curso, coletou as idades dos entrevistados e organizou esses dados em um gráfico.

Qual a moda das idades, em anos, dos entrevistados?

a) 9
b) 12
c) 13
d) 15
e) 21

51 - (ENEM/2015)

Cinco amigos marcaram uma viagem à praia em dezembro. Para economizar, combinaram de ir num único carro. Cada amigo anotou quantos quilômetros seu carro fez, em média, por litro de gasolina, nos meses de setembro, outubro e novembro. Ao final desse trimestre, calcularam a média dos três valores obtidos para escolherem o carro mais econômico, ou seja, o que teve a maior média. Os dados estão representados na tabela:

Carro	Desempenho médio mensal (km/litro)		
	Setembro	Outubro	Novembro
I	6,2	9,0	9,3
II	6,7	6,8	9,5
III	8,3	8,7	9,0
IV	8,5	7,5	8,5
V	8,0	8,0	8,0

Qual carro os amigos deverão escolher para a viagem?

a) I
b) II
c) III
d) IV
e) V

52 - (ENEM/2015)

Em uma seletiva para a final dos 100 metros livres de natação, numa olimpíada, os atletas, em suas respectivas raias, obtiveram os seguintes tempos:

Raia	1	2	3	4	5	6	7	8
Tempo (segundo)	20,90	20,90	20,50	20,80	20,60	20,60	20,90	20,96

A mediana dos tempos apresentados no quadro é

a) 20,70.
b) 20,77.
c) 20,80.
d) 20,85.
e) 20,90.

53 - (ENEM/2015)

Um concurso é composto por cinco etapas. Cada etapa vale 100 pontos. A pontuação final de cada candidato é a média de suas notas nas cinco etapas. A classificação obedeça à ordem decrescente das pontuações finais. O critério de desempate baseia-se na maior pontuação na quinta etapa.

Candidato	Média nas quatro primeiras etapas	Pontuação na quinta etapa
A	90	60
B	85	85
C	80	95
D	60	90
E	60	100

A ordem de classificação final desse concurso é

a) A, B, C, E, D.
b) B, A, C, E, D.
c) C, B, E, A, D.
d) C, B, E, D, A.
e) E, C, D, B, A.

GABARITO:

1) Gab: D
2) Gab: D
3) Gab: D
4) Gab: D
5) Gab: A
6) Gab: C
7) Gab: E
8) Gab: B
9) Gab: B
10) Gab: D
11) Gab: C
12) Gab: B
13) Gab: E
14) Gab: B
15) Gab: B
16) Gab: E
17) Gab: E
18) Gab: B
19) Gab: C
20) Gab: E
21) Gab: C
22) Gab: D
23) Gab: E
24) Gab: B
25) Gab: B
26) Gab: D
27) Gab: A
28) Gab: A
29) Gab: B
30) Gab: C
31) Gab: E
32) Gab: A
33) Gab: B
34) Gab: C
35) Gab: E
36) Gab: A
37) Gab: C
38) Gab: B
39) Gab: C
40) Gab: C
41) Gab: A
42) Gab: C
43) Gab: B
44) Gab: E
45) Gab: B
46) Gab: D
47) Gab: D
48) Gab: B
49) Gab: A
50) Gab: A
51) Gab: C
52) Gab: D
53) Gab: B