请使用微信扫描二维码查看解析

2019 年全国 1 高考

数学文科试卷

橘子数学开源题库社区: www.mathcrowd.cn

满分 150 分, 120 分钟完成, 允许使用计算器，答案一律写在答题纸上.

一. 选择题　本大题共 12 小题，共 60 分

1. 设 $z=\dfrac{3-\mathrm{i}}{1+2\mathrm{i}}$, 则 $|z|=$ ____ .

A. 2　　B. $\sqrt{3}$　　C. $\sqrt{2}$　　D. 1

2. 已知集合 $U=\{1,2,3,4,5,6,7\}$,$A=\{2,3,4,5\}$,$B=\{2,3,6,7\}$, 则 $B\cap C_UA=$ ____ .

A. $\{1,6\}$　　B. $\{1,7\}$　　C. $\{6,7\}$　　D. $\{1,6,7\}$

3. 已知 $a=\log_2 0.2$,$b=2^{0.2}$,$c=0.2^{0.3}$, 则 ____ .

A. $a<b<c$　　B. $a<c<b$　　C. $c<a<b$　　D. $b<c<a$

4.

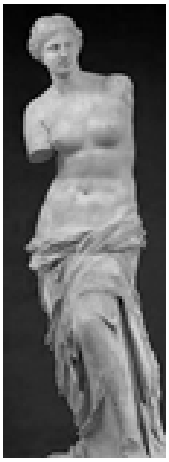

图 1: 第 4 题

古希腊时期, 人们认为最美人体的头顶至肚脐的长度与肚脐至足底的长度之比是 $\dfrac{\sqrt{5}-1}{2}$($\dfrac{\sqrt{5}-1}{2}\approx 0.618$, 称为黄金分割比例), 著名的" 断臂维纳斯" 便是如此.
此外, 最美人体的头顶至咽喉的长度与咽喉至肚脐的长度之比也是 $\dfrac{\sqrt{5}-1}{2}$.
若某人满足上述两个黄金分割比例, 且腿长为 105cm, 头顶至脖子下端的长度为 26cm, 则其身高可能是 ____ .

A. 165cm　　B. 175cm　　C. 185cm　　D. 190cm

5.

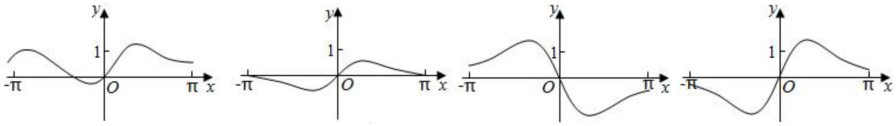

图 2: 第 5 题

函数 $f(x)=\dfrac{\sin x+x}{\cos x+x^2}$ 在 $[-\pi,\pi]$ 的图象大致为 _____ .

A. 见下图　　B. 见下图　　C. 见下图　　D. 见下图

6. 某学校为了解 1000 名新生的身体素质, 将这些学生编号为 1,2,$\cdots$ 1000, 从这些新生中用系统抽样方法等距抽取 100 名学生进行体质测试, 若 46 号学生被抽到, 则下面 4 名学生中被抽到的是 _____ .

A. 8 号学生　　B. 200 号学生　　C. 616 号学生　　D. 815 号学生

7. $\tan 255^\circ=$ _____ .

A. $-2-\sqrt{3}$　　B. $-2+\sqrt{3}$　　C. $2-\sqrt{3}$　　D. $2+\sqrt{3}$

8. 已知非零向量 $\vec{a},\vec{b}$ 满足 $|\vec{a}|=2|\vec{b}|$, 且 $(\vec{a}-\vec{b})\perp\vec{b}$, 则 $\vec{a}$ 与 $\vec{b}$ 的夹角为 _____ .

A. $\dfrac{\pi}{6}$　　B. $\dfrac{\pi}{3}$　　C. $\dfrac{2\pi}{3}$　　D. $\dfrac{5\pi}{6}$

9.

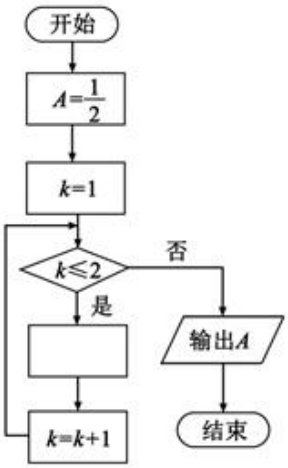

图 3: 第 9 题

如图是求 $\dfrac{1}{2+\dfrac{1}{2+\dfrac{1}{2}}}$ 的程序框图, 图中空白框中应填入 _____ .

A. $A=\dfrac{1}{2+A}$　　B. $A=2+\dfrac{1}{A}$　　C. $A=\dfrac{1}{1+2A}$　　D. $A=1+\dfrac{1}{2A}$

请使用微信扫描二维码查看解析

10. 双曲线 C：$\dfrac{x^2}{a^2}-\dfrac{y^2}{b^2}=1(a>0,b>0)$ 的一条渐近线的倾斜角为 130°, 则 C 的离心率为 _____ .

A. $2\sin 40^\circ$　　B. $2\cos 40^\circ$　　C. $\dfrac{1}{\sin 50^\circ}$　　D. $\dfrac{1}{\cos 50^\circ}$

11. $\triangle ABC$ 的内角 A,B,C 的对边分别为 a,b,c, 已知 $a\sin A-b\sin B=4c\sin C,\cos A=-\dfrac{1}{4}$, 则 $\dfrac{b}{c}=$ _____ .

A. 6　　B. 5　　C. 4　　D. 3

12. 已知椭圆 C 的焦点为 $F_1(-1,0),F_2(1,0)$, 过 F_2 的直线与 C 交于 A,B 两点 . 若 $|AF_2|=2|F_2B|,|AB|=|BF_1|$, 则 C 的方程为 _____ .

A. $\dfrac{x^2}{2}+y^2=1$　　B. $\dfrac{x^2}{3}+\dfrac{y^2}{2}=1$　　C. $\dfrac{x^2}{4}+\dfrac{y^2}{3}=1$　　D. $\dfrac{x^2}{5}+\dfrac{y^2}{4}=1$

二. 填空题　本大题共 4 小题，共 20 分

13. 曲线 $y=3(x^2+x)e^x$ 在点 $(0,0)$ 处的切线方程为 _____ .

14. 记 S_n 为等比数列 $\{a_n\}$ 的前 n 项和, 若 $a_1=1,S_3=\dfrac{3}{4}$, 则 $S_4=$ _____ .

15. 函数 $f(x)=\sin(2x+\dfrac{3\pi}{2})-3\cos x$ 的最小值为 _____ .

16. 已知 $\angle ACB=90^\circ,P$ 为平面 ABC 外一点,$PC=2$, 点 P 到 $\angle ACB$ 两边 AC,BC 的距离均为 $\sqrt{3}$, 那么 P 到平面 ABC 的距离为 _____ .

请使用微信扫描二维码查看解析

三. **解答题** 本大题共 7 小题，共 82 分

17. 某商场为提高服务质量, 随机调查了 50 名男顾客和 50 名女顾客, 每位顾客对该商场的服务给出满意或不满意的评价, 得到下面列联表：

	满意	不满意
男顾客	40	10
女顾客	30	20

(1) 分别估计男、女顾客对该商场服务满意的概率；

(2) 能否有 95% 的把握认为男、女顾客对该商场服务的评价有差异？

附：$K^2 = \dfrac{n(ad-bc)^2}{(a+b)(c+d)(a+c)(b+d)}$.

$P(K^2 \geqslant k)$	0.050	0.010	0.001
k	3.841	6.635	10.828

18. 记 S_n 为等差数列 $\{a_n\}$ 的前 n 项和, 已知 $S_9 = -a_5$. (1) 若 $a_3 = 4$, 求 $\{a_n\}$ 的通项公式；(2) 若 $a_1 > 0$, 求使得 $S_n \geqslant a_n$ 的 n 的取值范围.

19.

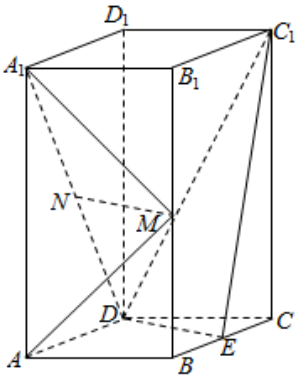

图 4: 第 19 题

如图, 直四棱柱 $ABCD-A_1B_1C_1D_1$ 的底面是菱形,$AA_1=4$,$AB=2$,$\angle BAD=60^\circ$,E,M,N 分别是 BC,BB_1,A_1D 的中点.

(1) 证明：$MN\parallel$平面 C_1DE；

(2) 求点 C 到平面 C_1DE 的距离.

20. 已知函数 $f(x)=2\sin x-x\cos x-x$,$f'(x)$ 为 $f(x)$ 的导数. (1) 证明：$f'(x)$ 在区间 $(0,\pi)$ 存在唯一零点；(2) 若 $x\in[0,\pi]$ 时,$f(x)\geqslant ax$, 求 a 的取值范围.

请使用微信扫描二维码查看解析

21. 已知点 A,B 关于坐标原点 O 对称,$|AB|=4$,$\odot M$ 过点 A,B 且与直线 $x+2=0$ 相切.

(1) 若 A 在直线 $x+y=0$ 上, 求 $\odot M$ 的半径;

(2) 是否存在定点 P, 使得当 A 运动时,$|MA|-|MP|$ 为定值? 并说明理由.

22. 在直角坐标系 xOy 中, 曲线 C 的参数方程为 $\begin{cases} x=\dfrac{1-t^2}{1+t^2}, \\ y=\dfrac{4t}{1+t^2} \end{cases}$ (t 为参数). 以坐标原点 O 为极点,x 轴的正半轴为极轴建立极坐标系, 直线 l 的极坐标方程为 $2\rho\cos\theta+\sqrt{3}\rho\sin\theta+11=0$.

(1) 求 C 和 l 的直角坐标方程;

(2) 求 C 上的点到 l 距离的最小值.

(i) 求 C 和 l 的直角坐标方程;

(ii) 求 C 上的点到 l 距离的最小值.

请使用微信扫描二维码查看解析

23. 已知 a,b,c 为正数, 且满足 $abc=1$. 证明：

(1) $\frac{1}{a}+\frac{1}{b}+\frac{1}{c}\leqslant a^2+b^2+c^2$；

(2) $(a+b)^3+(b+c)^3+(c+a)^3\geqslant 24$.