内部资料，仅供交流学习使用

高顿教育
GOLDEN EDUCATION

绝密☆启用前

中国农业发展银行 2022 年度
秋季校园招聘考试模拟卷

内部资料•请勿外泄

准考证号_____

姓名_____

中国农业发展银行 2022 年度秋季招聘考试模拟卷

第一部分　能力测试

根据题目要求，在四个选项中选出一个最恰当的答案。

1. 所谓“市场经济”是法治境界，就是倡导用法治思维和法律手段解决市场经济发展中的问题，通过立法、执法和司法以及法律服务_____经济关系、_____经济行为、指导经济运行、维护经济秩序、推动经济发展，使市场经济在法治的轨道上_____有序发展。

依次填在横线上的词语最恰当的一项是：

A.调整　规范　健康　　B.调节　优化　平稳

C.整顿　约束　井然　　D.理顺　调控　健全

2. 历史是前进的历史，历史也是革命的历史、辉煌的历史、悲哀的历史。人们总会在_____之后，认认真真地_____历史的是非功过。然而，无论什么样的历史，什么时段的历史，当它面对一个人的时候，总是会毫不留情地_____他的灵魂。

依次填入划横线部分最恰当的一项是：

A.事过境迁　评价　拷问

B.尘埃落定　回顾　净化

C.痛定思痛　检验　感化

D.物是人非　反省　触动

3. 为了防患于未然，以科技手段加强对考场的管理，同时严防高科技舞弊，已是各地高考安保的重点工作。今年高考期间，将有多地启用新建成的标准化考点，运用新技术、新手段保证考试阳光透明、公平公正。许多考场配备了金属探测仪、手机屏蔽仪，有的考场还通过人脸识别系统对考生身份作出现场验证。同时，各地公安机关对利用互联网和高科技手段组织考试作弊的“助考”团伙实施严厉打击。考试期间，一些地区还将启用无线电监测车加强监测检查，不给作弊分子可乘之机。

这段文字的主旨是（　）。

A.高科技舞弊一经查出，必将严惩

B.高考期间，今年安保力度历史最强

C.防范高科技舞弊是各地高考安保重中之重

D.科技手段用于管理考场，严防高考作弊

4. 作为整体，中国在世界上举足轻重；但作为个人，不少中国人还觉得自己一无所有。国家之强和个人之弱使一些人心理失衡，觉得自己活得还是像在半殖民地时代受人家欺负的受害者。正因如此，我们更需要对自己生存的状态有理性的认识，克服狭隘的“受害者情绪”。否则，崛起的中国将难以担当与自己的国际地位相称的责任。

这段话谈论的核心意思是：

A.中国人需要调整自己的心理状态

B.中国急需提高国民的个人地位

C.中国人为什么有“受害者情结”

D.崛起的中国要承担相应的国际地位

5. 交通拥堵已经成为中国城市发展的一大瓶颈。为了解决交通拥堵问题，管理部门可谓用尽了心思，包括排污费、拥堵费在内的新政措施不断被试探推出，管理部门通过价格杠杆遏制城市交通拥堵已然成为了政策努力方向。从海外城市治理拥堵的经验看，针对路权使用征收高额费用的确是成功模式之一。只是就中国而言，类似的收费尝试却 很难避免“被争议”、“被反对”的尴尬。

下文最有可能出现的内容是：

A.探讨治理交通拥堵的措施

B.中国如何因地制宜地借鉴国外城市发展模式

C.分析中国交通状况和海外城市的区别

D.分析针对交通拥堵的收费政策为何在中国遭到质疑

6. ①1964 年，美国贝尔电话公司的两位工程师在调试巨型喇叭形天线时，意外接收到一种无线电干扰噪音

②“大爆炸理论”认为，宇宙在早期曾有一段由热到冷的演化史，期间宇宙不断膨胀，物质密度从密向稀，就像经历了一次巨大爆炸

③这种噪音在各个方向上的信号强度一致，历时几个月都没有改变

④多年来，科学家一直在通过各种观测手段对这一理论进行验证

⑤观测宇宙微波背景辐射是其中的重要手段，它能够提供宇宙初期的各种信息

⑥从此以后，科学家都观测到了此类背景辐射，由此获得了关于宇宙的形状、组成和年龄的精确信息

根据语意逻辑，对上述句子排序最恰当的是：

A.①⑥③②④⑤　　B.②④⑤①③⑥

C.①③②④⑤⑥　　D.②①③⑥⑤④

7. 将下列六个句子重新排列：

①绿洲附近高山上的极厚冰雪会在夏季到来时消融一部分

②绿洲的雪水钻过缝隙流到沙漠的低谷地段

③一个个绿洲也因此形成

④原来在沙漠底下并不是一片干涸

⑤正是这些地下水滋养了沙漠上的人畜和各种植物，给沙漠带来了勃勃生机

⑥并藏匿在地下的沙子和粘土之间，形成了地下河

排序正确的是：

A.①②⑥④⑤③　　B.④①②⑥⑤③

C.④①⑤⑥③②　　D.⑤③④⑥①②

8. ①其中包括他们的肤色、相貌、身材、线条、姿态、气质、风度等许多方面

②这样的美，才是广大女性更加向往、追求和渴望的

③真正的女性美，应该是结实、精干、肌肉强健，富有区别于男子的特有曲线美

④越来越多的人们现在都倾向于认为：现代女性人体美，绝不是苗条、柔软、纤细

⑤当代青年人心目中美的典型，已不再是一个或一种人，而是一个多层次、多因素的复杂模式

⑥既不失女性的妩媚，又足以承担生活竞争的压力，担当起社会责任

排列组合最连贯的是：

A.⑤⑥③②④①　　B.⑤④⑥②①③

C.⑤①④③⑥②　　D.②⑤①③④⑥

9. 下列各句中，句意明确、没有语病的一句是（　　）。

A.大桥垮塌由于造成了人员严重伤亡，县政府紧急召开了由公安、交通、城建等部门参加的工作会议，对善后事宜的处理作出了指示。

B.相关部门公布了 19 家存在大量低俗内容的网站的名单，能否采取有力措施坚决遏制网上低俗风蔓延，是保护未成年人健康成长、推动互联网健康有序发展的关键。

C.山寨文化是一种平民文化、草根文化，它的存在有其社会土壤，有其存在的意义和价值，但是山寨产品的制造及泛滥是对中国知识产权意识尚不足的揭露和讽刺。

D.新年伊始，清华、北大、复旦等高校分别自主招生测试，灵活新颖、别具一格的考试题目，让平时习惯于死抠课本的莘莘学子直呼难以招架。

10. 下列句子语意明确、没有歧义的一项是（　　）。

A.他是一个聪明的孩子，两岁时就会背许多唐诗了

B.他每天骑着摩托车，从城东到城西，从城南到城北，把 180 多家医院、照相馆、出版社等单位的废定影液一点一滴地收集起来

C.他知道这件事没什么大不了的

D.警方对报案人称围观者坐视不管表示愤慨

11. 某车计划以速度 v 从甲地开往乙地，t 小时后可以到达，如果速度提高 50%，可以节约半个小时，如果以原速行驶 50 公里后，速度降低 20%，则比原计划晚到 12 分钟，甲乙两地之间的距离是（　　）公里。

A.535.71　　B.107.15　　C.73.53　　D.71.43

12. 某工程由 10 名工人承担，5 天后，为了要提前 10 天完成任务，需增加 4 名工人，那按计划完成该工程需要（　　）天（假设所有工人的工作效率相同）。

A.35　　B.40　　C.65　　D.80

13. 甲、乙两辆洒水车执行一条街道清扫任务。甲车单独清扫需要 1 小时，乙车单独清扫需要 1.5 小时，两车同时从该街道两端相向开出，相遇时甲车比乙车多清扫 1.2 千米，则该街道长度为（　　）千米。

A.6　　B.7　　C.5　　D.4

14. 鞋的进价是帽子的 2 倍，鞋的售价为 137 元，帽子的售价为 67 元。鞋的利润比帽子多 30 元，那么帽子的进价是多少元？（　　）

A.35　　B.30　　C.40　　D.45

15. 如果 T 恤按原售价 84 元/件卖，每件可获利 24 元，每天能卖出 200 件，如果每减 1 元，每天可多卖 20 件，每加价 1 元，每天可少卖 5 件。为了获得最多利润，售价应该定为多少元？（　　）

A.92　　B.77　　C.91　　D.76

16. 小美制作了 144 朵胸花，要将它们分装成若盒，要求每一盒胸花的数目相等且在 10 至 40 之间，那么，她共有多少种不同的分法？（　　）

A.9　　B.5　　C.13　　D.3

17. 翻译一篇文章，单独完成该工作，甲需要 16 小时，乙需要 12 小时。如果按照甲、乙、甲、乙、……的顺序翻译，每次 1 小时，那么完成这项工作需要多长时间？（　　）

A.13 小时 50 分钟　　B.13 小时 45 分钟

C.14 小时　　D.13 小时 40 分钟

18. 某小公司有 15 名员工，其中市场部 6 人、技术部 6 人、综合部 3 人，从中任意选取 3 人，其中恰好有市场部、技术部、综合部各 1 人的概率是（　　）。

A. $\frac{1}{108}$　　B. $\frac{108}{455}$　　C. $\frac{4}{91}$　　D. $\frac{414}{455}$

19. 某连锁企业在 10 个城市共有 100 家专卖店，每个城市的专卖店数量都不同。如果专卖店数量排名第 5 多的城市有 12 家专卖店，那么专卖店数量排名最后的城市，最多有（　　）家专卖店。

A.2　　B.3　　C.4　　D.5

20. 弹球从 100m 高处做初速为 0 的自由落体运动，每次着地后再回到原高度的一半再自由下落。当球第 10 次着地时移动路程约为（　　）m。

A.300　　B.200　　C.100　　D.50

21. 某委员会有成员 465 人，对 2 个提案进行表决，要求必须对 2 个提案分别提出赞成或反对意见。其中赞成第一个提案的有 364 人，赞成第二个提案的有 392 人，两个提案都反对的有 17 人。问赞成第一个提案且反对第二个提案的有（　　）人？

A.56 人　　B.67 人　　C.83 人　　D.84 人

22. 军事演习的模拟战场上有 3 个要点，B 点在 A 点正北方 3 千米处，C 点在 A 点正东方 4 千米处。现某部队保持与 B、C 两点相同的距离穿过战场，其在行进过程中，与 A 点之间最短的距离为多少千米？（　　）

A.0.5　　B.0.6　　C.0.7　　D.0.875

23. 当含盐 40%的 180 千克盐水蒸发为含盐 60%的盐水时，盐水重量为（　　）千克。

A.120　　B.130　　C.150　　D.160

24. 4 个空矿泉水瓶可以换 1 瓶矿泉水，甲有 25 个空矿泉水瓶，则最多可以换（　　）瓶矿泉水。

A.7　　B.8　　C.9　　D.10

25. 地质工程专业有女生 9 人，比男生少 82 人，女生占全专业人数的比例是（　　）。

A.0.09　　B.0.009　　C.9　　D.0.9

26. 小明、小红、小桃三人定期到某棋馆学围棋，小明每隔 3 天去一次，小红每隔 4 天去一次，小桃每隔 5 天去一次。若 2016 年 2 月 10 日三人恰好在棋馆相遇，则下次三人在棋馆相遇的日期是(　　)。

A.2016 年 4 月 8 日　　B.2016 年 4 月 11 日

C.2016 年 4 月 9 日　　D.2016 年 4 月 10 日

27. 小李的弟弟比小李小 2 岁，小王的哥哥比小王大 2 岁、比小李大 5 岁。1994 年，小李的弟弟和小王的年龄之和为 15。问 2014 年小李与小王的年龄分别为多少岁？（　　）

A.25，32　　B.27，30　　C.30，27　　D.32，25

28. 有一个四位数可以同时被 3，4 和 6 整除，且被这三个数除尽时所得的三个商的和为 5643，这四位数中四个数字之和是（　　）。

A.20　　B.19　　C.18　　D.16

29.

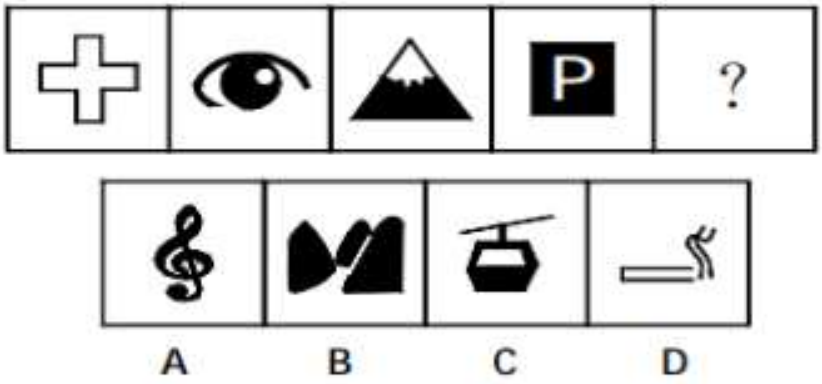

从所给的四个选项中，选择最合适的一个填入问号处，使之呈现一定的规律：

30.

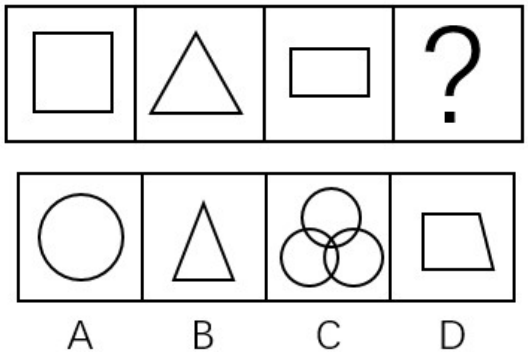

选出最合适的一项填入问号处，使之呈现一定的规律：

31.

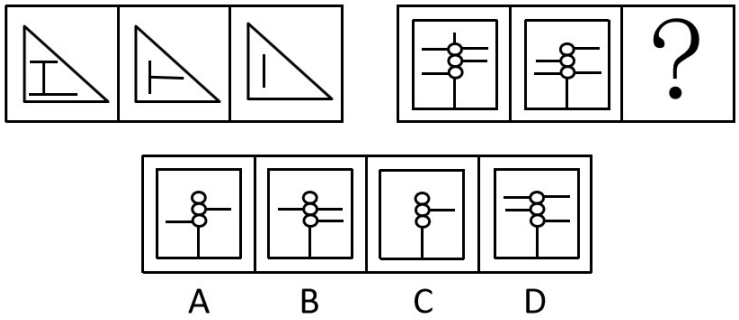

根据以下图形规律，问号处应填入的是：

32.

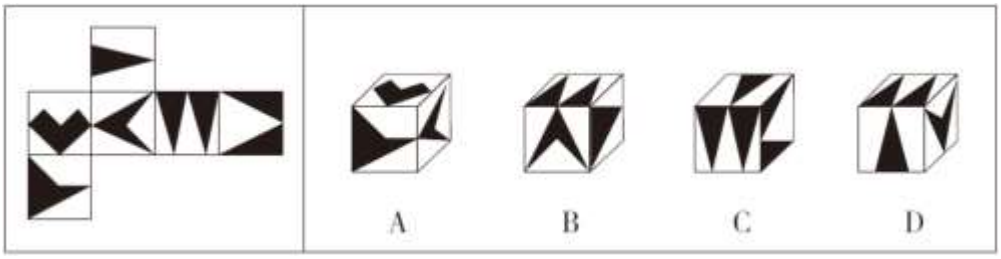

左边给定的是纸盒的外表面展开图，下面哪项能由它折叠而成？

33.

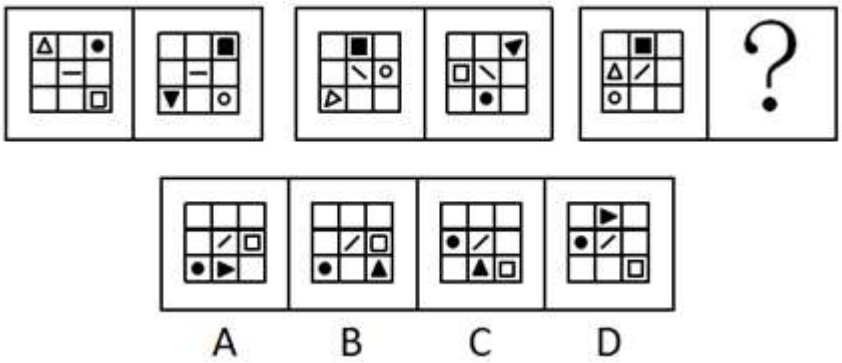

选出最合适的一项填入问号处，使之呈现一定的规律：

34.

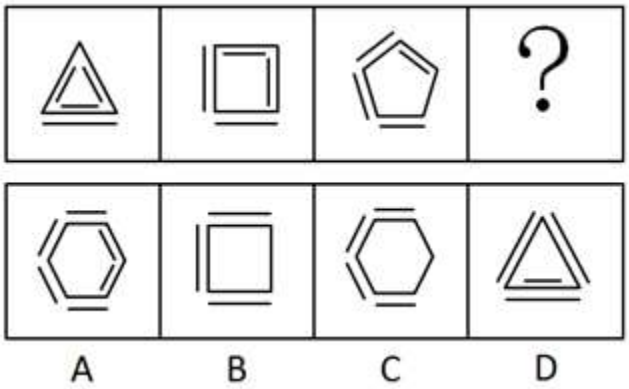

选出最合适的一项填入问号处，使之呈现一定的规律：

35.

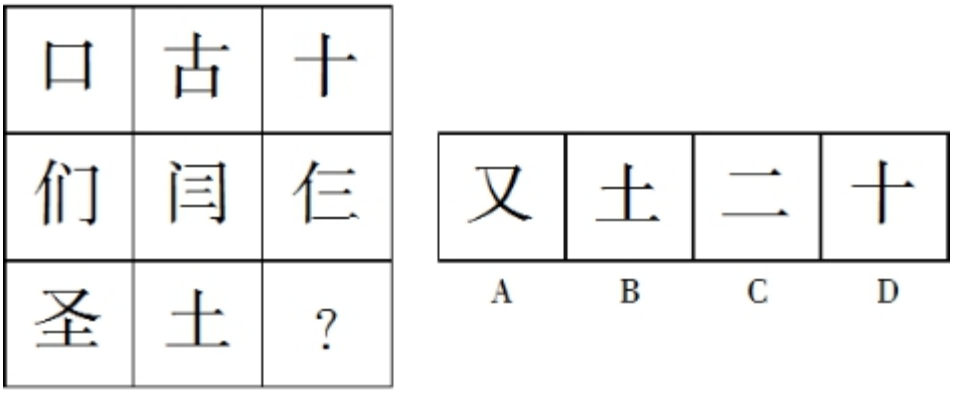

从所给的四个选项中，选择最合适的一个填入问号处，使之呈现一定的规律性：

36. 60，77，96，（　　），140

A.111　　B.117　　C.123　　D.127

37. 18，21，34，34，-2，（　　）

A.-97　　B.-4　　C.-68　　D.43

38. 8，16，33，68，139，282，（　　）

A.643　　B.560　　C.569　　D.594

39. 2，2，3，4，8，24，（　　）

A.160　　B.176　　C.192　　D.256

40. 四个好朋友相约在孤岛进行野外生活体验一个月，随后他们对这次活动有如下对话：甲：我们四个都没有坚持一个月；乙：我们四个中有人坚持了一个月；丙：乙和丁至少有一人没有坚持一个月；丁：我没有坚持一个月。

如果四个人中有两人说的是真话，两人说的是假话，则下列说法正确的是：

A.说真话的是甲和丁　　B.说真话的是乙和丙

C.说真话的是甲和丙　　D.说真话的是乙和丁

41. 某人拟在 1-5 号 5 个地块上种植玉米、高粱、红薯、大豆和花生 5 种作物，每个地块仅种植一种作物，每种作物仅种植在一个地块。已知：（1）如果 3 号地块种植大豆、高粱或花生，则 1 号地块种植玉米；（2）如果 4 号地块种植高粱或花生，则 2 号或 5 号地块种植红薯；（3）1 号地块种植红薯。

根据以上信息，可以得出以下哪项？

A.2 号地块种植高粱　　B.3 号地块种植花生

C.4 号地块种植大豆　　D.5 号地块种植玉米

42. 某市工商局的员工数量较五年前减少了数百人，但新办企业办证时间减少了一周。由此可以得出结论：目前该市工商局的员工工作效率较五年前有明显的提高。

以下各项如果为真，不能支持上述论证的是：

A.该工商局增加了新办企业办证的环节

B.该工商局管理力度较五年前有明显加强

C.该市新办企业数量较五年前也有大幅度减少

D.新办企业办证时间主要取决于人员办事的速度

43. 互联网产业集群区块链技术落地应用生态系统中，有着几千万的注册会员，他们组成了庞大的消费者群体，也是互联网产业集群的具体对应物。作为传统意义上的消费者，千百年来通过自身商业消费行为，这个群体创造的价值见证了一代又一代的富翁、成功者、层出不穷的首富，他们过着纸醉金迷、灯红酒绿、令人羡慕的生活，享受着财富带来的豪宅、豪车、地位、荣耀，他们的子女可以获得优质的教育机会，得到父辈所有资源的传承，这些固然有着个人努力的成分，但是肯定与千百万人购买和使用了他们的产品与服务息息相关。

由此可以推出：

A.互联网产业集群区块链技术的掌握者获得了大量财富

B.互联网产业集群区块链技术的掌握者提供了吸引人的产品和服务

C.与历史上的时代宠儿一样，互联网产业集群区块链技术是一种造富手段

D.互联网产业集群区块链技术是未来互联网的发展趋势

44. 被誉为中华民族文化符号的杨柳青年画,诞生于千年古镇杨柳青。杨柳青年画取材广泛,世俗生活无所不包,仕女、娃娃、戏曲、山水花鸟、吉祥图样、神话故事、历史典故皆能入画,深刻影响了国内的近百种年画。杨柳青年画作为民族民间艺术走向世界,成为中华民族文化的名片。有人说,杨柳青年画历来被人推崇是因为其雕刻的形象异常生动,也因此被认为是中国木版年画之首。

以下哪项如果为真，能够反驳上述观点？

A.杨柳青年画主题中所蕴含的神韵是其生动形象的生命力

B.杨柳青年画的历史可以追溯到宋代，清代康雍乾至嘉庆时期达到鼎盛

C.杨柳青年画从发轫之初就流动着典雅和雍容气质，烙上浓重的宫廷画印记

D.杨柳青年画因色彩艳丽，表现力夸张，画面热闹喜庆而深受人们的喜爱

45. 经理："小张，这星期你怎么上班总是迟到？"小张："经理，不要只盯着我哟！小李有时比我到的还要晚！"

以下哪项的对话方式与上述最为不同？

A.丈夫："老婆，你有没有觉得最近你特别爱发火？"妻子："你什么意思！你有没有觉得最近你特别爱唠叨？"

B.乘客："师傅，开车时你怎么还打手机啊？"司机："你乱嚷什么！把我惹火了，一车人的安全你负责？"

C.老师："小明，你最近上课怎么老不注意听讲？"学生："老师，我注意听讲了但是听不懂！听不懂我怎么听？"

D.顾客："老板，你们卖的馄饨里怎么有股怪味呢？"老板："你是何居心！你是哪家馄饨店派来的捣蛋鬼？"

46. 8 枚一元真币和 1 枚一元假币混在一起，假币与真币外观相同，但比真币略重。问用一台天平最少称几次就一定可以从这 9 枚硬币中找出假币。（　　）

A.2 次　　B.3 次　　C.4 次　　D.5 次

47. 12345×67890+24680×13579=（　　）

A.1076542309　　B.1209789634

C.1342343090　　D.1173231770

48. $104^{109}+109^{104}=$（　　）

A.11366754　　B.1136745　　C.1234566　　D.1256739

49. 由若干个边长为 1 的正方体组成一个边长为 10 的大正方体，现将大正方体表面刷上一层绿漆，那么，被涂上颜色的小正方体一共有多少个？（　　）

A.488　　B.500　　C.522　　D.625

50. 某篮球比赛有 12 支球队报名参加，比赛的第一阶段中，12 支球队平均分成 2 个组进行单循环比赛，每组前 4 名进入第二阶段；第二阶段采用单场淘汰赛，直至决出冠军。问亚军参加的场次占整个赛事总场次的比重为：

A.10%以下　　B.10%~15%　　C.15%~20%　　D.20%以上

51. 41 个学生要坐船过河，渡口处只有一只能载 4 人的小船（无船工），他们要全部渡过河去，至少要使用这只小船渡河多少次？

A.23　　B.24　　C.27　　D.26

52. 有 7 个人打水，分别需要 2、5、7、9、13、15、19 分钟，若有两个水龙头，想 7 人打水和等待的时间之和最短，则最短时间为多少？

A.122　　B.136　　C.140　　D.144

53. 2.63+5.8+7.37+4.2+52×15-5×52+55×102=（　　）

A.6150　　B.5610　　C.5500　　D.6010

54. 为了缩短就医时间，小张打算在医院网站登录挂号，再以平均 40 公里/小时的速度驱车前往看病，四家医院到小张家的距离和目前排队人数如下：

医院名称	到小张家的距离	目前排队人数	平均每位病人看诊时间
甲	5 公里	108 人	1 分钟
乙	12 公里	18 人	3 分钟
丙	28 公里	26 人	2 分钟
丁	38 公里	12 人	4 分钟

为了尽早就医，小张应该选择哪家医院？（不考虑小张去医院期间新增病人数）

A.甲　　B.乙　　C.丙　　D.丁

55. 一根绳子对折三次后，从中间剪断，共剪成（　　）段绳子。

A.9　　B.6　　C.5　　D.3

56. (2456+658+6584+3)×(2456+659+6584+5)-(2456+659+6584+6)×(2456+658+6584+2)=(　　)

A.8　　B.4　　C.1　　D.0

57. 一只毛毛虫从 9 米深的井底开始往上爬。如果它每天上午 6 点开始爬，到下午 6 点，它能爬 5 米。然后它就开始休息，等到第二天上午 6 点再继续往上爬。但是在夜间，它会下落 2 米。如果这只毛毛虫从星期一上午 6 点开始爬，则在（　　）它能爬出井口。

A.星期四上午 6 点　　B.星期四下午 6 点

C.星期二下午 3 点 36 分　　D.星期三下午 1 点 12 分

58. 实验室有粉末状实验材料三份，一份是 25 克，一份是 10 克，一份是 700 克。除了架没有砝码的天平外，没有任何其他工具。这时，要将 700 克天平材料分成 300 克和 400 克两份，至少需要几步？（　　）

A.5　　B.7　　C.9　　D.11

59. 2014+2014+2014+4024=（　　）

A.10074　　B.10066　　C.10056　　D.10070

60. 2014×99889988-20142014×9988=（　　）。

A.100　　B.1　　C.0　　D.102

61. 五个连续奇数中，第三个数比第一个数与第五个数之和的$\frac{1}{3}$大 9。那么，这五个奇数的和是多少？（　　）

A.108　　B.115　　C.129　　D.135

62. 帮助化工展区的企业解决了问题后，你发现已经到了中午就餐时间。你来到园区的餐饮区，看到有烧烤店，你打算买些烤肉片作为午餐。烧烤店工作人员在烤肉片的时候，两面都要烤，第一面需要 2 分钟，第二面需要 1 分钟。你买了 3 片肉片，但你发现烤架上一次只能放 2 片肉，最短需要（　　）分钟才能将 3 片肉全部烤完。

A.6　　B.5　　C.7　　D.4

63. 把一根圆木锯成 9 段需要 24 分钟，如果把同样的两根圆木分别锯成 12 段需要多少分钟？

A.54　　B.60　　C.66　　D.72

（一）

2017年5月我国银行业金融机构资产负债表情况(境内)

金融机构	总资产		总负债	
	金额（亿元）	同比增速（%）	金额（亿元）	同比增速（%）
银行业金融机构	2328934	12.5	2147187	12.6
其中：大型商业银行	839329	9.7	770521	9.8
股份制商业银行	431150	11.5	402922	11.5
城市商业银行	293063	19.7	273812	20
农村金融机构	314519	12.3	291766	12.1
其他类金融机构	450873	14.8	408166	14.8

注：

1.农村金融机构包括农村商业银行、农村合作银行、农村信用社和新型农村金融机构。

2.其他类金融机构包括政策性银行及国家开发银行、民营银行、外资银行、非银行金融机构、资产管理公司和邮政储蓄银行。

3.净资产额等于总资产额减去总负债额。

64. 2017 年 5 月，股份制商业银行总资产占银行业金融机构的比重与上年相比约：

A.增加了 2 个百分点　　B.减少了 2 个百分点

C.增加了 0.2 个百分点　　D.减少了 0.2 个百分点

65. 2016 年 5 月，银行业金融机构总资产金额为多少万亿元？

A.167　　B.207　　C.247　　D.287

66. 在 2017 年 5 月我国银行业金融机构资产负债表中，下列哪一项的总资产同比增长额最高？

A.大型商业银行　　B.股份制商业银行

C.城市商业银行　　D.农村金融机构

67. 2017 年 5 月我国股份制商业银行净资产额约是城市商业银行净资产额的多少倍？

A.0.5　　B.0.8　　C.1.5　　D.1.8

68. 下列关于 2017 年 5 月我国银行业金融机构资产负债表的表述正确的是：

A.大型商业银行净资产额为-6.88 万亿元

B.城市商业银行净资产额同比增速为 12.2%

C.城市商业银行总资产的同比增长额高于其他类金融机构

D.股份制商业银行总资产额占银行业金融机构总资产额的 18%以上

（二）

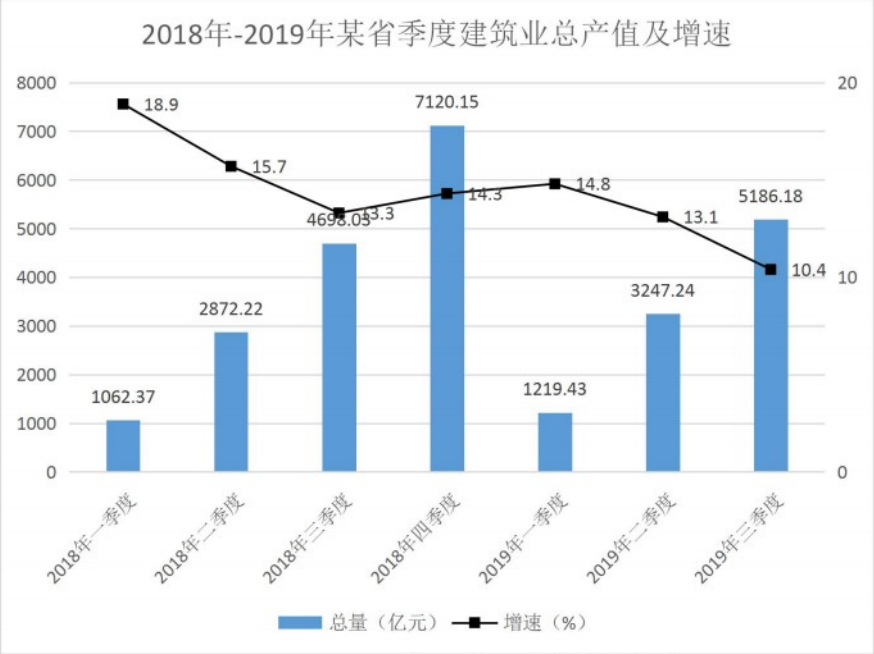

69. 2017 年三季度，该省建筑业总产值约为（　　）亿元。

A.4022.15　　B.4146.54　　C.5418.72　　D.6122.33

70. 2017 年该省建筑业总产值约为（　　）亿元。

A.10618.33　　B.11743.62　　C.13750.18　　D.15752.77

71. 2019 年 1-9 月，该省建筑业总产值为（　　）亿元。

A.8433.42　　B.9652.85　　C.10128.11　　D.10623.55

72. 下列季度中，同比增量最大的是（　　）。

A.2018 年二季度　　B.2018 年四季度

C.2019 年二季度　　D.2019 年三季度

73. 根据资料，下列说法错误的是（　　）。

A.2018 年四季度建筑产业值约为一季度的 6.7 倍

B.2018 年 1-9 月，该省建筑业总产值为 8632.62 亿元

C.2019 年一季度至三季度中，同比增速最快的是一季度

D.2019 年上半年，该省建筑业总产值同比增长超过 15%

（三）

零点集团针对全国 30 个直辖市或省会城市居民的环保意识和环保行为，进行了“中国公众环保指数”调查。2010 年中国公众环保指数得分为 69.5 分，较之 2005 年（68.1 分）和 2007 年（69.1 分）维持稳定局面，但仍未破七，当前大的环保环境和公众环保内驱力还没有达到足以产生变革的度点。可喜的是，西部城市公众环保指数以 69.4 分紧随东部之后（70.3 分），成为 2010 年环保指数的亮点。进一步研究发现，西部公众主要赢在社会参与型环保的行为率高，高出东部和中部公众 10 分以上。

由于当前中国政府的行政特征、表现力及公众环保水平的发展阶段，使得我国的公众环保表现出两项内生性矛盾：

矛盾一：73.2%的公众在经济发展和环境保护中会优先选择环境保护，环保选择具有压倒性优势；另外认为我国环保已经紧迫的公众比例将近九成（86.8%），但在具体环保事项上，公众的环保意识表现不一，人们的高环保意识主要集中在家庭生活层面，如将生活垃圾分类、节约水电等，分别有 59.6%和 53.7%认为它们是环保行为，而在办公场所和社会参与层面的环保意识相对较低。进一步研究发现，如果落实在行为层面上，在 20 项环保行为中，二分之一的环保行为采取率都在 30%以下，尤其是社会参与方面，环保行动力明显弱化。

矛盾二：对于环保问题的责任归属，72.3%的公众认为应该由政府负责，但对目前我国的环保状况，表示满意的比例不及四成（39.4%），尤其是 18-25 岁的青年（32.8%）及学生（23.8%)。而对此，仍有 54.6%的公众对政府工作表示认可。公众表现出的这种矛盾认识正体现出中国公众的政府依赖惯习，而这种惯习是不以政府的环保力强弱为基础的。

当然，这几年我国公众环保也表现出一些新的气象，从这些新气象中，我们可以大胆假设未来中国

公众环保的两个趋势：

趋势一：在联合国公布的十大环保问题中，46.1%的公众表示关注全球气候变暖，关注度仅次于大气污染（72%）和水污染（69.7%），因此，低碳作为减缓气候变暖的最直接行为，将具有更加坚实的公众基础。进一步研究发现，在生活中可以实现低碳的行为方面，如节约水电（64.8%）、购买节能电器（52.7%）等，公众的行为采取率均相对较高。当然，公众低碳时代的到来，需要政府的监管及市场的配合，只有做到三合一，才能让低碳真正成为一种内在的生活方式。

趋势二：根据中国环保联合会发布的数据，我国民间环保组织的数量几年来有明显增加，未来趋势会更明朗，而这依赖于公众对环保组织工作的认可（61.6%），一直在政府、企业和公众等不同环保主体中居首，尤其是近年来环保问题严重的西部，这一比例相对更高为 65%。进一步研究发现，不同年龄公众不参加环保活动的首要因素都是“没人组织我参加”，这为未来环保组织的发展指明了方向。当然，对于 18-25 岁青年来说，增加环保组织信任度和透明度（分别为 25.6%和 28.9%）也相对较为迫切。

74. 下列各句有语病的一项是：

A.由于当前中国政府的行政特征、表现力及公众环保水平的发展阶段，使得我国的公众环保表现出两项内生性矛盾。

B.不同年龄公众不参加环保活动的首要因素都是“没人组织我参加”。

C.对于环保问题的责任归属，72.3%的公众认为应该由政府负责，但对目前我国的环保状况，表示满意的比例不及四成。

D.公众表现出的这种矛盾认识正体现出中国公众的政府依赖惯习，而这种惯习是不以政府的环保力强弱为基础的。

75. 对“矛盾一”概括准确的一项是：

A.经济发展和环境保护的矛盾

B.环保意识与环保行动力的矛盾

C.家庭生活层面的高环保意识与社会参与层面的低环保意识之间的矛盾

D.家庭生活层面的高环保意识与办公场所层面的低环保意识之间的矛盾

76. 由“矛盾二”的内容可以推出的结论是：

A.政府更需要提高环保执行水平，注重环保效率与效果

B.对目前我国的环保状况，表示不满意的比例为 60.6%

C.72.3%的公众对政府有依赖惯习

D.政府依赖惯习以政府的积极环保态度为基础

77. 第 6 段中，不能作为“低碳真正成为一种内在的生活方式”的条件的一项是：

A.生活中的低碳行为　　B.政府的监管及市场的配合

C.市场的配合　　D.公众对环保问题的关注

78. 最后一段认为，中国公众环保的发展趋势是：

A.公众对环保组织工作的认可越来越高

B.环保组织的急剧发展

C.公众的环保活动将越来越组织化

D.环保组织的信任度和透明度将越来越高

第二部分　综合知识

根据题目要求，在四个选项中选出一个最恰当的答案。

1. 中国农业发展银行成立于 1994 年，注册资本 570 亿元，目前全系统共有（　）个省级分行。

A.29　　B.30

C.31　　D.32

2. 中国农业发展银行坚持实施“一二三四五六”总体发展战略，其中“第一要务”为（　）。

A.坚持科学发展观　　B.全面从严治党

C.全力服务脱贫攻坚　　D.用科技强化引领支撑

3. 中国农业发展银行的企业精神是尽职、务实、创新、（　）。

A.和谐　　B.自强

C.诚信　　D.平等

4. 中国农业发展银行是（　）性质的企业。

A.股份有限公司　　B.个人合伙

C.有限责任公司　　D.国有独资公司

5. 以下哪一项不属于中国农业发展银行的经营范围（　）。

A.办理粮食、棉花、油料、食糖、猪肉、化肥等重要农产品收购、储备、调控和调销贷款

B.办理农业农村基础设施和水利建设、流通体系建设贷款

C.某地养猪大户为扩大生产经营前来办理的个人贷款业务

D.办理棚户区改造和农民集中住房建设贷款

6. 为坚决贯彻落实习近平总书记关于消费扶贫的重要指示，统筹落实党中央国务院关于消费扶贫的工作部署，农发行在全系统组织开展“消费扶贫，你我同行”消费扶贫月活动，以下不属于农发行消费扶贫举措的是（　）。

A.建设“三专一平台”　　B.送钱送物的输血式扶贫

C.召开产销对接会及品牌推荐会　　D.打造网络直播营销模式

7. 2020 年 7 月 26 日，国产大型水陆两栖飞机（　）AG600 在山东青岛团岛附近海域成功实现海上首飞。这是 AG600 飞机继 2017 年陆上首飞、2018 年水上首飞之后的第三次首飞。

A.“鲲龙”　　B.“蛟龙”

C.“鲨鱼”　　D.“歼 12”

8. 2020 年 5 月 30 日，我国在西昌卫星发射中心用（　）运载火箭，采取“一箭双星”方式，成功将新技术试验卫星 G 星、H 星发射升空，卫星顺利进入预定轨道，任务获得圆满成功。

A.长征五号　　B.长征十号

C.长征十一号　　D.长征十六号

9. 近日，上海证券交易所通报了关于沪市上市公司 2019—2020 年度信息披露工作评价结果，中国银行信息披露工作评价结果为最高等级 A（优秀）。这是自上海证券交易所 2014 年开展信息披露年度评价工作以来，中国银行连续第（　）年获此荣誉。

A.五　　B.六

C.七　　D.八

10. 2020 年 6 月 21 日，我国迎来一次日环食的天象奇观。本次日环食最大的特点就是食分（月亮遮住太阳视直径的比例）达到了 0.99 以上，太阳整个圆面有超过 99%的面积被遮住，只留下一圈金边，这样的日环食也被称为（　）。

A.“日环食”　　B.“玉边日食”

C.“金边日食”　　D.“黄金日食”

11. 2020 年 6 月 30 日，全国人大常委会表决通过（　　），并将其列入香港基本法附件三。这是香港回归以来中央处理香港事务的重大举措，对于全面准确贯彻“一国两制”方针和香港基本法，维护国家主权、安全、发展利益，保持香港长期繁荣稳定，确保“一国两制”行稳致远，具有重大现实意义和深远历史意义。

A.《中华人民共和国香港特别行政区区域安全法》

B.《中华人民共和国香港特别行政区维护国家安全法》

C.《中华人民共和国香港特别行政区社会治安安全法》

D.《中华人民共和国香港特别行政区维护国家基本法》

12. 2020 年 7 月 7 日，国内首架（　　）飞机——青岛航空 QW9771 航班完成首航。

A.高速太空互联网　　B.高速卫星互联网

C.光纤卫星互联网　　D.高速航空互联网

13. The police have asked for the ___ of the public in tracing the whereabouts of the missing boy.

A. cooperation　B. advice　C. helpfulness　D. aid

14. He makes extra money___selling potographs of community events to the local newspaper.

A. in　B. by　C. for　D. after

15. He always did well at school___having to do part-time jobs every weekend.

A. in spite of　B. instead of

C. in case of　D. in favor of

16. The college students in China are___from smoking on campus because this will do them no good.

A. discouraged　B. observed　C. obeyed　D. obtained

17. Sometimes it is very difficult to___some of the English words. Even the native speaker can not help.

A. decrease　B. create　C. define　D. delight

Passage 1

To: Bertrand Fournier, Plant manager b_fournier@dawson.com

From: John Reynolds, Industrial production manager j_reynolds@dawson.com Re: Valbonne, France plant

Date: January 13 Dear Mr. Fournier,

Thank you for your e-mail requesting that our engineers from London examine your chocolate productiori plant in Valbonne again next month. All of us at Dawson corporate headquarters appre-ciate your factory's desire to manufacture the finest chocolate, and we want to provide a supportteam to ensure that this is possible.

Before we schedule a trip for Edith Singh and Barry Weinstein to visit your plant again. I have a few questions in regard to the production problems you men-tioned. First, I was wondering when the refrigeration unit was inspected last. Some Dawson plants in Geneva and Warsaw recently reported problems with their refrigeration systems, so I suggest that the temperature of the refrigerators during the cooling phase be checked. Second, do you think it is necessary for Ms. Singh and Mr. Weinstein to stay in Valbonne an entire week?

I believe their examination could be completed within two days.

Please let me know your views on these issues. I look forward to hearing from you. Regards, John Reynolds

To: John Reynolds, Industrial production manager j_reynolds@dawson.com From: Bertrand Fournier, Plant manager b_fournier@dawson.com

Re: Valbonne, France plant Date: January 15

Dear Mr. Reynolds,

Thank you for your reply. In response to your questions, we have carefully examined all of our equipment and the entire production process, from the grinding of the cocoa beans to the pressing of the chocolate. The refrigerators are cooling the product at the appropriate temperature, but we are still producing chocolate that is too bitter. We believe the problem may be either in the grind-ing or roasting of the cocoa beans, but we need your engineers to verify our suspicion. As to the duration of the engineers' visit, you may be correct. They do not need to stay a week in Valbonne, but I would suggest they stay at least three days.

Please confirm the dates of February 12~14 for their trip.

Regards,

Bertrand Fournier

18. Why is Mr. Reynolds writing to Mr. Fournier?

A. To request that Mr. Fournier visit London

B. To clarify details of an upcoming trip

C. To accept a position at Mr. Fournier's company

D. To express dissatisfaction with a recent plant inspection

19. What does Mr. Reynolds recommend that Mr. Fournier do?

A. Order new ingredients　　B. Talk to production managers

C. Check refrigeration equipment　　D. Visit another plant

20. What is suggested about the engineers from London?

A. They are new to the Dawson company

B. Bertrand Fournier is their immediate supervisor

C. They have visited the Valbonne plant before

D. They recently inspected the Geneva and Warsaw plants

21. What will Ms. Singh and Mr. Weinstein probably do?

A. Stay in Valbonne for a week

B. Meet with John Reynolds in Valbonne

C. Propose new chocolate products to sell in France

D. Suggest ways to correct the flavor of the chocolate

22. What is NOT mentioned as a part of the chocolate production process in Valbonne?

A. Cocoa beans are ground B. Chocolate is packaged

C. Chocolate is pressed D. Cocoa beans are roasted

23. 下列关于正式沟通特点，说法错误的是（　　）。

A.正式沟通比较严肃，权威性强

B.正式沟通容易控制，易于保密

C.正式沟通对组织结构依赖性较强而造成速度迟缓，沟通形式刻板

D.不存在信息失真或扭曲的可能性

24. 下列关于领导和管理的关系，说法正确的是（　　）。

A.领导侧重做正确的事，管理侧重正确地做事

B.领导的内涵更为广泛，管理是其中的一部分

C.领导就是管理，二者是同一概念的不同表达

D.领导是更高层次的概念，管理是低层次的概念

25. 某企业的管理结构极度扁平，最常听到的一句话就是“往上翻两级，就是总裁和董事长”。以下不属于其特点的是（　　）。

A.信息传递快

B.灵活适应市场

C.利于进行授权

D.管理层次较多

26. 明茨伯格研究发现管理者扮演着十种角色，这十种角色可被归入人际角色、信息角色和决策角色三大类。下列选项中，属于信息角色的是（　）。

A.代表人角色　　B.领导者角色

C.监督者角色　　D.企业家角色

27. 管理是一种艺术，是强调管理的（　）。

A.准确性　　B.延续性

C.随意性　　D.实践性

28. 在组织冲突管理工作中，要注意运用情感激励的方法，以下选项不正确的是（　）。

A.坚持管理以人为本　　B.只看优点不看缺点

C.提高领导艺术水平　　D.全员进行赏识教育

29. 下列各项会计处理方法中，体现了财务会计信息质量可比性要求的是（　）。

A.分期收款发出的商品未全额确认为当期收入

B.对发生减值的资产计提资产减值准备

C.发生存货的计价方法一经确认，不得随意变更，确需变更的应在财务报告中予以披露

D.对个别资产采用现值计量

30. 甲公司在编制 2×19 年度财务报表时，发现 2×18 年度某项管理用无形资产未摊销，应摊销金额 20 万元，甲公司将该 20 万元补记的摊销额计入了 2×19 年度的管理费用。甲公司 2×18 年和 2×19 年实现的净利润分别为 50 000 万元和 55 000 万元。不考虑其他因素，甲公司上述会计处理体现的会计信息质量要求是（　）。

A.重要性　　B.相关性　　C.可比性　　D.及时性

31. 丁集团 2019 年 1 月初的应付账款账户为贷方余额 8 000 万元，本月发生赊购 5 000 万元，归还以前的供应商欠款 3 000 万元，则本月末应付账款账户的余额为（　）。

A.贷方 6 000 万元　　B.借方 13 000 万元

C.贷方 10 000 万元　　D.贷方 8 000 万元

32. 甲公司本年年末实收资本为 1 000 万元，资本公积 800 万元，未分配利润 850 万元，盈余公积 500 万元，库存股 200 万元。则所有者权益总金额为（　）万元。

A.2 950　　B.3 150　　C.3 350　　D.1 350

33. 下列各项中，导致资产总额变化的是（　　）。

A.支付 1 000 万元购入设备一台　　B.收到客户回款 500 万元

C.现购原材料一批　　D.支付现金股利

34. 2019 年 1 月 1 日，甲公司（增值税一般纳税人）购入一台不需要安装的生产设备，支付价款 3 000 万元，运杂费和保险费总计 200 万元，增值税税额 130 万元，为培训员工使用该设备花费 10 万培训费。设备购入后即达到预定可使用状态。则该设备的初始入账金额为（　　）万元。

A.3 210　　B.3 200　　C.3 340　　D.3 330

35. 银行信贷人员有必要通过多种途径获取企业财务信息的真实资料，从而掌握企业的盈利能力、营运能力等，综合判断是否授信。以下可以用于分析和判断企业短期偿债能力的指标是（　　）。

A.营运资本配置比率　　B.存货周转率

C.流动资产周转率　　D.总资产周转率

36. 扩张性财政政策对经济的影响是（　　）。

A.缓和了经济萧条但增加了政府债务

B.缓和了萧条也减轻了政府债务

C.加剧了通货膨胀但减轻了政府债务

D.缓和了通货膨胀但增加了政府债务

37. 宽松的的货币政策包含的工具是（　　）。

A.降低再贴现率　　B.提高再贴现率

C.提高法定准备金率　　D.中央银行卖出政府债券

38. Y 国由于经历了战乱，目前经济非常萎靡，政府为了振兴经济可能采取的货币政策是（　　）。

A.提高税收充实国库　　B.降低利息率

C.增加政府支出　　D.提高利息率

39. 某国的 GDP 可能包含（　　）。

A.妈妈失业在家照顾孩子的劳动价值　　B.贩毒的收入

C.出售二手钢琴的收入　　D.出口新收获的大豆到国外的收入

40. 在新古典经济增长模型中，一个当前处于经济落后的国家最终将会（　　）。

A.始终经济落后

B.达到稳定状态

C.如果有大量自然资源将有可能成为世界强国

D.如果没有大量自然资源将没有可能成为世界强国

41. 在莫迪利亚尼的生命周期中，最本质的观点是（　）

A.超前消费是年轻人的消费观

B.工作时期储蓄以便为退休后的消费提供资金

C.老年人的收入必然低于年轻人的收入

D.年纪越大收入越低

42. 以下（　）情况说明是自然垄断。

A.一个企业以低于多个企业的成本为市场供给某种产品

B.大企业可以垄断全部的某个类别的自然资源

C.有政府的支持

D.两家企业独占一个市场

43. 一个企业在追求利润最大化的时候，将会追求（　）。

A.边际收益等于边际成本　　B.边际收益等于市场价格

C.边际收益等于平均成本　　D.收入最大化

44. 不变成本可能是指（　）。

A.咖啡店的咖啡豆成本　　B.房租

C.饭店的猪肉成本　　D.隐性成本

45. 基于完全竞争市场的前提下，如果厂商要实现短期利润最大化的均衡，那么需要满足的条件是（　）。

A.价格大于边际成本　　B.价格等于边际成本

C.价格等于平均收益　　D.价格小于边际成本

46. 在寡头市场中，如果该市场出现资源配置的低效率，那么原因是由于（　）。

A.价格高于边际成本　　B.边际成本等于价格

C.价格低于边际成本　　D.边际成本小于平均成本

47. 古诺模型是研究寡头市场的重要理论模型，下面关于古诺模型的说法正确的是（　）。

A.厂商的产品不是毫无差别的　　B.厂商可能存在一级价格歧视

C.描述了厂商之间的依赖关系　　D.厂商追求最大收入

48. 对完全竞争市场来说，它的特征不包含（　）。

A.产品是一样的　　B.买方和卖方都很多

C.卖方只有几个　　D.进入壁垒非常低。

49. 以下哪种价格歧视使得消费者的消费者剩余降为零？（　）

A.一级价格歧视　　B.二级价格歧视

C.三级价格歧视　　D.无法判断

50. 某厂商的准租金是 100，那么它的总利润最可能是（　）。

A.120　　B.90

C.100　　D.以上答案都不对

51. 商业银行通过吸收存款，动员和集中社会闲置资金，然后放款给资金需求者，这是指商业银行的(　)职能。

A.货币投放　　B.货币转换　　C.支付中介　　D.信用中介

52. 关于外汇交易业务，下列说法不正确的是(　)。

A.外汇交易业务仅指各种外国货币之间的交易

B.外汇交易业务可以满足企业贸易往来的结汇、售汇需求

C.外汇交易可以分为即期外汇交易与远期外汇交易，远期外汇交易是在即期外汇交易的基础上发展起来的

D.远期外汇交易能够对冲汇率在未来上升或者下降的风险，可以用来进行套期保值或投机

53. 我国回购协议市场的银行间回购利率是（　）。

A.市场利率　　B.官方利率　　C.长期利率　　D.法定利率

54. 最典型的(　)国债形式是国库券。

A.长期　　B.中期　　C.中长期　　D.短期

55. 在公开市场业务操作中，当正回购到期，中国人民银行要进行的操作是向市场（　）。

A.现券买断　　B.投放流动性

C.收回流动性　　D.现券卖断

56. 某大型公司为了筹措资金，在货币市场上发行 5 千万元短期无担保债券，并承诺 3 个月内偿付本息。该公司采用的这种金融工具属于（　）。

A.商业票据　　B.大额可转让定期存单

C.承兑汇票　　D.同业拆借

57. 关于期权，下列说法正确的是（　）。

A.期权到期，持有者必须行权

B.美式期权只能在期权到期日执行

C.欧式期权可在期权有效期内任何时候执行

D.目前广泛采用的期权评估方法有布莱克—斯科尔斯模型和 Lattice 模型

58. （　）是指交易双方约定在未来的一定期限内，根据约定数量的同种货币的名义本金交换利息额的金融合约。

A.远期外汇交易　B.即期外汇交易　C.货币互换　D.利率互换

59. 某投资者购买了 10000 元的投资理财产品，期限 2 年，年利率为 6%，按年支付利息。假定不计复利，第一年收到的利息也不用于再投资，则该理财产品到期时的本息和为(　)元。

A.10600.00　B.11200.00　C.11910.16　D.11236.00

60. 下列关于我国个人住房按揭贷款的表述，正确的是(　)。

A.贷款利率下限不放开

B.贷款期限最长可以到 50 年

C.贷款利率实行上限管理

D.等额法还款比递减法还款所需支付的利息要多

61. 某企业未来有一笔 100 万美元的出口收入，市场普遍预期美元将贬值，如果该企业采取提前或延期结汇方法管理汇率风险，那么正确的做法是(　)。

A.提前付汇　B.提前收汇　C.延期付汇　D.延期收汇

62. 以下不属于直接信用的是(　)。

A.商业信用　B.国家信用　C.消费信用　D.银行信用

63. 承担支持农业政策性贷款任务的政策性银行是(　)。

A.国家开发银行　B.中国进出口银行

C.中国农业发展银行　D.中国农业银行

64. 中国农业发展银行是(　)。

A.直属国务院领导的我国唯一的一家农业政策性银行

B.由辖内农民、农村工商户、企业法人和其他经济组织共同入股组成的股份制的地方性金融机构

C.农村信用社基础上整体改制成立的股份制商业银行

D.中国大型上市银行，中国五大银行之一

65. 中国农业发展银行的企业愿景是(　)。

A.建设城乡一体化的全能型国际金融企业

B.专注于三农和中小企业的社区型零售银行

C.建设一流现代商业银行

D.打造一流现代农业政策性银行

66. 下列哪一项，不是中国农业发展银行标志所表达的含义?(　)。

A.标志以中国农业发展银行英文名称首字母 A 为构成元素，内涵中国古钱币的造型，形象地传达了中国农业发展银行的行业特色

B.标志为正三角，三角形具有稳定的结构，准确地表现了中国农业发展银行稳固的基础和雄厚的实力

C.标志四一座金色的大山，伟岸、博大、雄居在天地之间，予以中国农业发展银行以构建和谐社会、建设中国新农村为己任，是社会主义新农村建设的坚强后盾

D.标志图为金色三角形，由中国古钱和谷堆构成。古钱寓意货币、银行;谷堆寓意农业，他们构成中国农业发展银行的名称要素。整个图案象征中国农业发展银行作为国有商业银行经营的规范化

67. 假设一国货币供给量为 18 亿元，基础货币为 6 亿元，则该国的货币乘数为（　　）。

A.2　　B.3　　C.4　　D.6

68. 下列资产中，商业银行随时可以调度、使用的资金头寸是（　）。

A.法定存款准备金　　B.派生存款

C.超额准备金　　D.原始存款

69. ENIAC 计算机所采用的逻辑器件是（　　）。

A.电子管

B.晶体管

C.中小型集成电路

D.大规模及超大规模集成电路

70. 在比特币中，关于区块链的说法哪个是正确的？

A.拥有比特币的公司的合称

B.承载比特币的软件

C.用比特币打造的金项链

D.记录所有比特币交易的时间戳账簿

71. 关于 TCP/IP 参考模型的描述中，正确的是（　　）。

A.用七层网络体系结构

B.传输层只提供 TCP 服务

C.物理层是参考模型的最高层

D.互联层的核心协议是 IP 协议

72. 中央处理器（CPU）是电子计算机中的（　　）。

A.附属设备

B.核心部件

C.可有可无的设备

D.次要部件 2

扫码回复【顶级银行】四个字
即可获得本套练习题的答案解析

内部资料，仅供交流学习使用

高顿教育
GOLDEN EDUCATION

绝密☆启用前

中国进出口银行 2022 年度
秋季校园招聘考试模拟卷

准考证号_____

姓名_____

内部资料•请勿外泄

中国进出口银行 2022 年度秋季招聘考试模拟卷

第一部分　英语

根据题目要求，在四个选项中选出一个最恰当的答案。

1. The police have asked for the ___ of the public in tracing the whereabouts of the missing boy.

   A. cooperation　B. advice　C. helpfulness　D. aid

2. He makes extra money___selling potographs of community events to the local newspaper.

   A. in　B. by　C. for　D. after

3. He always did well at school___having to do part-time jobs every weekend.

   A. in spite of　B. instead of

   C. in case of　D. in favor of

4. The college students in China are___from smoking on campus because this will do them no good.

   A. discouraged　B. observed　C. obeyed　D. obtained

5. Sometimes it is very difficult to___some of the English words. Even the native speaker can not help.

   A. decrease　B. create　C. define　D. delight

6. Many Europeans___the continent of Africa in the 19th century.

   A. exploded　B. explored

   C. exposed　D. expanded

7. The police are___the records of all those involved in the crime.

   A. looking into　B. looking after

   C. looking out　D. looking on

8. She was quite sure that she___the lights before she left the classroom.

   A. will turn off　B. has turned off

   C. would turn off　D. had turned off

9. There was a___drop in support for the Union in the 1974 election.

   A. delicate　B. distinct

   C. distant　D. downward

10. We agreed to accept___they thought was the best tourist guide.

    A. whatever　B. whomever　C. whichever　D. whoever

11. Mr. Arman admitted that he had been___surprised by the high volume of sales his company had generated last quarter.

A. most thorough　　B. thoroughly

C. thoroughness　　D. thorough

12. Most of the meeting was spent going over the sales___from the previous month.

A. shapes　　B. celebrities

C. figures　　D. measures

13. Because of _____ extremely focused customer bases, small business owners can often respond quickly to new economic trends.

A. they　　B. their　　C. theirs　　D. them

14. He was looking admiringly at the photograph published by Collins in___with the Imperial Museum.

A. collection　　B. connection

C. collaboration　　D. combination

15. Ms. Plesha's application is___, but I am hesitant to hire someone without experience in international trade.

A. impressed　　B. impresses

C. impressive　　D. impressively

16. Upon installation, the software will prompt the user to enter the product___, which is located in the instruction manual.

A. number　　B. numbered

C. numbering　　D. numbers

17. The number of the disabled Americans went up for so long that the trend of falling out of the labor force seemed like it might be___.

A. adequate　　B. concrete

C. practical　　D. permanent

18. Many sources of information can___our chances of getting in touch with the current events in the world.

A. imagine　　B. limit　　C. enhance　　D. expand

19. Two million might be accepted due to newly created sectors. ___, if another 5 million people come to this city, what will be the result?

A. Nevertheless　　B. Accordingly

C．Furthermore　　D．Therefore

20．Education about consumption taxes is more likely to boost growth，___the growth effects of income and capital taxes are ambiguous．

A．for　　B．when　　C．if　　D．while

Passage 1

It’s true that high-school coding classes aren’t essential for learning computer science in college. Students without experience can catch up after a few introductory courses, said Tom Cortina, the assistant dean at Carnegie Mellon’s School of Computer Science.

However, Cortina said, early exposure is beneficial. When younger kids learn computer science, they learn that it’s not just a confusing, endless string of letters and numbers — but a tool to build apps, or create artwork, or test hypotheses. It’s not as hard for them to transform their thought processes as it is for older students. Breaking down problems into bite-sized chunks and using code to solve them becomes normal.

Giving more children this training could increase the number of people interested in the field and help fill the jobs gap, Cortina said.

Students also benefit from learning something about coding before they get to college, where introductory computer-science classes are packed to the brim, which can drive the less-experienced or-determined students away.

The Flatiron School, where people pay to learn programming, started as one of the many coding bootcamps that’s become popular for adults looking for a career change. The high-schoolers get the same curriculum, but “we try to gear lessons toward things they’re interested in,” said Victoria Friedman, an instructor. For instance, one of the apps the students are developing suggests movies based on your mood.

The students in the Flatiron class probably won’t drop out of high school and build the next Facebook. Programming languages have a quick turnover, so the “Ruby on Rails” language they learned may not even be relevant by the time they enter the job market. But the skills they learn — how to think logically through a problem and organize the results — apply to any coding language, said Deborah Seehorn, an education consultant for the state of North Carolina.Indeed, the Flatiron students might not go into IT at all. But creating a future army of coders is not the sole purpose of the classes. These kids are going to be surrounded by computers — in their pockets, in their offices, in their homes — for the rest of their lives. The younger they learn how computers think, how to coax the machine into producing what they want — the earlier they learn that they have the power to do that — the better.

21．Cortina holds that early exposure to computer science makes it easier to____.

A. complete future job training　　B. remodel the way of thinking

C. formulate logical hypotheses　　D. perfect artwork production

22．In delivering lessons for high-schoolers, Flatiron has considered their____.

A. experience B. academic backgrounds

C. career prospects D. interest

23. Deborah Seehorn believes that the skills learned at Flatiron will____.

A. help students learn other computer languages

B. have to be upgraded when new technologies come

C. need improving when students look for jobs

D. enable students to make big quick money

24. According to the last paragraph, Flatiron students are expected to____.

A. compete with a future army of programmers

B. stay longer in the information technology industry

C. become better prepared for the digitalized world

D. bring forth innovative computer technologies

25. The word "coax" (Line4, Para.6) is closest in meaning to____.

A. challenge B. persuade C. frighten D. misguide

Passage 2

Biologists estimate that as many as 2 million lesser prairie chickens---a kind of bird living on stretching grasslands—once lent red to the often gray landscape of the midwestern and southwestern United States. But just some 22,000 birds remain today, occupying about 16% of the species' historic range.

The crash was a major reason the U.S Fish and Wildlife Service (USFWS)decided to formally list the bird as threatened. "The lesser prairie chicken is in a desperate situation," said USFWS Director Daniel Ashe. Some environmentalists, however, were disappointed. They had pushed the agency to designate the bird as "endangered," a status that gives federal officials greater regulatory power to crack down on threats.

But Ashe and others argued that the"threatened" tag gave the federal government flexibility to try out new, potentially less confrontational conservations approaches. In particular, they called for forging closer collaborations with western state governments, which are often uneasy with federal action and with the private landowners who control an estimated 95% of the prairie chicken's habitat.

Under the plan, for example, the agency said it would not prosecute landowner or businesses that unintentionally kill, harm, or disturb the bird, as long as they had signed a range—wide management plan to restore prairie chicken habitat. Negotiated by USFWS and the states, the plan requires individuals and businesses that damage habitat as part of their operations to pay into a fund to replace every acre destroyed with 2 new acres of suitable habitat. The fund will also be used to compensate landowners who set aside habitat, USFWS also set an interim goal of restoring prairie chicken populations to an annual average of 67,000 birds over the next 10 years. And it gives the Western Association of Fish and Wildlife Agencies (WAFWA), a

coalition of state agencies, the job of monitoring progress. Overall, the idea is to let "states" remain in the driver's seat for managing the species," Ashe said.

Not everyone buys the win-win rhetoric Some Congress members are trying to block the plan, and at least a dozen industry groups, four states, and three environmental groups are challenging it in federal court Not surprisingly, doesn't go far enough "The federal government is giving responsibility for managing the bird to the same industries that are pushing it to extinction," says biologist Jay Lininger.

26. The major reason for listing the lesser prairie as threatened is____

A.its drastically decreased population

B.the underestimate of the grassland acreage

C.a desperate appeal from some biologists

D.the insistence of private landowners

27. The "threatened" tag disappointed some environmentalists in that it_____

A.was a give-in to governmental pressure

B.would involve fewer agencies in action

C.granted less federal regulatory power

D.went against conservation policies

28. It can be learned from Paragraph3 that unintentional harm-doers will not be prosecuted if they_____

A.agree to pay a sum for compensation

B.volunteer to set up an equally big habitat

C.offer to support the WAFWA monitoring job

D.promise to raise funds for USFWS operations

29. According to Ashe, the leading role in managing the species in_____

A.the federal government B.the wildlife agencies

C.the landowners D.the states

30. Jay Lininger would most likely support_____

A.industry groups B.the win-win rhetoric

C.environmental groups D.the plan under challenge

Passage 3

That everyone's too busy these days is a cliché. But one specific complaint is made especially mournfully: There's never any time to read.

What makes the problem thornier is that the usual time-management techniques don't seem sufficient. The

web's full of articles offering tips on making time to read: "Give up TV" or "Carry a book with you at all times" But in my experience, using such methods to free up the odd 30 minutes doesn't work. Sit down to read and the flywheel of work-related thoughts keeps spinning-or else you're so exhausted that a challenging book's the last thing you need. The modern mind, Tim Parks, a novelist and critic, writes, "is overwhelmingly inclined toward communication…It is not simply that one is interrupted; it is that one is actually inclined to interruption". Deep reading requires not just time, but a special kind of time which can't be obtained merely by becoming more efficient. In fact, "becoming more efficient" is part of the problem. Thinking of time as a resource to be maximised means you approach it instrumentally, judging any given moment as well spent only in so far as it advances progress toward some goal immersive reading, by contrast, depends on being willing to risk inefficiency, goallessness, even time-wasting. Try to slot it as a to-do list item and you'll manage only goal-focused reading-useful, sometimes, but not the most fulfilling kind. "The future comes at us like empty bottles along an unstoppable and nearly infinite conveyor belt," writes Gary Eberle in his book Sacred Time, and "we feel a pressure to fill these different-sized bottles (days, hours, minutes)as they pass, for if they get by without being filled, we will have wasted them". No mind-set could be worse for losing yourself in a book.

So what does work? Perhaps surprisingly, scheduling regular times for reading. You'd think this might fuel the efficiency mind-set, but in fact, Eberle notes, such ritualistic behaviour helps us "step outside time's flow" into "soul time". You could limit distractions by reading only physical books, or on single-purpose e-readers. "Carry a book with you at all times" can actually work, too-providing you dip in often enough, so that reading becomes the default state from which you temporarily surface to take care of business, before dropping back down. On a really good day, it no longer feels as if you're "making time to read," but just reading, and making time for everything else.

31. The usual time-management techniques don't work because

A. what they can offer does not ease the modern mind

B. what challenging books demand is repetitive reading

C. what people often forget is carrying a book with them

D. what deep reading requires cannot be guaranteed

32. The "empty bottles" metaphor illustrates that people feel a pressure to

A. update their to-do lists B. make passing time fulfilling

C. carry their plans through D. pursue carefree reading

33. Eberle would agree that scheduling regular times for reading helps

A. encourage the efficiency mind-set B. develop online reading habits

C. promote ritualistic reading D. achieve immersive reading

34. "Carry a book with you at all times" can work if

A. reading becomes your primary business of the day

B. all the daily business has been promptly dealt with

C. you are able to drop back to business after reading

D. time can be evenly split for reading and business

35. The best title for this text could be

A. How to Enjoy Easy Reading B. How to Find Time to Read

C. How to Set Reading Goals D. How to Read Extensively

Passage 4

It is curious that Stephen Koziatek feels almost as though he has to justify his efforts to give his students a better future.

Mr. Koziatek is part of something pioneering. He is a teacher at a New Hampshire high school where learning is not something of books and tests and mechanical memorization, but practical.

When did it become accepted wisdom that students should be able to name the 13th president of the United States but be utterly overwhelmed by a broken bike Chain?

As Koziatek know, there is learning in just about everything. Nothing is necessarily gained by forcing students to learn geometry at a graffitied desk stuck with generations of discarded chewing gum. They can also learn geometry by assembling a bicycle.

But he's also found a kind of insidious prejudice. Working with your hands is seen as almost a mark of inferiority. School in the family of vocational education "have that stereotype...that it's for kids who can't make it academically," he says.

On one hand, that viewpoint is a logical product of America's evolution. Manufacturing is not the economic engine that it once was. The job security that the US economy once offered to high school graduates has largely evaporated. More education is the new principle. We want more for our kids, and rightfully so.

But the headlong push into bachelor's degrees for all—and the subtle devaluing of anything less—misses an important point: That's not the only thing the American economy needs.Yes,a bachelor's degree opens more doors. But even now,54 percent of the jobs in the country are middle-skill jobs, such as construction and high-skill manufacturing. But only 44 percent of workers are adequately trained.

In other words, at a time when the working class has turned the country on its political head, frustrated that the opportunity that once defined America is vanishing, one obvious solution is staring us in the face. There is a gap in working-class jobs, but the workers who need those jobs most aren't equipped to do them. Koziatek's Manchester School of Technology High School is trying to fill that gap.

Koziatek's school is a wake-up call. When education becomes one-size-fits-all, it risks overlooking a nation's diversity of gifts.

36. A broken bike chain is mentioned to show students' lack of .

A.academic training B.practical ability

C.pioneering spirit D.mechanical memorization

37. There exists the prejudice that vocational education is for kids who.

A.have a stereotyped mind B.have no career motivation

C.are financially disadvantaged D.are not academically successful

38. We can infer from Paragraph 5 that high school graduates.

A.used to have more job opportunities

B.used to have big financial concerns

C.are entitled to more educational privileges

D.are reluctant to work in manufacturing

39. The headlong push into bachelors degrees for all.

A.helps create a lot of middle-skill jobs

B.may narrow the gap in working-class jobs

C.indicates the overvaluing of higher education

D.is expected to yield a better-trained workforce

40. The author's attitude toward Koziatek's school can be described as.

A.tolerant B.cautious C.supportive D.disappointed

Passage 5

While fossil fuels—coal, oil, gas—still generate roughly 85 percent of the world's energy supply, it's clearer than ever that the future belongs to renewable sources such as wind and solar. The move to renewables is picking up momentum around the world: They now account for more than half of new power sources going on line.

Some growth stems from a commitment by governments and farsighted businesses to fund cleaner energy sources. But increasingly the story is about the plummeting prices of renewables,especially wind and solar.The cost of solar panels has dropped by 80 percent and the cost of wind turbines by close to one-third in the past eight years.In many parts of the world renewable energy is already a principal energy source.In Scotland,for example,wind turbines provide enough electricity to power 95 percent of homes. While the rest of the world takes the lead, notably China and Europe, the United States is also seeing a remarkable shift. In March, for the first time, wind and solar power accounted for more than 10 percent of the power generated in the US, reported the US Energy Information Administration.

President Trump has underlined fossil fuels—especially coal—as the path to economic growth. In a recent speech in Iowa, he dismissed wind power as an unreliable energy source. But that message did not play well with many in Iowa, where wind turbines dot the fields and provide 36 percent of the state's electricity

generation—and where tech giants like Microsoft are being attracted by the availability of clean energy to power their data centers.

The question “what happens when the wind doesn’t blow or the sun doesn’t shine?” has provided a quick put-down for skeptics. But a boost in the storage capacity of batteries is making their ability to keep power flowing around the clock more likely.

The advance is driven in part by vehicle manufacturers, who are placing big bets on

battery-powered electric vehicles. Although electric cars are still a rarity on roads now, this massive investment could change the picture rapidly in coming years.

While there’s a long way to go, the trend lines for renewables are spiking. The pace of change in energy sources appears to be speeding up—perhaps just in time to have a meaningful effect in slowing climate change. What Washington does—or doesn’t do—to promote alternative energy may mean less and less at a time of a global shift in thought.

41. The word“plummeting”(Line 3，Para.2)is closest in meaning to.

A.stabilizing B.changing C.falling D.rising

42. According to Paragraph 3，the use of renewable energy in America.

A.is progressing notably B.is as extensive as in Europe

C.faces many challenges D.has proved to be impractical

43. It can be learned that in Iowa, .

A.wind is a widely used energy source

B.wind energy has replaced fossil fuels

C.tech giants are investing in clean energy

D.there is a shortage of clean energy supply

44. Which ofthe following is true about clean energy according to Paragraphs 5&6?

A.Its application has boosted battery storage.

B.It is commonly used in car manufacturing.

C.Its continuous supply is becoming a reality.

D.Its sustainable exploitation will remain difficult.

45. It can be inferred from the last paragraph that renewable energy.

A.will bring the US closer to other countries

B.will accelerate global environmental change

C.is not really encouraged by the US government

D.is not competitive enough with regard to its cost

Passage 6

The power and ambition of the giants of the digital economy is astonishing—Amazon has just nnounced the purchase of the upmarket grocery chain Whole Foods for$13.5bn,but two years ago acebook paid even more than that to acquire the Whats App messaging service,which doesn't have ny physical product at all. What Whats App offered Facebook was an intricate and finely detailed web of its users' friendships and social lives.

Facebook promised the European commission then that it would not link phone numbers to Facebook identities,but it broke the promise almost as soon as the deal went through.Even without knowing what was in the messages,the knowledge of who sent them and to whom was enormously revealing and still could be.What political journalist,what party whip,would not want to know the makeup of the Whats App groups in which Theresa May's enemies are currently plotting? It may be that the value of Whole Foods to Amazon is not so much the 460 shops it owns, but the records of which customers have purchased what.

Competition law appears to be the only way to address these imbalances of power.But it is clumsy. For one thing, it is very slow compared to the pace of change within the digital economy. By the time a problem has been addressed and remedied it may have vanished in the marketplace, to be replaced by new abuses of power.But there is a deeper conceptual problem, too. Competition law as presently interpreted deals with financial disadvantage to consumers and this is not obvious when the users of these services don't pay for them.The users of their services are not their customers.That would be the people who buy advertising from them—and Facebook and Google,the two virtual giants,dominate digital advertising to the disadvantage of all other media and entertainment companies. The product they're selling is data,and we,the users,convert our lives to data for the benefit of the digital giants. Just as some ants farm the bugs called aphids for the honeydew they produce when they feed, so Google farms us for the data that our digital lives yield.Ants keep predatory insects away from where their aphids feed; Gmail keeps the spammers out of our inboxes.It doesn't feel like a human or democratic relationship,even if both sides benefit.

46. According to Paragraph 1, Facebook acquired Whats App for its.

A.digital products　　B.user information

C.physical assets　　D.quality service

47. Linking phone numbers to Facebook identities may.

A.worsen political disputes　　B.mess up customer records

C.pose a risk to Facebook users　　D.mislead the European commission

48. According to the author,competition law.

A.should serve the new market powers

B.may worsen the economic imbalance

C.should not provide just one legal solution

D.cannot keep pace with the changing market

49. Competition law as presently interpreted can hardly protect Facebook users because.

A.they are not defined as customers

B.they are not financially reliable

C.the services are generally digital

D.the services are paid for by advertisers

50. The ants analogy is used to illustrate.

A.a win-win business model between digital giants

B.a typical competition pattern among digital giants

C.the benefits provided for digital giants' customers

D.the relationship between digital giants and their users

第二部分　专业知识

根据题目要求，在四个选项中选出一个最恰当的答案。

1. 关于经济学中的理性经济人假设，下列说法错误的是（　）。

A.理性并非人的主导特性，现实生活中人们不可能在做每件事之前都进行深入理性的思考

B.理性人有一定的时间和空间适用范围

C.理性人不能解释特定的人类行为

D.理性人是指人们都希望自己获得最大经济效益，因此可以损人利己

2. 生产可能性曲线说明的基本原理是（　）。

A.一国资源总能被充分利用

B.假定所有经济资源能得到充分利用，则只有减少 Y 物品生产才能增加 X 物品的生产

C.改进技术引起生产可能性曲线向内移动

D.经济能力增长唯一决定于劳动力数量

3. 下列哪一种情况会引起对汉堡包的需求增加（　）。

A.一场新的汉堡包热　　B.人口减少了

C.作为互补品的炸薯条的价格上升了　　D.消费者收入减少了

4. 政府为了扶持农业，对农产品规定高于均衡价格的支持价格。政府要维持支持价格，应该采取下面的相应措施：（　）。

A.增加对农产品的税收　　B.实行农产品配给制

C.收购过剩的农产品　　D.对农产品生产者予于补贴

5. 假定商品 X 和商品 Y 是互补商品，当商品 Y 的价格下降时，商品 X 的需求的交叉弹性是（　）。

A.正值　　B.负值　　C.零　　D.不存在

6. 低档物品价格下降，其需求量（　）。

A.增加

B.减少

C.替代效应的效果大于收入效应的效果时增加

D.替代效应的效果小于收入效应的效果时增加

7. 等产量线上某一点的切线的斜率的绝对值等于（　）。

A.预算线的斜率　　B.等成本线的斜率

C.边际技术替代率　　D.边际报酬

8. 总成本曲线与可变成本曲线之间的垂直距离（　）。

A.随产量减少而减少　　B.等于平均固定成本

C.等于固定成本　　D.等于边际成本

9. SAC 曲线 U 形特征的原因在于（　）。

A.MU 递减规律　　B.规模经济与不经济

C.边际报酬递减规律　　D.无法确定

10. 完全竞争市场中的厂商总收益曲线的斜率为（　）。

A.固定不变　　B.经常变动　　C.1　　D.0

11. 下列（　）是宏观经济学所考察的问题。

A.今年房价的上涨程度

B.去年黄金价格下跌的程度

C.今年前三季度经济增长速度

D.今年大豆的产量

12. 以下（　）不属于国民收入核算的同一类。

A.利润　　B.政府转移支付

C.企业净利息支付　　D.租金收入

13. 以下不能计入国内生产总值的有（　）。

A.政府转移支付　　B.工资

C.资本折旧　　D.间接税

14. 如果政府购买支出的增加与政府转移支付的减少相同时，收入水平会（　）。

A.不变　　B.增加　　C.减少　　D.不确定

15. 下列选项中哪一对变量对国民收入有同样大的乘数作用（　）。

A.政府支出和出口　　B.政府支出和投资

C.政府税收和投资　　D.以上说法都不对

16. 某国对实际货币余额需求减少，可能是由于（　）。

A.通货膨胀率上升　　B.利率上升

C.税收减少　　D.总支出增加

17. 如果证券价格低于均衡价格，可得出（　）。

A.证券持有者将遭受资本损失　　B.利率将上升

C.货币供给超过了货币需求　　D.货币需求超过了货币供给

18. 假设已实现充分就业，且总供给曲线为一垂线，当名义货币供给增加 20%时（　）。

A.价格水平不变　　B.利率上升

C.名义工资增加 20%　　D.实际货币供给增加 20%

19. 总供给曲线都是一条（　）线。

A.水平　　B.垂直

C.右上倾斜　　D.以上都可能

20. 需求拉起的通货膨胀与成本推动的通货膨胀之间的一个区别是（　）。

A.只有成本推动的通货膨胀伴随产量的增加

B.只有需求拉起的通货膨胀伴随产量的减少

C.只有成本推动的通货膨胀伴随价格的上升

D.只有成本推动的通货膨胀伴随产量的减少

21. 由于货币属于商品，因此它同所有商品一样也具有使用价值和交换价值，当处在不同形式的价值运动中的时候，货币所表现出来的作用也不尽相同，以下属于货币基本职能的是（　）。

A.世界货币　　B.价值尺度

C.贮藏手段　　D.支付手段

22. 从商品货币、纸币支票到正在发展的电子货币，其背后的根本原因在于人们有降低（　）的激励。

A.交易成本　　B.物价成本

C.经济波动性　　D.生产成本

23. 货币制度是一国以法律形式确定的货币流通的组织形式，建立货币制度，首先应规定（　）。

A.货币本辅币的名称　　B.铸造货币的材料

C.货币的偿付能力　　D.货币的单位

24. 下列选项中关于个人信用的表述，不正确的是（　）。

A.个人信用是向银行获得当前所不具备的支付能力的经济行为

B.个人信用可以不再是仅依靠个人资本积累才能进行生产投资

C.个人信用的活跃程度同一个国家的金融服务发达状况成正比

D.个人信用与企业信用相比，其基本特征是利率较低，风险小

25. 一个国家的政府、银行及其他自然人或法人对别国的政府、银行及其他自然人或法人所提供的信用属于（　）。

A.国际信用　　B.金融信用

C.政府信用　　D.商业信用

26. 按（　）划分，金融工具可分为直接融资工具和间接融资工具。

A.期限的长短　　B.投资者所拥有的权利

C.融资形式　　D.融资结构

27. 银行业协会所确定的利率是（　）。

A.市场利率　　B.官方利率　　C.公定利率　　D.实际利率

28. 名义利率、通货膨胀率、实际利率三者之间的关系正确的是（　）。

A.名义利率＞通货膨胀率＞实际利率

B.名义利率＞实际利率＞通货膨胀率

C.实际利率＞通货膨胀率＞名义利率

D.实际利率＝名义利率－通货膨胀率

29. 利息是（　）的价格。

A.借贷资本　　B.货币资本　　C.商品资本　　D.银行存款

30. 下面不属于离岸市场业务的是（　）。

A.英国公司在纽约的汇丰银行存入英镑

B.日本的银行在伦敦的花旗银行借入美元

C.中国公司在巴黎向新加坡星展银行借贷 2 亿美元

D.中国政府在美国发行扬基债券

31. 下列选项中属于资本市场的是（　）。

A.股票　　B.国库券

C.同业拆借　　D.大额可转让存单

32. 在金融市场中，既是重要的资金需求者和供给者，又是金融衍生品市场上重要的套期保值主体的是（　）。

A.家庭　　B.企业　　C.中央银行　　D.政府

33. 证券回购是以证券为质押品而进行的短期资金融通，借款的利息等于（　）之差。

A.购回价格与买入价格　　B.购回价格与卖出价格

C.证券面值与买入价格　　D.证券面值与卖出价格

34. 股票是一种重要的金融工具。对此，下列说法中正确的是（　）。

A.任何性质的公司都可以发行股票，但不同股票的流动性存在很大区别

B.股票是一种凭证，可以用来追索发行公司归还股本

C.持有股票的人是股票发行公司的股东，但只有持有 5%以上股票的股东才有权参与公司的决策

D.凭借股票，持有人可以获得股息和分红

35. 投资基金是一种利益共享、风险共担的集合投资制度，投资基金构成的主体不包括（　）。

A.基金管理人　　B.基金发起人

C.基金投资人　　D.基金托管人

36. “贯彻国家宏观经济政策，筹集和引导社会资金，缓解经济社会发展的‘瓶颈’制约，致力于以融资推动市场建设和规划先行”。这描述的是（　）的主要任务。

A.国家开发银行　　B.中国进出口银行

C.中国银行　　D.中国农业发展银行

37. 与其他金融机构相比，商业银行的一个最明显特征是（　）。

A.以盈利为目的　　B.提供金融服务

C.吸收活期存款　　D.执行国家金融政策

38. 商业银行受企业委托，为其办理与货币资本运动有关的技术性业务，成为企业的总会计、总出纳。这体现了商业银行的（　）作用。

A.信用中介　　B.支付中介

C.信用创造　　D.货币投放

39. 中间业务与狭义的表外业务最大区别是（　）。

A.承担的风险不同　　B.业务性质不同

C.盈利能力不同　　D.业务范围不同

40. 凯恩斯认为，投机性货币需求受未来（　　）的影响。

A.利率不确定性　　B.收入不稳定性

C.证券行市不稳定　　D.国家政策

41. 货币乘数应该等于（　　）。

A.货币需求量×基础货币　　B.货币供给量×基础货币

C.货币需求量÷基础货币　　D.货币供给量÷基础货币

42. 我国货币政策的目标是（　　）。

A.保持国家外汇储备的适度增长

B.保持国内生产总值以较快的速度增长

C.保持货币币值稳定，并以此促进经济增长

D.保证充分就业

43. 关于一般性货币政策工具的说法，正确的是（　　）。

A.公开市场操作使中央银行能够随时根据金融市场变化，经常、连续地买卖国债

B.法定存款准备金率政策通常被作为经常性政策工具来使用

C.没有税收政策的配合，公开市场操作无法发挥作用

D.法定存款准备金率对货币乘数的影响很小

44. 我国央行上调存款准备金率，在市场上引起的反映为（　　）。

A.货币乘数变大，商业银行可用资金减少，导致货币供应量减少

B.货币乘数变大，商业银行可用资金增多，导致货币供应量增多

C.货币乘数变小，商业银行可用资金增多，导致货币供应量增多

D.货币乘数变小，商业银行可用资金减少，导致货币供应量减少

45. 我国某企业在并购美国本土的某公司时，美国政府以该并购会危及美国国家安全为由而倍加阻挠，迫使该企业最终不得不放弃该项并购，则该企业承受了（　　）。

A.市场风险　　B.国家风险

C.法律风险　　D.操作风险

46. 货币政策中介目标是连接货币政策最终目标与政策工具操作的中介环节，中央银行能够迅速获得中介目标相关指标变化情况和准确的数据资料，称为（　　）。

A.可测性　　B.可控性　　C.相关性　　D.操作性

47. 可以较好影响信贷结构的货币政策工具是（　　）。

A.再贷款　　B.再贴现

C.存款准备金率　　D.公开市场业务

48. 以下不属于公开市场业务优点的是（　）。

A.能够稳定证券市场　　B.易于逆向修正货币政策

C.政策时滞较短　　D.对货币供应量的调节富有弹性

49. 从银行角度看，对贷款实施五级分类管理，分类标准是（　）。

A.借贷额度大小　　B.担保能力强弱

C.逾期账龄长短　　D.还款可能性大小

50. 中央银行可以通过以下哪一项的操作来紧缩货币？（　）。

A.上调再贴现率　　B.下调存款准备金率

C.增加财政支出　　D.从公开市场上买进国债

【多选题】根据题目要求，在各个选项中选出至少一个最恰当的答案。

51. 影响供给的因素主要有（　）。

A.预期

B.生产成本

C.消费者收入

D.生产技术

E.消费者偏好

52. 下列弹性的表达中，正确的是（　）。

A.需求价格弹性是需求量变动对价格变动的敏感程度

B.需求价格弹性等于需求的变动量除以价格的变动量

C.收入弹性描述的是收入与价格的关系

D.收入弹性描述的是收入与需求量的关系

E.交叉弹性就是一种商品的价格变化对另一种商品需求量的影响

53. 随着消费商品数量的增加（　）。

A.边际效用递减

B.边际效用总大于零

C.边际效用会小于零

D.每单位商品增加的效用量减少

E.总效用不断减少

54. 无差异曲线存在向右下方倾斜的形状，关于这一特点，说法正确的是（　）。

A.无差异曲线向右下方倾斜意味着，用横轴表示的物品的效用更大

B.无差异曲线向右下方倾斜意味着，减少一个单位的一种物品必然增加等量的另一种物品

C.无差异曲线向右下方倾斜意味着，随着一种商品数量的增加，减少另一种商品的数量，消费者也可以获得与原来相同的效用量

D.无差异曲线向右下方倾斜说明其斜率为负

55. 以下说法中，错误的有（　　）。

A.MP>AP 时，AP 上升

B.MP<AP 时，AP 达极大值

C.MC<AC 时，AC 上升

D.MC=AC 时，MC 达极大值

56. 最终产品法是将以下各项加总起来计算 GDP 的，（　　）除外。

A.消费和投资　　B.储蓄

C.进口　　D.政府购买

E.净出口

57. 属于政府购买的是（　　）。

A.失业救济　　B.购买军需品

C.养老金　　D.农产品的价格补贴

E.公共项目工程支出

58. 资源没有充分利用，增加 40 亿的投资，在储蓄倾向是 0.2 的情况下（　　）。

A.乘数是 1.25　　B.乘数是 5

C.边际消费倾向是 0.8　　D.国民收入增加是 200

E.国民收入增加是 50

59. 下列（　　）情况会增加货币的预防需求。

A.增加工资　　B.身体健康状况下降

C.社会安定　　D.政府削减对社会的保障支出

60. 按失业的原因分，失业可以分为（　　）。

A.摩擦性失业　　B.结构性失业

C.周期性失业　　D.自愿失业

61. 在下列经济行为中，货币执行支付职能的是（　　）。

A.发放工资　　B.交纳税款

C.银行借贷　　D.分期付款

62. 下列有关人民币制度的叙述，正确的是（　）。

A.人民币没有含金量的规定，它属于不兑现的信用货币

B.人民币的发行保证是国家拥有的商品物资，黄金外汇储备主要是作为国际收支的准备金

C.人民币对外国货币的汇率，由国务院统一制定，每日公布，一切外汇买卖和国际结算都据此执行

D.人民币的发行实行高度集中统一，中国人民银行是人民币唯一合法的发行机构并集中管理货币发行基金

63. 直接融资包括（　）。

A.企业贷款　　B.个人贷款

C.企业发行债券　　D.企业发行股票

64. 在下面各种因素中，能够对利息率水平产生决定或影响作用的有（　）。

A.物价水平　　B.借贷资本的供求

C.平均利润率水平　　D.国际利率水平

E.最高利润水平

65. 根据利率之间的变动关系，分为（　）。

A.基准利率　　B.浮动利率　　C.套算利率　　D.固定利率

66. 金融衍生品区别于传统金融工具的特征是（　）。

A.杠杆比率高　　B.主要用于套期保值

C.高风险性　　D.全球化程度高

67. 某公司 6 个月后将要支付 100 万欧元，则该公司可以运用的正确汇率风险管理方法有（　）。

A.买进欧元看涨期权　　B.买进欧元看跌期权

C.作卖出远期欧元的掉期交易　　D.买入欧元期货

E.买入远期欧元

68. 下列各项金融业务中，属于中央银行对政府的业务的有（　）。

A.货币发行　　B.集中准备金

C.代理国库　　D.最后贷款人

E.保管外汇和黄金储备

69. 根据凯恩斯货币需求理论，人们持有货币的动机包括（　）。

A.预防动机　　B.保荐动机

C.交易动机　　D.投机动机

E.避险动机

70. 在市场经济制度下，货币均衡主要取决于（　）等因素。

A.健全的利率机制　　B.大量的国际储备

C.发达的金融市场　　D.有效的中央银行调控机制

E.稳定的物价水平

71. （　）属于非系统风险。

A.信用风险　　B.经营风险

C.财务风险　　D.市场风险

E.购买力风险

72. 某商业银行持续期缺口为负，说明该银行（　）。

A.资产市值减少的幅度大于负债市值减少的幅度

B.银行净值价格将随市场利率的上升而上升

C.资产市值与负债市值同比例变化

D.资产市值增加的幅度小于负债市值增加的幅度

E.银行净值价格将随市场利率的下降而上升

73. 金银复本位制的主要缺陷是（　）。

A.造成价值尺度的多重性

B.违反独占性和排他性

C.引起兑换比率的波动

D.导致币材的匮乏

74. 证券投资主体可以分为如下几类？（　）

A.企业投资者　　B.个人投资者

C.机构投资者　　D.政府投资者

75. 资本市场是融通长期资金的市场，包括（　）。

A.证券市场　　B.保险市场

C.中长期信贷市场　　D.股票市场

第三部分　综合能力测试

根据题目要求，在四个选项中选出一个最恰当的答案。

1. 中国进出口银行业务范围广泛，其中咨询顾问业务是指进出口银行根据客户需求，充分发挥行内资源、人才、信息、经验等优势，为客户提供专业服务，下列不属于中国进出口银行咨询顾问业务范围的是（　）。

A.投融资业务　　B.企业财务人员选调咨询

C.财务管理　　D.兼并与重组

2. 下列不属于中国进出口银行的投贷联动业务的模式的为（　）。

A.信贷+股权转让　　B.信贷+股权投资

C.信贷+担保　　D.信贷+股权投资+担保

3. 关于中国进出口银行光票托收业务，下列说法不正确的是（　）。

A.光票托收业务中可能涉及多家银行，但必不可少的主体包括收款人、托收行、代收行、付款人

B.中国进出口银行可委托自己的海外支行作为代收行，办理收款业务

C.当收款人针对款项问题发生纠纷时，可直接向代收行主张相关责任

D.中国进出口银行在委托代收行向付款人收款时，应提供相关票据

4. 关于中国进出口银行即期结售汇业务，下列说法错误的是（　）。

A.结售汇牌价在一天内可能会发生多次浮动，在结算时与客户按照一日中平均结售汇牌价进行结算

B.办理即期结售汇业务，需符合国家外汇管理政策要求，同时应向中国进出口银行提交相关单据。

C.中国进出口银行对于大额金钱交易可以提供相应咨询

D.即期结售汇业务包括进出口银行从客户手中买进外汇与向客户出售外汇

5. 以下不属于中国进出口银行的使命的是（　）。

A.推动国际经济合作　　B.加大进口出口总额

C.支持中国经济发展　　D.促进和谐世界建设

6. 中国进出口银行的愿景是（　）。

A.新时代国际一流的银行集团

B.国际顶尖的银行企业

C.最具影响力的国际经济合作银行

D.影响最深远的国际贸易银行

7. 以下不属于中国进出口银行的核心价值观的是（　）。

A.忠诚奉献　　B.诚实守信

C.开放包容　　D.开拓创新

8. 2020 年 8 月 19 日，财政部发布数据显示，2020 年 7 月份，全国一般公共预算收入同比增速达（　　），比 6 月份提高 1.1 个百分点，连续 2 个月实现正增长。

A.4.3%　　B.5.3%

C.6.3%　　D.7.3%

9. 中国进出口银行可代表中国政府参加国际出口信用机构组织及活动，但需要（　　）的授权。

A.全国人大常委会　　B.商务部

C.国务院办公厅　　D.国务院

10. 对于进出口银行内部控制体系，下列说法不正确的是（　　）。

A.进出口银行建立决策科学、执行有力、监督有效的内部控制体系

B.进出口银行的内部控制仅需参照银行自身的章程以及管理规范进行运作即可

C.明确内部控制职责，完善内部控制措施，强化内部控制保障是进出口银行加强内部控制的应有之意

D.有关部门应按职责分工对进出口银行进行监督与管理。

11. 从 2020 年中国国际服务贸易交易会论坛筹备情况新闻通气会上获悉，本届服贸会将紧扣（　　）主题，举办 190 场论坛及洽谈活动。

A.“全球服务、共享未来”　　B.“全球服务、互惠共享”

C.“中国服务、互惠共享”　　D.“全球服务、走近你我”

12. 2020 年 8 月 27 日，贯彻落实（　　）视频会暨全国社会救助部际联席会议全体会议在京召开。中共中央政治局常委、国务院总理李克强对社会救助工作作出重要批示。

A.《关于改革和保障社会救助制度的意见》

B.《关于改革推进社会救助制度的意见》

C.《关于改革完善社会救助制度的意见》

D.《关于改革完善社会保障制度的意见》

13. 2020 年 8 月 18 日，最高人民法院关于修改《关于审理民间借贷案件适用法律若干问题的规定》的决定在最高人民法院审判委员会第 1809 次会议上通过，确定民间借贷利率的司法保护上限为一年期贷款市场报价利率的（　　），比过去有较大幅度下降。

A.3 倍　　B.4 倍　　C.5 倍　　D.6 倍

14. 2020 年 7 月 26 日，国产大型水陆两栖飞机（　　）AG600 在山东青岛团岛附近海域成功实现海上首飞。这是 AG600 飞机继 2017 年陆上首飞、2018 年水上首飞之后的第三次首飞。

A.“鲲龙”　　B.“蛟龙”

C.“鲨鱼”　　D.“歼 12”

15. 2020 年 8 月 2 日 7 时，我国首次火星探测任务（　）探测器 3000N（牛顿，力学单位）发动机工作 20 秒钟，顺利完成第一次轨道中途修正，继续飞向火星。

A.“天宫一号”　　B.“天问一号”

C.“北斗一号”　　D.“火星一号”

16. 2020 年 8 月 19 日，财政部发布数据显示，2020 年 7 月份，全国一般公共预算收入同比增速达（　），比 6 月份提高 1.1 个百分点，连续 2 个月实现正增长。

A.4.3%　　B.5.3%

C.6.3%　　D.7.3%

17. 2020 年 6 月 21 日，我国迎来一次日环食的天象奇观。本次日环食最大的特点就是食分（月亮遮住太阳视直径的比例）达到了 0.99 以上，太阳整个圆面有超过 99%的面积被遮住，只留下一圈金边，这样的日环食也被称为（　）。

A.“日环食”　　B.“玉边日食”

C.“金边日食”　　D.“黄金日食”

18. 2020 年 6 月 9 日，银保监会发布（　）。针对融资租行业“空壳”“失联”企业较多等问题，《办法》提出了清理规范要求，指导地方稳妥实施分类处置，推动行业“减量增质”。

A.《金融公司监督管理暂行办法》

B.《融资租赁公司监督管理暂行办法》

C.《融资运行公司监督管理暂行办法》

D.《保险金融公司监督管理暂行办法》

19. 2020 年 5 月 30 日，我国在西昌卫星发射中心用（　）运载火箭，采取“一箭双星”方式，成功将新技术试验卫星 G 星、H 星发射升空，卫星顺利进入预定轨道，任务获得圆满成功。

A.长征五号　　B.长征十号

C.长征十一号　　D.长征十六号

20. 2020 年 8 月 17 日，商务部召开工作座谈会，明确商务部将完善餐饮节约规范，出台制止餐饮浪费的措施，发挥（　）作用，加大宣传力度，建立制止餐饮浪费的长效机制。

A.行业商会自律　　B.消费者协会自律

C.行业协会约束　　D.行业协会自律

21. 2020 年 8 月 26 日，习近平向中国人民警察队伍授旗并致训词强调，对党忠诚、服务人民、执法公正、纪律严明，坚决完成党和人民赋予的使命任务。中国人民警察警旗式样确定。警旗旗面由（　　）两色组成，红色为主色调，长方形，警徽居旗帜左上角。

A.红白　　B.绿蓝　　C.红蓝　　D.红绿

22. 2020 年 8 月 11 日，习近平签署主席令，授予在抗击新冠肺炎疫情斗争中作出杰出贡献的人士国家勋章和国家荣誉称号。授予钟南山（　　），授予张伯礼、张定宇、陈薇（女）“人民英雄”国家荣誉称号。

A.“国家荣誉勋章”　　B.“共和国勋章”

C.“共和国英雄”　　D.“共和国最高勋章”

23. 2020 年 9 月 5 日在京举办的 2020 年中国国际服务贸易交易会“工业互联网高峰论坛”上发布成立了中国首个（　　）委员会。

A.电子互联网推进　　B.工业互联网推进

C.工业互联网普及　　D.工业互联网+

24. 日前，银保监会发布（　　），这是银保监会成立以来首次对财险业发展和监管出台规划，具有重要指导意义。

A.《推动财产保险业高质量发展三年行动方案（2020—2022 年）》

B.《推动商业保险高质量发展三年行动方案（2020—2022 年）》

C.《推动财产保险业高质量发展五年行动方案（2020—2025 年）》

D.《推动财产保险业规范发展三年行动方案（2020—2022 年）》

25. 2020 年 7 月 28 日，国家发展改革委、工信部、财政部、央行四部门联合发布（　　）提出要降低企业用工成本方面，免征中小微企业基本养老、失业、工伤“三项”社会保险单位缴费部分至年底。

A.《关于做好 2020 年企业发展重点工作的通知》

B.《关于做好 2020 年小微企业重点工作的通知》

C.《关于做好 2020 年降成本重点工作的通知》

D.《关于做好 2020 年降成本促提升重点工作的通知》

26. 2020 年 7 月 7 日，国内首架（　　）飞机——青岛航空 QW9771 航班完成首航。

A.高速太空互联网　　B.高速卫星互联网

C.光纤卫星互联网　　D.高速航空互联网

27. 2020 年 6 月 30 日，全国人大常委会表决通过（　　），并将其列入香港基本法附件三。这是香港回归以来中央处理香港事务的重大举措，对于全面准确贯彻“一国两制”方针和香港基本法，维护国家主权、安全、发展利益，保持香港长期繁荣稳定，确保“一国两制”行稳致远，具有重大现实意义和深远历史意义。

A.《中华人民共和国香港特别行政区区域安全法》

B.《中华人民共和国香港特别行政区维护国家安全法》

C.《中华人民共和国香港特别行政区社会治安安全法》

D.《中华人民共和国香港特别行政区维护国家基本法》

28. 2020 年 6 月 20 日，全国人大常委会调整 2020 年度立法工作计划并对外公布，强调要围绕构建(　　)的政府治理体系，推进国家机构职能优化协调高效，修改行政处罚法、行政复议法，制定个人信息保护法等。

A.依法行政　　B.依法治国

C.法治　　D.行政立法

29. 2020 年 8 月，中国国家铁路集团有限公司发布（　　）。纲要提出，到 2035 年，全国铁路网达到 20 万公里左右，其中高铁 7 万公里左右。

A.《新时代交通强国铁路未来规划纲要》

B.《新时代交通强国铁路先行规划纲要》

C.《新中国交通强国铁路先行规划纲要》

D.《新时代交通强国高铁先行规划纲要》

30. 2020 年 6 月 17 日，国家主席习近平在北京主持中非团结抗疫特别峰会并发表题为（　　）的主旨讲话，习近平指出中非经受疫情严峻考验，友好互信更加巩固，强调中非要坚定不移携手抗击疫情、推进中非合作、践行多边主义、推进中非友好，共同打造中非卫生健康共同体，推进中非全面战略合作伙伴关系高水平发展。

A.《团结抗疫，共渡难关》　　B.《团结抗疫，人民健康》

C.《全球抗疫，共克时艰》　　D.《团结抗疫，共克时艰》

31. 推动取消高速公路省界收费站，政府主要是从降低物流成本的角度考虑，而这不仅对于物流企业是一大利好，对于每一个消费者、每一个司机来说，也都是好消息。可以想见的是，包括物流仓储设施用地减半征收土地使用税、挂车减半征收车辆购置税以及取消高速公路省界收费站在内的一系列措施，必然会大大减轻物流企业的负担，而运输成本降下来，今后“包邮啊，亲”的商品也就更多了。与此同时，一条高速任驰骋，不再为收费站排队发愁，对大车或者小车司机来说都

很舒畅。此外，取消高速公路省界收费站，还可以进一步降低高速路的人力成本，从而助推他们更快地还完银行货款，更早地实现免费通行。

根据文中的推断信息，可以知道下列选项中哪一项是对的？（　　）

A.取消高速公路省界收费站，对哪一个群体来说都是一个好消息

B.要想降低物流企业的负担，只有取消高速公路省界收费站

C.只要取消高速公路省界收费，包邮商品就会更多

D.如果取消高速公路省界收费，小车司机就会更快还完银行贷款

32. 11 名高考“状元”因面试成绩不理想被香港大学拒之门外，这与内地高校追逐高分考生、为招收到“状元”而津津乐道、各地大捧高考“状元”等现象形成了鲜明的对比。此举引来轩然大波，媒体纷纷将矛头指向“应试教育”。笔者认为，香港大学招生和“素质教育”并没有太大的直接关系，他们只是按照自己的要求录取学生，这种标准只是香港的标准，至于是否是优异或是是否适合内地情形，那就见仁见智了。

作者支持的观点是（　　）。

A.香港大学不录取“状元”的原因是他们不符合该校的录取标准

B.香港大学的录取标准并不是挑选学生的最佳标准

C.香港大学有自主招生的权利，媒体不应过多批评

D.香港大学选择学生的标准并不与内地现有情形相符

33. 作为整体，中国在世界上举足轻重；但作为个人，不少中国人还觉得自己一无所有。国家之强和个人之弱使一些人心理失衡，觉得自己活得还是像在半殖民地时代受人家欺负的受害者。正因如此，我们更需要对自己生存的状态有理性的认识，克服狭隘的“受害者情绪”。否则，崛起的中国将难以担当与自己的国际地位相称的责任。

这段话谈论的核心意思是：

A.中国人需要调整自己的心理状态

B.中国急需提高国民的个人地位

C.中国人为什么有“受害者情结”

D.崛起的中国要承担相应的国际地位

34. 默读电视新闻、广告节目文稿的人，比观看电视节目本身的人能记住和回想起更多信息；你鄙视某杂志的价值原则，仍可津津有味地读它，如果电视节目出现这种情况，你就看不下去，赶紧换台。在这种情况下，我们不愿把时间花在不同意的观点上，就不太可能进行反思，实际上对一切东西的质疑都将更为稀少。把两个书面记录摆在一起看，很容易发现不一致处，甚至能很容易地

辨别信息之间权威程度的差别；比较两个视频报道就比较麻烦，在被要求从两个互相冲突的电视报道中加以选择时，观众要么依靠直觉，要么依靠他在观看之前相信的东西。

这段文字意在说明：

A.阅读文本比看电视更有助于思考

B.信息接受途径影响人的行为习惯

C.电视有可能使人形成错误的价值观

D.喜欢阅读的人比爱看电视的人更冷静

35. 我国是电动自行车大国。经过多年发展，电动自行车逐渐成为消费者日常短途出行的重要交通工具，目前全社会保有量约 2 亿辆，年产量 3000 多万辆。然而有消息称，国内市场销售的电动自行车，95%以上都不符合国家标准，存在较大的交通安全隐患且造成了大量的人员伤亡。近几年，电动自行车引发的火灾逐渐增多，造成多起重大人员伤亡和财产损失事故。

从段落意思可以推知，接下来要说的事情是（　　）。

A.如何对存量超标电动自行车进行淘汰、替换

B.如何加强电动自行车的集中充电、保管工作

C.如何全面提升电动自行车的安全性能

D.如何制定电动自行车的产销标准，规范使用行为

36. 航天技术脱胎于二战时发展起来的弹道导弹技术，靠人力计算弹道十分困难，由此促成世界上第一台计算机的诞生，使人类进入信息时代；美国为了扩大空间优势，适应空间飞行的需要，促使集成电路的诞生和发展；如今，超市中货物编码随处可见，这项技术脱胎于阿波罗登月时用条形码对航天器进行管理……据统计，我国近年来开发使用的 1100 多种新材料，80%是在航天技术的牵引下完成的。目前已有近 2000 项空间技术成果应用于通信、纺织、石油、交通运输、医疗等行业。

作者通过这段文字主要想传递的信息是：

A.航天技术发展的历程

B.航天技术发展的未来走向

C.航天技术发展带来的间接影响

D.航天技术发展所面临的突破

37. 下面句子空缺处依次填入的词语，最恰当的一项是（　　）。

（1）人的平均寿命，有些国家已突破 80 岁，中国已突破 70 岁，随着癌症的攻克，心脑血管病（　　）成功，在 2020 年到 2030 年间人的平均寿命突破 100 岁的国家有可能出现。

（2）政府官员的首要任务是维护社会正义，其次是发展经济，而且发展经济是通过（　）市场秩序，保证公正服务来实现，而不是直接去投资，抓生产。

（3）人们不要忘记印度这片土地曾（　）出 4 位诺贝尔奖获得者，不要忘记牛的精神与现代意识在这里的融合，博取众长，东西合璧，也许是我们探寻的当代“真经”。

A.防治　维护　哺育

B.防预　维持　孕育

C.防预　维护　哺育

D.防治　维持　孕育

38. 在历史的漫漫长河中，中国长城以北的土地上，曾经有无数游牧民族在这里生存、发展、_____而后又走向没落，在北国大地上演出了一幕又一幕盛衰_____的草原牧歌。

A.兴盛　更迭　　B.繁盛　轮回

C.壮大　交替　　D.振兴　交织

39. “知识爆炸”有一个前提条件，那就是每一个人都愿意通过一定的媒介把自己创造的知识_____，使之成为全人类共同拥有的知识。如果每一个人都把自己创造的知识封闭起来留在自己的脑袋中，那么“知识爆炸”就_____。

依次填入划横线部分最恰当的一项是：

A.共享　无从谈起　　B.传播　不切实际

C.展现　名不副实　　D.发布　言过其实

40. 在众声喧哗的舆论场，“有勇气运用自己的理智”的记者，可为社会共识的凝聚者；在（　）的网络空间，有“风向标意识”的记者，可为公共舆论的整流器；在偏激狭隘的极端心态中，守望真善美的记者，则可为正面能量的麦克风。

填入括号里最恰当的一项是（　）。

A.泥沙俱下　B.日新月异　C.与时俱进　D.鱼龙混杂

41. （1）那时，学校与家庭的心理距离也非常近，二者一结合，孩子就在保护网之内了

（2）后来，先是学校因其专业功能日益增强，而与家庭的距离越来越大

（3）以前，家庭及其环境是与孩子的成长单一而直接相关的因素

（4）这些孩子自发地走向社会，实有促成其事的现实条件

（5）继之以留守儿童的出现，导致家庭呵护儿童这一格局破裂

（6）那时，就算一个叛逆的孩子，要离家出走，也有可能因为来自家庭与社会的重重阻力而作罢

将以上 6 个句子重新排列，语序正确的是：

A.（4）（3）（2）（6）（1）（5）

B.（3）（2）（5）（4）（6）（1）

C.（4）（3）（6）（1）（2）（5）

D.（3）（6）（1）（2）（5）（4）

42. 将以下 5 个句子重新排列组合：

（1）农耕时代日出而作、日落而息的生活方式受到根本冲击

（2）不能否认电视对丰富人们的业余文化生活和娱乐消遣做出的贡献

（3）同样不能否认，电视在做出贡献的同时，也无情地掠夺了很多人的业余时间，使他们自觉不自觉地成为电视的奴隶

（4）电视的发明，极大地改变了人类生活

（5）一部分人放下青灯黄卷，坐到电视机前，另一部分人减少睡眠，成为电视粉丝

排列组合最连贯的是：

A.（1）（5）（2）（3）（4）

B.（4）（1）（5）（2）（3）

C.（1）（5）（4）（2）（3）

D.（4）（5）（1）（3）（2）

43. 中国是四大文明古国之一，“一带一路”连接起人类历史上的重要文明。目前，中国已成为世界第二大经济体，随着国民经济发展和软实力的进一步提高，我国在国际社会中扮演着越来越重要的角色。_____，但是任重道远。从 2011 年全球文化市场占有率来看，美国、欧盟所占比重依次为 43%和 34%，而我国仅为 4%，位列第五。这和我国的国际地位是不相称的，需要我们从文化战略、对外传播、公共外交等多个方面来集思广益，构建共识，讲好中国故事。

与上下文衔接最恰当的一项是（　　）。

A.中国人文明素养有了大幅度的提升

B.中国在世界上的政治影响越来越大

C.中国正努力从“文化大国”向“文化强国”转变

D.中国要切实提高人均收入以尽快加强国家经济实力

44. 剖析改革进程中引发人们疑虑的种种困难和问题，它们并非改革本身造成的，相反，正是改革不够彻底或者出现偏差所致。一方面，是经济体制改革没有真正到位，尚未建立起完备、健康的社会主义市场经济体制；另一方面，是政治、社会、文化等领域的改革同经济体制改革不相匹配，_____。

接下来的文字最恰当的是：

A.让不少改革成果被吞噬，使许多改革政策变形

B.加快社会体制改革，积极稳妥推进政治体制改革，已是当务之急

C.改革在认知上的这种分歧以及实践中的胶着，反映了中国改革大业的艰巨

D.特别是政治体制改革和社会体制改革相对滞后，成为经济体制改革的掣肘因素

45. 下列句子中，没有语病的一句是（　　）。

A.南京郊外的阳山，有三块经人工雕塑、长达 40 米的巨大石头，专家认为这是朱棣为给朱元璋修建神功圣德碑选的碑材。

B.该集团的资金大都是外界筹措，利息之高令人难以想象，然而高额利息使该集团在资金运转上所承受的压力越来越大。

C.疫苗的研制是工程浩大的项目，耗时数年的潜心研究不可或缺，而且绝不是一个人的战斗，而是一场指向整个人类的战斗。

D.朝夕相处，谁也不能保证不发生矛盾，但一发生矛盾，就各执己见，争吵不休，互不通融，这其实是一种最愚蠢的见解。

46.

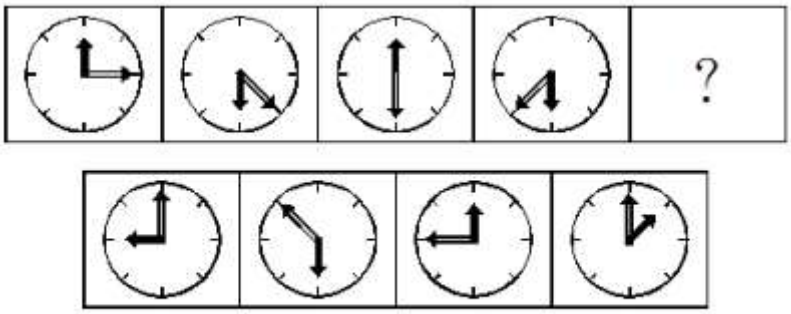

从所给的四个选项中，选择最合适的一个填入问号处，使之呈现一定的规律：

A　B　C　D

47.

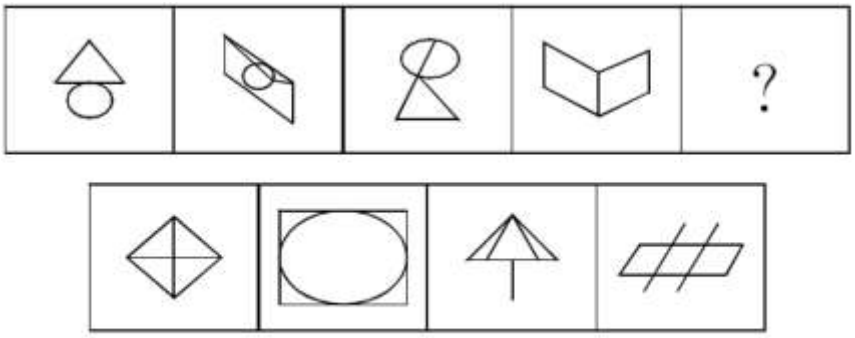

从所给的四个选项中，选择最合适的一个填入问号处，使之呈现一定的规律：

A　B　C　D

48.

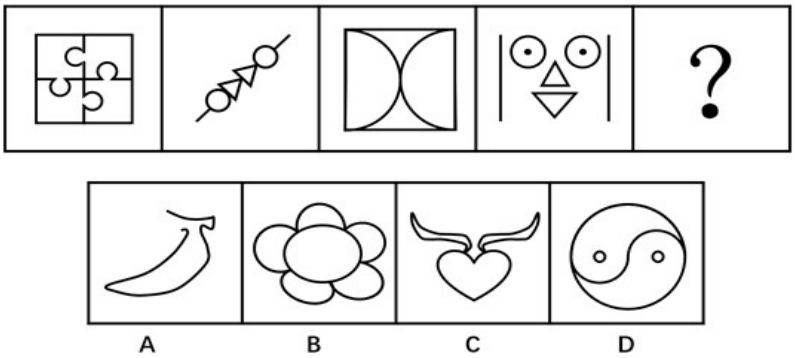

请从所给的选择项中，选择唯一的一项填在问号处，使之呈现一定的规律性：

49.

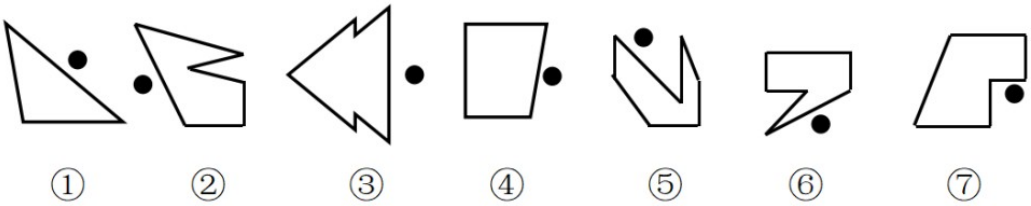

下列 7 个图案中去掉哪一个之后，剩下的图形能形成一定的规律性？

A.①　　B.③　　C.⑤　　D.⑦

50.

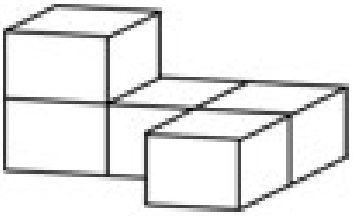

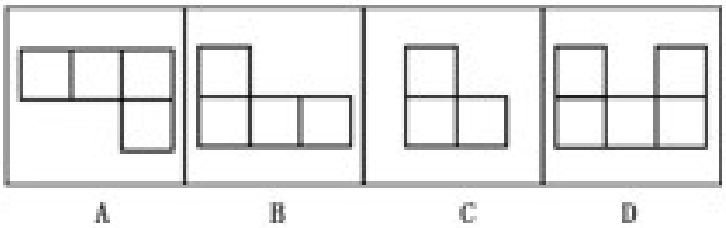

从不同的角度看下面的物体，不可能出现的平面图形是：

51. 四个好朋友相约在孤岛进行野外生活体验一个月，随后他们对这次活动有如下对话：甲：我们四个都没有坚持一个月；乙：我们四个中有人坚持了一个月；丙：乙和丁至少有一人没有坚持一个月；丁：我没有坚持一个月。

如果四个人中有两人说的是真话，两人说的是假话，则下列说法正确的是：

A.说真话的是甲和丁　　B.说真话的是乙和丙

C.说真话的是甲和丙　　D.说真话的是乙和丁

52. 孟子曰：“离娄之明，公输子之巧，不以规矩，不能成方圆；师旷之聪，不以六律，不能正五音；尧舜之道，不以仁政，不能平治天下。今有仁心仁闻而民不被其泽，不可法于后世者，不行先王之道也。故曰，徒善不足以为政，徒法不能以自行。”

下列选项与“不以规矩，不能成方圆”的逻辑推论不符的是：

A.只有遵循合理的道德行为规范，社会才能正常运转

B.若遵循合理的道德行为规范，社会则能正常运转

C.除非遵循合理的道德行为规范，否则社会不能正常运转

D.凡是能够正常运转的社会，它都应该是遵循合理的道德行为规范的

53. 去冬今春，我国南方部分地区天降大雪。如果高速公路管理者不及时采取扫雪等项措施，则积雪会在严寒中结冰。如果高速公路结冰，则会存在重大行车安全隐患。如果存在重大行车安全隐患，则高速公路就要关闭。如果高速公路关闭，则会给人民群众的工作和生活带来很大不便。事实上，我国南方有多条高速公路一度被迫关闭。

据此，下列哪项判断是上述最可能的推断？

A.高速公路结冰是普遍现象

B.只有存在重大安全隐患，高速公路才要关闭

C.如果不想给人民群众的工作和生活带来很大不便，高速公路管理者就需要及时采取扫雪等措施

D.普通公路更具有抗灾害能力，因为在高速公路关闭时，普通公路的通车量剧增

54. 教练在甲、乙、丙三人背上分别贴了三个数字，三人都能看到对方的数字，但是看不到自己的数字，甲、乙、丙背上的数字分别用 A、B、C 代替。甲说 B＞C；乙说 A＜C；丙说 A＜B；教练说他们之中最多有一个人说了假话。

假如教练说的是假话，则甲、乙、丙数字大小顺序可能是：

A.A＞B＞C　　B.C＞B＞A

C.B＞C＞A　　D.B＞A＞C

55. 参议员克林顿一直抱怨“男女工资存在差距”，现实情况是男性平均每小时的报酬为 1 美元，而女性只有 78.5 美分。有政治家指出男女工资存在差距是由于男权主义造成的。在同样的工作岗位上，企业家愿意为男性付出更多的报酬。

以下哪项叙述为真，则最能反驳以上论证？

A.平均工资是以所有具备工作能力的从业和待业人员作为基数算出的，而女性选择专职照顾家庭的人数远远超过男性

B.基于成本考虑，企业家在相同岗位上应该选取岗位报酬更低的女性而不是男性

C.在同样的工作岗位上，女性企业家也愿意为男性付出更多的报酬

D.在脑力工作中，男性与女性的工作水平没有差别

56. 生物钟基因是控制生物钟的特殊基因，它们相互作用控制其他基因时而活跃时而沉寂，形成睡眠节奏。科学家实验发现，长时间照明会扰乱幼鼠脑细胞中调节睡眠与苏醒节律的生物钟。一些医院的婴儿护理室为方便照料新生儿，习惯把他们安置在长时间有照明的环境中，科学家担心这种长明环境可能导致新生儿睡眠和苏醒的节律发生紊乱。

下列哪项为真，可以成为科学家担心的前提条件？

A.很多婴儿只在护理室中短期停留就会交到父母身边

B.用于照射幼鼠的光线与婴儿护理室的光线强度相同

C.人体内生物钟机制与实验所用老鼠基本相同

D.被长时间照明扰乱了生物钟的幼鼠即便被放回到正常环境也很难恢复

57. 一项最新研究发现，经常喝酸奶可降低儿童患蛀牙的风险。在此之前，也有研究人员提出酸奶可预防儿童蛀牙，还有研究显示，黄油、奶酪和牛奶对预防蛀牙并没有明显效果。虽然多喝酸奶对儿童的牙齿有保护作用，但酸奶能降低蛀牙风险的原因仍不明确。目前一种说法是酸奶中所含的蛋白质能附着在牙齿表面，从而预防有害酸侵蚀牙齿。

以下哪项如果为真，最能支持这项研究发现？

A.黄油、奶酪和牛奶的蛋白质成分没有酸奶丰富，对儿童牙齿的防蛀效果不明显

B.儿童牙龈的牙釉质处于未成熟阶段，对抗酸腐蚀的能力低，人工加糖的酸奶会增加蛀牙的风险

C.有研究表明，儿童每周至少食用 4 次酸奶可将蛀牙发生率降低 15%

D.世界上许多国家的科学家都在研究酸奶对预防儿童蛀牙的作用

58. 猫的气味是老鼠的天然威慑剂，老鼠会灵敏的觉察这种味道并主动远离天敌。然而研究人员发现，当老鼠感染了寄生虫后，寄生虫不但抑制了老鼠对猫气味的恐惧，甚至会使得老鼠向猫靠近，从而大大增加了老鼠被猫捕杀的几率。因此，研究人员推断：寄生虫可使老鼠丧失对猫的恐惧感。

以下哪项如果为真，最能解释上述推断？

A.恐惧和亲和可能不是完全不相关的情感

B.寄生虫的代谢产物会抑制老鼠对于猫气味的本能恐惧反应

C.寄生虫侵入老鼠体内后，寄生在老鼠大脑中负责恐惧和其他情感行为的区域

D.寄生虫需进入猫的消化系统才能繁衍后代，所以只有使老鼠被猫捕食才能完成繁衍

59. 互联网产业集群区块链技术落地应用生态系统中，有着几千万的注册会员，他们组成了庞大的消费者群体，也是互联网产业集群的具体对应物。作为传统意义上的消费者，千百年来通过自身商业消费行为，这个群体创造的价值见证了一代又一代的富翁、成功者、层出不穷的首富，他们过着纸醉金迷、灯红酒绿、令人羡慕的生活，享受着财富带来的豪宅、豪车、地位、荣耀，他们的子女可以获得优质的教育机会，得到父辈所有资源的传承，这些固然有着个人努力的成分，但是肯定与千百万人购买和使用了他们的产品与服务息息相关。

由此可以推出：

A.互联网产业集群区块链技术的掌握者获得了大量财富

B.互联网产业集群区块链技术的掌握者提供了吸引人的产品和服务

C.与历史上的时代宠儿一样，互联网产业集群区块链技术是一种造富手段

D.互联网产业集群区块链技术是未来互联网的发展趋势

60. 科学不是宗教，宗教都主张信仰，所以主张信仰都不科学。

下列选项与题干的逻辑结构相符的是：

A.广东人不是北京人，北京人都说普通话，所以说普通话的都不是广东人

B.犯罪行为都是违法行为，违法行为都应受到社会的谴责，所以应受到社会谴责的行为都是犯罪行为

C.不渴望成功的人都成不了领导，小王渴望成功，所以小王能成为领导

D.商品都有使用价值，空气有使用价值，所以空气也是商品

61. 有一个洒水车，每小时都会漏掉相同容积的水，如果用这个洒水车匀速冲洗 6km 马路，4 小时即可用完水，如果匀速冲洗 4km 马路，5 小时即可用完水，在一个小时内，这个洒水车漏掉的水可匀速冲洗多长的马路？（　　）

A.6km　　B.5km　　C.8km　　D.4km

62. 翻译一篇文章，单独完成该工作，甲需要 16 小时，乙需要 12 小时。如果按照甲、乙、甲、乙、……的顺序翻译，每次 1 小时，那么完成这项工作需要多长时间？（　　）

A.13 小时 50 分钟　　B.13 小时 45 分钟

C.14 小时　　D.13 小时 40 分钟

63. A 接了一项工程，完成后可获得 9600 元并配送一台平板，A 因工作调整只完成 $\frac{7}{12}$ 的工程，领取了 5100 元以及一台平板，这台平板值多少元？（　　）

A.400　　B.800　　C.1200　　D.1600

64. 某集团公司组建新的子公司，由 8 人竞聘子公司的总经理、财务总监、行政总监、销售总监和技术总监五种职务。最后每种职务都有一个人担当，则共有结果（　　）种。

A.840　　B.40320　　C.6720　　D.120

65. 有一个四位数可以同时被 3，4 和 6 整除，且被这三个数除尽时所得的三个商的和为 5643，这四位数中四个数字之和是（　　）。

A.20　　B.19　　C.18　　D.16

2015 年 1-5 月，全国三级公立医院次均门诊费用为 276.5 元，与去年同期比较，按当年价格上涨 4.4%，按可比价格上涨 3.0%；二级公立医院次均门诊费用为 182.7 元，按当年价格同比上涨 4.6%，按可比价格同比上涨 3.3%。

2015 年 1-5 月，全国三级公立医院人均住院费用为 12536.8 元，与去年同期比较，按当年价格上涨 4.3%，按可比价格上涨 2.9%；二级公立医院人均住院费用为 5320.6 元，按当年价格同比上涨 3.5%，按可比价格同比上涨 2.2%。

2015 年 5 月，全国医疗卫生机构诊疗人次达 6.4 亿人次，同比提高 1.9%，环比提高 0.3%。其中：医院 2.6 亿人次，同比提高 4.0%，环比提高 1.2%；基层医疗卫生机构 3.6 亿人次，同比提高 0.7%，环比降低 0.4%；其他机构 0.2 亿人次。医院中：公立医院 2.3 亿人次，同比提高 3.3%，环比提高 1.0%；民营医院 0.3 亿人次，同比提高 10.3%，环比提高 2.9%。基层医疗卫生机构中：社区卫生服务中心（站）0.6 亿人次，同比提高 3.2%，环比降低 1.3%；乡镇卫生院 0.8 亿人次，同比提高 1.3%，环比降低 1.3%。

2015 年 5 月，全国医疗机构出院人数达 1738.4 万人，同比提高 3.0%，环比降低 1.1%。其中：医院 1330.2 万人，同比提高 4.6%，环比降低 1.1%；基层医疗卫生机构 333.4 万人，同比降低 0.7%，环比降低 4.4%；其他机构 74.8 万人。医院中：公立医院 1156.5 万人，同比提高 3.4%，环比降低 1.4%；民营医院 173.7 万人，同比提高 13.7%，环比提高 0.7%。

66. 2015 年 5 月，医院诊疗人次占全国医疗卫生机构诊疗人次的比重是（　　）。

A.37.9%　　B.39.8%　　C.40.6%　　D.41.2%

67. 按可比价格，2014 年 1-5 月全国三级公立医院次均门诊费用比二级公立医院次均门诊费用（　　）。

A.高 49.2%　　B.高 53.2%　　C.高 91.5 元　　D.高 94.6 元

68. 与上年同期相比，2015 年 5 月增长率最高的指标是（　　）。

A.全国医疗卫生机构出院人数

B.公立医院出院人数

C.民营医院出院人数

D.社区卫生服务中心（站）诊疗人次

69. 如果 2015 年 1-5 月，全国医疗卫生机构总诊疗人次达 31.1 亿人次，则下列说法正确的是（　　）。

A.2015 年 1-5 月，全国医疗卫生机构诊疗人次逐月增加

B.2015 年 5 月，全国医疗卫生机构诊疗人次环比增长主要靠基层医疗卫生机构诊疗人次增长拉动

C.2015 年一季度，全国医疗卫生机构月均诊疗人次未超过 6 亿

D.2015 年 5 月，公立医院诊疗人次在全国医疗卫生机构诊疗人次中占比最高

70. 根据上述材料，下列说法正确的是（　　）。

A.2015 年 1-5 月，全国二级公立医院人均住院费用增长快于三级公立医院

B.与上年同期相比，2015 年 5 月基层医疗卫生机构诊疗人次和出院人数均有所降低

C.2015 年 5 月，全国三级公立医院人均住院费用比二级公立医院高 7216.2 元

D.与上年同期相比，2015 年 5 月基层医疗卫生机构出院人数减少了约 2.4 万人。

扫码回复【顶级银行】四个字

即可获得本套练习题的答案解析

内部资料，仅供交流学习使用

高顿教育
GOLDEN EDUCATION

绝密☆启用前

国家开发银行 2022 年度
秋季校园招聘考试模拟卷

准考证号_____

姓名_____

内部资料•请勿外泄

国家开发银行 2022 年度秋季招聘考试模拟卷

第一部分　英语

根据题目要求，在四个选项中选出一个最恰当的答案。

1. _____is often the case with children, Amy was better by the time the doctor arrived

A. It　　B. That　　C. What　　D. As

2. The watch was very good, and he_____20 percent down for it

A. paid　　B. cost　　C. bought　　D. spent

3. If you are in trouble, Mike is always willing to_____a hand.

A. lend　　B. shake　　C. wave　　D. want

4. I_____to my cousin’s birthday party last night, but I was not available

A. went　　B. had gone　　C. would go　　D. would have gone

5. After the show, the crowd_____out of the theater.

A. poured　　B. melted　　C. drew　　D. dismissed

6. In my opinion，he is_____the most imaginative of all the contemporary poets

A. in all　　B. is taking　　C. for all　　D. by far

7. On Monday mornings it usually_____me an hours to drive to work although the actual distance is only 20 miles.

A. takes　　B. is taking　　C. took　　D. will take

8. _____their work will give us a much better feel for the wide differences between the two schools of thought.

A. To have reviewed　　B. Having reviewed　　C. Reviewing　　D. Being reviewed

9. It’s said that the power plant is now_____large as what it was.

A. twice as　　B. as twice　　C. twice much　　D. much twice

10. The statistical figures in that report are not_____.You should not refer to them.

A. Accurate　　B. fixed　　C. delicate　　D. rigid

11. —I don’t understand why you didn’t go to the lecture yesterday afternoon.

—I’m so sorry. But I_____my homework.

A. had done B. was doing C. would do D. am doing

12. —It rained cats and dogs this morning. I’m glad we took an umbrella.

—Yeah, we would have got wet all over if we_____.

A. Hadn’t B. haven't C. didn't D. don't

13. —Oh no! We’re too late. The train_____.

— That’s ok. We’ll catch the next train to London.

A. was leaving B.had left C. has left D. has been leaving

14. I took my driving license with me on holiday, _____I wanted to hire a car.

A. in case B. even if C. ever since D. if only

15. I wish they_____in their ball game.

A. will be succeeded B. succeeded C. would be successful D. were success

16. You might as well_____your money as spend it in gambling.

A. to throw B. throwing C. throw D. to be thrown

17. _____her surprise, Miss Wang found nobody in the classroom.

A. At B. To C. For D. With

18. Roses are quite_____flowers in English gardens.

A. ordinary B. common C. usual D. general

19. The work requires developing a _____ of related skills.

A. variety B. class C. category D. diversity

20. The question is_____me and I have no idea of it.

A. beyond B. over C. beside D. above

Passage 1

Many Americans harbor a grossly distorted and exaggerated view of most of the risks surrounding food. Fergus Clydesdale, department of food science and nutrition at the University of Massachusetts-Amherst, says bluntly that if the dangers from bacterially contaminated chicken were as great as some people believe, "The streets would be littered with people lying here and there.

"Though the public increasingly demands no-risk food, there is no such thing. Bruce Ames, chairman of the biochemistry department at the University of California, Berkeley, points out that up to 10% of a plant's weight is made

up of natural pesticides, says he: "Since plants do not have jaws or teeth to protect themselves, they

employ chemical warfare. " And many naturally produced chemicals, though occurring in tiny amounts, prove in laboratory tests to be strong carcinogens-a substance which can cause cancer. Mushrooms might be banned if they were judged by the same standard that apply to food additives. Declares Christina Stark, a nutritionist at Cornell University: "We've got far worse natural chemicals in the food supply than anything man-made.”

Yet the issues are not that simple. While Americans have no reason to be terrified to sit down at the dinner table, they have every reason to demand significant improvements in food and water safety. They unconsciously and unwillingly take in too much of too many dangerous chemicals. If food already contains natural carcinogens, it does not to add dozens of new man-made ones. Though most people will withstand the small amounts of contaminants generally found in food and water, at least a few individuals will probably get cancer one day because of what they eat and drink.

To make good food and water supplies even better, the Government needs to tighten its regulatory standards, stiffen its inspection program and strengthen its enforcement policies. The food industry should modify some long-accepted practicesor turn to less hazardous alternatives. Perhaps most important, consumers will have to do a better job of learning how to handle and cook food properly. The problems that need to be tackled exist all along the food-supply chain, from fields to processing plants to kitchens.

21. What is the message the author wants to convey in the passage?

A. Eating drinking have become more hazardous than before.

B. Immediate measures must be taken to improve food production processing.

C. Health food is not a dream in modern society.

D. There is reason for caution but no cause for alarm with regard to food consumption.

22. The reduction of the possible hazards in food ultimately depends on.

A. the government B. the consumer

C. the processor D. the grower

23. By saying "they employ chemical warfare"(Para. 2), Bruce Ames means .

A. plants produce certain chemicals to combat pests diseases

B. plants absorb useful chemicals to promote their growth

C. farmers use man-made chemicals to dissolve the natural chemicals in plants

D. farmers use chemicals to protect plants against pests diseases

24. The author considers it impossible to obtain no-risk food because.

A. no food is free from pollution in the environment

B. pesticides are widely used in agriculture

C. many vegetables contain dangerous natural chemicals

D. almost all foods have additives

25. What does the author think of the Americans' view of their food?

A. They overstate the governments interference with the food industry.

B. They are overoptimistic about the safety of their food.

C. They overestimate the hazards of their food.

D. They overlook the risks of the food they eat.

Passage 2

The moden world only recently reached the Yanomano, a native people of the Amazon basin. Sheltered by thick rainforest,the Yanomano lived a self-contained existence until gold was discovered in their jungle homeland. Miners flocked into the forests, cutting down trees and bringing disease and shot those Yanomano who would not get out of the way. In just seven years from the early 1980s, the population fell 20 per cent.

Hands Around the World, a native American cultural association, says the Yanomano are believed to be the most culturally intact people in the world. They wear loin cloths, use fire sticks and decorate their bodies with dye from a red berry(桨果). They don’t use the wheel and the only metal they use is what has been traded to them by outsiders. When a Yanomano dies, the body is burned and the remaining bones crushed into a powder and turned into a drink that is later consumed by mourners in memory of the dead.

A Hands Around the World report says that in South America not only are the cultures and traditions in danger of disappearing, but some tribes are in danger of extinction. “The Yanomano is a well-known tribe that is rapidly losing its members through the destruction of Western disease,” the report says. Before illegal gold miners entered their rainforest, the Yanomano were isolated from modern sociaty.

They occupy dense jungle north of the Amazon River between Venezuela and Brazil and are catalogued by anthropologists(人类学家) as neo-indians with cultural characteristics that date back more than 8,000 years. Each community lives in a circular communal house, some of which sleep up to 400, built around a central square.

Though many Yanomano men are monogamous, it is not unusual for them to have two or more wives. Anthropologists from the University of Wisconsin say polygamy is a way to increase one’s wealth because having a large family increases help with hunting and cultivating the land. These marriages result in a shortage of women for other men to marry, which has led to inter-tribal wars.

Each Yanomano man is responsible for clearing his land for gardening, using slash-and-hum farming methods. They grow plantains, a type of banana eaten cooked, and hunt game animals, fish and anaconda(南美热带蟒蛇) using bows and arrows.

26. Miners flocked into the forest and shot those Yanomano who _____.

A. sheltered in thick rainforest

B. would not leave their jungle homeland

C. lived a self-contained existence

D. would stand in their way

27. The organization called Hands Around the World believes that culturally, the Yanomano is the world's_____.

A. most primitive people　　B. most backward people

C. most advanced people　　D. roldest people

28. Which of the following is NOT true according to an American cultural association report?

A. In South America, the cultures are on the verge of extinction.

B. In South America, the traditions are on the verge of extinction.

C. In South America, the Yanomano can survive extinction.

D. In South America, some tribes are on the verge of extinction.

29. _____caused the Yanomano to have inter-tribal wars.

A. The shortage of women resulting from polygamy

B. The difference in wealth resulting from polygamy

C. The shortage of women resulting from monogamy

D. The difference in wealth resulting from monogamy

30. We can infer from the passage that it is imperative for us to protect the Yanomano because_____.

A. it is a clturally most intact people

B. it is a primitive people deep in jungle

C. it is a native people of the Amazon basin

D. it is primitive people in danger of disappearing

Passage 3

mitai Etzioni is not surprised by the latest headings about scheming corporate crooks（骗子）. As a visiting professor at the Harvard Business School in 1989, he ended his work there disgusted with his students' overwhelming lust for money. "They're taught that profit is all that matters" he says. "Many school don't even offer ethics (伦理学) courses at all."

Etzioni expressed his frustration about the interests of his graduate students. "By and large, I clearly had not found a way to help classes full of MBAs see that there is more to life than money, power, fame and self-interest," he wore at the time. Today he still takes the blame for not educating these "business-leaders-to-be." "I really feel like I failed them," he says. "If I was a better teacher maybe I could have

reached them."

Etzioni was a respected ethics expert when he arrived at Harvard. He hoped his work at the university would give him insight into how questions of morality could be applied to places where self-interest flourished. What he found wasn't encouraging. Those would-be executives had, says Etzioni, little interest in concept of ethics and morality in the boardroom-and their professor was met with blank stares when he urged his students to see business in new and different ways.

Etzioni sees the experience at Harvard as an eye-opening one and says there's much about business schools that he'd like to change. "A lot of the faculty teaching business are bad news themselves," Etzioni says. From offering classes that teach students how to legally manipulate contracts, to reinforcing the notion of profit over community interests, Etzioni has seen a lot that's left him shaking his head. And because of what he's seen taught in business schools, he's not surprised by the latest rash of corporate scandals. "In many ways things have got a lot worse at business schools, I suspect." says Etzioni.

Etzioni is still teaching the sociology of right and wrong and still calling for ethical business leadership. "People with poor motives will always exist," he says. "Sometimes environments constrain those people and sometimes environments give those people opportunity." Etzioni says the booming economy of the last decade enabled those individuals with poor motives to get rich before getting in trouble. His hope now: that the cries for reform will provide more fertile soil for his longstanding messages about business ethics.

31. What impressed Amitai Etzioni most about Harvard MBA students?

A. Their keen interest in business courses.

B. Their intense desire for money.

C. Their tactics for making profits.

D. Their potential to become business leaders.

32. Why did Amitai Etzioni say "I really feel like I failed them" (Para. 2)?

A. He was unable to alert his students to corporate malpractice.

B. He didn't teach his students to see business in new and different ways.

C. He could not get his students to understand the importance of ethics in business.

D. He didn't offer courses that would meet the expectations of the business-leaders-to-be.

33. Most would-be executives at the Harvard Business School believed that_____.

A. questions of morality were of utmost importance in business affairs.

B. self-interest should not be the top priority in business dealings.

C. new and different principles should be taught at business schools.

D. there was no place for ethics and morality in business dealings

34. In Etzioni's view, the latest rash of corporate scandals could be attributed to_____.

A. the tendency in business schools to stress self-interest over business ethics

B. the executives' lack of knowledge in legally manipulating contracts

C. the increasingly fierce competition in the modern business world

D. the moral corruption of business school graduates

35. We learn from the last paragraph that_____.

A. the calls for reform will help promote business ethics.

B. businessmen with poor motives will gain the upper hand.

C. business ethics courses should be taught in all business schools

D. reform in business management contributes to economic growth

Passage 4

After three rounds of interviews for a sales position with Prudential Insurance, Patricia Rosa received a letter in February saying her job application was denied, based on information turned up in a background check. The only blemish (瑕疵，污点）on her record, she says: Poor credit that built up since she lost her job two years ago. More and more employers are conducting credit background checks on applicants for some positions, figuring that the financial information can offer insight into a candidate's level of responsibility. But people whose credit has been damaged by the economic downturn say they are victims of circumstances beyond their control.

Critics of the credit checks say they create a vicious cycle that prevents those who most need jobs from getting them. Lawmakers are pushing for change. U. S. Rep. Steve Cohen has proposed a bill to prohibit the use of credit checks during the hiring or firing process, with certain exceptions. And some states have passed or proposed laws to restrict employers' use of credit checks.

A Prudential spokeswoman says the company doesn't comment on specific applicants but that each candidate authorizes the company to conduct a background check, which may include a credit check. Federal law gives employers the right to conduct background checks on current and potential employees through third-party companies, with the individual's approval. Some 47% of employers say they check the credit history of applicants for certain positions, according to a 2009 survey by the Society for Human Resource Management The vast majority of employers who conduct credit checks do so for jobs with financial or fiduciary (受信托的) responsibility, such as accounting, budgeting, managing others' money or those involving cash or sensitive credit-card information. Nearly half the respondents also consider the credit of candidates for senior executive positions. Common roadblocks to a job offer include lawsuits or other legal judgments outstanding against the candidate, or multiple accounts in debt collection, according to the survey.

Knowing what is on your credit report and offering an explanation for debt caused by a specific event could keep negative information from derailing your employment chances. First, be sure you understand what

employers can see on a credit check and make sure you understand your report so you can explain any problem areas. A credit report includes debt, bill-paying history, number and types of accounts, how long you've had them, and whether you've been sued or have filed for bankruptcy.

You might be tempted not to authorize a potential employer to conduct a background and credit check. But refusing permission is likely a deal breaker, career counselors say. Employers will assume you are hiding a serious problem, and in today's job market, they won't have trouble finding a more forthcoming candidate.

36. The employers make the credit background checks to_____ .

A. set up the qualifications in the employment

B. promote the sales achievement

C. refuse the unfavorable candidates

D. predict the employees' responsibilities

37. What can we learn about the employees' poor credit background?

A. The employees will never confide in their employers.

B. The lawmakers urge to change the bad records.

C. Some employees contribute it to the economic circumstances.

D. Critics of credit checks think good records can help to secure the job.

38. What does the federal law regulate about the background checks?

A. Employees for some positions must accept the background checks.

B. The use of credit checks should be prohibited among the employers.

C. The checks can be carried with the participation of third-party companies.

D. The checks are violations against the protection of the employees' rights.

39. To increase the chances of seizing the job, the employees should_____.

A. probe into the opponents' credit background.

B. explain the bad records in their credit reports.

C. conceal or cancel all the records about the debts.

D. invite the lawyers to make the legal judgments.

40. The employees are suggested not to refuse the employers' checks because.

A. employers get the strong support from the federal law.

B. employers may assume you have problem with the credit.

C. employees may have trouble in finding another company.

D. employees may get another bad credit record.

The outbreak of swine flu that was first detected in Mexico was declared a global epidemic on June 11, 2009. It is the first worldwide epidemic_41_by the World Health Organization in 41 years.

The heightened alert_42_an emergency meeting with flu experts in Geneva that convened after a sharp rise in cases in Australia, and rising_43_n Britain, Japan, Chile and elsewhere.

But the epidemic is "_44_" in severity, according to Margaret Chan, the organization's director general, _45_the overwhelming majority of patients experiencing only mild symptoms and a full recovery, often in the _46_ of any medical treatment.

The outbreak came to global_47_in late April 2009, when Mexican authorities noticed an unusually large number of hospitalizations and deaths_48_healthy adults. As much of Mexico City shut down at the height of a panic, cases began to_49_in New York City, the southwestern United States and around the world.

In the United States, new cases seemed to fade_50_warmer weather arrived. But in late September 2009, officials reported there was_51_flu activity in almost every state and that virtually all the_52_tested are the new swine flu, also known as (A) H1N1, not seasonal flu. In the U.S., it has_53_more than one million people, and caused more than 600 deaths and more than 6,000 hospitalizations.

Federal health officials_54_Tamiflu for children from the national stockpile and began_55_orders from the states for the new swine flu vaccine. The new vaccine, which is different from the annual flu vaccine, is_56_ahead of expectations. More than three million doses were to be made available in early October 2009, though most of those_57_doses were of the Flu Mist nasal spray type, which is not_58_for pregnant women, people over 50 or those with breathing difficulties, heart disease or several other _59_But it was still possible to vaccinate people in other high-risk group: health care workers, people _60_infants and healthy young people.

41.	A. criticized	B. appointed	C. commented	D. designated
42.	A. proceeded	B. activated	C. followed	D. prompted
43.	A. digits	B. numbers	C. amounts	D. sums
44.	A. moderate	B. normal	C. unusual	D. extreme
45.	A. with	B. in	C. from	D. by
46.	A. progress	B. absence	C. presence	D. favor
47.	A. reality	B. phenomenon	C. concept	D. notice
48.	A. over	B. for	C. among	D. to
49.	A. stay up	B. crop up	C. fill up	D. cover up
50.	A. as	B. if	C. unless	D. until

51. A. excessive B. enormous C. significant D. magnificent
52. A.categories B. examples C. patterns D. samples
53. A. imparted B. immerse C. injected D. infected
54. A. released B. relayed C. relieved D. remained
55. A. placing B. delivering C. taking D. giving
56. A. feasible B. available C. reliable D. applicable
57. A. prevalent B. principal C. innovative D. initial
58. A. presented B. restricted C. recommended D. introduced
59. A. problems B. issues C. agonies D. sufferings
60. A. involved in B. caring for C. concerned with D. warding off

第二部分　行政职业能力测试

根据题目要求，在四个选项中选出一个最恰当的答案。

1. 同业拆借活动都是在金融机构之间进行，对参与者要求严格，因此，其拆借活动基本上都是（　）拆借。

A.质押　　B.抵押

C.信用　　D.担保

2. 在项目融资中，无追索权是指贷款只能依靠（　）偿还。

A.项目所在国政府提供的现金流　　B.项目发起人资产的现金流

C.项目所产生的收益现金流　　D.项目担保人提供的现金流

3. 机会成本是指，当一种生产要素被用于生产某产品时，所放弃的使用相同生产要素在其他生产用途中所得到的（　）。

A.最低收入　　B.最高收入

C.超额收入　　D.平均收入

4. 当某企业的产量为 2 个单位时，其总成本、总固定成本、总可变成本、平均成本分别是 2000 元、1200 元、800 元和 1000 元；当产量为 3 个单位时，其总成本、总固定成本、总可变成本、平均成本分别是 2100 元、1200 元、900 元和 700 元，则该企业的边际成本是（　）元。

A. 100　　B.100

C.0　　D.300

5. 作为一种信贷类不良资产的处置方式，我国的银行不良资产证券化在操作中是将不良资产委托给受托机构，作为受托机构要设立（ ）。

A.资产租赁公司 B.资产处置公司

C.资产信托账户 D.资产管理账户

6. 下列关于商业银行进行充分信息披露的作用的表述，错误的是（）。

A.信息披露能够强化外部市场对经营者行为的约束

B.信息披露会增加审计人员发表不恰当审计意见的可能性

C.信息披露是消除信息不对称及降低代理成本的有效途径之一

D.信息披露能够揭示商业银行的经营状况及商业银行经营者的行为

7. 标志着我国开始放松资本金融账户下的外汇管制的措施是( )

A.建立外汇调剂市场

B.实行结汇制

C.实行售汇制

D.QFII 和 QDH 的政策的推出

8. 商业银行某部门当期税后净利润 5000 万元，当期经济资本 1 亿元，资本预期收益率为 20%，则该部门的经济增加值为（）万元。

A.1000

B.3000

C.2000

D.7000

9. 居民之间所进行的本币资金的融通和对各种用本币进行标价的金融工具的买卖是()

A.国内金融市场

B.国际金融市场

C.传统的国际金融市场

D.欧洲货币市场

10. “金边债券”是指（）

A.公司债券

B.企业债券

C.私人债券

D.国家债券

11. 名义货币需求决定于（）

A.货币供应量

B.货币流通速度

C.社会分工发展程度

D.信用经济、信用制度发展水平

12、（)是货币市场上流动性最高、几乎所有的金融机构都参与交易的金融工具。

A.股票

B.短期政府债券

C.中期商业票据

D.长期政府债券

13. 在我国政府现行政策体系中，属于托底政策的是（ ）

A.宏观政策

B.产业政策

C.微观政策

D.社会政策

14. 下列经济指标与衡量对象对应关系正确的是：

A.赤字率——财政风险

B.恩格尔系数——收入分配差距

C.基尼系数——居民生活水平

D.生产者物价指数——货币供应量

15. 在买卖双方存在信息不对称的情况下，质量的商品往往将质量好的商品驱逐出市场，这种现象称为（ ）

A.道德风险

B.正向选择

C.逆向选择

D.外部不经济

16. 从本质上看，银行是经营管理（）的机构。

A.存款

B.贷款

C.资产

D.风险

17. 居民之间所进行的本币资金的融通和对各种用本币进行标价的金融工具的买卖是()

A.国内金融市场

B.国际金融市场

C.传统的国际金融市场

D.欧洲货币市场

18. 客户只在合同到期日必须履行合同进行实际交割的外汇业务是（）。

A.美式期权业务

B.欧式期权业务

C.远期外汇业务

D.择期业务

19. ( )只能算成潜在的国际储备，而非真正的国际储备。

A.外汇储备

B.货币性黄金

C.IMF 的储备头寸

D.特别提款权

20. 科斯定理的含义是（ ）

A.只要财产权是明确的，那么无论在开始时将财产权赋予谁，市场均衡的最终结果都是有效率的，就可以实现资源配置的怕累托最优

B.只要财产权是明确的，并且交易成本为零或者最小，那么无论开始时将财产权赋予谁，市场均衡的最终结果都是有效的，就可以实现资源的怕累托最优

C.只要交易成本为零或者很小，市场均衡的最终结果都是有效的，就可以实现资源的怕累托最优

D.无论财产权是否明确，只要交易成本为零或者很小，就可以实现资源配置的怕累托最优

21. 我国大气环境污染问题日益严峻，并逐渐呈现区域性复合型污染的新_____。目前，大气污染的范围已不再局限于单个城市或单个工业区周围，城市间大气污染的相互影响和_____日渐突出，在珠三角，长三角，京津冀等城市群地区尤其_____。

填入划横线部分最恰当的一项是：

A.形势 制约 突出　　B.特点 叠加 明显

C.局面 传播 惊人　　D.趋势 牵制 严重

22. 我觉得火车其实挺可怜，因为它们终生都被_____在固定的轨道上，每天重复着周而复始的路线，虽然表面看气势磅礴、风驰电掣，其实，风驰电掣走老路是一种_____，还不如_____走新路。

填入划横线部分最恰当的一项是：

A．禁闭　无奈　步履蹒跚　B．禁锢　悲哀　蹑手蹑脚

C. 束缚　麻木　小心翼翼　D．限制　孤独　举步维艰

23. 德国人具有马的性格。他们会一边确认目标,一边_____地飞奔前行却绝不会。正是因为有了这种严谨的精神,德国人才会创造出于全世界的“奔驰”车。填入横线部分最恰当的一项是()。

A.慎重粗心大意瞩目　B.谨慎马失前蹄奔驰

C.谨慎粗枝大叶奔驰　D.慎重马首是瞻瞩目

24. ①.战士们在充满硝烟的战场上奋勇杀敌_____，赢得了最终的胜利。②一辈子的_____终于让作为旅行家的他明白了自己这一生的意义和价值。③.她本以为自己的谎言编得_____，却还是被细心周密的探长找出了致命的破绽。

A.锐不可当 含辛茹苦 天花乱坠　B.无坚不摧 含辛茹苦 天衣无缝

C.锐不可当 风尘苦旅 天衣无缝　D.无坚不摧 风尘苦旅 天花乱坠

25. 真正友谊的产物，只是一种_____了你身心的愉快。没有这种愉快，随你如何直谅多闻，也不会有友谊。接触着你真正的朋友，感觉到这种愉快，你内心的鄙吝残忍，自然会消失，无需说教式的___。填入横线部分最恰当的一项是（ ）。

A.贯穿、指导

B.贯穿、劝说

C.渗透、诱导

D.渗透、劝导

26. 转眼之间，我们已经进入了一个新媒体大量涌现并且蓬勃发展的时代，互联网、手机、楼宇电梯间电视、公交移动电视……这些 20 年前的人们闻所未闻的新媒体正大行其道，并且在竞争激烈的广告市场上刮起一阵阵旋风。 这段文字意在说明（ ）。

A.新媒体与广告的关系　B. 新媒体种类的众多

C. 新媒体影响范围之广　D. 新媒体之势的汹涌

27. 实践证明，许多大学生找不到满意的工作，也有自身的主观原因，如个性的不利因素。而学校恰恰能够弥补学生这些缺陷，进行性格拓展训练、就业指导，提高学生应聘的技能技巧。但中国高校的就业指导、职业规划及就业教育却相当滞后，与成熟的市场经济国家远不能比。发达国家的

谋生教育、生存教育、职业教育从基础教育阶段一直贯穿到高等教育阶段，另外还有完善的失业保障体系。 这段文字意在强调（ ）。

A. 全社会都应关注大学生就业问题

B. 大学生找不到工作已成为社会的普遍现象

C. 我国应对大学生就业提供一系列辅助支持

D. 大学生对工作不满意有很多自身因素

28. 在当下，人对物的依赖，表现在现实生活中，很重要的一方面就是人类通过消费“物”而获得休闲愉悦。休闲作为一种生活实践，事实上必然也是一个消费的过程。劳动是人的本质活动，在劳动中每个人不仅肯定自己，而且其劳动产品在满足别人的消费过程中也是对别人的一种肯定。在哲学的语境中，休闲消费就是对人的劳动对象化的产品的消费。正如有人所言，“消费成为既肯定生产者，又肯定消费者，即‘双重地肯定’人的价值存在。”然而，在物质丰富的时代，休闲却从劳动的手段变成了目的，就是消费主义。 这段文字意在说明“消费主义”是（ ）。

A. 将休闲作为生活的一个重要部分

B. 不把消费看作是日常生活的一个必要环节

C. 物质生活过剩产物

D. 将消费当做人生的根本意义之所在

29. 怀旧是人的一种挥之不去的情愫。怀旧之所以在经过岁月淘洗之后历久弥新，并非由于它本身具有多大的魅力，而是旧事能给回忆的人以沉思的素材，使人们于曾经历过或正在经历的某种或剧烈或断裂的变动过程中，触发生活的感悟，或是从中汲取生活的动力。

最符合这段文字内容的是( )。

A、怀旧的对象是引起生活发生剧烈变化的事件

B.怀旧的原因在于旧事对人具有特定的积极作用

C.怀旧是一种情感，具有一定的心理功效

D.对过去事件的回忆是人的最基本的情感

30. 森林与水血脉相依，森林作为陆地生态系统的主体和自然界功能最完善的资源库，具有调节气候、涵养水源、保持水土、防风固沙、改良土壤、减少污染等多种功能，对保护人类生态环境起着决定性和不可替代的作用。森林可以涵养水源。据专家研究，森林对降雨有着重新分配的作用，25%的降雨量可为植被蓄存吸收。一般认为，5 万亩的林木就相当于一座 100 万立方米的水库。

这段话主要谈论的是( )。

A.保护森林的重要性　　B.保护水源的重要性

C.人类生存的生态环境　　D.水与森林的依存关系

31. 如果一个社会只允许有“成功/失败”的二元对立语境存在，这个社会是有问题的。事实上，本来就不应该用这种武断的二元对立模式来进行价值判断，有人愿意成功向上、出人头地，这无可厚非，但也要允许一些人发发呆、做做梦，过点没有多少追求的小日子。每个人的性格、成长经历都各自不同，不是非得每个人都得走不是成功就是失败这两条路，在这两条路之间，还有 N 条路通向各人所理解的成功。

这段话主要支持了这样一个观点:

A.每个人心中都有不同的标准，成功不能统一

B.那些发呆、做梦的人永远都不可能获得成功

C.持有“成功失败”二元观点的人是有问题的

D.判断一个人成功与否要和其性格与经历结合起来

32. 把下列句子组成语意连贯的一段文字，排序最恰当的一项是:

①近年来，有关学术不端的消息时有所闻

②或者干脆与当事人划清界限，以示与己无关

③相反，还有可能百般抵赖，袒护当事人

④学术不端是学术界的一大顽疾

⑤人们在痛恨学术不端行为的同时，对某些当事人所在单位也表示失望

⑥因为在学术不端被人知晓、批判时，这些单位很少主动站出来承担责任

A.①⑤⑥③②④　　B.①④⑤⑥②③

C.④①⑤⑥③②　　D.④⑤⑥③②

33. 语言和文化一样，很少是自给自足的，故词语的借用自古至今都是常见的语言现象。但当外来词汇进入一个国家后，当地民族会在适应吸收新成分的同时，不自觉地变异和改造其原貌。随着时间的推移，外来词汇会逐渐本土化，日久天长，源流模糊，体用隔断，变异迭生。一旦借词身上的“异域特征”（诸如音素、音节的构成等） 在使用者的意识里淡化或消失，它们就会被当地人视为自己母语中的一部分。这段文字重在说明:

A.外来词汇对本民族语言和文化的影响

B.本民族语言吸收改造外来词汇的方式

C.外来词汇使用的普遍性及本土化过程

D.外来词汇在母语中淡化与消失的原因参考

34. 在国家教育部门越来越注重艺术基础教育的大趋势下，艺术基础教育必须承担起艺术人才培养最基本的职责， 不要把孩子变成艺术考试或艺术类比赛的机器。目前基础教育不重视艺术教育，某种意义上是放弃了自己的职责，客观造成社会艺术培训机构大量出现；教育部加大艺术在升学中的权重，如果不建立一套好的评价机制， 就有可能造成应试局面，危害可能更大。依据文意进行推断，解决“艺考热”的关键是：

A.国家教育部门要注重艺术基础教育，加强艺术类比赛

B.艺术基础教育必须承担起艺术人才培养最基本的职责

C.加大艺术在升学中的权重，限制社会艺术培训机构的发展

D.建立完善的综合评价机制，改变单纯的应试局面

35. ①据此，洪堡提出了青藏高原“热岛效应”理论

②这不符合常理

③早在 18 世纪末，德国科学家洪堡就发现，赤道附近的高山雪线，比中纬度的青藏高原许多高山的雪线低 200 米左右

④故其热量较同纬度、同海拔高度的其他地区高得多，甚至比赤道附近的同海拔地区也要高得多

⑤对流层大气的主要直接热源是地面，青藏高原由于下垫面大面积提升，相当于把“火炉”升高了

⑥由于赤道地区热量较高，高山雪线通常应该从赤道向两极递降，到极地附近降至海平面

将以上 6 个句子重新排列，语序正确的是：

A.③②⑥①⑤④

B.③①⑤④②⑥

C.⑥②③①⑤④

D.⑥②③⑤④①

36. 所谓声誉，实际上是企业利益相关者对企业过去在市场交易中的表现的评价。声誉良好的企业，意味着在与利益相关者交易的历史中，扮演着可以信赖的伙伴角色。个人或者组织选择自己的交易对象，。因此，那些有着良好信用记录的企业，将更多的获得利益相关方的青睐，而且彼此的交易更倾向于继续发展下去在，而不是“一锤子买卖”。

填入划横线部分最恰当的一句是：

A.往往取决于企业在行业中的地位和影响力

B.是凭借自己或者他人的交易经验来进行判断的

C.需要考虑双方企业发展的切实需要

D.合作对象的知名度是其首要考虑的因素

37. 下列各句中，没有语病的一句是（ ）

A．天津市为大部分农民工办理了银行卡，建立工资“月支付，季结算”，维护了广大农民工的合法权益。

B．来这里聚会的无论老少，都被他清晰思路、开朗的性格、乐观的情绪及坚定的信心深深地感染了。

C．不少学生偏食、挑食、导致蛋白质的摄入量偏低，钙、锌、铁等营养素明显不足，营养状况不容吟人乐观。

D．节约的目的不仅仅在于节约钱财，更在于节约大自然赋予我们的有限资源，以保护十分脆弱的生态环境。

38. 5000 年自强不息,中国共产党人团结带领中国人民在不断探索和实践中,使一个积贫积弱的国家走上了中国特色社会主义的_____,从根本上改变了中华民族命运,深刻影响了人类历史的进程。有着 5000 年_____历史的中华民族,正迎来震烁古今的伟大复兴。填入横线部分最恰当的一项是( )。

A.复兴之路 浑厚

B.康庄大道 浑厚

C.康庄大道 厚重

D.复兴之路 厚重

39. 木版年画曾是我国民间最普及的艺术品之一，如今，随着生活方式的改变，具有浓郁乡土气息的传统年画几乎已无迹可寻。这些改变，不仅使年节少了许多味道，也使木版年画的手工技巧面临生存的危机。如果其不能应世而变，终将成为博物馆里的标本。但从文化遗产的角度看，木版年画又不应在商业化过程中肆意改变，那么与社会适应又不失人文内涵就成了新的课题。

这段文字想要传递的信息是：

A. 年画的传统功能减弱但文化价值依然存在

B. 传统技艺如何在市场竞争中保护其生命力

C. 木版年画需要在保留传统的同时进行创新

D. 生活方式的变化导致木版年画正逐渐衰退

40. 美国交通运输业正逐渐从以石油为基础过渡为采用多种替代能源，如乙醇、生物柴油、电力或氢能等。为了更加壮大这支队伍，能源部阿贡国家实验室的研究人员已经开始调查将压缩天然气(CNG)作为轻型轿车和卡车能源选择的可能性。CNG 汽车是指主要由甲烷构成的天色气在 25 兆帕左右的压力下储存在车内类似于油箱的气瓶内，用作汽车燃料。使用 CNG 替代汽油作为汽车燃料，可大量减少温室气体排放和噪音污染，而且其不含铅、苯等致癌的有毒物质。

下列说法与原文不符的是：

A. CNG 作为卡车能源可能性很大

B. CNG 可能会成为一种替代能源

C. 美国交运输业现在仍以石油为基础

D. CNG 替代汽油作为汽车燃料好处很多

41. 小王忘记了朋友手机号码的最后两位数字，只记得手机号的倒数第一位是奇数，那么小王最多要拨打多少次才能保证拨对朋友的电话号码?

A.45 B.30 C.50 D.20

42. 某公司甲乙两个营业部共有 50 人，其中 32 人为男性，已知甲营业部的男女比例为 5∶3，乙营业部的男女比例为 2∶1，问甲营业部有多少名女职员?

A.18 B.16 C.12 D.9

43. 甲、乙两条生产线同时接到羽毛球、网球两种球拍的生产任务。已知甲要生产的球拍总数和乙相同，甲的网球拍生产任务是乙的 1/3，乙的羽毛球拍生产任务是甲的 1/4.如甲、乙工作效率相同，且单个羽毛球拍生产时间是网球拍的一半，问甲、乙完成任务用时之比为：

A.7:10

B.10:7

C.13:19

D.19:13

44. 有一批汽车零件由 A 和 B 负责加工，A 每天比 B 少做 3 个零件。如果 A 和 B 两人合作需要 18 天才能完成，现在让 A 先做 12 天，然后 B 再做 17 天，还剩这批零件的 1/6 没有完成，这批零件共有多少个?

A.300

B.250

C.240

D.270

45. 纽约时间是香港时间减 13 小时，你与一位在香港的朋友约定香港时间 6 月 1 日晚上 8 时与他通电话，那么在纽约你应几月几日几时给他打电话?

A.6 月 1 日上午 7 时

B.5 月 31 日上午 7 时

C.6 月 2 日上午 9 时

D.6 月 2 日上午 7 时

46. 甲乙二人协商共同投资，甲从乙处取了 15000 元，并以两人名义进行了 25000 元的投资，但由于决策失误，只收回 10000 元。甲由于过失在已，愿意主动承担 2/3 的损失。问收回的投资中，乙将分得多少钱?（）

A. 10000 元

B. 9000 元

C. 6000 元

D. 5000 元

47 .某项工程由 A、B、C 三个工程队负责施工，他们将工程总量等额分成了三份同时开始施工。当 A 队完成了自己任务的 90%，B 队完成了自己任务的一半，C 队完成了 B 队已完成任务量的 80%，此时 A 队派出 2 / 3 的人力加入 C 队工作。问 A 队和 c 队都完成任务时，B 队完成了其自身任务的（）。

A.80%

B.90%

C.60%

D.100%

48. 某单位购买了 10 台新电脑，计划分配给甲、乙、丙 3 个部门使用。已知每个部门都需要新电脑，且每个部门最多得到 5 台，那么电脑分配方法共有（ ）种。

A.9

B.12

C.18

D.27

49. 某电商准备在“双十一”囤积一批货物，前 10 天囤积了 1/3，后来改进了工作方式，效率比原来提高了 25%， 这样，完成全部任务比原计划提前的天数为

A.4

B.7

C.6

D.5

50. 某公司有 29 名销售员，负责公司产品在 120 个超市的销售工作。每个销售员最少负责 3 个，最多负责 6 个超市。负责 4 个超市的人最多但少于一半，而负责 4 个超市和负责 5 个超市的人总共负责的超市数为 75 个。问负责 3 个超市的人比负责 6 个超市的人多几个？

A.2

B.3

C.6

D.9

51. 当一个人处于压力下的时候，他更可能得病。

下列说法最能支持上述结论的是(　　)。

A．在放假期间，大学医院的就诊人数显著增加

B．在考试期间，大学医院的就诊人数显著增加

C．研究显示，处于医院或诊所中是一个有压力的环境

D．许多企业反映职员在感到工作压力增大时，缺勤明显减少

52. 某单位在林和张两位候选人中民主选举经理。在选举的前十天进行的民意测验显示，受调查者中36%打算选林，42%打算选张。而在最后的正式选举中，林的得票率是 52%，张的得票率仅是 46%。这说明选举前的民意测验的操作上出现了失误。

以下哪项如果是真的，最能削弱上述论证的结论?(　　)

A．选举前二十天进行的民意测验显示，林的得票率是 32%，张的得票率是 40%

B．在选举的前七天，林为厂里要回了 30 万元借款

C．在进行民意测验的时候，许多选举者还没拿定主意选谁

D．林在竞选中的演说能力要比张强

53. 某国去年从第三世界国际基金会得到 25 亿美元的贷款，它的国民生产总值增长了 5%；今年，该国向第三世界国际基金会提出两倍于去年的贷款要求，它的领导人并因此期待今年的国民生产总值将增加 10%。但专家认为，即使上述贷款要求得到满足，该国领导人的期待也很可能落空。

据此可知(　　)。

A．贷款对该国国民生产总值的增长发挥着作用

B．贷款的多少与该国国民生产总值的增长没有关系

C．该国今年国民生产总值增长幅度将在 5%-10%之间

D．该国今年从第三世界国际基金会那里贷不到两倍于去年的贷款

54. “三分之一效应”是指当人类在决策及选择时，当有 3 个或以上选项时，便会因传统思维的局限而做出错误的判定。思维的局限表现为人们在面临众多概率相同的选项时，虽然明知各选择的机会一样大，但心理上总会对最前和最后的选项产生抗拒，于是通常会在中间的某个选项上做出选择。根据上述定义，下列选项属于“三分之一效应”的是

A.中学阶段处于班级中上游的学生潜能最大

B.商业街上销售量最高的店铺不在街道两头

C.由于过于追求完美，“剩男”“剩女”越来越多

D.英语考试时选择题部分小张全都猜答最后一项

55. 两个小组参加汽车零部件拆装速度测试比赛。所有参赛者平均每人每天 8 小时可以拆装 18 组零部件。其中， 第一小组的平均速度是每人每天 8 小时拆装 26 组零部件；第二小组的平均速度是每人每天 8 小时拆装 14 组零部件。通过测试赛，该汽车零部件的制造商认为该零部件的设计需要进一步简化。由此可见（ ）。

A.该公司为扭转业绩而实行裁员政策是不可取的

B.该公司应通过调动员工岗位来扭转业绩

C.该公司应通过员工的在岗时间来评定该员工的工作能力

D.该公司还没有找到扭转公司业绩的有效措施

56. 任何无法量化及不设定时限的目标都是无效目标，而任何无效的目标都没有实际操作的方法。因此，详细的职业规划不是无法量化及不设定时限的目标。

为使上述论证成立，必须补充以下哪项作为前提？

A.详细的职业规划不都是无效的目标

B.详细的职业规划有实际操作的方法

C.有效的目标都是可以量化和设定时限的目标

D.无法量化及不设定时限的目标没有实际操作的方法

57. 某高校外语教研室新招进五位外语老师，每位老师只教授一门外语。并且满足以下条件：

（1）如果小钱教德语，那么小孙不教俄语

（2）或者小李教德语，或者小钱教德语

（3）如果小孙不教俄语，那么小赵不教法语

（4）或者小赵教法语，或者小周不教英语。

以下选项如果为真，可以得出“小李教德语”的结论？

A.小孙不教俄语

B.小钱教德语

C.小周教英语

D.小赵不教法语

58. 某人家中共有 7 个子女，从大到小分别是 A、B、C、D、E、F、G，A 有三个妹妹；B 有一个哥哥；C 是女生， 她有两个妹妹；D 有两个弟弟；F 也是女生。由此可以推知：

A.是女生

B.是女生

C.是男生

D.是男生

59. 小芳与小莲是一对好朋友，大刚与大勇也是，但这四人彼此间却不太熟悉。在一次机关联谊会，小芳、小莲和大刚、大勇相遇，小芳能叫出大刚的名字，但大刚却叫不出小芳的名字。凡能叫出大刚名字的人都能叫出大刚朋友的名字，凡叫不出小芳名字的人都叫不出小芳朋友的名字。根据以上信息，可以得出以下哪项？

A.小莲能叫出大刚的名字

B.大刚能叫出小莲的名字

C.小芳能叫出大勇的名字

D.大勇能叫出小芳的名字

60. 在使用了各种常规的广告和促销手段后，某电商的网络销售收人并没有如预期那样得到提高，为此管理层重金聘请专业人士进行市场分析。分析报告提出，开通了移动支付（通常指使用智能手机对所消费的商品或服务进行账务支付）功能的人群才是该电商真正潜在的顾客群。于是管理层决定与某大型商业银行合作，在新开通移动支付功能的人群中开展宣传和促销。但一个月后，效果并不理想，网络销售收人没有明显增长。以下（ ） 项如果为真.最能解释上述结果

A.由于交易的安全性受到质疑，最近开通移动支付功能的人有所减少

B.由于移动支付是一项新兴业务，消费者对其态度比较谨慎

C.一般来说，新开通移动支付功能的人需要经过一段时间后才有可能进行此类的网络购物

D.网络购物在白领中较为普及，但他们更希望电商能够提供一些有特色的服务

61. 甲、乙、丙、丁四名青少年拥有手机、电脑、相机三种电子产品的情况如下：①只有一个同时拥有手机、电脑、相机②有三个人拥有手机，有两个人拥有电脑，只有一个人拥有相机③每个人至少拥有三种电子产品中的一种④甲和乙是否拥有电脑的情况相同（要么两个都有，要么两人都没有）⑤乙和丙是否拥有手机情况相同⑥丙和丁是否拥有手机的情况不同拥有相机的是：

A.甲

B.乙

C.丙

D.丁

62. 有经验的飞行员比新手在学习驾驶超轻型飞机时更困难。由于习惯于较重飞机，有经验的飞行员在驾驶超轻型飞机时，对风的影响没有足够的重视。

据此可知较重飞机(　　)。

A．比轻型飞机容易着陆

B．不像超轻型飞机那样受飞行员欢迎

C．比超轻型飞机在风中易于控制

D．比超轻型飞机更省油

63. 顾客并不像通常所描述的那么容易被操纵。他们知道自己需要什么。他们需要的东西，和别人认为他们需要的东西，可能有很大的差别。

据此可知(　　)。

A．广告投资与商品销售不成正比

B．大多数人购物认准一种品牌多年不变

C．在进入商店前顾客大都知道要买哪种牌子的商品

D．顾客在商店购物时一般不喜欢他人的介绍或建议

64. “一桌子苹果，别人通常挑一两个，挑三四个。毕加索最可气，每个都咬上一口，每个苹果上都有他的牙印儿。”一位中国画家如此评价毕加索。毕加索一生搞过素描、油画、雕塑、版画，担任过舞台设计，还写过小说、剧本和无标点散文诗。

从这段文字中我们可以推论(　　)。

A．毕加索吃苹果，每个都只咬一口。中国作家对这种做法不以为然

B．很多人都像毕加索一样参与过许多艺术类型的创作

C．毕加索在艺术领域的许多方面进行过创作的尝试

D．毕加索是个天才式的人物，没有他不涉及的艺术领域

65. 某著名经济学家说，市场经济是一种开放经济，中国肯百折不回地争取入世，从根本上讲是国内市场化改革导致的必然抉择。中国许多问题的解决都得靠外力的推动。从更深广的层面来看，WTO是中国加入的最后一个重要国际组织，这是中国自立于世界民族之林的最后一次重大外交行动，也是全面重返国际舞台的显著标志和强烈信号。所以有人曾指出，人世的政治意义大于经济意义。

依据上文，不能推出的结论是(　　)

A．加人 WTO 后，中国已经全面重返国际舞台

B．加入 WTO 后，中国已加入了所有重要的国际组织

C．加人 WTO 后，中国的政治发展将快于经济发展

D．中国若没有国内市场化的改革，难以取得加入 WTO 的成果

66.

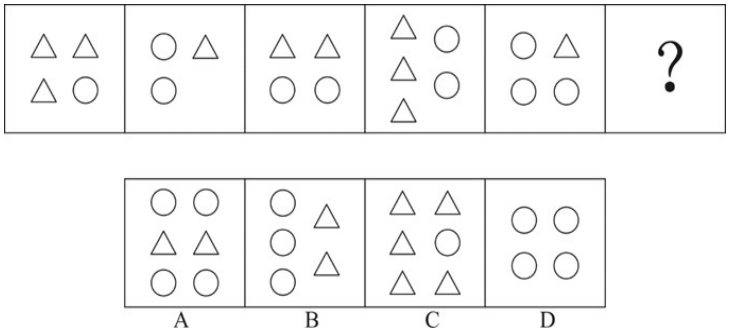

从所给的四个选项中，选择最合适的一个填入问号处，使之呈现一定的规律性（　）

67.

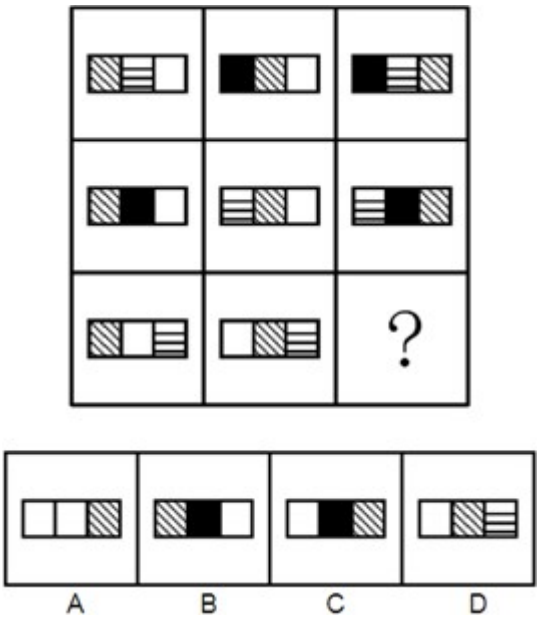

下列选项中，符合所给图形的变化规律的是（ ）。

68.

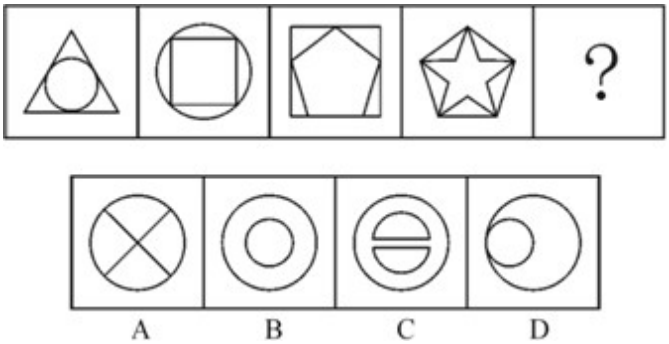

从所给四个选项中，选择最合适的一个填入问号处，使之呈现一定的规律性（　）

69.

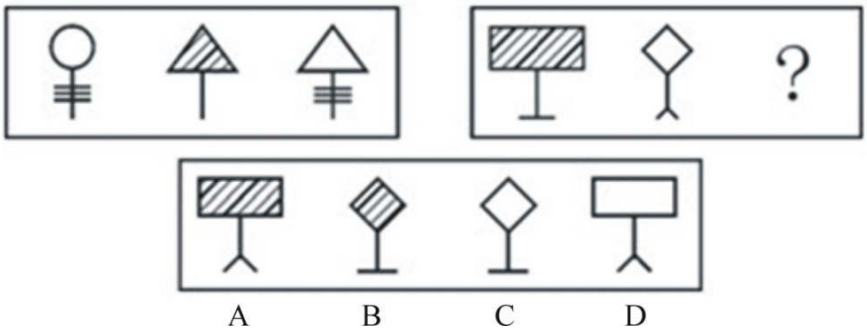

从所给四个选项中，选择最合适的一个填入问号处，使之呈现一定规律性：

70.

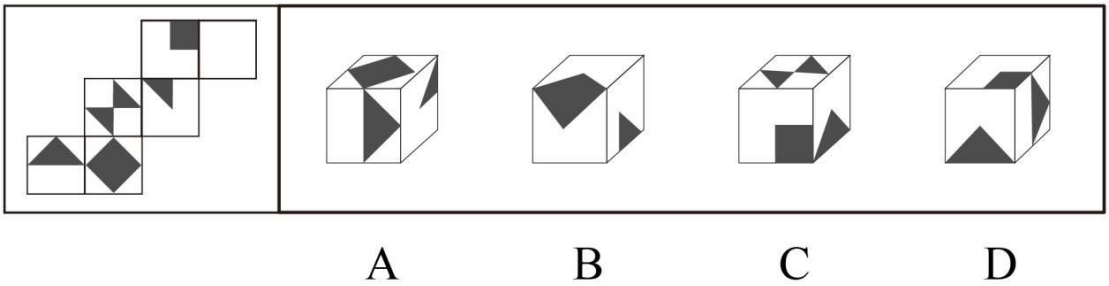

左边给定的是纸盒的外表面，下面哪一项能由它所折叠而成？（　）

71.

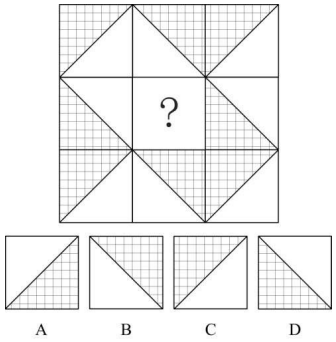

请选择最合适的一个填入问号处，使之符合整个图形的变化规律（　）

72.

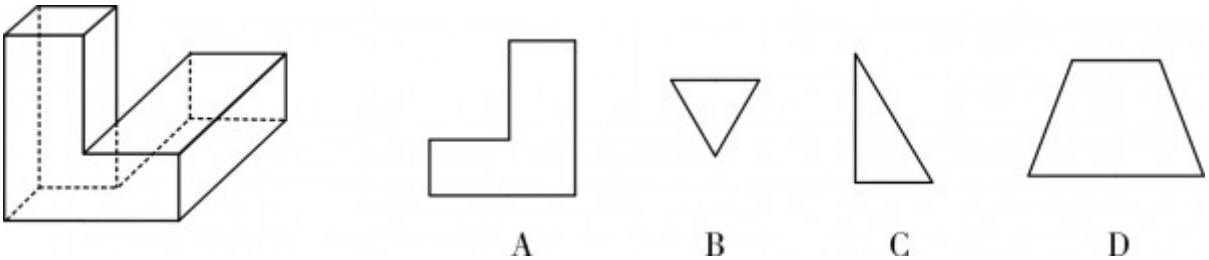

左图是给定的立体图形，将其从任一面剖开，下面哪一项不可能是该立体图形的截面？（ ）

73.

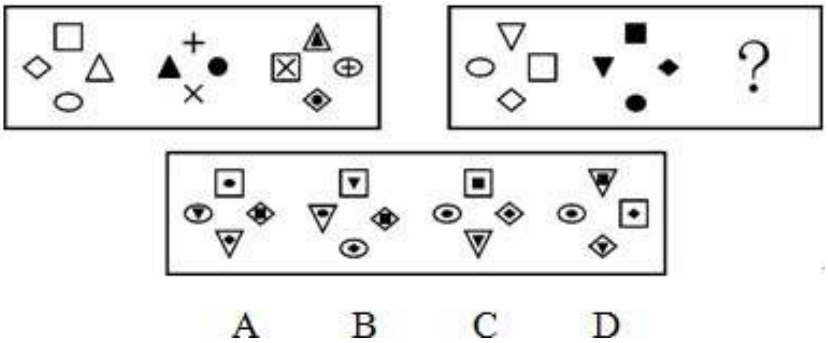

从所给四个选项中，选择最合适的一个填入问号处，使之呈现一定规律性（ ）

74.

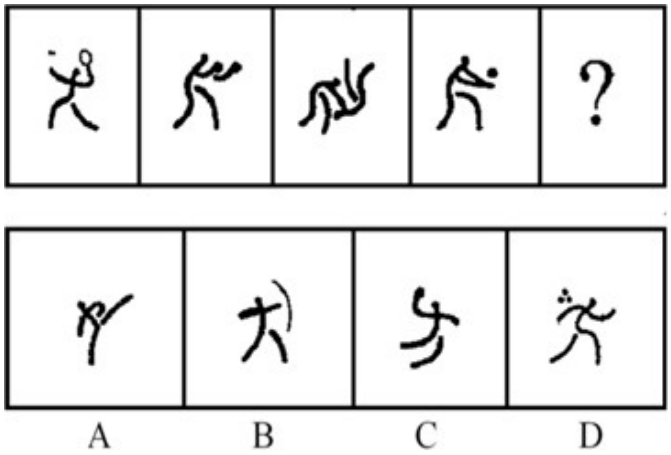

从所给四个选项中，选择最合适的一个填入问号处，使之呈现一定规律性（ ）

75.

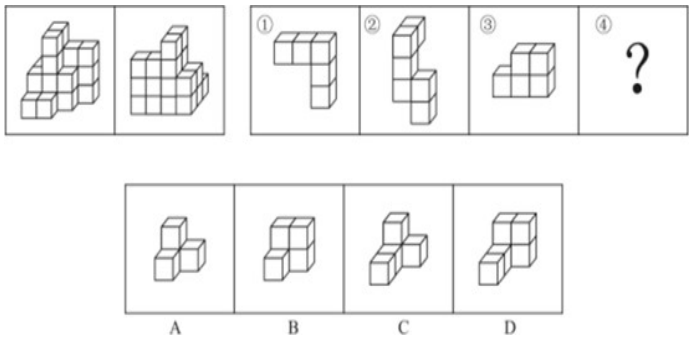

下图为同样大小的正方体堆叠而成的多面体正视图和后视图，该多面体可拆分为①、②、③和④共 4 个多面体的组合，问下列哪一项能填入问号处？

根据所给材料，回答下列问题。

（一）

2017 年 1～2 月，我国副省级城市实现软件业务收入 3874 亿元，同比增长 12.9%。其中，软件产品收入 1216 亿元，同比增长 11.0%；信息技术服务收入 2042 亿元，同比增长 15.6%；嵌入式系统软件收入 616 亿元，同比增长 8.3%。

2017 年 1～2 月副省级城市软件业务收入情况

	软件企业（个）	软件业务收入（亿元）	同比增速（%）
大连市	610	204.5	4.4
宁波市	694	75.8	17.4
厦门市	1455	143.1	18.3
青岛市	1595	247.1	16.1
深圳市	1530	875.1	10.4
沈阳市	1349	123.0	2.1
长春市	417	13.1	16.1
哈尔滨	238	11.3	8.5
南京市	1455	404.7	10.9
杭州市	810	326.6	19.2
济南市	1730	235.1	12.0
武汉市	2420	210.6	17.5
广州市	1561	442.6	14.1
成都市	1438	340.1	12.4
西安市	2050	220.0	21.3

76. 2017 年 1~2 月，副省级城市软件产品和信息技术服务收入占软件业务收入的（　）

A.三成多　　B.六成多　　C.八成多　　D.九成多

77 2017 年 1~2 月，软件企业数量最多的副省级城市软件业务收入约是软件企业数量最少的副省级城市的多少倍？（　）

A.5　　B.8　　C.10　　D.19

78. 2017 年 1～2 月软件业务收入排名前 10 的副省级城市中，软件业务收入同比增速超过整体平均水平的有多少个？（　）

A.4　　B.5　　C.6　　D.7

79. 2017 年 1～2 月，长三角地区副省级城市按照平均每家软件企业软件业务收入从高到低排序正确的是（　）

A.南京、杭州、宁波　　B.杭州、南京、宁波

C.宁波、杭州、南京　　D.宁波、南京、杭州

80. 关于 2017 年 1～2 月副省级城市软件业务，能够从上述资料中推出的是（ ）

A.软件业务收入增速最快的副省级城市，软件企业数量排名第三

B.东北三省副省级城市软件业务收入不足副省级城市总额的 5%

C.深圳市平均每家软件企业软件业务收入约是广州市的 2 倍

D.成都市软件业务收入占副省级城市总体比重高于上年同期水平

（二）

根据所给材料，回答以下问题。

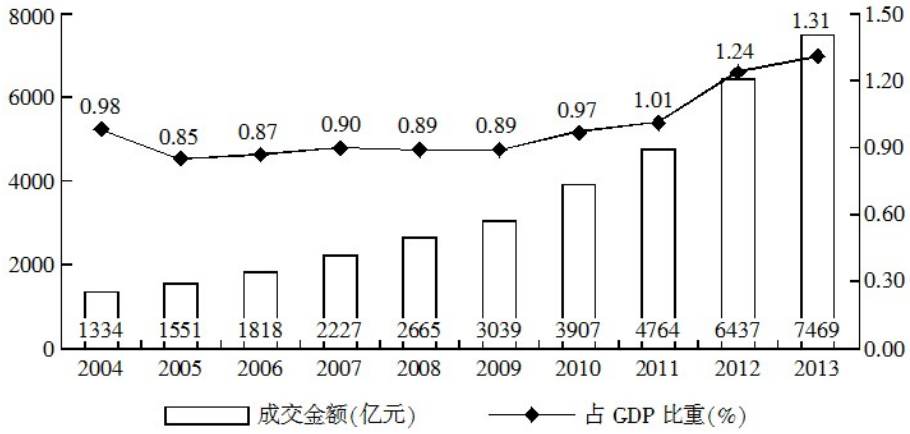

图 1 2004-2013 年全国技术合同成交金额及其占 GDP 的比重

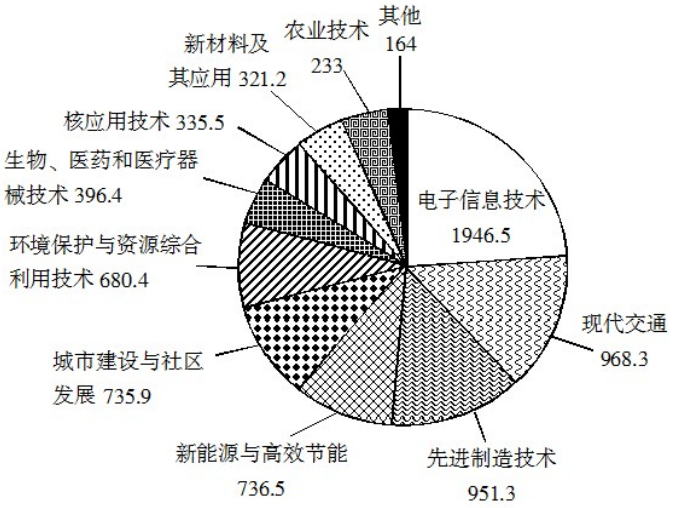

图 2 2013 年全国技术合同成交金额按技术领域分布（亿元）

81. 2005-2013 年，全国技术合同成交金额增速超过 GDP 增速的年份有（　　）个。

A.3　　B.4　　C.5　　D.6

82. “十一五”期间（2006-2010 年），全国技术合同成交总金额：

A.低于 1 万亿元　　B.在 1~1.5 万亿元之间

C.在 1.5~2 万亿元之间　　D.高于 2 万亿元

83. 2013 年新能源与高效节能技术合同成交金额约占当年 GDP 的：

A.0.02%　　B.0.06%　　C.0.13%　　D.0.20%

84. 2013 年有（　　）个技术领域的技术合同成交金额高于 2012 年技术合同成交总金额的 10%。

A.6　　B.4　　C.3　　D.2

85. 能够从上述资料中推出的是：

A.2005-2013 年，技术合同成交金额同比增量最大的是 2013 年

B.2004-2013 年，技术合同成交金额占 GDP 比重最高和最低的年份相差 4 年

C.有 5 个技术领域 2013 年的技术合同成交金额不足当年电子信息技术合同成交金额的两成

D.2013 年现代交通技术合同成交金额占当年技术合同成交总金额的比重不到 15%

（三）

2015 年我国钟表全行业实现工业总产值约 675 亿元，同比增长 3.2%，增速比上年同期提高 1.7 个百分点。

全行业全年生产手表 10.7 亿只，同比增长 3.9%，完成产值约 417 亿元，同比增长 4.3%，增速提高 1.9 个百分点；生产时钟（含钟心）5.2 亿只，同比下降 3.7%，完成产值 162 亿元，同比下降 4.7%，降幅扩大 1.3 个百分点；钟表零配件、定时器及其他计时仪器产值 96 亿元，同比增长 14.3%，增速基本保

持上年水平。

2015 年我国钟表行业规模以上工业企业主营业务收入 365.8 亿元，同比增长 8.7%；实现利润 23.4 亿元，与上年相比下降 1.5%，而 2015 年轻工行业主营业务利润率（利润/主营业务收入）的平均水平为 7.57%。

2015 年我国钟表行业海关进出口总额为 92.5 亿美元，同比增长 4%，完成出口总额为 57.7 亿美元，同比增长 8.3%，进口额 34.8 亿美元。出口总额中加工贸易额占 47%，较上年缩小 2 个百分点。

86. 2015 年我国钟表全行业生产时钟（含钟心）的产值与 2013 年相比约：

A.下降了 8%　　B.下降了 11%

C.上升了 8%　　D.上升了 11%

87. 2015 年钟表全行业平均每制造一只手表，能实现约多少元的产值？

A.36　　B.39　　C.42　　D.63

88. 2015 年我国钟表行业规模以上工业企业主营业务利润率比轻工行业平均水平：

A.低 1.2 个百分点　　B.高 1.2 个百分点

C.低 3 个百分点　　D.高 3 个百分点

89. 2014 年我国钟表行业贸易顺差约为多少亿美元？

A.18　　B.23　　C.25　　D.27

90. 能够从上述资料中推出的是：

A.2014 年手表产值同比增速低于钟表全行业工业总产值增速

B.2015 年时钟（含钟心）产值达到手表产值的一半以上

C.2015 年钟表零配件、定时器及其他计时仪器产值比 2013 年增长 20%以上

D.2015 年钟表行业海关出口总额中加工贸易额占进出口总额的 40%以上

第三部分　申论

作答题目

【给定资料】

1. 2017 年 12 月，第四届“世界互联网大会”在浙江省乌镇举行。在这里，人们看到了人类创新力量迸发的最新成果，领略了科技前沿超乎想象的奇异现象；在这里，浓缩了互联网发展给人们日常生活带来的深刻变化，诠释了互联网领域的开拓者对产业的深刻理解和对未来的美好想象；在这里，人们谈论着互联网发展的无限可能。

人头攒动的发布活动现场，屏幕上的科技前沿突破令人目不暇接。全球互联网智慧大脑的创新结晶在乌镇汇聚，全球互联网发展演进的方向在乌镇揭示。正如资深网络从业者 W 先生所言：科技创新的魅力在于探索和创造未来。这些新的观念和新的应用极大地改变了人们的生产和生活方式。2017 年，来自

中国的网络信息技术自主创新成果尤其引人瞩目。移动支付、电子商务、共享单车等互联网领域的创新成果已经成为中国新的技术名片，它们和高铁一起，被网民评为“新四大发明”。从网络大国走向网络强国，核心技术至关重要，最关键最核心的技术要立是自主创新，自立自强。本次发布活动上，“神威 •太湖之光”超级计算机、北斗卫星导航系统量子计算通讯技术等代表了中国在高精尖技术上取得的最新突破。

网络信息技术的前沿创新成果并非远在天边或深居实验室中，而是迅速地“飞人寻常百姓家”，以前所未有的速度改变着我们的生活。互联网的无穷魅力也正在于此：世界因互联网而更多彩，生活因互联网而更丰富。在世界互联网大会上，丰富多彩的智慧应用伴随着参会嘉宾的每一天。一早，手机上的“乌镇峰会”APP 就带来丰富信息，其配备的智能翻译软件不仅能“听懂”你的话，还能实时翻译成英文。前往会场，智慧高效的安检系统和车辆调度让人深感便捷。漫步大会场馆内外，智能服务机器人等创新成果随处可见。如果置身其中，你一定会不禁感慨眼前种种新发明新创意，几年前可能还只是展览合上的“黑科技”，今天已成为技术成熟、受市场欢迎的应用产品。世界互联网大会不仅是顶尖科技成果展示的舞台，更是智慧应用改变生活的生动实例。

“扫脸”进场、“无感”支付，离店同时支付完成；对着商品微笑，还能给你打折……位于乌镇互联网国际会展中心旁的某无人超市带给来宾这样的购物体验。该公司的高级业务发展专家 L 先生介绍说，该无人超市运用了“行为轨迹分析”“情绪识别”“眼球追踪”等技术，在消费者、商品和店铺之间产生了丰富且个性化的互动。“无人零售不是冰冷的，而是有人情味的。它让消费者购物体验便捷，同时也能帮助商家更精准地优化服务。”

2. 最近款名叫 Wi-Fi 万能钥匙的 APP 摊上事了！记者调查发现，这款 APP 不仅能够获取个人 Wi-Fi 密码，还能轻松登录部分政府机构内部的加密网络，不经对方同意，偷偷打开别人的 Wi-Fi 大门，一些媒体批评这种行为为偷窃。

打开手机，搜索“万能钥匙”就能发现数十款功能类似的产品。这些软件通过用户上传的 Wi-Fi 密码信息编织了一张巨大的免费网络，在帮助用户“蹭网”的同时以巨额流量获得广告收入。“十亿热点覆盖全球，随时随地一键联网”，以此为口号的 Wi-Fi 万能钥匙短短几年时间，从默默无闻成长为拥有 9 亿用户、月活量达到 5.2 亿的头部 APP。即使其创办者极其低调，但无法改变的是，这是唯一一个和

微信处于同一体量的流量平台。

网上热传一张图片，有人在马斯洛需求金字塔下面加了一个 Wi-Fi。的确，高速发展的互联网丰富了人们的出行、购物、娱乐等，而 Wi-Fi 万能钥匙异军突起，根源在于击中用户与网络世界链接的刚性需求。曾几何时，当我们还在为套餐流量不够用而精打细算时，当我们看个视频也要为手机费用惴惴不安时，一个随时随地能够上网并且免费的软件摆在面前，其诱惑力无疑是难以抗拒的。也正因为如此，不少人忽视了这种共享可能存在的安全隐患与伦理问题。

事实上，围绕数据收集方法、数据安全管理以及是否存在窃取个人隐私等问题的批评，从 Wi-Fi 万能钥匙诞生至今从未间断。在某问答社交平台，有用户直言“采用默认勾选的方式共享热点是一种流氓行为”，获得了 7 千多点赞。我们智且不论具体技术方案是否违规，单从近年的媒体报道来看，有的 W-Fi 账号未经允许被分享出去，导致个人权益受损；有的用户连接不安全信号，导致个人信息泄露和垃圾短信轰炸；更有甚者，此政府机构的内部网络被泄露，由此带来巨大的公共安全隐患。虽然 Wi-Fi 万能钥匙在其官网大肆宣传，通过了国家信息安全等级保护三级评测，但这些客观存在的问题却不容忽视。

不尊重个人权益、不保护用户安全，这样的互联网创新即使产品多样、功能便捷，也不能赢得市场的尊重。对日益成熟的网民来说，数据安全已经成为最大共识。利用用户技术知识缺乏、利用规则漏洞、利用人们占便宜的冲动，在未经允许的情况下将 Wi-Fi 共享，这样的技术表面看能给使用者带来便利，其背后的隐患却威胁着每一个人。人们对 Wi-Fi 的需求再大，安全、合法、合规在任何时候也都不应缺

席。

网络法律问题专家 T 先生表示，随着中国科技规模的快速扩张，如何让这庞大的建制处于有序与健康的发展状态，而又不陷人科技异化的怪圈，是当下科技管理部门亟须解决的问题。虽然早在 2012 年国家就出台了《关于加强网络信息保护的决定》等相关规定，旨在保护涉及公民个人隐私的电子信息，但是法律法规的推行不仅需要耗费大量成本，而且其推行速度往往严重滞后于科技发展的速度。所以，在大数据时代，鉴于科技领域的行业特点，强调自律而非他律的道德约束是更好的选择。

3. 或许你已经习惯了用 APP 预订酒店和演出门票，但是你是否意识到你可能被某些“比你更懂你”的网络平台“杀熟”？近期，网络平台“大数据杀熟”的问题日益引起消费者关注。据《人民日报》报道，有网友自述：通过某旅行服务网站订特定酒店，朋友的账号显示只需 300 元，自己的账号则要 380 元。相同的房间，不同的价格，这就是算法的“功劳”。通过深挖消费者过往消费甚至浏览记录，让算法洞悉消费者偏好，不少互联网平台清晰地知道消费者的“底牌”，于是就出现了“看人下菜碟”的情况。

300 元的酒店房间卖老客户 380 元。类似这样的例子举不胜举。据《中国青年报》报道，有位环境工程师经常在全国各地跑。2017 年 10 月，他在与几位同事起在杭州出差，使用某网约车平台服务时，发现一个奇怪的现象：当时他们约了两辆专车从杭州西溪喜来登酒店同时出发。他们前往客户的公司，因为路线一致几乎同时到达，但最后付款时，他付了 35 元，而同事只付了 25 元，两辆专车的收费标准是一样的。自 3 月份以来，微博、知乎等多个网络平台上，都出现了以“大数据杀熟”为关键词的热门网帖。“3 .15”前夕，青岛市民陈女士也贴出截图证据，曝光自己在某款 APP 上订房的“老客价”高于丈夫的“新手价”。

事实上，有很多人在网络社区中分享了自己被大数据“杀熟”的经历。在交通、酒店、电影、电商等网络平台上，购买同样的网络服务或商品，老用户看到的价格比新用户要贵的情况并非罕见。据一项关于“杀熟”的网络调查显示，大约有 51.3%的受访者表示自己曾遭遇互联网企业的类似“杀熟”行为。大数据“杀熟”俨然成了互联网公司对同一商品向不同消费者提供差异性价格的代名词。

如果大数据“杀熟”利用了用户的个人隐私数据那么它就不仅是价格歧视，而是挑战了商业道德和商业伦理。可以说，大数据是一把“双刃剑”，如果用得好的话，可以更好地为消费者服务，提升用户体验。若通过大数据进行违背道德的操作，就是一个平台的悲哀。企业利用大数据设置价格差别，短期来看能赚取额外收益，但长远来看透支了消费者的信任，最终对整个行业和新技术发展造成不利影响。

Z 省消协法援部 S 主任指出：“消费者面对平台存在信息劣势，因此有必要出台新的措施，给普通大众提供保护。商家有自己的经营策略，根据不同人的消费习惯有不同推荐，这本身无可厚非。但重要的是，平台在推荐的同时必须把所有的选择可能告知消费者，保障每个人有相同的知情权和选择权，这应该是立法和监管的底线。”只有出台新的法规，保障每个消费者拥有相同的知情权和选择权，才能塑造建康的商业伦理，形成新秩序。

4. 2017 年 10 月 26 日，沙特阿拉伯授予美国汉森机器人公司生产的机器人索菲娅以公民身份，这意味着人类在扫除“机器人成为人”的法律障碍迈出了第一步。从此，美国出生的索菲娅将落户沙特，享有沙特公民的基本权利和义务，比如生存权和发展权，作为史上首个获得公民身份的机器人，索菲娅当天在沙特说，她希望用人工智能“帮助人类过上更美好的生活”。未来，随着索菲娅的同类越来越多，他们之间还会成立家庭，更多参与人类生活，走上社会，享有婚育权选举权等，当然也不排除他们将来会完全拥有或者超越人类的意识，并留下自己的文明。

索菲娅是继 1996 年人类克隆出“多莉”后，人类世界之外诞生的另一个全新的物种。当初“多莉”引起轰动，是因为它没有经过精、卵结合直接发育而成，是被人类一手创造出来的有动物意识的生物个体。“多莉”的诞生，证明了从技术角度而言，人类已具备了克隆自己的能力，这曾引起伦理道德方面

的巨大争议。然而，索菲娅的诞生所引起的恐怕不只是争议那样简单，她的存在从根本上触碰了道德人伦的底线，因为“多莉"还只是生命本身的克隆，而索菲娅则模糊了生命与机械的界限，这彻底颠覆了以往关于生命以及人对其自身的定义和理解。让一些机器人拥有人类身份成为不甘寂寞的人类的最新尝试，只是潘多拉的盒子一旦打开，里面会跑出来什么，现在并不好说。

索菲娅和之前所有人工智能机器人有很多不同。首先，和预设完程序后按部就班地硬搬对话场景不同，索菲娅有高达 62 套面部情绪表现，我们大多数人一辈子都用不上这么多的表情。其次，她的大脑和阿尔法狗一样，有超强的运算能力和深度学习能力，这足以让她根据现场的变化“下意识地”生成相应的举动。还有，在获取人类意识方面，索菲娅的一些举动已经让人细思恐极了。比如说，当被问及机械人是否有自我意识时，索菲娅不动声色地做出了如下反问:“你又怎么知道你自己是人类？”这不就是庄子的“子非鱼，而焉知鱼之乐”的哲学思维吗？一个机器人，在“幼儿时期”就拥有庄子的哲学精髓，能想象她“长大成人”后的样子吗？最后，“她”是敌是友，目前并不好判断。虽然现阶段，她并不完全具备人类意识。但在回答 AI 机器人是否会取代人类的问题的时候，她的话中已经露出了机锋。她一边幽默地说：“你读了太多马斯克(Elon Musk)有关 AI 的警告和看了太多好莱坞电影。”一边看似漫不经心地又说了一句:“只要你们对我好，我就会对你们好。”那如果人类对她不好呢？

“索菲娅之父”汉森创造出索菲娅之后，很多人直言不讳地说，他就是“人类终结者”。因为此前的一个电视节目中，汉森曾问索菲娅:“你想毁灭人类吗？请说不想!”但索菲娅却出人意料地回答道:“好吧，我会毁灭人类的。”虽然这一幕可能是为了节目效果设计的一个桥段，但谁能保证这一天不会到来呢？难怪马斯克将人工智能形容为人类生存的最大威胁，并将研发人工智能比作“召唤恶魔”。

人类和“机器人公民”将如何共处？就像电影《剪刀手爱德华》揭示的那样：人工智能被唤醒后，将不得不面临一个两难处境：如果我没有刀，我就不能保护你；如果我有刀，我就不能拥抱你。

5. 自近代科学兴起以来，人们见证了科学技术改造自然的力量，也享受到了近代科学技术成果带来的社会福祉。18 世纪启蒙哲学家曾普遍持有一种乐观主义的态度，将科学与进步等同起来。到了现在，人类越发把自己的一切交付给某些人的某项技术创造科学为我们设定了行为的标准与判断的依据，整个社会的思维模式已经不可逆转地被科学技术所塑造。

恩格斯曾说:“我们不要过分陶醉于我们对自然界的胜利。对于每一次这样的胜利，自然界都报复了我们。”由于科学技术活动与经济活动的全球化，其广泛的社会应用，空前地改善了人类的生活质量，但科学技术活动的结果与科学技术活动本身是两个不同层面的概念，科学技术活动的结果是未知的难以预料的。如今，人们越来越清醒地认识到必须以一种敬畏的态度对待和支配自然界，以科学道德、审美即真善美三者相互和谐统一的尺度对自然界进行全面的利用和支配。

【作答要求】

1. 请简要概括给定资料 2—4 中反映出的当前新科技发展所带来的主要问题。(20 分)

要求:概括准确、全面，语言精练，不超过 150 字。

2. P 社区正在进行数字智能化社区建设。假如你全程参加了此次乌镇互联网大会，领导让你为社区工作人员介绍此次大会的情况。请根据给定资料 1，以“分享科技创新成果，点亮智慧生活”为题，写一篇简短的发言稿。(30 分)

要求:主题突出，层次清晰，语言流畅，不超过 500 字。

3. 请结合给定资料，以“科技发展与科技约束”为话题，自选角度，自拟题目，写一篇议论文。(50 分)

要求:

（1）观点明确，见解深刻。

（2）结合给定资料，但不拘泥于给定资料。

（3）内容充实，结构严谨，语言流畅。

（4）字数为 1000 字左右

扫码回复【顶级银行】四个字

即可获得本套练习题的答案解析

内部资料，仅供交流学习使用

高顿教育
GOLDEN EDUCATION

绝密☆启用前

中国人民银行 2022 年度
秋季校园招聘考试模拟卷

准考证号_____

姓名_____

内部资料•请勿外泄

中国人民银行 2022 年度秋季招聘考试模拟卷

第一部分　行政职业能力测试

根据题目要求，在四个选项中选出一个最恰当的答案。

1. 为了防止行政权力被滥用，必须对行政人员实施有效地行政监督，我国自秦朝起 就有一系列监察制度，唐代的台院、（　）和察院联合称为御史台三院，拥有弹劾官吏、参与司法审讯及监督仓库出纳等职权。

A.殿院　　B.督院

C.谏院　　D.肃院

2. “我自横刀向天笑，去留肝胆两昆仑”是近代著名人士（　）豪言。

A.林则徐　　B.康有为

C.苏曼殊　　D.谭嗣同

3. 关于《四库全书》，下列说法错误的是（　）。

A.编修于乾隆时期

B.反映了清代图书的全貌

C.在编纂过程中纪晓岚贡献突出

D.分经、史、子、集四目

4. 孔子“三十而立”，并开始授徒讲学，如颜路、曾点、子路、子贡、颜渊等，连鲁大夫孟僖子其子孟懿子和南宫敬叔都来学礼，可见孔子办学已闻名遐迩。私学的创设，打破了（　）的传统，进一步促进了学术文化的普及。

A.学在官府　　B.因材施教

C.苏湖教法　　D.士族垄断

5. 中国是一个文明古国，历史上出现过不少具有相当规模的城市，尤其是历代的国都。下列古都中建都朝代最多、时间最长的是（　）。

A.北京　　B.西安

C.开封　　D.南京

6. 皮肤破损出血、颈髓损伤、锐器插入体内、严重挤压伤等是灾害发生时的常见损伤类型，掌握科学的自救方法对于延续生命、等待救援很重要。下列自救措施中,恰当的是（　）。

A.锐器插入体内后，应快速将锐器拔出，简单处理伤口后立即送往医院救治

B.对颈后锐痛、活动时疼痛加剧等症状，即用颈托，一时无颈托，可临时用敷料硬纸板或塑料板做成颈圈固定颈部

C.伤口发生喷射状出血时，应立即用厚消毒纱布（或毛巾）包扎好伤口

D.被重物挤压引起肢体肿胀或青紫时，应尽快在患处用热毛巾湿敷消肿

7. 中医常用拔火罐来治疗某些疾病，方法是将点燃的纸片放入一个小罐内，当纸片燃烧完时，迅速将火罐的开口端紧压在皮肤上，火罐就会紧紧地“吸"在皮肤上。其原因是，拔火罐内的气体(　　)。

A.温度不变时，体积减小，压强增大

B.体积不变时，温度降低，压强减小

C.压强不变时，温度降低，体积减小

D.质量不变时，压强增大，体积减小

8. 行人闯红灯抓拍系统是一种创新工具，可以实现自行抓拍，并且现场曝光。其运用的新技术主要是（　　）。

A.虚拟现实技术　　B.自动充电技术

C.人脸识别技术　　D.光电技术

9. 以下是物理现象的是（　　）。

A.蜡烛燃烧　　B.蒸馆水煮沸

C.铁制品生锈　　D.糕点变质

10. 自来水厂用来进行水消毒处理的常用化学试剂是（　　）。

A.臭氧　　B.氧气

C.过氧化氢　　D.碘伏

本部分包括表达和理解两方面的内容。请根据题目要求，在四个选项中选出一个最恰当的答案。

11. 下面句子空缺处依次填入的词语，最恰当的一项是：

(1)这家敬老院有卫生室、棋艺室、台球室、电视室、健身房……可以说设施_____。

(2)她到底是文墨小康之家出身，虽没上过学，却也_____得一身书香，识文断字。

(3)酒后驾车导致_____的交通事故不断发生，所以新《刑法》把“醉驾” 定为犯罪。

A.完备　　熏陶　　骇人听闻

B.完善　　陶冶　　不可思议

C.完备　　陶冶　　不可思议

D.完善　　熏陶　　骇人听闻

12. 下面句子空缺处依次填入的词语，最恰当的一项：

(1)人的平均寿命，有些国家已突破 80 岁，中国已突破 70 岁，随着癌症的攻克，心脑血管病_____成功，在 2020 年到 2030 年间人的平均寿命突破 100 岁的国家有可能出现。

(2)政府官员的首要任务是维护社会正义，其次是发展经济，而且发展经济是通过_____市场秩序，保证公正服务来实现，而不是直接去投资，抓生产。

(3)人们不要忘记印度这片土地曾_____出 4 位诺贝尔奖获得者，不要忘记牛的精神与现代意识在这里的融合，博取众长，东西合璧，也许是我们探索的当代“真经”。

A.防治　维护　哺育

B.防预　维持　孕育

C.防预　维护　哺育

D.防治　维持　孕育

13. 依次填入下面空缺处的词语，最恰当的一项是：

周国平说，我不认为读书可以成为时尚，并且对一切成为时尚的读书_____态度。读书属于个人的精神生活，必定是非常个人化的。可以成为时尚的不是读书，而是买书和谈书。譬如说，在媒体的_____下，某一时期有某一本书特别畅销，谈论它显得特时髦，插不上嘴显得特_____。

A.怀疑　影响　落伍

B.疑惑　影响　落后

C.怀疑　指导　落伍

D.疑惑　指导　落后

14. 作为一种有着深厚意蕴的艺术形式，任何一个地方的戏剧都与当地民众潜意识中的审美习惯与伦理诉求有着隐秘_____。今天，坐在封闭的现代剧场中的中国观众，也许对其潜意识中从传统而来的审美趣味并不了然，但对舞台上那些让他非常舒服的表现，却有着_____的感受。

依次填入划横线部分最恰当的一项是：

A.牵连　本能　　B.连结　强烈

C.关系　深刻　　D.关联　敏锐

15. 现在的标准化考试几乎都变成了考试组织方和应考方斗智斗勇的博弈游戏。考试 的主办方_____用一个个小陷阱_____考生做错，考生则尽可能地搜集陷阱模式，境界是眼睛一扫题目，就知道对方腰里别的是什么暗器。

依次填入划横线部分最恰当的一项是：

A.千方百计　引诱　　B.处心积虑　希望

C.费尽心机　导致　　D.殚精竭虑　迫使

16. 在众声喧哗的舆论场，“有勇气运用自己的理智”的记者，可为社会共识的凝聚者；在_____的网络空间，有“风向标意识”的记者，可为公共舆论的整流器；在偏激狭隘的极端心态中，守望真善美的记者，则可为正面能量的麦克风。

填入横线处最恰当的一项是：

A.泥沙俱下　B.日新月异　C.与时俱进　D.鱼龙混杂

17. 依次填入下列各句空缺处的成语，最恰当的一项是：

（1）社会要进步，就要大胆改革，不清除_____的旧观念，就不能更好地投身到改革的大潮中去。

（2）学习是个永无止境的过程，要善于向别人学习，跟大家一起进步，且不可_____，骄傲自大。

（3）科举考试对中国古代文人思想造成了禁锢，它的考试内容，也导致了中国 文人举子们轻视自然科学而以死背硬记式地读经、_____式地作诗文、纸上谈兵式地议论政事为务的风气。

A.固步自封　抱残守缺　胶柱鼓瑟

B.固步自封　胶柱鼓瑟　抱残守缺

C.抱残守缺　固步自封　胶柱鼓瑟

D.胶柱鼓瑟　固步自封　抱残守缺

18. “海上升明月，天涯共此时”。古往今来，写明月和相思的诗文可谓_____，我却独爱此两句。

填入横线部分最恰当的一项是：

A.多如牛毛　B.难以忘却　C.盈篇满籍　D.罄竹难书

19. 依次填入下列各句横线处的成语，最恰当的一组是：

（1）他的著作《朱镕基讲话实录》和《朱镕基上海讲话实录》一经问世，便_____，成为了风行一时的畅销书，正因为著作畅销，所以，朱镕基才有了捐赠巨款的可能。

（2）运动员参赛，在展示自身竞技水平之外，张扬、创意的个性表达_____，但亦要守住底线，对那些损毁国家形象之事、让祖宗蒙羞之举不可姑息。

（3）沿着西湖走一圈，传来阵阵婉转动听的越剧。76 岁的杨师傅虽不是地道的戏迷，但从小_____，也能吟唱几句。西湖是他退休生活中不可或缺的一部分。

A.洛阳纸贵　无可厚非　耳濡目染

B.洛阳纸贵　　无可非议　　耳闻目睹

C.奇货可居　　无可厚非　　耳闻目睹

D.奇货可居　　无可非议　　耳濡目染

20. 近年来，志愿者运动_____，说明我国经济获得长足发展之后，有了推行志愿者运动的_____。尽管初始稚步，但既然开始了，且方向正确，总会逐渐成熟。 填入横线部分最恰当的一项是：

A.悄然兴起　条件　　B.方兴未艾　机制

C.欣欣向荣　实力　　D.如火如荼　资本

21. 推动取消高速公路省界收费站，政府主要是从降低物流成本的角度考虑，而这不仅对于物流企业是一大利好，对于每一个消费者、每一个司机来说，也都是好消息。可以想见的是，包括物流仓储设施用地减半征收土地使用税、挂车减半征收车辆购置税以及取消高速公路省界收费站在内的一系列措施，必然会大大减轻物流企业的负担，而运输成本降下来，今后“包邮啊，亲”的商品也就更多了。与此同时，一条高速任驰骋，不再为收费站排队发愁，对大车或者小车司机来说都很舒畅。此外，取消高速公路省界收费站，还可以进一步降低高速路的人力成本，从而助推他们更快地还完银行货款，更早地实现免费通行。

根据文中的推断信息，可以知道下列选项中哪一项是对的？

A.取消高速公路省界收费站，对哪一个群体来说都是一个好消息

B.要想降低物流企业的负担，只有取消高速公路省界收费站

C.只要取消高速公路省界收费，包邮商品就会更多

D.如果取消高速公路省界收费，小车司机就会更快还完银行贷款

22. 17、18 世纪西方人十分渴望了解中国文化的方方面面，大量中国丝绸、瓷器和茶叶通过广州港出口至欧洲，中国人艺术化的生活用品，例如扇子、墙纸、漆器、 家具等也随之西传，给欧洲人带去诗情画意的清新感受。当时欧洲的家居陈设， 中国瓷器、漆器和墙纸都是十分时尚的物品，甚至在一些大型欧洲风景花园里， 都会小规模地仿制中国建筑物来点缀其间。

这段文字意在论证：

A.17、18 世纪中西文化的交融达到了鼎盛

B.17、18 世纪欧洲社会比较流行“中国风”

C.17、18 世纪中国还是一个较神秘的国度

D.17、18 世纪中国与欧洲商业交流很频繁

23. 默读电视新闻、广告节目文稿的人，比观看电视节目本身的人能记住和回想起更多信息；你鄙视某杂志的价值原则，仍可津津有味地读它，如果电视节目出现这种情况，你就看不下去，赶紧

换台。在这种情况下，我们不愿把时间花在不同意的观点上，就不太可能进行反思，实际上对一切东西的质疑都将更为稀少。把两个书面记录摆在一起看，很容易发现不一致处，甚至能很容易地辨别信息之间权 威程度的差别；比较两个视频报道就比较麻烦，在被要求从两个互相冲突的电视 报道中加以选择时，观众要么依靠直觉，要么依靠他在观看之前相信的东西。这段文字意在说明：

A.阅读文本比看电视更有助于思考

B.信息接受途径影响人的行为习惯

C.电视有可能使人形成错误的价值观

D.喜欢阅读的人比爱看电视的人更冷静

24. 研究发现，人们的进食量以及对食物的选择，都会被当地的社会规范左右，当研究者向参与者暗示其他人选择的是低卡路里食物时，受试者做出类似选择的机率 会显著增加。此外，人们的进食的多少也会受到社会准则的影响，如果向参与者提供其他人都吃很多的暗示，受试者的进食量也会增加。遵守饮食规范信息可以 加强人们对社会群体的认同，如果社区成员的身份对一个人的自我意识产生的影 响很强，而他又察觉到社区崇尚健康饮食，那么为了保持一致的社会认同感，这个人理应也会吃得健康。即使人们很少或没有动机去取悦他人，其行为仍能够被 他们所感知的群体规范引导。

下面最适合本文的标题是：

A.社会规范加强群体认同　　B.社会规范影响进食习惯

C.社会认同引导个人行为　　D.饮食倾向通过社会传播

25. 从技术层面而言，人工智能技术的发展可以分成三个阶段：计算智能、感知智能 和认知智能。目前已经融合在各种传统产业中的人工智能应用主要集中在第一个 阶段——计算智能，少量应用已经开始试水第二阶段的技术，即感知智能。考虑到全面的感知智能所需的应用化技术、完善的数据、高性能芯片还有待进一步发 展，感知智能技术应用普及还需要 5～10 年，而认知智能的技术突破和数据、计算等基础资源的提升和积累是值得期待的长期发展方向。

这段文字意在强调：

A.人工智能在医疗、教育、公共安全、交通等领域的运用具有巨大的潜力

B.人工智能不仅仅是科学革命，更悄然地改变着人们日常生活的方方面面

C.中国在人工智能领域的人才储备、研究成果等方面，也具备了较强的基础

D.在技术层面上，人工智能的应用仍具有广阔的等待开拓的未知市场空间

26. 我国是电动自行车大国。经过多年发展，电动自行车逐渐成为消费者日常短途出 行的重要交通工具，目前全社会保有量约 2 亿辆，年产量 3000 多万辆。然而有消息称，国内市场销售的电动自行车，95%以上都不符合国家标准，存在较大的交通安全隐患且造成了大量的人员伤亡。近几年，电动自行车引发的火灾逐渐增 多，造成多起重大人员伤亡和财产损失事故。

从段落意思可以推知，接下来要说的事情是：

A.如何对存量超标电动自行车进行淘汰、替换

B.如何加强电动自行车的集中充电、保管工作

C.如何全面提升电动自行车的安全性能

D.如何制定电动自行车的产销标准，规范使用行为

27. 11 名高考“状元”因面试成绩不理想被香港大学拒之门外，这与内地高校追逐高分考生、为招收到“状元”而津津乐道、各地大捧高考“状元”等现象形成了鲜明的对比。此举引来轩然大波，媒体纷纷将矛头指向“应试教育”。笔者认为， 香港大学招生和“素质教育”并没有太大的直接关系，他们只是按照自己的要求录取学生，这种标准只是香港的标准，至于是否是优异或是是否适合内地情形， 那就见仁见智了。

作者支持的观点是：

A.香港大学不录取“状元”的原因是他们不符合该校的录取标准

B.香港大学的录取标准并不是挑选学生的最佳标准

C.香港大学有自主招生的权利，媒体不应过多批评

D.香港大学选择学生的标准并不与内地现有情形相符

28. ①科学课最重要的目的不在于记住所谓“标准答案”，要防止把学生变成装满科 学名词、理论定律、科学家生平的“两脚书橱”

②这些论断道出了儿童教育的一般规律，对于科学教育更加适用

③科学是一件烧脑的事儿，同时也是一件需要操作实践的事儿，对于小学生而言， 尤其如此

④皮亚杰认为，知识来源于动作；苏霍姆林斯基指出，儿童的智慧在他手指尖上⑤只有在课程设置中坚持问题和实践导向，让学生动手尝试，课本上那些知识才 会站立起来与学生对话，知识的讲授才能变成问题的解决

⑥要想知道科学的魅力，就需要动手做一做。

根据语意逻辑，对上述句子排序最恰当的是：

A.⑥③④②①⑤　　B.③①④⑤⑥②

C.①③④②⑥⑤　　D.④②①⑥⑤③

29. 中国是四大文明古国之一，“一带一路”连接起人类历史上的重要文明。目前，中国已成为世界第二大经济体，随着国民经济发展和软实力的进一步提高，我国在国际社会中扮演着越来越重要的角色。_____，但是任重道远。从 2011 年全球文化市场占有率来看，美国、欧盟所占比重依次为 43%和 34%，而我国仅为 4%，位列第五。这和我国的国际地位是不相称的，需要我们从文化战略、对外传播、公共外交等多个方面来集思广益，构建共识，讲好中国故事。

与上下文衔接最恰当的一项是：

A.中国人文明素养有了大幅度的提升

B.中国在世界上的政治影响越来越大

C.中国正努力从“文化大国”向“文化强国”转变

D.中国要切实提高人均收入以尽快加强国家经济实力

30. 翻拍热门电视剧，从筹备到发行播出的全过程也不过一年多的时间。相比新创作 的电视剧，“翻拍”这种俗称的创造方式不仅缩短了拍摄周期，而且更能利用老剧的影响力，未拍先热，赢得口碑效应。但_____。走红老剧在为翻拍剧提高影响力的同时，也提高了观众的审美要求。

填入划横线部分最恰当的一句是：

A.成也萧何，败也萧何

B.一叶障目，不见泰山

C.塞翁失马，焉知非福

D.仁者见仁，智者见智

在这部分试题中，每道题呈现一段表述数字关系的文字，请迅速、准确地计算出答案。

31. 小明步行的速度为 0.5 米/秒，一列 150 米长的火车从身后开来，经过 15 秒完全超过了他。已知火车经过身边时，小明加快速度以 1 米/秒的速度前进，火车的速度为（ ）。

A.10 米/秒　　B.11 米/秒　　C.12 米/秒　　D.9 米/秒

32. A 接了一项工程，完成后可获得 9600 元并配送一台平板，A 因工作调整只完成 $\frac{7}{12}$ 的工程，领取了 5100 元以及一台平板，这台平板值多少元？（　　）

A.400　　B.800　　C.1200　　D.1600

33. 某学校举行围棋大赛，共有 14 名选手参加，先分成两组参加单循环比赛，每组 7 人，然后根据积分由两组的前三名再进行单循环比赛，决出冠亚军，请问共需要（ ）场。

A.57　　B.60　　C.56　　D.54

34. 某公司共有四个业务部门，业务一部 20 人，业务二部 21 人，业务三部 25 人， 业务四部 34 人，随机抽取一人到外地参加行业展会，抽到业务一部的概率是（ ）。

A.30%　　B.24%　　C.20%　　D.15%

35. 小李的弟弟比小李小 2 岁，小王的哥哥比小王大 2 岁、比小李大 5 岁。1994 年， 小李的弟弟和小王的年龄之和为 15。问 2014 年小李与小王的年龄分别为多少岁？（　　）

A.25，32　　B.27，30　　C.30，27　　D.32，25

36. 博览会上还有关于中国的图书出售。有甲、乙、丙三种书籍，甲、乙两种书籍的册数之比是 6：5，如果甲销售出去 $\frac{2}{3}$，丙销售出去一部分，则甲和丙售出的册数之比是 5：4，这两种书籍剩余的量数相等。请你计算一下，甲、乙、丙这三种书籍原来的册数之比是（　）。

A.30：25：26　　B.6：5：16　　C.18：15：13　　D.6：5：26

37. 某年中有 53 个星期日，且该年元旦不是星期日，那么下一年的最后一天是星期几？（　　）

A.星期一　　B.星期二　　C.星期日　　D.星期三

38. 某工程由 10 名工人承担，5 天后，为了要提前 10 天完成任务，需增加 4 名工人， 那按计划完成该工程需要（　）天（假设所有工人的工作效率相同）。

A.35　　B.40　　C.65　　D.80

39. 地质工程专业有女生 9 人，比男生少 82 人，女生占全专业人数的比例是（ ）。

A.0.09　　B.0.009　　C.9　　D.0.9

40. 若将一个长为 8 厘米、宽为 6 厘米的长方形盖在一个圆上，两个图形重叠部分的面积占圆的三分之二，占长方形面积的一半。则这个圆的面积为多少平方厘米？（　　）

A.64　　B.24　　C.48　　D.36

本部分包含图形推理、定义判断、类比推理和逻辑判断四种题型，根据题目要求 选择正确选项。

41.

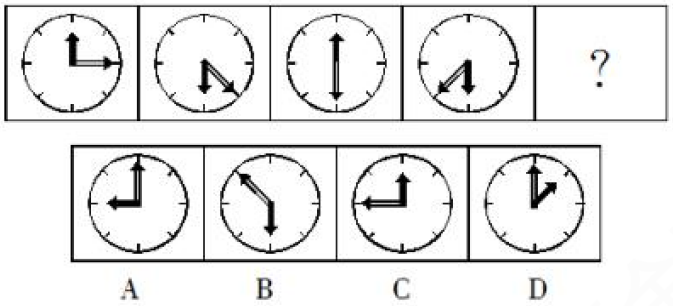

从所给的四个选项中，选择最合适的一个填入问号处，使之呈现一定的规律：

42.

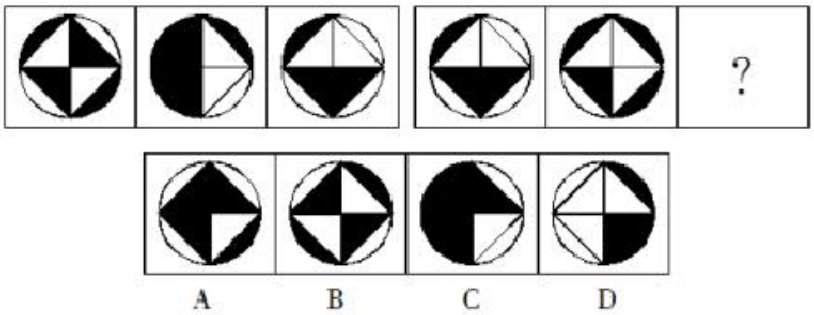

从所给的四个选项中，选择最合适的一个填入问号处，使之呈现一定的规律：

43.

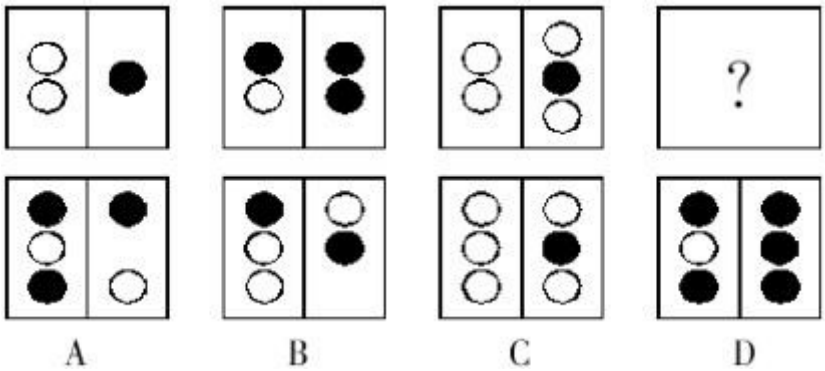

从所给的四个选项中，选择最合适的一个填入问号处，使之呈现一定的规律：

44.

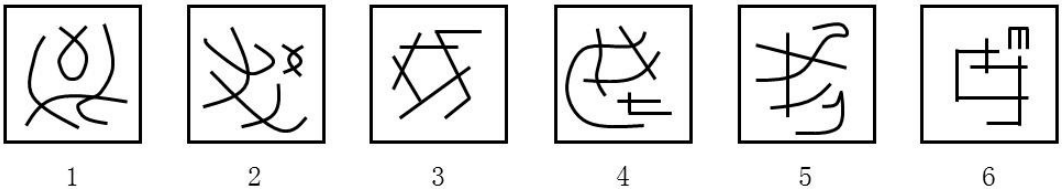

以下哪两个图调换位置之后，新形成的图形序列具备一定的规律性？

A.1 和 3　　B.2 和 4　　C.3 和 5　　D.4 和 6

45.

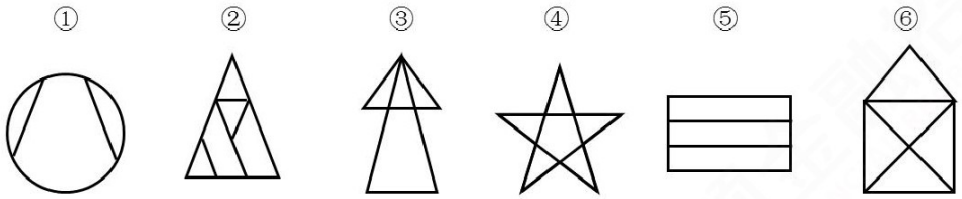

把下面的六个图形分为两类，使每一类图形都有各自的共同特征或规律，分类正确的一项是：

A.①④⑥,③②⑤　　B.①③⑤,②④⑥

C.①⑤⑥,②③④　　D.①②⑤,③④⑥

46. 麻雀：动物：生物链

A.豆浆：早餐：豆制品　　B. 开水：纸杯：便利品

C.发卡：首饰：妆扮品　　D.钢笔：电脑：办公品

47. 秀外慧中 对于（ ）相当于（ ）对于文韬武略

A.声名在外；大权在握　　B.左顾右盼；经天纬地

C.才貌双全；文武双全　　D.悠然自得；文采超然

48. 知识分子：民主党派成员

A.党外人士：无党派人士　　B.手机：电视机

C.演员：主演　　D.企业家：华侨

49. 科学：社会科学：自然科学

A.轿车：货车：工程车　　B.第二产业：建筑业：工业

C.医院：医生：护士　　D.社区：房屋：居民

50. 三角形 对于（ ）相当于 词语对于（ ）

A.多边形；中文　　B.圆形；词汇

C.锐角；字　　D.稳定；才能

51. 数字鸿沟：是指在全球数字化进程中，不同国家、地区、行业、企业、社区之间， 由于对信息、网络技术的拥有程度、应用程度以及创新能力的差别而造成的信息落差的趋势。

根据上述定义，下列现象属于数字鸿沟的是：

A.网络电视之所以受欢迎，就是其将被动接收变为主动选择

B.现代市场经济环境下，大企业有能力和资本建立大数据系统，小企业经常望其 项背

C.发达国家的生产技术是在贸易中形成比较优势的主要因素

D.网络时代下，大城市和小城市的信息获取速度已经相差无几

52. 高原现象：是指学生在学习进程中常会有这样一个阶段，即学习成绩到一定程度 时，继续提高的速度减慢，有的人甚至发生停滞不前或倒退的现象。

根据上述定义，下列属于高原现象的是：

A.高考临近，小郑感到睡眠不足，越来越没有学习的动力了

B.高考模拟考试，小齐都考得很好，他觉得自己学不学都能考上好大学

C.高考三轮复习，小赵感到提高不多，认为复习没用，不愿再看书了

D.高考过后，小韩考得不错，她认为已经超常发挥了

53. 补偿性工资差距：指不同工作的非货币特性所引起的工资差别。 根据上述定义，下列选项中，与补偿性工资无关的是：

A.某市电力系统抄表工的年收入高于该市人均工资，高工资用于补偿员工在工作 过程中消耗的体力与脑力劳动

B.煤矿工人得到的工资高于其他有相似受教育水平的工人，高工资是用来补偿采 煤的枯燥和危险性，及煤矿工人所面临的长期健康问题

C.教授的工资低于受教育时间大致相同的律师和医生，低工资可以由工作所带来 的学术与个人满足而得到补偿

D.工厂中的夜班工人的工资高于白班工人，高工资用于补偿他们不得不在夜里工 作而在白天睡觉对身体带来的不利影响

54. 无意注意：是指没有预定目的、不需要意志努力、不由自主地对一定事物所产生的注意。

有意注意：是指自觉的、有预定目的的，必要时还需要付出一定意志努力的注意。

根据上述定义，下列选项同时包含了无意注意和有意注意的是：

A.小昕在上班时看到路过的领导很不高兴，认为是自己工作出了错

B.小晖想买一本时尚杂志，上网搜索了很久都没有满意的

C.小妍下班时看到了临街橱窗里的一件裙子，她立即到店里试穿并察看面料和样 式

D.小军在外吃饭时看到了高中同桌，正准备打招呼看到领导走了过来

55. 本源制度是指在人类社会初期就形成的、并在以后的社会生活中发挥着基本作 用，人类生存所依赖的最基本的社会制度。派生制度是后来出现的、在本源制度 的基础上形成并发展起来的社会制度。

根据上述定义，下列选项同时包含了本源制度和派生制度的是：

A.君主制度和民主制度

B.等价交换制度和社会主义市场经济制

C.社会契约制度和法律规范

D.独裁统治和社会主义制度

56. 一项最新研究发现，经常喝酸奶可降低儿童患蛀牙的风险。在此之前，也有研究人员提出酸奶可预防儿童蛀牙，还有研究显示，黄油、奶酪和牛奶对预防蛀牙并没有明显效果。虽然多喝酸奶对儿童的牙齿有保护作用，但酸奶能降低蛀牙风险 的原因仍不明确。目前一种说法是酸奶中所含的蛋白质能附着在牙齿表面，从而预防有害酸侵蚀牙齿。

以下哪项如果为真，最能支持这项研究发现？

A.黄油、奶酪和牛奶的蛋白质成分没有酸奶丰富，对儿童牙齿的防蛀效果不明显

B.儿童牙龈的牙釉质处于未成熟阶段，对抗酸腐蚀的能力低，人工加糖的酸奶会增加蛀牙的风险

C.有研究表明，儿童每周至少食用 4 次酸奶可将蛀牙发生率降低 15%

D.世界上许多国家的科学家都在研究酸奶对预防儿童蛀牙的作用

57. 科学不是宗教，宗教都主张信仰，所以主张信仰都不科学。

下列选项与题干的逻辑结构相符的是：

A.广东人不是北京人，北京人都说普通话，所以说普通话的都不是广东人

B.犯罪行为都是违法行为，违法行为都应受到社会的谴责，所以应受到社会谴责 的行为都是犯罪行为

C.不渴望成功的人都成不了领导，小王渴望成功，所以小王能成为领导

D.商品都有使用价值，空气有使用价值，所以空气也是商品

58. 随着个体化医疗和临床癌症基因组研究的发展，基因检测服务需求越来越广泛。 基因组学技术和靶向治疗能够为癌症患者带来巨大益处，在癌症研究领域使用基因组学技术治疗疾病对患者来说很有吸引力，所以网络上提供基因检测服务的公司越来越受追捧。但专家发现，大部分网站提供的个性化癌症诊断或治疗的基因检测项目中至少有一项没有临床应用价值。

由此可以推出：

A.网络基因检测公司的有些服务没有临床意义

B.并非所有的基因检测项目都是科学、准确的

C.并非所有的基因检测项目都是跟癌症有关的

D.个性化医疗的推广促进了基因组研究的开展

59. 被誉为中华民族文化符号的杨柳青年画，诞生于千年古镇杨柳青。杨柳青年画取 材广泛,世俗生活无所不包，仕女、娃娃、戏曲、山水花鸟、吉祥图样、神话故 事、历史典故皆能入画,深刻影

响了国内的近百种年画。杨柳青年画作为民族民间艺术走向世界，成为中华民族文化的名片。有人说，杨柳青年画历来被人推崇是因为其雕刻的形象异常生动，也因此被认为是中国木版年画之首。以下哪项如果为真，能够反驳上述观点？

A.杨柳青年画主题中所蕴含的神韵是其生动形象的生命力

B.杨柳青年画的历史可以追溯到宋代，清代康雍乾至嘉庆时期达到鼎盛

C.杨柳青年画从发轫之初就流动着典雅和雍容气质，烙上浓重的宫廷画印记

D.杨柳青年画因色彩艳丽，表现力夸张，画面热闹喜庆而深受人们的喜爱

60. 在一次国际会议上，来自英、法、中、德四国的甲、乙、丙、丁四位学子相聚在一组讨论。他们每人除了会说自己本国语言外，还会说其他三国语言中的一种， 有种语言三个人都会说。这四位学者交谈的有关情况如下：（1）乙不会说英语， 当甲与丙交谈时，他却能替他们作翻译；（2）甲是中国人，丁不会说汉语，但他俩却能毫无困难地交谈；（3）乙、丙、丁三人找不到一种共同的语言进行交谈；（4）在四人中，没有一人既能用汉语交谈，又能用法语交谈。

据此，可以推出三个人都会说的那种语言是：

A.汉语　　B.德语　　C.英语　　D.法语

请根据资料提供的信息，选出最符合每道题要求的一项。

（一）

表一 2014 上半年 GDP 初步核算数据

	绝对额（亿元）	比上年同期增长（%）
GDP	**269044**	**7.4**
第一产业	**19812**	**3.9**
农林牧渔业	19812	3.9
第二产业	**123871**	**7.4**
工业	106814	7.2
建筑业	17057	9.2
第三产业	**125361**	**8.0**
交通运输、仓储和邮政业	14114	6.8
批发和零售业	25422	9.8
住宿和餐饮业	5318	6.2
金融业	18463	9.7
房地产业	17453	2.5
其他服务业	44591	8.9

注：绝对额按现价计算，增长速度按不变价计算

表二 GDP 环比和同比增长速度

	GDP 环比增长速度（%）	GDP 同比增长速度（%）
2013 年1 季度	1.6	7.7
2 季度	1.8	7.5
3 季度	2.3	7.8
4 季度	1.7	7.7
2014 年1 季度	1.5	7.4
2 季度	2.0	7.5

注：1. 环比增长速度为经季节调整后与上一季度对比的增长速度；
2. 同比增长速度为未经季节调整的与上年同期对比的增长速度。

61. 2013 年四季度 GDP 的绝对额为（ ）亿元。

A.134831　　B.133654　　C.132220　　D.131222

62. 2014 年上半年各行业 GDP 的同比增速中，增速相差最大值为（ ）个百分点。

A.5.9　　B.7.5　　C.7.3　　D.7.8

63. 2014 年上半年第三产业的绝对额占 GDP 的（ ）。

A.43%　　B.46.59%　　C.48.34%　　D.49.12%

64. 2014 年上半年在各产业中，同比增速大于 9.0%的有（ ）。

A.2 个　　B.4 个　　C.3 个　　D.1 个

65. 根据上述材料，下列叙述错误的是（ ）。

A.各季度间 GDP 相对保持增长的变化趋势

B.房地产业 2014 年上半年 2.5%的相对很低增速表明房地产业开始衰退

C.参照 2013 年 GDP 数据，2014 年三季度 GDP 增速可能会有较大环比增幅

D.2014 年上半年工业 GDP 绝对额较上年同期增长超过 5 千亿元

（二）

表 1 2018 年 G 市房屋新开工和竣工面积情况

指标	新开工面积（万平方米）	比上年增长（%）	竣工面积（万平方米）	比上年增长（%）
全部房屋	2687.17	2.6	3115.76	-8.0
住宅	1473.13	5.0	1730.27	-7.1
办公楼	310.84	-15.7	413.46	-7.1
商业营业用房	206.93	-30.5	341.05	-12.0

表 2 2018 年 G 市房地产开发项目本年到位资金情况

指标	资金（亿元）	比上年增长（%）
本年到位资金	5330.46	-1.0
国内贷款	1326.02	-4.9
自筹资金	1896.4	22.4
其他资金	2107.91	-13.5
定金及预付金	1566.41	-4.9

66. 若保持 2018 年同比增量不变，G 市全部房屋新开工面积将于（ ）年突破 3000 万增长。

A.2012　　B.2022　　C.2023　　D.2024

67. 2018 年，G 市房地产开发项目本年到位其他资金中，除定金及预付款之外的其余资金增长约（　　）。

A.-31.4%　　B.-20.8%　　C.10.5%　　D.45.8%

68. 2018 年办公楼竣工面积同比减少量约为（　　）万平方米。

A.30.2　　B.31.6　　C.32.9　　D.34.2

69. 2018 年，G 市办公楼竣工面积占全部房屋的比重比上年约（　　）个百分点。

A.上升 0.53　　B.下降 0.53　　C.上升 0.13　　D.下降 0.13

70. 根据材料下列无法推出的是（　）

A.2017 年，G 市房地产开发项目到位的自筹资金为国内贷款的 1.1 倍

B.2017 年，到位国内贷款资金与定金及预付款同比增速持平

C.2018 年，本年到位资金中其他资金的占比不到 4 成

D.2018 年，住宅、办公楼、商业营业用房三类房屋的新开工面积占全部房屋的 7 成以上。

第二部分　专业知识

根据内容判断对错。

71. 只要总效用是正数，边际效用就不可能是负数。（ ）

72. 对于同一个消费者来说，同样数量的商品不管在什么情况下都提供同样数量的效 用。（　　）

73. 两条无差异曲线的交点所表示的商品组合，对于同一个消费者来说具有不同的效 用。（　　）

74. 对开放的国家来说，国内利率提高，将会使得本国货币贬值（　）

75. 对小国经济来说，国内利率和世界利率相等（ ）

76. 当物价水平上升的时候，总需求曲线将会向右上方平移（　）

77. 替代品越是多，需求的价格弹性越是大（ ）

78. 帕累托最优状态的标准是：不可能由重新组合生产和分配来使一个人或多个人的 福利增加，而不使其他任何人的福利减少（　　）

79. 政策性银行是政府设立，贯彻执行国家产业政策、区域发展政策的金融机构，以 营利为目的，并同时靠财政拨款和发行金融债务获得资金。（　　）

80.离岸金融业务是属于批发性银行业务，存贷款金额大，交易对象通常是银行及跨 国公司。（　　）

81. 布雷顿森林体系的建立宣告了金本位制度的终结。（　）

82. 对于商业银行来说，利用回购协议融入的资金不用交纳存款准备金。（　）

83. 金融机构的高杠杆性表现在衍生金融工具以小博大以及金融机构的高资产负债率上。（ ）

84. 银行信用与商业信用是相互独立的，银行信用发展起来以后，逐步取代商业信用， 使后者的规模日益缩小。（　　）

85. 贴现利息简称贴息，是银行办理贴现时在票据面额上加上自票据签发日至到期日的利息。（ ）

根据题目要求，在四个选项中选出一个最恰当的答案。

86. 扩张性财政政策对经济的影响是（　）

A.缓和了经济萧条但增加了政府债务

B.缓和了萧条也减轻了政府债务

C.加剧了通货膨胀但减轻了政府债务

D.缓和了通货膨胀但增加了政府债务

87. 宽松的的货币政策包含的工具是（　）

A.降低再贴现率　　B.提高再贴现率

C.提高法定准备金率　　D.中央银行卖出政府债券

88. Y 国目前通货膨胀严重，政府采取了收紧的货币政策的目的是（）。

A.提高国民收入

B.降低利率和提高货币供应量，降低物价水平

C.提高利率和降低货币供应量，降低物价水平

D.以上都不对

89. X 国经历了史无前例的经济大萧条，政府对此毫无经验，你认为此时政府最应该采取的措施是（ ）

A.扩张性财政政策和紧缩性货币政策

B.扩张性财政政策和扩张性货币政策

C.大量新发行当前货币并增加税收充实国库

D.废除货币，发行新币

90. X 国目前发生了需求拉动型通货膨胀，政府可能采取的措施是（ ）

A.提高利率，降低投资，使得本币贬值，贸易顺差

B.降低率，促进投资

C.在公开市场上卖出证券，提高贴现率，降低准备金率，发生财政赤字

D.在公开市场上卖出证券，提高贴现率，提高准备金率，发生财政盈余

91. Y 国由于经历了战乱，目前经济非常萎靡，政府为了振兴经济可能采取的货币政策是（）。

A.提高税收充实国库

B.降低利息率

C.增加政府支出

D.提高利息率

92. 某国的 GDP 可能包含（ ）

A.妈妈失业在家照顾孩子的劳动价值

B.贩毒的收入

C.出售二手钢琴的收入

D.出口新收获的大豆到国外的收入

93. 经济学家想了解当前的通货膨胀水平，他最不可能选择参考哪个指数？

A.CPI

B. PPI

C. GDP 平减指数

D. GDP 的变化

94. 在新古典经济增长模型中，一个当前处于经济落后的国家最终将会（ ）

A.始终经济落后

B.达到稳定状态

C.如果有大量自然资源将有可能成为世界强国

D.如果没有大量自然资源将没有可能成为世界强国

95. 在莫迪利亚尼的生命周期中，最本质的观点是（ ）

A.超前消费是年轻人的消费观

B.工作时期储蓄以便为退休后的消费提供资金

C.老年人的收入必然低于年轻人的收入

D.年纪越大收入越低

96. 以下（　）情况说明是自然垄断。

A. 一个企业以低于多个企业的成本为市场供给某种产品

B.大企业可以垄断全部的某个类别的自然资源

C.有政府的支持

D.两家企业独占一个市场

97. 一个企业在追求利润最大化的时候，将会追求（　）

A.边际收益等于边际成本　　B.边际收益等于市场价格

C.边际收益等于平均成本　　D.收入最大化

98. 不变成本可能是指（　）

A.咖啡店的咖啡豆成本　　B.房租

C.饭店的猪肉成本　　D.隐性成本

99. 基于完全竞争市场的前提下，如果厂商要实现短期利润最大化的均衡，那么需要 满足的条件是（　）

A.价格大于边际成本　　B.价格等于边际成本

C.价格等于平均收益　　D.价格小于边际成本

100.在寡头市场中，如果该市场出现资源配置的低效率，那么原因是由于（　）

A.价格高于边际成本　　B.边际成本等于价格

C.价格低于边际成本　　D.边际成本小于平均成本

101. 古诺模型是研究寡头市场的重要理论模型，下面关于古诺模型的说法正确的是（　）

A.厂商的产品不是毫无差别的　　B.厂商可能存在一级价格歧视

C.描述了厂商之间的依赖关系　　D.厂商追求最大收入

102. 如果一个行业的成本不变，这个行业处于完全竞争市场中，基于长期均衡情况下，产量的增加量（　）

A.全来自于新的企业

B.全来自于原有企业

C.要么全来自于新企业，要么全来自于原有企业

D.一些来自新企业，一些来自原有企业

103. 对完全竞争市场来说，它的特征不包含（　　）

A.产品是一样的　　B.买方和卖方都很多

C.卖方只有几个　　D.进入壁垒非常低。

104. 以下哪种价格歧视使得消费者的消费者剩余降为零？

A.一级价格歧视　　B.二级价格歧视

C.三级价格歧视　　D.无法判断

105. 某厂商的准租金是 100，那么它的总利润最可能是（ ）

A.120　　B.90

C.100　　D.以上答案都不对

106. 王先生使用微信支付在超市购买一瓶矿泉水，他用于购买矿泉水的这部分货币执行的是以下哪个职能？（ ）

A.计价标准　　B.价值贮藏

C.流通手段　　D.支付手段

107. 关于银行远期外汇交易的说法中，正确的是（　　）。

A.不需要事前约定交易的币种、金额和汇率

B.远期外汇升水表示在直接标价法下，远期汇率数值小于即期汇率数值

C.可按固定交割日交割，也可由交易的某一方选择在一定期限内任何一天交割

D.远期外汇交易具有能够对冲利率风险的优点

108. 甲银行与乙银行签订合约，合约规定甲银行交付 3 万元给乙银行，6 个月后可以按约定价格卖出 300 万份指定的货币市场基金给乙银行。这种交易是（ ）交易。

A.现货　　B.期货

C.期权　　D.资本

109. 一国居民可以在国内自由持有外汇资产，并可自由地在国内把本国货币兑换成外币资产，则该国实现了：

A.经常项目可兑换　　B. 资本项目可兑换

C.对外可兑换　　D.对内可兑换

110. 银行间的同业拆借属于：

A.货币市场交易　　B.票据市场交易

C.债券市场交易　　D.资本市场交易

111. 2014 年 9 月 16 日，央行对五大行实施 5000 亿 SLF 操作，性质类同基础货币的投放，近似全面降准 0.5 个百分点。中国人民银行于 2013 年年初创设了常备借贷便利，简称 SLF。下列关于常备借贷便利的叙述不正确的是（ ）。

A.中国人民银行正常的流动性供给渠道

B.主要功能是满足金融机构期限较长的大额流动性需求

C.对象主要为政策性银行和全国性商业银行

D.期限为 3~5 个月

112. 某企业持有一张半年后到期的汇票，金额为 2060 万元，到银行请求贴现，银行确定该汇票的贴现率为年利率 6%。则企业获得的贴现金额为（ ）。

A.2000 万元　　B.1887 万元

C.1943 万元　　D.1941 万元

113. 下列关于证券承销的说法，错误的是（ ）。

A.承销是将证券销售业务委托给专门的股票承销机构销售

B.发行人推销证券唯一方式是承销

C.承销有包销和代销两种

D.包销有全额包销和余额包销两种

114. 短期市场利率能够反映市场资金供求状况，且变动灵活，因此通常将其作为中央银行货币政策的（ ）。

A.最终目标　　B.中间目标

C.传统工具　　D.特殊工具

115. 关于银行远期外汇交易的说法中，正确的是（ ）。

A.不需要事前约定交易的币种、金额和汇率

B.远期外汇升水表示在直接标价法下，远期汇率数值小于即期汇率数值

C.可按固定交割日交割，也可由交易的某一方选择在一定期限内任何一天交割

D.远期外汇交易具有能够对冲利率风险的优点

116. 票据交易价格主要取决于（ ）。

A.市场利率　　B.票面利率

C.票面价值　　D.到期价格

117. 信托是随着商品经济的发展而出现的一种财产管理制度，其本质是（　　）。

A.吸收存款，融通资金　　B．受人之托，代人理财

C.项目融资　　D．规避风险，发放贷款

118. 在中介融资中一般不发行以自己为债务人的融资工具，只是协助将筹资者发行的金融工具销售给投资者的金融机构属于（　　）。

A.直接金融机构　　B.金融服务机构

C.创造货币机构　　D.间接金融机构

119. 通过向投资者发行股份或受益凭证募集资金，再对各类金融产品进行组合投资的金融机构是（　　）。

A.商业银行　　B.投资银行

C.保险公司　　D.投资基金

120. 牙买加协定(Januca Agreement)的主要内容不包括( )。

A.各成员国在协商的基础上选择统一的汇率制度

B.国际储备多元化：美元、日元、黄金、特别提款权等

C.取消黄金官价，黄金非货币化，按照市价自由交易

D.取消汇率平价和美元中心汇率，确认浮动汇率制

【多选题】根据题目要求，在各个选项中至少选出一个最恰当的答案。

121.货币政策的工具包括（ ）

A.法定准备金率　　B.再贴现率　　C.公开市场业务　　D.行政手段

122. 货币政策与财政政策的共性表现在（　　）

A.都是需求管理政策　　B.调节范围一致

C.调控目标一致　　D.都存在政策时滞

123. 影响需求变动的主要因素有（　　）

A.消费者偏好　B.互补品价格　C.消费者的收入　D.预期　E.生产成本

124. 决定某种商品需求价格弹性大小的因素主要有（　　）

A.该种商品的替代品的数最和相近程度

B.该种商品的生产周期长短

C.该种商品的生产自然条件状况

D.该种商品在生活消费中的重要性 E. 该种商品的用途多少

125. 关于对农产品实行保护价格的说法，正确的有（　　）

A.保护价格总是高于均衡价格　　B.保护价格总是低于均衡价格

C.保护价格有可能导致市场短缺　　D.保护价格会导致变相涨价现象

E.保护价格有可能导致市场过剩

126. 通货紧缩对社会经济的影响有（　　）

A.加重债务人的负担　　B.加重债权人的负担

C.抑制消费　　D.促进消费

127. IS 曲线向右下方倾斜的假定条件有（　　）

A. 在 IS 曲线中，投资需求是利率的减函数

B. 在 IS 曲线中，储蓄是收入的增函数

C.在 IS 曲线中，利率上升，投资减少

D.在 IS 曲线中，收入减少，储蓄减少

128. 货币政策一般性工具包括（　　）。

A.直接信用控制　　B.法定存款准备金率

C.窗口指导　　D.再贴现率

129. 中央银行一般性货币政策工具主要有（　　）。

A.中央银行再贴现率　　B.公开市场业务

C.发行股票　　D.存款准备金率

130. 下列会引起一国货币升值的因素有（　　）。

A.国际收支顺差　　B.本国利率相对上升

C.财政赤字增加　　D.本国物价水平相对上升

131. 可划入一国国际储备的有（　　）。

A.外汇储备　　B.普通提款权

C.特别提款权　　D.黄金储备

132. 汇率变化影响金融资产价格的约束条件有（　）。

A.经济的对外贸易依存度　　B.资本账户的开放程度

C.本币的可兑换程度　　D.资本市场的有效性

E.本国经济发达程度

133. 社会融资规模是衡量我国实体经济获得资金融通的重要指标，除新增人民币贷款外，该指标统计口径还包括（　　）。

A.企业债券净融资　　B.新增信托贷款

C.特新增委托贷款　　D.新增银行理财产品

E.新增未贴现银行承兑汇票

简答题

134. 在一个不考虑进出口的简单经济体中，如果用 C 代表本国居民的消费，I 代表投资支出，G 代表政府支出，T 代表政府的税收，Y 代表 GDP，r 代表实际利率， 又知道如下关系：

C=2,500 +0.80×(Y–T)

I=500 + 0.30×Y – 25×r

G=1,000

T=-250+0.30×Y

如果 r=3%，G 增加到 2,000，则 Y 的变化值是多少？

论述题

135. “金融是现代经济的核心，经济的开放必然导致金融的开放，经济与金融的开放是必然的发展趋势。发展中国家必须深化改革，趋利避害，循序渐进，逐步推进经济与金融开放。”

根据上述内容请你谈谈你对金融开放利弊的理解。

扫码回复【顶级银行】四个字

即可获得本套练习题的答案解析