අංක 01

විදුණැන online පාසල

නම.....

1 පත්‍රය

මිනිත්තු 45

විභාගයට පෙනී සිටින ඔබට උපදෙස්

- ඔබේ නම ඉහත කොටුව තුළ ඇති **තිත් ඉර මත** ලියන්න.
- **තුන්වැනි පිටුවේ** නියමිත ස්ථානයේ ද **ඔබගේ නම** ලියන්න.
- මෙම ප්‍රශ්න පත්‍රයේ ප්‍රශ්න 40 ක් ඇත **ප්‍රශ්න සියල්ලටම පිළිතුරු මෙම ප්‍රශ්න පත්‍රයේ ම** සපයන්න.
- පිළිතුරු හතරක් දී ඇති ප්‍රශ්නවල **නිවැරදි පිළිතුරු තෝරා යටින් ඉරක් අඳින්න.**
- පිළිතුරු ලියන්නට ඇති ප්‍රශ්නවලට පිළිතුරු **තිත් ඉර මත** ලියන්න.

පිටු අංකය	ලැබූ ලකුණු
02	
03	
04	
05	
06	
07	
08	
එකතුව	
අවසාන ලකුණු	
ඉල්ක්කමෙන්	
අකුරෙන්	

විශිෂ්ඨයන්ගේ පාරාදීසයට

ප්‍රශ්න පත්‍ර සැකසීම හා මෙහෙයවීම

නිමේෂා සමරතුංග

0717843 243/0765702739

විදු ණැන online පාසල

සංඛ්‍යා යොදා ඇති රටාව හඳුනාගෙන හිස්තැනට ගැළපෙන පිළිතුර ලියන්න.

(01)

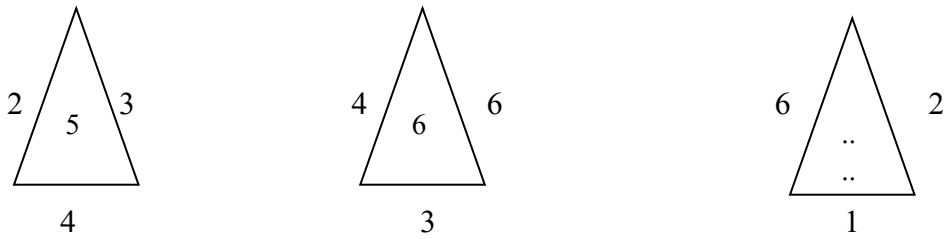

I. 5 ii. 4 iii. 3

(02) මුහුණ බලන කණ්නාඩියක් ඉදිරියේ අල්ලා බැලූ විට ඒ ආකාරයෙන් ම නොපෙනෙන අකුර අඩංගු පිළිතුර තෝරන්න.

II. YUM ii. SOW iii. TIX

(03)

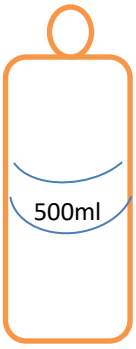

මෙම බෝතලයේ ඇති පැණි බිම වලින් තිදෙනෙකුට සංග්‍රහ කළ හැකි නම් 19 දෙනෙකුට සංග්‍රහ කිරීමට මෙවැනි බෝතල් කියක් අවශ්‍ය ද?

I. 6 කි. Ii. 7 කි. Iii. 8 කි.

(04) එක් එක් ප්‍රශ්නයේ වාක්‍යවල හිස්තැන් දෙකක් ඇත. හිස්තැන් පිරවීම සඳහා අකුරු තුනක අග සිට වචනයක් පළමු හිස්තැනට යෙදිය යුතු ය.එම වචනයේ අකුරු තුන අග සිට මුලට ලිවීමෙන් දෙවෙනි හිස්තැන පිරවිය හැකි වේ. එවිට වඩාත් අර්ථවත් වාක්‍යයක් ලැබේ.

I. ඔහු .....මත වැකිර සිටියේ පොරෝනයකින් සිය .....ද වසාගෙන ය.

Ii. මෙම පාර්සල්.....කා වෙත .....ඒවා දැයි ප්‍රධානියා විමසුවේ ය.

Iii. .....වැඩ ..... අය සමාජයේ ගැරහුමට ලක් වෙති.

Iv. .....පීරිසිය කැඩුවේ කවුරුදැයි නැගණියගෙන් .....විමසුවේ ය.

V. අපේ කාර්යාලයේ ලඝු ලේඛිකාව වන .....ඉතා .....තැනැත්තියක් බව වැඩි දෙනෙකුගේ අදහසයි.

විද්‍යාන online පාසල

(05) ලයනල්, නිමල්, වසන්ත, අජිත්,මංජුල, අවන්ති සහ බන්දුල යන කම්කරු නිලධාරින් සත් දෙනෙකු රවුම් මේසයක් වටේ හිඳිමින් සාකච්ඡාවක නිරත වූහ. අවන්ති වාඩි වී සිටිනුයේ බන්දුලට දකුණින් දෙවෙනියාට ය. නිමල් අවන්ති ළඟින් මිස වසන්ත ළඟින් වාඩි වි නොමැත. වසන්ත ළඟින් වාඩිවි සිටින මංජුල සිටිනුයේ බන්දුලගේ දකුණු පසින් තුන්වෙනියා ට ය.අජිත් වාඩි වි සිටිනුයේ ලයනල් හා වසන්ත අතර ය.

(1) බන්දුල ළඟින් ම වම් පසින් සිටිනුයේ කවුද?

(2) නිමල්ගේ වම් පසින් තුන්වෙනියට වාඩි වි සිටිනුයේ කවුද?

(3) අවන්තිගේ දෙපස වාඩි වී සිටිනුයේ කවුරුන්ද?

(06) WORLD යන්න 42573 ලෙස ලිවිය හැකිය.

LORD යනු මින් කුමක් ද?

i. 5732

ii. 7523

iii.7253

iv.7352

(07) WINTER යන්න 725341 ලෙස ලිවිය හැකි ය.

RENT යනු කුමක් ද?

(08) BATHE යන්න 23541 ලෙස ලිවිය හැකි ය.

TEA යනු කුමක්ද?

(09) පහත කොටු ජාලයේ A, B, C, D, E, F, හා W යන අක්ෂර සදහන්ව ඇත.

C	A	C	D
A	D	B	A
D	B	B	C
C	D	C	A

P	K	P	P
K	W	E	K
E	K	W	P
W	P	K	W

නිවැරදි පිළිතුර තෝරන්න.

1. A අක්ෂර සංඛ්‍යාව P අක්ෂර සංඛ්‍යාවට වඩා වැඩි ය.

2. C අක්ෂර සංඛ්‍යාව E අක්ෂර සංඛ්‍යාවට වඩා අඩු ය.

3. A අක්ෂර සංඛ්‍යාව w අක්ෂර සංඛ්‍යාවට සමාන ය.

4. D අක්ෂර සංඛ්‍යාව K අක්ෂර සංඛ්‍යාවට වඩා වැඩි ය.

අපි පාසල online

(10 මිදි එළවළු, ආහාර සහ පළතුරු යන වර්ග හතර නිවැරදිව දක්වා ඇති රූපය තෝරන්න.

i.

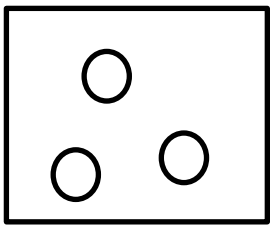

ii.

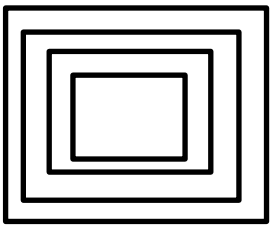

iii.

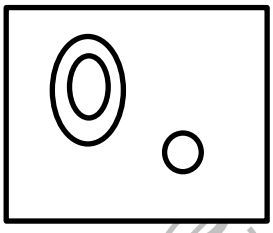

විදු කැන් online පාසල