Teljes gráfok 20 pont

A következő feladatban egy weboldalt kell készítenie a teljes gráfok bemutatására a feladatleírás és a minta szerint. A feladat megoldása során a következő állományokat kell felhasználnia: `forras.txt`, `k1-4.png`, `k5-8.png`, `k10.png`, `big-graph.png`, `Kuratowski.jpeg`, `tgrafok.css`. Ahol a feladat másként nem kéri, a formázási beállításokat a `tgrafok.css` stílusállományban végezze el!

1. Hozzon létre HTML oldalt `tgrafok.html` néven! Állítsa be az oldal nyelvét magyarra és a kódolását UTF-8-ra!
2. A böngésző címsorában megjelenő cím ”Teljes gráfok” legyen!
3. A weboldal fejrészében helyezzen el hivatkozást a `tgrafok.css` stíluslapra!
4. Állítsa be a weboldal háttereként a `big-graph.png` képet a stíluslapon! A háttérképet vízszintesen középre, függőlegesen fentre igazítsa!
5. Az oldal törzsébe másolja be az UTF-8 kódolású `forras.txt` állomány tartalmát!
6. Alakítsa ki a címet, alcímeket és formázza meg a stíluslapon definiált h1, h2, h3 stílusokkal, továbbá alakítsa ki a bekezdéseket a minta szerint! A weboldal címe „Teljes gráfok” 1-es szintű címsor, az alcímek „Bevezetés”, „Teljes gráfok”, „Villámkérdés” 2-es szintű címsor, a „Villámkérdés” kérdése pedig 3-as szintű címsor legyen!
7. Módosítsa a stílusbeállításokat úgy, hogy az egyes szintű címsorban lévő szöveg legyen nagybetűs!
8. Helyezzen el egy keretet a minta szerint az első három bekezdés mellett a stíluslap `jobbra` azonosítójának felhasználásával! A stíluslapon állítsa be, hogy minden ebbe a keretbe kerülő kép 400 képpont széles legyen! A keretet 1 képpont széles (`#FF0000` színkódú) piros keret határolja, a háttérszíne (`#FFFFFF` színkódú) fehér szín legyen!
9. Illessze be a keretbe a `k1-4.png` és a `k5-8.png` képeket, majd gépelje be a képek alatti „Az első 8 teljes gráf ábrája” feliratot!
10. A „Teljes gráfok”-ról szóló alfejezetben a „K_n” előfordulásainál (két helyen) állítsa be az alsó indexeket! A „K_n” tulajdonságait alakítsa számozatlan felsorolássá a minta szerint!
11. A K_n tulajdonságainál a felsorolások végén található képletek formázására hozzon létre új osztályt, amelynek alkalmazásával beállítja, hogy a képletek dőlt betűstílusúak legyenek!
12. „Kazimierz Kuratowski” nevére hozzon létre új ablakban nyíló hivatkozást, amely a `Kuratowski.jpeg` képre mutat! A hivatkozás szövege legyen félkövér stílusú, aláhúzás nélküli! Végezze el a formázáshoz szükséges bővítéseket a stíluslapon!
13. A `k10.png` képet szúrja be a minta szerinti „Hány éle van a képen látható teljes gráfnak?” villámkérdés mellé, majd formázza a beszúrt képet a stíluslapon definiált `kerdeskep` osztály felhasználásával 222 képpont szélességűre!

14.

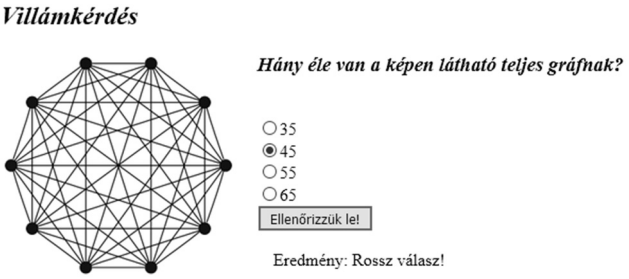

Készítsen űrlapot a minta szerinti feliratokkal, rádiógombokkal és parancsgombbal úgy, hogy a válasz feldolgozható legyen a parancsgombra kattintás után!

15. Készítsen alprogramot, amely kiértékeli a felhasználó válaszát! Amennyiben a helyes (55) választ jelöli meg, akkor a „Jó válasz!” szöveg kerüljön az „Eredmény:” bekezdésbe a kettőspont mögé! Helytelen válasz esetén a „Rossz válasz!”, míg ha semmit nem jelölt meg, akkor a „Hiányos válasz!” szöveg jelenjen meg!

MINTA A FELADATHOZ:

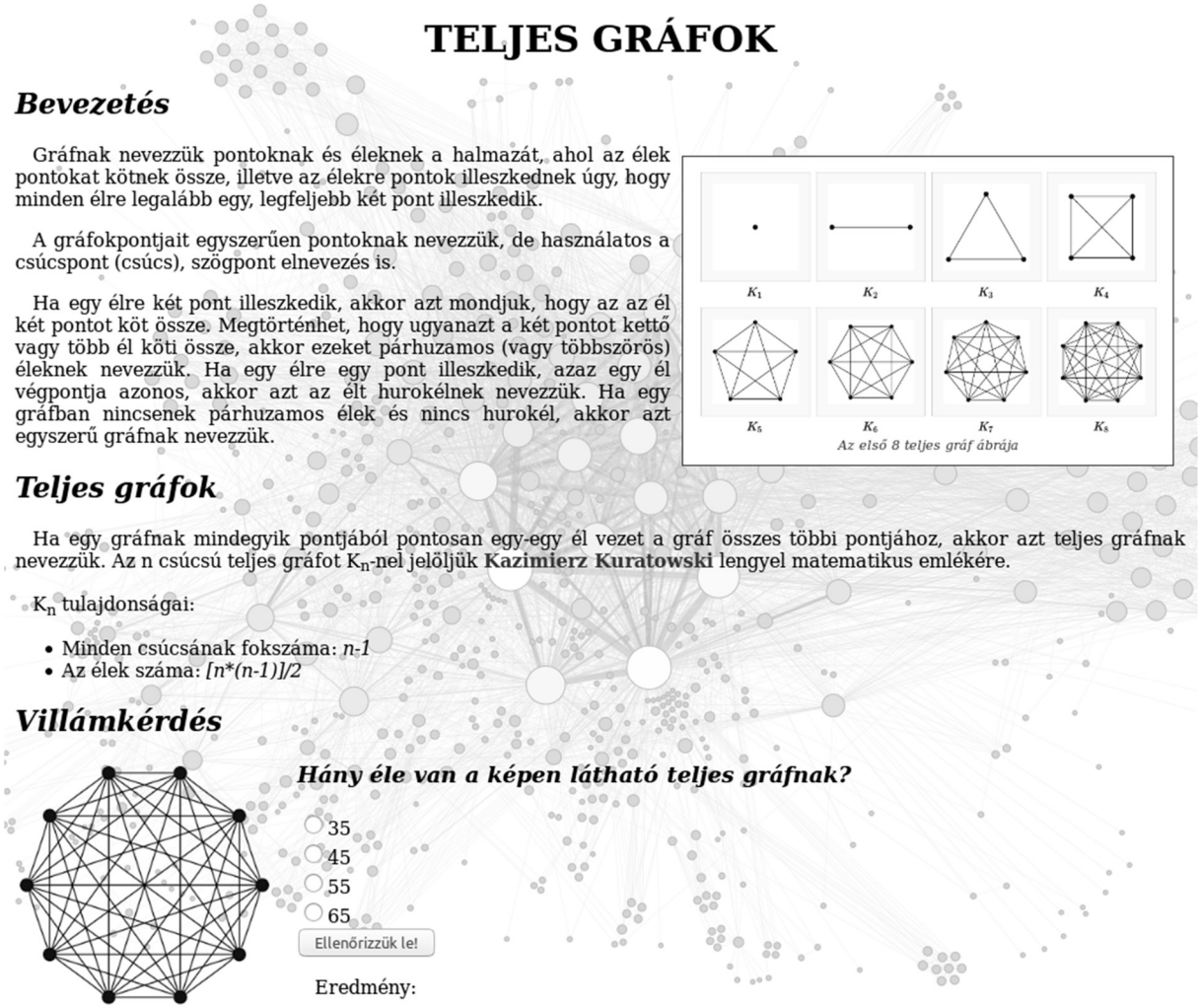