Domácí projekty 3

V těchto projektech je určitě něco nového. Nezadávají postup, jak na odpověď přijít, ale to určitě zvládneš!

0. Co vrací funkce `range`?
1. Co se stane, když pro příkaz `for` zavoláš funkci `range` se dvěma parametry?
2. Se třemi?

Želví kreslení! Tahle sekce tě naučí myslet jako programátorka počítačové grafiky. Je dobré jednotlivé projekty dělat postupně, a když něco začne fungovat, znovu si řešení projít a zamyslet se nad ním.

3.

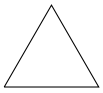

Nakresli trojúhelník.

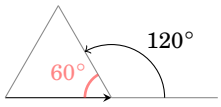

Rovnostranný trojúhelník má vnitřní úhly 60°. Želva se ale otáčí o vedlejší úhel $180 - 60 = 120°$*:*

4.

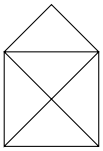

Nakresli domeček!

Jak pravil Pythagoras, délka šikmé čáry v domečku je $\sqrt{2}$*krát délka stěny. A čára na střeše je poloviční. O funkci na odmocninu jsme mluvili na srazu.*

5.

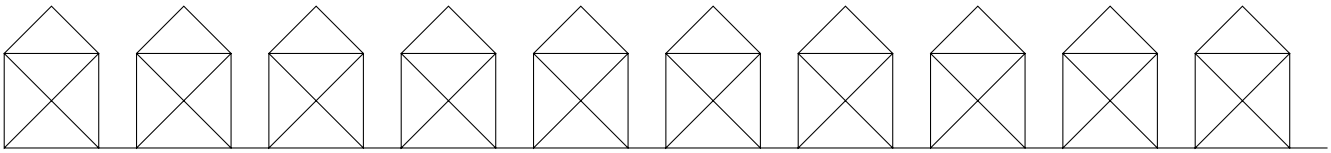

Nakresli vesnici!

6.

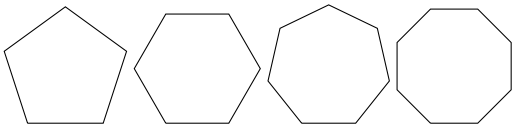

Nakresli pětiúhelník, šestiúhelník, sedmiúhelník, osmiúhelník.

Vnitřní úhel pravidelného n*-úhelníka má* $180 \cdot (1 - \frac{2}{n})$ *stupňů. (Ty ale budeš chtít vnější úhel – viz projekt 3.)*

Aby byly tvary zhruba stejně veliké, použij pro n*-úhelník délku strany např.* $\frac{200}{n}$.

7. Nakresli n-úhelník, kde n zadá uživatel.
8. Želva umí jen rovné čáry. Jde pomocí rovných čar nakreslit kolečko?
   Nevíš-li, přeskoč na další projekt, a pak se sem vrať.
9. Nakresli pětadevadesátiúhelník.
10.

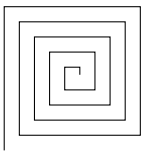

Nakresli takovýto ornament:

Nevíš-li si rady, vezmi pravítko a změř délky jednotlivých čar. Doporučuju začít od středu.

11.

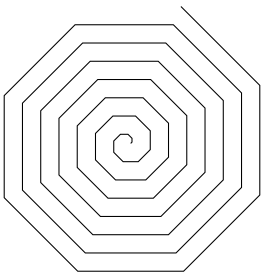

Nakresli takovýto ornament:

12.

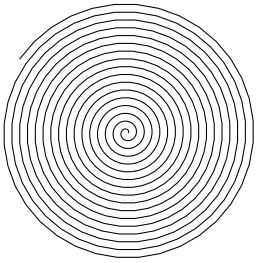

Nakresli spirálu.

Od ornamentů ke spirále se dostaneš stejným způsobem jako od n-úhelníků ke kolečku.

13. Napiš obrázek! Třeba les ze stromů, město z domů, nebe z hvězd, dav ze smajlíků, hradbu z věží, zikkurat ze schodů, ...
Můžeš použít i nějakou z funkcí modulu `random`.
Program pošli na soukromý e-mail organizátora (ne do diskusní skupiny). Pošli ho jako přílohu, nekopíruj ho do textu e-mailu.

Další projekty jsou pro opravdové grafické mistryně. Nepouštěj se do nich, dokud nemáš hotové ostatní projekty. Nedostaneš-li se k nim, nevadí.

14. Na sraze jsme nakreslily tři čtverce, každý otočený o 20°.
Nakresli 18 takových čtverců.

15. Vezmi program z minulé úlohy, a dokresli stonek a listy. Je jenom na tobě, jaký budou mít tvar.
Piš komentáře, a snaž se opakovat pomocí `for`, ne pomocí Ctrl+C Ctrl+V.

A až tě omrzí grafika, zkus zase naprogramovat něco v textovém režimu.

16. Napiš program, který načte dvě čísla a jednoznakový řetězec – buď `'+'`, `'-'`, `'*'` nebo `'/'`. Program provede na číslech příslušnou operaci.

17.

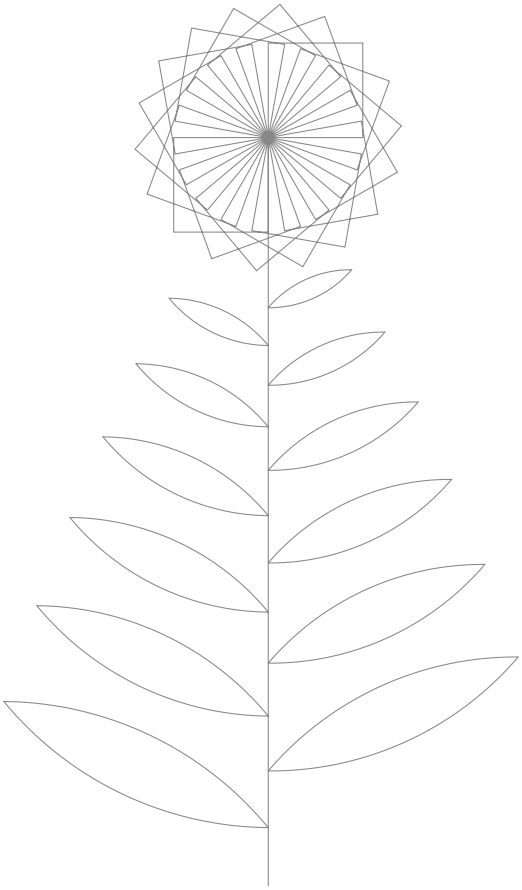

Napiš program, který se pětkrát zeptá na číslo, a nejmenší zadané číslo vypíše.
Nevíš-li si rady, podívej se do materiálů na sekci Přepisování proměnných. Místo sečítání budeš vybírat správnou hodnotu.