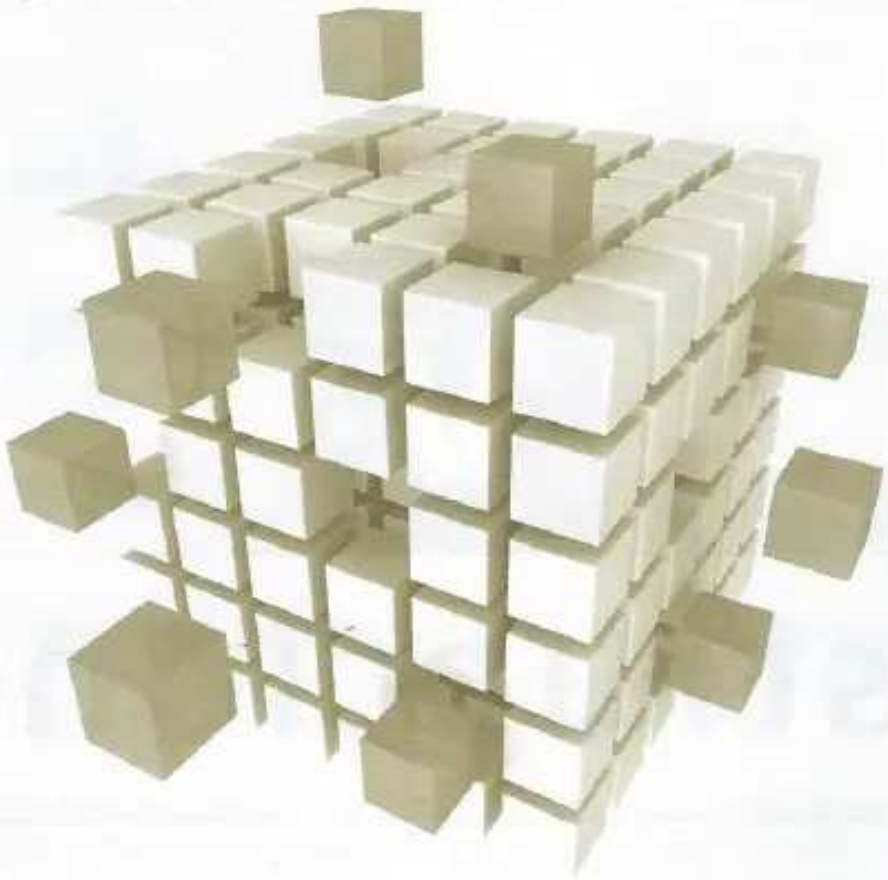

# BAV

## Nivel M

Autores: D. Arribas, P. Santamaría, F. Sánchez-Sánchez e I. Fernández-Pinto.
Copyright © 2013 by TEA EDICIONES, S.A.U.
Prohibida la reproducción total o parcial. Todos los derechos reservados.

**En cada ejercicio, ¿cuál de las cuatro opciones (A, B, C o D) completa la frase dotándola de sentido?**

**1** **MASCULINO** es a **GÉNERO** como **PLURAL** es a **...?...**

**A.** FORMA **B.** PREDICADO **C.** MODO **D.** NÚMERO

**2** **PIRÁMIDE** es a **TRIÁNGULO** como **CUBO** es a **...?...**

**A.** CUADRADO **B.** RECTÁNGULO **C.** ROMBO **D.** CILINDRO

**3** **BEBIDA** es a **SED** como **COMIDA** es a **...?...**

**A.** AYUNO **B.** GULA **C.** APETITO **D.** EMPACHO

**4** **SUB-** es a **DEBAJO** como **EQUI-** es a **...?...**

**A.** MITAD **B.** MAYOR **C.** MENOR **D.** IGUAL

**5** **...?...** es a **NUNCA** como **TODO** es a **...?...**

**A.** JAMÁS – PARTE
**B.** SIEMPRE – NADA
**C.** DESPUÉS – UNO
**D.** SIEMPRE – COMPLETO

**6** **ARCHIVAR** es a **...?...** como **INCREMENTAR** es a **...?...**

**A.** ABARCAR – AUMENTAR
**B.** ORDENAR – DISTRIBUIR
**C.** GUARDAR – AUMENTAR
**D.** DESORDENAR – ACRECENTAR

**7** **PIE** es a **CUERPO** como **BOMBILLA** es a **...?...**

**A.** OJOS **B.** LUZ **C.** VELA **D.** LÁMPARA

**8** **...?...** es a **LÁPIZ** como **TINTA** es a **...?...**

**A.** DIBUJO – CALAMAR
**B.** GRAFITO – PAPEL
**C.** MINA – PLUMA
**D.** ARTISTA – TINTERO

**En cada ejercicio, ¿cuál de las cuatro opciones (A, B, C o D) completa la frase dotándola de sentido?**

**9** **...?...** es a **TIEMPO** como **BARÓMETRO** es a **...?...**

**A.** PRESENTE – DENSIDAD
**B.** HORA – ALTURA
**C.** CRONÓMETRO – TERMÓMETRO
**D.** RELOJ – PRESIÓN

**10** **...?...** es a **PÁJARO** como **ESCAMA** es a **...?...**

**A.** AIRE – MAR
**B.** AIRE – PEZ
**C.** PLUMA – PEZ
**D.** PICO – PEZ

**11** **...?...** es a **TRANSPORTE** como **TELÉFONO** es a **...?...**

**A.** MOTOCICLETA – HABLAR
**B.** COCHE – COMUNICACIÓN
**C.** TREN – LLAMADA
**D.** DISTANCIA – INFORMACIÓN

**12** **...?...** es a **ACUSACIÓN** como **ABOGADO** es a **...?...**

**A.** FISCAL – DEFENSA
**B.** DELITO – LETRADO
**C.** SENTENCIA – TESTIGO
**D.** CULPABLE – INOCENTE

**13** **ENCUBIERTO** es a **CLANDESTINO** como **ENDEBLE** es a **...?...**

**A.** DOBLADO **B.** SIMPLE **C.** DELICADO **D.** COMPRIMIDO

**14** **ATRAPAR** es a **...?...** como **ATRASADO** es a **...?...**

**A.** DIFERIR – RESUELTO
**B.** PRENDER – DEMORADO
**C.** ENGAÑAR – EMPEÑADO
**D.** REFORZAR – HENDIDO

**15** **BIFURCADO** es a **...?...** como **RESISTENTE** es a **...?...**

**A.** COMPACTO – DURADERO
**B.** DIVIDIDO – SENSIBLE
**C.** ESTRECHO – FUNDIDO
**D.** RAMIFICADO – FUERTE

**16** **...?...** es a **ÓPTIMO** como **MALO** es a **...?...**

**A.** MEJOR – PEOR
**B.** PÉSIMO – FATAL
**C.** FRAUDE – ENGAÑO
**D.** BUENO – PÉSIMO



**No te detengas. Pasa la página y continúa respondiendo.** ➔➔➔

**En cada ejercicio, ¿cuál de las cuatro opciones (A, B, C o D) completa la frase dotándola de sentido?**

**17** **...?...** es a **BLANCO** como **FUEGO** es a **...?...**

**A.** HIELO – CALOR
**B.** FRÍO – ROJO
**C.** NIEVE – CALOR
**D.** NIEVE – ROJO

**18** **REPARAR** es a **ENMENDAR** como **MANTENER** es a **...?...**

**A.** MODERAR **B.** PRESUMIR **C.** PROSEGUIR **D.** AYUNAR

**19** **FUGAZ** es a **DURADERO** como **TRANSLÚCIDO** es a **...?...**

**A.** LUZ **B.** OSCURIDAD **C.** OPACO **D.** PERENNE

**20** **ADELANTAR** es a **DEMORAR** como **ANTICIPAR** es a **...?...**

**A.** APLAZAR **B.** DESISTIR **C.** PROVEER **D.** ACHACAR

**21** **...?...** es a **CONSECUENCIA** como **PARTE** es a **...?...**

**A.** SECUELA – PORCIÓN
**B.** ACCIÓN – TODO
**C.** ANTECEDENTE – DIVISIÓN
**D.** RESPONSABLE – SUMA

**22** **ABRUMAR** es a **...?...** como **DEMOLER** es a **...?...**

**A.** PESAR – REDUCIR
**B.** RECARGAR – REPRIMIR
**C.** APLACAR – MOLESTAR
**D.** ALIVIAR – CONSTRUIR

**23** **...?...** es a **POSTERIOR** como **MAÑANA** es a **...?...**

**A.** NOCHE – ANTERIOR
**B.** TARDE – PRONTO
**C.** PRONTO – DÍA
**D.** OSCURIDAD – CLARIDAD

**24** **AMENAZAR** es a **INTIMIDAR** como **ARTICULAR** es a **...?...**

**A.** LEGISLAR **B.** PRONUNCIAR **C.** AFIRMAR **D.** ARQUEAR

**En cada ejercicio, ¿cuál de las cuatro opciones (A, B, C o D) completa la frase dotándola de sentido?**

**25** **AGUA** es a **EMBUDO** como **TIERRA** es a **...?...**

**A.** CRIBA **B.** FRESADORA **C.** CINCEL **D.** ESCARIADOR

**26** **CINCEL** es a **ESCULTOR** como **ESCALPELO** es a **...?...**

**A.** ABOGADO **B.** CIRUJANO **C.** AGRICULTOR **D.** MECÁNICO

**27** **AFLUENCIA** es a **PROFUSIÓN** como **AUGE** es a **...?...**

**A.** DOMINIO **B.** PODERÍO **C.** CULMINACIÓN **D.** EXACTITUD

**28** **ACRE** es a **POSITIVO** como **ACÉRRIMO** es a **...?...**

**A.** RELATIVO **B.** SUPERLATIVO **C.** COMPARATIVO **D.** GENITIVO

**29** **FILATELIA** es a **SELLO** como **NUMISMÁTICA** es a **...?...**

**A.** FÓSIL **B.** ANTIGÜEDAD **C.** NÚMERO **D.** MONEDA

**30** **SIGLO** es a **CIEN** como **LUSTRO** es a **...?...**

**A.** MIL **B.** DIEZ **C.** CINCUENTA **D.** CINCO

**31** **CAPITEL** es a **COLUMNA** como **DINTEL** es a **...?...**

**A.** FACHADA **B.** CIMIENTO **C.** VENTANA **D.** FILA

**32** **RECURSOS** es a **BIENES** como **INFLUENCIA** es a **...?...**

**A.** SERIEDAD **B.** DECISIÓN **C.** GENTILEZA **D.** ASCENDENCIA

**FIN DE LA PRUEBA. SI HAS TERMINADO ANTES DEL TIEMPO CONCEDIDO, REPASA TUS CONTESTACIONES.**

# Nivel M

# E

# Instrucciones

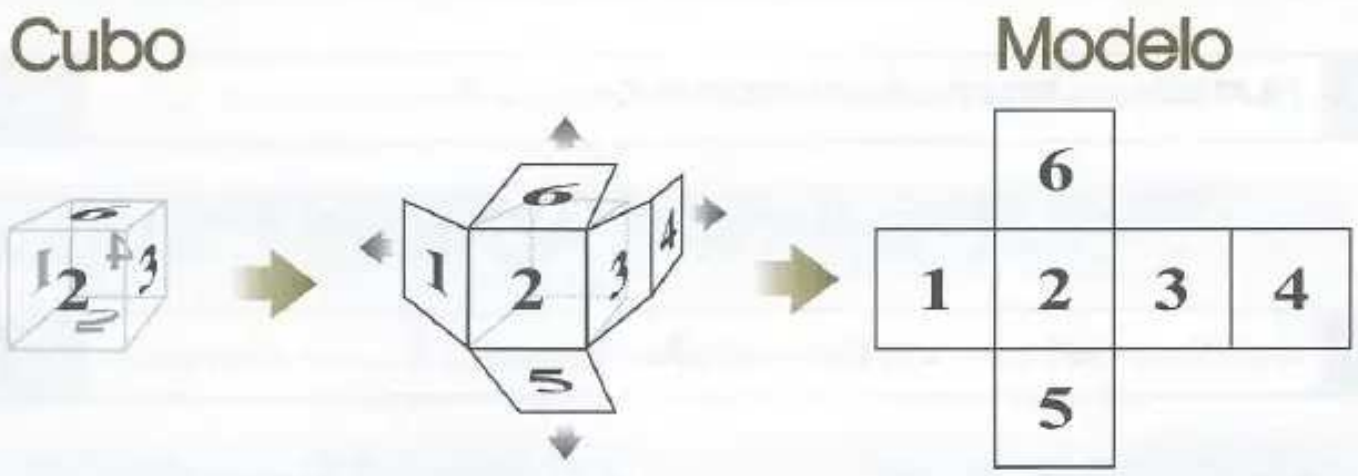

En los ejercicios de esta prueba encontrarás un **cubo** junto con un **modelo** de ese mismo cubo. Fíjate en la siguiente imagen.

Como puedes ver, cuando se despliegan todas las caras del **cubo** se forma el **modelo**. Para facilitar tu tarea, en el cubo se han representado en color gris los números o letras que se encuentran en las caras de atrás (las que no se ven directamente).

En cada ejercicio encontrarás un cubo diferente junto con su modelo, al que se le han borrado casi todos los números y letras. Tu tarea consistirá en averiguar qué número o letra debería aparecer en lugar del interrogante y en qué orientación.

Recuerda que solo existe **UNA** opción correcta. Cuando te hayas decidido, marca la letra correspondiente (A, B, C o D) en la hoja de respuestas, en la **columna E**, asegurándote de que coincida con el número del ejercicio que estás contestando.

Fíjate en el **ejemplo E1**

**E1**

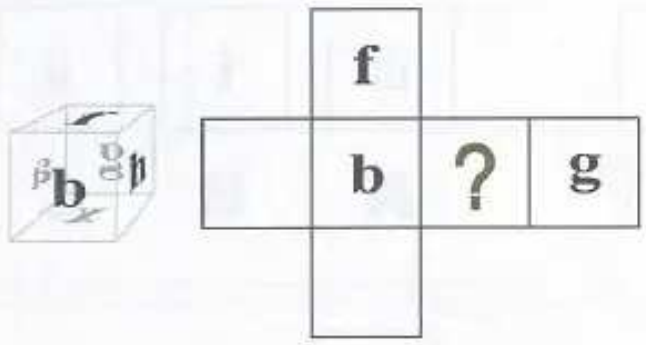


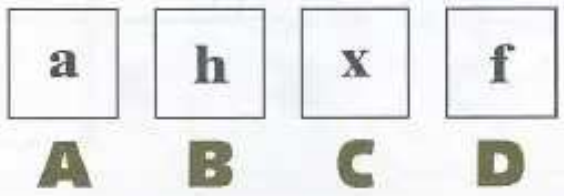


En este ejemplo la respuesta correcta es la opción **B**, opción que ya se ha marcado en la columna E de la hoja de respuestas. Si se sustituye el interrogante por la letra «h» y se pliegan las caras del modelo hasta formar el cubo, este se corresponde con el que aparece a la izquierda.

Fíjate ahora en el **ejemplo E2**.

**E2**

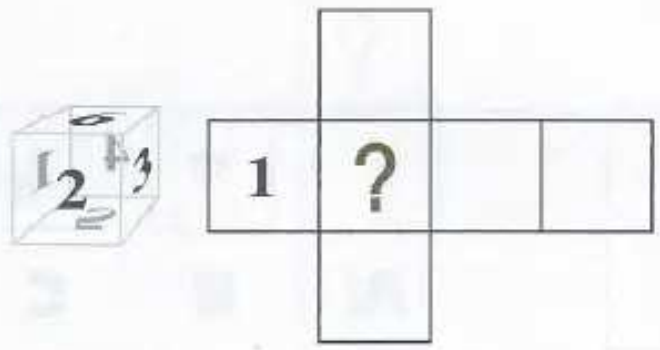


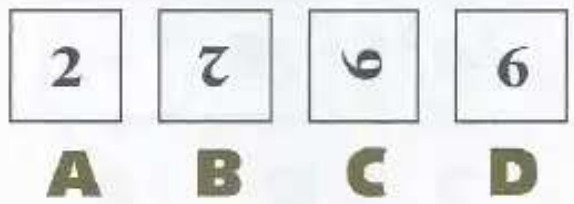


En este ejemplo la respuesta correcta es la opción **A**. Marca ahora la respuesta a este ejemplo en la hoja de respuestas, en el espacio correspondiente al **ejemplo E2** de la **columna E**.

El tiempo máximo para la realización de esta prueba es de **15 minutos**, por lo que deberás trabajar rápidamente, esforzándote al máximo en encontrar la respuesta correcta. Si en algún ejercicio no estás completamente seguro de cuál puede ser, elige la opción que creas que es más correcta de las que aparecen; no se penalizará el error.

Si terminas antes del tiempo concedido, repasa tus respuestas, pero **NO** continúes con las demás pruebas.

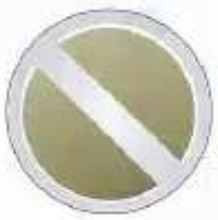

**Espera a las instrucciones del examinador.**

**¿Cuál de las opciones (A, B, C o D) debería aparecer en lugar del interrogante?**

**1**

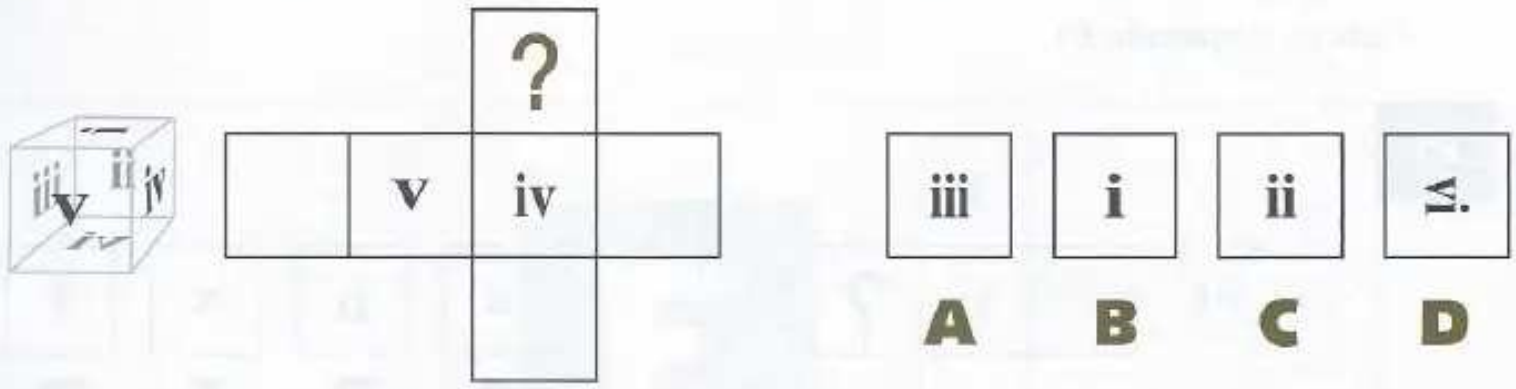


**2**

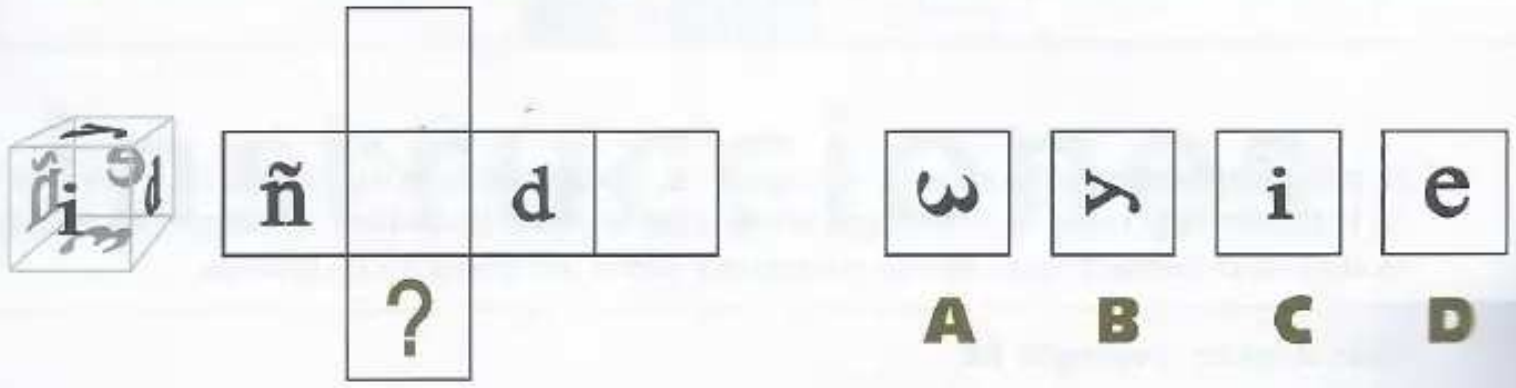


**3**

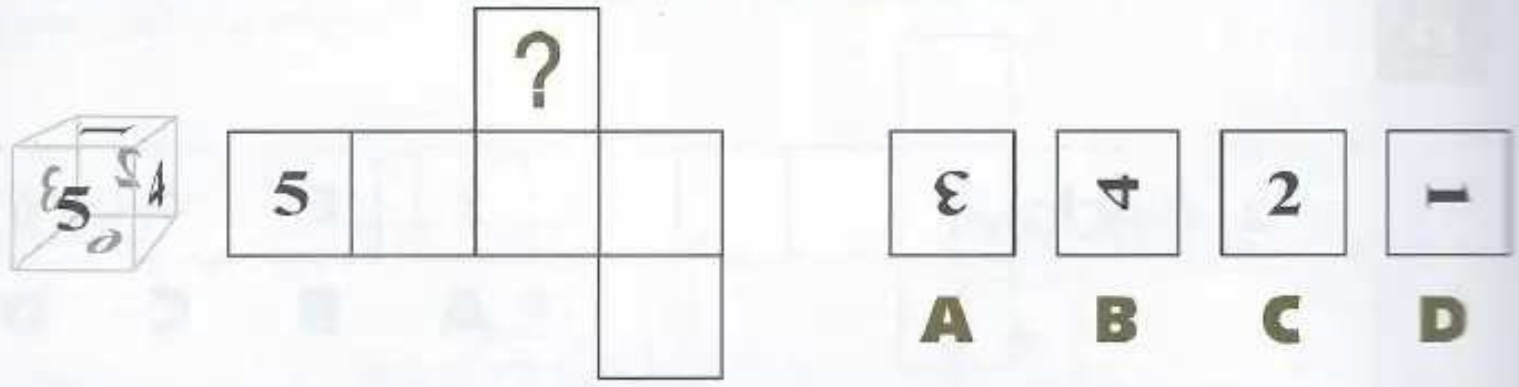


**4**

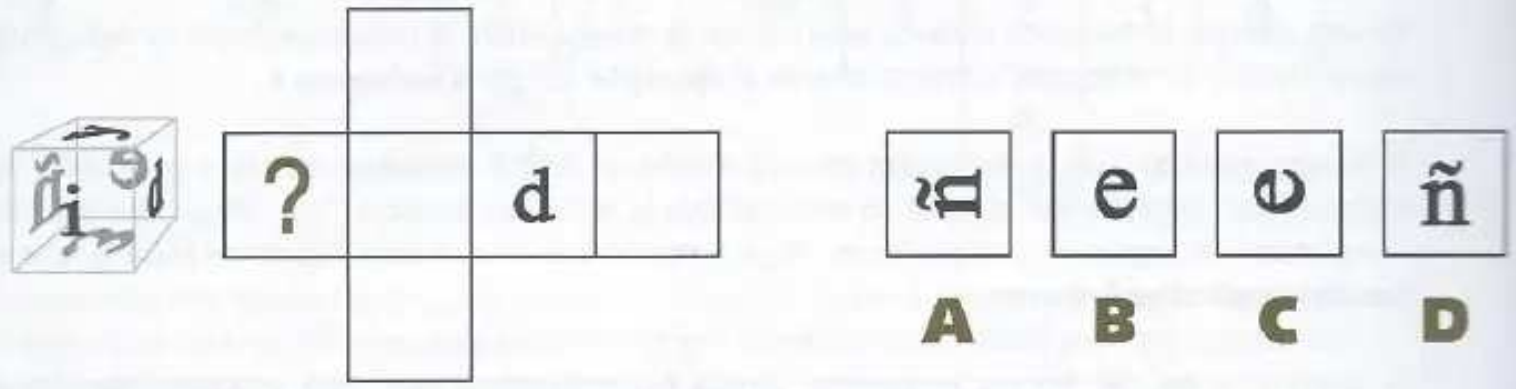


**5**

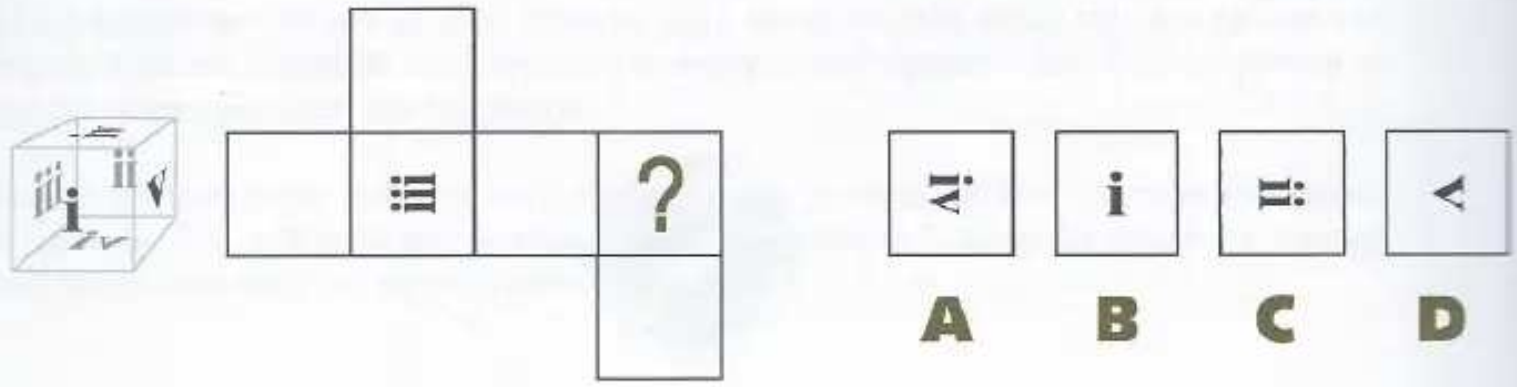

**¿Cuál de las opciones (A, B, C o D) debería aparecer en lugar del interrogante?**

**6**

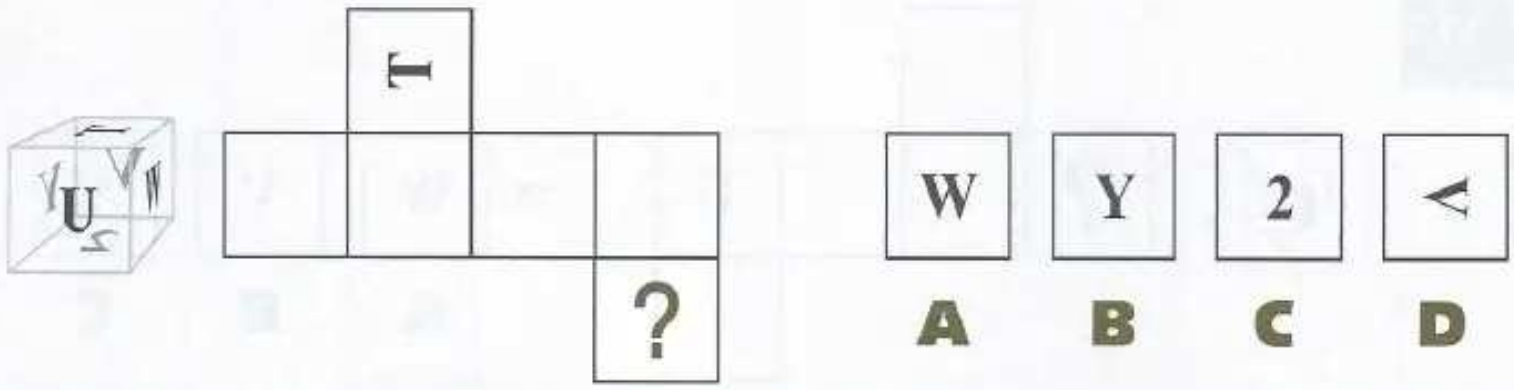


**7**

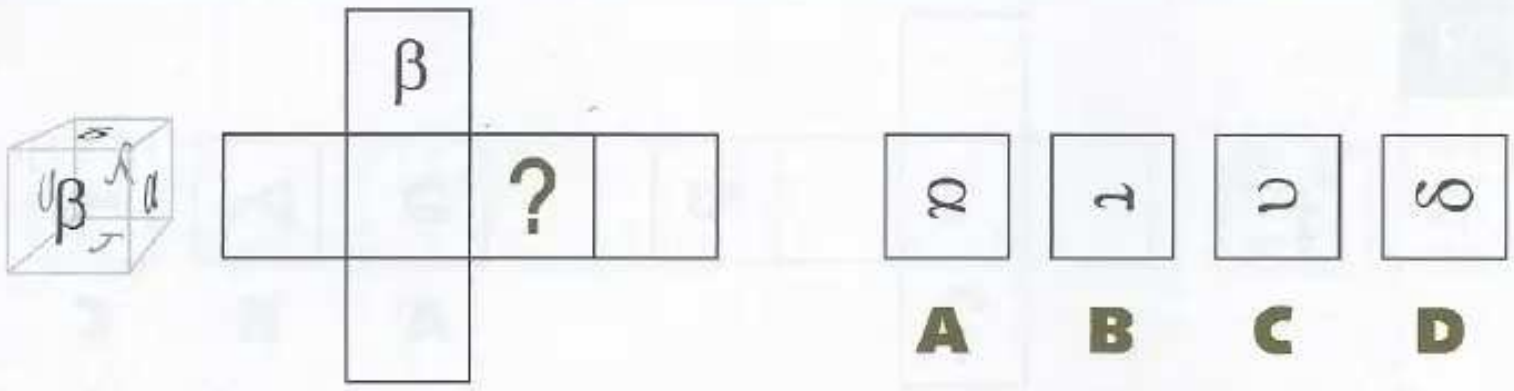


**8**

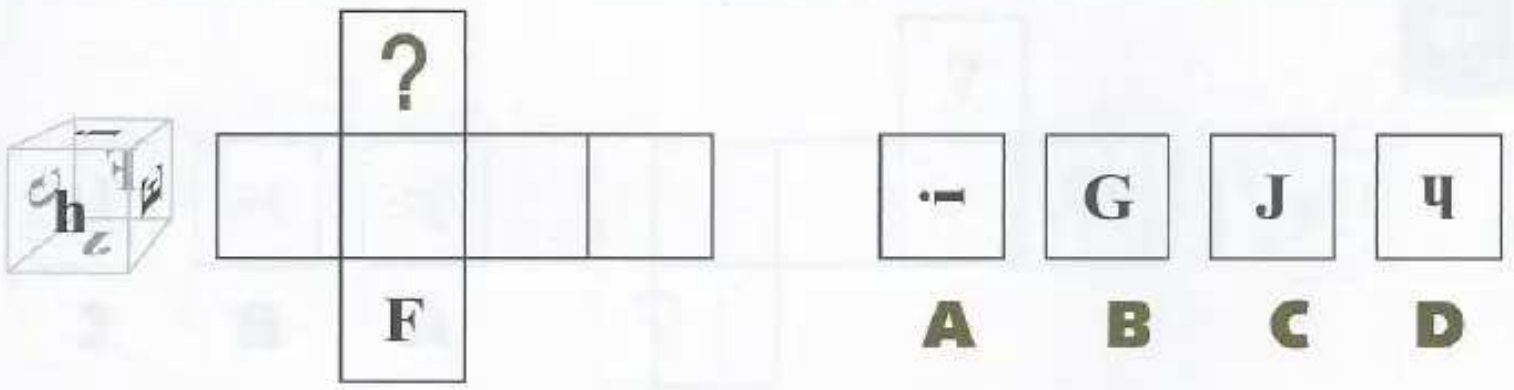


**9**

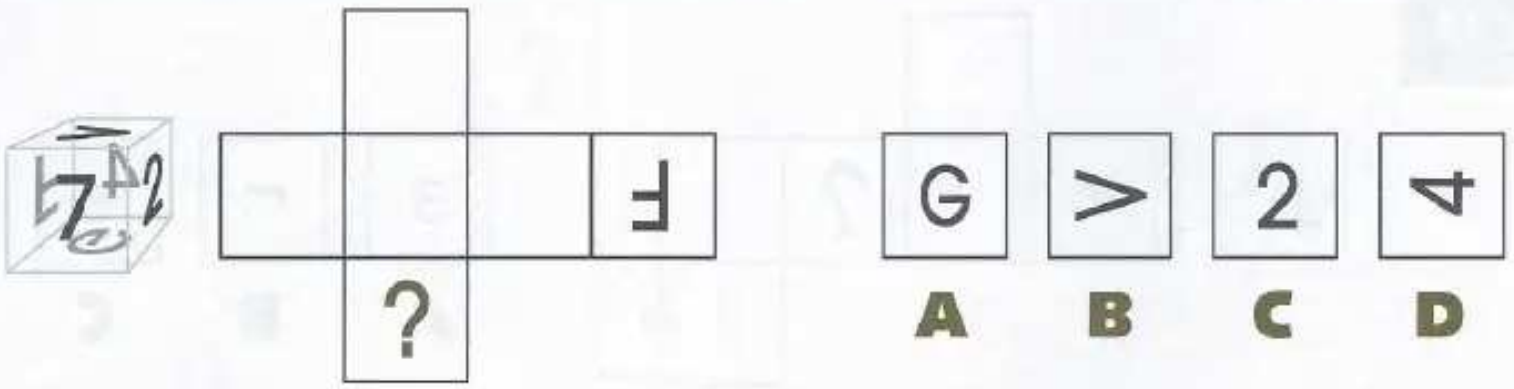


**10**

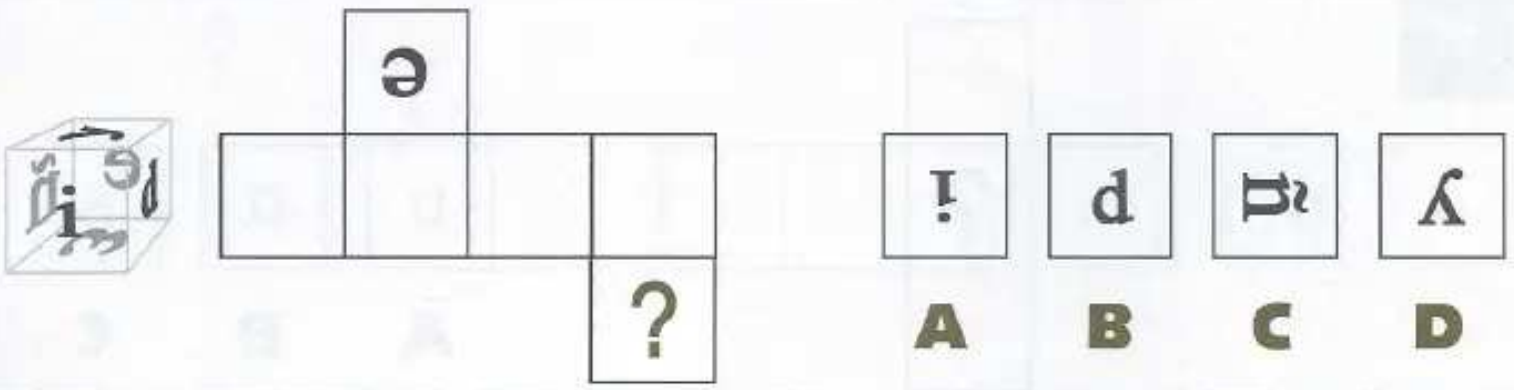




No te detengas. Pasa la página y continúa respondiendo. ➔➔➔

**¿Cuál de las opciones (A, B, C o D) debería aparecer en lugar del interrogante?**

**11**

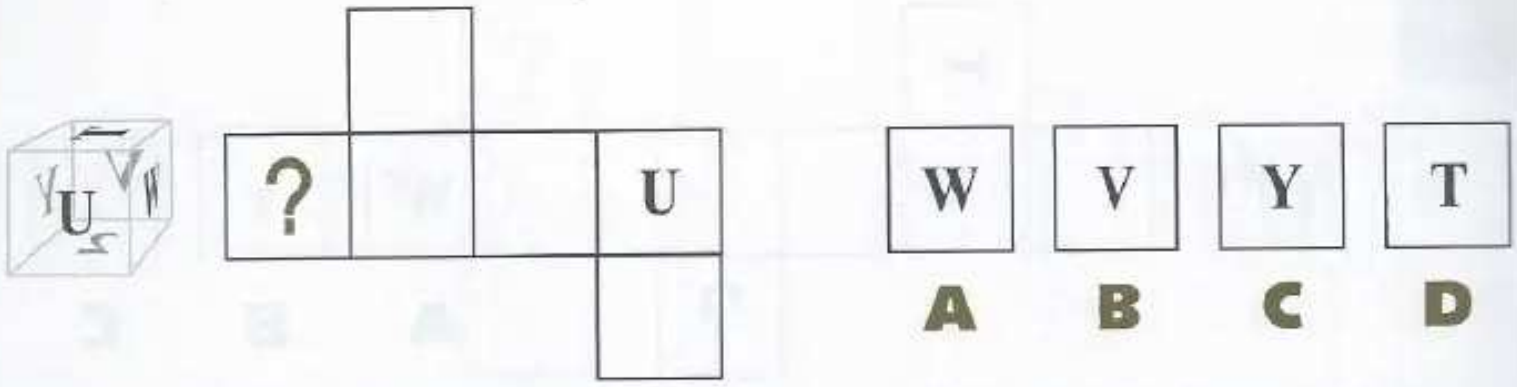


**12**

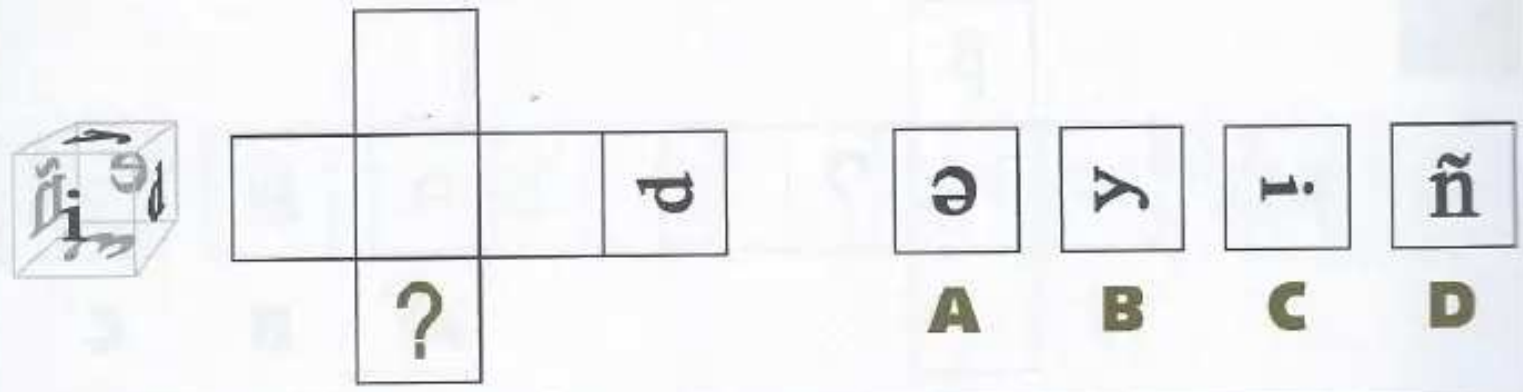


**13**

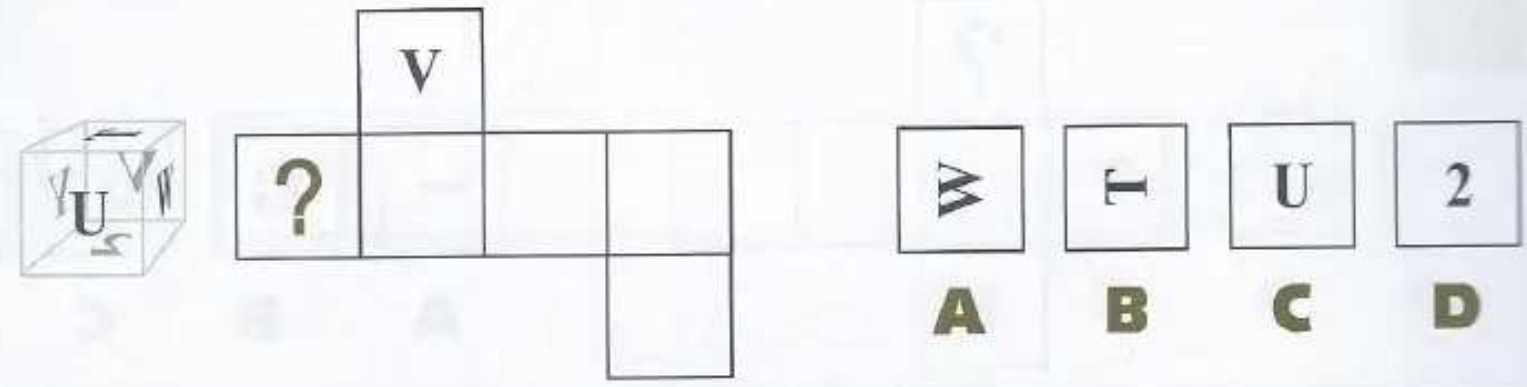


**14**

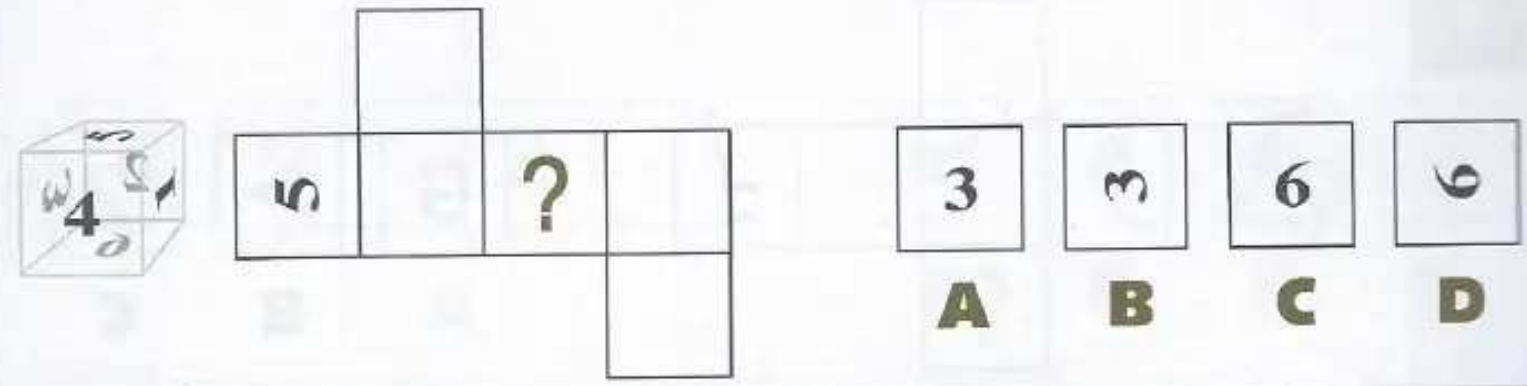


**15**

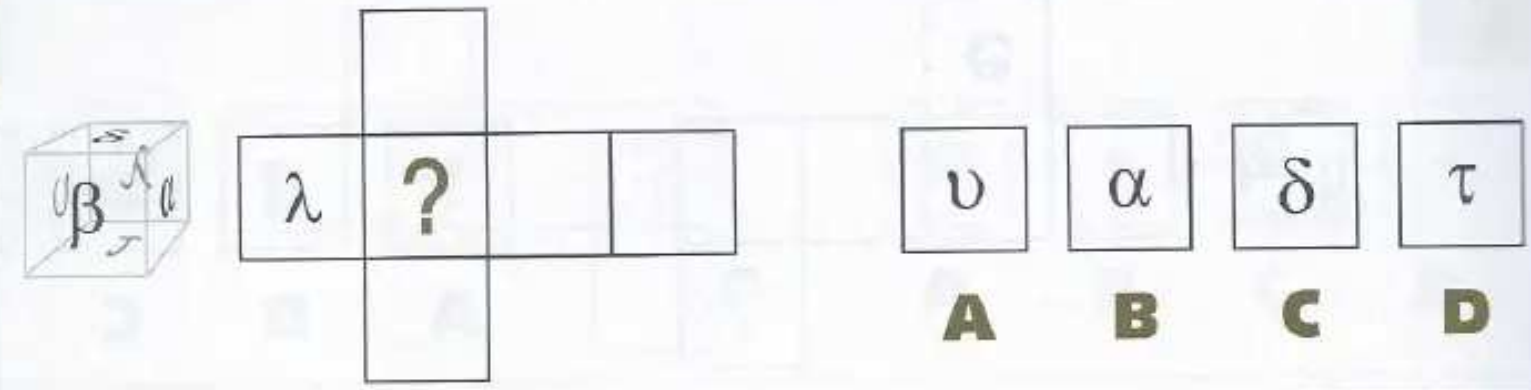

**¿Cuál de las opciones (A, B, C o D) debería aparecer en lugar del interrogante?**

**16**

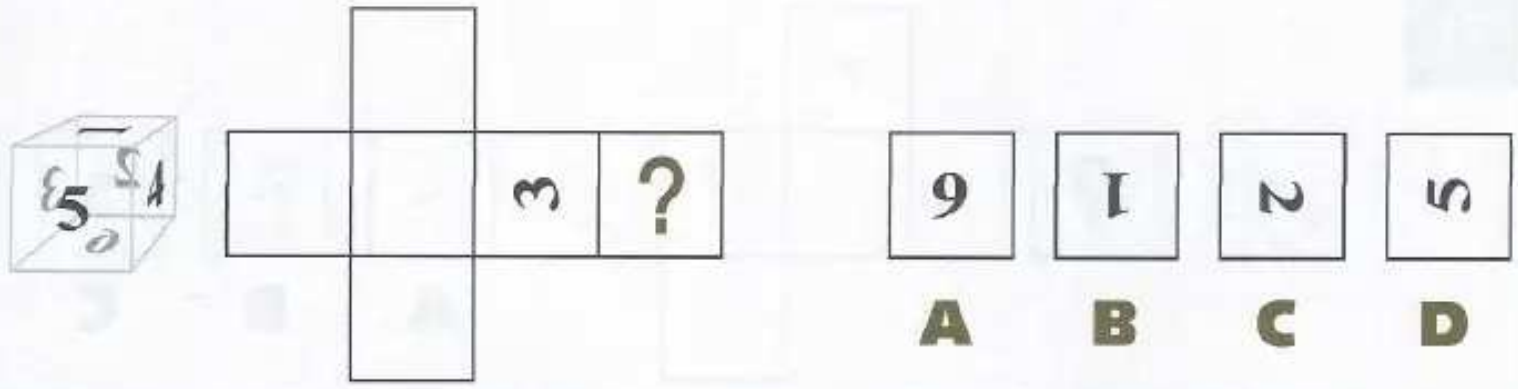


**17**

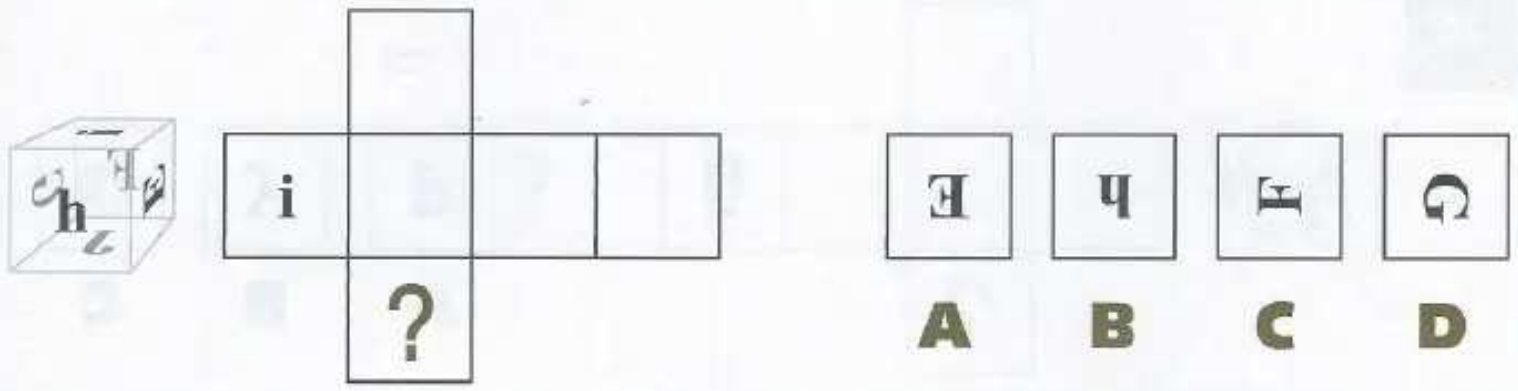


**18**

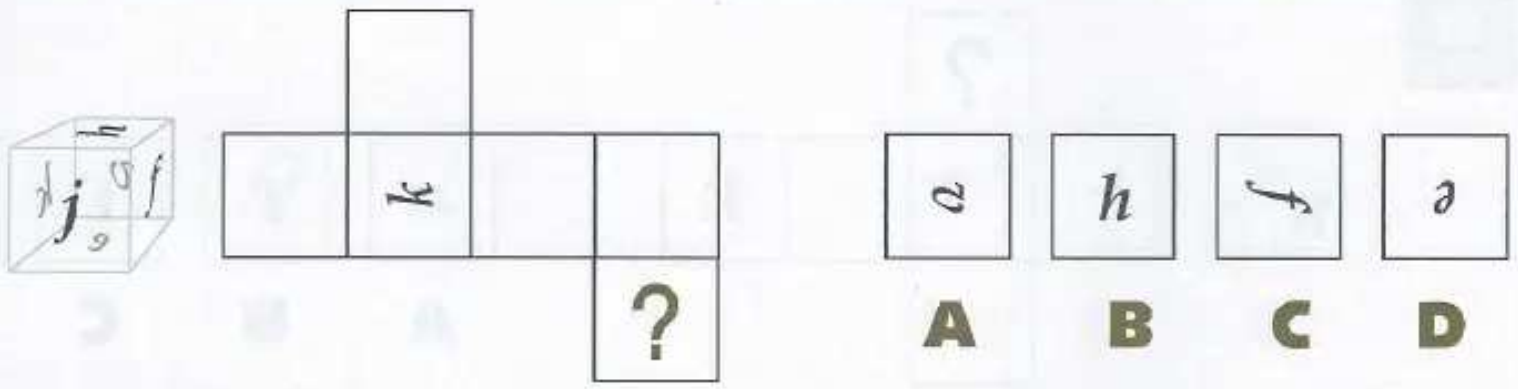


**19**

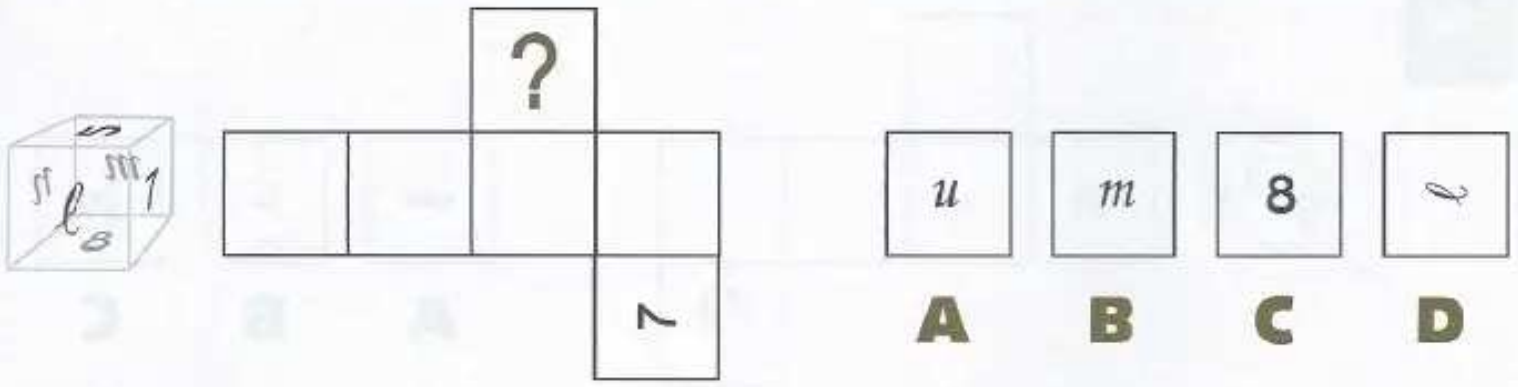


**20**

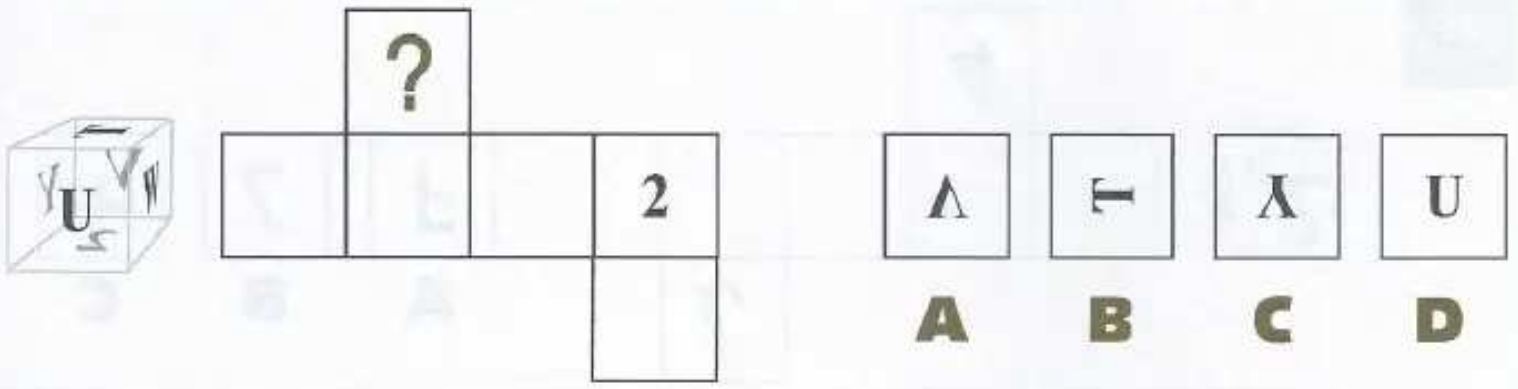




**No te detengas. Pasa la página y continúa respondiendo.** ➔➔➔

**¿Cuál de las opciones (A, B, C o D) debería aparecer en lugar del interrogante?**

**21**

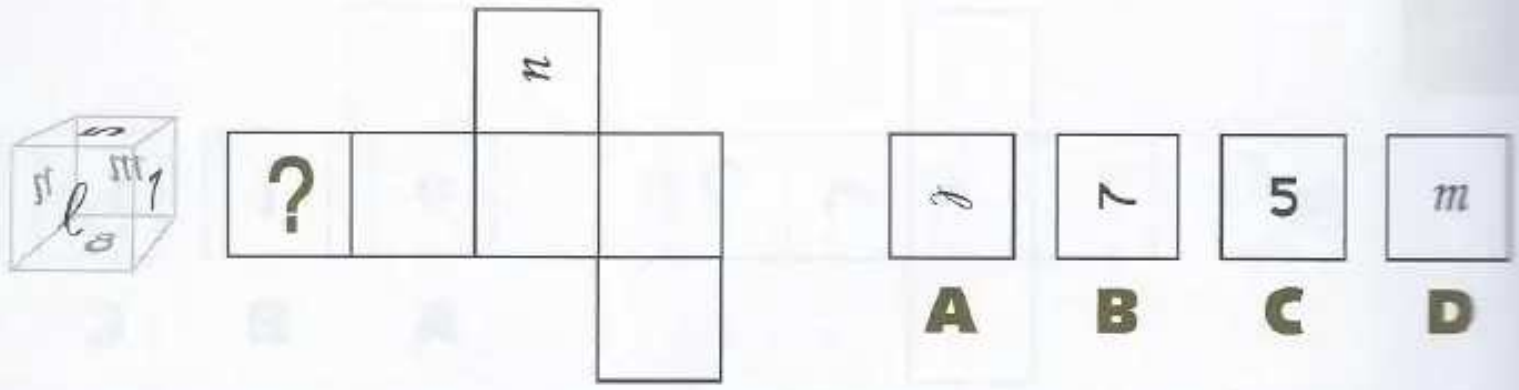


**22**

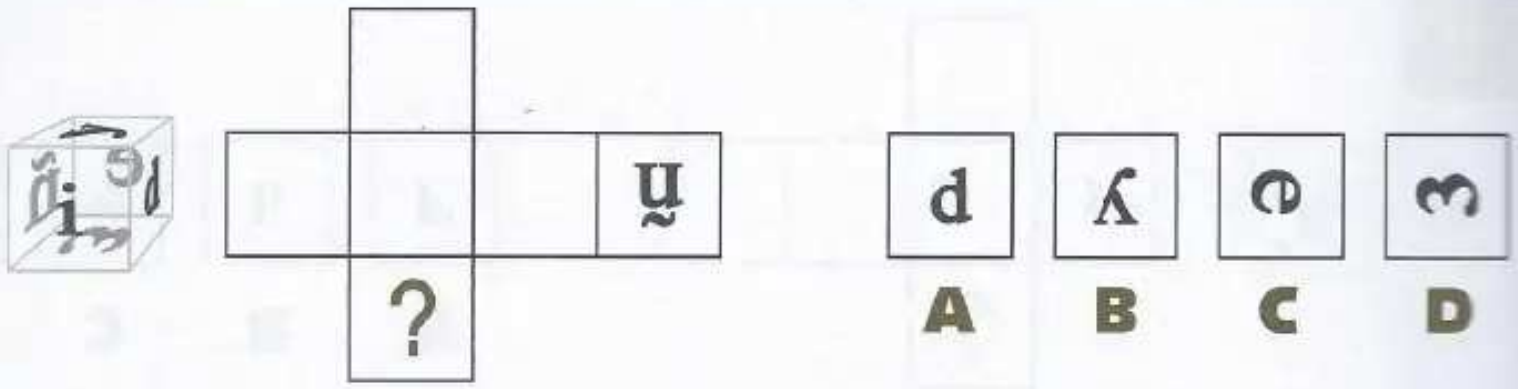


**23**

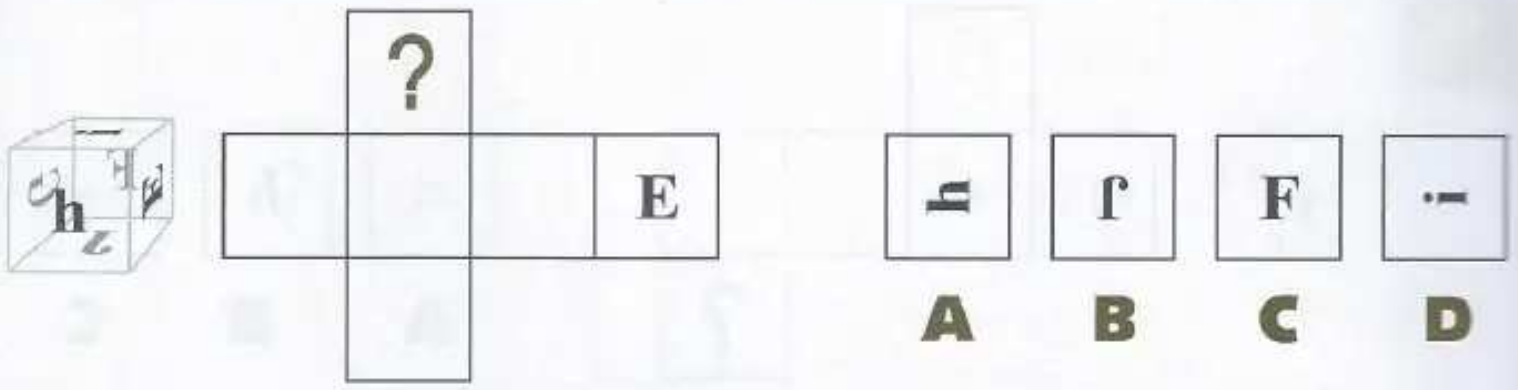


**24**

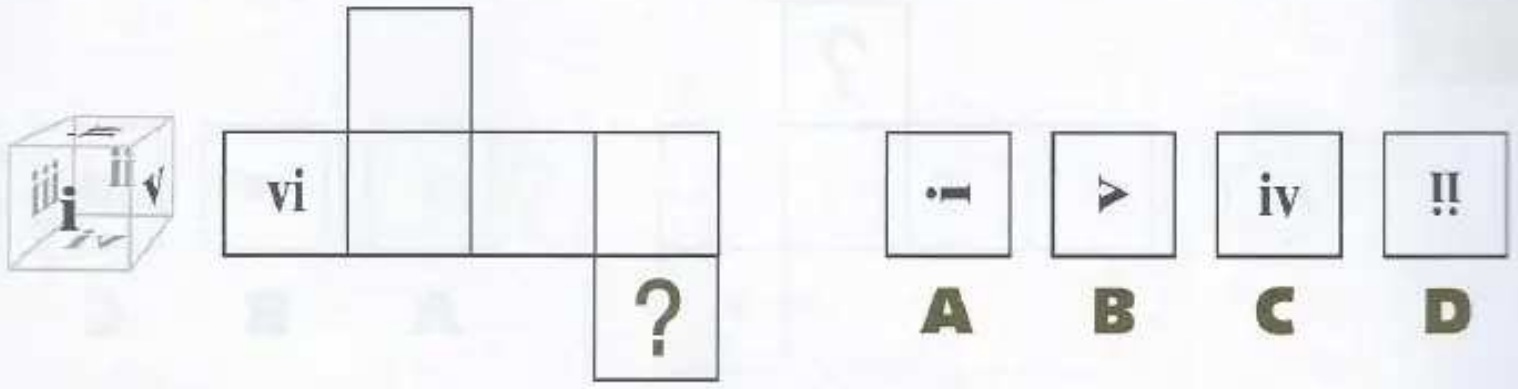


**25**

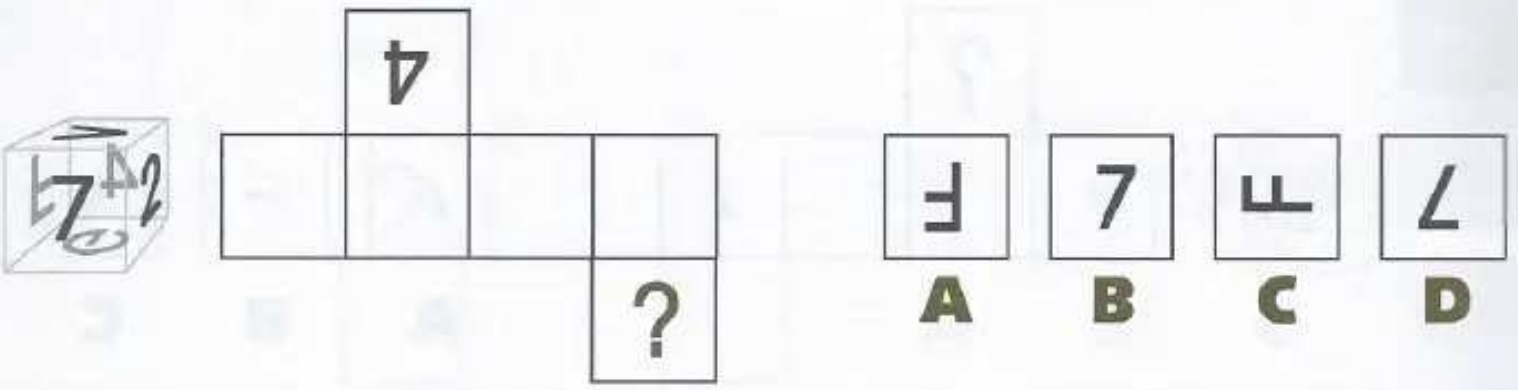

**¿Cuál de las opciones (A, B, C o D) debería aparecer en lugar del interrogante?**

**26**

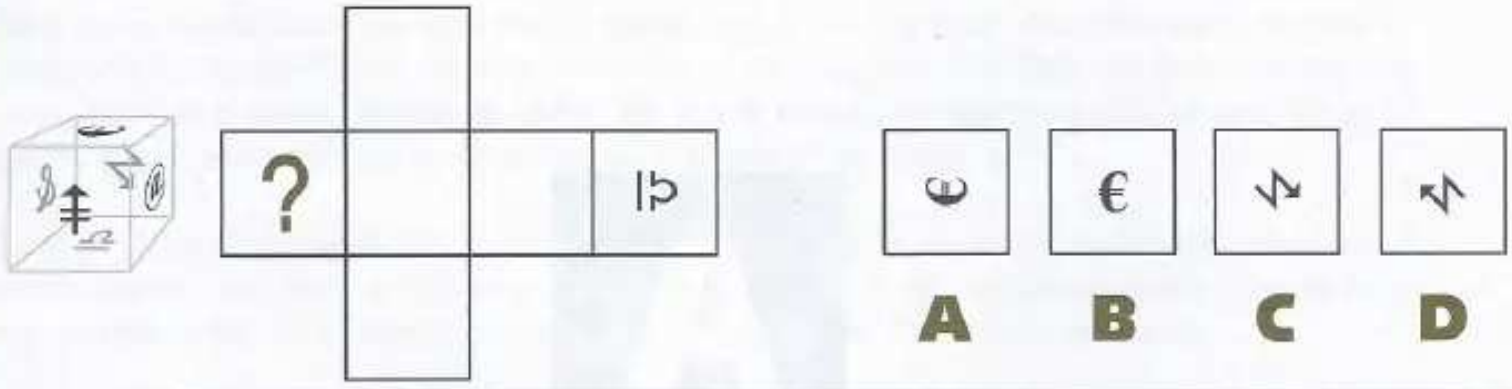


**27**

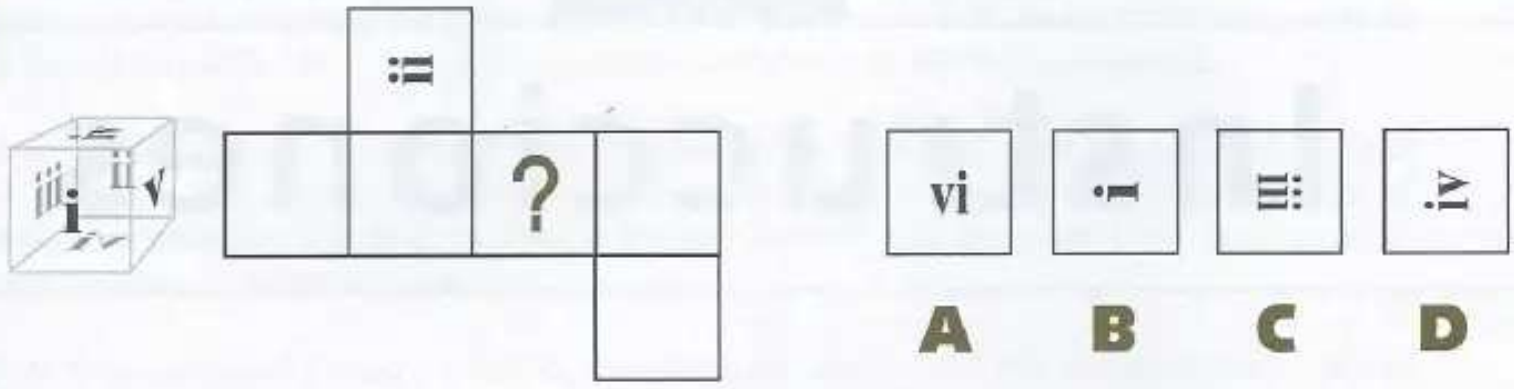


**28**

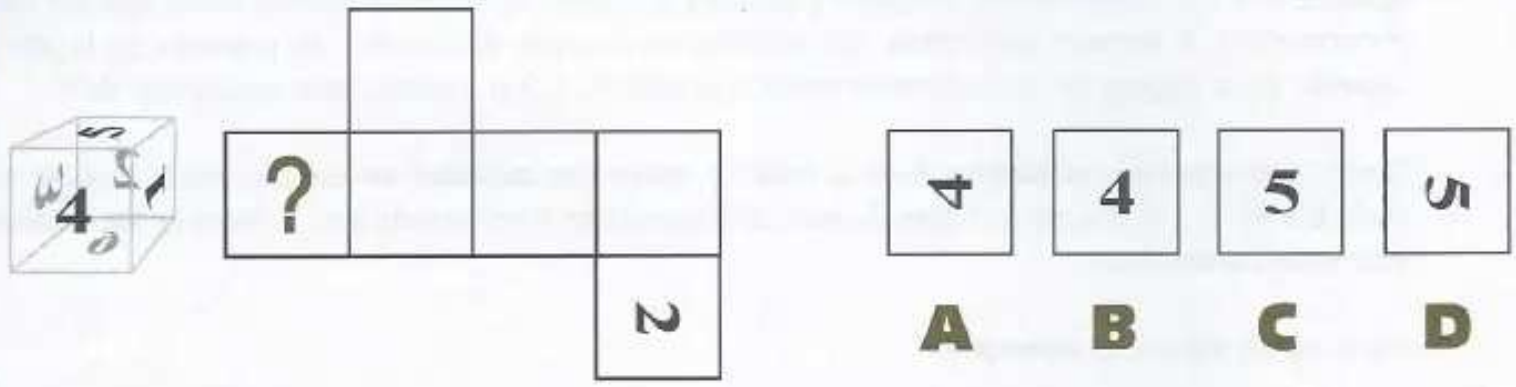


**FIN DE LA PRUEBA. SI HAS TERMINADO ANTES DEL TIEMPO CONCEDIDO, REPASA TUS CONTESTACIONES.**

**¿Cuántas veces aparece el símbolo de la parte superior en cada fila?**

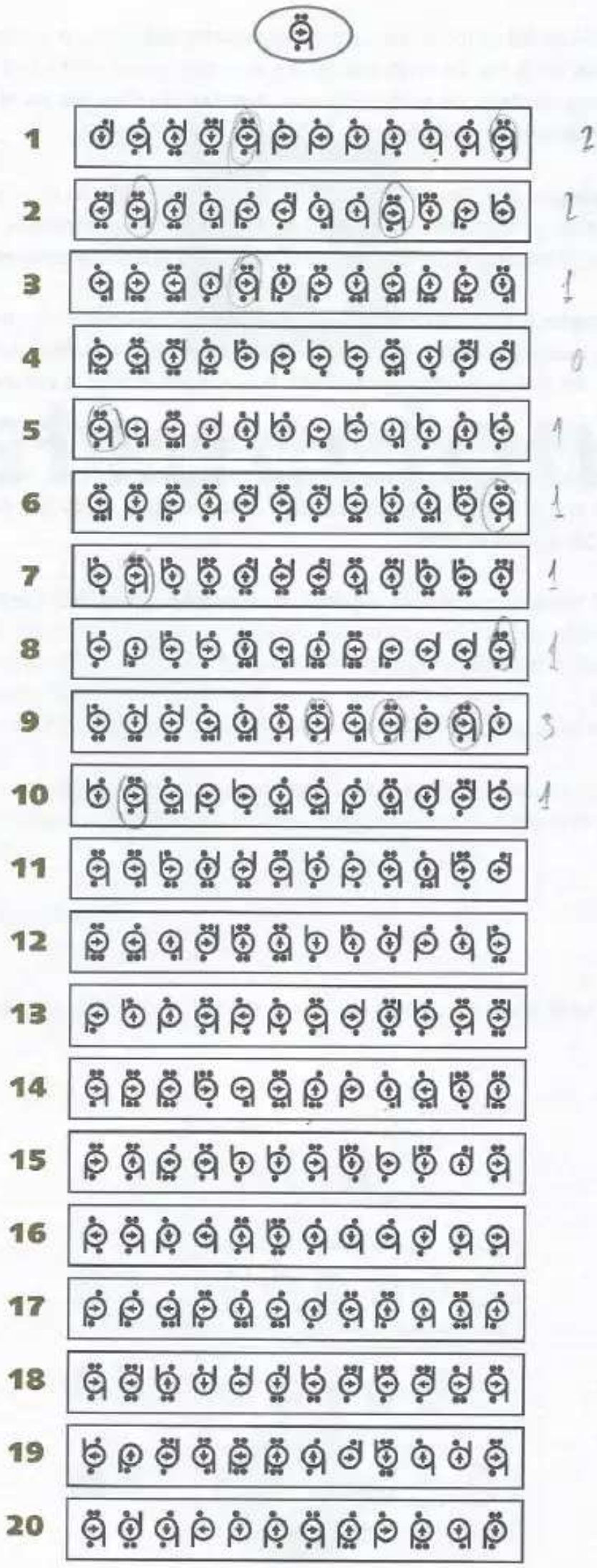

**¿Cuántas veces aparece el símbolo de la parte superior en cada fila?**

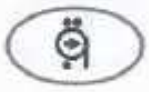

**21** 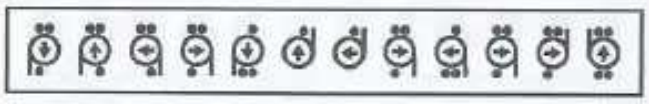

**22** 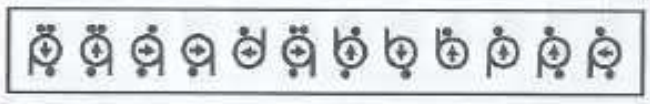

**23** 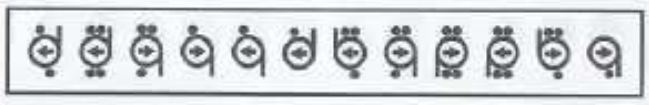

**24** 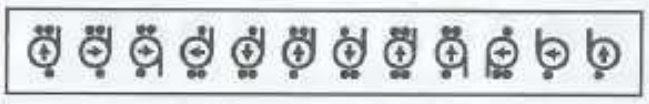

**25** 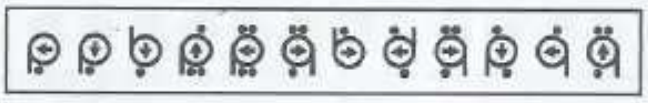

**26** 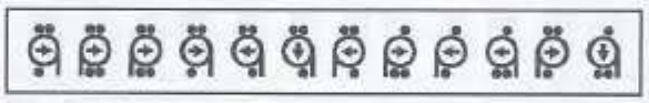

**27** 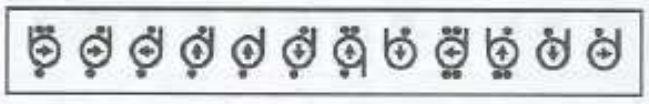

**28** 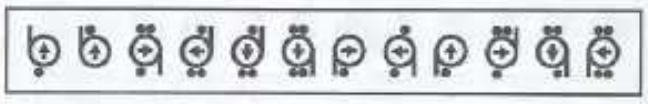

**29** 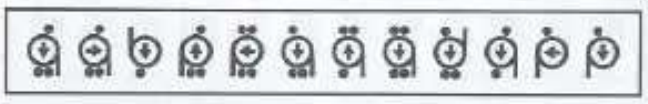

**30** 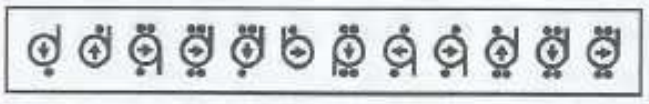

**31** 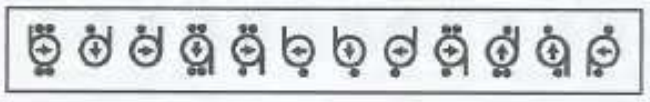

**32** 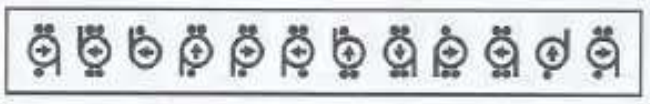

**33** 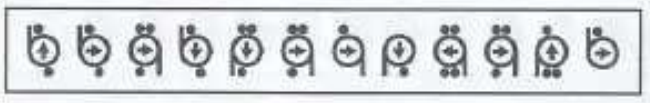

**34** 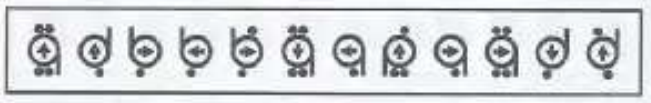

**35** 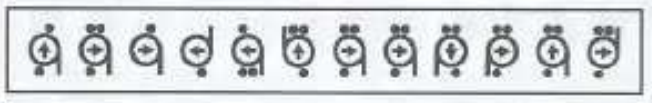

**36** 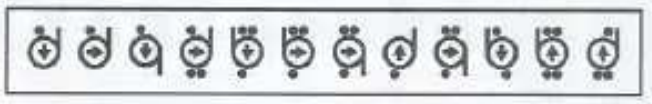

**37** 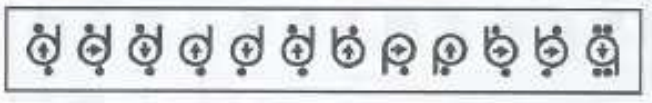

**38** 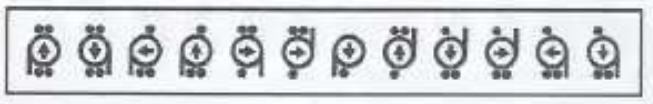

**39** 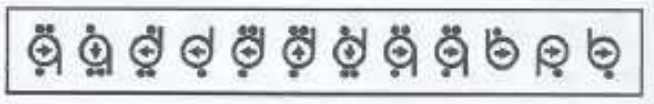

**40** 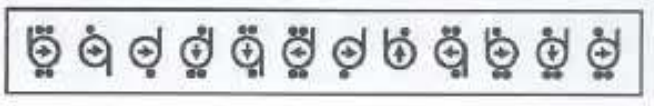



**No te detengas. Pasa la página y continúa respondiendo.** ➔ ➔ ➔

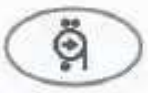

**¿Cuántas veces aparece el símbolo de la parte superior en cada fila?**

41 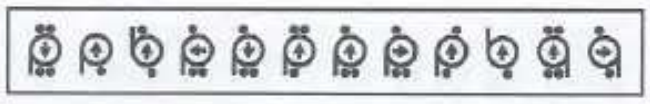

42 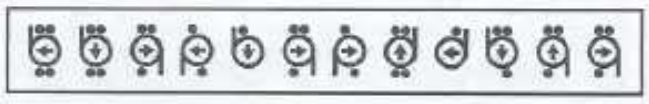

43 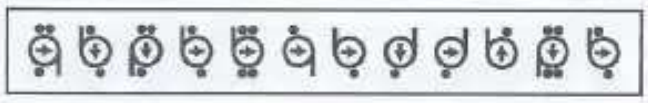

44 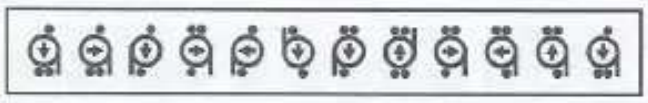

45 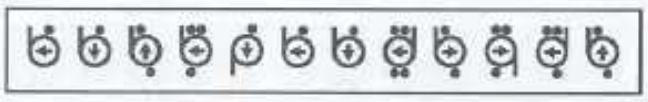

46 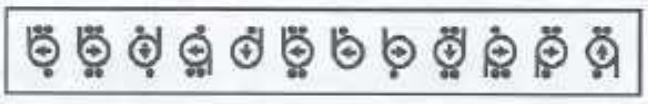

47 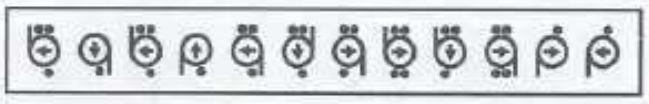

48 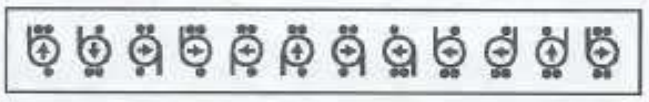

49 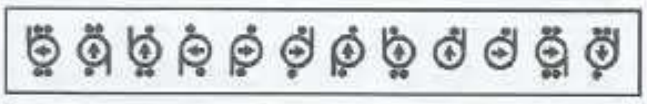

50 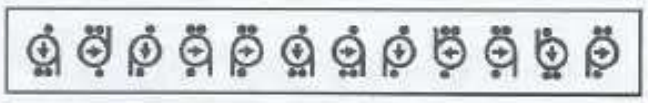

51 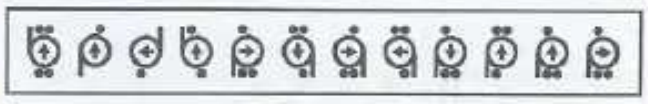

52 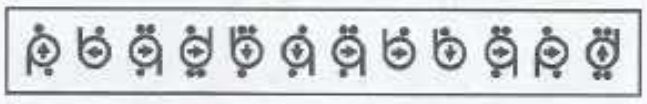

53 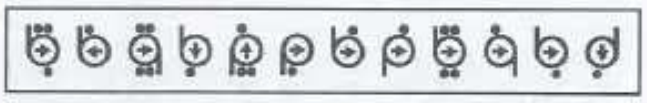

54 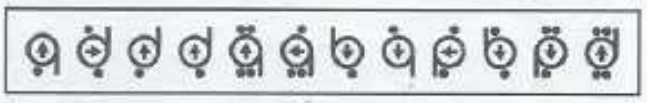

55 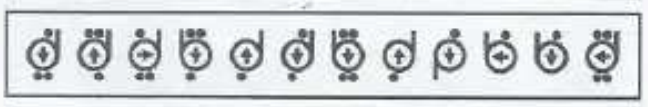

56 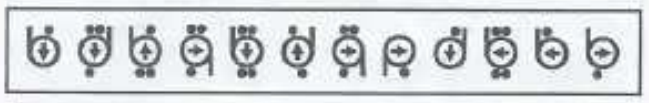

57 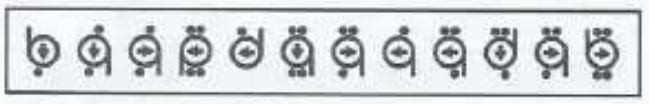

58 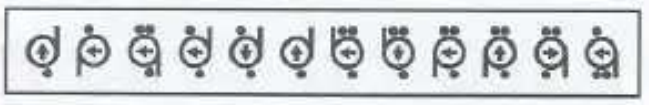

59 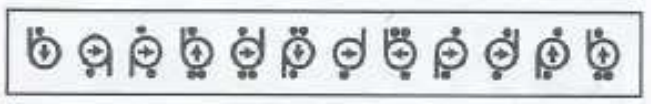

60 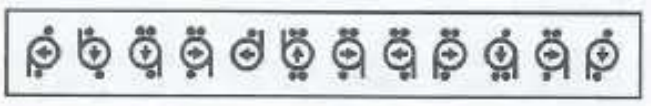

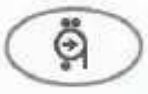

**¿Cuántas veces aparece el símbolo de la parte superior en cada fila?**

61 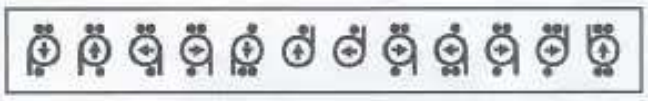

62 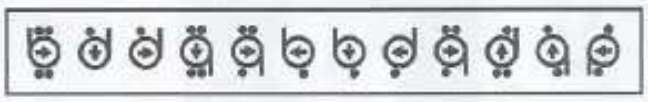

63 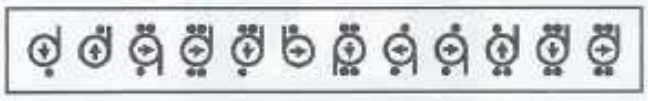

64 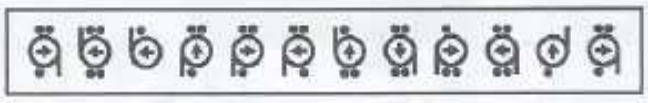

65 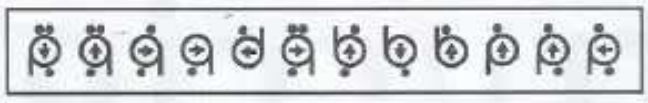

66 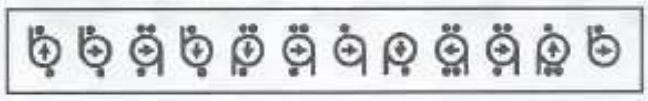

67 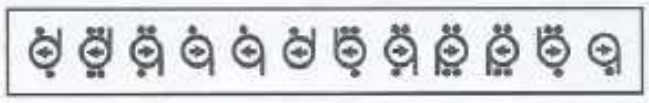

68 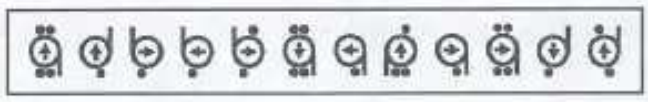

69 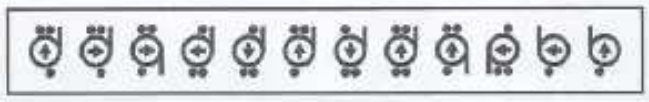

70 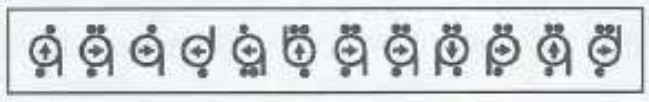

71 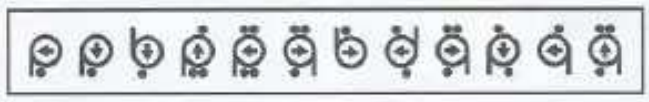

72 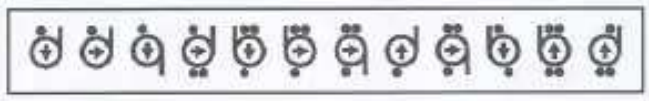

73 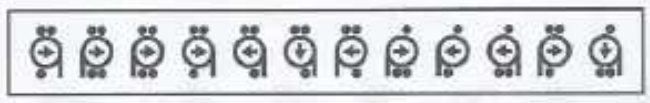

74 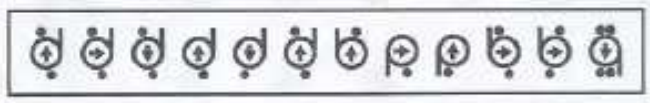

75 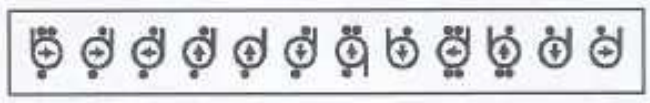

76 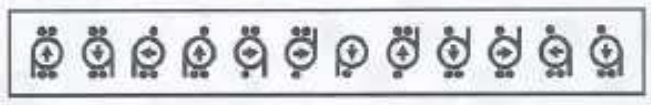

77 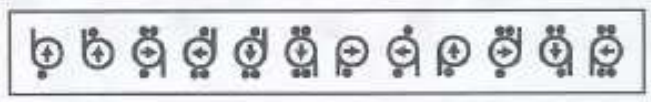

78 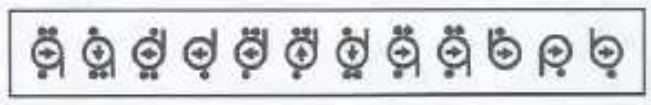

79 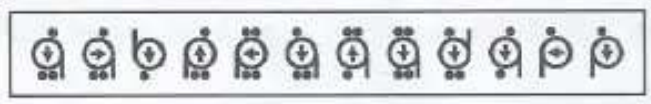

80 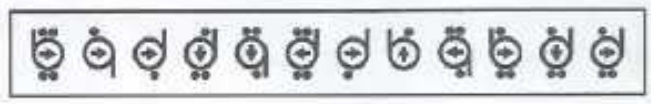

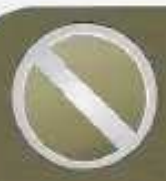

**FIN DE LA PRUEBA. SI HAS TERMINADO ANTES DEL TIEMPO CONCEDIDO, REPASA TUS CONTESTACIONES.**

**En cada ejercicio, ¿qué figura (A, B, C o D) debería ir a continuación de cada serie sustituyendo al interrogante?**

**1**

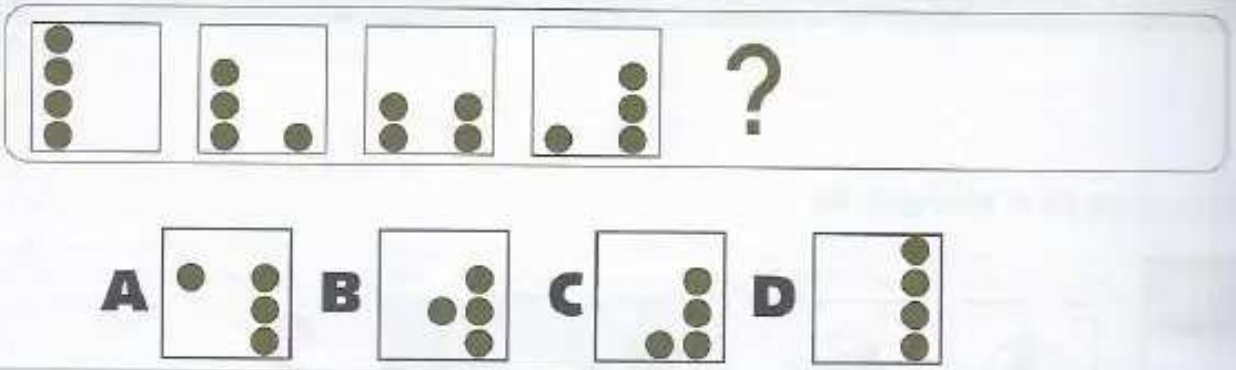


**2**

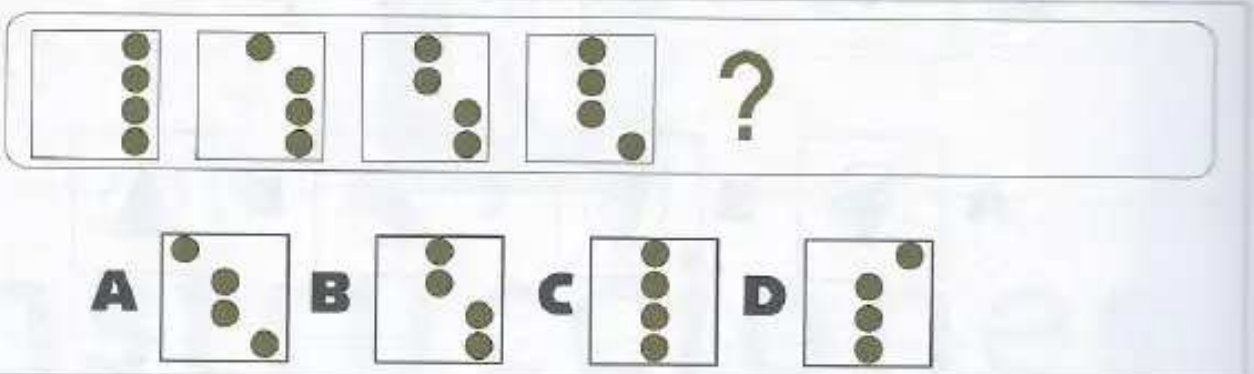


**3**

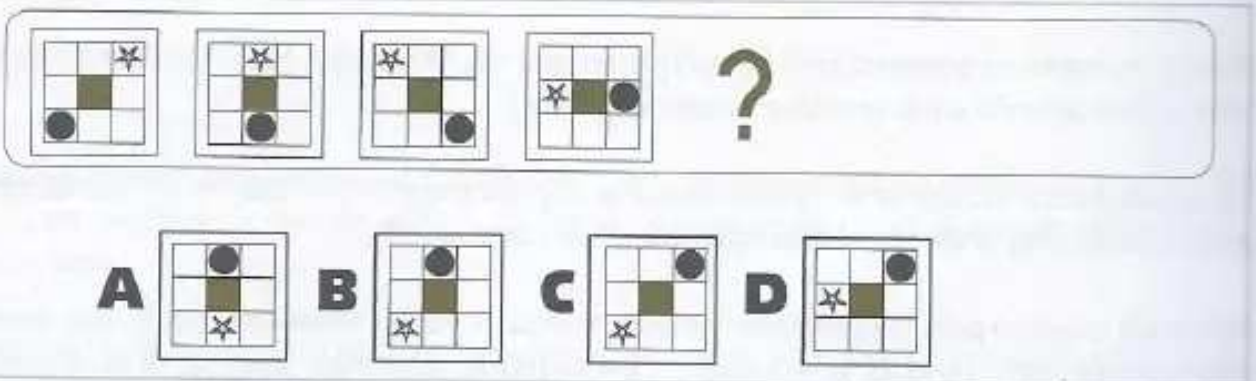


**4**

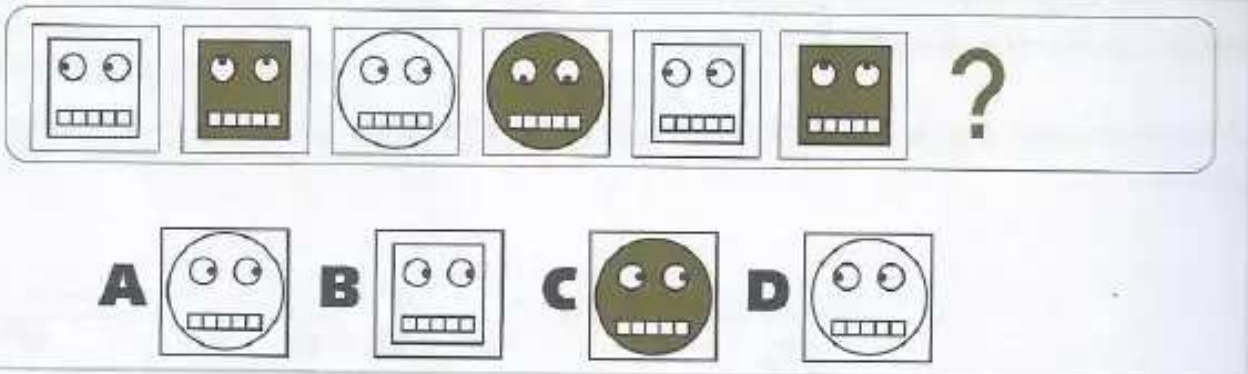


**5**

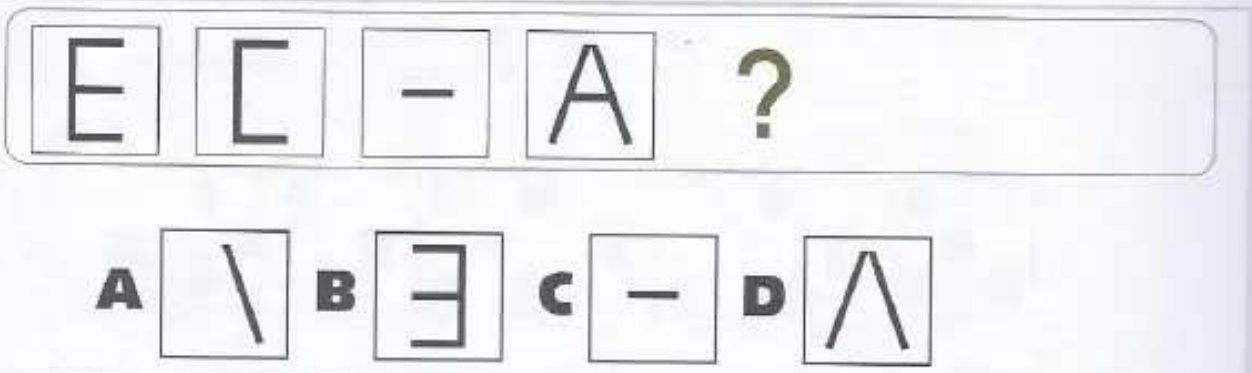


**6**

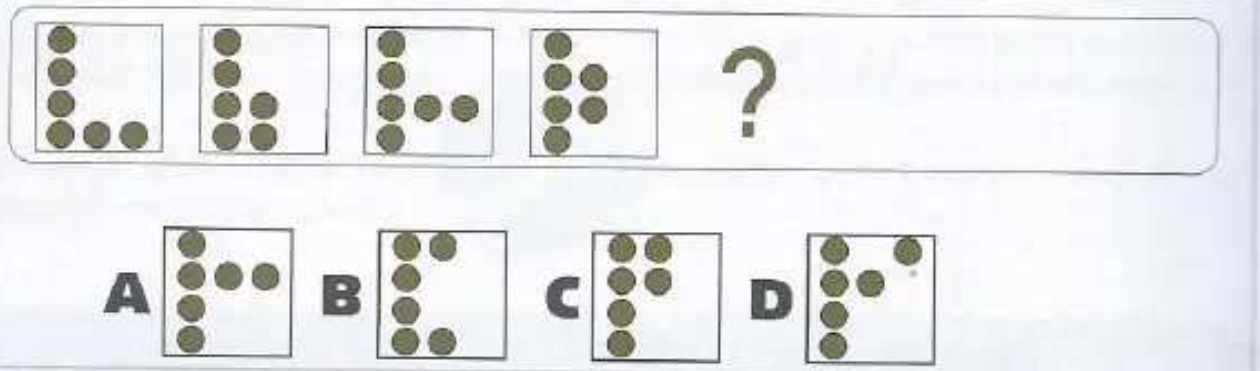

**En cada ejercicio, ¿qué figura (A, B, C o D) debería ir a continuación de cada serie sustituyendo al interrogante?**

**7**

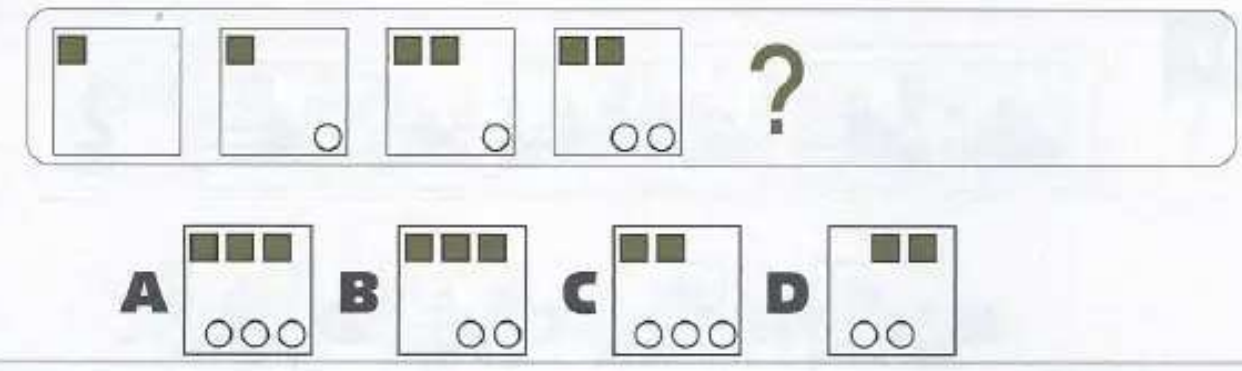


**8**

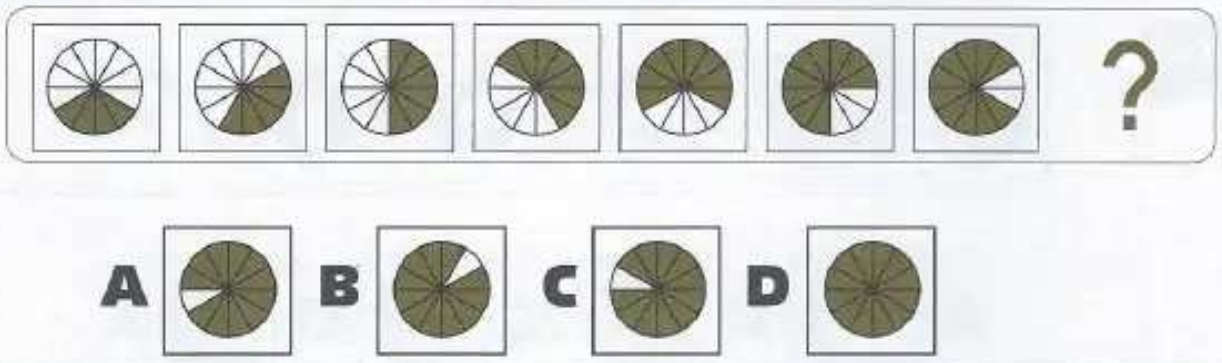


**9**

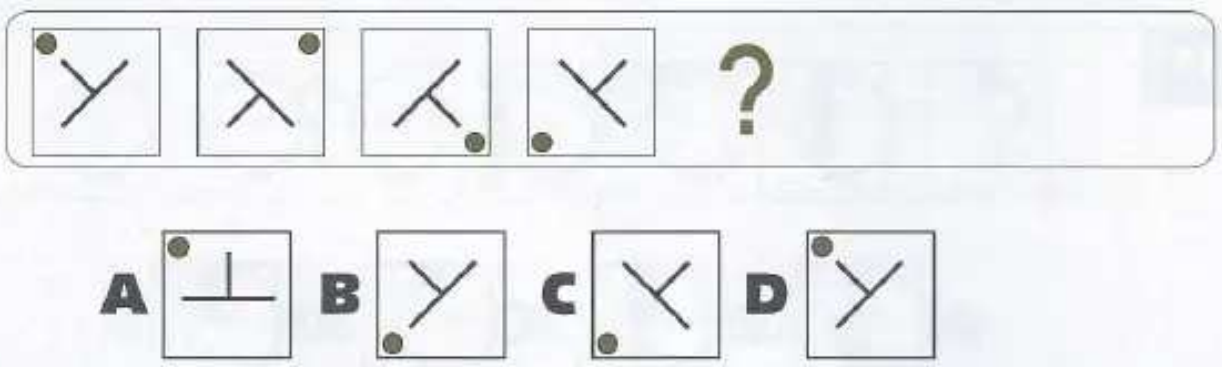


**10**

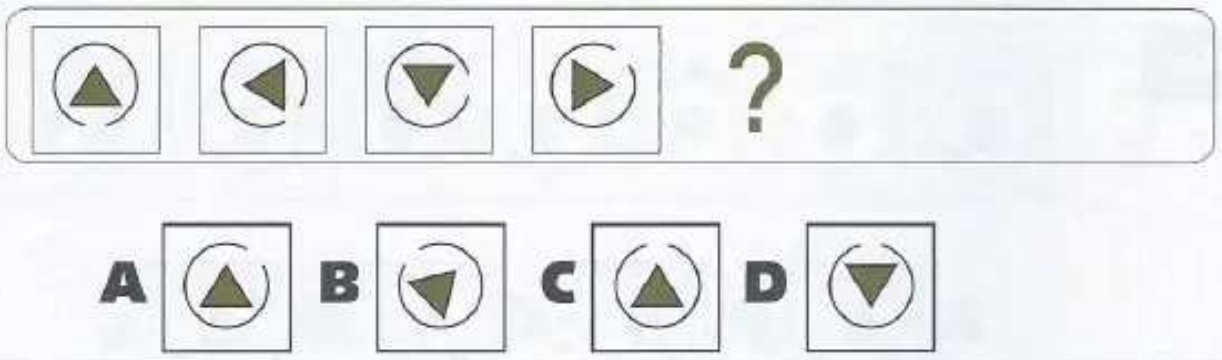


**11**

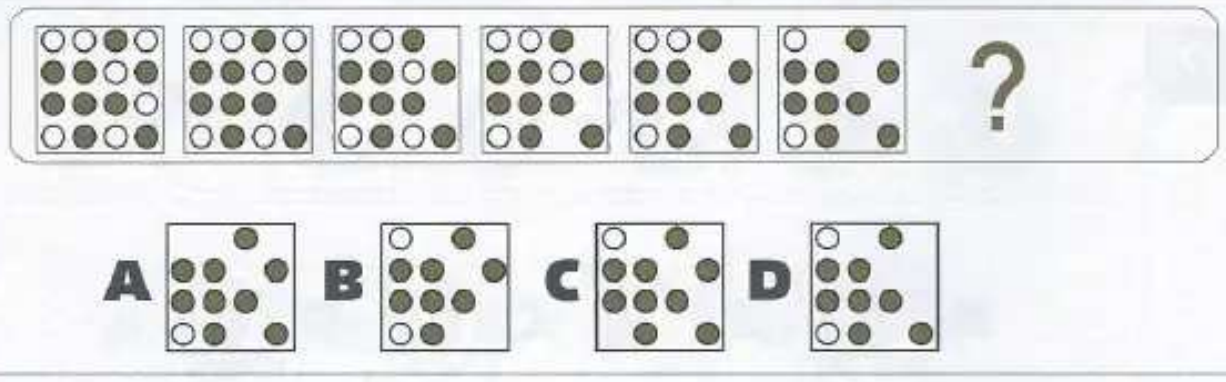


**12**

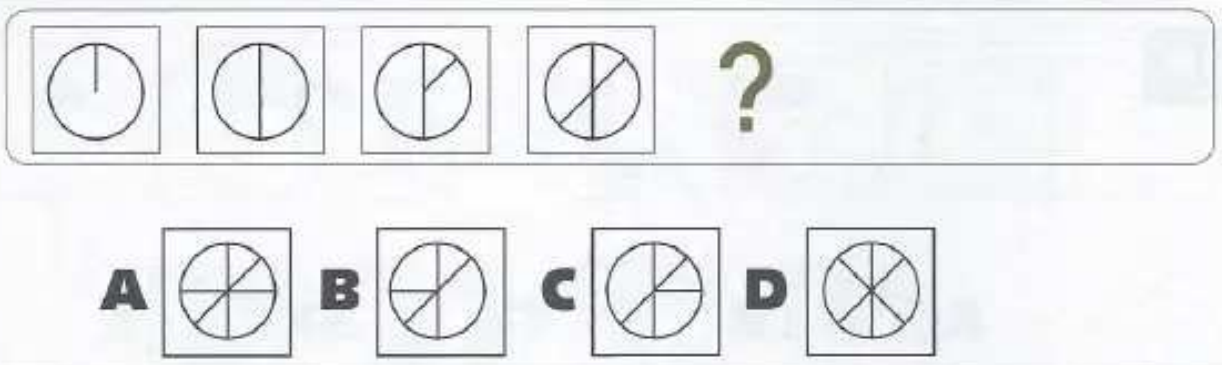




No te detengas. Pasa la página y continúa respondiendo

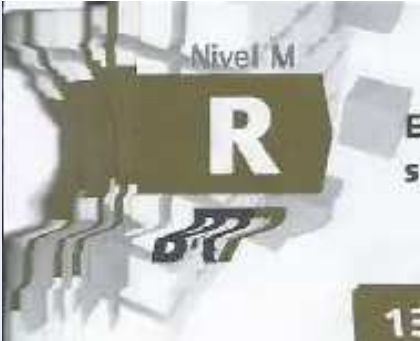


**En cada ejercicio, ¿qué figura (A, B, C o D) debería ir a continuación de cada serie sustituyendo al interrogante?**

**13**

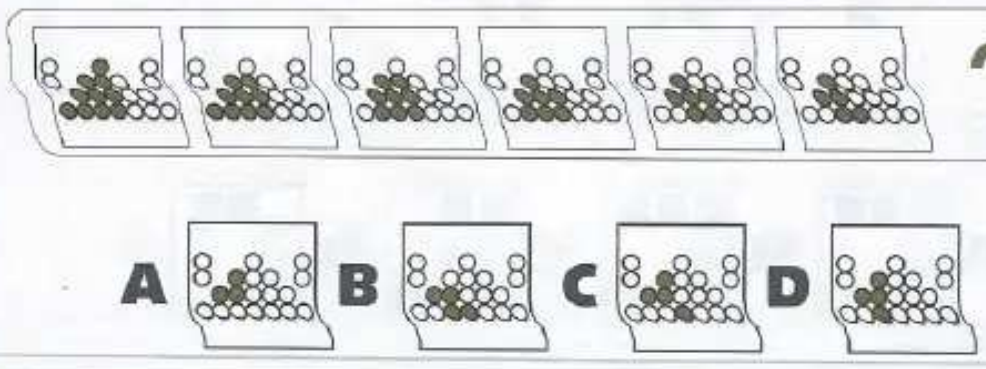


**14**

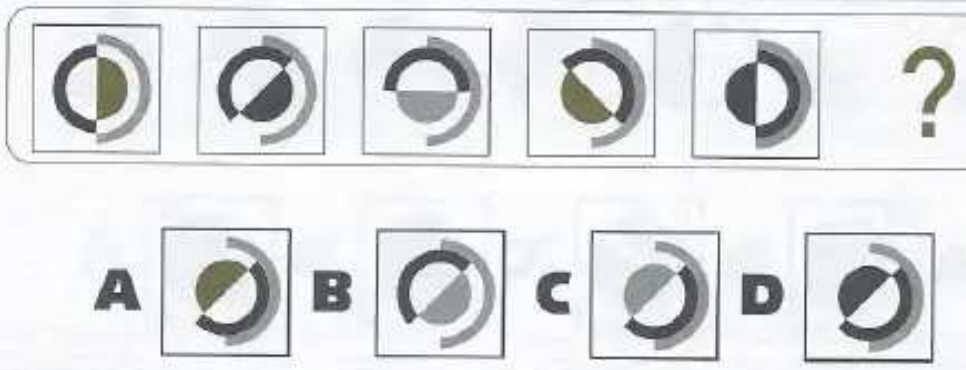


**15**

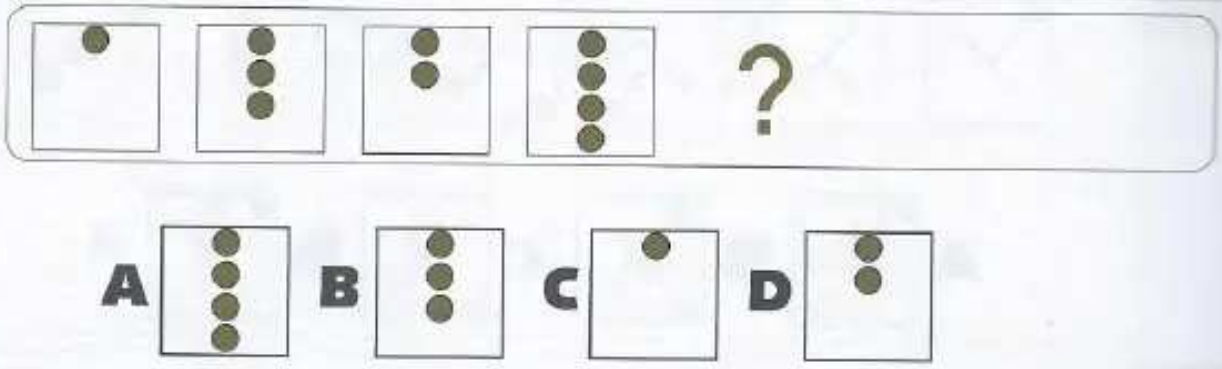


**16**

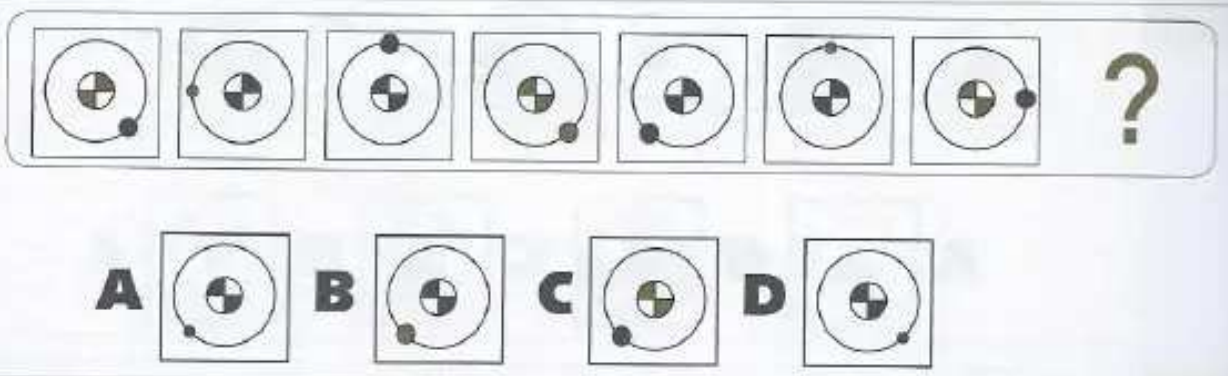


**17**

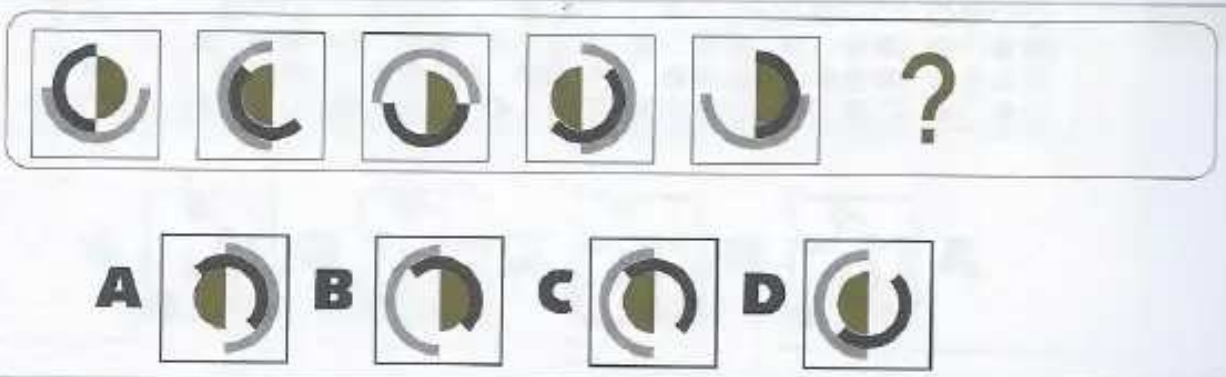


**18**

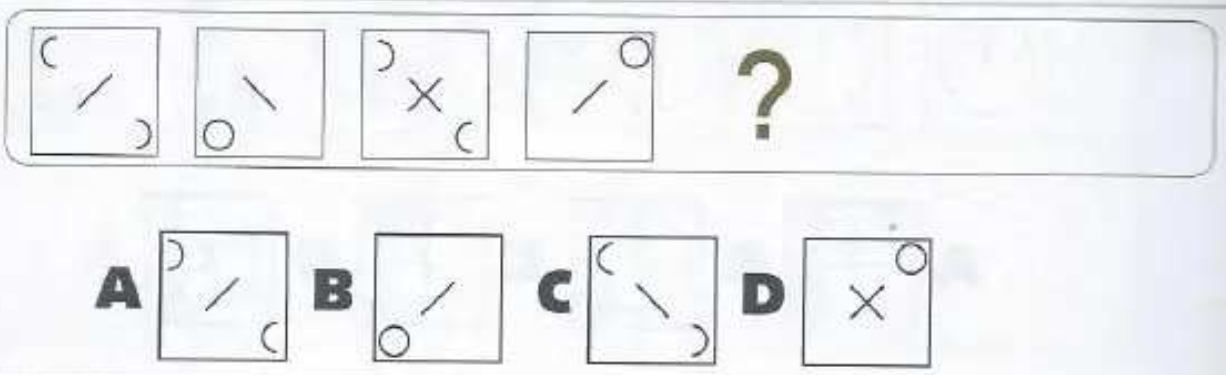

**En cada ejercicio, ¿qué figura (A, B, C o D) debería ir a continuación de cada serie sustituyendo al interrogante?**

**19**

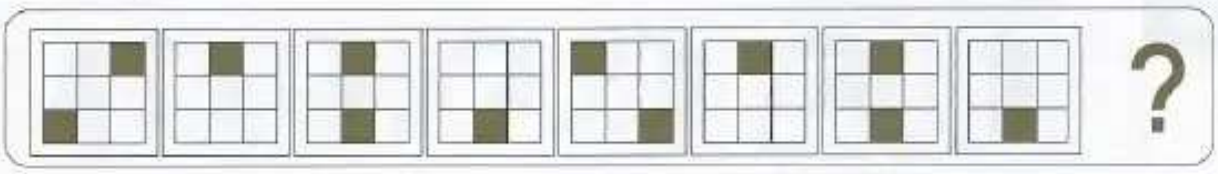

A 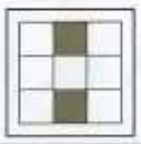 B 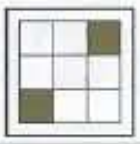 C 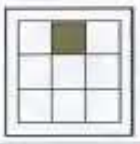 D 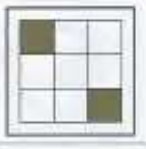

**20**

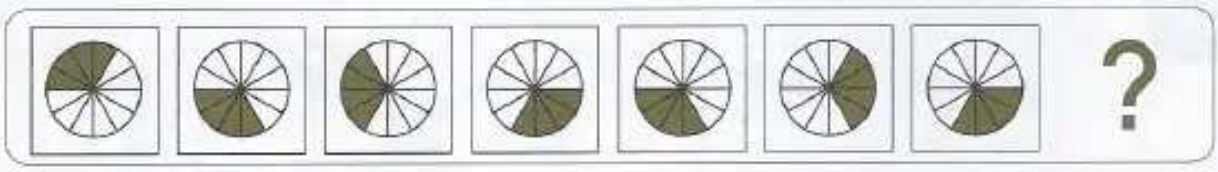

A 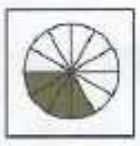 B 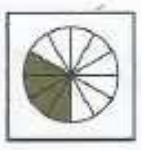 C 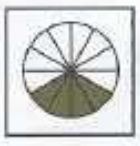 D 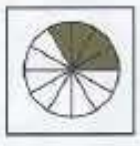

**21**

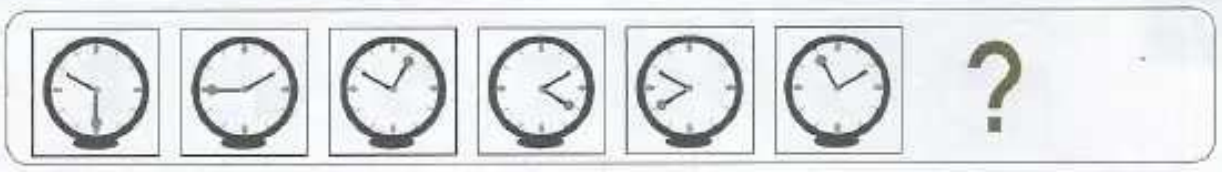

A 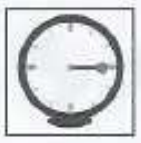 B 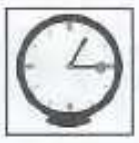 C 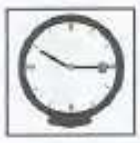 D 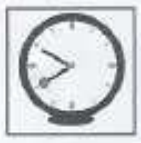

**22**

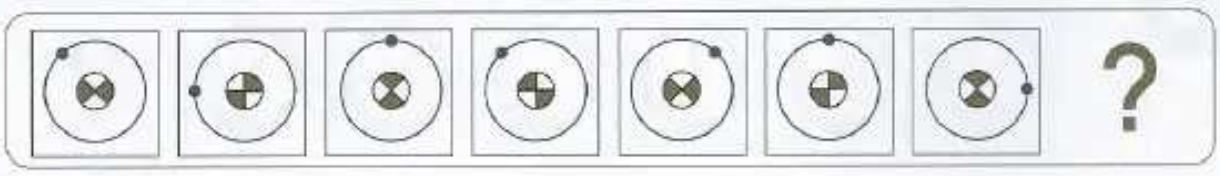

A 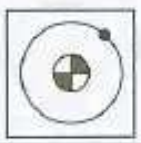 B 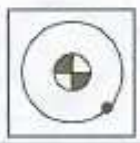 C 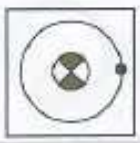 D 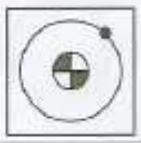

**23**

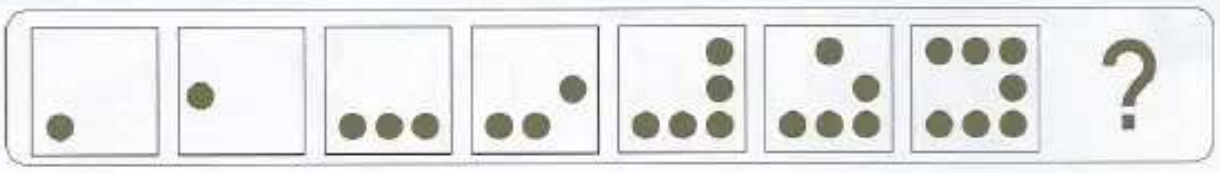

A 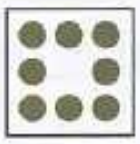 B 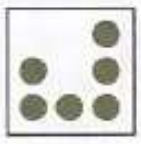 C 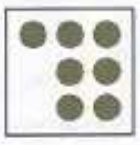 D 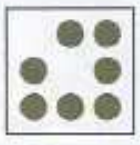

**24**

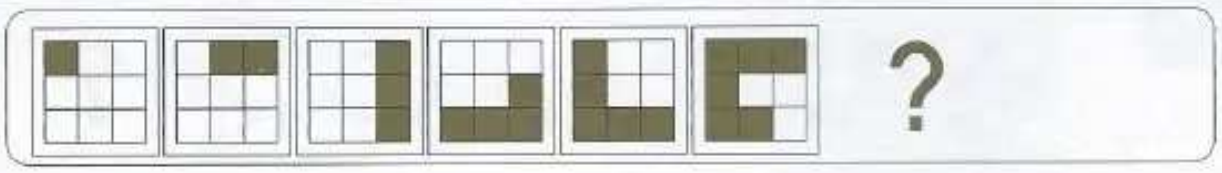

A 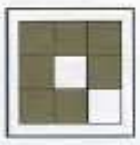 B 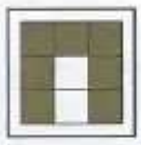 C 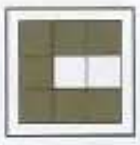 D 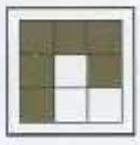



No te detengas. Pasa la página y continúa respondiendo

Nivel M

R

BAT

**En cada ejercicio, ¿qué figura (A, B, C o D) debería ir a continuación de cada serie sustituyendo al interrogante?**

**25**

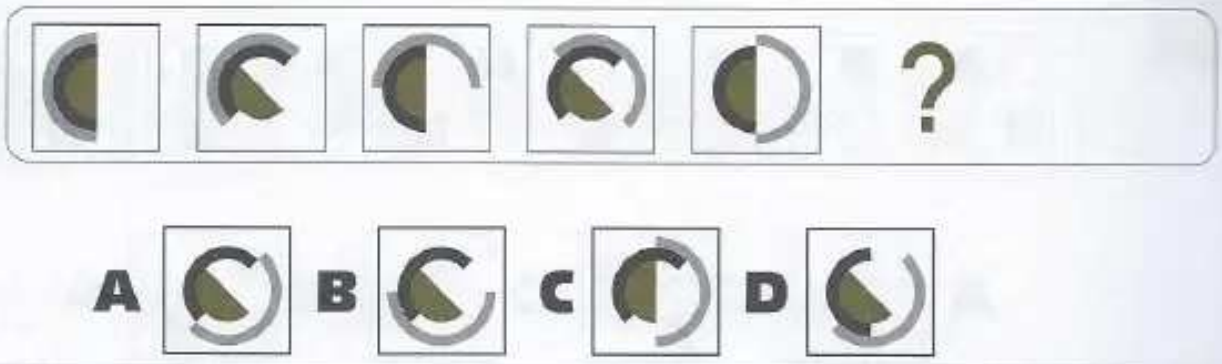


**26**

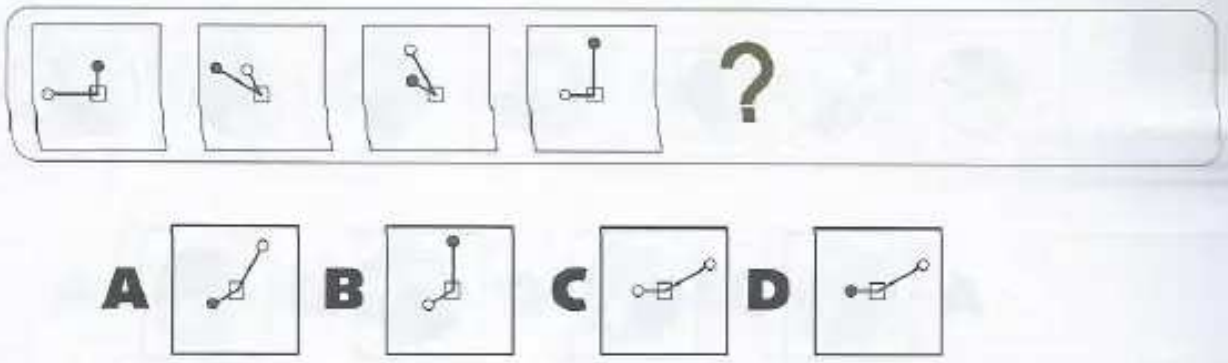


**27**

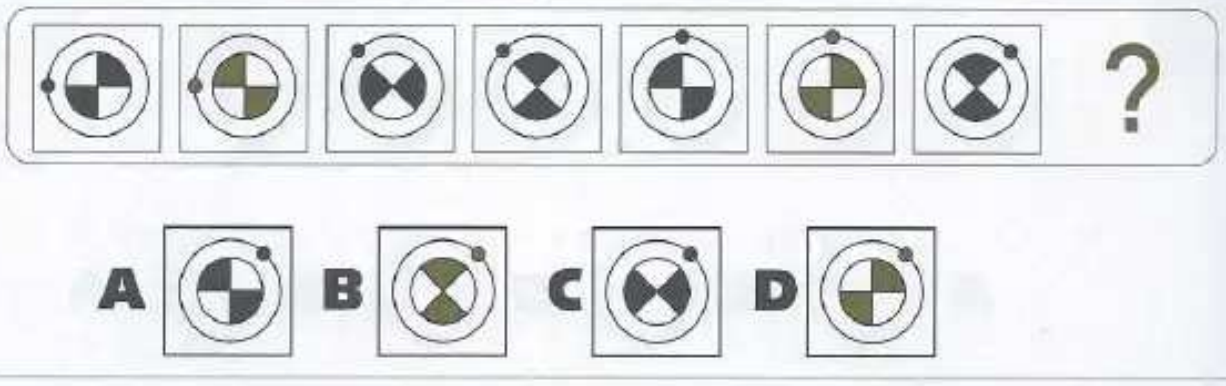


**28**

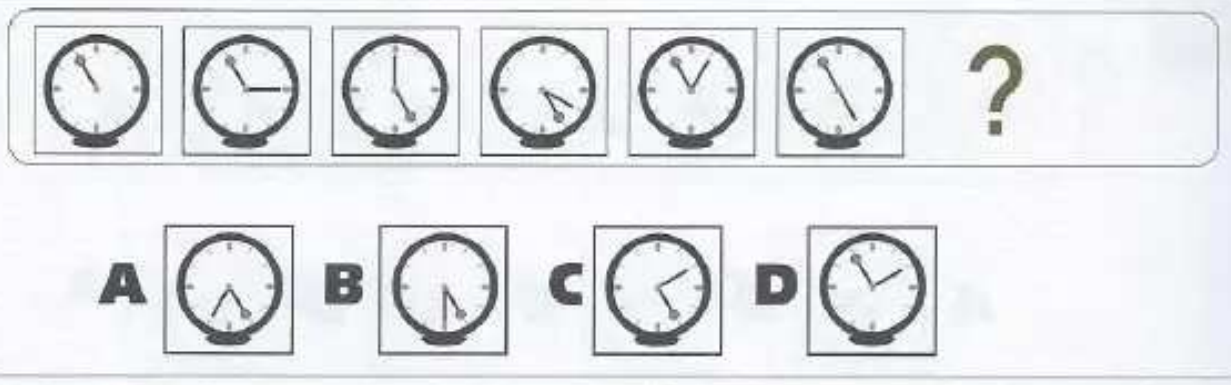


**29**

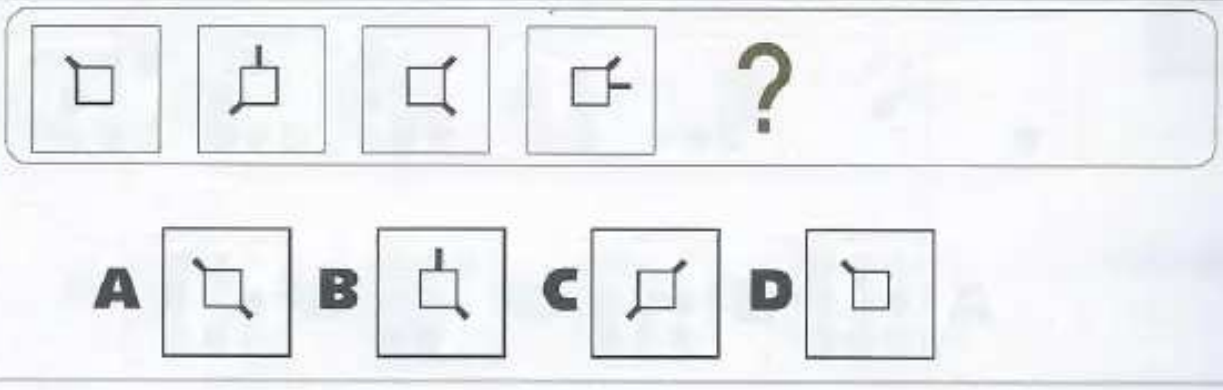


**30**

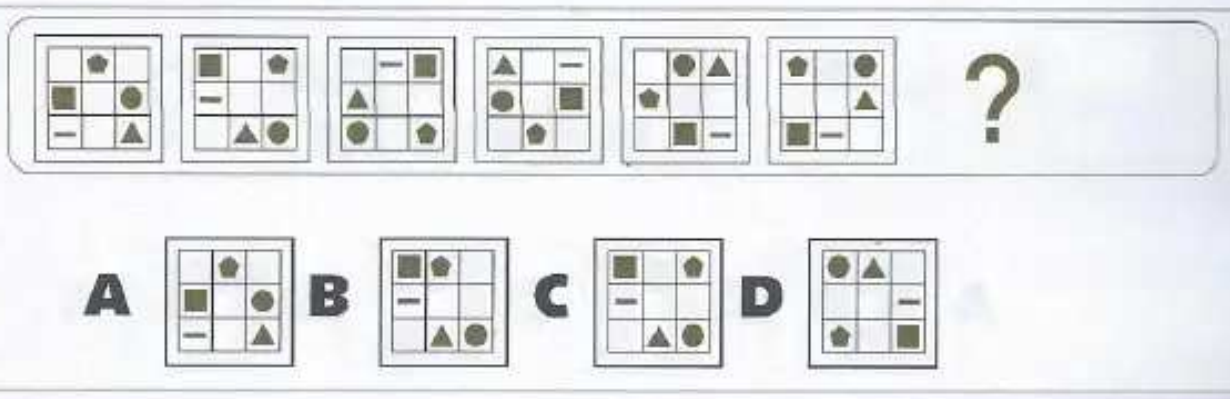

**En cada ejercicio, ¿qué figura (A, B, C o D) debería ir a continuación de cada serie sustituyendo al interrogante?**

**31**

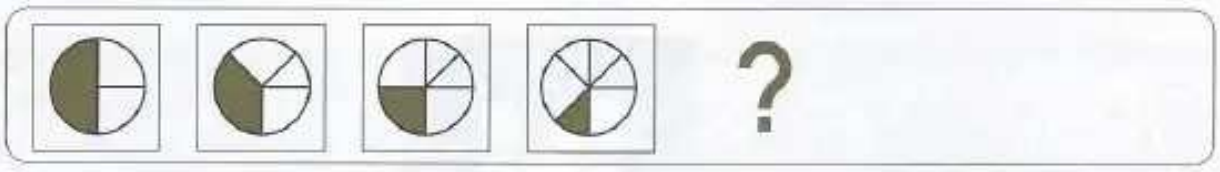


**A** 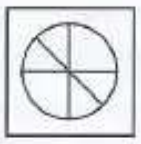 **B** 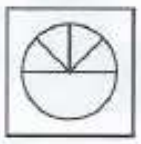 **C** 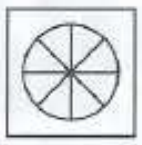 **D** 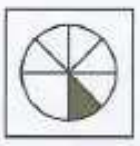

**32**

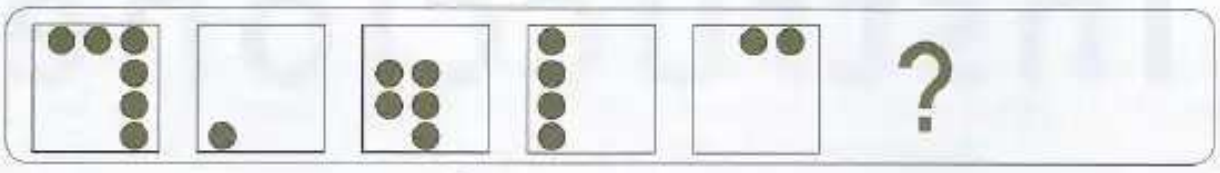


**A** 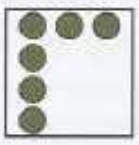 **B** 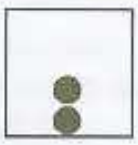 **C** 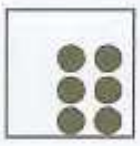 **D** 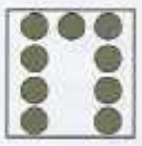

**FIN DE LA PRUEBA. SI HAS TERMINADO ANTES DEL TIEMPO CONCEDIDO, REPASA TUS CONTESTACIONES.**

**En los ejercicios 1 a 5, ¿qué número debe aparecer en lugar del interrogante (?) para que se cumpla la igualdad?**

**1** 14 x 3 = 6 x **?**

**A.** 6 **B.** 7 **C.** 8 **D.** 9 **E.** 42

**2** (4 + 8) x 3 = (3 x 3) x **?**

**A.** 2 **B.** 3 **C.** 4 **D.** 6 **E.** 9

**3** 100 : 4 = **?**$^2$

**A.** 4 **B.** 5 **C.** 10 **D.** 25 **E.** 50

**4** **?** – 12 = 16 + 7 – 13

**A.** 2 **B.** 12 **C.** 22 **D.** 25 **E.** 28

**5** 250 : 5 = 5 x **?**

**A.** 5 **B.** 10 **C.** 15 **D.** 25 **E.** 50

**En los ejercicios 6 a 10, ¿qué número debe aparecer en lugar del interrogante (?) de modo que continúe la serie?**

**6** 16 • 8 • 16 • 20 • 10 • 20 • 24 • 12 • **?**

**A.** 4 **B.** 6 **C.** 14 **D.** 24 **E.** 25

**7** 2 • 3 • 6 • 7 • 14 • 15 • 30 • 31 • **?**

**A.** 32 **B.** 34 **C.** 38 **D.** 61 **E.** 62

**8** 100 • 50 • 60 • 30 • 40 • 20 • **?**

**A.** 5 **B.** 7 **C.** 10 **D.** 15 **E.** 30

**9** 2 • 3 • 2 • 4 • 3 • 6 • **?**

**A.** 3 **B.** 4 **C.** 5 **D.** 7 **E.** 8

**10** 62 • 68 • 64 • 32 • 38 • 34 • 17 • 23 • **?**

**A.** 11 **B.** 17 **C.** 19 **D.** 21 **E.** 29

**En los ejercicios 11 a 15, ¿qué número debe aparecer en lugar del interrogante (?) a partir de los datos de la tabla?**

**11**

Venta de productos por meses

| Meses | Secadoras | Lavadoras | Frigoríficos | Total |
|---|---|---|---|---|
| Enero | | | 30 | **90** |
| Febrero | 5 | 40 | 25 | **70** |
| Marzo | | 30 | 35 | **105** |
| Abril | 50 | 45 | ? | |
| Total | | **155** | **145** | |

A. 30
B. 45
C. 55
D. 65
E. 90

**12**

Venta de productos por meses

| Meses | Ventiladores | Estufas | Aspiradoras | Total |
|---|---|---|---|---|
| Abril | 5 | 8 | | **33** |
| Mayo | | 15 | 5 | **30** |
| Junio | 10 | | | |
| Total | ? | **38** | **32** | |

A. 10
B. 15
C. 20
D. 25
E. 30

**13**

Venta de productos por meses

| Meses | Cámara | Impresora | Escáner | Total |
|---|---|---|---|---|
| Enero | 20 | | 15 | |
| Febrero | ? | 30 | | **70** |
| Marzo | 20 | | 30 | |
| Abril | | 15 | 10 | **55** |
| Total | **85** | | **80** | |

A. 10
B. 15
C. 25
D. 40
E. 45

**14**

Venta de productos por meses

| Meses | Televisión | Altavoces | Auriculares | Total |
|---|---|---|---|---|
| Julio | | | 5 | **35** |
| Agosto | 5 | | 10 | **30** |
| Septiembre | 15 | 5 | | |
| Total | **30** | | **35** | ? |

A. 40
B. 65
C. 95
D. 100
E. 105

**15**

Venta de productos por meses

| Meses | Televisión | Altavoces | Auriculares | Total |
|---|---|---|---|---|
| Octubre | | ? | 15 | **60** |
| Noviembre | | 10 | 10 | **30** |
| Diciembre | 20 | 20 | | |
| Total | **45** | | **30** | |

A. 4
B. 5
C. 15
D. 30
E. 45



No te detengas. Pasa la página y continúa respondiendo

**En los ejercicios 16 a 20, ¿qué número debe aparecer en lugar del interrogante (?) para que se cumpla la igualdad?**

**16** $(2 \times 9) - 11 = [(9 + ?) : 2] - 1$

**A.** 3 **B.** 5 **C.** 7 **D.** 9 **E.** 16

**17** $[(? \times 2) - 7] + 4 = (7 \times 2) + 11$

**A.** 6 **B.** 7 **C.** 9 **D.** 14 **E.** 16

**18** $\{[(? \times 4) : 3] - 5\} \times 5 = (13 + 19 - 2) : 2$

**A.** 2 **B.** 3 **C.** 6 **D.** 8 **E.** 15

**19** $30 + 25 - 16 = [(? \times 2) : 4] - 1$

**A.** 5 **B.** 20 **C.** 40 **D.** 80 **E.** 160

**20** $(? - 5)^2 : 8 = 42 : 21$

**A.** 3 **B.** 7 **C.** 9 **D.** 13 **E.** 41

**En los ejercicios 21 a 26, ¿qué número debe aparecer en lugar del interrogante (?) de modo que continúe la serie?**

**21** 1 • 2 • 4 • 3 • 6 • 7 • 14 • 13 • 26 • 27 • 54 • ?

**A.** 35 **B.** 53 **C.** 55 **D.** 56 **E.** 108

**22** 48 • 47 • 49 • 46 • 50 • 45 • 51 • 44 • 52 • 43 • ?

**A.** 42 **B.** 50 **C.** 51 **D.** 52 **E.** 53

**23** 3 • 2 • 6 • 4 • 12 • 8 • 24 • 16 • 48 • 32 • 96 • ?

**A.** 64 **B.** 80 **C.** 89 **D.** 92 **E.** 95

**24** 2 • 4 • 6 • 3 • 5 • 10 • 12 • 6 • 8 • ?

**A.** 4 **B.** 5 **C.** 10 **D.** 13 **E.** 16

**25** 52 • 50 • 46 • 52 • 60 • 50 • 38 • 52 • 68 • 50 • ?

**A.** 14 **B.** 30 **C.** 48 **D.** 52 **E.** 70

**26** 39 • 40 • 38 • 19 • 22 • 18 • 9 • 14 • 8 • 4 • ?

**A.** 2 **B.** 5 **C.** 7 **D.** 10 **E.** 11

**En los ejercicios 27 a 32, ¿qué número debe aparecer en lugar del interrogante (?) a partir de los datos de la tabla?**

**27**

Venta de productos por meses

| Meses | Plancha | Depiladora | Afeitadora | Total |
|---|---|---|---|---|
| Mayo | 20 | 5 | | **40** |
| Junio | | | 10 | |
| Abril | | 5 | 5 | **25** |
| Total | **40** | **20** | | **?** |

A. 60
B. 65
C. 75
D. 90
E. 95

**28**

Venta de productos por meses

| Meses | Hornos | Microondas | Vitrocerámica | Total |
|---|---|---|---|---|
| Septiembre | 25 | 40 | 5 | **70** |
| Octubre | | 45 | 50 | |
| Noviembre | 30 | | **?** | **90** |
| Diciembre | 35 | 30 | | **105** |
| Total | **145** | **155** | | |

A. 10
B. 15
C. 20
D. 30
E. 60

**29**

Venta de productos por meses

| Meses | Cafetera | Tostadora | Freidora | Total |
|---|---|---|---|---|
| Enero | | 5 | 20 | **35** |
| Febrero | 5 | | | **30** |
| Marzo | 15 | 30 | **?** | |
| Total | | **55** | **40** | |

A. 5
B. 10
C. 15
D. 20
E. 25

**30**

Puntos obtenidos en la compra

| Artículo | Unidades | Puntos/Unidad | Total puntos |
|---|---|---|---|
| Chocolate | 5 | 225 | |
| Harina | 6 | **?** | |
| Nueces | 8 | 140 | |
| | | | **3.925** |

A. 26
B. 265
C. 270
D. 280
E. 1.680

**31**

Venta de productos por meses

| Meses | Armarios | Mesas | Sillas | Total |
|---|---|---|---|---|
| Mayo | | 15 | 20 | **45** |
| Junio | 15 | 10 | | **55** |
| Julio | | 5 | 20 | |
| Agosto | 10 | | 10 | **25** |
| Total | **?** | | **80** | **155** |

A. 25
B. 35
C. 40
D. 45
E. 50

**32**

Puntos obtenidos en la compra

| Artículo | Unidades | Puntos/Unidad | Total puntos |
|---|---|---|---|
| Grapa | 2.500 | 0,05 | **125** |
| Chincheta | 3.000 | **?** | |
| Tornillo | 1.200 | 0,1 | |
| | | | **845** |

A. 0,03
B. 0,1
C. 0,2
D. 0,5
E. 5



**FIN DE LA PRUEBA. SI HAS TERMINADO ANTES DEL TIEMPO**

**1**

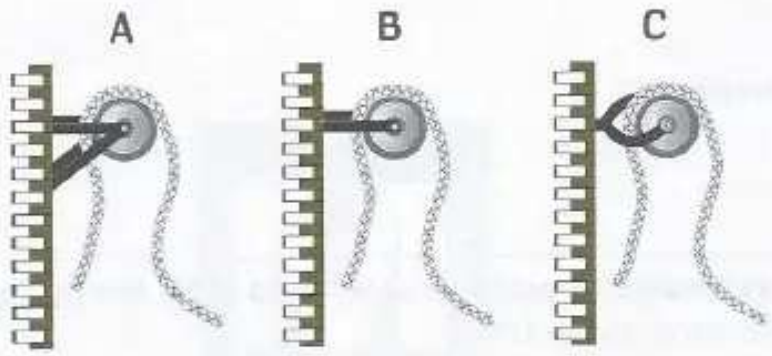

**¿Qué tipo de polea podrá subir MÁS peso sin vencerse?**
*(Si no hay diferencia, marca D).*

**2**

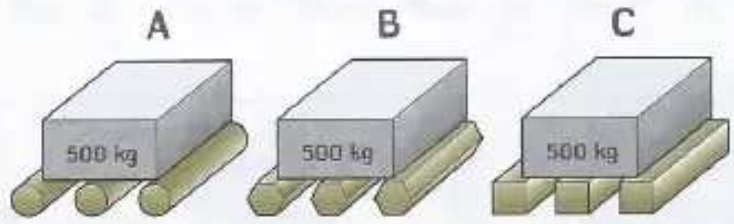

**¿Qué tipo de listones permite mover la carga con MENOS esfuerzo?**
*(Si no hay diferencia, marca D).*

**3**

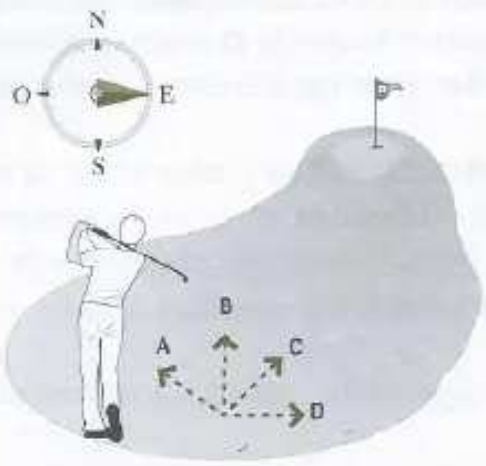

**Si el viento sopla en la dirección indicada, ¿hacia dónde habrá que golpear a la bola para acercarla MÁS al hoyo?**

**4**

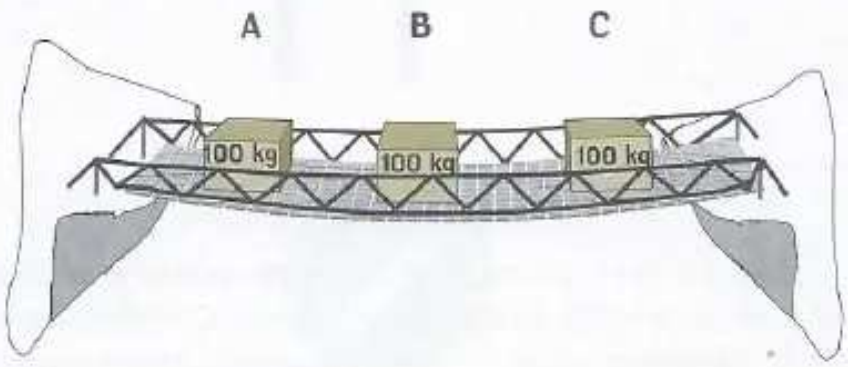

**¿En qué zona (A, B o C) es MÁS probable que se rompan las cuerdas al colocar la carga?** *(Si no hay diferencia, marca D).*

**5**

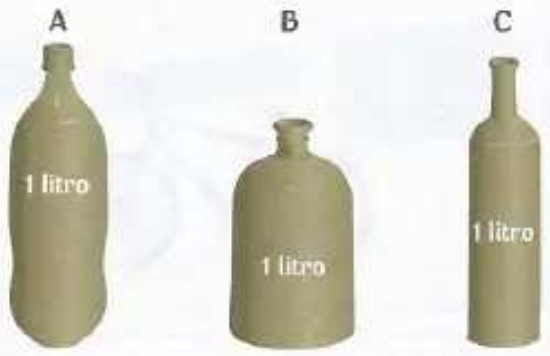

**¿Cuál de estos tres recipientes con agua pesa MENOS?**
*(Si no hay diferencia, marca D).*

**6**

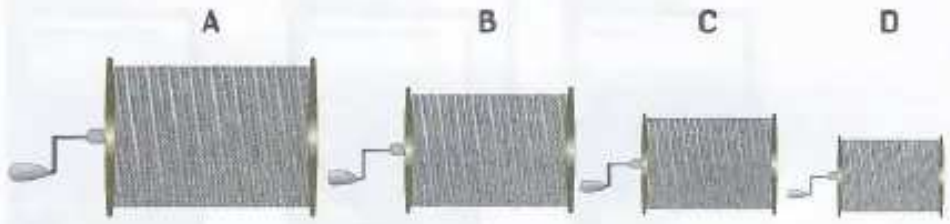

**¿Qué torno deberá dar MÁS vueltas para enrollar los mismos metros de cuerda?**

**7**

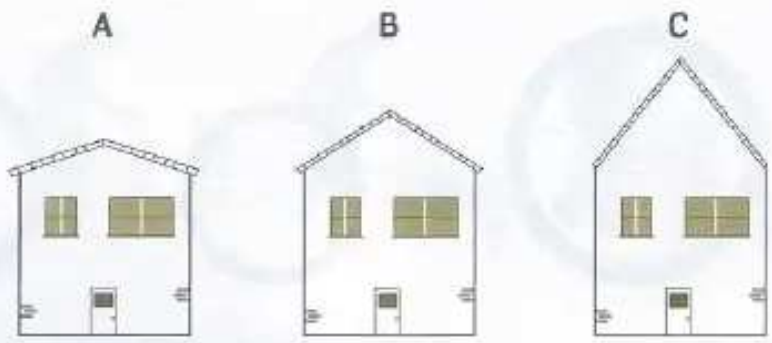

**¿Cuál de estos tres tejados es MÁS probable que se rompa en caso de nevada?** *(Si no hay diferencia, marca D).*

**8**

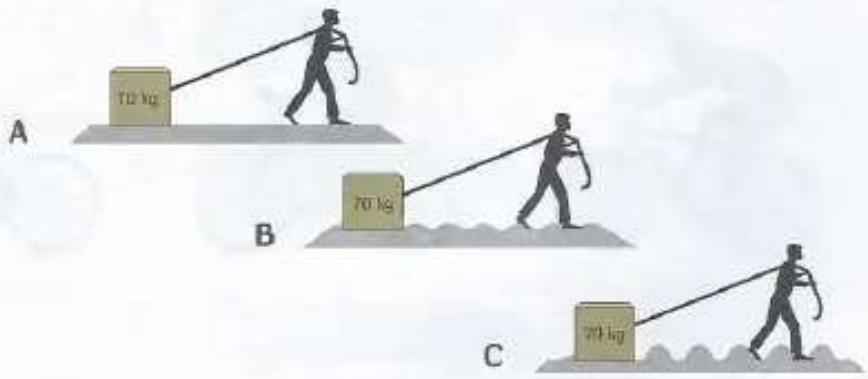

**¿A cuál de estas personas le costará MÁS esfuerzo trasladar la carga?**
*(Si no hay diferencia, marca D).*

No te detengas. Pasa la página y continúa respondiendo

**9**

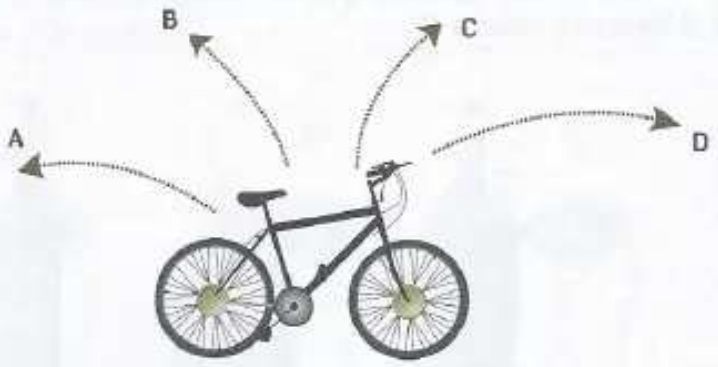

**Si al frenar la bicicleta solo se usan los frenos delanteros, ¿hacia qué dirección será impulsado el ciclista?**

**10**

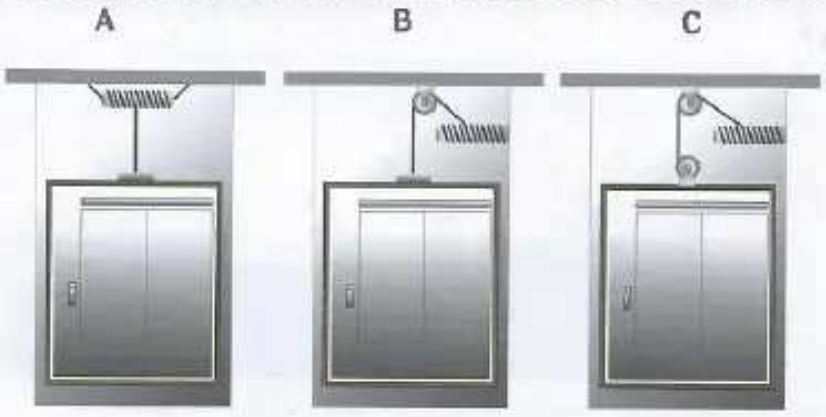

**¿A qué motor le costará MENOS esfuerzo subir el ascensor?**
*(Si no hay diferencia, marca D).*

**11**

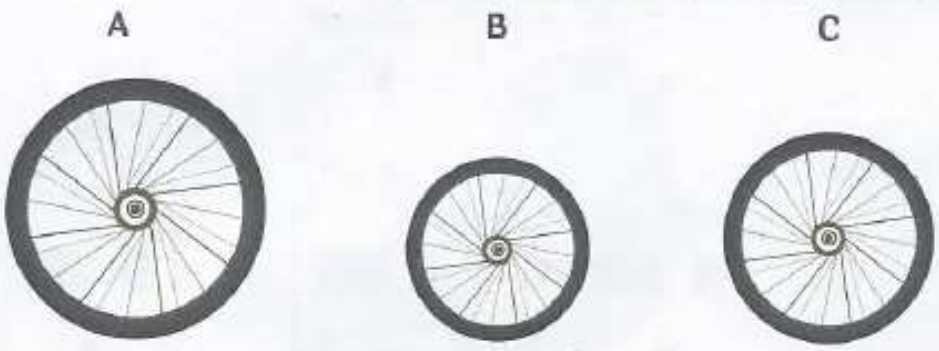

**¿Qué rueda daría MÁS vueltas para recorrer la misma distancia?** *(Si no hay diferencia, marca D).*

**12**

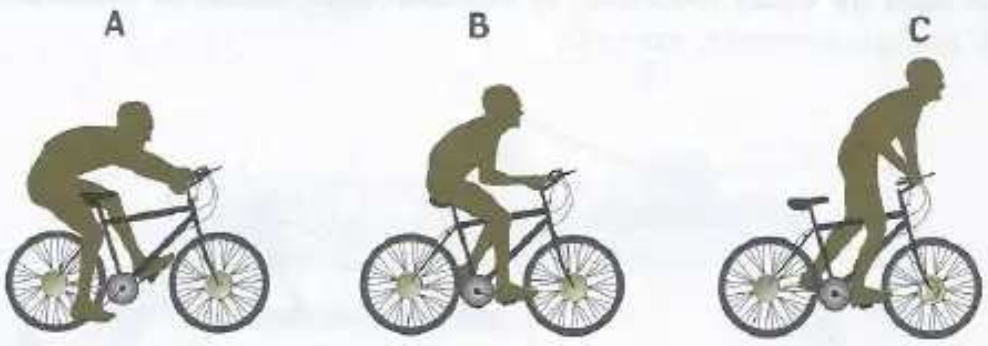

**Si se pincha la rueda delantera de la bicicleta, ¿cuál es la mejor posición para que se deshinche lo MÁS despacio posible?**
*(Si no hay diferencia, marca D).*

**13**

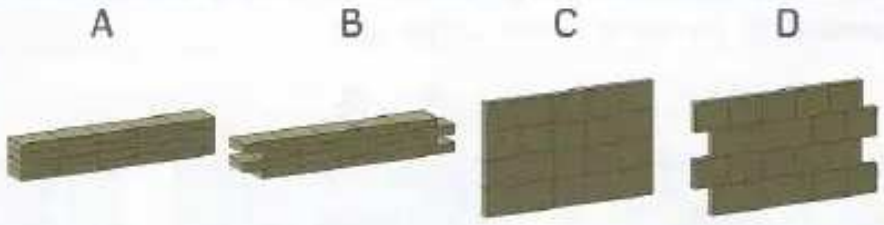

**¿Qué colocación de los ladrillos hace la pared MENOS resistente?**

**14**

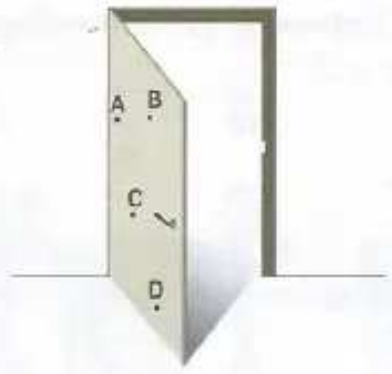

**¿En qué punto es necesario ejercer MÁS fuerza para cerrar la puerta?**

**15**

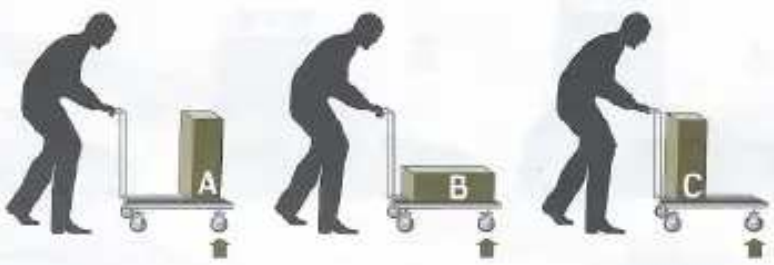

**¿En qué caso habrá que ejercer MENOS fuerza para levantar las ruedas delanteras del carro?** *(Si no hay diferencia, marca D).*

**16**

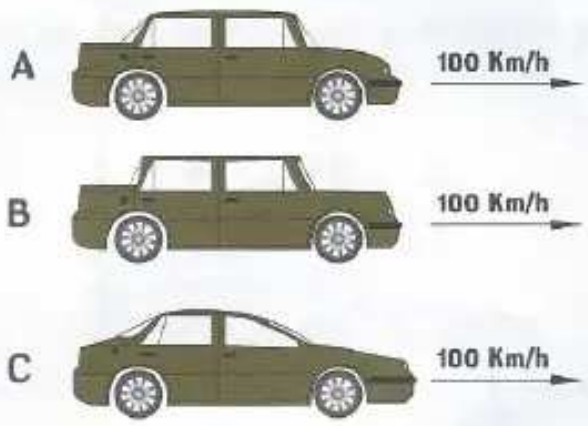

**¿Qué coche ofrece MENOS resistencia al aire?**
*(Si no hay diferencia, marca D).*

**17**

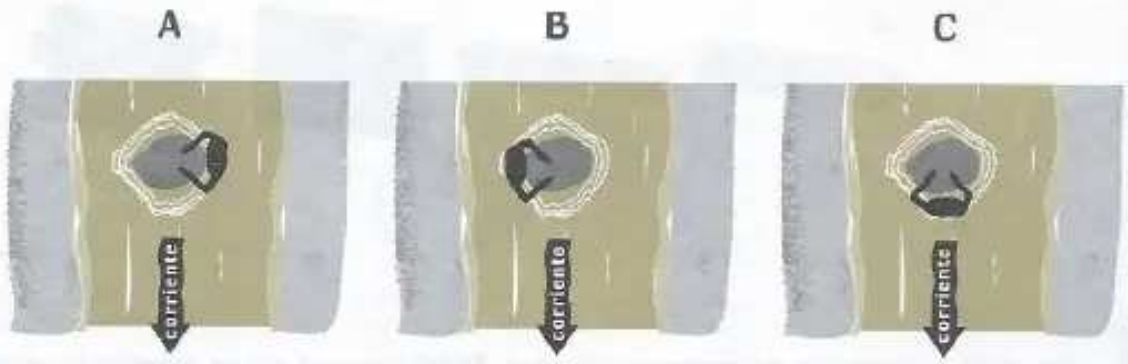

**¿Cómo debe agarrarse la persona a la roca para que no la arrastre la corriente?** *(Si no hay diferencia, marca D).*

**18**

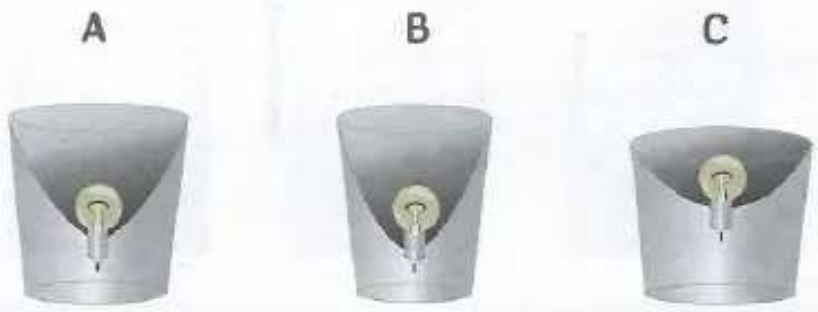

**Si tenemos estas tres linternas, ¿cuál iluminará un área MAYOR?** *(Si no hay diferencia, marca D).*

**19**

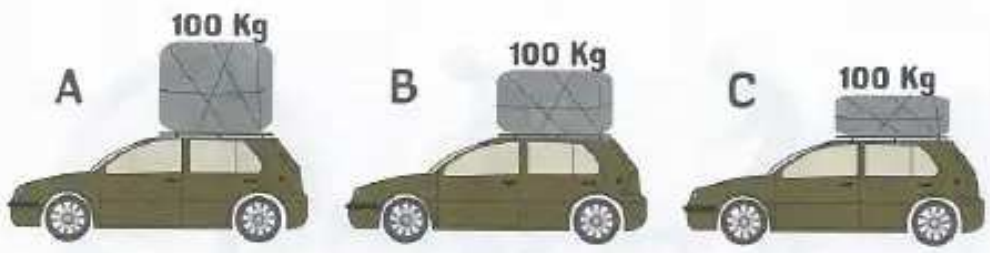

**¿Qué coche es MENOS probable que vuelque?** *(Si no hay diferencia, marca D).*

**20**

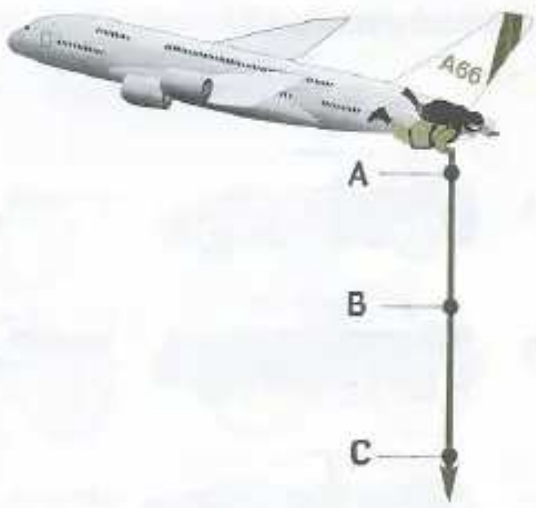

**¿En qué punto alcanzará MÁS velocidad el paracaidista?** *(Si no hay diferencia, marca D).*

**21**

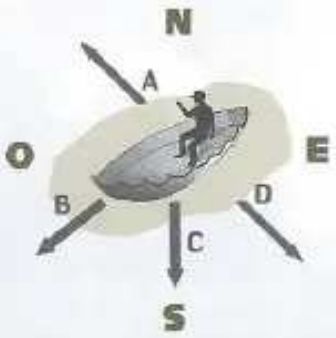

**Si el viento sopla DEL NORTE, ¿hacia qué dirección se está moviendo la barca?**

**22**

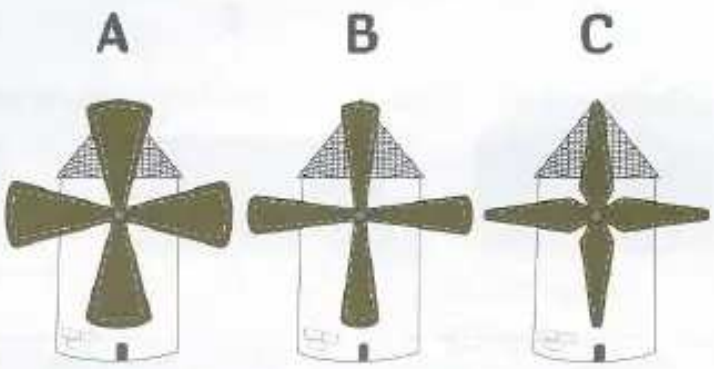

**¿Qué tipo de aspas dará MÁS fuerza al molino?**
*(Si no hay diferencia, marca D).*

**23**

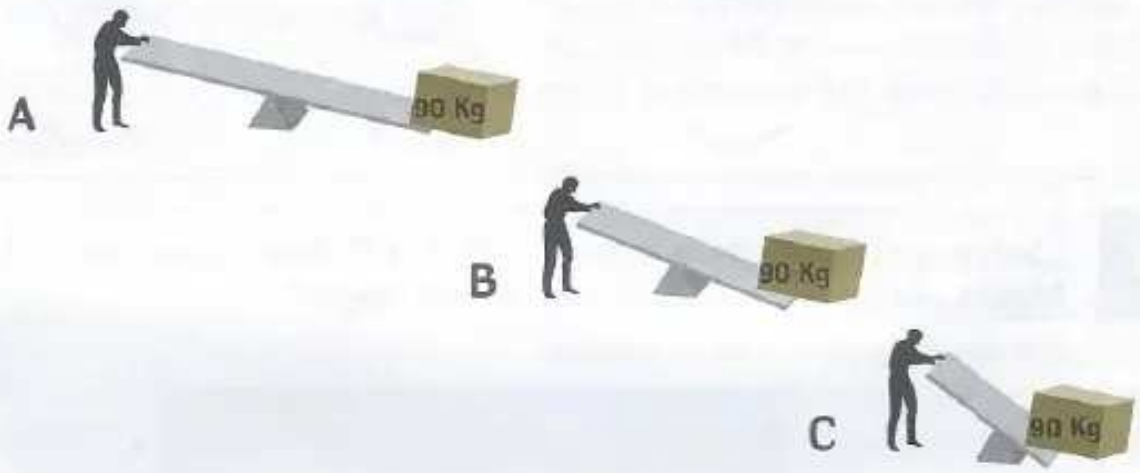

**¿En qué caso hay que ejercer MÁS fuerza para levantar la caja?**
*(Si no hay diferencia, marca D).*

**24**

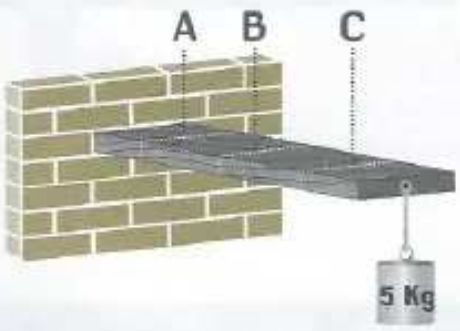

**Si colgamos el peso de esta forma, ¿por cuál de los puntos (A, B o C) es MENOS probable que se rompa la madera?** *(Si no hay diferencia, marca D).*

**25**

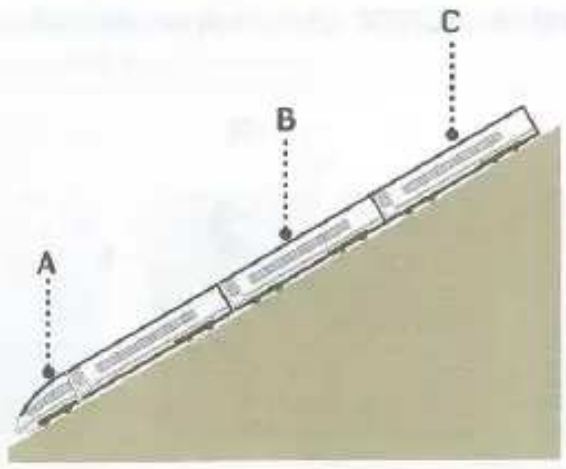

**¿En cuál de los puntos la velocidad es MENOR?** *(Si no hay diferencia, marca D).*

**26**

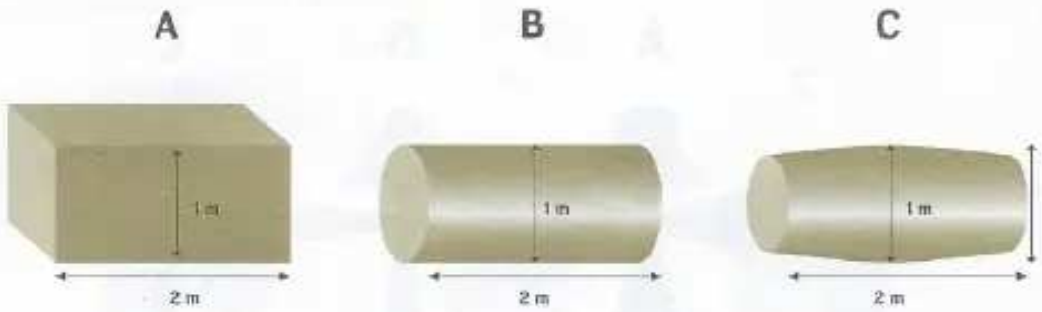

**¿Cuál de estos tres recipientes fabricados con el mismo material pesa MENOS?** *(Si no hay diferencia, marca D).*

**27**

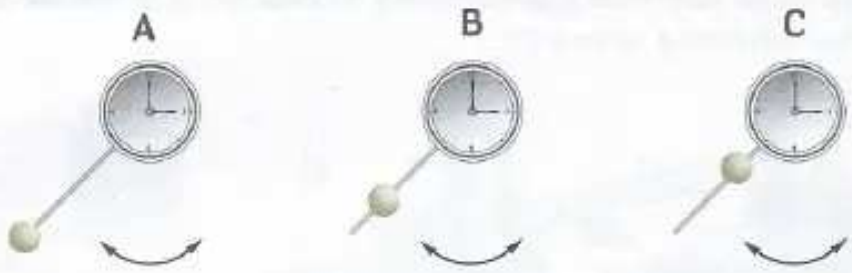

**¿Cuál de los tres péndulos tardará MÁS tiempo en hacer su recorrido completo?** *(Si no hay diferencia, marca D).*

**28**

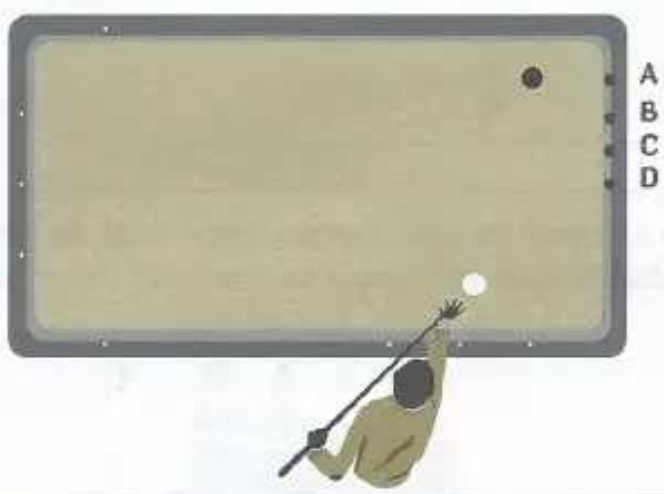

**¿Sobre qué punto de la pared (A, B, C o D) tiene que golpear la bola blanca para dar directamente a la bola negra?**

**FIN DE LA PRUEBA. SI HAS TERMINADO ANTES DEL TIEMPO CONCEDIDO, REPASA TUS CONTESTACIONES.**

Nivel M

O

B17

1 **A.** estreya
**B.** aventura
**C.** huerto
**D.** orilla

2 **A.** séis
**B.** oxígeno
**C.** veinte
**D.** acción

3 **A.** esdrújula
**B.** vache
**C.** genio
**D.** cisterna

4 **A.** acelerador
**B.** butaca
**C.** bolante
**D.** acera

5 **A.** halago
**B.** dificil
**C.** incógnita
**D.** alborotar

6 **A.** zebra
**B.** impaciente
**C.** alrededor
**D.** mayor

7 **A.** hormona
**B.** jirafa
**C.** desván
**D.** enpañar

8 **A.** abdicar
**B.** área
**C.** ombligo
**D.** extinguir

9 **A.** júbilo
**B.** lúz
**C.** quince
**D.** hilera

10 **A.** inexorable
**B.** coraje
**C.** ingerir
**D.** hunir

11 **A.** halógeno
**B.** inócuo
**C.** visillo
**D.** orfebre

12 **A.** tibio
**B.** avalar
**C.** movil
**D.** yendo

13 **A.** desahogar
**B.** córnea
**C.** convenido
**D.** azúl

14 **A.** asfixia
**B.** bano
**C.** hiedra
**D.** ademán

15 **A.** decibelio
**B.** amalgama
**C.** masage
**D.** exigible

16 **A.** voleto
**B.** urna
**C.** jabalí
**D.** honestidad

**17** **A.** helio
**B.** enorgullecer
**C.** besícula
**D.** cónyuge

**18** **A.** vacio
**B.** puntúa
**C.** cinturón
**D.** peaje

**19** **A.** harar
**B.** axioma
**C.** coágulo
**D.** híbrido

**20** **A.** exámen
**B.** después
**C.** útil
**D.** afán

---

**21** **A.** desoyar
**B.** inerte
**C.** abnegar
**D.** histeria

**22** **A.** sátira
**B.** crujir
**C.** subrayar
**D.** extrategia

**23** **A.** rehusar
**B.** volátil
**C.** ennegrecer
**D.** herbívoro

**24** **A.** báscula
**B.** egoismo
**C.** arriar
**D.** astado

---

**25** **A.** oyuelo
**B.** enjundia
**C.** holgado
**D.** vehemente

**26** **A.** averiguar
**B.** dió
**C.** vástago
**D.** vendimia

**27** **A.** orangután
**B.** exultante
**C.** exaustivo
**D.** oler

**28** **A.** vulgo
**B.** holografía
**C.** umbrío
**D.** retraido

---

**29** **A.** jeringuilla
**B.** vello
**C.** balleta
**D.** ámbar

**30** **A.** asimismo
**B.** tejer
**C.** aborígen
**D.** detuvo

**31** **A.** huida
**B.** estribar
**C.** hastío
**D.** hermita

**32** **A.** hacinamiento
**B.** enmienda
**C.** sitúa
**D.** corage

---

**FIN DE LA PRUEBA. SI HAS TERMINADO ANTES DEL TIEMPO CONCEDIDO, REPASA TUS CONTESTACIONES.**

BAT7

Nombre y apellidos

Centro

Localidad

**INSTRUCCIONES SOBRE LA FORMA DE CONTESTAR**

- Utilice lapicero (n.º 2 preferentemente).
- Si se equivoca, borre totalmente.
- No doble ni arrugue esta hoja.

Rellene completamente

CORRECTO

D.N.I. / Número

EDAD

SEXO

CURSO/LETRA

ETAPA

- Secundaria
- Bachillerato
- CFGM
- CFGS
- Universidad

NIVEL

E M S

Firma

Consiento expresamente en la corrección de esta prueba, por medios manuales o mecánicos, y en la incorporación de sus resultados a un fichero automatizado, con los requisitos establecidos en la Ley Orgánica 15/99 de Protección de Datos, y me doy por enterado de mi derecho a acceder a la información contenida en el mismo, rectificarla o cancelarla en lo que me afecte.

V

V1 V2 1 2 3 4 5 6 7 8 9 10 11 12 13 14 15 16 17 18 19 20 21 22 23 24 25 26 27 28 29 30 31 32

E

E1 E2 1 2 3 4 5 6 7 8 9 10 11 12 13 14 15 16 17 18 19 20 21 22 23 24 25 26 27 28

A

A1 A2 A3

1 2 3 4 5 6 7 8 9 10 11 12 13 14 15 16 17 18 19 20 21 22 23 24 25 26 27 28 29 30 31 32 33 34 35 36 37 38 39 40

41 42 43 44 45 46 47 48 49 50 51 52 53 54 55 56 57 58 59 60 61 62 63 64 65 66 67 68 69 70 71 72 73 74 75 76 77 78 79 80

Copyright © 2013 by TEA Ediciones, S.A.U., que se reserva todos los derechos. Prohibida la reproducción total o parcial. Edita TEA Ediciones, S.A.U., Fray Bernardino Sahagún, 24-28036 MADRID - ESPAÑA. Printed in Spain. Impreso en España.

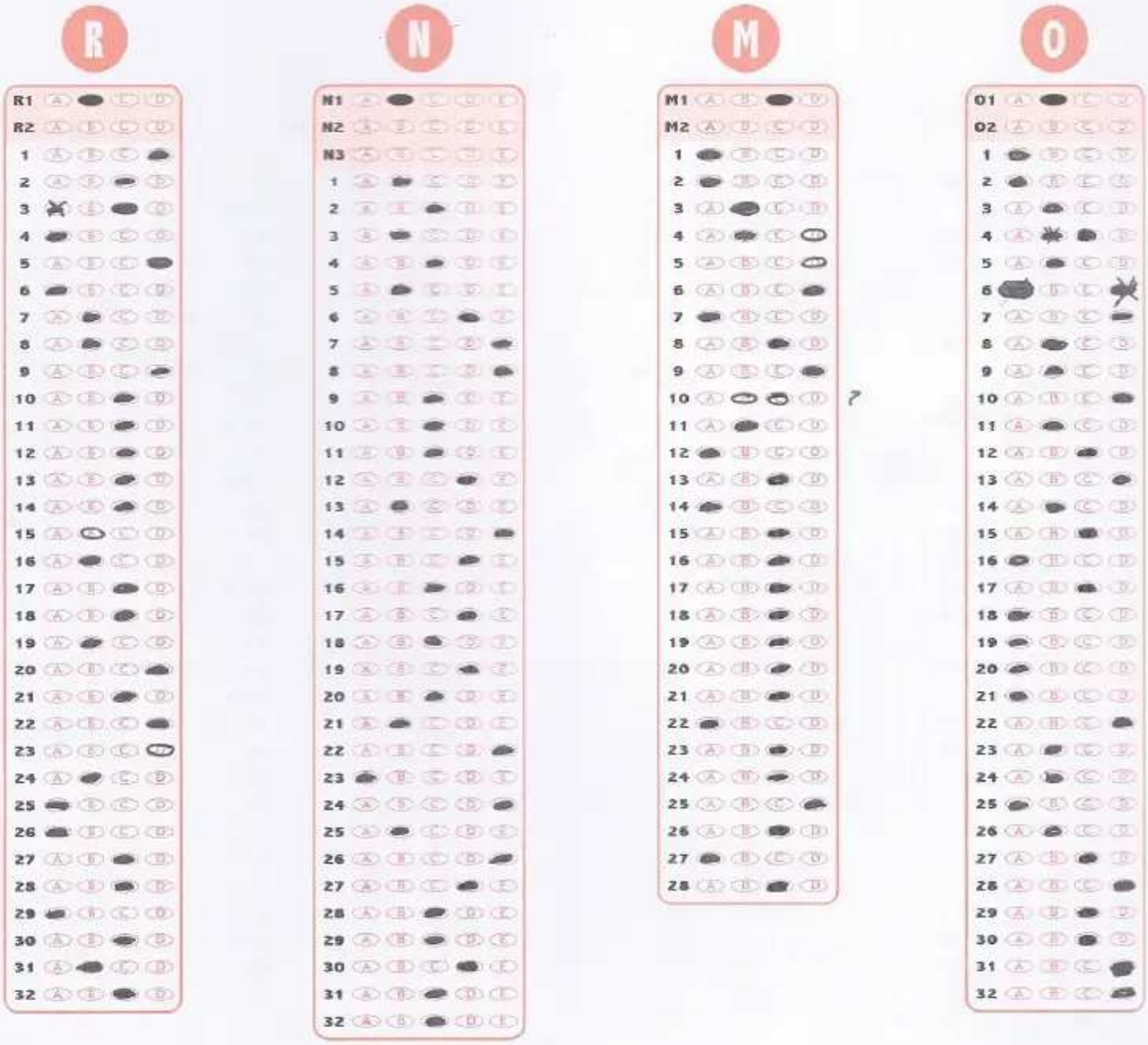
R
R1
R2
N
N1
N2
N3
M
M1
M2
O
O1
O2