# ПЕРЕЧЕНЬ ВОПРОСОВ ДЛЯ ПРОВЕРКИ СООТВЕТСТВИЯ ЭКСПЛУАТАЦИОННОЙ И ТЕХНИЧЕСКОЙ ГОТОВНОСТИ МИНИМАЛЬНЫМ ТРЕБОВАНИЯМ, ПРЕДЪЯВЛЯЕМЫМ К РАДИООПЕРАТОРАМ ЛЮБИТЕЛЬСКОЙ СЛУЖБЫ

1. Содержание вопросов ограничивается следующими темами:

– международные правила, нормы и терминология, относящиеся к любительской службе;

– нормативные правовые акты Российской Федерации, касающиеся использования радиочастотного спектра РЭС любительской службы;

– правила и процедуры установления радиосвязи, ведения и окончания радиообмена;

– виды радиосвязи (телефония, телеграфия, цифровые виды связи и передача изображений);

– теория радиосистем (передатчики, приемники, антенны и распространение радиоволн);

– параметры и характеристики радиосистем, единицы измерений, приборы для проведения измерений;

– безопасность при эксплуатации РЭС любительской службы (излучение радиоволн, электро и пожарная безопасность, оказание первой медицинской помощи);

– электромагнитная совместимость, предотвращение и устранение радиопомех.

2. Каждый вопрос имеет четыре варианта ответа, один из которых правильный.

3. Вопросы установлены для четырех квалификационных категорий.

3.1. Для четвертой категории вопросы соответствуют начальной квалификации. Номера вопросов: 1-17, 47-98, 100-135, 150-226, 387-391, 409-422. Соответствие минимальным требованиям подтверждается при правильном ответе на 15 и более из 20 вопросов.

3.2. Для третьей категории вопросы соответствуют квалификации новичка. Номера вопросов: 1-34, 47-98, 100-135, 150-226, 387-391, 409-422. Соответствие минимальным требованиям подтверждается при правильном ответе на 20 и более из 25 вопросов.

3.3. Для второй категории вопросы соответствуют основной (базовой) квалификации. Номера вопросов: 1-38, 47-98, 100-374, 387-426. Соответствие минимальным требованиям подтверждается при правильном ответе на 25 и более из 30 вопросов.

3.4. Для первой категории вопросы соответствуют высшей квалификации. Номера вопросов: 1-426. Соответствие минимальным требованиям подтверждается при правильном ответе на 40 и более из 45 вопросов и приеме несмыслового текста, передаваемого сигналами кода Морзе объемом 250 знаков со скоростью 60 знаков в минуту, при этом допускается не более трёх ошибок в принятом тексте

3.5. Для проведения проверки соответствия эксплуатационной и технической готовности минимальным требованиям, предъявляемым к радиооператорам любительской службы, предприятиям радиочастотной службы рекомендуется пользоваться программным обеспечением, предоставляемым Союзом радиолюбителей России в соответствии с настоящим Перечнем, а также звуковыми файлами,

содержащими несмысловой текст, передаваемый сигналами кода Морзе объемом 250 знаков со скоростью 60 знаков в минуту

3.6. Перечень вопросов по темам с указанием правильных ответов:

## Международные правила, нормы и терминология, относящиеся к любительской службе

**Вопрос № 1**

С какими радиостанциями может проводить радиосвязи любительская станция, если она НЕ участвует в проведении аварийно-спасательных работ?

a) С любительскими радиостанциями и радиостанциями гражданского «Си - Би» диапазона (27 МГц)
b) С любительскими радиостанциями и радиостанциями стандартов LPD (433 МГц, 10мВт) и PMR (446 МГц, 0,5 Вт)
c) С любительскими радиостанциями, радиостанциями гражданского «Си - Би» диапазона (27 МГц), а также с радиостанциями стандартов LPD (433 МГц, 10мВт) и PMR (446 МГц, 0,5 Вт)
d) Только с любительскими радиостанциями

**Вопрос № 2**

В каких случаях любительская радиостанция может передавать кодированные сообщения?

a) Только при работе вне любительских диапазонов
b) Не регламентируется
c) При участии в аварийно-спасательной связи
d) Ни в каких, при этом передача контрольного номера в соревнованиях по радиоспорту, а также управляющих команд и телеметрии любительских радиостанций наземного и космического базирования не относится к передачам с использованием кодировки сигнала

**Вопрос № 3**

Разрешено ли радиостанции любительской службы создание преднамеренных помех другим радиостанциям?

a) Разрешено, если станция другой службы работает на более низкой основе
b) Не разрешено в диапазонах совместного использования с другими службами связи
c) Не разрешено
d) Разрешено, если это «радиохулиган», который не реагирует на требования прекратить передачу

**Вопрос № 4**

Разрешено ли радиостанции любительской службы передавать какие-либо сообщения за плату?

a) Разрешено, если это реклама
b) Не разрешено
c) Не разрешено на частотах ниже 30 МГц
d) Разрешено, если это телеграммы в труднодоступные районы страны

**Вопрос № 5**

Как называется станция любительской службы, производящая односторонние передачи в целях изучения условий распространения радиоволн?

a) Цифровая станция
b) Радиомаяк
c) Станция радиоуправления
d) Ретранслятор

**Вопрос № 6**

Может ли станция любительской службы проводить радиосвязи с радиостанциями, не имеющими отношения к любительской службе?

a) Не может
b) Может, если эти станции имеют Свидетельства о регистрации РЭС
c) Может для выяснения, на какой основе (первичной или вторичной) работают эти радиостанции
d) Может в случае стихийных бедствий, при проведении аварийно-спасательных работ

**Вопрос № 7**

Если радиооператор любительской радиостанции слышит сигнал бедствия на частоте, на которой он не имеете права осуществлять передачу, что ему разрешено сделать для помощи станции, терпящей бедствие?

a) Ему разрешено помогать станции, терпящей бедствие, на любых частотах любым доступным способом
b) Ему разрешено помогать, только если сигналы его радиостанции будут на ближайшей частоте в разрешенных границах
c) Ему разрешено помогать вне разрешённых частот передачи, если только он использует международный код Морзе
d) Ему не разрешено помогать, потому что сигнал лежит вне границ разрешенных ему частот

**Вопрос № 8**

На сколько условных районов разделён земной шар по схеме деления на районы IARU (ITU)?

a) На три
b) На пять
c) На два
d) На четыре

**Вопрос № 9**

Какие территории входят в первый район IARU (ITU)?

a) Южная Америка
b) Австралия и Океания
c) Северная Америка
d) Африка, Европа, страны бывшего СССР

**Вопрос № 10**

На основании рекомендаций какой организации в различных странах Европы и ряде неевропейских стран устанавливаются единые требования к квалификации радиолюбителей?

a) СРР (Союз радиолюбителей России)
b) CEPT (Европейская конференция администраций почт и электросвязи)
c) WRL (Всемирная радиолюбительская лига)
d) ITU (МСЭ, Международный союз электросвязи)

**Вопрос № 11**

Какой из перечисленных позывных сигналов образован для любительской службы?

a) RA3A
b) БЕРЁЗА
c) AT-321
d) RIT

**Вопрос № 12**

Какой из перечисленных позывных сигналов образован для любительской службы?

a) RA9EM
b) RMT
c) MO13
d) ФОНАРЬ

**Вопрос № 13**

Какой позывной сигнал не относится к любительской службе?

a) RIT
b) R4IT
c) R44ITU
d) R8SRR

**Вопрос № 14**

Как называется международная организация радиолюбителей?

a) CEPT (Европейская конференция администраций почт и электросвязи)
b) IARU (Международный радиолюбительский союз)

c) WRL (Всемирная радиолюбительская лига)
d) ITU (МСЭ, Международный союз электросвязи)

**Вопрос № 15**

Что обозначает сокращение «DX»?

a) Дальнюю или редкую радиостанцию
b) Радиостанцию, работающую в соревнованиях
c) Радиостанцию, работающую с плохим сигналом
d) Радиостанцию, работающую малой мощностью

**Вопрос № 16**

При каких условиях любительская радиостанция может использоваться на борту морского или воздушного судна

a) С согласия командира судна и при условии соблюдения всех правил по обеспечению безопасности полетов или мореплавания
b) С согласия владельца судна
c) При наличии разрешений Морского или Воздушного Регистров
d) При любых условиях

**Вопрос № 17**

Разрешается ли допуск на любительскую радиостанцию лица, не имеющего квалификацию или имеющего квалификацию более низкой категории?

a) Не допускается
b) Допускаются только лица не старше 19 лет
c) Допускается исключительно в целях обучения и при условии обеспечения непрерывного контроля за его работой
d) Допускается только при участии в соревнованиях

**Вопрос № 18**

Какой российский документ имеет силу полной лицензии CEPT?

a) Свидетельство об образовании позывного сигнала опознавания радиолюбителя третьей квалификационной категории
b) Свидетельство об образовании позывного сигнала опознавания радиолюбителя первой категории
c) Свидетельство о регистрации РЭС первой категории
d) Свидетельство об образовании позывного сигнала опознавания радиолюбителя первой или второй квалификационной категории

**Вопрос № 19**

Какой российский документ имеет силу лицензии CEPT новичка (Novice)?

a) Свидетельство об образовании позывного сигнала опознавания радиолюбителя третьей квалификационной категории

b) Свидетельство о регистрации РЭС третьей квалификационной категории
c) Свидетельство об образовании позывного сигнала опознавания радиолюбителя первой или второй квалификационной категории
d) Свидетельство о регистрации РЭС четвёртой квалификационной категории

**Вопрос № 20**

В течение какого времени радиооператор любительской радиостанции, нерезидент, - обладатель полной или Novice - лицензии CEPT может осуществлять передачи с территории России без получения разрешительных документов?

a) Не имеет права
b) 90 дней
c) Ограничений нет
d) 1 год

**Вопрос № 21**

Какой позывной сигнал должен передавать радиолюбитель, осуществляющий передачи при посещении страны, присоединившейся к рекомендациям CEPT T/R 61-01 и ECC(05)06 ?

a) Передаётся свой позывной сигнал, после которого через дробь следует буква "P"
b) После своего позывного сигнала через дробь передаётся префикс страны пребывания
c) Перед своим позывным сигналом через дробь передаётся префикс страны пребывания
d) Передаётся только свой позывной сигнал

**Вопрос № 22**

Какой позывной сигнал должен использовать российский радиолюбитель с позывным сигналом RL3DX, не имеющий бельгийской национальной радиолюбительской лицензии, для осуществления передач с территории Бельгии в течение первых 90 дней пребывания? Смотри подсказку.

Рекомендация T/R 61-01 (Ницца 1985, Париж 1992, Август 1992, Никосия 2003)
РАДИОЛЮБИТЕЛЬСКАЯ ЛИЦЕНЗИЯ CEPT
**Приложение II**

ТАБЛИЦА СООТВЕТСТВИЯ МЕЖДУ ПОЛНОЙ ЛИЦЕНЗИЕЙ CEPT И НАЦИОНАЛЬНЫМИ ЛИЦЕНЗИЯМИ В СТРАНАХ – ЧЛЕНАХ CEPT

Страны, желающие изменить информацию, представленную в таблице, должны послать письмо Председателю ECC и копию – в офис.

| Страны, члены CEPT | Префикс позывного сигнала используемый при визите в страну | Вид национальной лицензии, соответствующей полной лицензии CEPT |
|---|---|---|
| 1 | 2 | 3 |
| Албания | | Нет |
| Андорра | | Нет |
| Австрия | OE | 1 (ранее также 2) (см. примеч.) |
| Азербайджан | | Нет |
| Беларусь | | Нет |
| Бельгия | ON | A |
| Босния и Герцеговина | T9 | A, B, C (см. примеч.) |
| Болгария | LZ | 1 and 2 |
| Хорватия[1] | 9A | CEPT |

a) ON33DX
b) ON/RL3DX
c) RL3DX/ON
d) RL3DX

**Вопрос № 23**

Какой позывной сигнал должен использовать российский радиолюбитель с позывным сигналом RL3DX, не имеющий австрийской национальной радиолюбительской лицензии, для осуществления передач с территории Австрии в течение первых 90 дней пребывания? Смотри подсказку.

Рекомендация T/R 61-01 (Ницца 1985, Париж 1992, Август 1992, Никосия 2003)
РАДИОЛЮБИТЕЛЬСКАЯ ЛИЦЕНЗИЯ CEPT
**Приложение II**

ТАБЛИЦА СООТВЕТСТВИЯ МЕЖДУ ПОЛНОЙ ЛИЦЕНЗИЕЙ CEPT И НАЦИОНАЛЬНЫМИ ЛИЦЕНЗИЯМИ В СТРАНАХ – ЧЛЕНАХ CEPT

Страны, желающие изменить информацию, представленную в таблице, должны послать письмо Председателю ECC и копию – в офис.

| Страны, члены CEPT | Префикс позывного сигнала используемый при визите в страну | Вид национальной лицензии, соответствующей полной лицензии CEPT |
|---|---|---|
| 1 | 2 | 3 |
| Албания | | Нет |
| Андорра | | Нет |
| Австрия | OE | 1 (ранее также 2) (см. примеч.) |
| Азербайджан | | Нет |
| Беларусь | | Нет |
| Бельгия | ON | A |
| Босния и Герцеговина | T9 | A, B, C (см. примеч.) |
| Болгария | LZ | 1 and 2 |
| Хорватия[1] | 9A | CEPT |

a) RL3DX/OE
b) OE83DX
c) OE/RL3DX
d) RL3DX

**Вопрос № 24**

В каком документе содержатся сведения о том, в соответствии с какой национальной радиолюбительской лицензией может осуществлять передачи владелец полной или Novice - лицензии CEPT в стране пребывания? Как найти этот документ?

a) В соответствии с решением Роскомнадзора. Находится в интернете на сайте Роскомнадзора по адресу http://www.rsoc.ru
b) В соответствии с приложением № 2 рекомендации CEPT T/R 61-01. Находится в интернете на сайте Европейского комитета по радиосвязи по адресу http://www.ero.dk
c) В соответствии с решением Союза радиолюбителей России. Находится в интернете на сайте СРР по адресу http://www.srr.ru
d) В соответствии с последним Решением ГКРЧ по радиолюбителям. Находится в интернете на сайте ГРЧЦ по адресу http://www.grfc.ru

**Вопрос № 25**

Может ли обладатель Свидетельства об образовании позывного сигнала опознавания четвёртой квалификационной категории осуществлять передачи из стран пребывания,

присоединившихся к рекомендациям CEPT T/R 61-01 и ECC(05)06?

a) Может в соответствии с полной лицензией CEPT
b) Может в соответствии с лицензией CEPT новичка (Novice)
c) Нет, не может
d) Может в соответствии с международной лицензией CEPT

**Вопрос № 26**

Даёт ли полная или Novice - лицензия CEPT, право беспрепятственно осуществлять ввоз и вывоз любительской аппаратуры в страны - члены CEPT?

a) Даёт, но только в страны - члены CEPT
b) Даёт, но только в страны, присоединившейся к рекомендациям CEPT T/R 61-01 и ECC(05)06
c) Не даёт. Рекомендации CEPT не заменяют таможенные правила и не имеют отношения к ввозу и вывозу радиолюбительской аппаратуры
d) Даёт, но только радиолюбителю первой квалификационной категории

**Вопрос № 27**

Какую функцию выполняет гармонизированный радиолюбительский экзаменационный сертификат HAREC?

a) Это справка о сдаче экзамена по программе полной лицензии CEPT, на основании которой Администрация связи страны пребывания выдаёт национальную радиолюбительскую лицензию без экзамена
b) Это лицензия, на основании которой радиолюбитель может осуществлять передачи из стран - членов CEPT в течение 90 дней
c) Это справка о сдаче экзамена по программе лицензии CEPT новичка (Novice), на основании которой Администрация связи страны пребывания выдаёт национальную радиолюбительскую лицензию без экзамена
d) Это свидетельство о членстве радиолюбителя в национальной радиолюбительской организации

**Вопрос № 28**

Какую функцию выполняет радиолюбительский экзаменационный сертификат новичка ARNEC?

a) Это свидетельство о членстве радиолюбителя в национальной радиолюбительской организации
b) Это лицензия, на основании которой радиолюбитель может осуществлять передачи из стран - членов CEPT в течение 90 дней
c) Это справка о сдаче экзамена по программе полной лицензии CEPT, на основании которой Администрация связи страны пребывания выдаёт национальную радиолюбительскую лицензию без экзамена
d) Это справка о сдаче экзамена по программе лицензии CEPT новичка (Novice), на основании которой Администрация связи страны пребывания выдаёт национальную радиолюбительскую лицензию без экзамена

**Вопрос № 29**

Какой позывной сигнал должен использовать для опознавания своей радиостанции владелец лицензии СЕПТ при временном (до 90 дней) посещении России?

a) Свой позывной и далее после дроби условный номер федерального округа
b) R/ и далее свой позывной
c) RB/ и далее свой позывной
d) RA/ и далее свой позывной

**Вопрос № 30**

Какой позывной сигнал должен использовать для опознавания своей радиостанции владелец лицензии СЕПТ "новичка" (CEPT NOVICE) при временном (до 90 дней) посещении России?

a) RU/ и далее свой позывной
b) Свой позывной и далее после дроби условный номер федерального округа
c) RC/ и далее свой позывной
d) RA/ и далее свой позывной

**Вопрос № 31**

Какую возможность даёт российскому радиолюбителю наличие лицензии CEPT в стране, присоединившейся к рекомендации CEPT T/R 61-02 и сообщению ERC 32 по получению документов?

a) Получить национальную радиолюбительскую лицензию страны, присоединившейся к рекомендации CEPT T/R 61-02 и сообщению ERC 32 и международный экзаменационный сертификат (HAREC или ARNEC) без экзамена на основании лицензии CEPT
b) Никакой дополнительной возможности для получения документов
c) Получить только национальную радиолюбительскую лицензию страны, присоединившейся к рекомендации CEPT T/R 61-02 и сообщению ERC 32 без экзамена на основании лицензии CEPT
d) Получить только международный экзаменационный сертификат (HAREC или ARNEC) без экзамена на основании лицензии CEPT

**Вопрос № 32**

Какую национальную радиолюбительскую лицензию в Бельгии может без экзаменов получить российский радиолюбитель, имеющий Гармонизированный экзаменационный сертификат HAREC? *(Смотри подсказку)*

Редакция 16 октября 2003 года

Рекомендация T/R 61-02 (Честер 1990, исправлена в Никосии 1994, Гааге 2001, Вильнюсе 2004)

ГАРМОНИЗИРОВАННЫЙ РАДИОЛЮБИТЕЛЬСКИЙ ЭКЗАМЕНАЦИОННЫЙ СЕРТИФИКАТ

Приложение 2

КЛАССЫ НАЦИОНАЛЬНЫХ ЛИЦЕНЗИЙ ЭКВИВАЛЕНТНЫЕ ЭКЗАМЕНАЦИОННОМУ УРОВНЮ CEPT

Странам желающим модифицировать свои записи следует послать письмо с такой целью Председателю ECC с копией в Офис.

| **Страны CEPT** | **Национальные лицензии, соответствующие HAREC** | **Лицензии, которые будут выдаваться Администрацией владельцам HAREC из других стран** |
|---|---|---|
| Албания | | |
| Австрия | 1 (старые также 2) | 1 |
| Андорра | | |
| Бельгия | A | A |
| Босния и Герцеговина | | |
| Болгария | | |
| Хорватия | A | A |

a) Лицензию CEPT
b) Лицензию класса "A"
c) Лицензию второй категории
d) Лицензию HAREC

**Вопрос № 33**

Где можно сдать международный экзамен на получение гармонизированного радиолюбительского экзаменационного сертификата HAREC?

a) Международных экзаменов на получение гармонизированного экзаменационного сертификата HAREC не существует. Каждая страна CEPT организует национальные экзамены в соответствии с темами, перечисленными в приложении № 6 рекомендаций T/R61-02
b) В штаб - квартире ITU в Вене
c) Заочно в интернете на сайте Европейского комитета по радиосвязи по адресу http://www.ero.dk
d) В штаб - квартире CEPT в Женеве

**Вопрос № 34**

Может ли гражданин России сдать экзамен на получение гармонизированного радиолюбительского экзаменационного сертификата HAREC за пределами России?

a) Нет, не может
b) Может, если он является членом национальной радиолюбительской организации
c) Да, может. Для этого гражданин России должен сдать национальный радиолюбительский экзамен в любой стране CEPT, на квалификационную

категорию (класс), соответствующую полной лицензии CEPT

d) Может - только в штаб - квартире ITU

**Вопрос № 35**

Как Регламентом радиосвязи Международного союза электросвязи определены цели любительской службы?

a) Самообучение, переговорная связь и технические исследования

b) Взаимная радиосвязь на территориях со слабым развитием сетей связи общего пользования

c) Такого определения нет

d) Бесплатная переговорная радиосвязь

**Вопрос № 36**

Как Регламентом радиосвязи Международного союза электросвязи определены лица, допущенные к любительской службе?

a) Такого определения нет

b) Лица, имеющие стационарную, либо мобильную радиостанцию

c) Лица, имеющие должное разрешение и занимающимися радиотехникой исключительно из личного интереса и без извлечения материальной выгоды

d) Лица, имеющие мобильную радиостанцию

**Вопрос № 37**

Как Регламентом радиосвязи Международного союза электросвязи определена Администрация связи?

a) Любое правительственное учреждение или служба, ответственное за развитие сетей связи в стране

b) Любая организация, осуществляющая надзор за использованием в стране радиочастотного спектра

c) Любое правительственное учреждение или служба, ответственное за выполнение обязательств по Уставу Международного союза электросвязи, по Конвенции Международного союза электросвязи и по Административным регламентам

d) Любая организация страны – участника, заявившая о том, что она администрирует сети связи в своей стране

**Вопрос № 38**

Какая из перечисленных любительских радиостанций вправе претендовать на то, что какая-либо из частот будет закреплена за ней постоянно или будет освобождена для ней в какой-то момент времени: радиостанция, участвующая в соревнованиях, радиостанция, участвующая в тренировке аварийной радиолюбительской службы, радиостанция, ведущая «круглый стол»?

a) Радиостанция, участвующая в тренировке аварийной радиолюбительской службы

b) Радиостанция, ведущая «круглый стол»?

c) Радиостанция, участвующая в соревнованиях

d) Ни одна из радиостанций

**Вопрос № 39**

Какие виды помех определены Регламентом радиосвязи Международного союза электросвязи?

a) Допустимая, недопустимая, неприемлемая
b) Допустимая, приемлемая, неприемлемая
c) Допустимая, приемлемая, вредная
d) Допустимая, недопустимая, вредная

**Вопрос № 40**

Как в соответствии с Регламентом радиосвязи Международного союза электросвязи называется помеха, существенно ухудшающая качество, затрудняющая или неоднократно прерывающая работу службы радиосвязи?

a) Критическая
b) Недопустимая
c) Вредная
d) Неприемлемая

**Вопрос № 41**

Как в соответствии с Регламентом радиосвязи Международного союза электросвязи называется помеха, согласованная Администрациями связи

a) Согласованная
b) Вредная
c) Критическая
d) Приемлемая

**Вопрос № 42**

Как в соответствии с Регламентом радиосвязи Международного союза электросвязи называется помеха, удовлетворяющая количественным критериям помехи и критериям совместного использования частот?

a) Вредная
b) Допустимая
c) Приемлемая
d) Согласованная

**Вопрос № 43**

Какое воздействие на систему радиосвязи в соответствии с Регламентом радиосвязи Международного союза электросвязи определяется как помеха?

a) Такого определения нет
b) Воздействие от работы любой радиостанции на вторичной основе
c) Воздействие, вызывающее дополнительную нагрузку на радиооператора

d) Воздействие, проявляющееся в любом ухудшении качества, ошибках или потере информации

**Вопрос № 44**

Радиостанция, работающая однополосной модуляцией с частотой несущей 7070 кГц и нижней боковой полосой по причине плохой линейности выходного каскада занимает полосу 7060 – 7070 кГц. Как в соответствии с Регламентом радиосвязи Международного союза электросвязи квалифицируется излучение этой радиостанции в полосе 7060 – 7067 кГц?

a) Вредное излучение
b) Побочное излучение
c) Внеполосное излучение
d) Недопустимое излучение

**Вопрос № 45**

Радиостанция, работающая однополосной модуляцией с частотой несущей 7070 кГц и нижней боковой полосой, по причине самовозбуждения выходного каскада излучает в двух полосах частот: 7067 – 7070 кГц и 10203 – 10206 кГц. Как в соответствии с Регламентом радиосвязи Международного союза электросвязи квалифицируется излучение этой радиостанции в полосе 10203 – 10206 кГц?

a) Вредное излучение
b) Внеполосное излучение
c) Побочное излучение
d) Недопустимое излучение

**Вопрос № 46**

Чем определяются условия использования выделенных полос радиочастот (частоты, вид связи, мощность) любительской радиостанцией, принадлежащей юридическому лицу?

a) Квалификационной категорией управляющего радиооператора
b) Стажем работы радиостанции
c) Формой собственности юридического лица
d) Квалификационной категорией руководителя организации – юридического лица

## Нормативные правовые акты Российской Федерации, касающиеся использования радиочастотного спектра РЭС любительской службы

**Вопрос № 47**

Какой из перечисленных диапазонов выделен любительской службе на первичной основе?

a) 2 м
b) 23 см
c) 70 см
d) 90 см

**Вопрос № 48**

Что должен делать радиооператор любительской радиостанции, ведущий передачу в диапазоне частот, выделенном любительской службе на вторичной основе, при требовании прекратить передачу со стороны радиостанции, работающей на первичной основе?

a) Продолжать передачу
b) Выяснить позывной радиостанции, работающей на первичной основе
c) Выяснить местоположение радиостанции, работающей на первичной основе
d) Прекратить передачу

**Вопрос № 49**

Для каких целей предназначена любительская и любительская спутниковая службы в Российской Федерации?

a) Для оказания помощи зарубежным странам в улучшении технического состояния сетей радиосвязи и технического мастерства обслуживающего персонала, а также для поощрения визитов зарубежных радиолюбителей
b) Для самореализации граждан в сфере любительской радиосвязи и радиоспорта, изучения, исследования и экспериментального использования новых технологий и видов радиосвязи, развития технического творчества детей и молодежи, социальной реабилитации граждан с ограниченными возможностями
c) Для разработки радиосхем, увеличения числа разработчиков радиосхем
d) Для обеспечения граждан Российской Федерации везде и всегда, где это возможно, бесплатными средствами связи, в том числе мобильными.

**Вопрос № 50**

Какие темы запрещены для радиообмена в эфире?

a) Только угрозы применения насилия, оскорбления и клевета
b) Только политика
c) Политика, религия коммерческая реклама, высказывания экстремистского характера, угрозы применения насилия, оскорбления и клевета
d) Для радиообмена в эфире нет запрещённых тем

**Вопрос № 51**

Какие сведения запрещены к передаче радиооператорам радиостанций любительской службы?

a) Сведения, составляющие государственную тайну
b) Сведения, полученные при прослушивании работы любительских радиостанций
c) Не регламентируется
d) Сведения, полученные от корреспондентов

**Вопрос № 52**

Какая организация контролирует выполнение правил и требований любительской

службы в России?

a) Союз радиолюбителей России (СРР)
b) Государственная комиссия по радиочастотам (ГКРЧ)
c) Роскомнадзор
d) Главный радиочастотный центр (ФГУП ГРЧЦ)

**Вопрос № 53**

Сколько категорий радиолюбителей установлено в России?

a) Пять
b) Четыре
c) Шесть
d) Три

**Вопрос № 54**

Сколько постоянных позывных сигналов может быть образовано любительской радиостанции?

a) Только один
b) Два, при этом второй — только для обучения
c) Нет ограничений
d) Три

**Вопрос № 55**

Какая категория предоставляет радиолюбителю в России наибольшие возможности работы в эфире?

a) Четвёртая
b) «Супер»
c) Первая
d) «Экстра»

**Вопрос № 56**

Какой максимальной мощностью разрешено производить передачи любительским радиостанциям четвертой категории?

a) Один ватт
b) Десять ватт
c) Пять ватт
d) Мощность не ограничена

**Вопрос № 57**

На каких диапазонах разрешено осуществлять передачи радиооператорам любительских радиостанций четвертой категории самостоятельно с собственной радиостанции?

a) На всех диапазонах, выделенных любительской службе в России
b) Только на диапазоне 160 метров

c) На диапазоне 160 метров и УКВ-диапазонах
d) Только на УКВ - диапазонах

**Вопрос № 58**

С каких радиостанций разрешено осуществлять передачи начинающим радиолюбителям, не имеющим категории?

a) С любых радиостанций только под непосредственным контролем управляющего оператора
b) С радиостанций 1 и 2 категории только под непосредственным контролем управляющего оператора
c) С радиостанций 1 категории только под непосредственным контролем управляющего оператора
d) Начинающим радиолюбителям, не имеющим категории, осуществлять передачи запрещено

**Вопрос № 59**

С каких радиостанций разрешено осуществлять передачи в диапазоне коротких волн радиооператорам любительских радиостанций четвёртой категории?

a) Радиооператорам любительских радиостанций четвёртой категории осуществлять передачи в диапазоне коротких волн запрещено
b) С радиостанций физических и юридических лиц, имеющих 1 категорию
c) С радиостанций физических и юридических лиц, имеющих 1, 2 и 3 категорию и только под непосредственным контролем управляющего оператора
d) С радиостанций физических и юридических лиц, имеющих 1, и 2 категорию

**Вопрос № 60**

Из каких частей состоит позывной сигнал?

a) Суффикс и астериск
b) Суффикс и приставка
c) Префикс и астериск
d) Префикс и суффикс

**Вопрос № 61**

Как правильно записывается позывной, произнесенный в эфире как "Роман-Жук-Три-Дмитрий-Анна-Василий"?

a) RW3DAV
b) RV3DAW
c) RQ3DAW
d) RG3DAV

**Вопрос № 62**

Как правильно записывается позывной, произнесенный в эфире как "Роман-Знак-Три-Дмитрий-Галина-Зинаида"?

a) RZ3DHZ
b) RZ3DGX
c) RZ3DGZ
d) RX3DGZ

**Вопрос № 63**

Как правильно записывается позывной, произнесенный в эфире как "Ульяна-Анна-Три-Щука-Жук-Иван-Краткий"?

a) UA3QVI
b) UA3QVJ
c) UA3VQJ
d) UA3VQIK

**Вопрос № 64**

Укажите позывной радиооператора любительской радиостанции из России

a) UA9AAA
b) UK8AAA
c) US5AAA
d) UN8AAA

**Вопрос № 65**

Какой из перечисленных ниже позывных используется для опознавания любительской радиостанции, установленной на автомобиле или речном судне?

a) UA3AA/s
b) UA3AA/m
c) UA3AA/mm
d) UA3AA/z

**Вопрос № 66**

Какой позывной сигнал использовал Э. Т. Кренкель?

a) UW3DI
b) R1FL
c) UA1FA
d) RAEM

**Вопрос № 67**

Кому принадлежал позывной сигнал RAEM?

a) Кудрявцев Ю. Н.
b) Кренкель Э. Т.
c) Лаповок Я. С.
d) Лбов Ф. А.

**Вопрос № 68**

Укажите позывной сигнал любительской радиостанции, принадлежащей ветерану Великой Отечественной войны?

a) RR3DH
b) R73SRR
c) U3DI
d) R3DAAD/B

**Вопрос № 69**

Укажите позывной сигнал любительской радиостанции четвёртой категории

a) R73SRR
b) U3DI
c) R3DAAD
d) RR3DH

**Вопрос № 70**

Какие префиксы позывных сигналов выделены для радиолюбителей России?

a) R0 - R9, RA0 - RZ9, UA0-UI9
b) RA0 - RZ9
c) UA0-UZ9
d) RA0 - RZ9, UA0-UZ9

**Вопрос № 71**

Какой мощностью работает радиостанция любительской службы с позывным сигналом UA3AA/QRP?

a) Более 200 Ватт
b) Нельзя определить
c) 5 Ватт, или менее
d) Более 1000 Ватт

**Вопрос № 72**

Когда радиооператор любительской радиостанции может использовать свою любительскую радиостанцию для передачи "SOS" или "MAYDAY" на радиочастотах, выделенных другим службам радиосвязи?

a) Когда передано штормовое предупреждение
b) Только в определённое время (через 15 или 30 минут после начала часа)
c) Никогда
d) В исключительных случаях и только при непосредственной угрозе жизни и здоровью граждан

**Вопрос № 73**

Разрешено ли радиолюбительской станции передавать музыку?

a) Разрешено только в вечернее время
b) Не разрешено, кроме передачи музыкальных позывных
c) Не разрешено
d) Разрешено на частотах выше 433 МГц

**Вопрос № 74**

При каких условиях радиооператор любительской радиостанции может самостоятельно осуществлять передачи с принадлежащей ему радиостанции?

a) При наличии у радиооператора членского билета Союза радиолюбителей России
b) При наличии у радиооператора Разрешения на эксплуатацию радиостанции
c) При наличии у радиооператора Сертификата соответствия на радиостанцию
d) При наличии у радиооператора эксплуатационной и технической квалификации, позывного сигнала, регистрации РЭС, а также выполнении Решения ГКРЧ по любительской службе

**Вопрос № 75**

Какая организация образует позывной сигнал радиостанции любительской службы?

a) Государственная комиссия по радиочастотам
b) Радиочастотная служба, состоящая из Главного радиочастотного центра, а также радиочастотных центров Федеральных округов и их филиалов в Республиках, краях и областях
c) Союз радиолюбителей России
d) Территориальное управление Роскомнадзора

**Вопрос № 76**

Сколько Свидетельств о регистрации радиоэлектронного средства (РЭС), должен получить радиооператор любительской радиостанции?

a) По одному на каждое радиоэлектронное средство (трансивер)
b) Только одно
c) Одно на позывной и по одному на каждый трансивер
d) Максимум два: одно на основное место жительства и одно на дачу

**Вопрос № 77**

Может ли радиолюбитель допустить другого радиолюбителя, не имеющего позывного, для работы со своей радиостанции?

a) Может только под личным контролем
b) Может только под контролем Роскомнадзора
c) Может только под контролем Радиочастотной службы
d) Не может

**Вопрос № 78**

Эксплуатация радиоэлектронных средств без специального разрешения (лицензии), если

такое разрешение (лицензия) обязательно (обязательна) влечёт административное наказание физического лица в виде: ?

a) Предупреждение в письменной форме
b) Административный арест физического лица на срок до пятнадцати суток
c) Лишение специального права, предоставленного физическому лицу на три года
d) Наложение административного штрафа на физическое лицо с конфискацией радиоэлектронных средств или без таковой

**Вопрос № 79**

Каким документом российским радиолюбителям выделяются полосы радиочастот для проведения радиосвязей?

a) Постановлением Правительства РФ (ППРФ)
b) Решением Госинспекции электросвязи РФ (ГИЭ)
c) Решением Государственной комиссии по радиочастотам (ГКРЧ)
d) Решением Министерства внутренних дел (МВД)

**Вопрос № 80**

Имеет ли право лицо, не имеющее квалификации радиолюбителя (категории), осуществлять самостоятельно передачи на зарегистрированной любительской радиостанции, переданной ему по доверенности?

a) Да, только в случае, если доверенность заверена нотариально
b) Да, при наличии разрешения полиции
c) Да
d) Нет. Лицо, не имеющее квалификации радиолюбителя, может осуществлять передачи только под контролем управляющего оператора, указанного в Свидетельстве о регистрации РЭС

**Вопрос № 81**

Что определяется Свидетельством об образовании позывного сигнала опознавания?

a) Только позывной сигнал любительской радиостанции
b) Квалификационная категория радиооператора любительской радиостанции и позывной сигнал опознавания радиостанций
c) Свидетельство об образовании позывного сигнала опознавания является разрешением на осуществление радиолюбителем передач с любых радиостанций
d) Только квалификационная категория радиооператора любительской радиостанции

**Вопрос № 82**

В каком случае радиооператор любительской радиостанции может не вести аппаратный журнал?

a) При использовании стационарной радиостанции в полосах радиочастот выше 30 МГц
b) При проведении радиосвязей цифровыми видами связи
c) При использовании мобильной радиостанции в полосах радиочастот выше 30 МГц

d) При проведении радиосвязей с местными корреспондентами

**Вопрос № 83**

Какой минимальный объём информации фиксируется в аппаратном журнале любительской радиостанции?

a) Позывной корреспондента и оба рапорта
b) Позывной корреспондента, его имя и местонахождение, используемая аппаратура и антенны, краткая характеристика погодных условий
c) Дата и время проведения радиосвязи
d) Дата и время проведения радиосвязи, диапазон и вид работы, позывной корреспондента

**Вопрос № 84**

Какой минимальный объём информации фиксируется в аппаратном журнале любительского ретранслятора или радиомаяка?

a) При работе любительских ретрансляторов и радиомаяков аппаратный журнал не ведётся
b) Выходная мощность и потребляемый ток
c) Список позывных сигналов допущенных корреспондентов
d) Время включения и выключения

**Вопрос № 85**

Сколько времени должен храниться аппаратный журнал любительской радиостанции?

a) Не менее шести месяцев после того, как он начат
b) Не менее одного года после внесения в него последних сведений
c) Вечно
d) Не менее трёх лет после внесения в него последних сведений

**Вопрос № 86**

Обязательно ли переносить сведения в аппаратный журнал любительской радиостанции из отдельного журнала учёта радиосвязей, проведённых в соревнованиях?

a) Обязательно, если учёт связей в соревнованиях вёлся с использованием компьютера
b) Нет
c) Обязательно, если учёт связей в соревнованиях вёлся на бумажном носителе
d) Да

**Вопрос № 87**

Можно ли вносить в аппаратный журнал любительской радиостанции какую-либо информацию помимо обязательной

a) Можно вносить дополнительную информацию только об используемой аппаратуре и погодных условиях
b) Можно вносить дополнительную информацию, только переданную корреспондентом

c) Нельзя
d) Можно вносить любую дополнительную информацию

**Вопрос № 88**

Какая полоса частот двухметрового диапазона предназначена для работы частотной модуляцией (FM) без использования наземных ретрансляторов и радиолюбительских спутников?

a) 145,206-145,594 МГц
b) 145 - 146 МГц
c) 144.0 - 144.5 МГц
d) 144 - 146 МГц

**Вопрос № 89**

Каков разнос частот приёма и передачи любительского ретранслятора на диапазоне 70 см?

a) 6 МГц
b) 600 кГц
c) 1,6 МГц
d) 100 кГц

**Вопрос № 90**

Каков разнос частот приёма и передачи любительского ретранслятора на диапазоне 2 м?

a) 100 кГц
b) 1,6 МГц
c) 6 МГц
d) 600 кГц

**Вопрос № 91**

Каков разнос частот приёма и передачи любительского ретранслятора на диапазоне 23 см?

a) 100 кГц
b) 600 кГц
c) 6 МГц
d) 1,6 МГц

**Вопрос № 92**

Какое сообщение может регулярно передавать любительский ретранслятор азбукой Морзе?

a) Новости для радиолюбителей
b) Значение температуры ретранслятора и напряжение питания
c) Телеметрию
d) Позывной сигнал ретранслятора

**Вопрос № 93**

Какие станции пользуются преимуществом при проведении радиосвязей через любительский ретранслятор?

a) Стационарные
b) Местные
c) Иностранные
d) Носимые и возимые

**Вопрос № 94**

Что может потребоваться передавать вашей радиостанции одновременно с речевым сигналом для проведения QSO через любительский ретранслятор?

a) Позывной сигнал владельца ретранслятора
b) Субтон
c) Звук высокого тона, указывающий на окончание передачи
d) Позывной сигнал ретранслятора

**Вопрос № 95**

Какой экзаменационной программе CEPT соответствуют вопросы на четвёртую категорию?

a) Сообщению ECC 89 (ENTRY LEVEL)
b) Сообщению CEPT ERC32 (ARNEC)
c) Рекомендации CEPT T/R 61-02 (HAREC). Дополнительно требуется продемонстрировать умение принимать на слух текст азбукой Морзе со скоростью 60 знаков в минуту
d) Рекомендации CEPT T/R 61-02 (HAREC)

**Вопрос № 96**

Какой экзаменационной программе CEPT соответствуют вопросы на третью категорию?

a) Рекомендации CEPT T/R 61-02 (HAREC). Дополнительно требуется продемонстрировать умение принимать на слух текст азбукой Морзе со скоростью 60 знаков в минуту
b) Сообщению CEPT ERC32 (ARNEC)
c) Рекомендации CEPT T/R 61-02 (HAREC)
d) Сообщению ECC 89 (ENTRY LEVEL)

**Вопрос № 97**

Какой экзаменационной программе CEPT соответствуют вопросы на вторую категорию?

a) Рекомендации CEPT T/R 61-02 (HAREC). Дополнительно требуется продемонстрировать умение принимать на слух текст азбукой Морзе со скоростью 60 знаков в минуту
b) Сообщению ECC 89 (ENTRY LEVEL)
c) Рекомендации CEPT T/R 61-02 (HAREC)

d) Сообщению CEPT ERC32 (ARNEC)

**Вопрос № 98**

Какой экзаменационной программе CEPT соответствуют вопросы на первую категорию?

a) Рекомендации CEPT T/R 61-02 (HAREC). Дополнительно требуется продемонстрировать умение принимать на слух текст азбукой Морзе со скоростью 60 знаков в минуту
b) Сообщению CEPT ERC32 (ARNEC)
c) Сообщению ECC 89 (ENTRY LEVEL)
d) Рекомендации CEPT T/R 61-02 (HAREC)

**Вопрос № 99**

Какова максимально разрешенная мощность любительской радиостанции первой квалификационной категории в диапазоне 1810-2000 кГц?

a) 10 Вт
b) 500 Вт
c) 100 Вт
d) 1000 Вт

## Правила и процедуры установления радиосвязи, ведения и окончания радиообмена

**Вопрос № 100**

Как осуществляется общий вызов (CQ) при голосовой передаче?

a) Сначала «Всем», затем несколько раз позывной, затем «приём»
b) Сначала «Всем», затем несколько раз имя
c) Несколько раз называется свой самостоятельно придуманный «ник»
d) Несколько раз называется свой позывной

**Вопрос № 101**

Что необходимо сделать перед передачей общего вызова (CQ)?

a) Убедиться, что операторам других станций не будет создано помех
b) Несколько раз перевести радиостанцию в режим передачи
c) Несколько раз передать свой позывной
d) Дать короткий общий вызов

**Вопрос № 102**

Как следует отвечать на голосовой общий вызов (CQ)?

a) Назвать позывной вызывающей станции, по крайней мере, пять раз по буквам, затем слово "здесь", затем Ваш позывной, по крайней мере, один раз
b) Назвать позывной вызывающей станции, по крайней мере, три раза, затем слово "здесь", затем Ваш позывной, по крайней мере, пять раз по буквам

c) Назвать позывной вызывающей станции, по крайней мере, один раз, затем слово "здесь", затем Ваш позывной по буквам
d) Назвать позывной вызывающей станции, по крайней мере, 10 раз, затем слово "здесь", затем Ваш позывной по крайней мере дважды

**Вопрос № 103**

Каковы права радиооператоров любительских радиостанций, желающих использовать одну и ту же свободную частоту?

a) Радиооператор станции, мощность которой меньше, должен уступить частоту оператору станции, мощность которой больше
b) Радиооператоры станций второго и третьего районов ITU должны уступить частоту радиооператорам станций первого района ITU
c) Радиооператор станции низшей категории должен уступить частоту оператору станции высшей категории
d) Радиооператоры обеих станций имеют равные права для работы на частоте

**Вопрос № 104**

Как следует выбирать мощность радиостанции при проведении радиосвязи?

a) Мощность радиостанции не имеет значения
b) Всегда необходимо устанавливать максимально возможную мощность
c) Всегда необходимо устанавливать минимально возможную мощность
d) Необходимо устанавливать минимальную мощность, достаточную для обеспечения уверенного приема вашего сигнала корреспондентом

**Вопрос № 105**

Разрешается ли изменять частоту радиостанции, находящейся в режиме передачи?

a) Да, только за границами любительских диапазонов
b) Да, только для компенсации допплеровского сдвига радиочастоты при проведении радиосвязи с использованием любительских ретрансляторов, установленных на борту космических аппаратов
c) Да
d) Нет

**Вопрос № 106**

Что следует сделать любительским станциям сразу после обмена позывными и рапортами на вызывной частоте?

a) Назвать свои позывные сигналы и продолжить радиообмен
b) Ограничений на радиообмен на вызывной частоте не существует
c) Немедленно закончить радиообмен
d) Либо закончить радиообмен, либо перейти на другую частоту для продолжения радиообмена

**Вопрос № 107**

В каком порядке при проведении QSO голосовыми видами связи называются позывные?

a) Свой позывной, затем - позывной корреспондента
b) Не имеет значения
c) Позывной корреспондента, затем свой
d) Всегда только свой позывной

**Вопрос № 108**

В каком порядке даются оценки сигнала корреспондента при передаче рапорта по системе RST?

a) Разбираемость, слышимость (сила сигнала), тон
b) Слышимость (сила сигнала), разбираемость, тон
c) Тон, слышимость (сила сигнала), разбираемость
d) Тон, разбираемость, слышимость (сила сигнала)

**Вопрос № 109**

Что означает "Ваш сигнал - пять девять плюс 20 дБ..."?

a) Полоса Вашего сигнала на 20 децибел выше линейности
b) Измеритель относительной силы сигнала вашего корреспондента показывает значение, на 20 дБ превышающее отметку в 9 баллов по шкале «S»
c) Повторите Вашу передачу на частоте на 20 кГц выше
d) Сила Вашего сигнала увеличилась в 100 раз

**Вопрос № 110**

Какой рапорт (RS) при голосовой связи нужно дать радиостанции, которую слышно очень громко и при этом вся передаваемая ей информация разбирается полностью?

a) 57
b) 59
c) 599
d) 39

**Вопрос № 111**

Какой рапорт (RS) при голосовой связи нужно дать радиостанции, которую слышно очень громко, но из-за плохого качества модуляции отдельные слова принять невозможно?

a) 599
b) 59
c) 49
d) 73

**Вопрос № 112**

Каков высший балл оценки разбираемости сигналов корреспондента по системе RS или RST?

a) 5 баллов
b) 1 балл
c) 9 баллов
d) 59 баллов

**Вопрос № 113**

Каков высший балл оценки слышимости (силы сигнала) корреспондента по системе RS или RST?

a) 5 баллов
b) 9 баллов
c) 59 баллов
d) 1 балл

**Вопрос № 114**

С какой целью используются кодовые слова фонетического алфавита?

a) Для повышения разборчивости при передаче позывных сигналов и слов сообщений в условиях помех
b) Для оценки разбираемости сигналов корреспондента
c) Для передачи общего вызова
d) Для оценки слышимости (силы сигнала) корреспондента

**Вопрос № 115**

Какие радиолюбительские диапазоны относятся к ультракоротковолновым?

a) 10 м, 2 м, 70 см
b) 10 м, 2 м
c) Все диапазоны выше 30 МГц
d) 433 МГц и выше

**Вопрос № 116**

Как радиооператор должен вызывать корреспондента в любительском ретрансляторе, если он знает позывной корреспондента?

a) Назвать позывной вызываемой станции, затем назвать свой позывной
b) Сказать "Брэк, брэк - 73", затем назвать позывной вызываемой станции
c) Сказать три раза "CQ", затем назвать позывной вызываемой станции
d) Подождать пока станция даст "CQ", затем ответить ей

**Вопрос № 117**

Как правильно включиться в разговор в любительском ретрансляторе?

a) Назвать Ваш позывной во время паузы между передачами
b) Немедленно передать: "Брэк - брэк!", чтобы показать, что Вы сильно хотите принять участие в разговоре
c) Включить усилитель мощности и перекрыть всех, кто работает на передачу

d) Дождаться окончания передачи и начать вызывать необходимую станцию

**Вопрос № 118**

Почему следует делать короткие паузы между передачами при использовании любительского ретранслятора?

a) Для проверки КСВ ретранслятора
b) Чтобы ретранслятор не сильно нагревался
c) Чтобы успеть сделать запись в аппаратном журнале
d) Чтобы послушать, не просит ли кто-либо еще предоставить ему возможность воспользоваться ретранслятором

**Вопрос № 119**

Почему передачи через любительский ретранслятор должны быть короткими?

a) Длинные передачи могут затруднить пользование любительским ретранслятором в аварийной ситуации
b) Чтобы дать возможность ответить слушающим операторам-нерадиолюбителям
c) Чтобы повысить вероятность проведения связей на большие расстояния
d) Чтобы проверить, не отключился ли оператор станции, находящейся на приеме

**Вопрос № 120**

Зачем при работе через любительский ретранслятор, установленный на спутнике, необходимо контролировать излучаемую мощность своей радиостанции?

a) Чтобы уменьшить допплеровский сдвиг частоты ретранслятора
b) Чтобы ретранслятор не сильно нагревался
c) Чтобы Вас всегда было хорошо слышно
d) Чтобы избежать перегрузки линейного тракта ретранслятора (транспондера)

**Вопрос № 121**

Каким Q-кодом обозначается слово "радиосвязь"?

a) QSO
b) QSL
c) QSY
d) QRZ

**Вопрос № 122**

Каким Q-кодом обозначается выражение "изменение частоты"?

a) QSY
b) QRG
c) QRT
d) QRZ

**Вопрос № 123**

Каким Q-кодом обозначается выражение "прекращение работы в эфире"?

a) QRM
b) QRT
c) QRN
d) QRZ

**Вопрос № 124**

Каким Q-кодом обозначается выражение "атмосферные помехи"?

a) QRM
b) QRT
c) QRN
d) QRZ

**Вопрос № 125**

Каким Q-кодом обозначается выражение "помехи от других радиостанций"?

a) QRT
b) QRN
c) QRZ
d) QRM

**Вопрос № 126**

Каким Q-кодом обозначается выражение "станция малой (менее 5 Ватт) мощности"?

a) QRZ
b) QRP
c) QRM
d) QRO

**Вопрос № 127**

Каким Q-кодом обозначается выражение "станция большой мощности"?

a) QRM
b) QRO
c) QRZ
d) QRP

**Вопрос № 128**

С какой периодичностью должен передаваться собственный позывной любительской радиостанции при проведении радиосвязи?

a) В начале и в конце радиосвязи, а во время радиосвязи - не реже одного раза за десять минут
b) Один раз за все время радиосвязи, в её конце
c) Один раз за все время радиосвязи, в её начале
d) Никогда

**Вопрос № 129**

Что представляет собой карточка - квитанция (QSL)?

a) Квитанция об оплате услуг Радиочастотной службы
b) Визитная карточка любительской радиостанции
c) Документ, подтверждающий проведение любительской радиосвязи
d) Почтовая карточка

## Виды радиосвязи (телефония, телеграфия, цифровые виды связи и передача изображений)

**Вопрос № 130**

Для чего предназначен любительский ретранслятор?

a) Для соревнований по радиоспорту
b) Для увеличения возможностей по проведению QSO переносных и мобильных радиостанций
c) Для длительных бесед на интересные темы
d) Для передачи радиолюбительских новостей

**Вопрос № 131**

Как обозначается вид работы «телеграф»?

a) RTTY
b) AM
c) CW
d) FM

**Вопрос № 132**

Как обозначается вид работы «частотная модуляция»?

a) CW
b) AM
c) RTTY
d) FM

**Вопрос № 133**

Как обозначается вид работы - «амплитудная модуляция»?

a) CW
b) AM
c) FM
d) RTTY

**Вопрос № 134**

Какие из перечисленных видов работы предназначены для передачи голоса?

a) FM, AM, SSB
b) CW
c) RTTY
d) PSK

**Вопрос № 135**

Какой из перечисленных видов работы предназначен для передачи текста?

a) RTTY
b) AM
c) FM
d) SSB

**Вопрос № 136**

Как графически изображается сигнал прямоугольной формы?

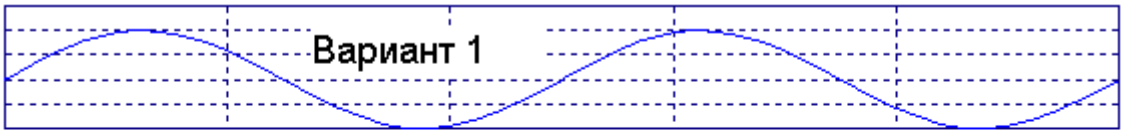


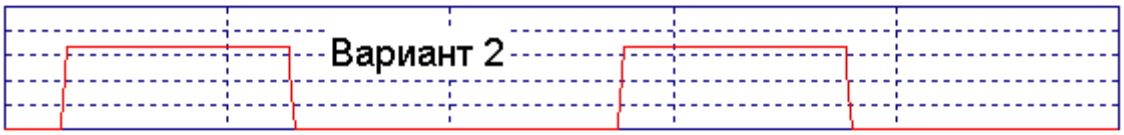


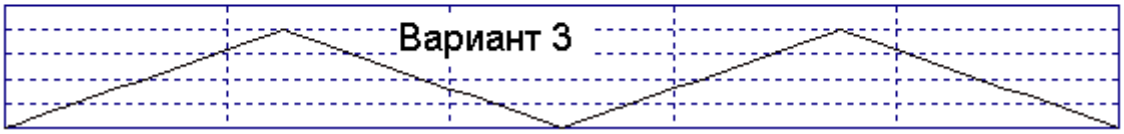


a) Вариант 1
b) Вариант 2
c) Вариант 3
d) На приведённом рисунке сигнала прямоугольной формы нет

**Вопрос № 137**

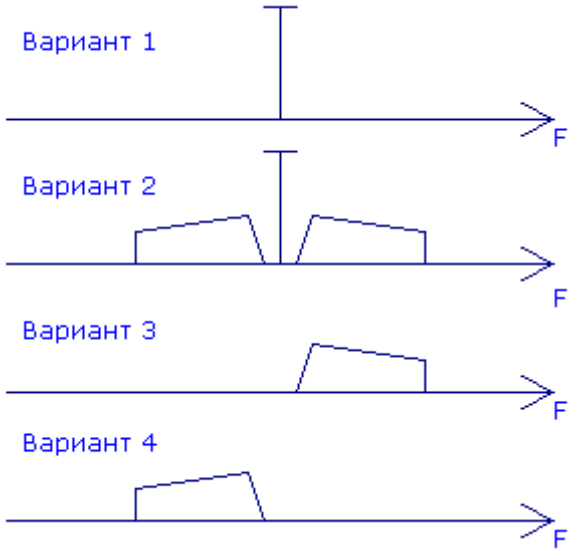

Как графически изображается спектр непрерывного синусоидального сигнала?

a) Вариант 1
b) Вариант 2
c) Вариант 3
d) Вариант 4

**Вопрос № 138**

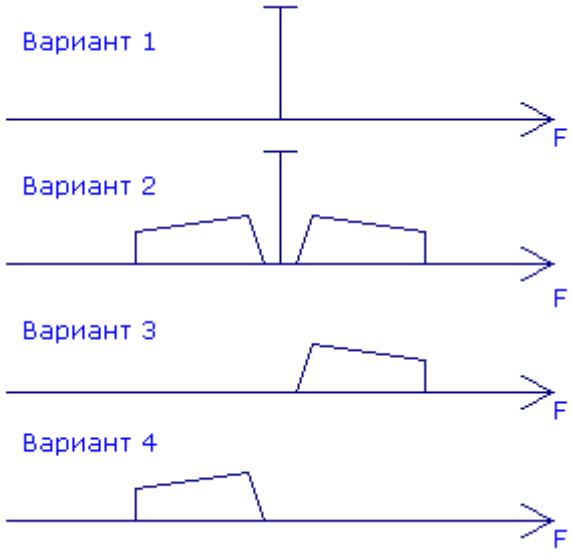

Как графически изображается спектр сигнала при амплитудной модуляции?

a) Вариант 3
b) Вариант 1
c) Вариант 2
d) Вариант 4

**Вопрос № 139**

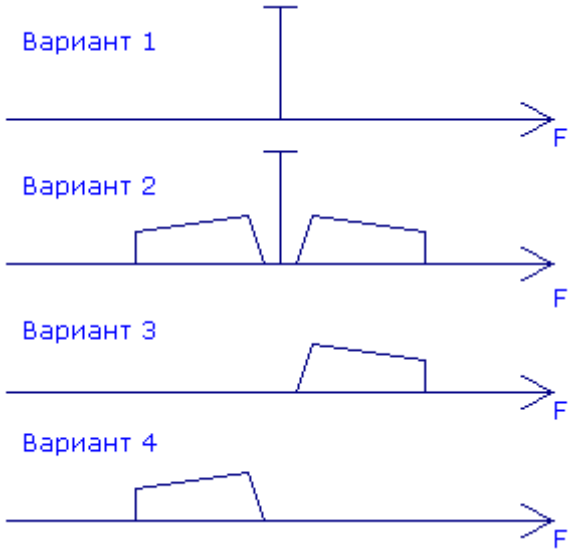

Как графически изображается спектр сигнала при однополосной модуляции с верхней боковой полосой?

a) Вариант 2
b) Вариант 1
c) Вариант 4
d) Вариант 3

**Вопрос № 140**

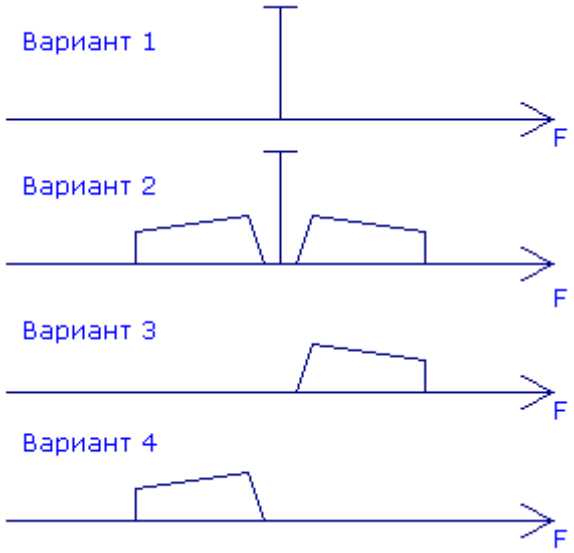

Как графически изображается спектр сигнала при однополосной модуляции с нижней боковой полосой?

a) Вариант 1
b) Вариант 2
c) Вариант 3
d) Вариант 4

**Вопрос № 141**

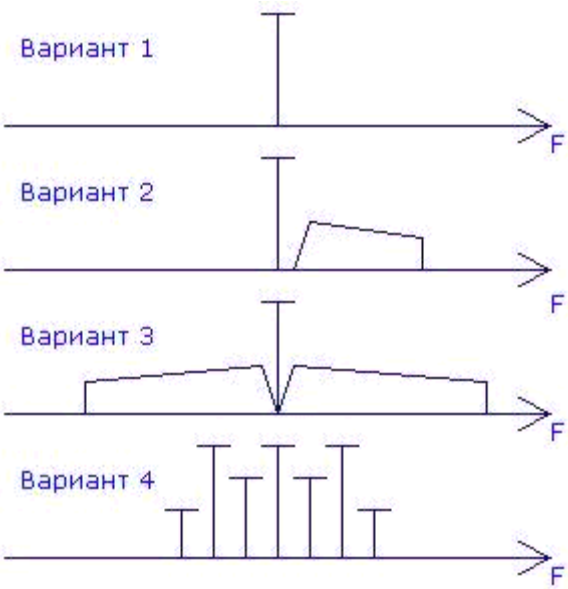

Как графически изображается спектр сигнала при частотной (фазовой) модуляции?

a) Вариант 1
b) Вариант 2
c) Вариант 3
d) Вариант 4

**Вопрос № 142**

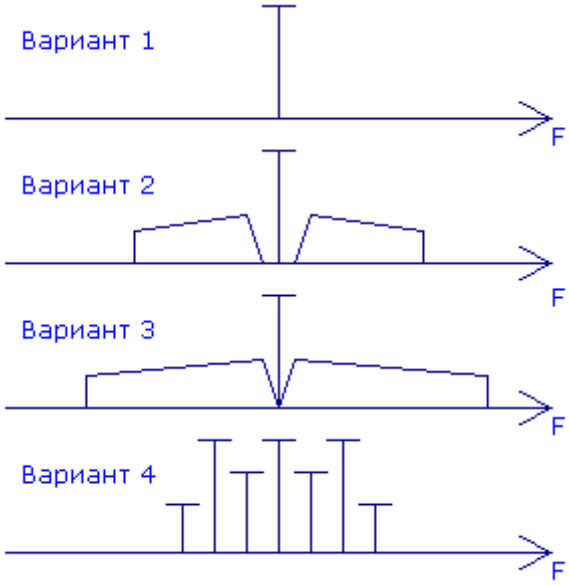

Как графически изображается спектр сигнала при многопозиционной фазовой модуляции?

a) Вариант 1
b) Вариант 2
c) Вариант 3
d) Вариант 4

**Вопрос № 143**

Что характеризует коэффициент модуляции при амплитудной модуляции?

a) Коэффициент модуляции при амплитудной модуляции характеризует ширину

амплитудной модуляции и соотношение между несущей частотой и шириной спектра

b) Коэффициент модуляции при амплитудной модуляции характеризует способность передавать высокочастотные сигналы

c) Коэффициент модуляции при амплитудной модуляции характеризует глубину амплитудной модуляции и соотношение между уровнями несущей и боковых полос

d) Коэффициент модуляции при амплитудной модуляции характеризует способность передавать низкочастотные сигналы

**Вопрос № 144**

Как связаны девиация частоты и индекс модуляции при частотной модуляции

a) Индекс модуляции при частотной модуляции определяется как разность между максимальной девиацией частоты (за один период модулирующего сигнала) и частотой модуляции

b) Индекс модуляции при частотной модуляции определяется как отношение частоты модуляции к максимальной девиации частоты (за один период модулирующего сигнала)

c) Индекс модуляции при частотной модуляции определяется как произведение максимальной девиации частоты (за один период модулирующего сигнала) на частоту модуляции

d) Индекс модуляции при частотной модуляции определяется как отношение максимальной девиации частоты (за один период модулирующего сигнала) к частоте модуляции

**Вопрос № 145**

Как связаны скорость передачи символов в цифровых видах связи и ширина полосы сигнала?

a) Чем выше скорость передачи символов, тем уже полоса сигнала

b) Чем выше скорость передачи символов, тем шире полоса сигнала

c) Полоса сигнала не зависит от скорости передачи символов

d) Полоса сигнала зависит только от частоты, на которой ведётся передача

**Вопрос № 146**

Какую полосу частот занимает спектр сигнала при однополосной модуляции с нижней боковой полосой, если частота подавленной несущей равна 7060 кГц, а полоса звукового модулирующего сигнала равна 300…3000 Гц?

a) 7059,7 - 7060,3 кГц

b) 7060,3 – 7063,0 кГц

c) 7057,0 – 7063,0 кГц

d) 7057,0 – 7059,7 кГц

**Вопрос № 147**

Какую полосу частот занимает спектр сигнала при однополосной модуляции с верхней

боковой полосой, если частота подавленной несущей равна 14350 кГц, а полоса звукового модулирующего сигнала равна 300…3000 Гц?

a) 14350,3 – 14353 кГц
b) 14347 – 14349,7 кГц
c) 14650 -17350 кГц
d) 14347 – 14353 кГц

**Вопрос № 148**

Какую полосу частот занимает спектр сигнала при частотной модуляции с индексом модуляции равным 2, если частота несущей равна 29500 кГц, а полоса звукового модулирующего сигнала равна 300…3000 Гц?

a) 29499,7 – 29500,3 кГц
b) 29494 – 29506 кГц
c) 29497 – 29503 кГц
d) 29488 – 29500 кГц

**Вопрос № 149**

Какую полосу частот занимает спектр сигнала при амплитудной модуляции, если частота несущей равна 144500 кГц, а полоса звукового модулирующего сигнала равна 300…3000 Гц?

a) 144497 – 144499,7 кГц
b) 144497 – 144503 кГц
c) 144500,3 – 144503 кГц
d) 144800 – 147500 кГц

## Теория радиосистем (передатчики, приемники, антенны и распространение радиоволн)

**Вопрос № 150**

В каком случае рекомендуется включать малошумящий предварительный усилитель (PREAMP), установленный на входе приёмника радиостанции?

a) При высоком уровне внешнего шума
b) При приёме сильных сигналов
c) При недостаточной громкости сигнала в головных телефонах
d) При приёме слабых сигналов

**Вопрос № 151**

В каком случае рекомендуется включать аттенюатор (ATT)?

a) При недостаточной мощности усилителя звуковой частоты
b) При приёме слабых сигналов
c) При приёме сильных сигналов
d) При недостаточной мощности выходного каскада

**Вопрос № 152**

В каких случаях НЕ рекомендуется включать компрессор речевого сигнала (PROC, COMP)?

a) Включать компрессор нужно всегда
b) При работе с динамическим микрофоном
c) Если в микрофон попадает много постороннего шума
d) Если у оператора сильный голос

**Вопрос № 153**

В каком режиме работы радиостанции есть высокая вероятность выхода из строя выходного каскада?

a) При включении режима передачи при отключенном микрофоне
b) При подключении к радиостанции компьютера с нелицензионной операционной системой Windows
c) При включении режима передачи без подключенной антенны
d) При включении высокоомных телефонов вместо низкоомных

**Вопрос № 154**

Что представляет собой субтон (TONE, T, CTCSS)?

a) Звук высокого тона, указывающий на окончание передачи
b) Сигнал, используемый для работы азбукой Морзе
c) Двухчастотный сигнал для проверки линейности выходного каскада передатчика
d) Низкочастотный звуковой сигнал, передающийся в эфир вместе с речью оператора

**Вопрос № 155**

С какой целью передаётся субтон (TONE, T, CTCSS)?

a) Для настройки выходного каскада передатчика
b) Для работы азбукой Морзе
c) Для автоматического перехода радиостанции в режим передачи
d) Для автоматического опознавания сигналов одной или нескольких радиостанций

**Вопрос № 156**

Что произойдёт со включенной радиостанцией, если нажать кнопку PTT (TRANSMIT, SEND)?

a) Радиостанция перейдёт в режим приёма
b) Радиостанция перейдёт в режим передачи
c) Отключится микрофон
d) Выключится питание

**Вопрос № 157**

Какова общепринятая цветовая маркировка проводов, идущих от радиостанции (трансивера) к внешнему блоку питания?

a) Чёрный - плюс, белый - минус
b) Чёрный - плюс, красный - минус
c) Красный - плюс, чёрный - минус
d) Красный - плюс, белый - минус

**Вопрос № 158**

Какую функцию в радиостанции выполняет ручка расстройки (RIT)?
a) Изменяет усиление по промежуточной частоте
b) Регулирует громкость приёмника
c) Расстраивает выходной контур выходного каскада
d) Изменяет частоту приёма при неизменной частоте передачи

**Вопрос № 159**

Что произойдёт со включенной радиостанцией, если включить голосовое управление радиостанцией (VOX) и произнести перед микрофоном громкий звук?
a) Включится шумоподавитель
b) Радиостанция перейдёт в режим приёма
c) Радиостанция перейдёт в режим передачи
d) Выключится питание радиостанции

**Вопрос № 160**

Что отображается на индикаторе радиостанции, градуированном в делениях шкалы «S»?
a) Уровень собственных шумов приёмника
b) Чувствительность микрофонного входа радиостанции
c) Громкость сигналов на выходе усилителя звуковой частоты радиостанции
d) Сила сигнала принимаемых радиостанций, выраженная в баллах

**Вопрос № 161**

Что отображается на индикаторе радиостанции, имеющем обозначение «PWR» («POWER», «Po»)?
a) Уровень мощности на выходе передатчика
b) Ток потребления радиостанции
c) Уровень шумов приёмника
d) Чувствительность микрофонного входа радиостанции

**Вопрос № 162**

При работе в двухметровом диапазоне на индикаторе частоты настройки радиостанции отображаются цифры «145.475.00». Какова частота настройки радиостанции?
a) 145 Мегагерц и 475 килогерц
b) 14547500 герц
c) 145475 герц
d) 145475 Мегагерц

**Вопрос № 163**

Какую функцию в радиостанции выполняет схема автоматической регулировки усиления (AGC)?

a) Поддерживает на постоянном уровне выходную мощность радиостанции
b) Поддерживает принимаемые сигналы радиостанций на одном уровне громкости
c) Обеспечивает плавность вращения ручки настройки частоты
d) Обеспечивает постоянное усилие на рычаг телеграфного манипулятора

**Вопрос № 164**

Что произойдёт с показаниями индикатора уровня выходной мощности (PWR) при передаче в режиме FM и увеличении усиления микрофонного усилителя?

a) Показания увеличатся
b) Показания уменьшатся
c) Предсказать невозможно
d) Изменений не произойдёт

**Вопрос № 165**

Что произойдёт с показаниями индикатора уровня выходной мощности (PWR) при передаче в режиме SSB и сильном уменьшении усиления микрофонного усилителя?

a) Изменения показаний предсказать невозможно
b) Показания сильно увеличатся
c) Показания сильно уменьшатся
d) Изменения показаний не произойдёт

**Вопрос № 166**

Что произойдёт при установке слишком большого коэффициента усиления микрофонного усилителя радиостанции?

a) Упадёт выходная мощность
b) Сигнал радиостанции будет передаваться с искажениями
c) Сигнал радиостанции передаваться не будет
d) Ничего не произойдёт

**Вопрос № 167**

Для чего предназначен интерфейс «CAT»?

a) Для подключения к радиостанции дополнительной антенны
b) Для обмена данными между компьютером и радиостанцией
c) Для подключения к радиостанции внешних динамиков
d) Для передачи данных из радиостанции в сеть Интернет

**Вопрос № 168**

Для чего предназначен шумоподавитель (SQUELCH, SQL)?

a) Для подавления шума при отсутствии на частоте приёма работающих радиостанций
b) Для подключения к радиостанции внешних динамиков
c) Для передачи данных из радиостанции в сеть Интернет
d) Для обмена данными между компьютером и радиостанцией

**Вопрос № 169**

Что в радиостанции переключает кнопка «USB - LSB»?

a) Верхнюю и нижнюю боковые полосы при работе SSB
b) Верхнюю и нижнюю боковые полосы при работе FM
c) Повышенный и пониженный уровень мощности
d) Субтон

**Вопрос № 170**

Что представляет собой полудуплекс (QSK)?

a) Режим работы, при котором половину времени занимает передача и половину приём
b) Режим работы, при котором приём возможен в паузах между нажатиями ключа
c) Режим работы выходного каскада радиостанции с половинным уровнем мощности
d) Работа на двух разнесённых частотах

**Вопрос № 171**

Какова наиболее вероятная причина громкого, но при этом полностью неразборчивого приёма сигналов радиостанций в режиме SSB?

a) Мала чувствительность радиостанции
b) Выключен малошумящий предварительный усилитель (PREAMP)
c) Включена расстройка (RIT)
d) Неправильно выбрана боковая полоса

**Вопрос № 172**

Какой фильтр в тракте промежуточной частоты радиостанции лучше всего подходит для приёма сигналов в режиме SSB?

a) С шириной полосы пропускания 6 кГц
b) С шириной полосы пропускания 10 кГц
c) С шириной полосы пропускания 500 Гц
d) С шириной полосы пропускания 3 кГц

**Вопрос № 173**

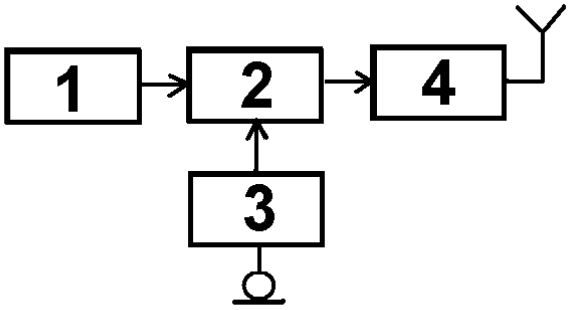

На функциональной схеме изображён FM - передатчик. Чем является блок, обозначенный цифрой 4?

a) Усилителем мощности
b) Модулятором
c) Задающим генератором
d) Микрофонным усилителем

**Вопрос № 174**

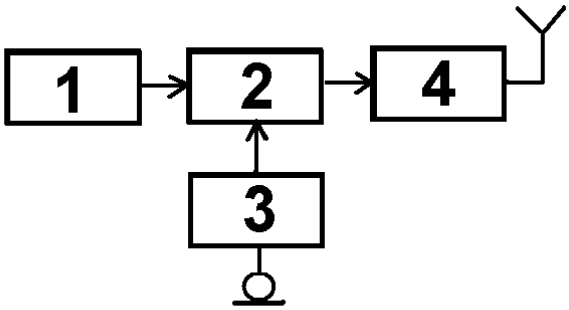

На функциональной схеме изображён FM - передатчик. Чем является блок, обозначенный цифрой 3?

a) Микрофонным усилителем
b) Задающим генератором
c) Модулятором
d) Усилителем мощности

**Вопрос № 175**

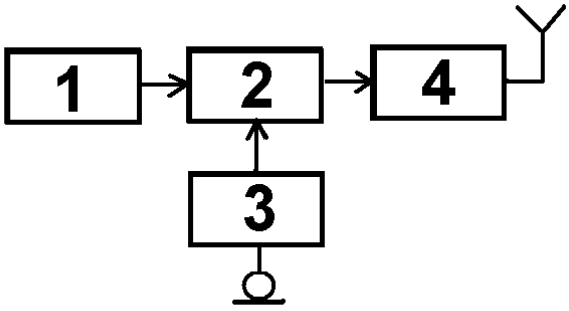

На функциональной схеме изображён FM - передатчик. Чем является блок, обозначенный цифрой 1?

a) Микрофонным усилителем
b) Задающим генератором
c) Усилителем мощности
d) Модулятором

**Вопрос № 176**

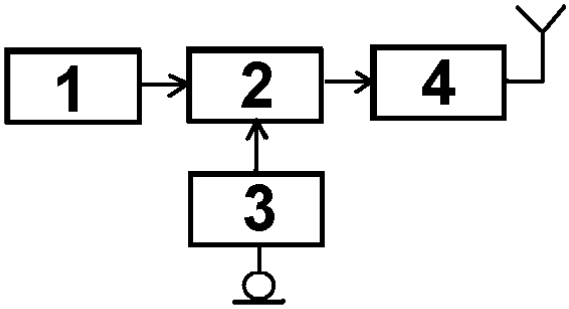

На функциональной схеме изображён FM - передатчик. Чем является блок, обозначенный цифрой 2?

a) Модулятором
b) Микрофонным усилителем
c) Задающим генератором
d) Усилителем мощности

**Вопрос № 177**

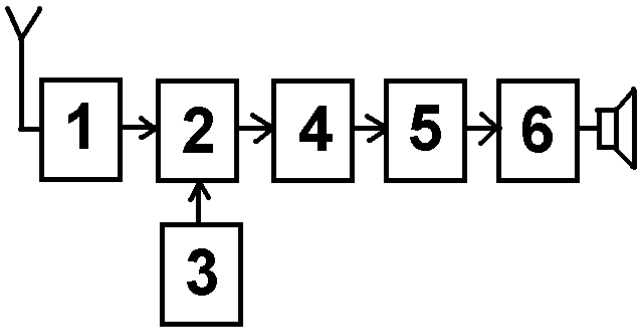

На функциональной схеме изображён супергетеродинный приёмник. Чем является блок, обозначенный цифрой 1?

a) Гетеродином
b) Детектором
c) Смесителем
d) Усилителем высокой частоты

**Вопрос № 178**

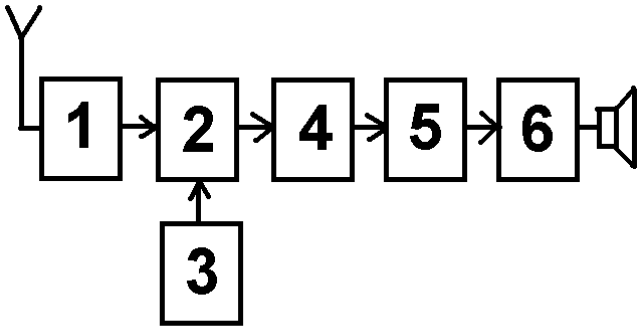

На функциональной схеме изображён супергетеродинный приёмник. Чем является блок, обозначенный цифрой 2?

a) Усилителем высокой частоты
b) Гетеродином
c) Детектором
d) Смесителем

**Вопрос № 179**

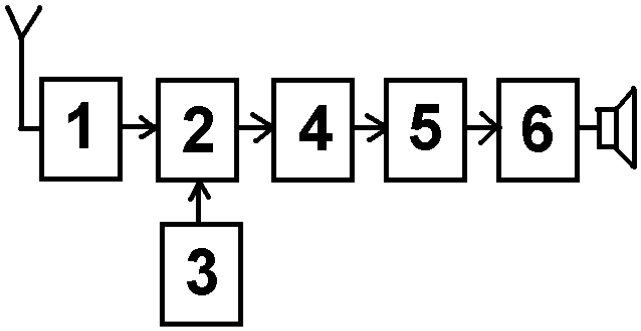

На функциональной схеме изображён супергетеродинный приёмник. Чем является блок, обозначенный цифрой 3?

a) Усилителем высокой частоты
b) Смесителем
c) Гетеродином
d) Детектором

**Вопрос № 180**

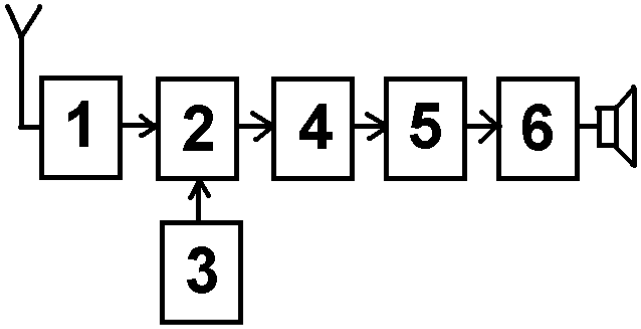

На функциональной схеме изображён супергетеродинный приёмник. Чем является блок, обозначенный цифрой 5?

a) Усилителем высокой частоты
b) Смесителем
c) Детектором
d) Гетеродином

**Вопрос № 181**

Что из перечисленного пригодно для работы в качестве линии питания антенны?
a) Пластмассовая труба
b) Коаксиальный кабель, двухпроводная линия
c) Резиновый шланг
d) Стальной трос

**Вопрос № 182**

Какую линию питания антенны можно вести под землёй и крепить непосредственно к стене дома?
a) Четырёхпроводную линию
b) Двухпроводную линию
c) Коаксиальный кабель
d) Однопроводную линию

**Вопрос № 183**

Какая линия питания антенны излучает меньше других?
a) Двухпроводная линия
b) Однопроводная линия
c) Четырёхпроводная линия
d) Коаксиальный кабель

**Вопрос № 184**

Какая линия питания антенны допускает работу с сильно рассогласованной антенной?
a) Двухпроводная линия
b) Коаксиальный кабель
c) Резиновый шланг
d) Пластмассовая труба

**Вопрос № 185**

Как можно понизить резонансную частоту дипольной антенны?
a) Использовать линию питания большей длины
b) Укоротить антенну
c) Использовать линию питания меньшей длины
d) Удлинить антенну

**Вопрос № 186**

Каково входное сопротивление высоко подвешенного полуволнового диполя на резонансной частоте?

a) Около 50 Ом
b) Около 75 Ом
c) Зависит от резонансной частоты
d) Около 200 Ом

**Вопрос № 187**

Каково входное сопротивление четвертьволновой вертикальной штыревой антенны («граунд-плейн») на резонансной частоте?

a) Около 50 Ом
b) Около 30-36 Ом
c) Около 75 Ом
d) Зависит от резонансной частоты

**Вопрос № 188**

Какой вид имеет диаграмма направленности в горизонтальной плоскости высоко подвешенного горизонтально расположенного полуволнового диполя?

a) В виде восьмёрки вдоль полотна антенны
b) Полуволновый диполь диаграммы направленности не имеет
c) Круговую
d) В виде восьмёрки перпендикулярно полотну антенны

**Вопрос № 189**

Какой вид имеет диаграмма направленности в горизонтальной плоскости четвертьволновой вертикальной штыревой антенны («граунд-плейн»)?

a) Вертикальная штыревая антенна диаграммы направленности не имеет
b) В виде восьмёрки перпендикулярно полотну антенны
c) В виде восьмёрки вдоль полотна антенны
d) Круговую

**Вопрос № 190**

Что является показателем широкополосности антенны?

a) Ширина полосы частот, в пределах которой КСВ не превышает 20
b) Ширина полосы частот, в пределах которой антенна полностью перестаёт принимать радиосигналы
c) Ширина полосы частот, в пределах которой антенна сохраняет свою работоспособность
d) Ширина полосы частот, в пределах которой КСВ не превышает 0,7

**Вопрос № 191**

Куда расходуется мощность передатчика, если линия питания антенны имеет потери?

a) На нагрев линии питания и разъёмов, которыми линия питания присоединяется к антенне и передатчику, а также на излучение линии питания
b) Возвращается назад в передатчик
c) Только на излучение линии питания
d) Только на нагрев линии питания

**Вопрос № 192**

Если в линии питания антенны, имеющей очень малые потери, произойдёт короткое замыкание, каким станет значение КСВ в этой линии?

a) -1 (минус единица)
b) 1 (единица)
c) Бесконечно малым
d) Бесконечно большим

**Вопрос № 193**

Если линия питания антенны, имеющей очень малые потери, оторвётся от антенны, каким станет значение КСВ в этой линии?

a) Бесконечно большим
b) -1 (минус единица)
c) Бесконечно малым
d) 1

**Вопрос № 194**

Справедливо ли утверждение о том, что при увеличении мощности передатчика в 10 раз дальность связи на УКВ возрастает в 10 раз?

a) Нет
b) Да, если антенна поднята на высоту боле десяти длин волн
c) Да, если используется направленная антенна
d) Да, если используется однополосная модуляция

**Вопрос № 195**

Какие механизмы дальнего распространения присущи ультракоротким радиоволнам?

a) Отражение от ионосферного слоя Z
b) Отражение от ионосферного слоя D
c) Рефракция, температурная инверсия, радиоаврора, отражение от слоя Es, отражение от Луны и следов метеоров
d) Ультракороткие радиоволны распространяется только в пределах прямой видимости

**Вопрос № 196**

Что представляет собой температурная инверсия?

a) Момент перехода температуры через ноль градусов Цельсия

b) Такое расположение воздушных масс, при котором холодный воздух оказывается вверху, а тёплый - внизу
c) Момент перехода температуры через ноль градусов Фаренгейта
d) Такое расположение воздушных масс, при котором тёплый воздух оказывается вверху, а холодный - внизу

**Вопрос № 197**

Что представляет собой радиоаврора?

a) Такое расположение воздушных масс, при котором тёплый воздух оказывается вверху, а холодный - внизу
b) Такое расположение воздушных масс, при котором холодный воздух оказывается вверху, а тёплый - внизу
c) Отражение радиоволн от приполярных областей ионосферы во время магнитных бурь
d) Выпадение ледяных игл

**Вопрос № 198**

Сколько в среднем длится солнечный цикл?

a) 5 лет
b) 2 года
c) 11 лет
d) 17 лет

**Вопрос № 199**

Какое действие является наиболее эффективным для достижения большей дальности связи?

a) Использование направленной антенны с коэффициентом усиления 10 дБи вместо четвертьволновой штыревой антенны с коэффициентом усиления 1 дБи
b) Увеличение коэффициента усиления микрофонного усилителя FM - радиостанции
c) Использование компрессора речевого сигнала в FM - радиостанции
d) Увеличение мощности передатчика в два раза

**Вопрос № 200**

В каких условиях наблюдается наиболее сильная температурная инверсия?

a) Ночью и утром при большом суточном ходе температур, а также при высоком давлении
b) В туман
c) При сильном ветре
d) При температуре, превышающей плюс 30 градусов

**Вопрос № 201**

Каким символом обозначается электрическое напряжение?

a) A
b) I
c) U или E
d) W

**Вопрос № 202**

Каким символом обозначается электрический ток?

a) U или E
b) A
c) W
d) I

**Вопрос № 203**

Как называется электрическая цепь, потребляющая слишком большой ток?

a) Короткозамкнутая
b) Мертвая
c) Закрытая
d) Разомкнутая

**Вопрос № 204**

Как называется электрическая цепь, не потребляющая тока?

a) Разомкнутая
b) Закрытая
c) Мертвая
d) Короткозамкнутая

**Вопрос № 205**

Какая физическая величина описывает величину потребления электрической энергии в единицу времени?

a) Ток
b) Мощность
c) Сопротивление
d) Напряжение

**Вопрос № 206**

Как действует сопротивление в электрической цепи?

a) Оно хранит энергию в электрическом поле
b) Оно препятствует движению электронов, превращая электрическую энергию в тепло
c) Оно обеспечивает цепь электронами вследствие химической реакции
d) Оно хранит энергию в магнитном поле

**Вопрос № 207**

Как можно непосредственно вычислить величину напряжения в цепи постоянного тока при известных значениях тока и сопротивления?

a) U = I * R (Напряжение равно току, умноженному на сопротивление)
b) U = I / R (Напряжение равно току, деленному на сопротивление)
c) U = I / P (Напряжение равно току, деленному на мощность)
d) U = R / I (Напряжение равно сопротивлению, деленному на ток)

**Вопрос № 208**

Как можно непосредственно вычислить величину тока в цепи постоянного тока при известных значениях напряжения и сопротивления?

a) I = U * R (Ток равен напряжению, умноженному на сопротивление)
b) I = U / P (Ток равен напряжению, деленному на мощность)
c) I = U / R (Ток равен напряжению, деленному на сопротивление)
d) I = R / U (Ток равен сопротивлению, деленному на напряжение)

**Вопрос № 209**

Как называется электрический ток, меняющий своё направление с определённой частотой?

a) Ток устоявшейся величины
b) Переменный ток
c) Изменчивый ток
d) Постоянный ток

**Вопрос № 210**

Как называется электрический ток, текущий только в одном направлении?

a) Стабильный ток
b) Переменный ток
c) Изменчивый ток
d) Постоянный ток

**Вопрос № 211**

Какова длина волны диапазона 144 МГц?

a) 2 м
b) 10 м
c) 145 м
d) 20 см

**Вопрос № 212**

Какова длина волны диапазона 433 МГц?

a) 433 м
b) 23 см

c) 70 см
d) 7 см

**Вопрос № 213**

Какова длина волны диапазона 1300 МГц?

a) 1300 м
b) 2 м
c) 23 см
d) 10 м

**Вопрос № 214**

Какова длина волны диапазона 28 МГц?

a) 28 м
b) 2 м
c) 23 см
d) 10 м

**Вопрос № 215**

Что происходит с длиной радиоволны при увеличении частоты?

a) Длина радиоволны не изменяется
b) Длина радиоволны уменьшается
c) Длина радиоволны увеличивается
d) Радиоволна превращается в электромагнитную волну

**Вопрос № 216**

Какая боковая полоса, как правило, используется при однополосной (SSB) передаче в УКВ - диапазонах?

a) Центральная
b) Верхняя
c) Подавленная
d) Нижняя

**Вопрос № 217**

При включении радиостанции в режим передачи и при отсутствии звуков перед микрофоном мощность на выходе радиостанции практически не излучается. Каким видом модуляции производится передача?

a) FM
b) Узкополосная FM (NFM)
c) AM
d) SSB

**Вопрос № 218**

При включении радиостанции в режим передачи и при отсутствии звуков перед микрофоном на выходе радиостанции излучается полная мощность. Каким видом модуляции производится передача?

a) AM
b) USB
c) FM
d) SSB

**Вопрос № 219**

Что услышит радиооператор радиостанции при приёме в режиме FM двух радиостанций одновременно, если сигналы одной из них значительно мощнее другой?

a) Ничего
b) Только радиостанцию с более слабыми сигналами
c) Только радиостанцию с более мощными сигналами
d) Сигналы обеих радиостанций

**Вопрос № 220**

Что происходит при неполном согласовании антенны с линией питания?

a) Уменьшается громкость радиостанции
b) В эфир излучается мощность, меньшая, чем может излучаться при полном согласовании
c) Уменьшается усиление по микрофонному входу
d) В эфир излучается мощность, большая, чем может излучаться при полном согласовании

**Вопрос № 221**

Каким волновым сопротивлением должен обладать коаксиальный соединитель, предназначенный для подключения к радиостанции коаксиального кабеля, соединяющего радиостанцию с антенной, имеющей входное сопротивление 50 Ом?

a) 75 Ом
b) 50 Ом
c) С любым волновым сопротивлением
d) 100 Ом

**Вопрос № 222**

Два коаксиальных соединителя, один из которых имеет волновое сопротивление 50 Ом, а другой - 75 Ом, отличаются только диаметром штыря центрального проводника. Какое волновое сопротивление имеет коаксиальный соединитель с более толстым штырём?

a) Определить невозможно
b) 50 Ом
c) 75 Ом
d) Любое

**Вопрос № 223**

Что означает «сопротивление 50 Ом» применительно к коаксиальному соединителю?

a) Усилие при стыковке соединителя к ответной части
b) Волновое сопротивление соединителя по переменному току
c) Сопротивление по постоянному току внутри центрального штыря
d) Сопротивление по постоянному току между корпусом и центральным штырём

**Вопрос № 224**

Какой способ соединения коаксиальных кабелей в линии питания является наименее надёжным?

a) Обжим
b) Сварка
c) Пайка
d) Скрутка

**Вопрос № 225**

Какова эффективная изотропно-излучаемая мощность (EIRP) радиостанции мощностью 100 Ватт с линией питания без потерь и антенной с коэффициентом усиления 3 дБи (2 раза по мощности)?

a) 71 Ватт
b) 100 Ватт
c) 200 Ватт
d) 50 Ватт

**Вопрос № 226**

Что представляет из себя «эквивалент нагрузки» радиостанции?

a) Кронштейн для крепления радиостанции в автомобиле
b) Мощный резистор, рассеивающий при подключении его к источнику питания радиостанции такую же мощность, какую потребляет радиостанция
c) Мощный безындукционный резистор, сопротивление которого равно выходному сопротивлению радиостанции. Как правило, 50 или 75 Ом
d) Мощный резистор, включаемый вместо динамика

**Вопрос № 227**

Перечислите ионосферные слои, от которых отражаются короткие волны

a) A, B, C, D
b) F, E
c) C, D, E
d) E, S

**Вопрос № 228**

При радиосвязи на каком радиолюбительском диапазоне энергетические потери на

затухание в ионосфере минимальны?

a) 28 МГц
b) Потери на затухание в ионосфере одинаковы на всех диапазонах
c) 1,8 МГц
d) 3,5 МГц

**Вопрос № 229**

В каком ионосферном слое происходит сильное затухание волн низкочастотного участка кортковолнового диапазона в дневное время?

a) F
b) C
c) D
d) S

**Вопрос № 230**

Что происходит при многоскачковом распространении коротких волн?

a) Радиоволна отражается от ионосферы, затем от поверхности земли или водной поверхности, затем снова от ионосферы и так несколько раз
b) Радиоволна отражается от ионосферы, затем от Солнца, затем снова от ионосферы и так несколько раз
c) У радиоволны при отражении от ионосферы, несколько раз скачком меняется частота
d) Радиоволна отражается от ионосферы, затем от Луны, затем снова от ионосферы и так несколько раз

**Вопрос № 231**

От каких областей отражаются ультракороткие волны во время радиоавроры?

a) От авроральных областей, ионосферы, находящихся на экваторе
b) От авроральных областей ионосферы, находящихся вблизи магнитных полюсов Земли
c) От метеоров, влетающих в атмосферу Земли во время радиоавроры
d) От авроральных областей, тропосферы, находящихся на экваторе

**Вопрос № 232**

Что характеризуется числом Вольфа?

a) Степень активности Солнца
b) Минимально возможное число скачков при многоскачковом распространении радиоволны
c) Степень активности Луны
d) Максимально возможное число скачков при многоскачковом распространении радиоволны

**Вопрос № 233**

Какие из перечисленных явлений связаны с распространением радиоволн и зависят от состояния Солнца?

a) Отражение от следов метеоров
b) Радиооаврора, магнитная буря, изменение МПЧ
c) Тропосферное прохождение, рефракция
d) Отражение от Луны

**Вопрос № 234**

Какие факторы при распространении радиоволн влияют на образование «мёртвой зоны»?

a) Чувствительность приемника
b) Мощность сигнала, вид модуляции
c) Грозовая активность
d) Частота сигнала, солнечная активность, диаграмма направленности антенны

**Вопрос № 235**

Как связаны между собой максимально применимая частота (МПЧ) и затухание на дальних трассах?

a) На частотах выше МПЧ всегда наблюдается минимальное затухание сигнала
b) МПЧ и затухание сигнала на дальних трассах никак не связаны друг с другом
c) На частотах, не совпадающих с МПЧ, радиосвязь невозможна
d) На дальних трассах при совпадении МПЧ и частоты, применяемой для радиосвязи, часто наблюдается минимальное затухание

**Вопрос № 236**

Как влияет многолучевое распространение радиоволн на качество сигнала при проведении дальних радиосвязей?

a) При многолучевом распространении радиоволн происходит полное затухание радиоволн в точке приема
b) При многолучевом распространении радиоволн часто обнаруживается эффект “эхо”, замирания и задержки сигнала
c) При многолучевом распространении радиоволн происходит сдвиг частоты приема корреспондента
d) При многолучевом распространении радиоволн возникают сильные помехи телевидению

**Вопрос № 237**

Каков механизм распространения радиоволн при метеорных радиосвязях?

a) Радиоволны отражаются от металлических метеоритов
b) Радиоволны преломляются в воздухе, нагретом раскаленным метеором
c) Радиоволны отражаются от точки столкновения двух метеоров
d) Радиоволны отражаются от ионизированных следов сгорающих метеоров

**Вопрос № 238**

В какую из перечисленных групп материалов входят только диэлектрики?

a) Германий, кремний, селен
b) Медь, алюминий, ртуть
c) Стекло, керамика, текстолит
d) Стекло, медь, кремний

**Вопрос № 239**

В какую из перечисленных групп материалов входят только проводники?

a) Медь, алюминий, ртуть
b) Германий, кремний, селен
c) Стекло, медь, кремний
d) Стекло, керамика, текстолит

**Вопрос № 240**

В какую из перечисленных групп материалов входят только полупроводники?

a) Стекло, медь, кремний
b) Стекло, керамика, текстолит
c) Германий, кремний, селен
d) Медь, алюминий, ртуть

**Вопрос № 241**

Каковы основные характеристики качества диэлектрика?

a) Напряжение электрического пробоя, потери на нагрев диэлектрика в переменном электрическом поле, диэлектрическая проницаемость
b) Потери на нагрев диэлектрика при протекании через него постоянного тока
c) Максимально допустимый постоянный ток
d) Потери на нагрев диэлектрика в постоянном магнитном поле

**Вопрос № 242**

В каких единицах измеряется величина сопротивления протеканию электрического тока?

a) В (Вольт)
b) А (Ампер)
c) Ом
d) Вт (Ватт)

**Вопрос № 243**

Как формулируется Закон Ома?

a) Сила тока в полной цепи равна электродвижущей силе источника, деленной на суммарную проводимость цепи
b) Сила тока в полной цепи равна суммарной проводимости цепи, деленной на

электродвижущую силу источника

c) Сила тока в полной цепи равна электродвижущей силе источника, деленной на суммарное сопротивление цепи

d) Сила тока в полной цепи равна суммарному сопротивлению цепи, деленному на электро-движущую силу источника

**Вопрос № 244**

Каков физический смысл емкости гальванического элемента или батареи?

a) Ёмкость гальванического элемента или батареи – это способность отдавать в нагрузку определённый ток в течение определённого времени, измеряется в Ампер-часах

b) Ёмкость гальванического элемента или батареи – это геометрический объём элемента или батареи, измеряется в Фарадах.

c) Ёмкость гальванического элемента или батареи – это ЭДС гальванического элемента или батареи, измеряется в Вольтах

d) Ёмкость гальванического элемента или батареи – это максимальный разрядный ток элемента или батареи, измеряется в Амперах

**Вопрос № 245**

Какое внутреннее сопротивление имеет идеальный источник напряжения?

a) 0 Ом

b) Любое

c) Бесконечно большое

d) Численно равное напряжению

**Вопрос № 246**

Какое внутреннее сопротивление должен иметь источник напряжения для питания трансивера?

a) Достаточно низкое для того, чтобы обеспечивать необходимое выходное напряжение при полном выходном токе

b) Как можно более высокое

c) Не менее 100 Ом

d) Не менее 10 Ом

**Вопрос № 247**

Чему равен ток короткого замыкания источника напряжения имеющего напряжение холостого хода 13,5 В и внутреннее сопротивление 0,5 Ом?

a) 1 А

b) 6,75 А

c) Более 100 А

d) 27 А

**Вопрос № 248**

Если напряжение холостого хода аккумулятора равно 13,8 В, а внутреннее сопротивление равно 0,1 Ом, то чему будет равно напряжение на зажимах аккумулятора при подключении к нему трансивера, потребляющего в режиме передачи ток 30 А?

a) 6,3 В
b) 10,8 В
c) 13,8 В
d) 13,5 В

**Вопрос № 249**

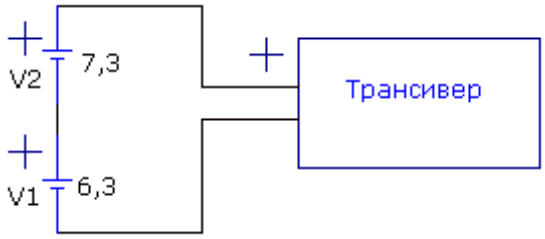

Что произойдёт, если для питания трансивера с номинальным напряжением питания 13,8 В применить два аккумулятора включённые последовательно и имеющие напряжения 6,3 В и 7,3 В соответственно?

a) При включении аккумуляторов по приведённой схеме напряжение питания трансивера составит один вольт, что недостаточно для работы трансивера
b) При включении аккумуляторов по приведённой схеме напряжение питания трансивера составит ноль вольт, и трансивер работать не будет
c) При включении аккумуляторов по приведённой схеме аккумулятор с напряжением 7,3 В будет заряжать аккумулятор с напряжением 6,3 В, что может привести к выходу из строя трансивера
d) При включении аккумуляторов по приведённой схеме напряжение питания трансивера составит 13,6 В и достаточной величине тока, отдаваемого обоими аккумуляторами трансивер будет работать нормально.

**Вопрос № 250**

К какому виду энергии относится энергия, запасенная в электромагнитном или электрическом поле?

a) Резонансная энергия
b) Кинетическая энергия
c) Токовая энергия
d) Потенциальная энергия

**Вопрос № 251**

В каком радиоэлементе для хранения энергии используется энергия электрического поля?

a) В резисторе
b) Такой элемент не существует
c) В катушке индуктивности

d) В конденсаторе

**Вопрос № 252**

В каких единицах измеряется энергия, накопленная в электрическом поле?

a) А (Ампер)
b) Вт (Ватт)
c) Дж (Джоуль)
d) В (Вольт)

**Вопрос № 253**

Какие материалы применяются для экранирования электрического поля?

a) Алюминий, медь
b) Слюда, фторопласт
c) Стеклотекстолит
d) Германий, кремний

**Вопрос № 254**

От чего зависит напряжённость магнитного поля вокруг проводника?

a) От удельного сопротивления проводника
b) От силы тока в проводнике
c) От диаметра проводника
d) От длины проводника

**Вопрос № 255**

Где и при каких обстоятельствах возникает магнитное поле?

a) Магнитное поле возникает между обкладками заряженного электрического конденсатора
b) Магнитное поле возникает между клеммами заряженного аккумулятора
c) Магнитное поле возникает вокруг проводника при протекании по нему электрического тока
d) Магнитное поле возникает всегда из электрического поля

**Вопрос № 256**

Какие материалы применяются для экранирования магнитного поля?

a) Фторопласт
b) Слюда
c) Стеклотекстолит
d) Магнитомягкая сталь

**Вопрос № 257**

Как проявляется поверхностный эффект (скин-эффект) при протекании по проводнику тока высокой частоты?

a) Переменный электрический ток высокой частоты протекает по поверхности проводника. Чем выше частота, тем тоньше слой, по которому течёт ток
b) Переменный электрический ток высокой частоты течёт только внутри проводника.
c) Переменный электрический ток высокой частоты протекает по поверхности проводника. Чем выше частота, тем толще слой, по которому течёт ток
d) Переменный электрический ток высокой частоты приводит к разогреву проводника и повышению его сопротивления

**Вопрос № 258**

По какой части металлической трубы течёт высокочастотный ток?
a) По поверхности трубы
b) По внутренней части проводника, исключая его поверхность
c) По поверхности или по внутренней части в зависимости от длины трубы
d) По всему сечению трубы равномерно

**Вопрос № 259**

Почему практически весь высокочастотный ток, протекающий через проводник, течёт только в очень тонком слое по его поверхности?
a) Из – за эффекта уменьшения амплитуды электромагнитных волн по мере их проникновения вглубь проводящей среды
b) Из – за нагрева проводника
c) Потому что сопротивление протеканию высокочастотного тока меньше, чем низкочастотного
d) Из-за влияния самоиндукции проводника

**Вопрос № 260**

В каком радиоэлементе для хранения энергии используется энергия магнитного поля?
a) В резисторе
b) Такого радиоэлемента не существует
c) В катушке индуктивности
d) В конденсаторе

**Вопрос № 261**

Как зависит скорость распространения волны от параметров среды, в которой она распространяется?
a) Скорость распространения электромагнитной волны не зависит от параметров среды, в которой она распространяется
b) Скорость распространения электромагнитной волны во всех средах кроме вакуума носит случайный характер
c) Скорость распространения электромагнитной волны тем выше, чем больше значение диэлектрической постоянной среды, в которой она распространяется
d) Скорость распространения электромагнитной волны тем выше, чем меньше значение диэлектрической постоянной среды, в которой она распространяется

**Вопрос № 262**

Какие виды поляризации имеют радиоволны?

a) Радиоволны не имеют поляризации
b) Только вертикальную и горизонтальную
c) Поперечную и продольную
d) Линейную (в том числе, вертикальную и горизонтальную) и круговую

**Вопрос № 263**

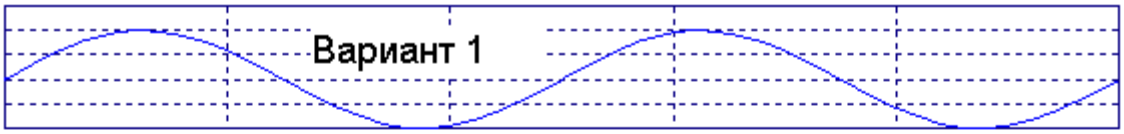

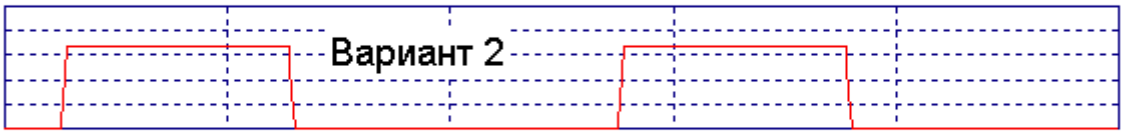

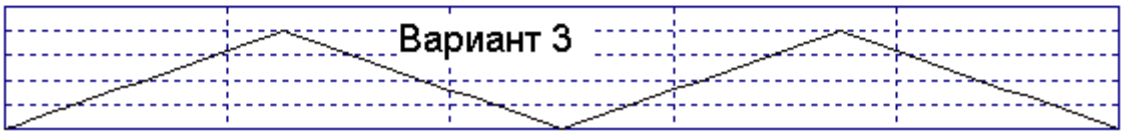

Как графически изображается синусоидальный сигнал?

a) На приведённом рисунке синусоидального сигнала нет
b) Вариант 1
c) Вариант 2
d) Вариант 3

**Вопрос № 264**

Как определяется период одного колебания синусоидального сигнала?

a) С помощью штангенциркуля
b) 300/F
c) F*300
d) 1/F

**Вопрос № 265**

Сколько угловых градусов содержится в полном периоде синусоидального колебания?

a) 360 угловых градусов
b) 1000 угловых градусов
c) 180 угловых градусов
d) 72 угловых градуса

**Вопрос № 266**

Какой формулой связана частота и период синусоидальных колебаний?

a) F=1/T, где F-частота синусоидальных колебаний, а T – период синусоидальных колебаний
b) F=C/T, где C – скорость света в вакууме, F-частота синусоидальных колебаний, а T – период синусоидальных колебаний
c) F=300/T, где F-частота синусоидальных колебаний, а T – период синусоидальных колебаний
d) F=T, где F-частота синусоидальных колебаний, а T – период синусоидальных колебаний

**Вопрос № 267**

К постоянному резистору подключен источник переменного напряжения, действующее значение напряжения которого равно 220 В. Какое напряжение должен иметь источник постоянного напряжения, подключенный к этому же резистору, чтобы на резисторе в единицу времени выделялось такое же количество тепла, как и в первом случае?

a) 400 В
b) 127 В
c) 380 В
d) 220 В

**Вопрос № 268**

К постоянному резистору подключен источник переменного напряжения синусоидальной формы, амплитудное значение напряжения которого равно 310 В. Какое напряжение должен иметь источник постоянного напряжения, подключенный к этому же резистору, чтобы на резисторе в единицу времени выделялось такое же количество тепла, как и в первом случае?

a) 380 В
b) 400 В
c) 220 В
d) 127 В

**Вопрос № 269**

Каковы условия для передачи мощности от усилителя к нагрузке с минимумом потерь?

a) Равенство выходного сопротивления усилителя и сопротивления нагрузки (при условии, что эти сопротивления носят активный характер)
b) Нагрузка должна иметь ёмкостный характер
c) Сопротивление нагрузки должно быть как можно меньше, а выходное сопротивление усилителя – как можно больше
d) Сопротивление нагрузки должно быть как можно больше, а выходное сопротивление усилителя – как можно меньше

**Вопрос № 270**

Каков физический смысл дискретизации аналогового сигнала при аналогово – цифровом преобразовании?

a) Дискретизация аналогового сигнала – это преобразование его из напряжения в ток
b) Дискретизация аналогового сигнала – это преобразование его из непрерывной формы в набор дискретных отсчётов
c) Дискретизация аналогового сигнала – это преобразование его из синусоидальной формы в набор сигналов сложной формы
d) Дискретизация аналогового сигнала – это преобразование его из сложной формы в набор синусоидальных сигналов

**Вопрос № 271**

Каков физический смысл квантования аналогового сигнала при аналогово – цифровом преобразовании?

a) Квантование аналогового сигнала – это преобразование его в сигнал, который может принимать конечное число определённых значений
b) Квантование аналогового сигнала – это преобразование его из синусоидальной формы в набор сигналов сложной формы
c) Квантование аналогового сигнала – это преобразование его из сложной формы в набор синусоидальных сигналов
d) Квантование аналогового сигнала – это преобразование его из напряжения в ток

**Вопрос № 272**

В какой вид энергии превращается энергия, выделяющаяся на резисторе?

a) В тепловую энергию
b) В энергию магнитного поля
c) В резистивную энергию
d) В энергию электрического поля

**Вопрос № 273**

Назовите основные свойства резистора?

a) Длина, способ намотки
b) Электрическое сопротивление, температурный коэффициент расширения, минимальная допустимая рассеиваемая мощность
c) Электрическое сопротивление, температурный коэффициент сопротивления, максимальная допустимая рассеиваемая мощность
d) Электрическая ёмкость, температурный коэффициент ёмкости, максимальный допустимое напряжение

**Вопрос № 274**

Какие резисторы применяются в радиоаппаратуре в качестве датчиков температуры?

a) Терморезисторы
b) Переменные резисторы
c) Температурные резисторы

d) Фоторезисторы

**Вопрос № 275**

Является ли резистор линейным элементом?

a) Резистор является полулинейным элементом
b) Резистор является частично линейным элементом
c) Резистор является линейным элементом
d) Резистор является нелинейным элементом

**Вопрос № 276**

В чём состоит физический смысл ёмкости конденсатора?

a) Электрическая ёмкость конденсатора - это отношение заряда конденсатора к той разности потенциалов, которую этот заряд сообщает конденсатору
b) Электрическая ёмкость конденсатора - это произведение заряда конденсатора на ту разность потенциалов, которую этот заряд сообщает конденсатору
c) Электрическая ёмкость конденсатора - это заряд, который сообщает конденсатору разность потенциалов
d) Электрическая ёмкость конденсатора - это разность потенциалов, которая сообщает конденсатору его заряд

**Вопрос № 277**

Какие из перечисленных единиц измерения относятся к единицам измерения диэлектрической проницаемости материалов?

Ампер
Вольт
Ом

a) Ни одна из перечисленных
b) Ом
c) Ампер
d) Вольт

**Вопрос № 278**

Конденсатор представляет собой две прямоугольные пластины, разделённые слоем диэлектрика. Что нужно сделать, чтобы увеличить ёмкость такого конденсатора?

a) Уменьшить площадь пластин, уменьшить расстояние между ними, применить диэлектрик с более высокой диэлектрической проницаемостью
b) Увеличить площадь пластин, уменьшить расстояние между ними, применить диэлектрик с более высокой диэлектрической проницаемостью
c) Увеличить площадь пластин, уменьшить расстояние между ними, применить диэлектрик с более низкой диэлектрической проницаемостью
d) Уменьшить площадь пластин, уменьшить расстояние между ними, применить диэлектрик с более низкой диэлектрической проницаемостью

**Вопрос № 279**

Конденсатор представляет собой две прямоугольные пластины, разделённые слоем диэлектрика. Что нужно сделать, чтобы уменьшить ёмкость такого конденсатора?

a) Уменьшить площадь пластин, увеличить расстояние между ними, применить диэлектрик с меньшей диэлектрической проницаемостью
b) Увеличить площадь пластин, уменьшить расстояние между ними, применить диэлектрик с более низкой диэлектрической проницаемостью
c) Уменьшить площадь пластин, уменьшить расстояние между ними, применить диэлектрик с более низкой диэлектрической проницаемостью
d) Уменьшить площадь пластин, уменьшить расстояние между ними, применить диэлектрик с более высокой диэлектрической проницаемостью

**Вопрос № 280**

Какие диэлектрические материалы применяются в конденсаторах?

a) Кислород, водород
b) Алюминий, сталь, медь
c) Керамика, фторопласт, воздух, вакуум
d) Эбонит, поролон, резина

**Вопрос № 281**

Каков физический смысл индуктивности?

a) Индуктивность – это физическая величина, характеризующая способность электрической цепи выдерживать высокие напряжения
b) Индуктивность – это физическая величина, характеризующая способность электрической цепи пропускать большие токи
c) Индуктивность – это физическая величина, характеризующая магнитные свойства электрической цепи
d) Индуктивность – это физическая величина, характеризующая тепловые свойства электрической цепи

**Вопрос № 282**

Катушка индуктивности представляет собой цилиндр, на котором равномерно намотано несколько витков провода. Как нужно изменить конструкцию катушки, чтобы её индуктивность возросла?

a) Уменьшить диаметр катушки, уменьшить число витков катушки
b) Заменить материал провода на другой материал, имеющий более низкое сопротивление
c) Увеличить диаметр катушки, увеличить число витков катушки, уменьшить шаг намотки
d) Уменьшить диаметр катушки, увеличить число витков катушки

**Вопрос № 283**

Чем определяется добротность катушки индуктивности?

a) Добротность катушки индуктивности не зависит от частоты и определяется только геометрическими размерами катушки
b) Добротность катушки индуктивности на заданной частоте прямо пропорциональна сопротивлению потерь и обратно пропорциональна индуктивности катушки
c) Добротность катушки индуктивности на заданной частоте прямо пропорциональна индуктивному сопротивлению катушки и обратно пропорциональна сопротивлению потерь
d) Добротность катушки индуктивности равна отношению длины намотки катушки к её диаметру

**Вопрос № 284**

Каково назначение электрического трансформатора?

a) Электрический трансформатор предназначен для трансформирования магнитного поля в электрическое
b) Электрический трансформатор предназначен для преобразования переменных напряжений и токов, согласования сопротивлений, а также для обеспечения гальванической развязки цепей
c) Электрический трансформатор предназначен для усиления мощности сигналов переменного тока
d) Электрический трансформатор предназначен для трансформирования электрического поля в магнитное

**Вопрос № 285**

Чем определяется коэффициент трансформации напряжения электрического трансформатора?

a) Способом намотки обмоток на каркас трансформатора
b) Соотношением числа витков обмоток
c) Отношением ёмкостей обмоток
d) Соотношением диаметров провода обмоток

**Вопрос № 286**

Какими свойствами должен обладать идеальный электрический трансформатор?

a) Идеальный электрический трансформатор должен иметь минимальный вес
b) У идеального электрического трансформатора габаритная мощность не должна зависеть от геометрических размеров сердечника
c) Идеальный электрический трансформатор должен преобразовывать переменные напряжения и токи без потерь
d) Идеальный электрический трансформатор не должен гудеть

**Вопрос № 287**

Во что преобразуется энергия потерь реального электрического трансформатора?

a) Нагрев обмоток магнитопровода и потери в диэлектрике
b) Намагничивание близлежащих металлических предметов

c) В электрический заряд между обмотками
d) Нагрев обмоток и потоки рассеяния обмоток

**Вопрос № 288**

Каково основное свойство диода позволяет использовать его в качестве выпрямителя переменного тока?

a) Очень линейная вольт – амперная характеристика
b) Участок с отрицательным сопротивлением на вольт – амперной характеристике
c) Очень высокое сопротивление в прямом направлении
d) Нелинейная вольт – амперная характеристика: при приложении напряжения одной полярности диод пропускает электрический ток, а при другой полярности – нет

**Вопрос № 289**

Каково основное свойство туннельного диода, отличает его от диодов других типов?

a) Участок с отрицательным сопротивлением на вольт – амперной характеристике
b) Очень высокое сопротивление в прямом направлении
c) Очень большой ток в прямом направлении
d) Очень линейная вольт – амперная характеристика

**Вопрос № 290**

Диод какого типа может усиливать и генерировать сигналы

a) Туннельный диод
b) Точечный диод
c) Стабилитрон
d) Плоскостной диод

**Вопрос № 291**

Какова основная область применения PIN-диода?

a) Высоковольтный выпрямитель
b) Источник постоянного тока
c) Переключатель высокочастотных сигналов
d) Высоковольтный стабилизатор

**Вопрос № 292**

Какое свойство стабилитрона, позволяет использовать его в качестве стабилизатора напряжения?

a) Очень линейная вольт – амперная характеристика
b) Очень большой ток в прямом направлении
c) Участок на вольт – амперной характеристике с неизменным током при изменяющемся напряжении
d) Участок на вольт – амперной характеристике с неизменным напряжением при изменяющемся токе

**Вопрос № 293**

Какой тип полупроводникового диода существенно изменяет свою внутреннюю ёмкость при изменении приложенного к нему напряжения и используется в качестве переменного конденсатора?

a) PIN-диод
b) Варикап
c) Стабилитрон
d) Туннельный диод

**Вопрос № 294**

Какова основная область применения варикапа?

a) В качестве стабилизатора напряжения
b) В качестве датчика температуры
c) Выходные цепи усилителей мощности
d) Резонансные цепи, резонансная частота которых перестраивается напряжением

**Вопрос № 295**

Какое свойство биполярного транзистора характеризуется параметром β (бэта)?

a) Этот параметр представляет собой коэффициент усиления по напряжению биполярного транзистора, показывающий, во сколько раз изменяется напряжение на базе при изменении напряжения на коллекторе
b) Этот параметр представляет собой коэффициент усиления по напряжению биполярного транзистора, показывающий, во сколько раз изменяется напряжение на коллекторе при изменении напряжения на базе
c) Этот параметр представляет собой коэффициент усиления по току биполярного транзистора в схеме с общей базой, показывающий, во сколько раз изменяется ток коллектора при изменении тока базы
d) Этот параметр представляет собой коэффициент усиления по току биполярного транзистора в схеме с общим эмиттером, показывающий, во сколько раз изменяется ток коллектора при изменении тока базы

**Вопрос № 296**

Чем отличаются биполярные транзисторы PNP- и NPN- проводимости?

a) Частотными свойствами
b) Полярностью напряжений, при которых они выполняют свои функции
c) Только названием
d) Ничем не отличаются

**Вопрос № 297**

Какие электроды входят в состав триода?

a) Анод, катод, управляющая сетка, экранная сетка, подогреватель
b) Первый анод, второй анод, катод, фокусирующий электрод, экранная сетка, подогреватель
c) Анод, катод, управляющая сетка, подогреватель
d) Анод, катод, управляющая сетка, экранная сетка, антидинатронная сетка, подогреватель

**Вопрос № 298**

Какие электроды входят в состав тетрода?

a) Первый анод, второй анод, катод, фокусирующий электрод, экранная сетка, подогреватель
b) Анод, катод, управляющая сетка, экранная сетка, подогреватель
c) Анод, катод, управляющая сетка, экранная сетка, антидинатронная сетка, подогреватель
d) Анод, катод, управляющая сетка, подогреватель

**Вопрос № 299**

Какие электроды входят в состав пентода?

a) Анод, катод, управляющая сетка, подогреватель
b) Анод, катод, управляющая сетка, экранная сетка, подогреватель
c) Анод, катод, управляющая сетка, экранная сетка, антидинатронная сетка, подогреватель
d) Первый анод, второй анод, катод, фокусирующий электрод, экранная сетка, подогреватель

**Вопрос № 300**

Какую функцию выполняет операционный усилитель?

a) Операционный усилитель в основном используется в высокочастотных схемах для усиления слабых сигналов
b) Операционный усилитель в основном используется в электронных калькуляторах для выполнения операций сложения и умножения
c) Операционный усилитель в основном используется как усилительный элемент усилителей мощности высокой частоты
d) Операционный усилитель в основном используется в схемах с глубокой отрицательной обратной связью, которая, благодаря высокому коэффициенту усиления ОУ, полностью определяет коэффициент передачи полученной схемы

**Вопрос № 301**

Какие характеристики имеет классический идеальный операционный усилитель?

a) Идеальный операционный усилитель имеет бесконечно большой коэффициент усиления, бесконечно большое входное сопротивление, нулевое выходное сопротивление, способность выставить на выходе любое значение напряжения, бесконечно большую скорость нарастания напряжения на выходе и бесконечно

широкую полосу пропускания

b) Идеальный операционный усилитель имеет бесконечно большой коэффициент усиления, бесконечно большое входное сопротивление, бесконечно большое выходное сопротивление, способность выставить на выходе любое значение напряжения, бесконечно большую скорость нарастания напряжения на выходе и бесконечно широкую полосу пропускания
c) Идеальный операционный усилитель имеет бесконечно большой коэффициент усиления, бесконечно нулевое входное сопротивление, бесконечно большое выходное сопротивление, способность выставить на выходе любое значение напряжения, бесконечно большую скорость нарастания напряжения на выходе и бесконечно широкую полосу пропускания
d) Идеальный операционный усилитель имеет единичный коэффициент усиления, бесконечно большое входное сопротивление, бесконечно большое выходное сопротивление, способность выставить на выходе любое значение напряжения, бесконечно большую скорость нарастания напряжения на выходе и бесконечно широкую полосу пропускания

**Вопрос № 302**

Чем в основном определяется коэффициент усиления схемы с применением операционного усилителя?

a) Типом операционного усилителя
b) Глубиной частотной коррекции
c) Глубиной отрицательной обратной связи, задаваемой внешними элементами
d) Напряжением питания операционного усилителя

**Вопрос № 303**

Какое значение имеет входное сопротивление классического идеального операционного усилителя?

a) Бесконечно большое
b) Переменное в зависимости от входного напряжения
c) Более 10 кОм
d) Бесконечно малое

**Вопрос № 304**

Какое значение имеет выходное сопротивление классического идеального операционного усилителя?

a) Бесконечно большое
b) Более 10 Ом
c) Бесконечно малое
d) Переменное, в зависимости от выходного напряжения

**Вопрос № 305**

От чего зависит коэффициент усиления и частотные характеристики активного RC

фильтра, выполненного на операционном усилителе?

a) От напряжения питания операционного усилителя
b) От величин сопротивлений резисторов и емкостей конденсаторов RC фильтра
c) От типа операционного усилителя
d) От тока, потребляемого операционным усилителем

**Вопрос № 306**

Какое сопротивление у цепочки, состоящей из двух последовательно соединенных резисторов сопротивлением 3 Ома и 2 Ома?

a) 10 Ом
b) 1 Ом
c) 2,5 Ом
d) 5 Ом

**Вопрос № 307**

Какое сопротивление у цепочки, состоящей из двух параллельно соединенных резисторов сопротивлением 8 Ом каждый?

a) 16 Ом
b) 2 Ом
c) 4 Ом
d) 8√2 Ом

**Вопрос № 308**

Какая ёмкость у цепочки, состоящей из двух параллельно соединенных конденсаторов ёмкостью 3 пФ и 2 пФ?

a) 3 пФ
b) 3,2 пФ
c) 5 пФ
d) 2 пФ

**Вопрос № 309**

Какая ёмкость у цепочки, состоящей из двух последовательно соединенных конденсаторов ёмкостью 12 мкФ каждый?

a) 17,2 мкФ
b) 6 мкФ
c) 24 мкФ
d) 12 мкФ

**Вопрос № 310**

Какая индуктивность у цепочки, состоящей из двух последовательно соединенных катушек индуктивности индуктивностью 3 мкГн и 2 мкГн?

a) 5 мкГн

b) 3 мкГн
c) 2,5 мкГн
d) 2 мкГн

**Вопрос № 311**

Какая индуктивность у цепочки, состоящей из трёх параллельно соединенных катушек индуктивности индуктивностью 9 мкГн каждая?

a) 27 мкГн
b) 1 мкГн
c) 4,5 мкГн
d) 3 мкГн

**Вопрос № 312**

Чему равна резонансная частота параллельного LC – контура?

a) $F=L/(rC)$, где F – частота, L – индуктивность, C – ёмкость, r – сопротивление потерь
b) $F=L^2+C^2$, где F – частота, L – индуктивность, C - ёмкость
c) $F=1/(2\pi\sqrt{(LC)})$, где F – частота, L – индуктивность, C - ёмкость
d) $F=L/(2\pi\sqrt{C})$, где F – частота, L – индуктивность, C - ёмкость

**Вопрос № 313**

Чему равна резонансная частота последовательного LC – контура?

a) $F=L/(2\pi\sqrt{C})$, где F – частота, L – индуктивность, C - ёмкость
b) $F=L/(rC)$, где F – частота, L – индуктивность, C – ёмкость, r – сопротивление потерь
c) $F=1/(2\pi\sqrt{(LC)})$, где F – частота, L – индуктивность, C - ёмкость
d) $F=L^2+C^2$ , где F – частота, L – индуктивность, C - ёмкость

**Вопрос № 314**

Как называется явление, при котором напряжение на индуктивности, включенной последовательно с конденсатором, превышает общее напряжение цепи?

a) Умножение добротности
b) Умножение напряжения
c) Резонанс токов
d) Резонанс напряжений

**Вопрос № 315**

Как ведёт себя ток в последовательном LC контуре, настроенном в резонанс?

a) При резонансе ток не меняется
b) При резонансе ток равен нулю
c) При резонансе наблюдается минимум тока
d) При резонансе наблюдается максимум тока

**Вопрос № 316**

Что происходит с током в параллельном LC контуре при резонансе?

a) При резонансе ток не меняется
b) При резонансе ток равен нулю
c) При резонансе наблюдается минимум тока
d) При резонансе наблюдается максимум тока

**Вопрос № 317**

Чему равна добротность реального колебательного LC контура с потерями?

a) Добротность колебательного LC контура равна отношению реактивного сопротивления конденсатора к реактивному сопротивлению индуктивности
b) Добротность колебательного LC контура равна отношению реактивного сопротивления конденсатора (катушки индуктивности) на резонансной частоте к активному сопротивлению потерь, которое тем больше, чем больше потери в контуре
c) Добротность колебательного LC контура равна отношению реактивного сопротивления индуктивности к реактивному сопротивлению, конденсатора
d) Добротность колебательного LC контура равна отношению активного сопротивления, вызванного потерями в контуре, к реактивному сопротивлению индуктивности

**Вопрос № 318**

Назовите основные источники потерь в колебательном LC контуре

a) Потери в проводниках, соединяющих катушку и конденсатор
b) Потери в сердечнике конденсатора
c) Потери на намагничивание конденсатора
d) Потери в диэлектрике конденсатора, потери в сердечнике катушки, омические потери в обмотке катушки, потери в поле рассеяния

**Вопрос № 319**

Какая формула используется для вычисления полосы пропускания колебательного контура по половинной мощности, если известна его резонансная частота и добротность?

a) $\Delta F=2\pi F/Q$, где $\Delta F$ – полоса пропускания контура по половинной мощности, F – его резонансная частота, Q - добротность
b) $\Delta F=F/Q$, где $\Delta F$ – полоса пропускания контура по половинной мощности, F – его резонансная частота, Q - добротность
c) $\Delta F=2\pi FQ$, где $\Delta F$ – полоса пропускания контура по половинной мощности, F – его резонансная частота, Q - добротность
d) $\Delta F=1/FQ$, где $\Delta F$ – полоса пропускания контура по половинной мощности, F – его резонансная частота, Q - добротность

**Вопрос № 320**

В каких единицах измеряется добротность контура?

a) В Кулонах
b) В Вольтах
c) Добротность контура – безразмерная величина
d) В Амперах

**Вопрос № 321**

Перечислите четыре основных группы электрических фильтров в зависимости от частот, которые они пропускают?

a) Фильтр полосовых частот, фильтр центральных частот, фильтр начальных частот, фильтр конечных частот
b) Задерживающий фильтр, усиливающий фильтр, модулирующий фильтр, детектирующий фильтр
c) Фильтр радиочастот, фильтр звуковых частот, фильтр телевизионных частот, фильтр СВЧ - частот
d) Фильтр нижних частот, фильтр верхних частот, полосовой пропускающий фильтр, полосовой задерживающий (режекторный) фильтр

**Вопрос № 322**

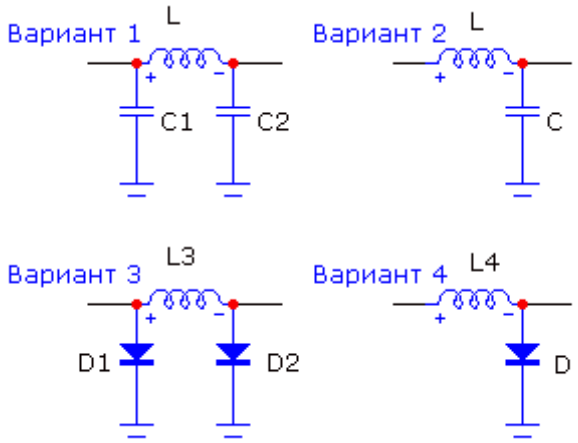

На какой из схем изображён Г-образный фильтр?

a) Вариант 1
b) Вариант 2
c) Вариант 3
d) Вариант 4

**Вопрос № 323**

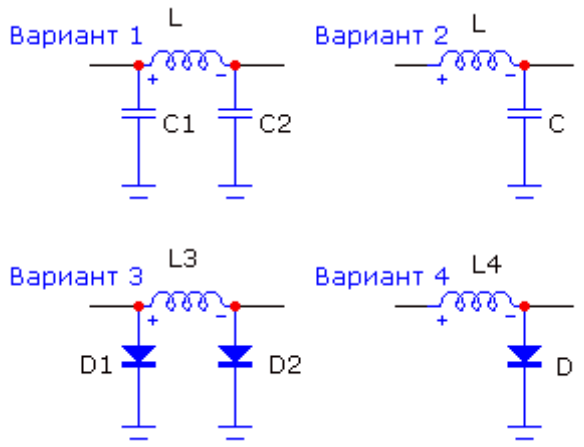

На какой из схем изображён П-образный фильтр?

a) Вариант 1
b) Вариант 2
c) Вариант 3
d) Вариант 4

**Вопрос № 324**

Каков порядок настройки П-фильтра передатчика при согласовании передатчика с антенной?

a) Конденсатором со стороны антенны добиться максимума анодного тока, затем конденсатором со стороны анода лампы добиться минимума анодного тока. Повторить эту процедуру несколько раз
b) Установить конденсатор со стороны анода лампы в среднее положение, затем конденсатором со стороны антенны добиться максимума тока в антенне
c) Конденсатором со стороны антенны добиться минимума анодного тока, затем конденсатором со стороны анода лампы добиться максимума анодного тока. Повторить эту процедуру несколько раз
d) Установить конденсатор со стороны антенны в среднее положение, затем конденсатором со стороны анода лампы добиться максимума тока в антенне

**Вопрос № 325**

На выходе высоковольтного источника питания с выходным напряжением 3000 В установлен конденсатор ёмкостью 50 мкФ, зашунтированный резистором сопротивлением 100 кОм. До какого значения упадёт напряжение на выходе источника через 5 секунд после его выключения из сети?

a) 10 В
b) 300 В
c) 1110 В
d) 2900 В

**Вопрос № 326**

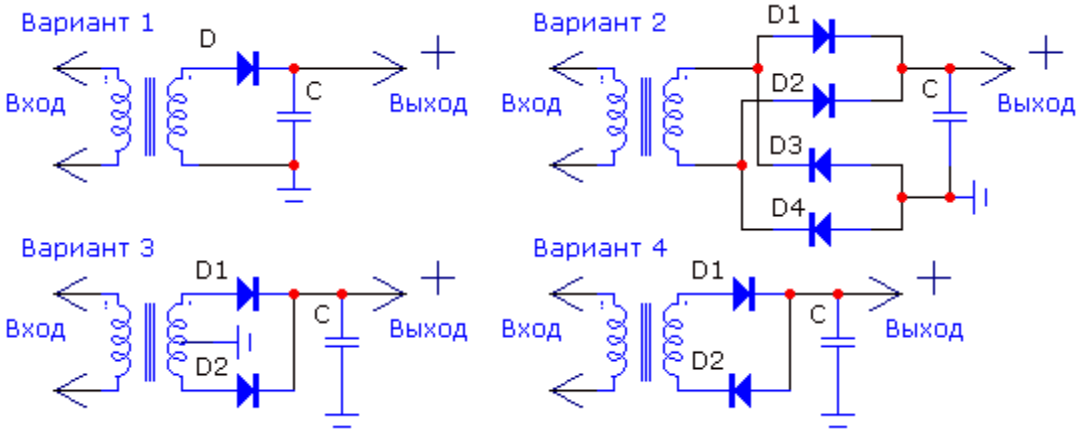

На какой из схем изображён однополупериодный выпрямитель?

a) Вариант 1
b) Вариант 2
c) Вариант 3
d) Вариант 4

**Вопрос № 327**

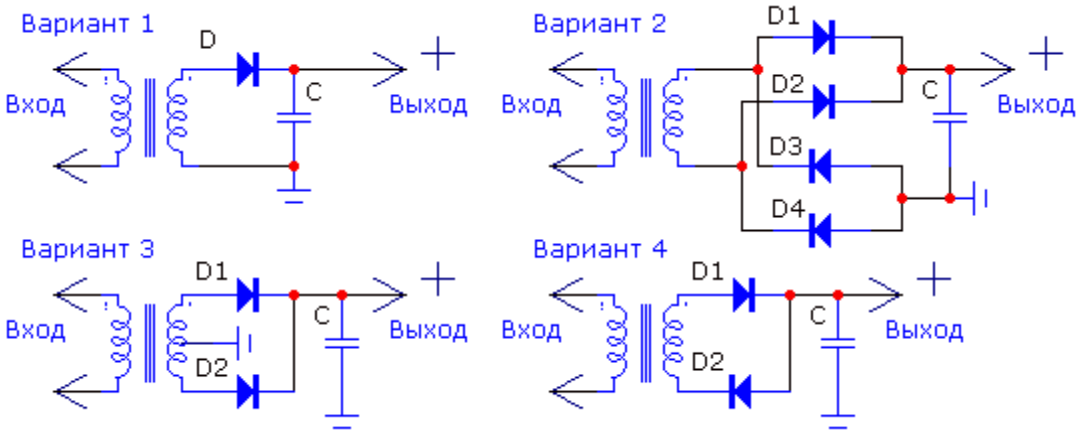

На какой из схем изображён двухполупериодный выпрямитель?

a) Варианты 1 и 4
b) Варианты 2 и 3
c) Только вариант 2
d) Только вариант 1

**Вопрос № 328**

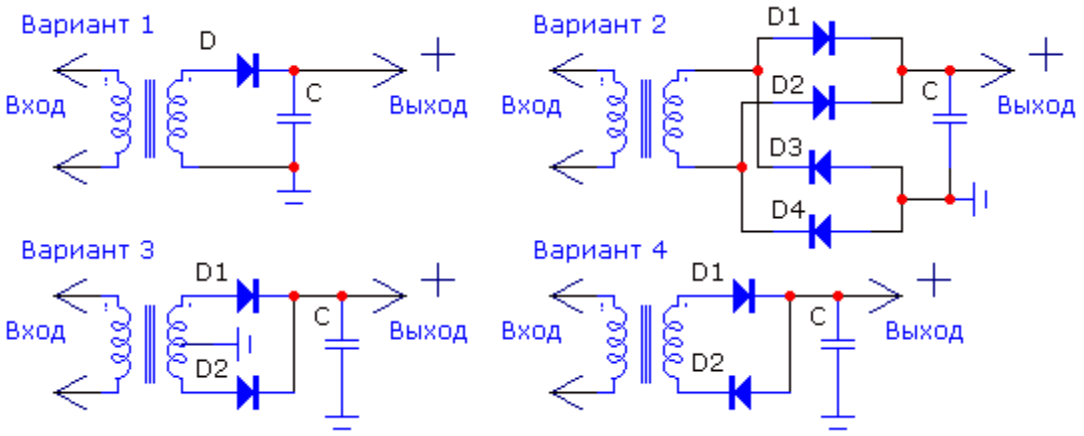

На какой из схем изображён мостовой выпрямитель?

a) Вариант 1
b) Вариант 2
c) Вариант 3
d) Вариант 4

**Вопрос № 329**

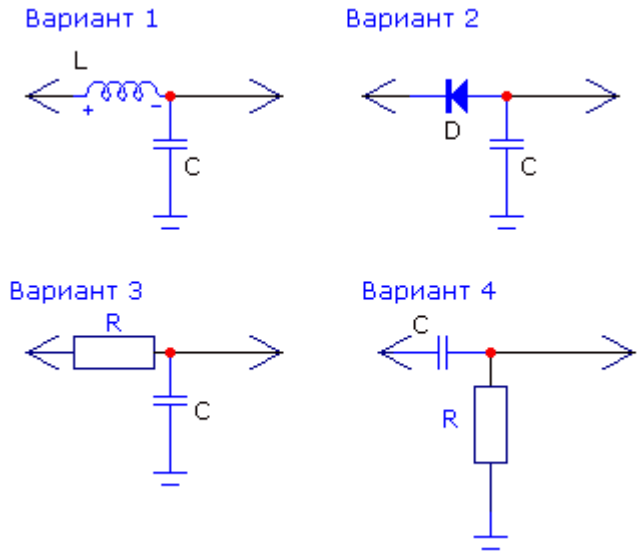

Какие схемы сглаживания применяются в источниках питания?

a) Варианты 3 и 4
b) Варианты 1 и 3
c) Только вариант 2
d) Только вариант 3

**Вопрос № 330**

Чему равен коэффициент усиления усилителя переменного напряжения, если при действующем значении напряжения на его входе равным 10 В действующее значение напряжения на его выходе равно 50 В?

a) 5дб
b) Минус 10 дб
c) 14 дб
d) 10дб

**Вопрос № 331**

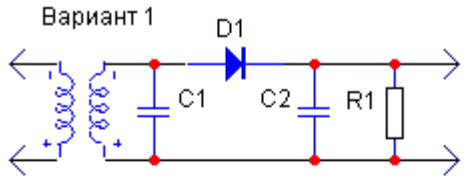

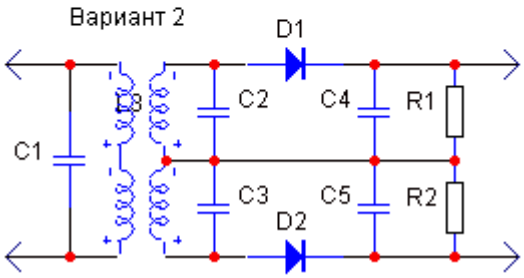

На какой из схем изображён диодный детектор амплитудно модулированных сигналов?

a) Вариант 1
b) Ни один из вариантов
c) Оба варианта
d) Вариант 2

**Вопрос № 332**

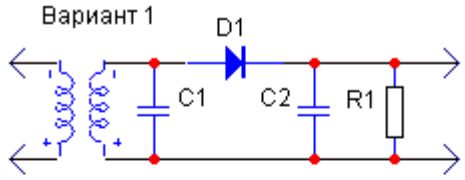

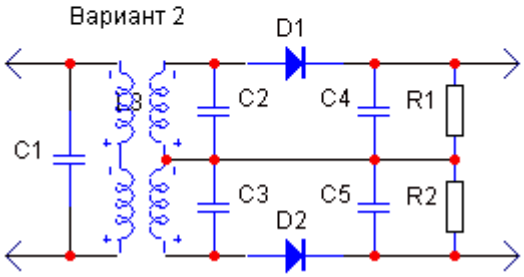

На какой из схем изображён частотный дискриминатор, предназначенный для детектирования частотно – модулированных сигналов?

a) Вариант 1
b) Вариант 2
c) Оба варианта
d) Ни один из вариантов

**Вопрос № 333**

Каков принцип действия демодулятора перемножительного типа?

a) Деление двух сигналов друг на друга
b) Сложение двух сигналов
c) Вычитание одного сигнала из другого
d) Перемножение двух сигналов

**Вопрос № 334**

Какие факторы влияют на стабильность частоты гетеродина?

a) Уровень громкости УНЧ трансивера
b) Режим работы выходного каскада трансивера
c) Механическая прочность конструкции, температурные коэффициенты элементов частотозадающей цепи, изоляция их от влияния внешних факторов
d) Форма генерируемого сигнала

**Вопрос № 335**

Какие компоненты определяют частоту LC генератора?

a) Емкость и тип транзистора
b) Индуктивность и напряжение питания
c) Коэффициент усиления активного элемента
d) Значения L и C частотозадающей цепи

**Вопрос № 336**

Каковы основные свойства гетеродина с использованием кварцевого резонатора?

a) Большой выходной уровень генерируемой частоты
b) Широкий диапазон перестройки
c) Стабильная частота осцилляции, невозможность перестройки в широком диапазоне частот
d) Гетеродин не требующий источника питания

**Вопрос № 337**

Какие компоненты используются в гетеродине, управляемом напряжением?

a) Оптрон, реле, триггер
b) Индуктивность, переменная емкость
c) Валкодер, вариометр
d) Варикап, диод

**Вопрос № 338**

Какие основные компоненты используются в петле фазовой автоподстройки частоты?

a) Кварцевый фильтр, электромеханический фильтр
b) Фазовый детектор генератор, управляемый напряжением, делитель частоты, фильтр
c) Умножитель частоты, фильтр

d) Цифровая шкала

**Вопрос № 339**

Чем определяется частота синтезатора на основе петле фазовой автоподстройки частоты (ФАПЧ)?

a) Частотой настройки приемника
b) Частотой первой ПЧ
c) Частота синтезатора отображается на цифровой шкале
d) Коэффициентом деления частоты опорного генератора, частотой сравнения ФАПЧ

**Вопрос № 340**

Каково назначение устройств цифровой обработки сигналов, применяемых в трансивере?

a) Настройка в резонанс встроенного тюнера
b) Индикация состояния функциональных узлов трансивера
c) Фильтрация сигналов, понижение шумов, импульсных помех, режекция узкополосных помех
d) Защита выходного каскада от перегрузок

**Вопрос № 341**

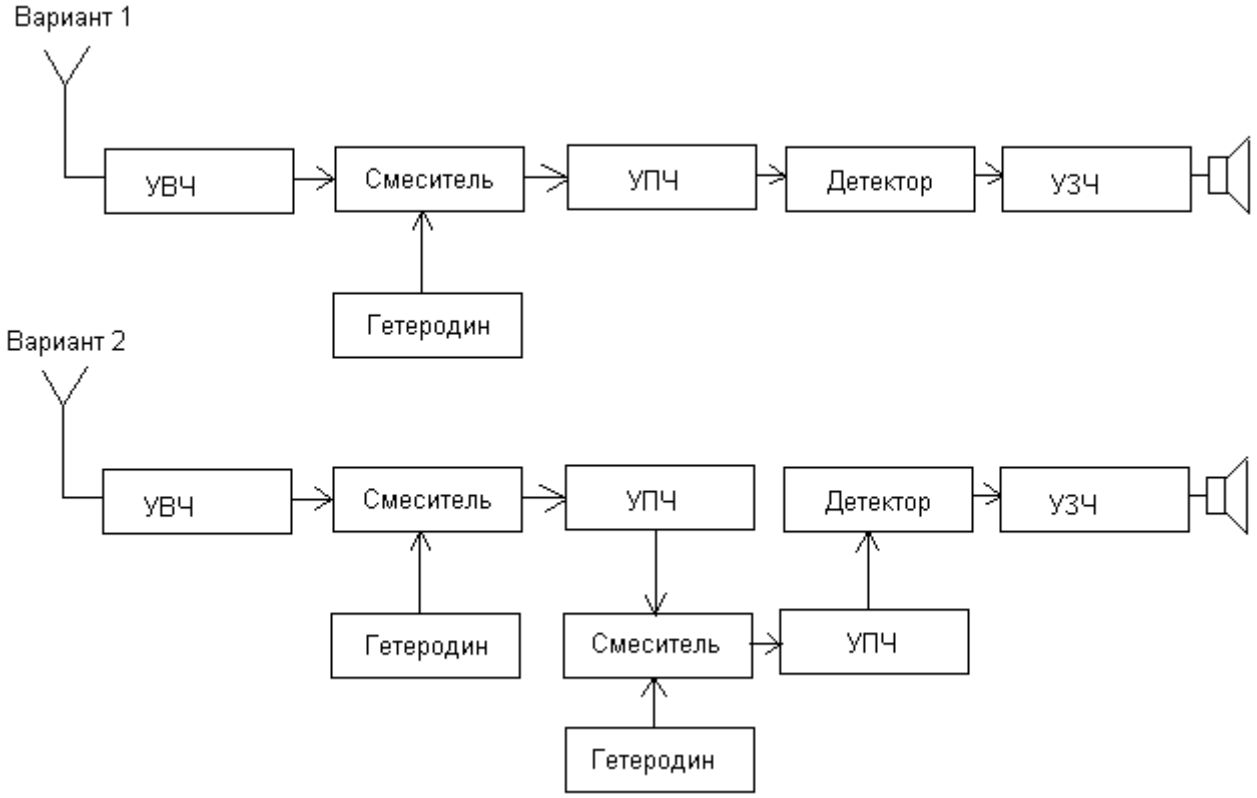

На каком из рисунков изображена структурная схема супергетеродинного приёмника с одним преобразованием?

a) На обоих рисунках
b) Вариант 1

c) Вариант 2
d) Ни на одном из рисунков

**Вопрос № 342**

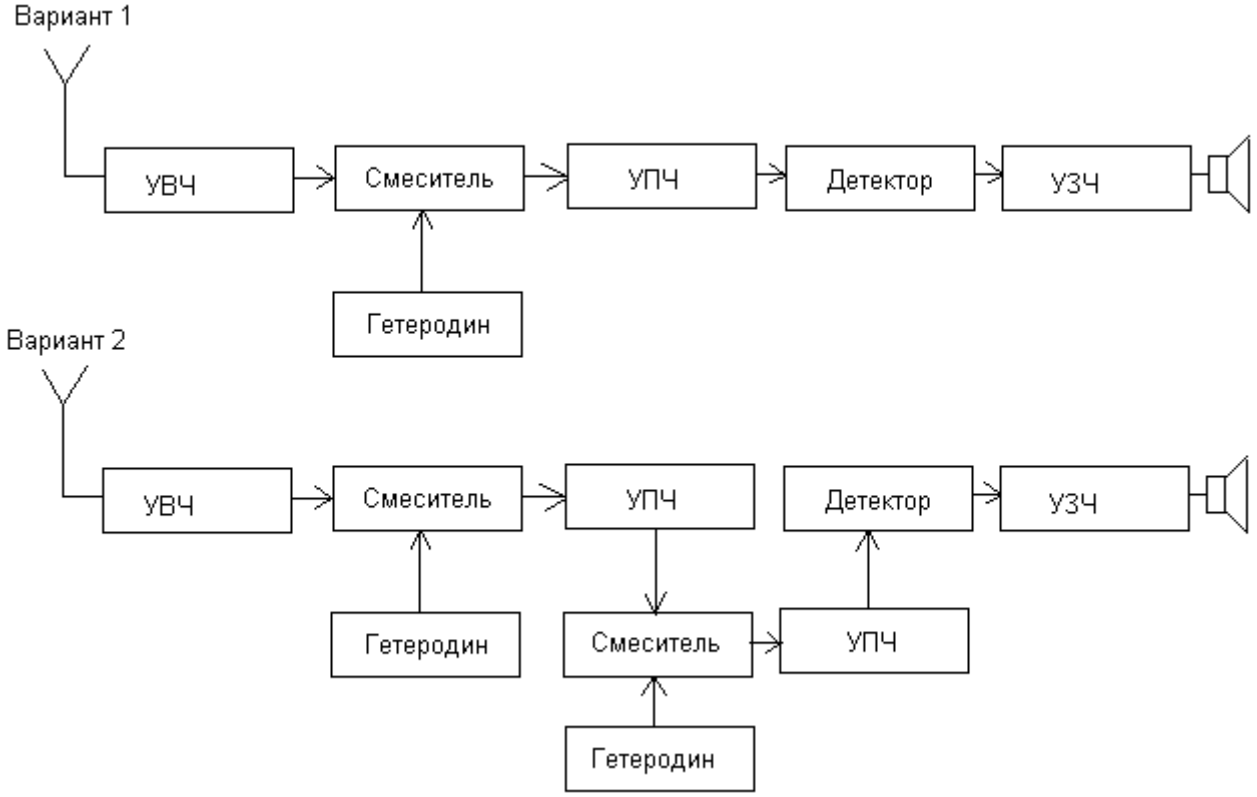

На каком из рисунков изображена структурная схема супергетеродинного приёмника с двумя преобразованиями?

a) Ни на одном из рисунков
b) Вариант 1
c) Вариант 2
d) На обоих рисунках

**Вопрос № 343**

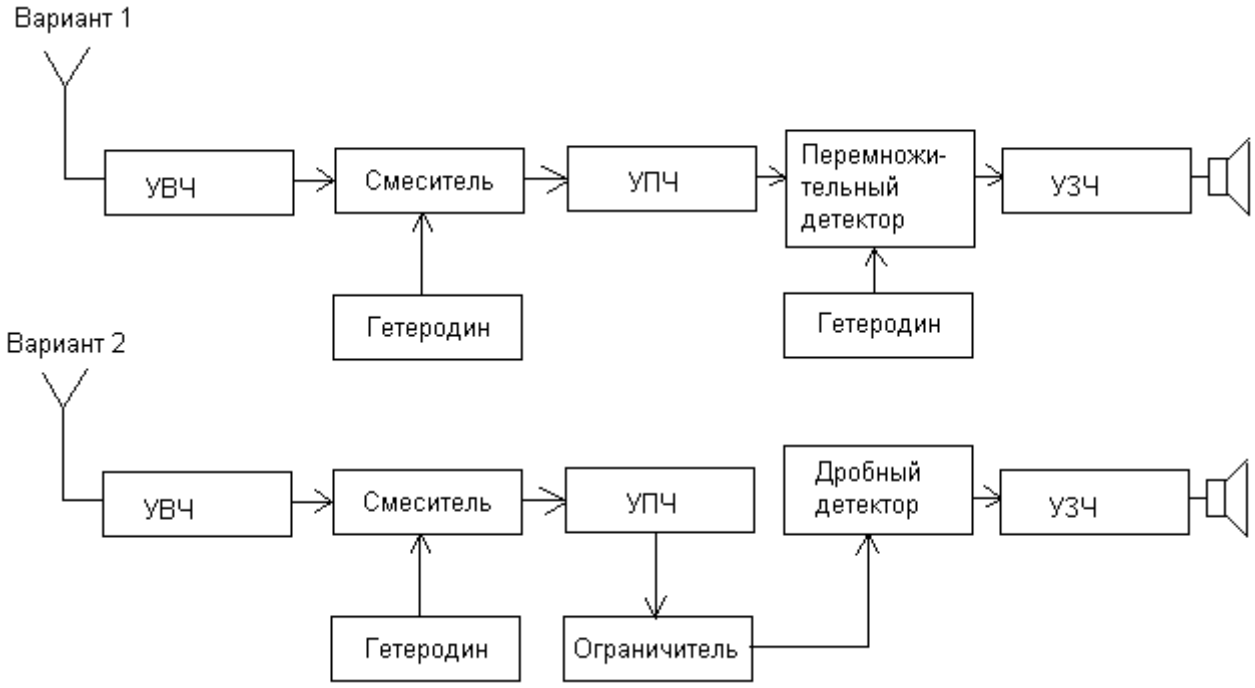

На каком из рисунков изображена структурная схема супергетеродинного приёмника для приёма однополосных сигналов?

a) На обоих рисунках
b) Вариант 2
c) Ни на одном из рисунков
d) Вариант 1

**Вопрос № 344**

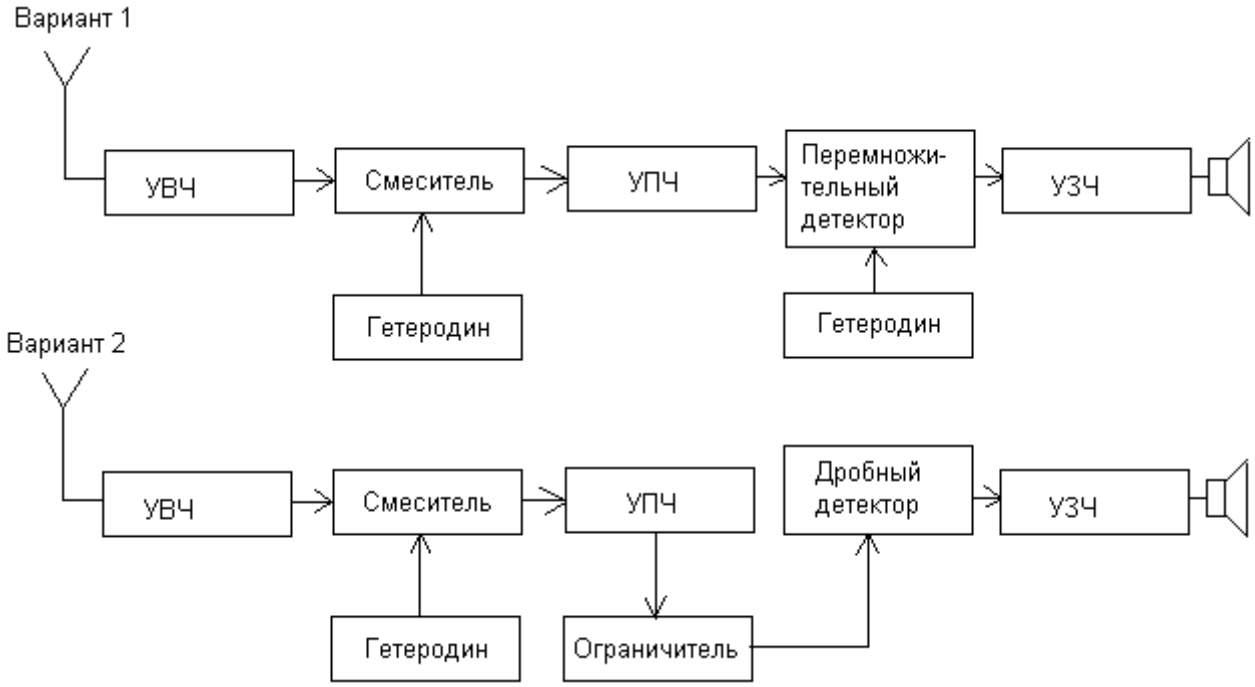

На каком из рисунков изображена структурная схема супергетеродинного приёмника для приёма частотно - модулированных сигналов?

a) Ни на одном из рисунков
b) Вариант 2
c) На обоих рисунках
d) Вариант 1

**Вопрос № 345**

Каково назначение усилителя высокой частоты радиоприёмника?

a) Защита смесителя от перегрузки
b) Фильтрация побочных каналов приема
c) Усиление с целью получения необходимой чувствительности приёмника
d) Генерация сигналов промежуточной частоты

**Вопрос № 346**

Каково назначение гетеродина радиоприёмника?

a) Защита выходного каскада трансивера
b) Фильтрация промежуточной частоты
c) Фильтрация побочных каналов приема
d) Генерирование сигнала с необходимой частотой

**Вопрос № 347**

Каково назначение преобразователя частоты радиоприёмника?

a) Усиление сигнала промежуточой частоты
b) Перенос части спектра на входе преобразователя в другую часть спектра
c) Детектирование сигнала
d) Преобразование части спектра на входе преобразователя в постоянный ток

**Вопрос № 348**

Каково назначение усилителя промежуточной частоты радиоприёмника?

a) Формирование сигнала АРУ
b) Оптимизация работы смесителя и УВЧ
c) Автоматическая подстройка частоты приема
d) Обеспечение, наряду с УНЧ, основного усиления принимаемого сигнала

**Вопрос № 349**

На какие свойства радиоприёмника влияет избирательность по соседнему каналу?

a) На способность принимать слабые сигналы при отсутствии мощных помех
b) На способность принимать слабые сигналы при наличии мощной помехи вблизи рабочей частоты
c) На способность принимать слабые сигналы при наличии мощной импульсной помехи
d) На способность принимать слабые сигналы при наличии мощной

помехи вдали от рабочей частоты

**Вопрос № 350**

На какие свойства радиоприёмника влияет избирательность по зеркальному каналу?

a) На способность принимать слабые сигналы при отсутствии мощных помех
b) На способность принимать слабые сигналы при наличии мощной импульсной помехи
c) На способность принимать слабые сигналы при наличии мощной помехи вблизи рабочей частоты
d) На способность принимать слабые сигналы при наличии мощной помехи на частоте зеркального канала

**Вопрос № 351**

На какие свойства радиоприёмника влияет его чувствительность?

a) На способность принимать слабые сигналы при наличии мощной помехи вдали от рабочей частоты
b) На способность принимать слабые сигналы при наличии мощной помехи вблизи рабочей частоты
c) На способность принимать слабые сигналы при отсутствии мощных помех
d) На способность принимать слабые сигналы при наличии мощной импульсной помехи

**Вопрос № 352**

На какие свойства радиоприёмника влияет его динамический диапазон?

a) На способность принимать сильные сигналы при наличии мощной импульсной помехи
b) На способность принимать очень слабые сигналы при отсутствии мощных помех
c) На способность принимать узкополосные сигналы
d) На способность принимать слабые сигналы при наличии мощных помех в полосе входного фильтра

**Вопрос № 353**

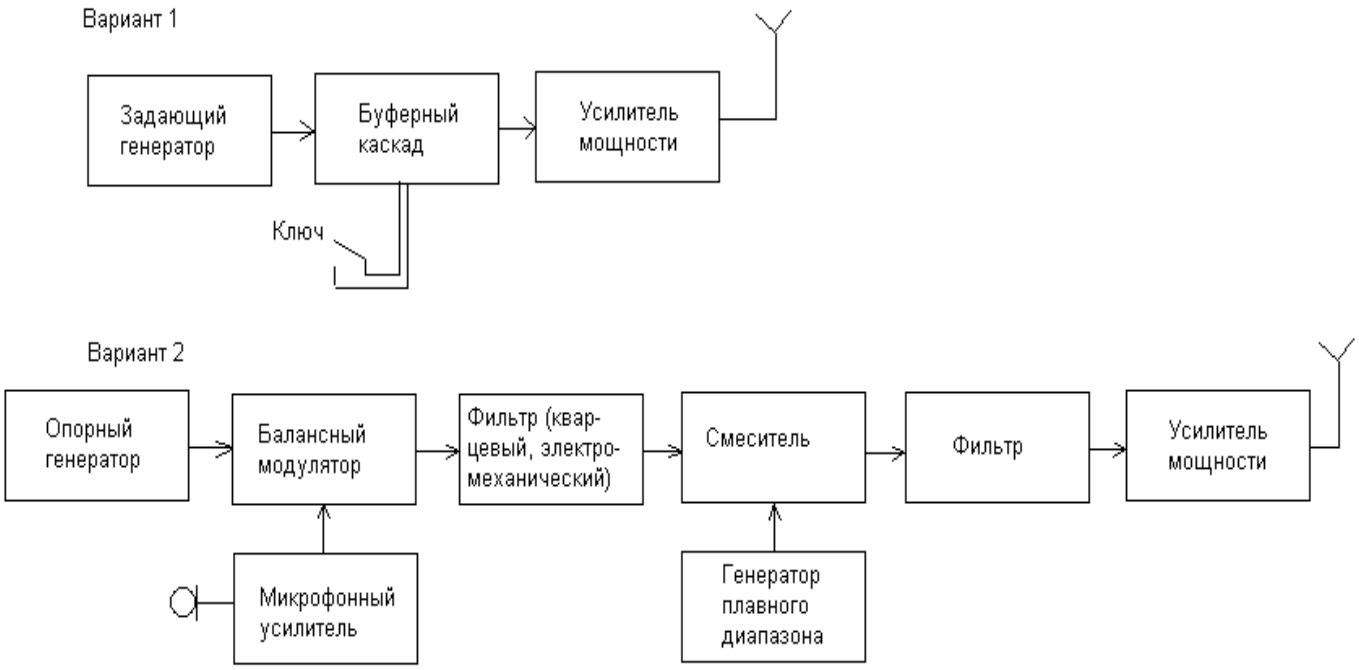

На какой из схем изображён простейший телеграфный передатчик?

a) Вариант 1
b) Вариант 2
c) На обоеих схемах
d) Ни на одной из схем

**Вопрос № 354**

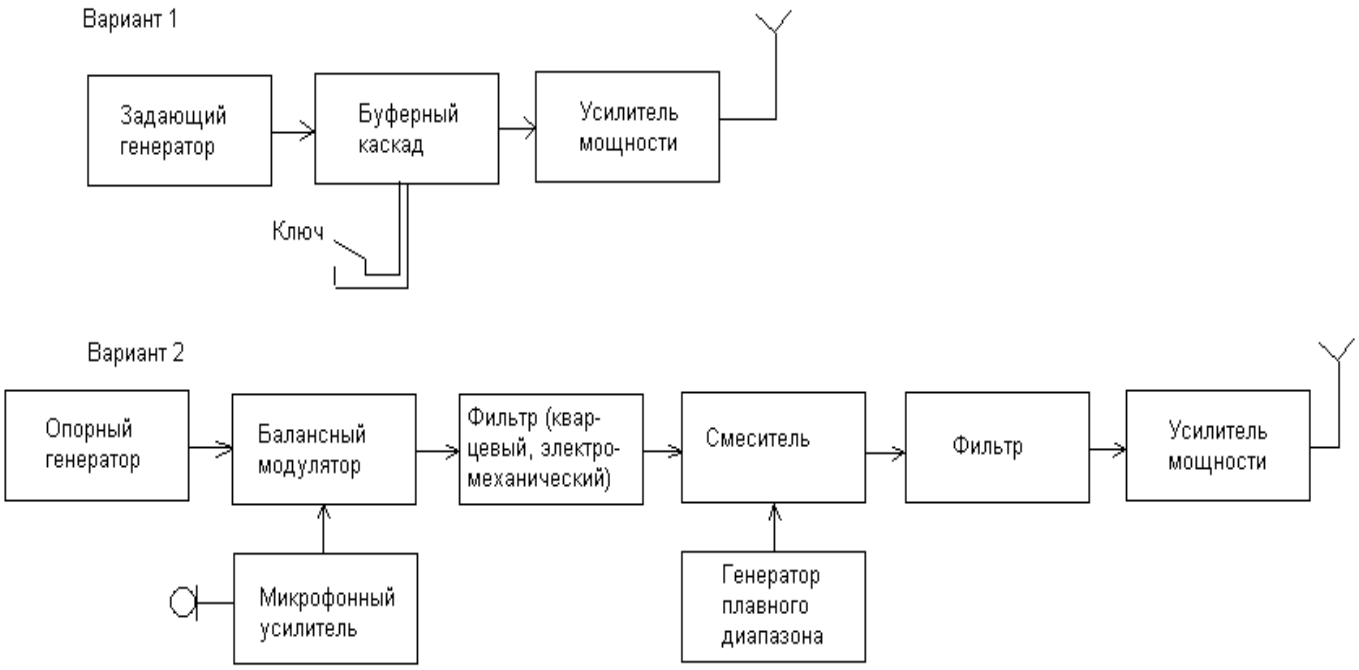

На какой из схем изображён простейший однополосный передатчик, собранный по фильтровой схеме?

a) Вариант 1
b) Вариант 2
c) На обеих схемах
d) Ни на одной из схем

**Вопрос № 355**

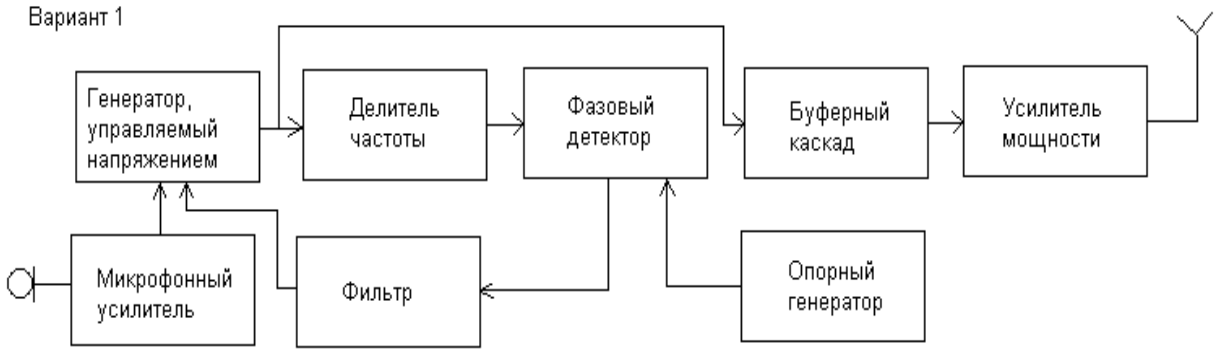

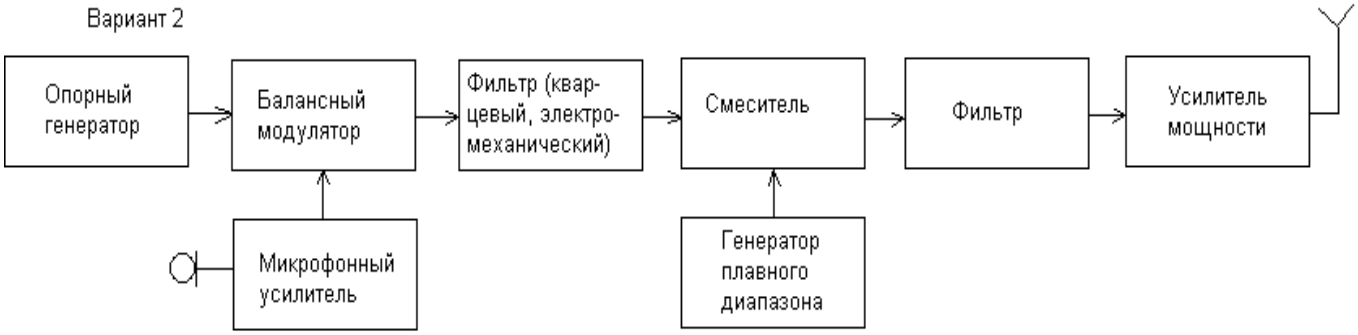

На какой из схем изображён передатчик с частотной модуляцией, собранный по схеме на основе петли фазовой автоподстройки частоты?

a) Вариант 1
b) Вариант 2
c) На обеих схемах
d) Ни на одной из схем

**Вопрос № 356**

На какие свойства радиопередатчика влияет нелинейность его выходных каскадов?

a) На стабильность частоты
b) На уровень внеполосных и побочных излучений
c) На максимальную дальность связи
d) На выходную мощность

**Вопрос № 357**

Каковы основные свойства полуволновой антенны, запитанной в центре полотна (диполя)?

a) Входное сопротивление около 200 Ом, диаграмма в горизонтальной плоскости в виде восьмёрки вдоль полотна антенны
b) Входное сопротивление около 73 Ом, диаграмма в горизонтальной плоскости в виде восьмёрки перпендикулярно полотну антенны
c) Входное сопротивление около 300 Ом, круговая диаграмма в горизонтальной плоскости

d) Входное сопротивление около 36 Ом, круговая диаграмма в горизонтальной плоскости

**Вопрос № 358**

Каковы основные свойства рамочной антенны с периметром рамки равным длине волны?

a) Входное сопротивление около 50 Ом, круговая диаграмма в горизонтальной плоскости
b) Входное сопротивление около 300 Ом, диаграмма в виде восьмёрки в плоскости рамки
c) Входное сопротивление около 100 Ом, диаграмма в виде восьмёрки перпендикулярно плоскости рамки
d) Входное сопротивление около 36 Ом, диаграмма в виде восьмёрки в плоскости рамки

**Вопрос № 359**

Как соотносятся друг с другом длины активного элемента (V), директора (D) и рефлектора (R) в трёхэлементной антенне типа «волновой канал»?

a) D > V > R
b) V < D < R
c) D < V < R
d) D < R< V

**Вопрос № 360**

Каково назначение противовесов вертикальной четвертьволновой антенны?

a) Назначение противовесов –компенсировать реактивное сопротивление вертикальной части
b) Назначение противовесов -принять ток в сумме равный току в вертикальной части, при этом противовесы не излучают
c) Назначение противовесов -принять ток в сумме равный току в вертикальной части, при этом противовесы излучают такую же мощность, как и вертикальная часть
d) Назначение противовесов – грозозащита

**Вопрос № 361**

Какова зависимость коэффициента усиления антенны с параболическим отражателем от диаметра отражателя при неизменной рабочей частоте?

a) При увеличении диаметра параболической антенны коэффициент усиления антенны не меняется
b) При увеличении диаметра параболической антенны коэффициент усиления антенны падает
c) При увеличении диаметра параболической антенны – растет коэффициент усиления антенны
d) У параболической антенны нет коэффициента усиления

**Вопрос № 362**

Из каких составных частей состоит рупорная антенна?

a) Возбуждающий волновод, рупор
b) Рупор и статор
c) Рупор и ротор
d) Набор колец в пространстве

**Вопрос № 363**

Из каких составных частей состоит спиральная антенна?

a) Диполь и уголковый отражатель
b) Набор колец в пространстве
c) Набор колец на единой траверсе
d) Спираль в плоскости или объеме

**Вопрос № 364**

Из каких составных частей состоит зеркальная антенна с параболическим рефлектором?

a) Диполь и уголковый отражатель
b) Набор колец в пространстве
c) Рупор и кабель
d) Параболический отражатель, облучатель

**Вопрос № 365**

Каково соотношение между шириной основного лепестка диаграммы направленности антенны и её коэффициентом усиления?

a) Чем шире диаграмма направленности, тем выше коэффициент усиления антенны
b) Чем уже диаграмма направленности, тем ниже коэффициент усиления антенны
c) Коэффициент усиления от ширины диаграммы направленности антенны не зависит
d) Чем уже диаграмма направленности, тем выше коэффициент усиления антенны

**Вопрос № 366**

Радиоволны какой поляризации излучает полуволновый диполь, подвешенный горизонтально?

a) Круговой
b) Горизонтальной
c) Эллиптической
d) Вертикальной

**Вопрос № 367**

Радиоволны какой поляризации излучает четвертьволновая вертикальная антенна?

a) Квадратной
b) Вертикальной
c) Горизонтальной
d) Круговой

**Вопрос № 368**

Какая из перечисленных антенн может излучать радиоволны с круговой поляризацией?

a) Ромбическая
b) Спиральная
c) Телескопическая
d) Дипольная

**Вопрос № 369**

В какой точке полуволнового диполя имеется максимум тока?

a) В точке питания
b) Ток в диполе везде одинаковый
c) На концах диполя
d) На расстоянии λ от точки питания

**Вопрос № 370**

В какой точке полуволнового диполя имеется максимум напряжения?

a) На расстоянии λ от точки питания
b) На концах диполя
c) В точке питания
d) Напряжение везде одинаково, из-за малого сопротивления полотна

**Вопрос № 371**

В какой точке четвертьволновой вертикальной антенны имеется максимум тока?

a) В середине
b) На 1/4 длины антенны снизу
c) Внизу
d) В верхней точке

**Вопрос № 372**

В какой точке четвертьволновой вертикальной антенны имеется максимум напряжения?

a) Напряжение везде одинаково, из-за малого сопротивления полотна
b) В середине
c) В верхней
d) Внизу

**Вопрос № 373**

Радиоволны какой поляризации излучает антенна "перевёрнутое V"?

a) Только вертикальной
b) Горизонтальной и вертикальной
c) Только горизонтальной
d) Круговой

**Вопрос № 374**

На каких диапазонах российские радиооператоры могут проводить радиосвязи с отражением от Луны?

a) 144 МГц и выше
b) 47 ГГц и выше
c) 433 МГц и выше
d) 1300 МГц и выше

**Вопрос № 375**

В течение какой части периода усиливаемого сигнала открыта лампа или транзистор усилителя мощности радиостанции, работающего в классе «А»?

a) Усилительный элемент открыт в течение четверти периода
b) Усилительный элемент открыт в течение половины периода
c) Усилительный элемент закрыт весь период
d) Усилительный элемент открыт в течение всего периода

**Вопрос № 376**

В течение какой части периода усиливаемого сигнала открыта лампа или транзистор усилителя мощности радиостанции, работающего в классе «В»?

a) Усилительный элемент открыт в интервале от всего периода до половины периода
b) Усилительный элемент закрыт весь период
c) Усилительный элемент открыт в течение половины периода
d) Усилительный элемент открыт в течение менее половины периода

**Вопрос № 377**

В течение какой части периода усиливаемого сигнала открыта лампа или транзистор усилителя мощности радиостанции, работающего в классе «АВ»?

a) Усилительный элемент открыт в интервале от всего периода до половины периода
b) Усилительный элемент открыт в течение менее половины периода
c) Усилительный элемент открыт в течение всего периода
d) Усилительный элемент закрыт весь период

**Вопрос № 378**

В течение какой части периода усиливаемого сигнала открыта лампа или транзистор усилителя мощности радиостанции, работающего в классе «С»?

a) Усилительный элемент закрыт весь период
b) Усилительный элемент открыт в течение менее половины периода
c) Усилительный элемент открыт в интервале от всего периода до половины периода
d) Усилительный элемент открыт в течение всего периода

**Вопрос № 379**

В каком режиме усилитель мощности радиостанции имеет наилучшую линейность, наименьшие искажения и уровень гармоник?

a) Режим С
b) Режим В
c) Режим А
d) Режим АВ

**Вопрос № 380**

Совпадают ли фазы тока и напряжения в электрической цепи состоящей из идеального источника переменного тока, к выводам которого подключен конденсатор?

a) Определить взаимоотношение фаз, не зная ёмкости конденсатора, невозможно
b) Фазы совпадают
c) Не совпадают. Фаза напряжения на конденсаторе отстаёт от фазы переменного тока
d) Не совпадают. Фаза напряжения на конденсаторе опережает фазу переменного тока

**Вопрос № 381**

Чему равно реактивное сопротивление конденсатора?

a) $Xc=2\pi FC$, где F-частота, C – ёмкость конденсатора
b) $Xc=\pi FC/2$, где F-частота, C – ёмкость конденсатора
c) $Xc=2/(\pi FC)$, где F-частота, C – ёмкость конденсатора
d) $Xc=1/(2\pi FC)$, где F-частота, C – ёмкость конденсатора

**Вопрос № 382**

Совпадают ли фазы тока и напряжения в электрической цепи состоящей из идеального источника переменного тока, к выводам которого подключена катушка индуктивности?

a) Определить взаимоотношение фаз, не зная индуктивности катушки, невозможно
b) Не совпадают. Фаза напряжения на катушке индуктивности отстаёт от фазы переменного тока
c) Фазы совпадают
d) Не совпадают. Фаза напряжения на катушке индуктивности

опережает фазу переменного тока

**Вопрос № 383**

Каковы основные свойства усилительного каскада на биполярном транзисторе, выполненные по схеме с общей базой?

a) Обладает большим коэффициент усиления по току, напряжению и по мощности. Фаза сигнала не инвертируется
b) Обладает большим коэффициент усиления по току, напряжению и по мощности. Фаза сигнала инвертируется
c) Обладает большим входным сопротивлением и малым выходным сопротивлением и Коэффициент усиления по напряжению меньше единицы. Фаза сигнала не инвертируется
d) Обладает малым входным и большим выходным сопротивлением. Имеет коэффициент усиления по току, близкий к единице, и большой коэффициент усиления по напряжению. Фаза сигнала не инвертируется

**Вопрос № 384**

Каковы основные свойства усилительного каскада на биполярном транзисторе, выполненные по схеме с общим эмиттером?

a) Обладает большим коэффициент усиления по току, напряжению и по мощности. Фаза сигнала инвертируется
b) Обладает большим коэффициентом усиления по току, напряжению и по мощности. Фаза сигнала не инвертируется
c) Обладает малым входным и большим выходным сопротивлением. Имеет коэффициент усиления по току, близкий к единице, и большой коэффициент усиления по напряжению. Фаза сигнала не инвертируется
d) Обладает большим входным сопротивлением и малым выходным сопротивлением и Коэффициент усиления по напряжению меньше единицы. Фаза сигнала не инвертируется

**Вопрос № 385**

Каковы основные свойства усилительного каскада на биполярном транзисторе, выполненные по схеме с общим коллектором?

a) Обладает большим коэффициентом усиления по току, напряжению и по мощности. Фаза сигнала не инвертируется
b) Обладает малым входным и большим выходным сопротивлением. Имеет коэффициент усиления по току, близкий к единице, и большой коэффициент усиления по напряжению. Фаза сигнала не инвертируется
c) Обладает большим коэффициент усиления по току, напряжению и по мощности. Фаза сигнала инвертируется

d) Обладает большим входным сопротивлением и малым выходным сопротивлением и Коэффициент усиления по напряжению меньше единицы. Фаза сигнала не инвертируется

**Вопрос № 386**

В каком режиме усилитель мощности радиостанции имеет наилучший коэффициент полезного действия?

a) Режим С
b) Режим АВ
c) Режим А
d) Режим В

## Параметры и характеристики радиосистем, единицы измерений, приборы для проведения измерений

**Вопрос № 387**

В каких единицах измеряется электрическое напряжение?

a) Ватт
b) Ампер
c) Ом
d) Вольт

**Вопрос № 388**

В каких единицах измеряется сопротивление?

a) Ом
b) Ватт
c) Вольт
d) Фарада

**Вопрос № 389**

В каких единицах измеряется ёмкость конденсатора?

a) Вольт
b) Ватт
c) Ом
d) Фарада

**Вопрос № 390**

При каком значении коэффициента стоячей волны (КСВ) достигается наиболее полное согласование антенны с линией питания?

a) При КСВ =3
b) При КСВ =1,0
c) При КСВ =2

d) При КСВ =0,5

**Вопрос № 391**

Куда включается измеритель коэффициента стоячей волны (КСВ) для измерения степени согласования антенны с радиостанцией?

a) Между радиостанцией и линией питания, идущей к антенне, либо между линией питания, идущей к антенне, и антенной, либо в разрыв линии питания
b) Между радиостанцией и эквивалентом нагрузки
c) Между радиостанцией и источником питания
d) Между антенной и эквивалентом нагрузки

**Вопрос № 392**

Как Регламентом радиосвязи Международного союза электросвязи определен термин «пиковая мощность огибающей радиостанции»?

a) Подводимая от передатчика к фидеру антенны мощность, усреднённая в течение достаточно длительного промежутка времени по сравнению с наиболее низкой частотой, встречающейся при модуляции в нормальных условиях работы
b) Подводимая от передатчика к фидеру антенны мощность, усреднённая за время одного радиочастотного периода, соответствующего максимальной амплитуде модуляционной огибающей при нормальных условиях работы
c) Подводимая от передатчика к фидеру антенны мощность, усреднённая за 20 миллисекунд
d) Подводимая от передатчика к фидеру антенны мощность, усреднённая за время одного радиочастотного периода при отсутствии модуляции

**Вопрос № 393**

Как Регламентом радиосвязи Международного союза электросвязи определен термин «средняя мощность радиостанции»?

a) Подводимая от передатчика к фидеру антенны мощность, усреднённая за 20 миллисекунд
b) Подводимая от передатчика к фидеру антенны мощность, усреднённая в течение достаточно длительного промежутка времени по сравнению с наиболее низкой частотой, встречающейся при модуляции в нормальных условиях работы
c) Подводимая от передатчика к фидеру антенны мощность, усреднённая за время одного радиочастотного периода при отсутствии модуляции
d) Подводимая от передатчика к фидеру антенны мощность, усреднённая за время одного радиочастотного периода,

соответствующего максимальной амплитуде модуляционной огибающей при нормальных условиях работы

**Вопрос № 394**

Как Регламентом радиосвязи Международного союза электросвязи определен термин «мощность несущей радиостанции»?

a) Подводимая от передатчика к фидеру антенны мощность, усреднённая за 20 миллисекунд
b) Подводимая от передатчика к фидеру антенны мощность, усреднённая за время одного радиочастотного периода, соответствующего максимальной амплитуде модуляционной огибающей при нормальных условиях работы
c) Подводимая от передатчика к фидеру антенны мощность, усреднённая в течение достаточно длительного промежутка времени по сравнению с наиболее низкой частотой, встречающейся при модуляции в нормальных условиях работы
d) Подводимая от передатчика к фидеру антенны мощность, усреднённая за время одного радиочастотного периода при отсутствии модуляции

**Вопрос № 395**

Какова частота зеркального канала супергетеродинного приёмника, осуществляющего приём телеграфных сигналов на частоте 14060 кГц при промежуточной частоте 8000 кГц и частоте гетеродина 22060 кГц?

a) 44120 кГц
b) 30060 кГц
c) При таком соотношении частот зеркального канала не существует
d) 6040 кГц

**Вопрос № 396**

Какие частоты из перечисленных являются частотами «соседнего канала» супергетеродинного приёмника, осуществляющего приём однополосных сигналов в полосе 7060 - 7063 кГц при промежуточной частоте 8000 кГц и частоте гетеродина 15060 кГц?

a) 22060кГц, 22063кГц
b) 7999 кГц, 8001 кГц
c) 7064кГц, 7059кГц
d) 15059кГц, 15061кГц

**Вопрос № 397**

Какова максимально допустимая суммарная паспортная мощность рассеивания на анодах одной или несколькими генераторных ламп, используемых в усилителе мощности любительской радиостанции?

a) Не более разрешенной мощности, умноженной на коэффициент 3 (три)
b) Такого ограничения нет
c) Не более разрешенной мощности
d) Не более разрешенной мощности, умноженной на коэффициент 5 (пять)

**Вопрос № 398**

Какой параметр радиоприёмника характеризует его шумовая температура?

a) Чувствительность радиоприёмника
b) Акустический шум, производимый вентиляторами при охлаждении радиоприёмника
c) Способность радиоприёмника работать при повышенных и пониженных значениях температуры окружающей среды
d) Избирательность радиоприёмника

**Вопрос № 399**

Усилитель мощности усиливает сигнал на 20 Дб. Какая мощность будет на выходе идеального усилителя при мощности, подаваемой на вход усилителя, равной 5 Вт?

a) 500 Вт
b) 10 Вт
c) 100 Вт
d) 25 Вт

**Вопрос № 400**

К трансиверу, имеющему выходную мощность 5 Вт последовательно подключены два идеальных усилителя мощности с коэффициентами усиления 3 Дб и 20 Дб. Какая мощность будет на выходе второго усилителя?

a) 100 Вт
b) 500 Вт
c) 25 Вт
d) 1000 Вт

**Вопрос № 401**

Как связаны между собой пиковая и средняя мощность однополосного - передатчика?

a) Пиковая и средняя мощность однополосного - передатчика никак не связаны друг с другом
b) $Pср=(2/p^2)*Pmax$, где Pср – средняя мощность, Pmax – пиковая мощность и p – пикфактор. Значение пикфактора у естественного голоса = 3,3, при этом средняя мощность в пять раз ниже пиковой
c) $Pср=Pmax/(2/p^2)$, где Pср – средняя мощность, Pmax – пиковая мощность и p – пикфактор, значение которого у естественного голоса = 10…15

d) Pср=Pmax/(2/$p^2$), где Pср – средняя мощность, Pmax – пиковая мощность и p – пикфактор, значение которого у естественного голоса = 1…1,5

**Вопрос № 402**

В каких единицах измеряется частота синусоидального сигнала?

a) А (Ампер)
b) В (Вольт)
c) Гц (Герц)
d) Гн (Генри)

**Вопрос № 403**

В каких единицах измеряется период синусоидального сигнала?

a) Ампер (миллиампер, килоампер)
b) Герц (миллигерц, Мегагерц и т.п.)
c) Секунда (миллисекунда, микросекунда и т.п.)
d) Вольт (милливольт, киловольт)

**Вопрос № 404**

Каким способом можно точно измерить эффективное значение напряжения сигнала, имеющего сложную форму?

a) Измерить эффективное значение напряжения сигнала, имеющего сложную форму невозможно. Нужно проводить математический расчёт
b) Измерить эффективное значение напряжения сигнала, имеющего сложную форму можно при помощи пикового детектора
c) Измерить эффективное значение напряжения сигнала, имеющего сложную форму можно путём подбора такого постоянного напряжения, приложение которого к известному резистору вызывало бы такое же выделение тепла в единицу времени, как и исследуемого напряжения сложной формы
d) Измерить эффективное значение напряжения сигнала, имеющего сложную форму можно при помощи абсорбционного волномера

**Вопрос № 405**

Какие единицы измерения относятся к единицам измерения индуктивности?

a) В (Вольт)
b) Гн (Генри)
c) Ф (Фарада)
d) А (Ампер)

**Вопрос № 406**

На каком из рисунков изображена правильная схема проверки линейности

однополосного передатчика (трансивера) с применением звукового двухтонального генератора?

Вариант 1

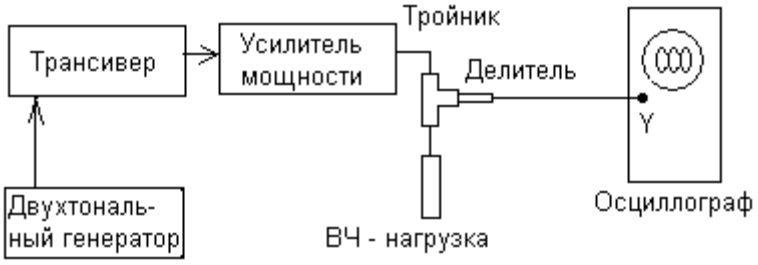


Вариант 2

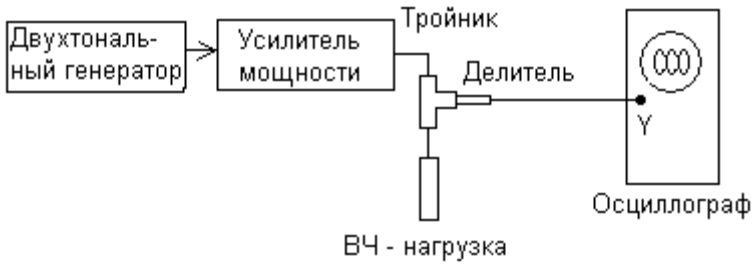


a) Ни один из вариантов
b) Оба варианта
c) Вариант 1
d) Вариант 2

**Вопрос № 407**

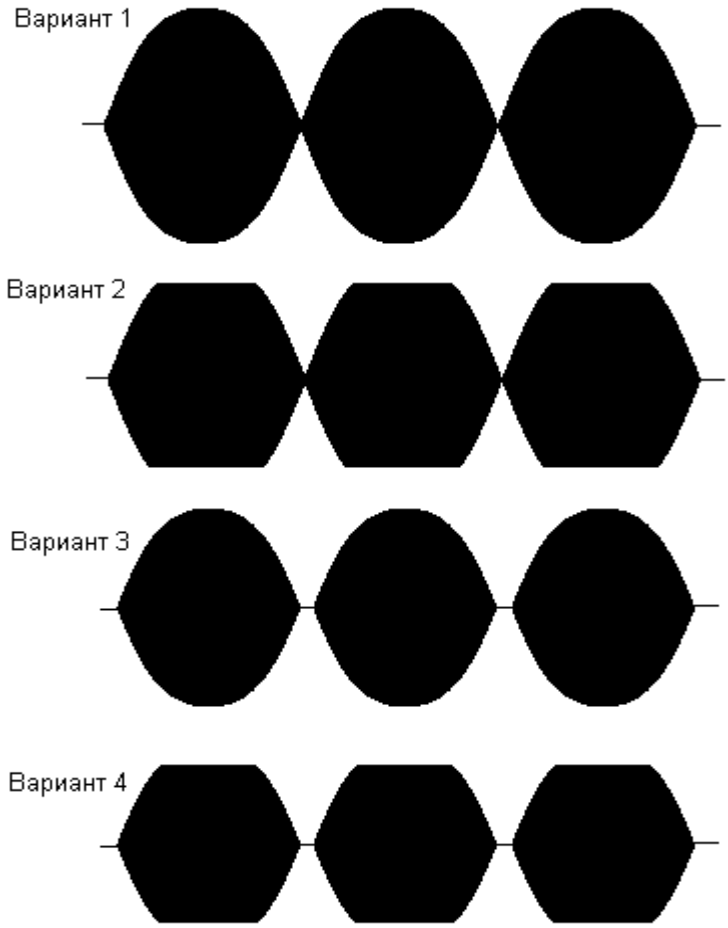

На каком из рисунков изображена осциллограмма выходного сигнала однополосного передатчика (трансивера), имеющего хорошую линейность, при его испытаниях с применением двухтонального генератора?

a) Вариант 1
b) Вариант 2
c) Вариант 3
d) Вариант 4

**Вопрос № 408**

Для каких целей при проверке однополосных радиопередатчиков (трансиверов) используется двухтональный генератор?

a) Для проверки полосы пропускания радиостанции с усилителем мощности
b) Для проверки стабильности частоты радиостанции с усилителем мощности
c) Для проверки степени линейности
d) Для измерения текущего значения выходной мощности

## Безопасность при эксплуатации РЭС любительской службы (излучение радиоволн, электро и пожарная безопасность, оказание первой медицинской помощи)

**Вопрос № 409**

Как лучше всего защитить антенну радиостанции от поражения молнией и воздействия статического электричества?

a) Установить согласующее устройство в точке питания антенны
b) Установить предохранитель в линии питания антенны
c) Заземлить все антенны, когда они не используются
d) Установить ВЧ дроссель в линии питания антенны

**Вопрос № 410**

Как лучше всего защитить радиостанцию от поражения молнией и воздействия статического электричества?

a) Отключить радиостанцию от линий питания и антенных кабелей
b) Тщательной изоляцией всей электропроводки
c) Отключить заземляющую систему от радиостанции
d) Никогда не выключать радиостанцию

**Вопрос № 411**

В какую погоду зимой наиболее вероятно воздействие статического электричества на антенну любительской радиостанции?

a) В туман
b) При падении атмосферного давления
c) В оттепель
d) В метель при низкой влажности

**Вопрос № 412**

Что должно быть заземлено на любительской радиостанции для лучшей защиты от удара током?

a) Линия питания антенны
b) Корпуса всех устройств, из которых состоит радиостанция
c) Источник питания
d) Вся электропроводка

**Вопрос № 413**

Ток какой величины, протекающий через человеческое тело, может оказаться смертельным?

a) Ток через человеческое тело безопасен
b) Более 100 Ампер
c) Приблизительно 5 Ампер
d) Более 0,1 Ампера

**Вопрос № 414**

Воздействие на какой орган человеческого тела электрического тока очень маленькой величины может привести к смертельному исходу?

a) На печень
b) На мозг

c) На сердце
d) На легкие

**Вопрос № 415**

В каком случае требуется заземление радиостанции?

a) При эксплуатации радиостанции в полевых условиях
b) При эксплуатации радиостанции в деревянном здании
c) Всегда, за исключением мобильных радиостанций
d) При эксплуатации радиостанции в условиях повышенной влажности

**Вопрос № 416**

Каким образом производится заземление радиостанции?

a) Подключением к контуру заземления здания
b) Подключением к батарее отопления
c) Подключением к внешнему заземлению, либо к контуру заземления здания
d) Подключением к внешнему заземлению

**Вопрос № 417**

Допускается ли заземление радиостанции подключением к батарее отопления?

a) Зависит от категории помещения
b) Допускается
c) Категорически запрещено
d) Зависит от типа батарей отопления

**Вопрос № 418**

Допускается ли заземление радиостанции подключением к газовым трубам?

a) Категорически запрещено
b) Зависит от категории помещения
c) Запрещается только при использовании «баллонного» газа
d) Допускается

**Вопрос № 419**

Какие первичные средства пожаротушения должны использоваться в помещении, в котором установлена радиостанция?

a) Только порошковые огнетушители
b) Углекислотные и порошковые огнетушители
c) Углекислотные и пенные огнетушители
d) Только углекислотные огнетушители

## Электромагнитная совместимость, предотвращение и устранение радиопомех

**Вопрос № 420**

Ваш сосед жалуется на помехи телевизионному приёму по всем каналам тогда, когда Вы передаете с Вашей любительской радиостанции на любом диапазоне. Что является наиболее вероятной причиной помех?

a) Низкая высота антенны ТВ приемника
b) Перегрузка ТВ - приемника или антенного усилителя
c) Антенна любительской радиостанции имеет неверную длину
d) Слишком низкий уровень подавления гармоник радиостанции

**Вопрос № 421**

Ваш сосед жалуется на помехи телевизионному приёму на одном или двух каналах тогда, когда Вы передаете только на диапазоне 2 м. Что обычно является наиболее вероятной причиной помех?

a) Плохая фильтрация средних частот в радиостанции
b) Перегрузка ТВ приемника по входу
c) Изменение состояния ионосферы вокруг ТВ - антенны соседа
d) Гармонические излучения Вашей радиостанции

**Вопрос № 422**

Как можно минимизировать помехи другим радиооператорам любительских радиостанций во время длительной проверки радиостанции в режиме передачи?

a) Использовать резонансную антенну
b) Использовать эквивалент нагрузки
c) Выбрать свободную частоту
d) Использовать нерезонансную антенну

**Вопрос № 423**

Каковы основные причины побочных излучений радиопередатчика?

a) Использование некачественного сетевого кабеля
b) Превышение паспортной мощности выходного каскада, использование несогласованных антенн
c) Применение кварцевых резонаторов
d) Нелинейность передающего тракта, неверная настройка частотозависимых цепей, паразитная генерация

**Вопрос № 424**

Каковы основные причины возникновения щелчков при работе радиопередатчика телеграфом?

a) Низкая скорость нарастания сигнала
b) Использование манипуляции колоколообразной формы
c) Высокая скорость нарастания/спада сигнала

d) Неравномерная скорость передачи

**Вопрос № 425**

Каковы основные причины нестабильности частоты радиопередатчика?

a) Неверная настройка анодного контура
b) Нестабильность любого генератора участвующего в формировании выходного сигнала передатчика
c) Неверная настройка полосовых фильтров
d) Применение несогласованной антенны

**Вопрос № 426**

Какова частота третьей гармоники на выходе усилителя мощности, на вход которого подан сигнал частотой 14 МГц?

a) 28 МГц
b) 21 МГц
c) 42 МГц
d) 14 МГц

Номера правильных ответов: [№ вопроса] правильный ответ:

| | | | | | |
|---|---|---|---|---|---|
| [1] d | [41] d | [81] b | [121] a | [161] a | [201] c |
| [2] d | [42] b | [82] c | [122] a | [162] a | [202] d |
| [3] c | [43] d | [83] d | [123] b | [163] b | [203] a |
| [4] b | [44] c | [84] d | [124] c | [164] d | [204] a |
| [5] b | [45] c | [85] b | [125] d | [165] c | [205] b |
| [6] d | [46] a | [86] b | [126] b | [166] b | [206] b |
| [7] a | [47] a | [87] d | [127] b | [167] b | [207] a |
| [8] a | [48] d | [88] a | [128] a | [168] a | [208] c |
| [9] d | [49] b | [89] c | [129] c | [169] a | [209] b |
| [10] b | [50] c | [90] d | [130] b | [170] b | [210] d |
| [11] a | [51] a | [91] c | [131] c | [171] d | [211] a |
| [12] a | [52] c | [92] d | [132] d | [172] d | [212] c |
| [13] a | [53] b | [93] d | [133] b | [173] a | [213] c |
| [14] b | [54] b | [94] b | [134] a | [174] a | [214] d |
| [15] a | [55] c | [95] a | [135] a | [175] b | [215] b |
| [16] a | [56] c | [96] b | [136] b | [176] a | [216] b |
| [17] c | [57] d | [97] c | [137] a | [177] d | [217] d |
| [18] d | [58] a | [98] a | [138] c | [178] d | [218] c |
| [19] a | [59] c | [99] a | [139] d | [179] c | [219] c |
| [20] b | [60] d | [100] a | [140] d | [180] c | [220] b |
| [21] c | [61] b | [101] a | [141] c | [181] b | [221] b |
| [22] b | [62] d | [102] c | [142] d | [182] c | [222] b |
| [23] c | [63] b | [103] d | [143] c | [183] d | [223] b |
| [24] b | [64] a | [104] d | [144] d | [184] a | [224] d |
| [25] c | [65] b | [105] b | [145] b | [185] d | [225] c |
| [26] c | [66] d | [106] d | [146] d | [186] b | [226] c |
| [27] a | [67] b | [107] c | [147] a | [187] b | [227] b |
| [28] d | [68] c | [108] a | [148] b | [188] d | [228] a |
| [29] d | [69] c | [109] b | [149] b | [189] d | [229] c |
| [30] c | [70] a | [110] b | [150] d | [190] c | [230] a |
| [31] b | [71] c | [111] c | [151] c | [191] a | [231] b |
| [32] b | [72] d | [112] a | [152] c | [192] d | [232] a |
| [33] a | [73] c | [113] b | [153] c | [193] a | [233] b |
| [34] c | [74] d | [114] a | [154] d | [194] a | [234] d |
| [35] a | [75] b | [115] c | [155] d | [195] c | [235] d |
| [36] c | [76] a | [116] a | [156] b | [196] d | [236] b |
| [37] c | [77] a | [117] a | [157] c | [197] c | [237] d |
| [38] d | [78] d | [118] d | [158] d | [198] c | [238] c |
| [39] c | [79] c | [119] a | [159] c | [199] a | [239] a |
| [40] c | [80] d | [120] d | [160] d | [200] a | [240] c |

| | | | | |
|---|---|---|---|---|
| [241] a | [281] c | [321] d | [361] c | [401] b |
| [242] c | [282] c | [322] b | [362] a | [402] c |
| [243] c | [283] c | [323] a | [363] d | [403] c |
| [244] a | [284] b | [324] a | [364] d | [404] c |
| [245] a | [285] b | [325] c | [365] d | [405] b |
| [246] a | [286] c | [326] a | [366] b | [406] c |
| [247] d | [287] d | [327] b | [367] b | [407] a |
| [248] b | [288] d | [328] b | [368] b | [408] c |
| [249] d | [289] a | [329] b | [369] a | [409] c |
| [250] d | [290] a | [330] c | [370] b | [410] a |
| [251] d | [291] c | [331] a | [371] c | [411] d |
| [252] c | [292] d | [332] b | [372] c | [412] b |
| [253] a | [293] b | [333] d | [373] b | [413] d |
| [254] b | [294] d | [334] c | [374] a | [414] c |
| [255] c | [295] d | [335] d | [375] d | [415] c |
| [256] d | [296] b | [336] c | [376] c | [416] c |
| [257] a | [297] c | [337] d | [377] a | [417] c |
| [258] a | [298] b | [338] b | [378] b | [418] a |
| [259] a | [299] c | [339] d | [379] c | [419] b |
| [260] c | [300] d | [340] c | [380] c | [420] b |
| [261] d | [301] a | [341] b | [381] d | [421] d |
| [262] d | [302] c | [342] c | [382] d | [422] b |
| [263] b | [303] a | [343] d | [383] d | [423] d |
| [264] d | [304] c | [344] b | [384] a | [424] c |
| [265] a | [305] b | [345] c | [385] d | [425] b |
| [266] a | [306] d | [346] d | [386] a | [426] c |
| [267] d | [307] c | [347] b | [387] d | |
| [268] c | [308] c | [348] d | [388] a | |
| [269] a | [309] b | [349] b | [389] d | |
| [270] b | [310] a | [350] d | [390] b | |
| [271] a | [311] d | [351] c | [391] a | |
| [272] a | [312] c | [352] d | [392] b | |
| [273] c | [313] c | [353] a | [393] b | |
| [274] a | [314] d | [354] b | [394] d | |
| [275] c | [315] d | [355] a | [395] b | |
| [276] a | [316] c | [356] b | [396] c | |
| [277] a | [317] b | [357] b | [397] a | |
| [278] b | [318] d | [358] c | [398] a | |
| [279] a | [319] b | [359] c | [399] a | |
| [280] c | [320] c | [360] b | [400] d | |