Quiz

- ให้หารูทของ Binary Tree เมื่อมีลำดับการท่องเข้าไปในต้นไม้ดังนี้
  - a) Tree with postorder traversal: FCBDG
  - b) Tree with preorder traversal: IBCDFEN
  - c) Tree with inorder traversal: CBIDFGE

FCBDG = G
IBCDFEN = I
CBIDFGE = หาค่าไม่ได้

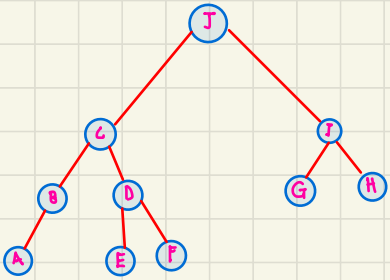

- ให้วาดรูป Binary Tree เมื่อมีลำดับการท่องเข้าไปในต้นไม้ดังนี้
  - Preorder : JCBADEFIGH
  - Inorder : ABCEDFJGIH

ให้วาดรูป Binary Tree ที่เป็นไปได้ เมื่อมีโหนดทั้งหมด 3 โหนด (A,B,C) (บอกด้วยว่าเป็น complete, nearly complete หรือไม่)

ให้วาดรูป Nearly complete binary tree ที่มีการท่องไปในต้นไม้แบบ

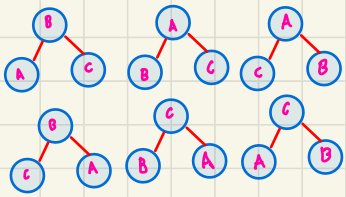

complete tree

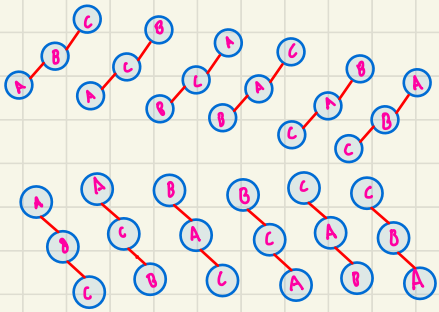

ไม่เป็นทั้ง complete และ nearly complete

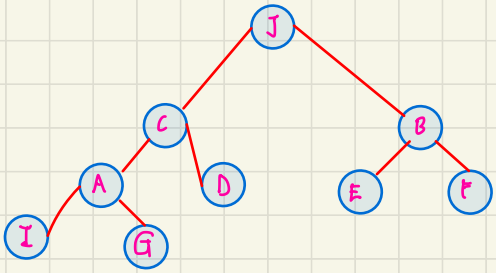

- ให้วาดรูป Nearly complete binary tree ที่มีการท่องไปในต้นไม้แบบ Breadth-first traversal เป็น JCBADEFIG

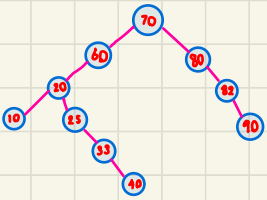

- ให้วาดรูป BST ตามลำดับข้อมูลที่เข้ามาดังนี้
  - 70, 80, 60, 90, 20, 40, 25, 82, 10, 33

- ให้วาดรูป BST ตามลำดับข้อมูลที่เข้ามาดังนี้
  - 10, 20, 25, 33, 40, 60, 70, 80, 82, 90

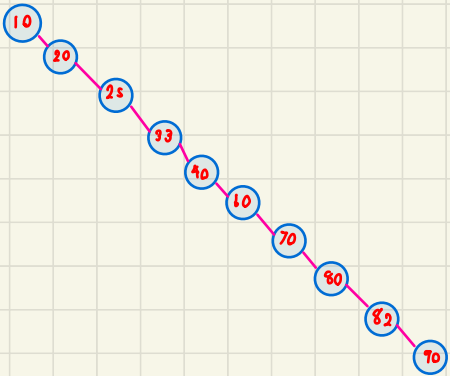

- ให้ลบโหนดที่มีข้อมูล 70 ออกจาก BST แล้ววาดรูป BST ใหม่

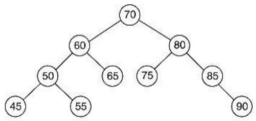

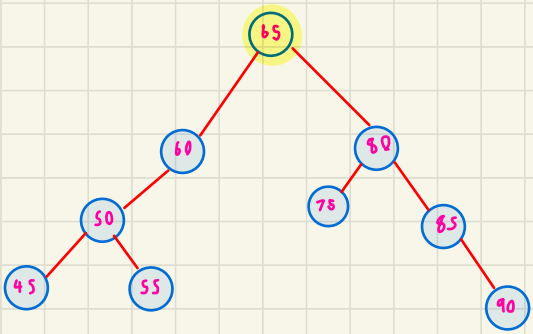