ずけいドリル (3ねん めんせき)

(1)

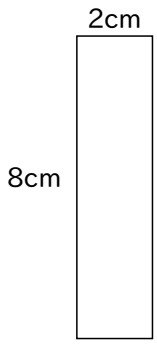

たて8cm、よこ2cmの
ちょうほうけいの めんせきは？

(2)

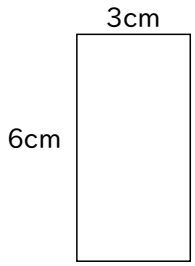

たて6cm、よこ3cmの
ちょうほうけいの めんせきは？

(3)

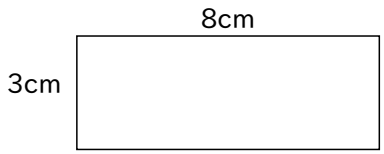

たて3cm、よこ8cmの
ちょうほうけいの めんせきは？

(4)

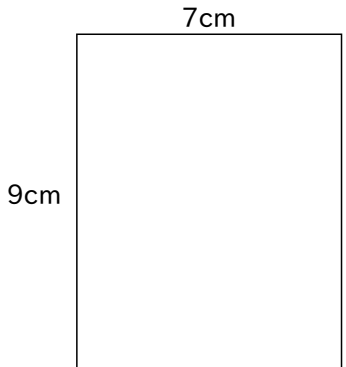

たて9cm、よこ7cmの
ちょうほうけいの めんせきは？

(5)

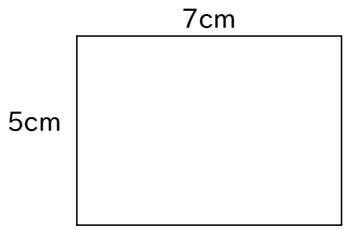

たて5cm、よこ7cmの
　　ちょうほうけいの めんせきは？

(6)

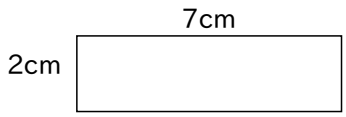

たて2cm、よこ7cmの
　　ちょうほうけいの めんせきは？

(7)

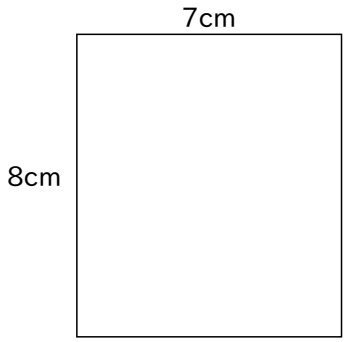

たて8cm、よこ7cmの
　　ちょうほうけいの めんせきは？

(8)

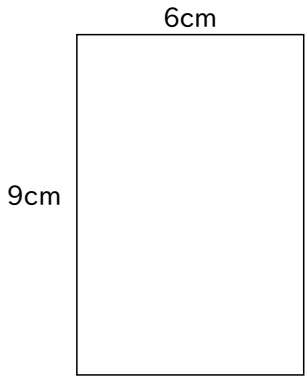

たて9cm、よこ6cmの
　　ちょうほうけいの めんせきは？

(9)

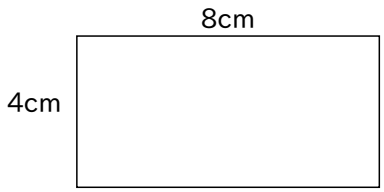

たて4cm、よこ8cmの
　　ちょうほうけいの めんせきは？

(10)

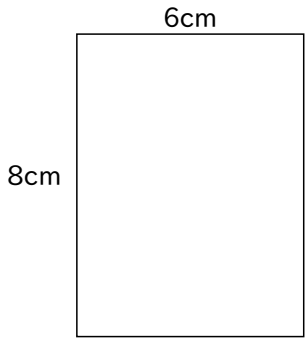

たて8cm、よこ6cmの
　　ちょうほうけいの めんせきは？

(11)

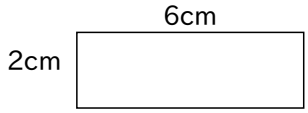

たて2cm、よこ6cmの
　　ちょうほうけいの めんせきは？

(12)

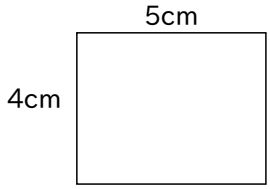

たて4cm、よこ5cmの
　　ちょうほうけいの めんせきは？

(13)

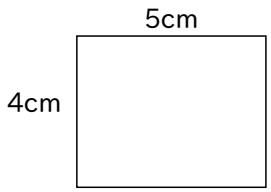

たて4cm、よこ5cmの
ちょうほうけいの めんせきは？

(14)

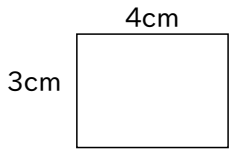

たて3cm、よこ4cmの
ちょうほうけいの めんせきは？

(15)

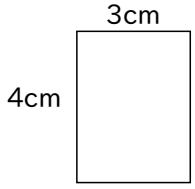

たて4cm、よこ3cmの
ちょうほうけいの めんせきは？

(16)

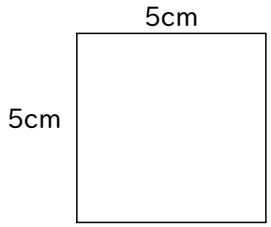

たて5cm、よこ5cmの
ちょうほうけいの めんせきは？

(17)

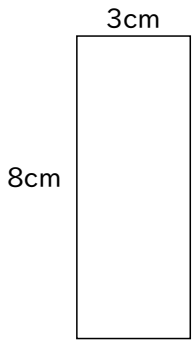

たて8cm、よこ3cmの
ちょうほうけいの めんせきは？

(18)

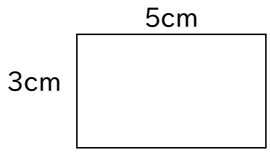

たて3cm、よこ5cmの
ちょうほうけいの めんせきは？

(19)

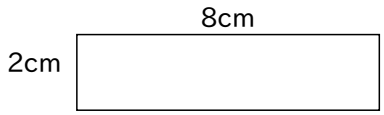

たて2cm、よこ8cmの
ちょうほうけいの めんせきは？

(20)

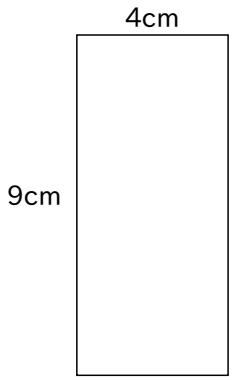

たて9cm、よこ4cmの
ちょうほうけいの めんせきは？

かいとう (Answer Key)

(1) 16 cm^2

(2) 18 cm^2

(3) 24 cm^2

(4) 63 cm^2

(5) 35 cm^2

(6) 14 cm^2

(7) 56 cm^2

(8) 54 cm^2

(9) 32 cm^2

(10) 48 cm^2

(11) 12 cm^2

(12) 20 cm^2

(13) 20 cm^2

(14) 12 cm^2

(15) 12 cm^2

(16) 25 cm^2

(17) 24 cm^2

(18) 15 cm^2

(19) 16 cm^2

(20) 36 cm^2