# Atividade_2 de Estrutura de Dados II (1.º Bimestre)

***<u>ATENÇÃO:</u>* As questões abaixo, deverão ser marcadas no gabarito apresentado na última página.**

**1)**

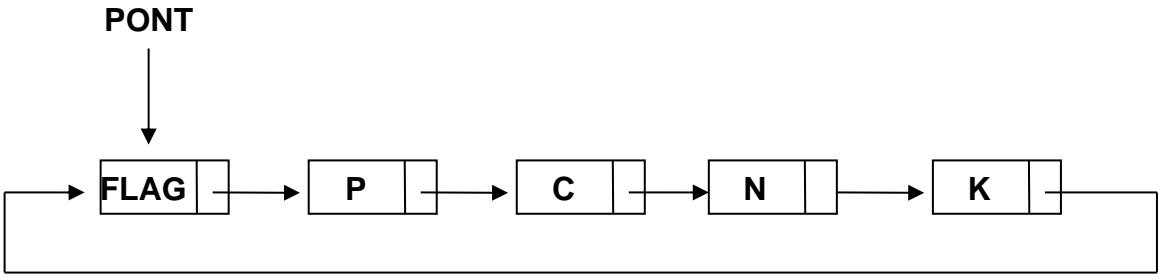

Dada a Lista Circular com Nó Cabeça apresentada abaixo:

Faça o rastreio dos procedimentos apresentados nas questões abaixo e identifique quais os objetivos destes, dentre as opções apresentadas:

**1.1)** ***(1,2 pt.)***

PROCEDIMENTO QUESTAO_1_1 (PONT, P1)
1 [Inicio]
    P1 ← LINK(PONT)
    LINK(PONT) ← LINK (P1)
    LINK(P1) ← NIL
    DESALOQUE (P1)
    P1 ← NIL
2 [Fim]

| | |
|---|---|
| **( A )** | O objetivo do procedimento é remover o nó com a informação **C**. |
| **( B )** | O objetivo do procedimento é remover o nó com a informação **N**. |
| **( C )** | O objetivo do procedimento é remover o nó com a informação **P**. |
| **( D )** | O objetivo do procedimento é remover o nó com a informação **K**. |

| | |
|---|---|
| **( E )** | O objetivo do procedimento é inserir um nó no começo da lista. |

**1.2)** ***(1,2 pt.)***

```
PROCEDIMENTO QUESTAO_1_2 (PONT, P1,P2,P3)
1 [Inicio]
        P1 ← LINK(PONT)
        P2 ← LINK (P1)
        P3 ← LINK (P2)
        LINK(P1) ← P3
        LINK(P2) ← NIL
        DESALOQUE (P2)
        P1 ← NIL
        P2 ← NIL
        P3 ← NIL
2 [Fim]
```

| | |
|---|---|
| **( A )** | O objetivo do procedimento é remover o nó com a informação **C**. |
| **( B )** | O objetivo do procedimento é remover o nó com a informação **N**. |
| **( C )** | O objetivo do procedimento é remover o nó com a informação **P**. |
| **( D )** | O objetivo do procedimento é remover o nó com a informação **K**. |
| **( E )** | O objetivo do procedimento é inserir um nó no começo da lista. |

**1.3)** ***(1,2 pt.)***

```
PROCEDIMENTO QUESTAO_1_3 (PONT, P1, P2, P3, P4)
1 [Inicio]
        P1 ← LINK(PONT)
        P2 ← LINK (P1)
        P3 ← LINK (P2)
        P4 ← LINK (P3)
        LINK (P3) ← PONT
        LINK (P4) ← NIL
        DESALOQUE (P4)
        P1 ← NIL
        P2 ← NIL
        P3 ← NIL
        P4 ← NIL
2 [Fim]
```

| | |
|---|---|
| **( A )** | O objetivo do procedimento é remover o nó com a informação **C**. |
| **( B )** | O objetivo do procedimento é remover o nó com a informação **N**. |
| **( C )** | O objetivo do procedimento é remover o nó com a informação **P**. |
| **( D )** | O objetivo do procedimento é remover o nó com a informação **K**. |
| **( E )** | O objetivo do procedimento é inserir um nó no começo da lista. |

**2)**

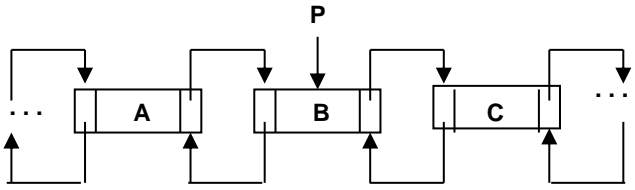

Dada a Lista Duplamente Encadeada, faça o rastreio e identifique qual o objetivo do procedimento, dentre as opções apresentadas: ***(1,2 pt.)***

PROCEDIMENTO Questão_2 (P, P1, P2)

1 [Início]

2 [Processamento]

P1 ← LLINK (P)
P2 ← RLINK (P)
RLINK (P1) ← RLINK (P)
LLINK (P2) ← LLINK (P)
DESALOQUE (P) *ou (DISP ← P)*
P1 ← NIL
P2 ← NIL

3 [Fim]

| | |
|---|---|
| **( A )** | O objetivo do procedimento é incluir um nó antes do nó apontado pelo ponteiro P. |
| **( B )** | O objetivo do procedimento é remover o nó antes do nó apontado pelo ponteiro P. |
| **( C )** | O objetivo do procedimento é remover o nó apontado pelo ponteiro P. |
| **( D )** | O objetivo do procedimento é remover o nó que após o nó apontado pelo ponteiro P. |
| **( E )** | O objetivo do procedimento é incluir um nó após o nó apontado pelo ponteiro P. |

**3)**

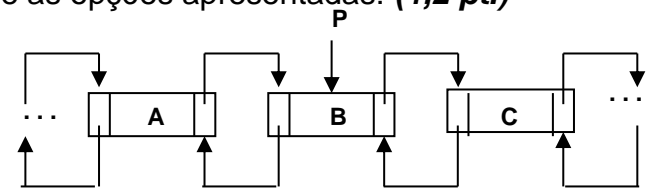

Dada a Lista Duplamente Encadeada, faça o rastreio e identifique qual o objetivo do procedimento, dentre as opções apresentadas: ***(1,2 pt.)***

PROCEDIMENTO Questão_3 (P, P2, I)

1 [Início]

2 [Processamento]

Aloque (X) *ou (X ←DISP)*
INFO (X) ← I
P2 ← RLINK (P)
LLINK (X) ← P
RLINK (X) ← P2
LLINK (P2) ← X
RLINK (P) ← X
X ← NIL
P2 ← NIL

3 [Fim]

| | |
|---|---|
| **( A )** | O objetivo do procedimento é incluir um nó antes do nó apontado pelo ponteiro P. |
| **( B )** | O objetivo do procedimento é remover o nó antes do nó apontado pelo ponteiro P. |
| **( C )** | O objetivo do procedimento é remover o nó apontado pelo ponteiro P. |
| **( D )** | O objetivo do procedimento é remover o nó que após o nó apontado pelo ponteiro P. |
| **( E )** | O objetivo do procedimento é incluir um nó após o nó apontado pelo ponteiro P. |

# GABARITO

| Questões | Respostas | | | | |
|---|---|---|---|---|---|
| | | | | | |
| **1.1** | A | B | C | D | E |
| **1.2** | A | B | C | D | E |
| **1.3** | A | B | C | D | E |
| **2** | A | B | C | D | E |
| **3** | A | B | C | D | E |