Escola: _____

Professor (a): _____ |Disciplina: _____

Aluno (a): _____ | _____ ano | Data: ____/____/____

ATIVIDADE

1.

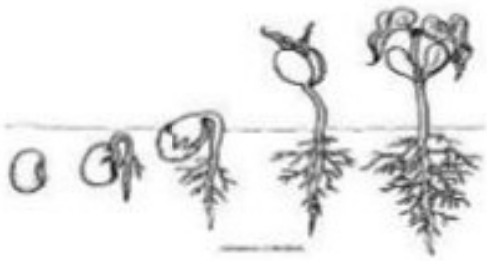

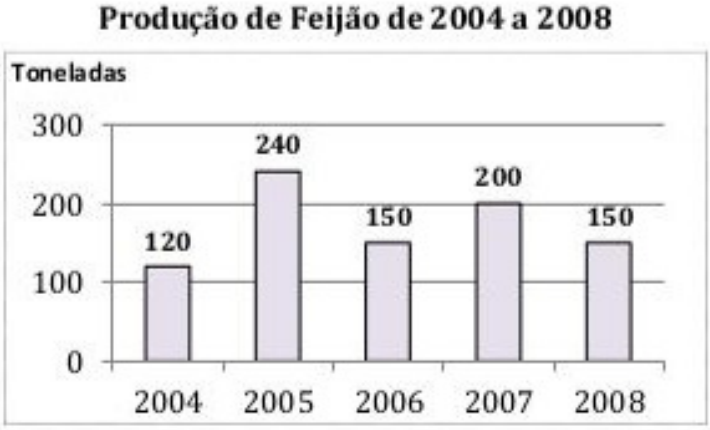

O gráfico representa a produção, em toneladas, de feijão em uma fazenda no período de 2004 a 2008.

a) Qual foi a produção, em toneladas, em 2004? E em 2005? _____

b) Quando as produções foram as mesmas? _____

c) Qual foi a produção total no período de 2004 a 2008? _____

2.

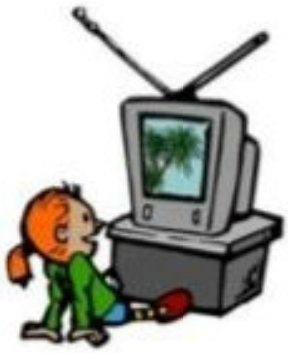

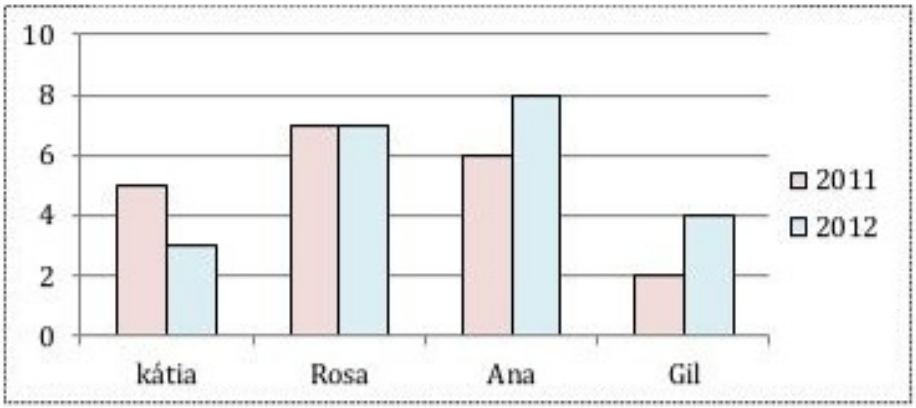

Observe o gráfico.

a) Qual o título do gráfico? _____

b) De que assunto ele trata? _____

c) Em quais desses anos Kátia assistiu mais filmes? _____

d) Quantos filmes Rosa assistiu a mais que Gil em 2012? _____

e) Sabendo que o aluguel de um filme na locadora custa 3 reais, quanto gastou cada um dessas pessoas em 2012? _____

_____