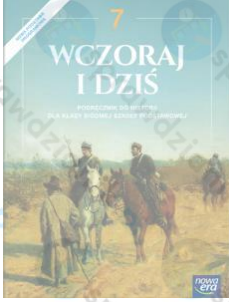

Wczoraj i Dziś 7 – Nowa Era

Sprawdzian

Europa po Kongresie Wiedeńskim

Grupa 2

Zadanie 1.

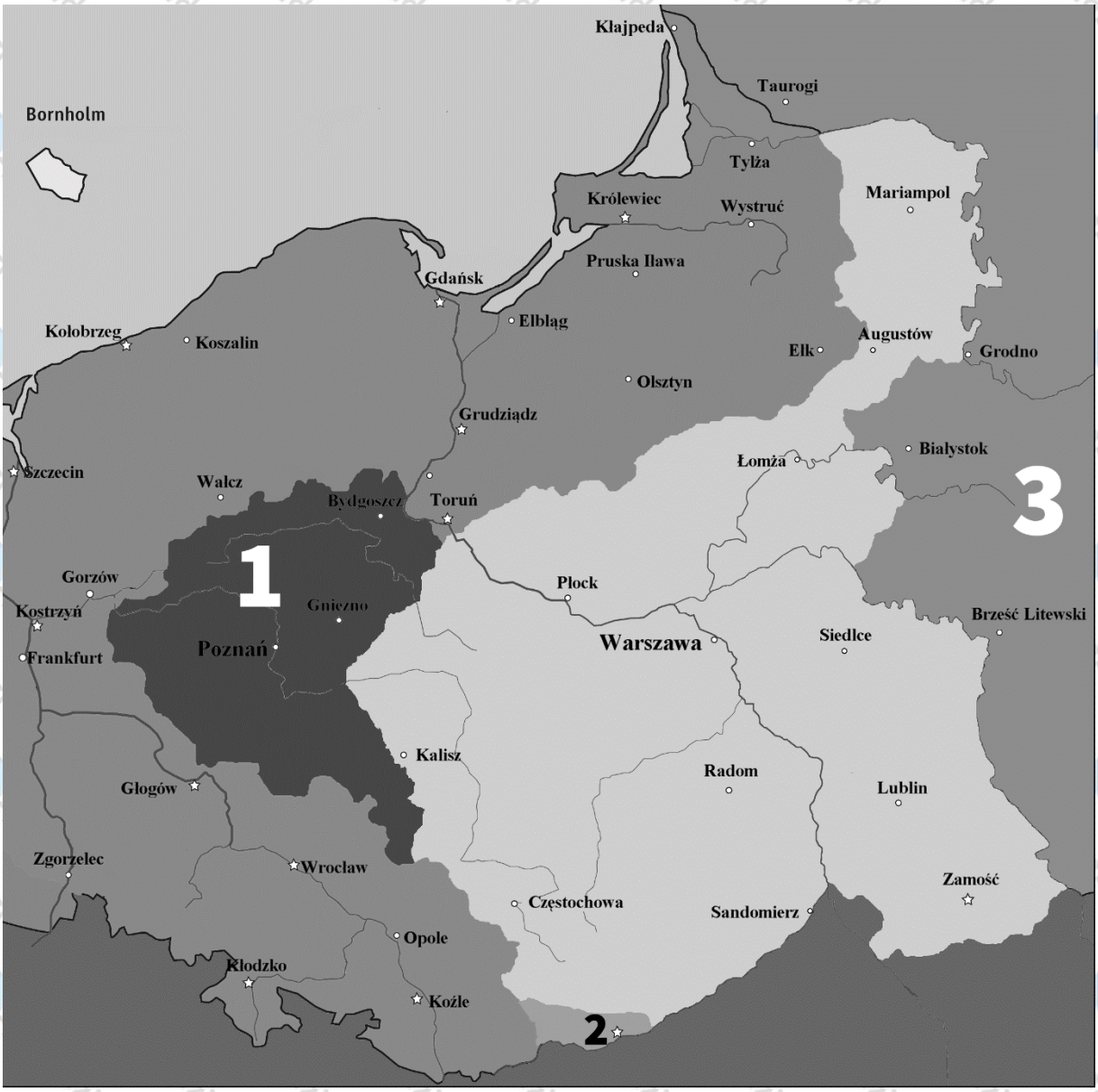

Podpisz kraje, które są zaznaczone liczbami na mapie.

Źródło, skąd pochodzi mapa: *https://commons.wikimedia.org/wiki/File:Congress_Poland_in_1815.PNG*

1. ..... 2. ..... 3. .....

....

Zadanie 2. Święte Przymierze było:

A. jedną z zasad kongresu wiedeńskiego

B. sojuszem między państwami chrześcijańskimi a Turcją

C. sojuszem państw chrześcijańskich chroniącym porządek pokongresowy

D. jedną z tajnych organizacji spiskowych

Europa po Kongresie Wiedeńskim

Grupa 2

Zadanie 3. **Uzupełnij tekst:**

Święte ……., mające czuwać nad …… uchwał kongresu.

Powstało ono we ……, …… roku z inicjatywy ……

…….. Początkowo w sojuszu uczestniczyły …… państwa: ……

……..

Zadanie 4. **Wymień państwa wchodzące w skład Królestwa Zjednoczonych Niderlandów:**

1. …… 2. …… 3. ……

Zadanie 5. **Zaznacz znakiem „X" zdanie, które według Ciebie jest prawdziwe (Prawda), bądź nieprawdziwe (Fałsz).**

		Prawda	Fałsz
1.	Uprawnienia polityczne przyznano bogatemu ziemiaństwu.		
2.	Wdrożenie nowych wynalazków do produkcji spowodowało dynamiczny rozwój przemysłu w XIX w.		
3.	Kolonie zamorskie dostarczały taniej siły roboczej i surowców. Stanowiły także rynek zbytu.		

Zadanie 6. **Dokończ zdanie.**

W miejsce Związku Reńskiego powstał ……..

Zadanie 7. **Dopasuj wydarzenia do dat. Jedna z dat pasuje do dwóch wydarzeń, jedno wydarzenie do dwóch dat, a dwie daty nie pasują do żadnego wydarzenia.**

	1850
Wynalezienie lokomotywy parowej	1849
Rewolucja lipcowa we Francji	1730
Rewolucja belgijska	1830
Wiosna Ludów	1804
	1848

Europa po Kongresie Wiedeńskim

Grupa 2

Zadanie 8. Uzupełnij tekst

Zmiany, które nastąpiły w rolnictwie, określamy rewolucją … … … … … … … . Jednym z jej przejawów było zastosowanie nowej techniki uprawy ziemi, zwanej …….. Najważniejszym wynalazkiem, który w znacznym stopniu przyczynił się do powstania wielkiego przemysłu, była … … … … … … … … … … . Udoskonalił ją … … … … … … … … … … . Wynalazek ten był powszechnie używany w produkcji … … … … … i … … … … …, potrzebnych do wyrobu maszyn, narzędzi i mostów. Zasady … … … … … … … głosili przedstawiciele klas średnich. Dotyczyły one teorii postulującej przyznanie jednostce … … … … … … … … … … … … … … … … … … … . Zwolennicy tej ideologii domagali się równości obywateli wobec prawa, tolerancji religijnej i przestrzegania praw człowieka.

Zadanie 9. Co oznaczała równowaga sił w świetle zasad kongresu?

Równowaga sił – …… …… ……

Europa po Kongresie Wiedeńskim

Grupa 2

Zadanie 11.1 Czym charakteryzują się bogaci mieszkańcy West Endu?

A. są cudzoziemcami
B. chodzą ubrani w łachmany
C. zajmują się ciężką pracą fizyczną
D. pochodzą z wyższych warstw społecznych

Zadanie 11.2 Według autora tekstu bieda na obszarze West Endu:

A. nie istnieje
B. jest wszechobecna
C. pojawia się w nielicznych miejscach
D. jest widoczna w takim samym stopniu jak bogactwo

Zadanie 11.3 Jaki stosunek ma Heine do angielskiej arystokracji?

A. jest pod wrażeniem jej poczucia wyższości i dumy
B. piętnuje jej postawę wobec ludzi biednych
C. jest obojętny na jej zachowanie
D. okazuje jej współczucie

Zadanie 11.4 Co świadczy o braku zainteresowania losem biedoty ze strony bogatych warstw społeczeństwa?

A. zamiłowanie lorda do jazdy konnej
B. walące się domy na obszarze West Endu
C. błagalne spojrzenie kobiety z niemowlęciem
D. przebiegnięcie zajętego swoimi sprawami kupca obok biednej kobiety z niemowlęciem

Zadanie 11.5 Na podstawie wiedzy pozaźródłowej określ, jakim terminem nazywamy grupę, do której należała burżuazja i osoby wykonujące wolne zawody.

……

Zadanie 12. Wymień 2 przyczyny i 5 skutków (w tym 1 dotyczący Polski) kongresu wiedeńskiego.

Przyczyny	Skutki

sprawdzianik.pl

Europa po Kongresie Wiedeńskim

Grupa 2

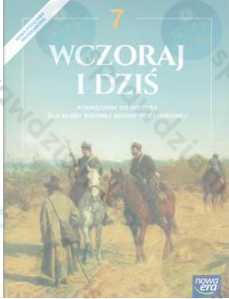

Skutek w Polsce

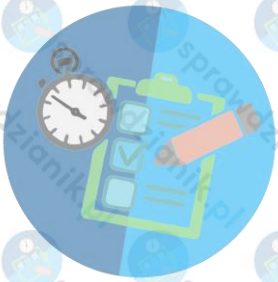

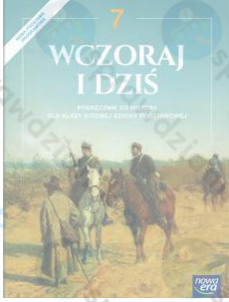

Wczoraj i Dziś 7 – Nowa Era

Sprawdzian

Europa po Kongresie Wiedeńskim

Grupa 2