தரம் 5 மாணவர்களுக்கான

ஆவணி மாத ZOOM

வகுப்பறைக் கற்பித்தல்

04-08-2022

3வது வகுப்பு

ஆசிரியர் : திரு.ப.சுதர்சன் (SLPS-III)

அதிபர் (கிளி/கட்டைக்காடு GTMS) -773400108

பகுதி –II

1) எழுத்தில் தரப்பட்டுள்ள எண்ணிற்கு முன்னுள்ள எண்ணை இலக்கத்தில் எழுதுக.

நாற்பத்தொன்பதாயிரத்து ஐந்நூற்று இருபத்தெட்டு -

2) சதுர அடைப்பில் தரப்பட்டுள்ள எல்லா இலக்கங்களையும் பயன்படுத்தி ஆக்கத்தக்க மிகச்சிறிய எண்ணை சொற்களில் எழுதுக.

5		9
	0	
3		7

3) 19 இலிருந்து 5 ஐக் கழித்தால் வரும் விடையை உரோம எண்ணில் எழுதுக.

4)

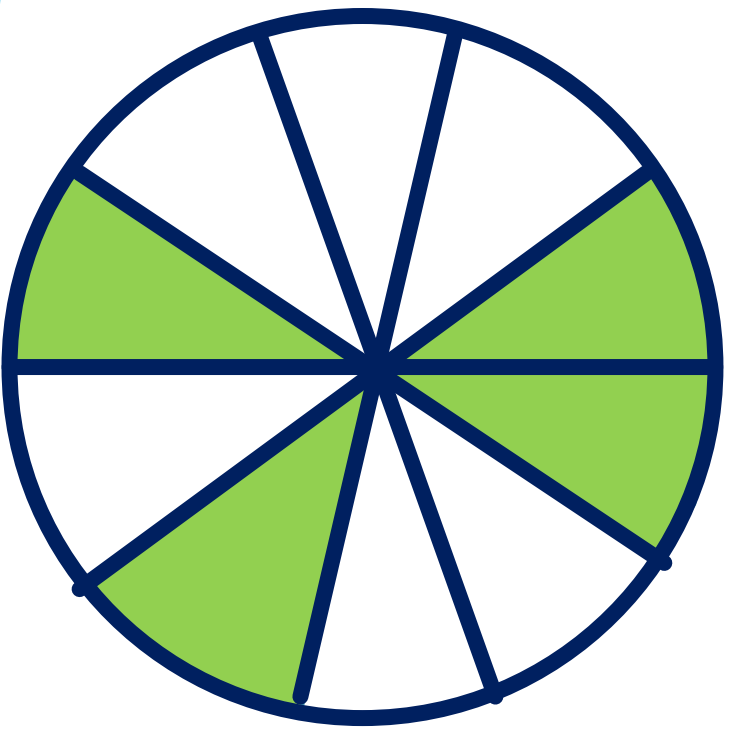

நிறம் தீட்டப்படாத பகுதியை தசம எண்ணாக எழுதுக.

5) 25 லீற்றர் நிரப்பக்கூடிய தொட்டி ஒன்றில் 12 லீற்றர் 350 மில்லிலீற்றர் நீர் உள்ளது. தொட்டியை முழுமையாக நிரப்புவதற்கு மேலும் எவ்வளவு நீர் தேவை?

6)

1) இவ் எண்கோலத்தில் அடுத்து வரவேண்டிய எண்ணை எழுதுக.

4, 15, 26, 37, ...

6)

2) கீழே தரப்பட்டுள்ள எண்களின் ஒழுங்குமுறைக்கு ஏற்ப எண்கோலம் ஒன்றினை பெற்றுக்கொள்வதற்கு நீக்கப்படவேண்டிய எண் யாது?

144, 121, 100, 96, 81

7) மாறன் குறித்த ஒரு இடத்திலிருந்து பயணத்தை ஆரம்பித்து 100m வடக்கு நோக்கிச் சென்று பின்னர் அங்கிருந்து கிழக்கு நோக்கி 100m தூரம் சென்று வலது கைப்பக்கம் திரும்பி 200m தூரம் சென்றான்.

1. மாறன் ஆரம்பித்த இடத்திலிருந்து தற்போது எத்திசையில் உள்ளான்?

2. அவன் ஆரம்பித்த இடத்தை மீண்டும் சென்றடைவதற்கு இன்னும் எத்தனை மீற்றர் தூரம் வலது கைப்பக்கம் திரும்பி முன்னோக்கி நேரே செல்லவேண்டும்?

8) விருந்துபசாரம் ஒன்றில் கலந்து கொள்பவர்களுக்கு வழங்குவதற்கு 2l பால் தேவைப்பட்டது. பாலைச் சூடாக் 300ml பால் குறைவடைந்தது. எஞ்சிய பாலுடன் 1l தேயிலைச்சாயம் கலந்த நீர் கலந்து விருந்தினருக்குப் பரிமாறப்பட்டது.

1. விருந்தினருக்கு வழங்கப்பட்ட மொத்தப்பாலின் அளவை லீற்றர் மில்லிலீற்றரில் தருக.

2. விருந்தினர் ஒருவருக்கு 150ml பால் தேநீர் வழங்கப்பட்டிருப்பின், கலந்துகொண்ட விருந்தினர் எத்தனை பேர்?

9)

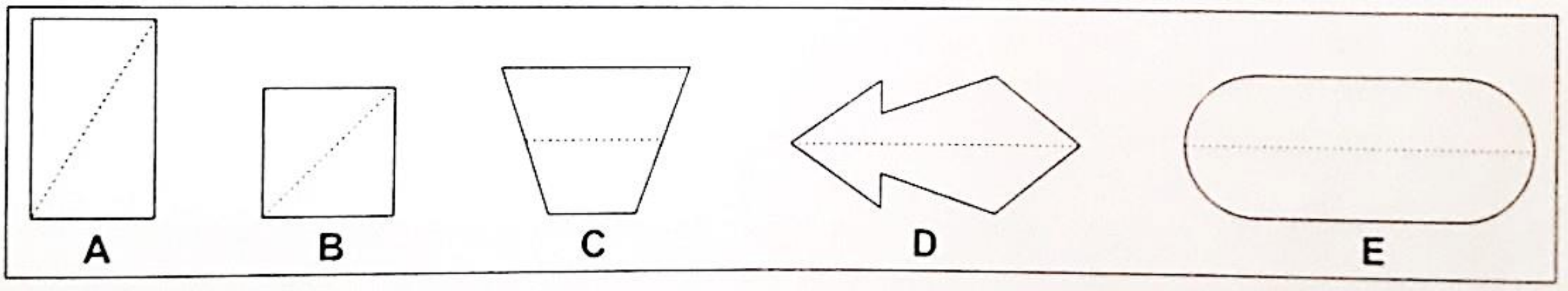

A,B,C,D,E எனப் பெயரிடப்பட்ட 5 வடிவங்கள் கீழே தரப்பட்டுள்ளன.

1. சமச்சீர் கோடுகள் சரியாக வரையப்பட்டுள்ள உருக்களின் ஆங்கில எழுத்துக்களை கீழே எழுதுக.

.....

9)

2.

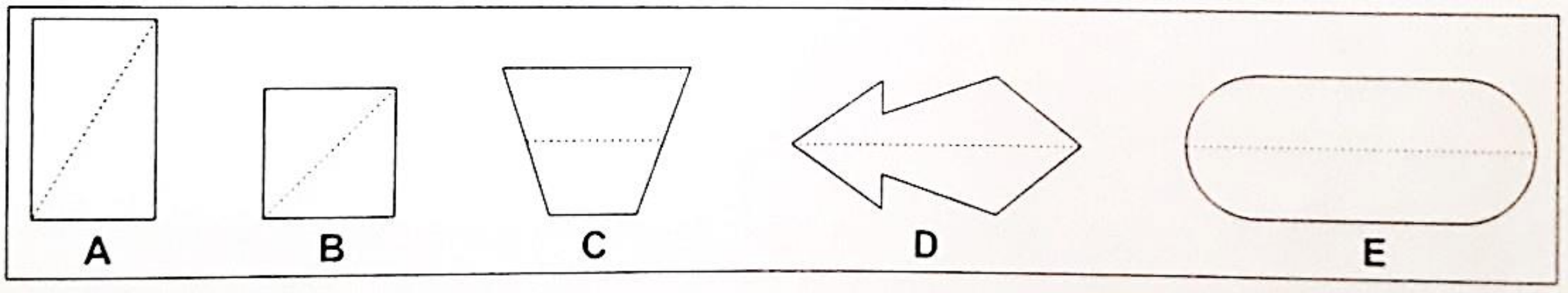

இவ்வுருவத்தில் 4 சமச்சீர் அச்சுக்கள் வரையக்கூடிய உருவத்தின் ஆங்கில் எழுத்து யாது?

.....

10) 1kg அரிசியின் விலை ரூபாய் 56.00 ஆகும். 2kg 250g அரிசியின் விலை எவ்வளவு?

11) ரூபாய் 50.00 ஐக் கொடுத்து பப்பாசிப்பழம் ஒன்றை வாங்கியபோது மீதிப்பணமாக சதம் 50 + ரூ. 2 + ரூ. 5 கிடைத்தன.

1. கிடைத்த மீதிப்பணத்தின் மொத்தம் எவ்வளவு?

2. பப்பாசிப்பழத்தின் விலை எவ்வளவு?

12)

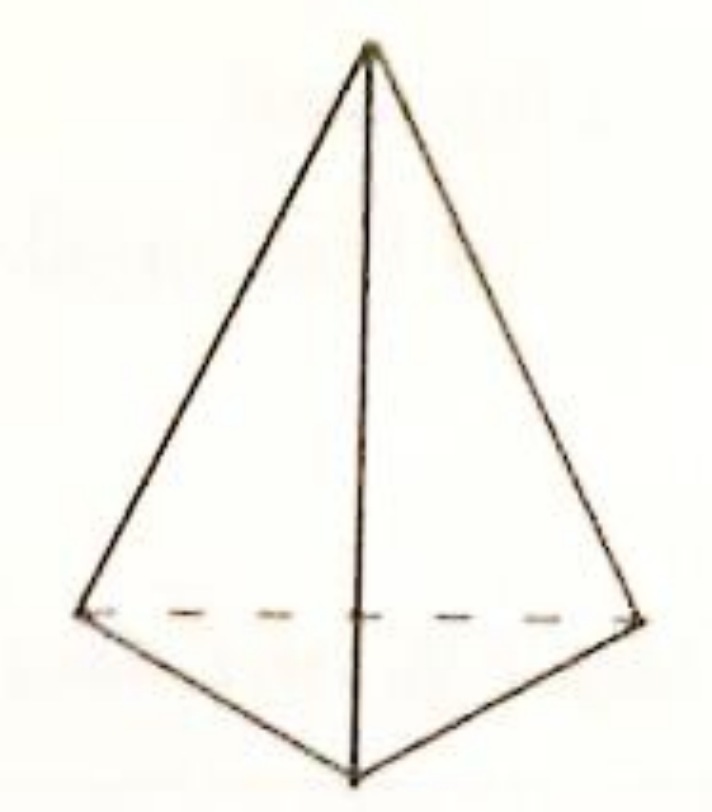

உருவில் உள்ள நான்முகியின்

1. முகங்களின் எண்ணிக்கை யாது?

2. உச்சிகளின் எண்ணிக்கை யாது?

13) ஒரு வயலில் மு.ப 7.45 இற்கு தொடங்கிய நெல் அறுவடை பி.ப 3.30 இற்கு முடிவடைந்தது.

1. நெல் அறுவடைக்காகச் செலவிடப்பட்ட நேரத்தை காண்க.

2. நெல் அறுவடை முடிவடைந்த நேரத்தை 24 மணித்தியாலக் கடிகாரத்தில் காட்டும் விதத்தை எழுதுக.

14) கடை ஒன்றிலுள்ள விலைப்பட்டியலின் ஒரு பகுதி கீழே தரப்பட்டுள்ளது.

செத்தல் மிளகாய்	1kg	ரூபா 250.00
பருப்பு	500g	ரூபா 90.00
கடலை	750g	ரூபா 150.00

1. விலைப்பட்டியலுக்கு ஏற்ப கீழுள்ள அட்டவணையின் வெற்றிடங்களை நிரப்புக.

வாங்கிய பொருள்	அளவு	விலை	
		ரூபா	சதம்
செத்தல் மிளகாய்	500g	.....	.....
பருப்பு	.....	180	00
கடலை	.....	200	00
	மொத்தம்	.....	.....

சுற்றாடல்சார் வினாக்கள்

திரு.ப.சுதர்சன் (SLPS-III)

அதிபர் – கிளி/ கட்டைக்காடு GTMS

1) தூரியன் பூக்களை நாடிவரும் பிராணி

1) வௌவால்
2) கிளி
3) குயில்

2) வண்ணத்துப் பூச்சி தேனை உறுஞ்சி எடுப்பதற்கென சிறப்பாக அமைந்துள்ள உறுப்பு

1) உணர்கொம்பு
2) தும்பிக்கை எனும் வாயுறுப்பு
3) தூக்கங்கள்

3) மின்சார ஒழுக்கு காரணமாக ஏற்படக்கூடிய திடீர் விபத்து

1) தீப்பற்றுதல்
2) மண்சரிவு
3) வெள்ளப்பெருக்கு

4) “பாரத தேசத்தில் பிறந்து இருப்பார் ஆனல் அவர் தெய்வம் போன்று போற்றப்பட்டிருப்பார்” எனும் கூற்று யாரை சிறப்பித்து கூறப்பட்டதாகும்.

1) கலாநிதி C.W.W கன்னங்கரா
2) வண. S. மகிந்ததேரர்
3) ஆதர். C. கிளார்க்

5) முதலாம் தரம் தொடக்கம் பல்கலைக்கழகம் வரை இலவசக்கல்வியை பயன்படுத்தும் திட்டத்தை அறிமுகப்படுத்தியவர்

1) W.W கன்னங்கரா
2) கலாநிதி ரீ. பீ. ஜாயா
3) கலாநிதி ஆனந்த குமாரசாமி

6) பின்வருவனவற்றில் புரதம் அடங்கியிருப்பது எவ்வுணவில்?

1) கரட்
2) கீரை
3) பருப்பு

7) நாற்றுமேடைகளில் இருந்து நாற்றுக்கள் பெறப்பட்டு பாத்திகளில் நடப்படுகின்ற பயிர்வகை மாத்திரம் கொண்ட விடையைத் தெரிவுசெய்க.

1) போஞ்சி, வெண்டி, பசளி
2) கத்தரி, பசளி, தக்காளி
3) கறிமிளகாய், கத்தரி, தக்காளி

8) மயிர்க்கொட்டி தாவரங்களின் எப்பகுதியை உண்டு வாழும்

1) தண்டு
2) காய்
3) இலை

9) பூக்களில் மகரந்தச் சேர்க்கைக்கு உதவும் பிராணிகள்

1) ஆடு, மாடு
2) வண்ணாத்துப்பூச்சி, தேனீ
3) மைனா, கொக்கு

10) முலையூட்டி விலங்கு

1) ஓணான்
2) உடும்பு
3) கீரி

11) குட்டியீன்று பாலூட்டக்கூடிய பிராணி அல்லாதது

1) யானை
2) வௌவால்
3) வான்கோழி

12) பயிர்ச்செய்கையில் விவசாயிக்கு உதவும் விலங்கு

1) தேனி
2) ஏபிட்டு
3) நெல் ஈ

13) உடல் வளர்ச்சியில் கூடிய பங்களிப்புச் செய்யும் உணவுப் பொருட்களின் கூட்டம்

1) சோறு, பாசிப்பயறு, சீனி
2) பருப்பு, பாசிப்பயறு, சோயா அவரை
3) மாம்பழம், அன்னாசி, தோடம்பழம்

14) புனித தந்த தாது ஆலயம் என அழைக்கப்படுவது

1) தலதாமாளிகை
2) ருவான்வெலிசாய
3) தூபராமை

15) மன்னன் எல்லாளன் நீதி நியாயத்துடன் ஆட்சிபுரிந்த மன்னன் என குறிப்பிடப்பட்டுள்ள வரலாற்று நூல்

1) மகாவம்சம்
2) சூளவம்சம்
3) தீபவம்சம்

16) மரம் வெட்டுவதற்கு அனுமதிப்பத்திரம் பெறுவதற்கு செல்லவேண்டிய இடம்.

1) நகர சபை
2) பிரதேச சபை
2) பிரதேச செயலகம்

17) நில நடுக்கத்தின் போது ஒருவர் தன்னைப் பாதுகாப்பதற்கு உடனடியாகச் செய்ய வேண்டியது

1) இருக்கும் இடத்திலேயே இருத்தல்
2) உயரமான கட்டடத்திற்குச் செல்லுதல்
3) திறந்த வெளிக்குச் செல்லுதல்

18) மரங்களில் கூடுகட்டி வாழும் பிராணி அல்லாதது

1) காகம்
2) கொக்கு
3) கிளி

19) தாதுசேன மன்னனால் கட்டப்பட்ட குளம்

1) திஸ்ஸவாவி
2) கலாவாவி
3) அபயவாவி

20) துருப்படித்த ஆணி உடலில் குத்தினால் அவித்துக் குடிக்கப் பயன்படுவது

1) மரமஞ்சள்
2) கீழ்க்காய்நெல்லி
3) கற்றாளை