2020-2021
ÖZEL AREL İLKOKULU
2.SINIFLAR
TATİL PROGRAMI

Sayın Velimiz,

2020-2021 Eğitim ve Öğretim yılını tamamlamış bulunmaktayız. Siz velilerimize işbirliğiniz için teşekkür ederiz.

Bu tatilin çocuğunuz ile birlikte geçen eğitim ve öğretim yılını değerlendirip önümüzdeki döneme dair hedefler üzerinde konuşmak için bir fırsat olduğunu düşünüyoruz.

Sevgili Öğrencilerimiz,

Birçok değerli bilgi ve beceri kazandığınız bir eğitim ve öğretim yılını geride bıraktınız ve elbette dinlenmeyi hak ettiniz. Öğrendiklerinizi kalıcı hale getirmek ve bilgilerinizi bir üst sınıfa taşıyabilmeniz için aşağıdaki çalışmaları bir plan çerçevesinde, eksiksiz olarak tamamlayacağınıza eminiz.

Özeniniz için şimdiden teşekkür ederiz,

Arel Koleji
2 . Sınıf Öğretmenleri

HAYAT BİLGİSİ

1.

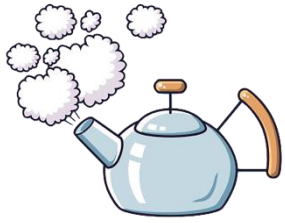

Çaydanlıkta kaynayan su bir zaman sonra buharlaşmaya başlamaktadır. Bu durum gerçekleşirken hal değişimi nasıl olmaktadır?

A) Sıvı madde - Isı alır – Gaz madde

B) Sıvı madde – Isı verir – Gaz madde

C) Sıvı madde – Isı alır – Sıvı madde

2. Aşağıdaki verilen bilgilerden hangisi yanlıştır?

A) Katı maddeler bulundukları kabın şeklini almazlar.

B) Gaz maddeler bulundukları kabın şeklini almazlar.

C) Sıvı maddeler bulundukları kabın şeklini alırlar.

3.

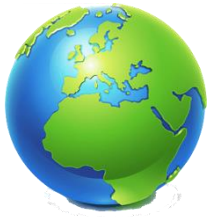

Dünya'nın hareketleri ile ilgili verilen bilgilerden hangisi yanlıştır?

A) Dünya kendi etrafında bir tam tur dönmesi sonucu gece ve gündüz meydana gelir.

B) Mevsimler Dünya'nın güneş etrafında dönmesi sonucu meydana gelir.

C) Dünya güneş etrafında bir tam dönmesi 30 günde tamamdır.

4. Aşağıdakilerden hangisi canlıların temel ihtiyaçlarından değildir?

A) Su B) Güneş c) Elbise

5. Aşağıdaki fiziksel özelliklerimizden hangisi zamanla değişim göstermektedir?

A) Kilomuz B) Boyumuz C) Göz Rengi

6. Okullar açıldığı ve kapandığı mevsimler hangileridir?

A) SONBAHAR - YAZ

B) SONBAHAR - İLKBAHAR

C) İLKBAHAR - YAZ

7.

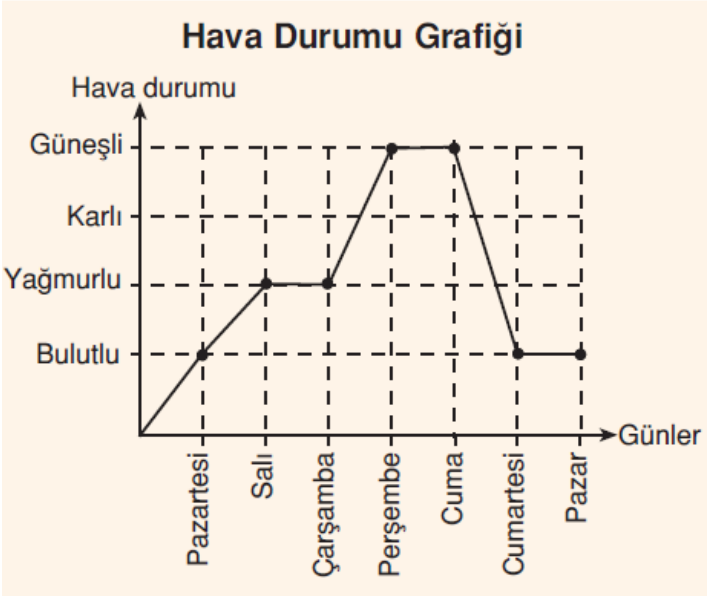

Yukarıdaki hava durumu grafiğine göre aşağıdaki bilgilerden hangisi yanlıştır?

A) Salı günü yağmurlu geçmiştir.

B) Cuma günü hava güneşli geçmiştir.

C) Hafta sonu hava yağmurlu geçmiştir.

8. Aşağıdaki gök cisimlerinden hangisi farklı bir zaman diliminde gözükür?

A) 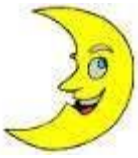

B) 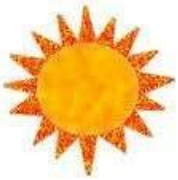

C) 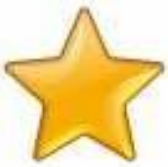

9. Aşağıdakilerden hangisi çevreyi kirleten etmenlerden değildir?

A) Kullanılan deodorantlar

B) Fabrikalardan çıkan dumanlar

C) Çatılardaki güneş enerjileri

10. Aşağıdakilerden hangisi olumlu değerlerdendir ?

A) Verilen sözleri tutmamak.

B) Hasta olan arkadaşımızı ziyaret etmek

C) İhtiyaç olan insanlara yardımcı olmamak

11. Aşağıdaki mesleklerle ilgili hangi ifade yanlıştır?

A) Toplumda her mesleğe ihtiyaç vardır.

B) Kendi sevdiğimiz mesleklere yönelmemiz gerekir.

C) Meslek seçerken en çok kazandıran meslekleri tercih etmeliyiz.

12. Gök cisimlerinin küçükten büyüğe doğru sıralanışı nasıl olmalıdır?

A) Güneş – Dünya – Ay

B) Dünya – Güneş – Ay

C) Ay – Dünya – Güneş

13. Atatürk'ün "Yurtta barış dünyada barış" sözü, onun hangi özelliğini anlatmaktadır?

A) Çalışkan olmasını

B) Barışçıl olmasını

C) Yardımsever olmasını

14.

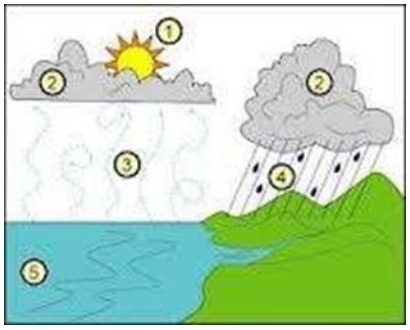

Aşağıdakilerden hangisi su döngüsünde meydana gelen olaylardan biri değildir?

A) Buharlaşma

B) Rüzgar

C) Yağmur veya kar

15. Elif 25.09.2005 tarihinde doğmuştur. Buna Elif hangi zamanda doğmuştur?

A) Elif doğduğunda havalar kar yağışlı idi

B) Elif doğduğunda havalar çok sıcaktı

C) Elif doğduğunda ağaçlar yapraklarını döküyordu.

16. Okulda arkadaşlarımızla sorun çıktığı zaman ne yapmalıyız?

A) Sorun çıkaran arkadaşımızla bir daha konuşmamalıyız.

B) Arkadaşımızla konuşarak sorunu çözmeliyiz.

C) Arkadaşımız haksız da olsa sesimizi çıkarmamalıyız.

17. ***"Planlama yaparken yapacağımız işlere ve … dikkat etmeliyiz."***

Yukarıdaki cümlede boş bırakılan yere hangi kelime gelmelidir?

A) tasarrufa B) zamana C) kaynaklara

18. Aşağıdakilerden hangisi bilgi edinmek için kullandığımız görsel bir kaynak değildir?

A) 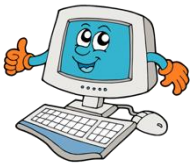

Bilgisayar

B) 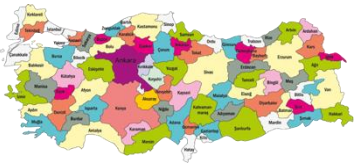

Harita

C) 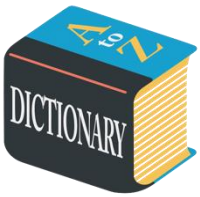

Sözlük

19.

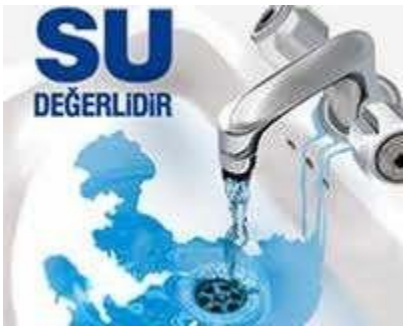

Merve gereksiz akan muslukları ve gereksiz yanan ışıkları kapatıyor. Merve için ne söylenebilir?

A) Cömert B) Tutumlu C) Cimri

20. Aşağıdakilerden hangisi milli bayramlarda yapılmaz?

A) Şiir Okumak

B) Sınıfı süslemek

C) Büyüklerin ellerini öpmek

21. Yerleşim yerleriyle ilgili olarak aşağıdaki bilgilerden hangisi doğrudur?

A) Köy, ilçeden daha büyük bir yerleşim yeridir.

B) İlçe, mahalleden daha küçük bir yerleşim yeridir.

C) İller, ilçelerden; ilçeler de mahalle ve köylerden oluşur.

22. Aşağıdaki mesleklerden hangisi hava durumundan daha çok etkilenir?

A) Öğretmen 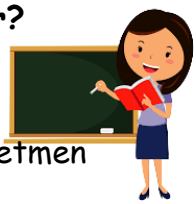

B) Balıkçı 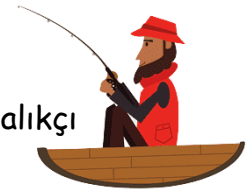

C) Aşçı 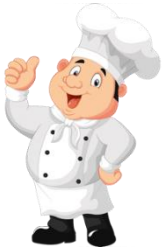

Saygı	Dürüstlük	Güven	Çalışmamak

23. **Yukarıdakilerden kaç tanesi grup çalışmalarında önem verilmesi gereken değerlerdendir?**

A) 4 B) 3 C) 1

24. Aşağıdakilerden hangisi öncelikli ihtiyacımızdır?

A) 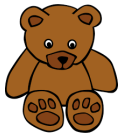

B) 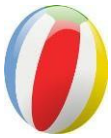

C) 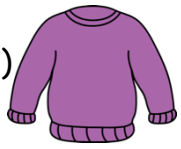

25. Aşağıdakilerden hangisi evdeki sorumluluklarımızdandır?

A) Odamızı temiz tutmak

B) Elbiselerimizi ütülemek

C) Yemek yapmak

26. Atatürk'ün anıt mezarını ziyaret etmek isteyen biri hangi ilimize gitmelidir?

A) İstanbul B) Samsun C) Ankara

27. Aşağıdakilerden hangisi kişisel bakımımız ile ilgilidir?

A) Kitap okumak B) Oyun oynamak C) Dişlerimizi fırçalamak

28. Aşağıdakilerden hangisi dini bayramlarımızdan biri değildir?

A) Ramazan Bayramı B) Cumhuriyet Bayramı C) Kurban Bayramı

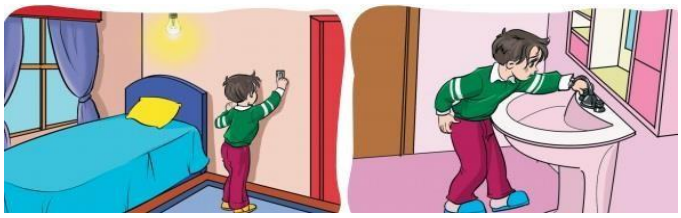

29. Kaynaklarımız için aşağıdaki hangi ifade yanlış olur?

A) Kaynaklarımızı bilinçli kullanmalıyız.

B) Lambalar gereksiz yere yanabilir.

C) Musluklardan gereksiz yere su akmamalıdır.

30. Resimdeki çocuk nasıl beslenmektedir?

A) Dengeli B) Düzensiz C) Bilinçsiz

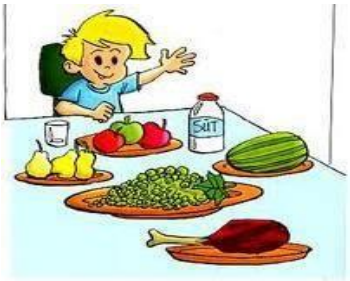

. 31

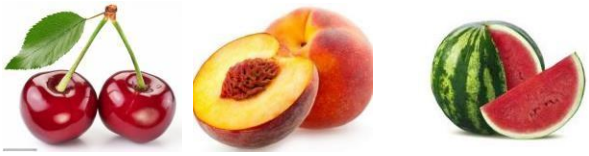

Yukarıdaki besinler hangi mevsimde yetişir?

A) Sonbahar B) Kış C) Yaz

32. Bayrağımız ile ilgili:

■ Bağımsızlığımızı temsil eder.

▲ Üzerinde ay ve yıldız vardır.

★ Rengi sarıdır. **Bilgilerinden hangileri doğrudur?**

A) ■ ve ▲ B) ★ ve ▲ C) ■ ve ★

MİLLİ BAYRAMLAR

Milli bayramlarımızla ilgili aşağıda verilen bilgileri aynı renklere boyayarak eşleştiriniz.

30 Ağustos	Atatürk' ü Anma ve Gençlik ve Spor Bayramı	Cumhuriyet' in ilan edildiği gündür.
29 Ekim	Ulusal Egemenlik ve Çocuk Bayramı	Kurtuluş Savaşı'nın kazanıldığı gündür.
19 Mayıs	Cumhuriyet Bayramı	Türkiye Büyük Millet Meclisi'nin açıldığı gündür.
23 Nisan	Zafer Bayramı	Atatürk' ün Samsun' a çıkarak Kurtuluş Savaşı' nı başlattığı gündür.

Aşağıdaki ifadelerden doğru olanların başına D, yanlış olanların başına Y harfi yazınız.

☐ Dini bayramlarımız bütün ülkelerde kutlanır.

☐ Çocuklar mahallelerinde şeker toplarlar.

☐ Dinî bayramlarda aile büyükleri ziyaret edilir.

☐ Milletin paylaşım içinde olduğu günlerdir.

☐ Dinî bayram günlerinde memurlar çalışır.

TÜRKÇE

Aşağıdaki şekillerde verilen hecelerden anlamlı sözcükler oluşturun.

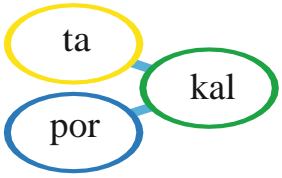

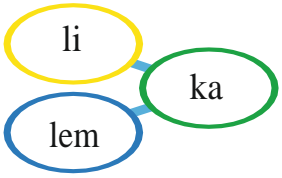

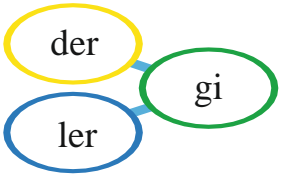

....

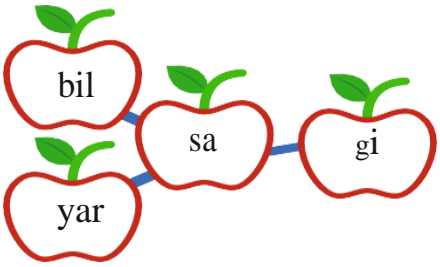

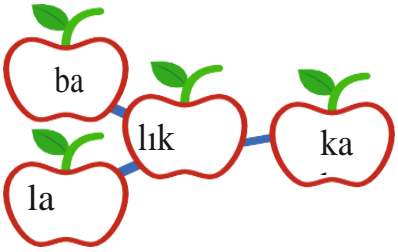

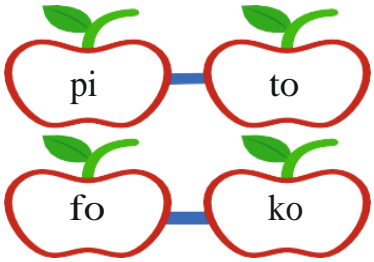

....

Tablodaki kelimelerin hece sayılarını ve harf sayılarını örnekteki gibi yazalım.

sözcük	heceler	hece SAYISI	HARf SAYISI
teneke	te - ne - ke	3	6
sekiz			
kalabalık			
Kayseri			
bezelye			
mevsimler			
sonbahar			
ıspanak			
edebiyatçı			

✱ Aşağıda verilen sözcüklerden biri diğerlerinden bir yönüyle farklıdır. Her dört kelimeden farklı olanı bularak işaretleyiniz.

Peynir	
Süt	
Yoğurt	
Yumurta	✖

Kartal	
Karınca	
Yılan	
Örümcek	

Lahana	
Kiraz	
Domates	
Biber	

Halit	
Sude	
Naz	
İrem	

Alabalık	
Deve	
Midye	
Levrek	

Göz	
Kulak	
Mide	
Burun	

✱ Aşağıda karışık olarak verilen sözcüklerle anlamlı ve kurallı tümceler oluşturunuz.

► açılacak – ne – okul – zaman

_____

► oynuyor – bahçede – Mert – oyun

_____

► masalı – dün – okuduğum – sevdim – çok

_____

► kalkınca – sabah – yüzümüzü – yıkarız – elimizi

_____

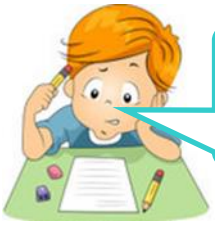

Bir sözcüğün yazılışını öğrenmek için ne yaparız?

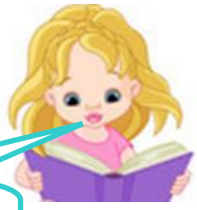

Yazım kılavuzuna bakarız. ☺

✱ Aşağıdaki sözcükleri okuyunuz. Yazılışı doğru olanın kutusuna "D", yanlış olana "Y" yazınız. Yanlış olanların karşısına doğrularını yazınız.

	yalnız		gıram		alcam
	kibrit		herkez		Simit
	spor		ciklet		öretmen
	tırafik		çeket		azıcık
	pilan		mektup		dershane
	yanlış		deyerli		postane

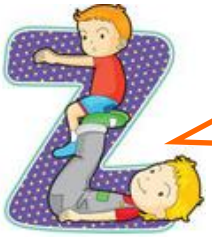

Zafer ve ben aşağıdaki oyunu çok seviyoruz. Siz de tablodaki harflerle başlayan beşer sözcük yazınız. Her sözcük için kendinize 20 puan veriniz.

Harf	İnsan adı	Yer adı	Hayvan adı	Bitki adı	Eşya adı	TOPLAM
A						
O						
E						
T						
K						
S						
V						
M						
D						
L						

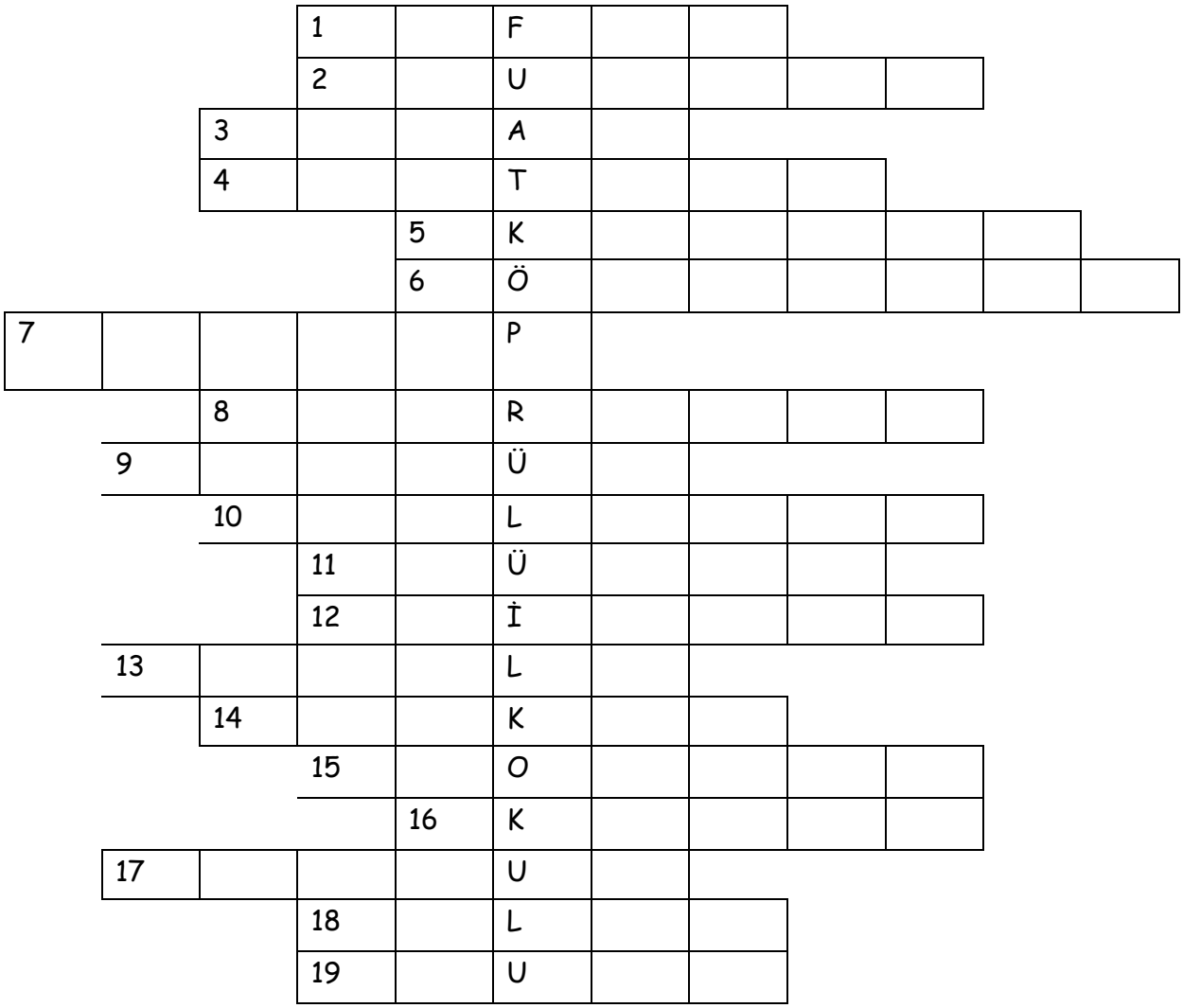

Aşağıdaki sözcüklerin eş anlamlılarını bulmacaya yazalım.

1.Küçük eş anlamlısı
2.Esir eş anlamlısı
3.Uyarı eş anlamlısı
4.Anı eş anlamlısı
5.Sözcük eş anlamlısı
6.Talebe eş anlamlısı
7.Yanıt eş anlamlısı
8.Al eş anlamlısı
9.Mikrop eş anlamlısı
10.Deprem eş anlamlısı
11.Cümle eş anlamlısı
12.Öykü eş anlamlısı
13.İhtiyar eş anlamlısı
14.Zaman eş anlamlısı
15.Hekim eş anlamlısı
16.Ev eş anlamlısı
17.Misafir eş anlamlısı
18.Millet eş anlamlısı
19.Vatan eş anlamlısı

Aşağıdaki cümlelerdeki özel isimleri yazalım.

İsmail İstanbul'da doğdu.	İsmail – İstanbul
Dünya'nın Uydusu Ay'dır.	
Elif'in Minnoş adında bir kedisi var.	
Kerem Ankara'ya hızlı trenle gitti.	
Yiğitcan erkenden uyandı.	
Müslüm, Erva ve Huri köyden geldi.	
Uğur Türkçe Kitabı'nı evde unutmuş.	
Havva ile Eflin çok iyi anlaşıyor.	
Ceren Şarkı söyleyecek misin?	
Eylül'ün yazısı çok güzel.	

Aşağıdaki cümlelerdeki tür isimleri yazalım.

Koyun yününden kazak ördüm.	Koyun – yün - kazak
Köpekleri çok severim.	
Sınıfımızı temiz tutalım.	
Okulumuz ilçemizin en iyi okuludur.	
Kediler sevimli hayvanlardır.	
Masanın üstündeki dergiyi kim almış?	
Montlarınızı giymeyi unutmayınız.	
Arabanın tekeri patlamış.	
Günlerdir seni görmedim.	
İnsanları güldürmek istiyorum.	
Şehirde yaşamak istemiyorum.	

Aşağıdaki cümlelerde verilen sesteş sözcüklerle birer cümle de siz yazınız.

Bugün yağan **dolu** ağacın dallarını kırdı.

Saksıdaki **gül** solmaya başladı.

Susuz kalan hayvanlar için bir **kap** su bıraktık.

NOKTALAMA İŞARETLERİ

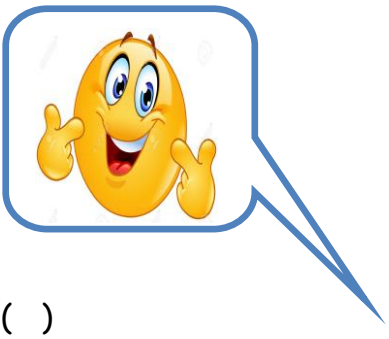

Aşağıdaki cümlelerdeki parantez ( ) işaretlerinin içlerine uygun noktalama işaretlerini yazınız.

Ödevlerimi zamanında yapıyorum ( )
Pazardan elma ( ) armut ( ) nar aldım ( )
Siz gidecek misiniz ( )
Yaşasın ( ) parka gidiyoruz ( )
Yaşasın ( ) Anneannem gelecek ( )
Kalemlik sözcüğü "ka ( ) lem ( ) lik" şeklinde hecelenir( )
Türkiye ( ) nin başkenti Ankara ( ) dır( )
Niğde ( ) nin elması ve patatesi meşhurdur( )
Sen ne zaman geldin ( )
2-A sınıfı olarak 23( ) 04 ( )2017 tarihinde geziye gideceğiz ( )
Sevgili Misafirler ( )
Bugün Dr ( ) Mehmet Bulut ile görüştüm ( )
Eyvah ( ) otobüsü kaçırdım ( )
Efe ( ) küçük kedisi Tekir ( )le oynamaya doyamıyordu ( )
Dersimiz saat 13( )10' da başladı( )
Sabah kalktım( )yüzümü yıkadım( ) kahvaltı yaptım( )
Bunu neden yaptın ( )
Atatürk ( ) ün mezarı Anıkkabir ( )dedir.
Sınıfa Melih( ) Abdullah( ) Kübra ve Aynur vardı ( )
Fatih Mah ( ) Mehmet Akif Ersoy Cad ( ) No ( ) 6

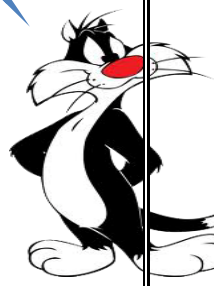

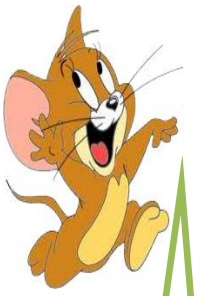

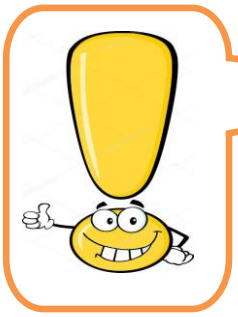

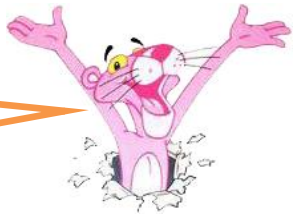

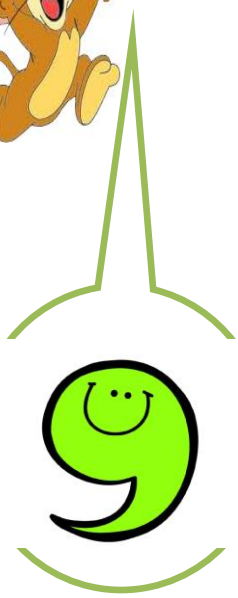

ZEYTİNDİR BENİM ADIM

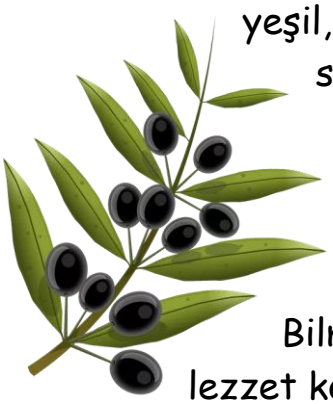

Her sabah kahvaltıda sofrada mutlaka zeytin bulunur. Hem yeşil, hem de siyah çeşidim olur. Hem de dünya barışının simgesiyim...

Ağacım çok uzun ömürlüdür. Yaz kış yaprağım hiç dökülmez. Dallarımın arasına yuva yapan kuşlar kışın hiç üşümez. Şarkılarda geçer adım, çok sağlıklıdır yağım.

Bilmem ki; ben size kendimi daha nasıl anlatayım? Sağlık lezzet kokar özüm. Çok lezzetlidir tadım...

Kısaca "zeytindir benim adım"...

Lütfen! ***Yazım kurallarını*** hatırlayınız...

1- Her sabah kahvaltıda sofrada ne bulunur?

.....

Hangi çeşitlerim vardır?

.....

2- Neyin simgesiyim?

.....

3- Ağacım nasıldır?

.....

4- Kuşlar nereye yuva yapar?

.....

5- Adım nerelerde geçer?

.....

6- Benim adım nedir?

.....

HİKAYE UNSURLARI VE METNİN KONUSU

BARIŞ 'IN GÜVERCİNİ

Barışların evi okula çok yakındı. Barış okula yürüyerek gidip gelirdi. Bir gün yine okuldan eve gidiyordu. Birden önüne pat diye bir güvercin düştü. Zavallı hayvan çırpınıyordu. Barış ne yapacağını şaşırdı. Çekinerek güvercini yerden aldı. Zavallının bir kanadın sarkmıştı. Barış, güvercini alıp evinin yolunu tuttu.

Annesi, Barış'ı her zamanki gibi kapıda karşıladı. Barış, güvercini nasıl bulduğunu annesine anlattı. Annesi güvercinin kanadına baktı. "İyi ki kırılmamış ." dedi. Güvercinin kanadı incinmişti. Hemen kanadı sarıldı. Birkaç gün sonra güvercin tamamen iyileşti.

Yukarıdaki hikayeyi okuyup hikaye unsurlarını yazınız.

Ana Karakter:

Yer :

Olay:

Zaman :

METNİN KONUSU

Arkadaşlık bir elmanın yarısı gibidir. Birbirine bağlı olmaktır. İnsanlar hayatları boyunca bazen mutlu, bazen mutsuz olurlar. Böyle zamanlarda yanında olabilecek bir arkadaşa ihtiyaç duyar. Arkadaşlık kardeşlik gibidir.

Metnin Konusu: ……..

DÜNYAMIZ

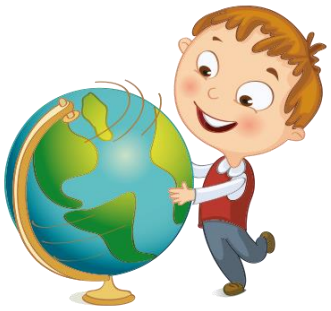

Dünya'mız Güneş'ten koptu,
Önce ateşten toptu.
Geçince uzun yıllar,
Yavaş yavaş soğudu.
Yağmur yağdı sel oldu,
Çukurları doldurdu.
Büyük yerlerde deniz,
Küçük yerlerde göl oldu.

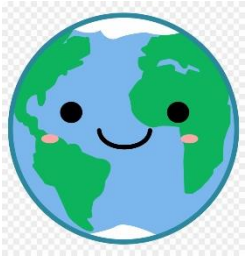

Sert kayalar ufaldı,
Toprak oldu çoğaldı.
Bitki, hayvan ve insan,
Üzerinde yer aldı.
M.NECATİ ÖNGAY

SORULAR

1. Dünya'mız nereden kopmuş?
   …….
2. Dünya, Güneşten koptuğunda ne durumdaymış?
   ……
3. Dünyamıza, uzun yıllar geçince ne olmuş?
   ……
4. Yağan yağmurlar neye dönüşmüş?
   ……
5. Yağan yağmur suları nereleri doldurmuş?
   ……
6. Suların dolduğu büyük yerler ne dolmuş?
   …….
7. Suların doldurduğu küçük yerler ne olmuş?
   …….
8. Sert kayalara ne olmuş?
   ……

9. Ufalan sert kayalar neye dönüşmüş?

……..

10. Daha sonra Dünyanın üzerinde kimler yer almış?

……..

11. Bu şiirin şairi kimdir?

……..

12.Bu şiir kaç dörtlükten oluşmuştur?

……..

13. Şiir kaç dizeden oluşmuştur?

……..

14. Şiirde geçen kelimelerin karşıt anlamlılarını karşısına yazınız.

Önce:……

Uzun :……

Yavaş:……

Çukur:……..

Büyük:……..

Sert :……..

15. Cümlenin ilk harfi nasıl yazılır?

.....

MATEMATİK

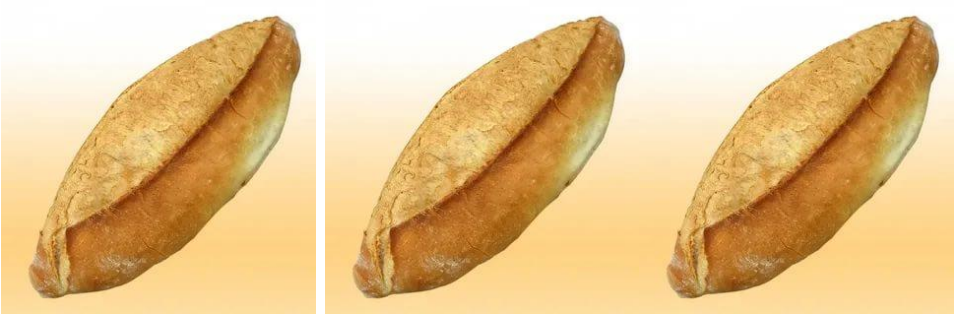

1.25 kuruş 1.25 kuruş 1.25 kuruş

1-Yukarıdaki resimde **3 tane** ekmek toplam kaç kuruştur ?

2- 1 kilo süt **3 TL** ise **18 TL** ye kaç kilo süt alırım?

3. 1 simit **1.50 kr** ise **2 tane simit** kaç **TL** eder ?

4. 1 kilo havuç **4 TL** ise **4 kilo** havuç kaç TL eder ?

5. 1 kilo toz şeker **8 TL** ise **6 kilo** toz şeker kaç **TL** eder ?

6. 1 kilo helva **25 TL** ise **3 kilo** helva kaç TL eder ?

7. İki kilo elma 8 TL ise 5 kilo elma kaç TL'dir ?

8. Bir ayakkabı **49 TL** 'dir. **75 TL** parası olan Onur ayakkabıyı babasına alıp hediye etmek istiyor. Onur bu ayakkabıyı alırsa cebinde kaç TL parası kalır?

9-

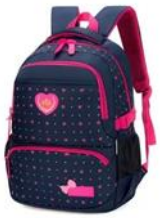

Cebinde 90 TL'si olan Elif, görseldeki çantayı almak istiyor. Çantada 13 TL indirim yapılıyor . Elif çantayı alınca cebinde kaç TL parası kalıyor ?

Çanta :65 TL

10-

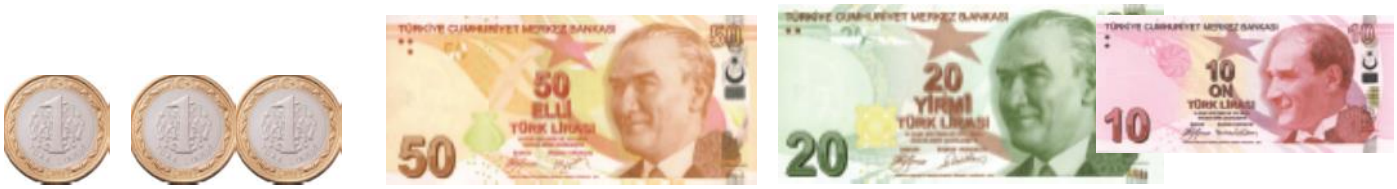

Yunus'un kumbarasından çıkan paralar aşağıdadır. Yunus kaç TL biriktirmiştir?

11-Aşağıdaki kadar olan Mert vitrindeki tişört ve pantolonu almak istiyor. Mert'in kaç TL parası kalır?

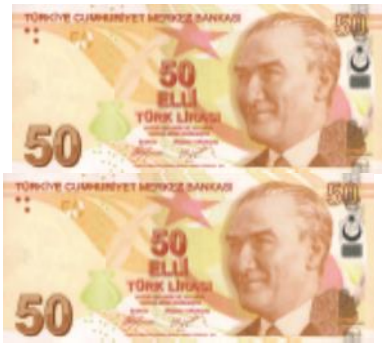

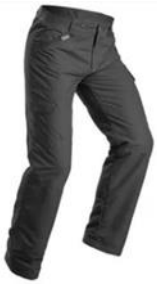

65 TL

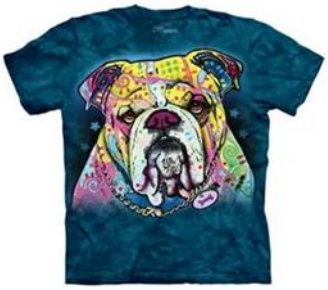

29 TL

DÖRT İŞLEM ALIŞTIRMALARI

25 + 23	20 + 73	59 +37	48 +34	64 +29
46 + 25	39 +45	57 +34	69 +26	56 +18
36 96 + 32	37 21 + 19	54 32 +27	28 43 +36	19 56 +37
78 -29	82 - 36	90 -45	83 -67	64 -48
36 x4	54 x5	28 x3	39 x4	78 x5

42 | 3	45 | 3	69 | 3	84 | 4
80 | 5	72 | 4	38 | 2	48 | 3

PROBLEMLER

1. -Çınar 19, Efe 22 yaşındadır. 3 yıl önce ikisinin yaşları toplamı kaçtır?

2. Nuri 12, Nuriye 16 yaşındadır. 4 yıl sonra ikisinin yaşları toplamı kaç olur?

3.Annem 28, babam 35 yaşındadır. 6 yıl sonra ikisinin yaşları toplamı kaç olur?

4.

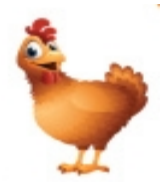

Bir kümeste 29 horoz vardır. Horozlardan 17 fazla da tavuk vardır. Kümesteki horozlarla tavukların sayısı kaçtır?

5. Çınar 1. gün 46 soru çözdü. 2. gün 1. gün çözdüğünden 5 fazla soru çözdü. Çınar bu iki günde kaç soru çözmüştür?

6. Gizem 17 yaşındadır. Babası Gizem'den 28 yaş büyüktür. Gizem ile babasının yaşları toplamı kaçtır?

7. Ece 28 tane öykü okudu. Nazlı ise Ece'den 13 fazla okudu. İkisi toplam kaç öykü okudu?

8.

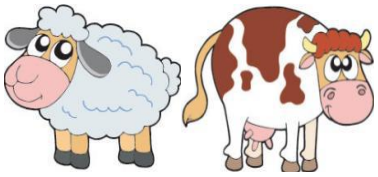

Ali Baba' nın bir çiftliği var. Çiftliğinde 34, inek 18 keçi, 17 tane de koyun var. Ali Baba hayvanlarından 26 tanesini sattı. Geriye kaç hayvan kalır?

9. Parkta 63 çocuk vardı. Sonra bu parktan 19 çocuk gitti, 43 çocuk daha geldi. Şimdi parkta kaç çocuk oldu?

10.Aybüke 67 fındığının 24 tanesini yedi. 18 tanesini arkadaşına verdi. 4 tanesini de kaybetti. Aybüke' nin kaç fındığı kalır?

11. Bir sınıfta 9 sıra vardır. Her sırada 3 öğrenci oturunca 2 öğrenci ayakta kalmaktadır. Bu sınıfta kaç öğrenci vardır?

12. Kırtasiyedeki 75 kalemin önce 34 tanesi, sonra 29 tanesi satıldı. Geriye kaç kalem kalır?

13. Kemal 40 lira parasının 22 lirası ile kitap aldı. Geriye kalan parasının yarısını kardeşine verdi. Kemal kardeşine kaç lira verdi?

14. 18'in yarısının 3 katı kaçtır?

15. 55 sayısı kendinde 20 eksik olan sayı ile toplanırsa sonuç kaç olur?

16. 3 deste kalemin 6 tanesini ben aldım. Geriye kalanları 3 arkadaşıma eşit olarak dağıttım. Her bir arkadaşım kaç kalem alır?

17. Yandaki küpün kaç parçası birleştirilirse geriye çeyreği kalır?

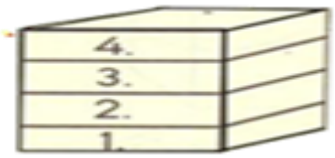

MANAV ALIŞVERİŞİ - 1

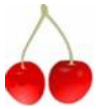

1kg 12 TL

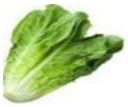

1kg 5 TL

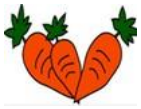

1kg 3 TL

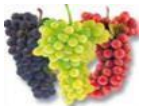

1kg 8 TL

1) 9 kg üzüm kaç liradır?	**4) 5 kg marul kaç liradır?** .....
2) 2 kg üzüm ve 4 kg marul toplam kaç liradır?	**5) 5 kg üzüm, 2 kg vişne ve 4 kg marul toplam kaç liradır?** .....
3) 5 kg havuç kaç liradır?	**6) 7 kg vişne kaç liradır?** .....

KİTAP ÖNERİLERİMİZ

Martı Yayıncılık-Oxford Kitaplığı

Muhteşem Yemek Makinesi
Hurda Adam
Hayvan Terbiyecisi Shelley Holmes
Evcil Hayvan Ekibi

Günışığı Kitaplığı

Akvaryumdaki Tiyatro / Behiç Ak
Aklından Düşünceler Geçen Çocuk / Christine Nöstlinger
Ege Kıyılarından Eski Zaman Masalları /Ahmet Ünver
Çılgın Babam /Zeynep Cemali
Uzayda Yatılı Bir Okul /Suzan Geridönmez
Karne Oyunu / Andrew Clements
Ay'a Tırmanan Çocuk /David Almond
Beter İkizler Dizisi /Charles Ogden

Can Çocuk Yayınları

Kurabiye Ev /Refik Durbaş
Yavru Kartal /Bilgin Adalı

Tudem Yayınları

Prof. Dahi - Evren / Hubert Reeves
Prof. Dahi – İnsan Vücudu / Jean-François Chicoine
Origami Hayvanlar Bitkiler / Nazan Tacer
Bilmecenin İzinde Maceranın Peşinde / Dursun Ege Göçmen
Bisiklet Yarışçıları / Ferda İzbudak Akıncı
İstanbul Perisi / Betül Avunç
Tapınağın Sırrı / Zehra Tapunç
Yenilmez Erkek Kitabı / Huw Davies
Yıldız Geçidi / David Wyatt
Akşam Yemekte Ne Var Bay Çiklet? / Andy Stanton

Tekrar Çalışması Önerilerimiz

Tudem Tatil Seti 2. Sınıf/Tudem Yayınları
Problem Gezegeni 2. Sınıf/Kırmızı – Beyaz Yayınları
Formül 2. Sınıf Tatil Kitabı/Formül Yayınları
Uzaydan Gelen Tatil Kitabı 2. Sınıf/Uygun Yayınları

Etkinlik Kitabı Önerilerimiz

Ben Yazarım (Öykü Tamamlama)/Aziz Sivaslıoğlu/Özyürek Yayınları
Defne'nin Şiir Günlüğü ve Etkinlikleri/Defne Özcan/Sev Yayıncılık

OKUDUKÇA GELİŞİYORUM

Kitap Sayısı	Tarih	Kitabın Adı	Okunan Sayfa Sayısı

Sevgili Öğrencimiz,

Bütün bir yıl çok yoruldun ve dinlenmeyi hak ettin. Sonunda beklediğ tatile kavuştun. Eğlenmeli, dinlenmeli ve dinlenirken kendini geliştirmek için kitap da okumalısın.

Tatilde keyifli araştırmalar yaparak kendine yatırım yapabilirsin.

Tatilde gezip gördüğün yerlerde fotoğraf çekip, oradaki güzel bir anını yazabilirsin. Bunu ister afiş, ister ppt olarak hazırlayabilirsin.

İyi tatiller…

Sınıf Öğretmenleri

ARAŞTIRALIM

*En az beş tane meslek seçerek bunlar hakkında araştırma yapınız. Bu mesleklere neden ihtiyaç duyulduğunu açıklayınız.

*Resimlerden yararlanarak çarpma işlemlerini gösteren bir kitapçık hazırlayarak boş vakitlerimizi değerlendirelim.

*Aile büyüklerinin küçükken oynadığı oyunları araştırarak bu oyunları öğreniniz, yazınız.

*Dede Korkut kimdir araştırınız bir masalını anlatınız.

*Atatürk'ün liderlik özelliklerini ve bu özelliklerini anlatan anekdot yazıları bulunuz.