Землетрясения и вулканы

1.

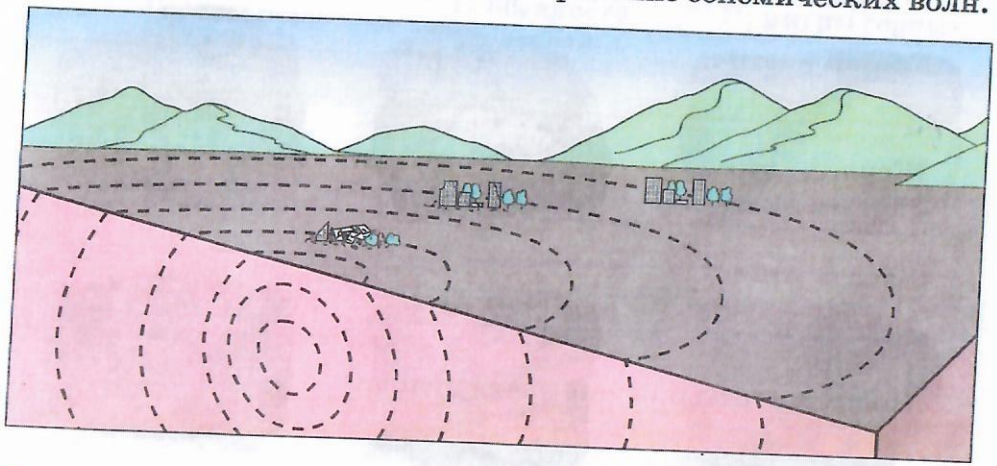

Подпишите на рисунке очаг и эпицентр землетрясения. Стрелками покажите распространение сейсмических волн.

2. Каковы причины землетрясения?

_____

_____

_____

_____

_____

_____

_____

_____

_____

_____

_____

_____

_____

_____

3. Дайте определения понятий.

Магма — это _____

_____

Кратер — это _____

_____

Жерло — это _____

_____

Лава — это _____

_____

4.

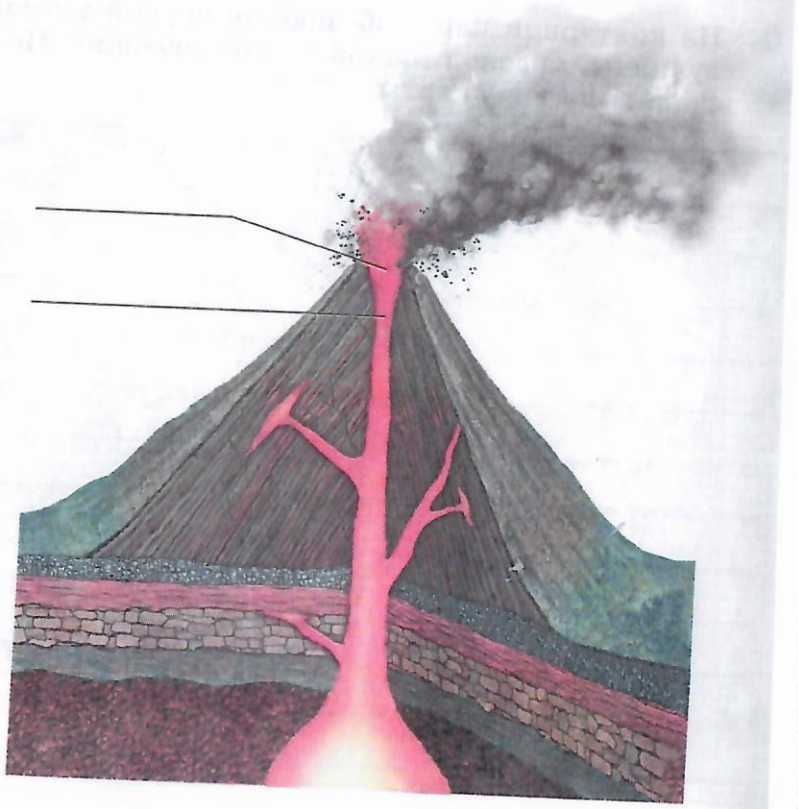

Подпишите на рисунке части вулкана.

5.

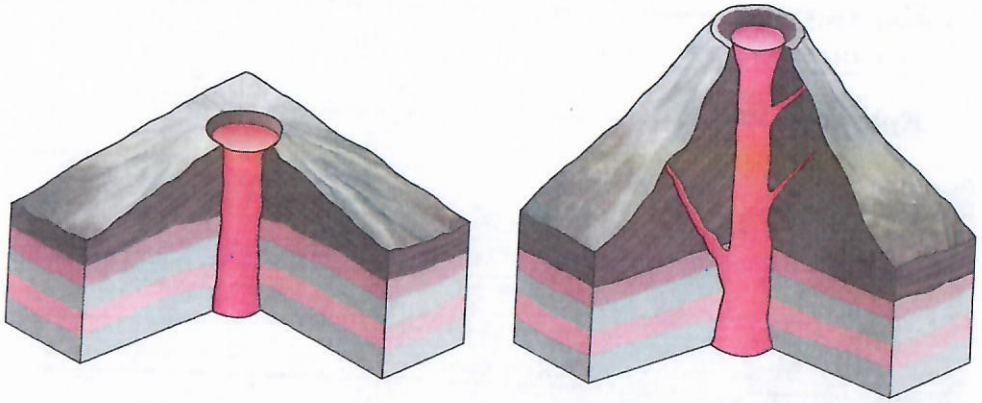

Рассмотрите рисунки. Укажите виды изображённых вулканов.

_____ _____

6.

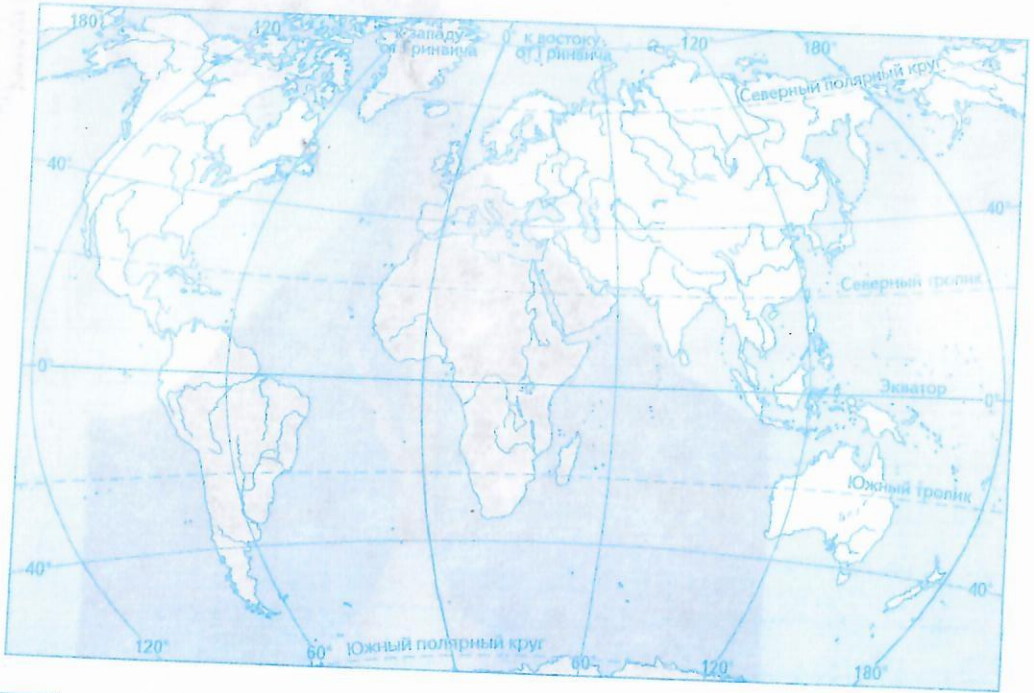

На контурной карте обозначьте чёрной точкой потухшие вулканы, красной точкой — действующие. Не забудьте составить легенду карты.

7. С помощью дополнительных источников информации подготовьте сообщение о крупных землетрясениях или извержениях вулканов. Укажите источники информации, которые вы использовали.

_____

_____

_____

_____

_____

_____

_____

_____

_____

_____

_____

_____

_____

_____

_____

_____

_____

_____

_____

_____

_____