PENILAIAN AKHIR SEMESTER 1

SEKOLAH DASAR

CENTRALPENDIDIKAN.COM

Tahun Pelajaran 20../20..

Nama	:	No absen	: ……
Hari / Tanggal	:	Waktu	: 07.30 - 09.30
Kelas	: I (Satu)	Mapel	: PJOK

I. Pilihlah salah satu jawaban yang paling tepat dengan menghitamkan bulatan (●) pada huruf a, b, c, atau d pada lembar jawab yang tersedia!

1.

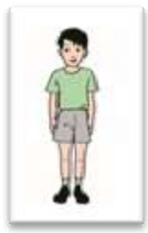

gambar berikut ini adalah ....
   a. anak berjalan membungkuk
   b. anak berjalan tegak
   c. anak berdiri siap

2. Agar gerak berjalan seirama, ketika tangan kanan diayun kedepan, maka kaki yang bergerak kedepan bersamaan adalah ....
   a. Kaki kiri b. Kaki kanan c.Kedua kaki

3. Sikap Badan ketika berjalan harus .....
   a. Miring b. Tegap c. Bungkuk

4. Lari berbelok – belok, membuat tubuh kaki menjadi ....
   a. Lincah b. Sakit c. Lambat

5. Sikap berdiri istirahat ditunjukan dengan gambar .....

   a 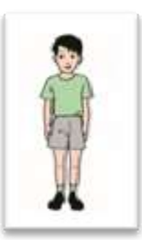
   b 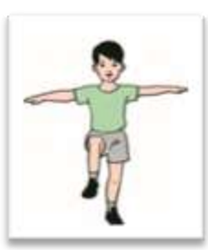
   c 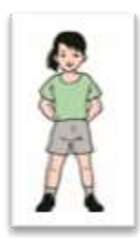

6.

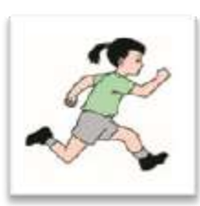

saat berlari posisi badan condong ke ....
   a atas
   b depan
   c belakang

7.

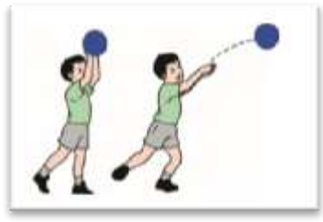

Pada gambar disamping, siswa melempar bola menggunakan ….
   a Kepala
   b dua tangan
   c satu tangan

8. Agar lemparan bola menjadi jauh harus dilempar dengan ….
   a kuat b sekencang kencangnya c biasa saja

9. Contoh gerakan yang dilakukan sambil diam ditempat adalah ...
   a. Berjalan miring
   b. Berlari ke depan
   c. Mengayun Lengan
10. Gerak keseimbangan berpindah tempat ditunjukan dengan gambar ...

a 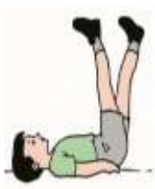 b 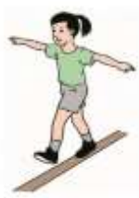 c 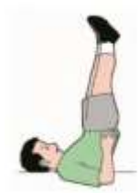

11. Permainan Tradisional lompat tali atau lompat karet ditunjukan dengan gambar ....

a 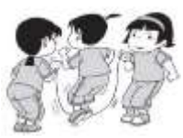 b 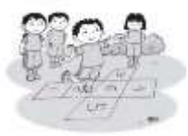 c 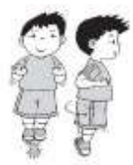

12. Ketika mengayun tali dalam permainan lompat tali, anggota tubuh yang digunakan adalah ...
   a. Tangan b. Leher c. Kaki

13.

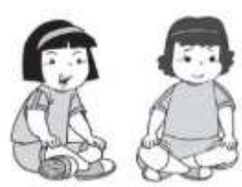

Lulu sedang melakukan sikap duduk ....
   a. Duduk bersimpuh
   b. Duduk bersila
   c. Duduk Selonjor

14.

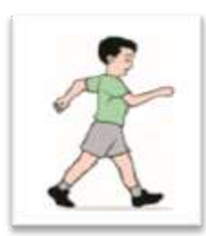

Seperti pada gambar disamping, sikap tangan ketika berjalan adalah .....
   a. Di ayun bergantian ke depan dan belakang
   b. Diayun bergantian ke kiri dan kanan
   c. diam saja

15.

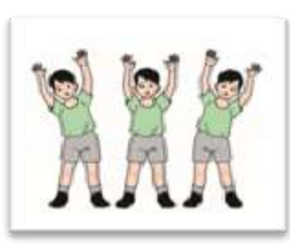

gerakan tangan bila menirukan pohon ditiup angin adalah ....

a. memegang lutut
b. ditekuk ke belakang
c. Diayun-ayunkan

II. Isilah Titik-titik dibawah ini dengan benar !

16. Gerakan melompat dilakukan dengan menggunakan tumpuan ...

17. Anggota badan yang berguna untuk menangkap bola adalah ...

18. Sikap tangan ketika berlari adalah ..... secara bergantian.

19. Nama permainan yang ditunjukan 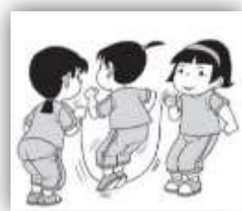 pada gambar adalah.....

20. Irwan sedang melakukan sikap duduk ... 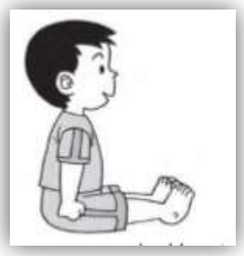

21. Leli sedang melakukan sikap duduk ....

22. Sikap duduk yang benar saat belajar adalah . . . .

23. Katak bergerak dengan . . . .

24. Nama permainan yang ditunjukan 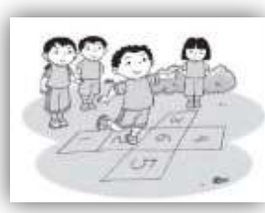 pada gambar adalah ....

25. Gerak menendang bola menggunakan .....

III. Jawablah pertanyaan dibawah ini

26. Sebutkan 5 nama anggota tubuh kamu !

. . . . . .
. . . . . .
. . . . . .
. . . . . .
. . . . . .

27. Bagaimana sikap kaki ketika sedang melakukan sikap berdiri istirahat ?

. . . . . .

28. sebutkan 2 contoh sikap tubuh berdiri

. . . . . .

. . . . . .

29.

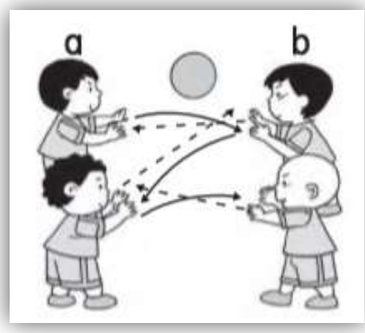

Apa yang sedang mereka peragakan ?

30. Sebutkan 2 sikap duduk yang kamu ketahui !

. . . . . .

. . . . . .

KUNCI JAWABAN

I. PILIHAN GANDA

1	**C**	**6**	**B**	**11**	**A**
2	**A**	**7**	**B**	**12**	**A**
3	**B**	**8**	**A**	**13**	**B**
4	**A**	**9**	**C**	**14**	**A**
5	**C**	**10**	**B**	**15**	**C**

II. ISIAN

16. Kaki
17. tangan
18. Diayun
19. Lompat tali atau lompat karet
20. Duduk Selonjor
21. Duduk bersimpuh
22. Duduk Tegap
23. Melompat
24. Permainan engklek
25. Kaki

III. JAWABLAH

26. Tangan, kaki, Kepala, Leher, Telinga, hidung (Kebijakan Guru)
27. Dibuka
28. Berdiri tegap, berdiri istirahat (kebijakan guru)
29. Lempar tangkap bola
30. Duduk bersila, duduk selonjor, duduk bersimpuh

BOBOT NILAI

I. 1 X 15 soal = 15
II. 1 X 10 soal = 10
III. 3 X 5 soal = 15

JUMLAH = 40 : 4 = 10