bab 1

bilangan cacah dan lambangnya

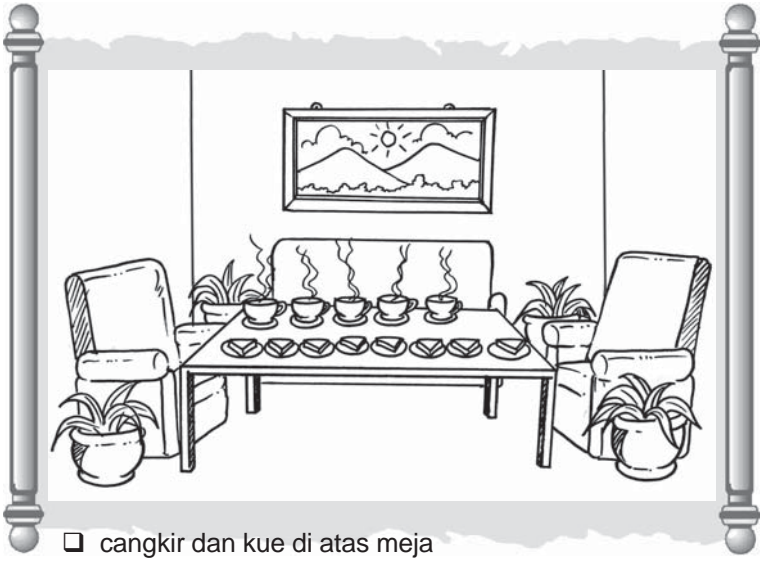

❑ cangkir dan kue di atas meja

ayo kalian perhatikan gambar di atas
tahukan kalian
berapa banyak cangkir di atas meja
berapa banyak kue di atas piring
dapatkah kalian menghitungnya

pada bab ini
kalian akan belajar membilang benda
kalian juga akan belajar membaca bilangan
menulis lambang bilangan
membandingkan kumpulan benda
mengurutkan banyak benda dan
mengurutkan bilangan

membilang dan menyebutkan banyak benda

dua mata saya
hidung saya satu
dua telinga saya
yang kiri dan kanan
satu mulut saya
tidak berhenti makan

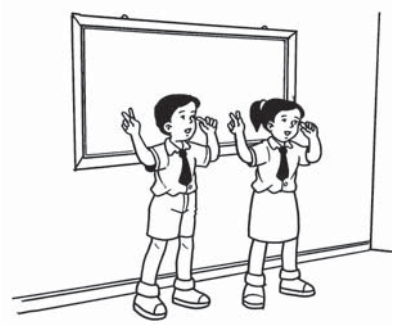

ayo siapa yang masih ingat
lagu di atas
dan bisa menyanyikannya
ternyata dengan menyanyikannya
kalian telah belajar
membilang sampai dua
sekarang kalian akan belajar
membilang sampai sepuluh

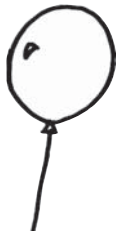

revo mempunyai **satu** balon
banyak balon revo ada satu

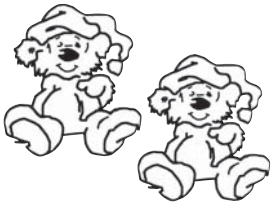

sita mempunyai **dua** boneka
banyak boneka sita ada dua

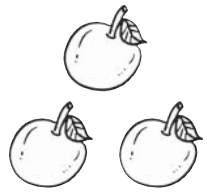

cika mempunyai **tiga** jeruk
banyak jeruk cika ada tiga

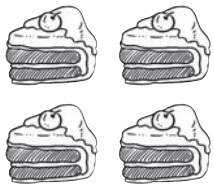

rani mempunyai **empat** kue
banyak kue rani ada empat

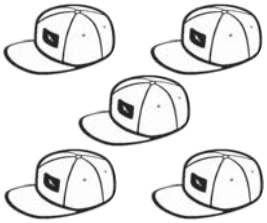

fero mempunyai **lima** topi
banyak topi fero ada lima

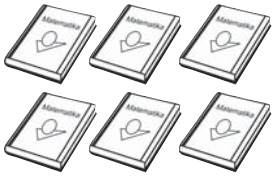

wina mempunyai **enam** buku
banyak buku wina ada enam

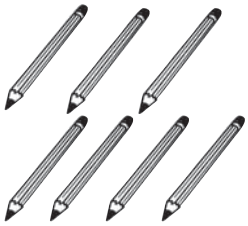

karin mempunyai **tujuh** pensil
banyak pensil karin ada tujuh

todi mempunyai **delapan** mangga
banyak mangga todi ada delapan

deva mempunyai **sembilan** itik
banyak itik deva ada sembilan

soni mempunyai **sepuluh** bola
banyak bola soni ada sepuluh

uji mandiri 1

ayo berlatih mengerjakan soal soal berikut

1

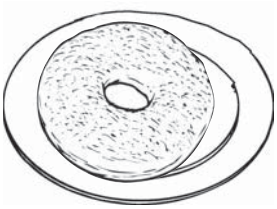

siapa yang suka donat
siapa yang tahu
banyak donat yang ada di piring
di piring itu ada **satu** donat
banyak donat di piring ada **satu**

2

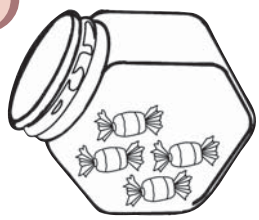

siapa yang suka permen
di dalam toples ada ... permen
banyak permen yang ada
dalam toples ...

3

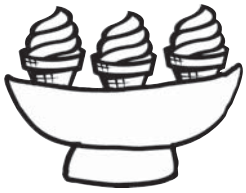

siapa yang suka es krim
di dalam mangkuk ada ... es krim
banyak es krim
di dalam mangkuk ada ...

4

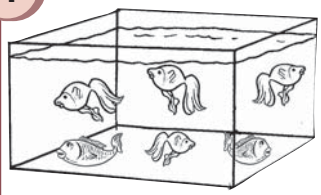

siapa yang punya akuarium
di dalam akuarium ada ... ikan
banyak ikan di dalam
akuarium ada ...

5

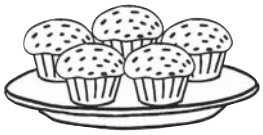

siapa yang suka kue
di atas piring ada ... kue
banyak kue di atas
piring ada ...

6

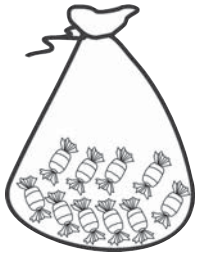

siapa yang mau permen
di dalam plastik ada ... permen
banyak permen di dalam
plastik ada ...

membaca dan menulis lambang bilangan 1 sampai dengan 10

coba perhatikan gambar berikut
bacalah lambang bilangan berikut
bersama dengan teman teman kalian

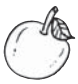

1 dibaca **satu**

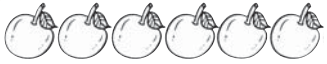

6 dibaca **enam**

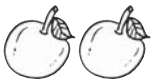

2 dibaca **dua**

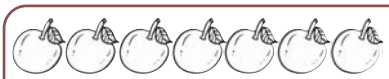

7 dibaca **tujuh**

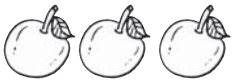

3 dibaca **tiga**

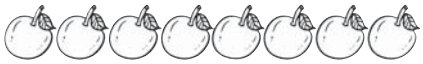

8 dibaca **delapan**

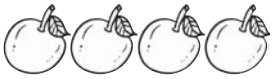

4 dibaca **empat**

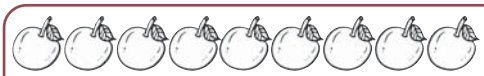

9 dibaca **sembilan**

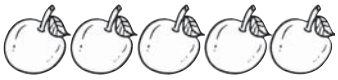

5 dibaca **lima**

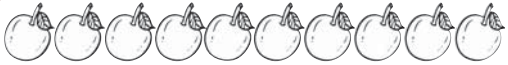

10 dibaca **sepuluh**

coba sekarang perhatikan cara menulis
lambang bilangan berikut ini

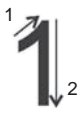

satu

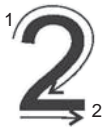

dua

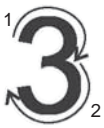

tiga

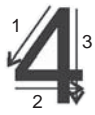

empat

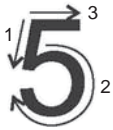

lima

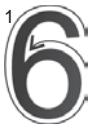

enam

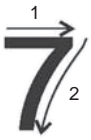

tujuh

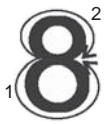

delapan

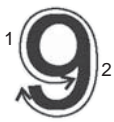

sembilan

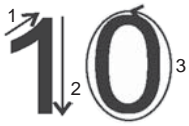

sepuluh

ayo kerjakan tugas tugas berikut
agar kalian lebih jelas

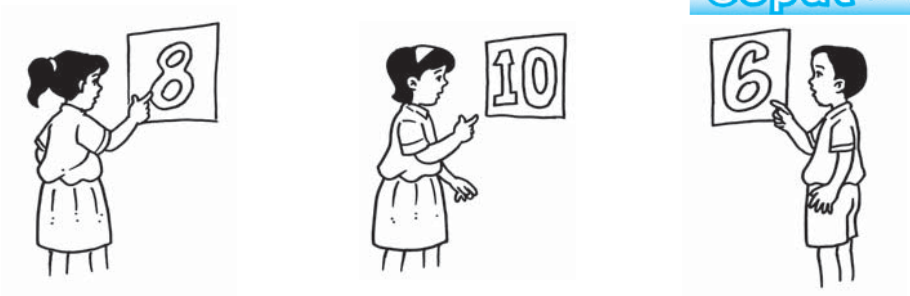

siapa cepat

siapa yang dapat membantu rani
menjawab pertanyaan yang sedang dipikirkannya
8 adalah lambang bilangan ...
siapa yang dapat membantu tina
menjawab pertanyaan yang sedang dipikirkannya
10 adalah lambang bilangan ...
siapa yang dapat membantu raka
menjawab pertanyaan yang sedang dipikirkannya
6 adalah lambang bilangan ...

uji mandiri 2

ayo berlatih menulis lambang bilangan sesuai dengan banyak benda

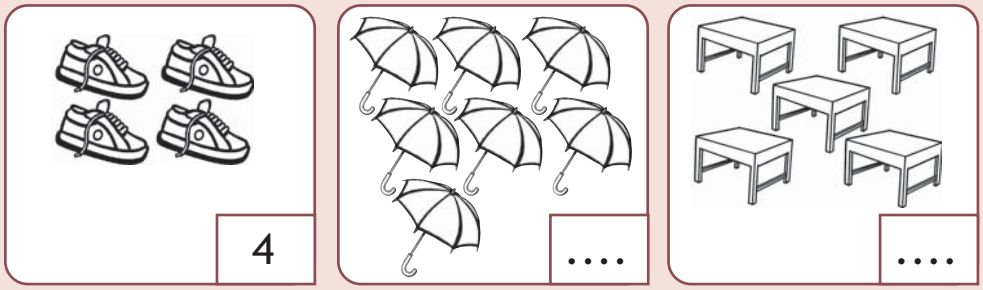

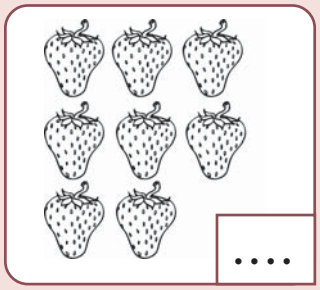
....

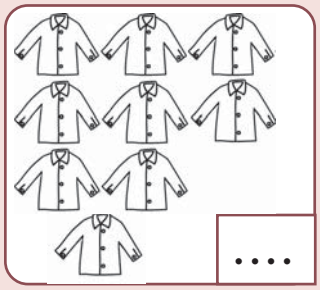
....

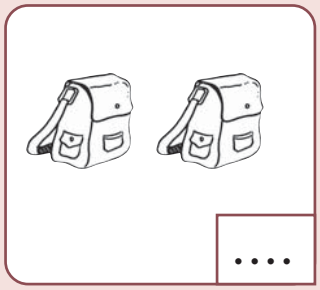
....

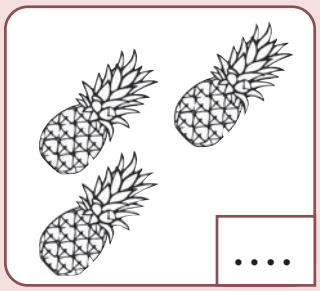
....

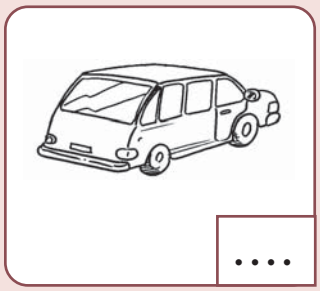
....

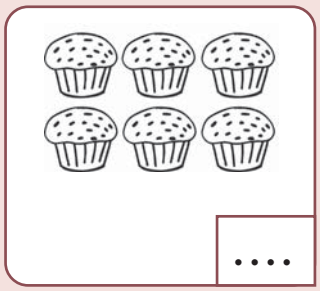
....

uji mandiri 3

ayo hubungkan garis putus putus agar membentuk lambang bilangan

1	1	1	1	1
2	2	2	2	2
3	3	3	3	3
4	4	4	4	4
5	5	5	5	5

membandingkan kumpulan benda

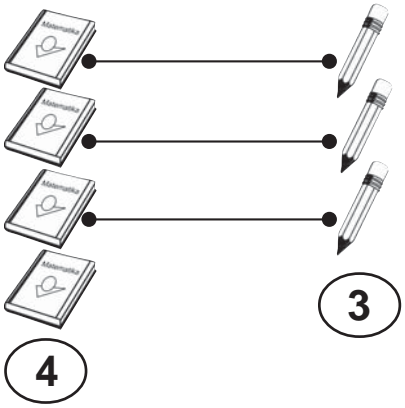

ayo perhatikan gambar berikut ini

banyak buku ada empat
banyak pensil ada tiga
empat buku **lebih banyak**
dari tiga pensil
4 lebih banyak dari **3**

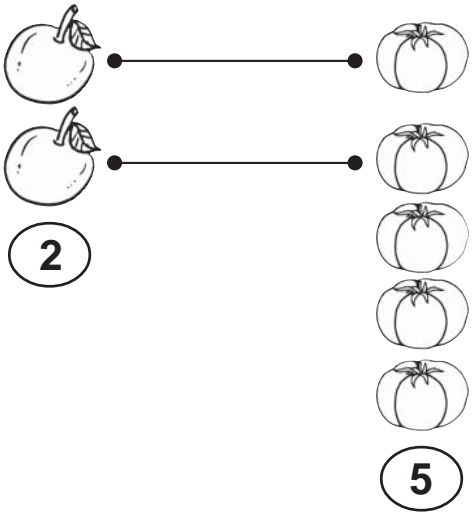

banyak jeruk ada dua
banyak tomat ada lima
dua jeruk **lebih sedikit**
dari lima tomat
2 lebih sedikit dari **5**

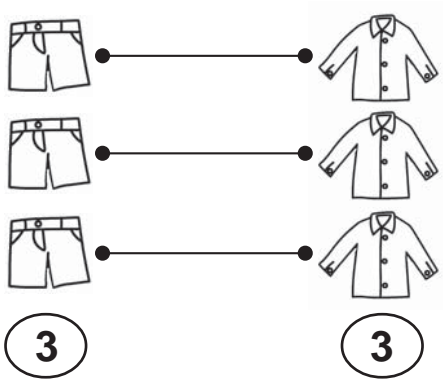

banyak celana ada tiga
banyak baju ada tiga
tiga celana **sama dengan**
tiga baju
3 sama dengan **3**

siapa cepat

berapakah banyak jari tanganmu
berapakah banyak jari kakimu

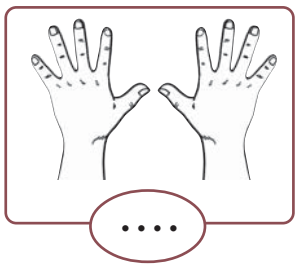

....

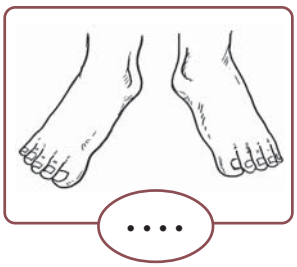

....

banyak jari tanganku ada ....
banyak jari kakiku ada ....
manakah yang lebih banyak

10 jari tanganku .... jari kakiku

uji mandiri 4

coba hitunglah banyak benda berikut ini
isilah kotak dengan lambang bilangan
banyak benda yang telah kalian hitung
isilah titik titik dengan **lebih banyak dari**
sama dengan atau **lebih sedikit dari**

1

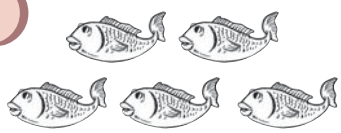

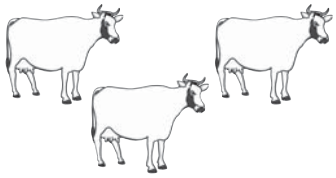

....

2

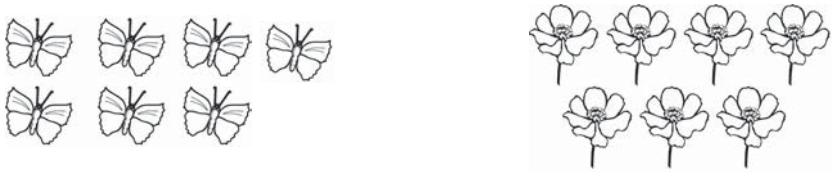

....

3

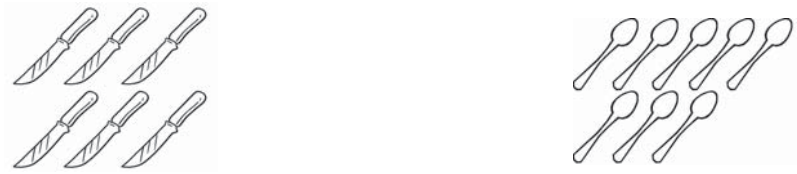

....

4

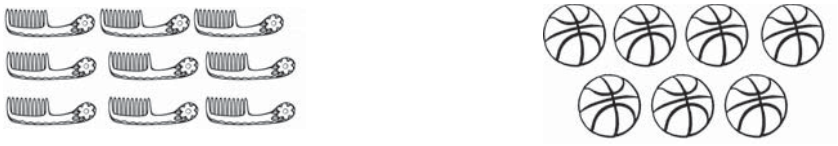

....

5

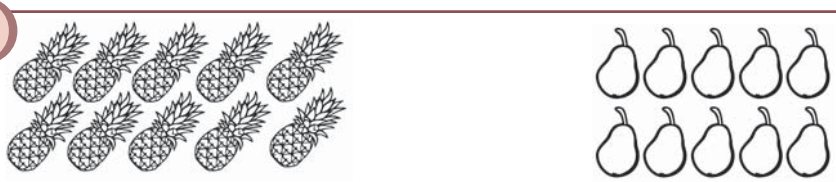

....

membaca dan menulis lambang bilangan 11 sampai dengan 20

kalian telah belajar
membaca dan menulis
lambang bilangan 1 sampai dengan 10

sekarang kalian akan mulai belajar
membaca lambang bilangan
11 sampai dengan 20
coba bacalah lambang bilangan
di bawah ini
bersama teman-teman kalian

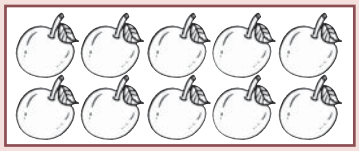
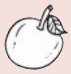

11
dibaca
sebelas

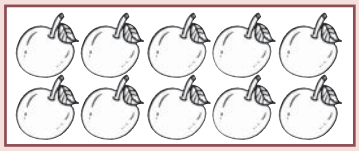
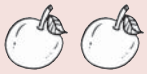

12
dibaca
dua belas

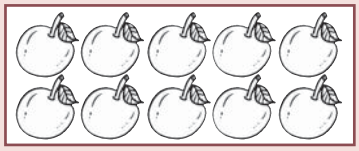
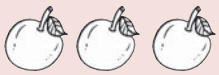

13
dibaca
tiga belas

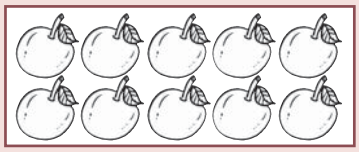
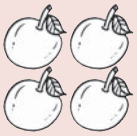

14
dibaca
empat belas

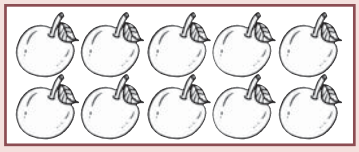
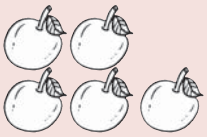

15
dibaca
lima belas

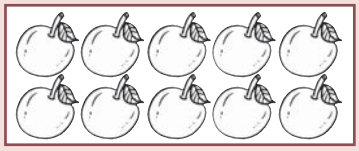
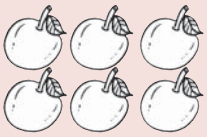

16
dibaca
enam belas

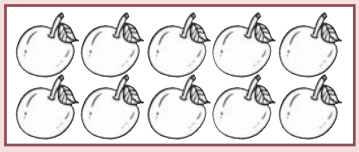
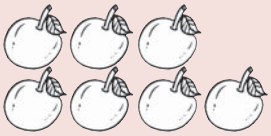

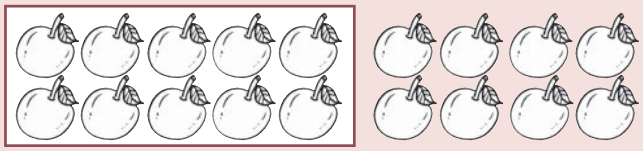

17
dibaca
tujuh belas

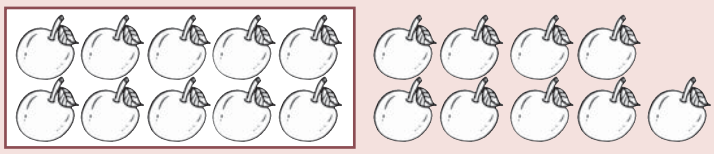

18
dibaca
delapan belas

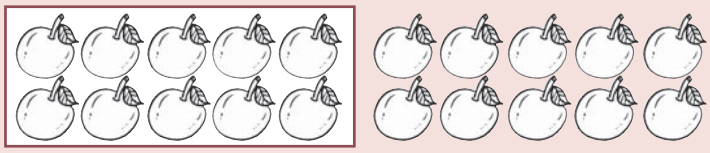

19
dibaca
sembilan belas

20
dibaca
dua puluh

Siapa cepat

kalian telah belajar membaca bilangan
sampai dengan 20
ayo siapa berani
maju ke depan kelas
membaca dan menuliskan bilangan
1 sampai dengan 20

uji mandiri 5

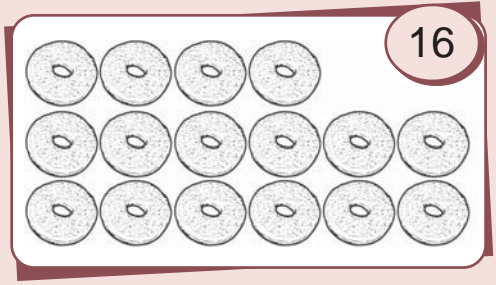

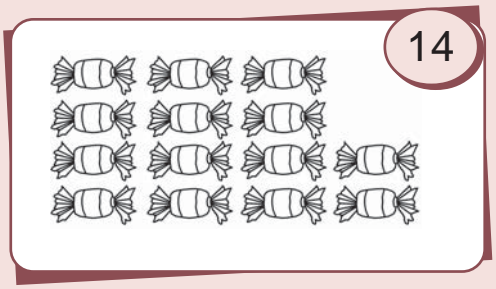

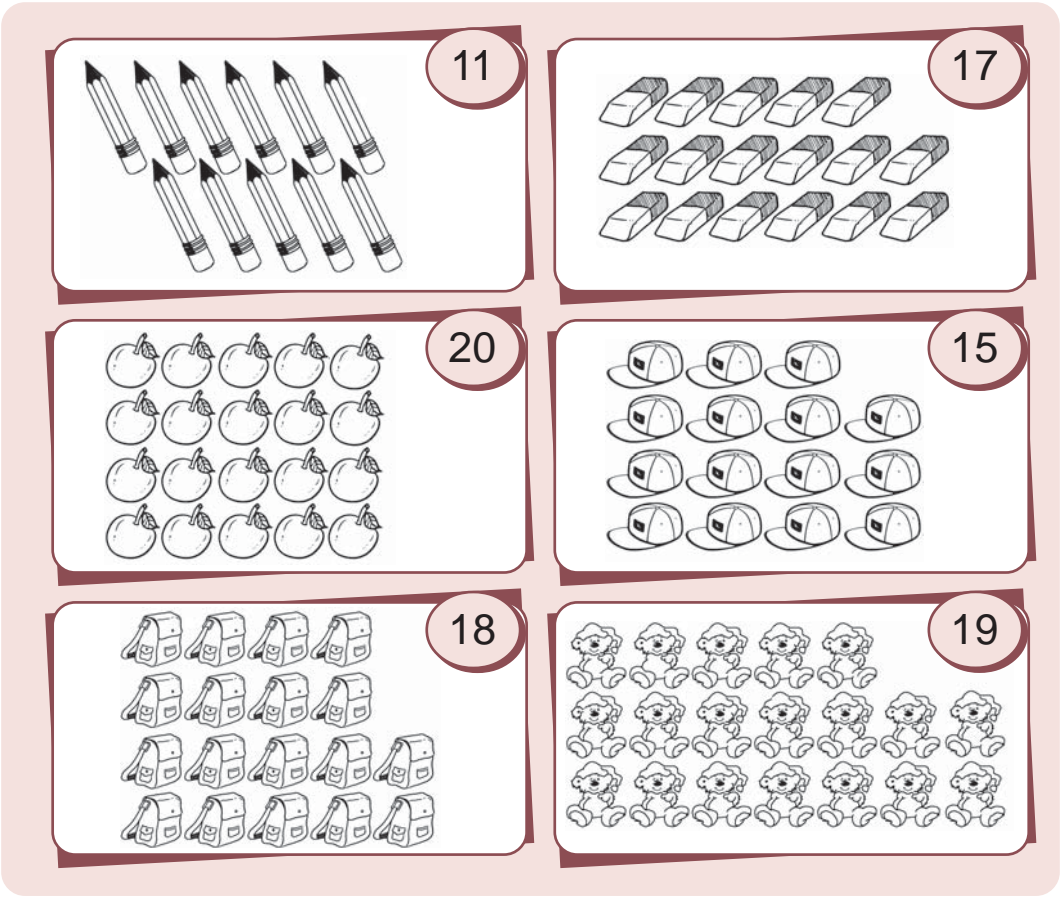

ayo belajar membaca bilangan sesuai banyaknya benda

ayo kalian perhatikan
cara menulis lambang bilangan berikut ini

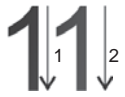
sebelas

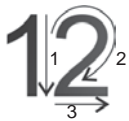
dua belas

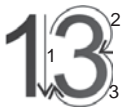
tiga belas

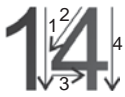
empat belas

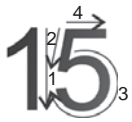
lima belas

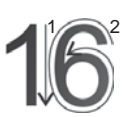
enam belas

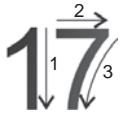
tujuh belas

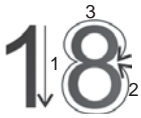
delapan belas

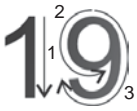
sembilan belas

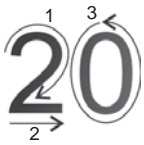
dua puluh

mengurutkan banyak benda

coba kalian baca lambang bilangan
di bawah ini dengan lantang

1	2	3	4	5
satu	**dua**	**tiga**	**empat**	**lima**
6	**7**	**8**	**9**	**10**
enam	**tujuh**	**delapan**	**sembilan**	**sepuluh**

dengan membaca lambang bilangan di atas
kalian telah membilang bilangan
1 sampai dengan 10 secara urut
dari yang terkecil

sekarang coba kalian membilang urut
bilangan 1 sampai dengan 10
mulai dari yang terbesar

10 9 8 7 6 5 4 3 2 1

kalian juga dapat membilang urut
dengan menggunakan benda
misalnya korek api

letakkan kumpulan korek api
di atas meja
ambil sebuah korek api
geser ke kanan sambil membilang 1

ambil lagi sebuah korek api
kumpulkan di sebelah kanan
sambil membilang 2
lanjutkan membilang sampai dengan 10

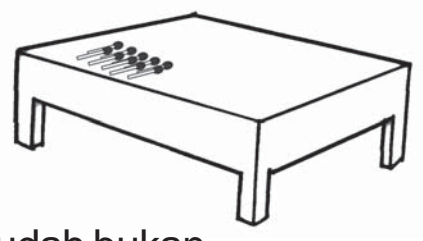

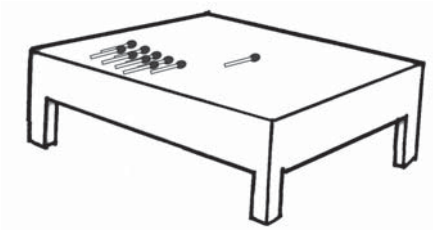

coba kalian perhatikan gambar berikut
untuk lebih jelasnya

nah mudah bukan
kalian harus terus mencoba
hingga lancar membilang
karena kemampuan membilang akan kalian perlukan
saat belajar penjumlahan dan pengurangan
pada bab berikutnya

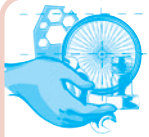

mari mencoba

siapa berani membilang secara urut
bilangan 1 sampai dengan 20
mulai dari yang terkecil
di depan kelas dengan lantang

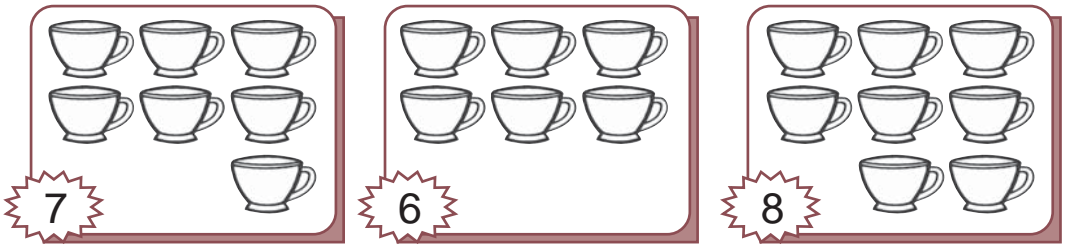

selanjutnya coba perhatikan contoh berikut

a b c

urutan benda mulai dari yang paling sedikit
adalah **b a c**
coba kalian urutkan benda tersebut
mulai dari yang paling banyak

kalian dapat menggunakan anak tangga
untuk membantu mengurutkan banyak benda

anak tangga paling bawah
menunjukkan banyak benda yang paling sedikit
semakin naik ke atas
banyak benda semakin banyak
anak tangga paling atas
menunjukkan banyak benda yang paling banyak

coba kalian perhatikan
contoh berikut ini

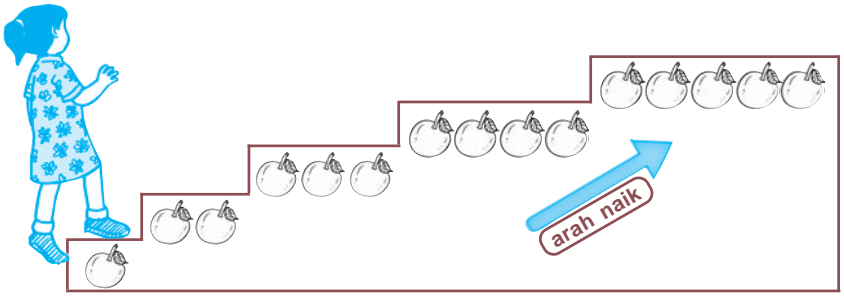

susunan banyak benda
dari kecil ke besar arahnya naik

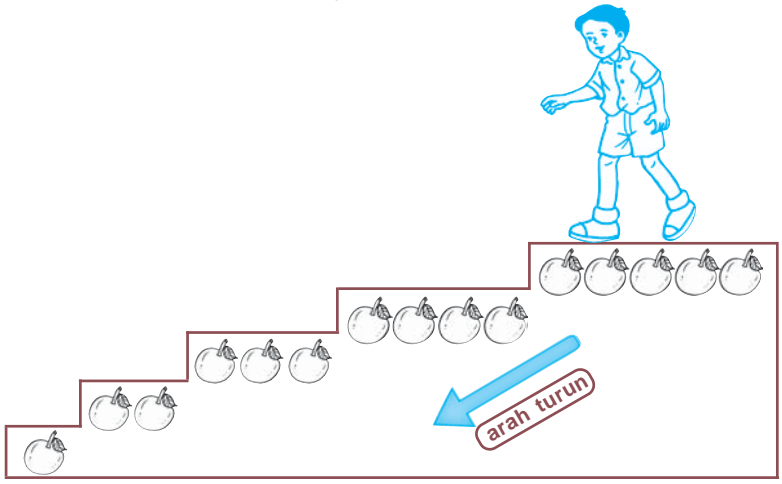

susunan bilangan banyak benda
dari besar ke kecil arahnya turun

uji mandiri 6

ayo belajar mengurutkan bilangan sesuai banyaknya benda

1

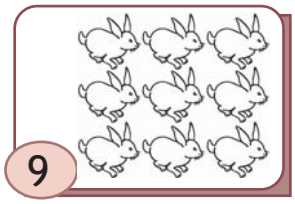

a

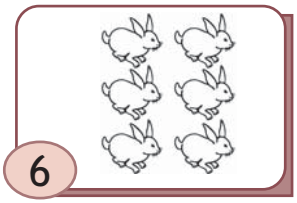

b

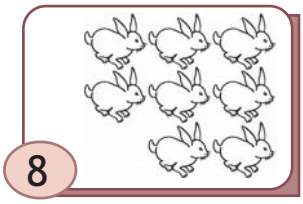

c

urutan banyak benda mulai dari
yang paling banyak adalah ....

2

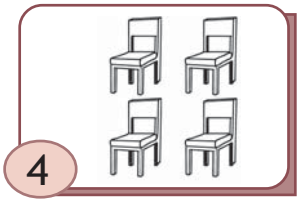

a

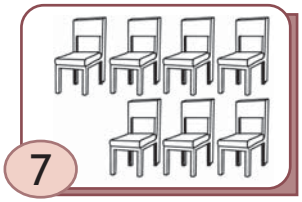

b

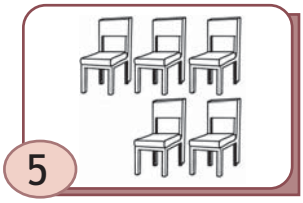

c

urutan banyak benda mulai dari
yang paling sedikit adalah ....

3

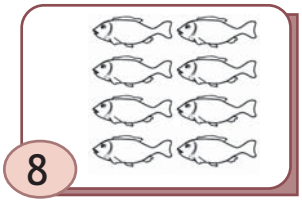

a

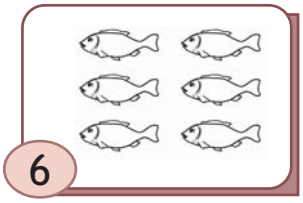

b

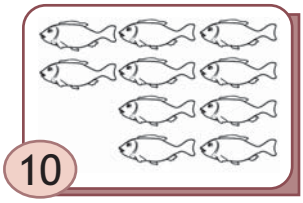

c

urutan banyak benda mulai dari
yang paling banyak adalah ....

4

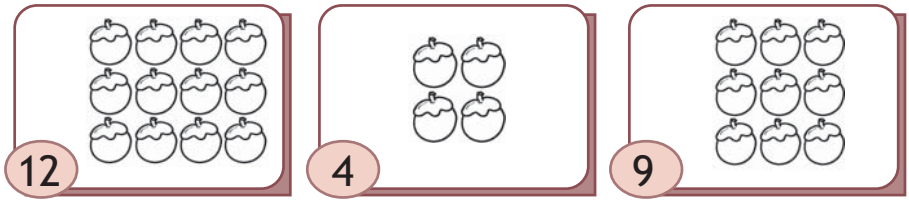

a b c

urutan banyak benda mulai dari
yang paling banyak adalah ....

5

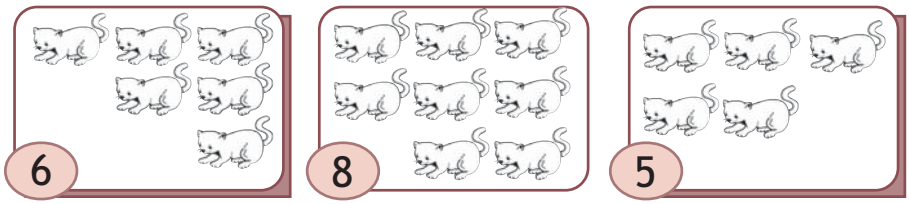

a b c

urutan banyak benda mulai dari
yang paling sedikit adalah ....

menyusun bilangan dari terkecil atau terbesar

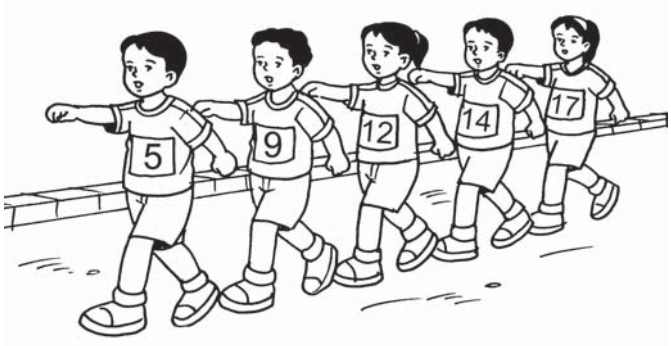

coba kalian perhatikan gambar berikut

kelima anak itu
ikut lomba baris berbaris
di kaos mereka tertulis bilangan

bilangan itu menunjukkan nomor peserta
coba kalian baca nomor peserta
masing masing anak
mulai dari yang paling depan
ternyata mereka berbaris urut
dari anak dengan nomor peserta
paling kecil yaitu 5 9 12 14 17

ayo urutkan bilangan dari yang terkecil
agar ayam mendapat cacing kesukaannya
dan kelinci mendapatkan wortel makanannya

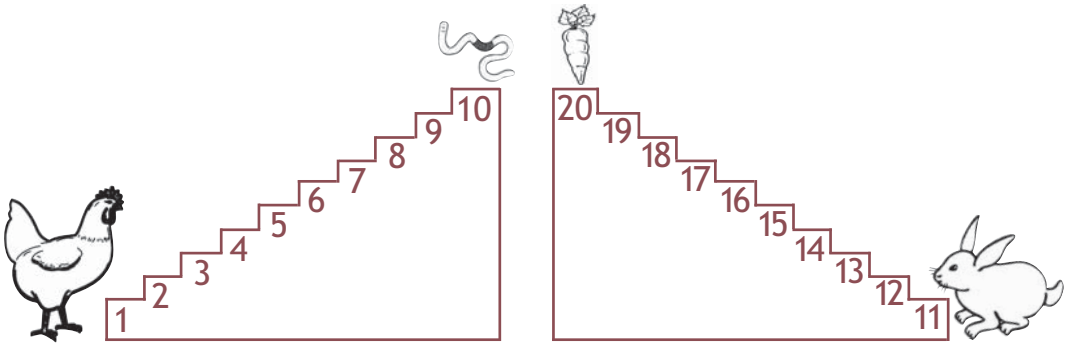

selanjutnya ayo perhatikan gambar berikut

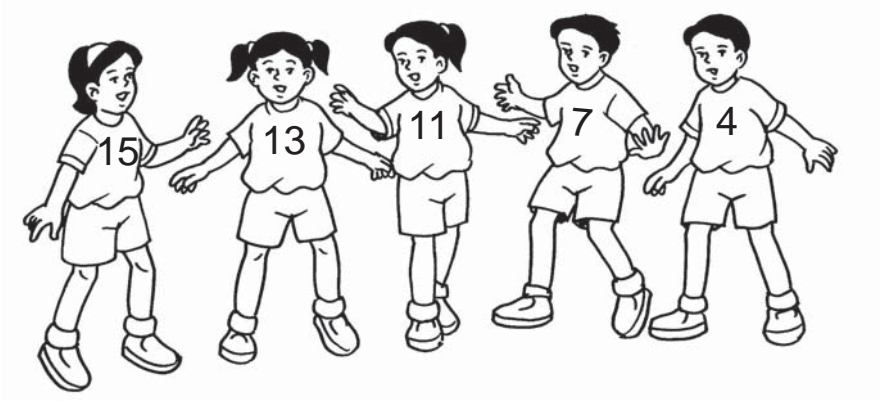

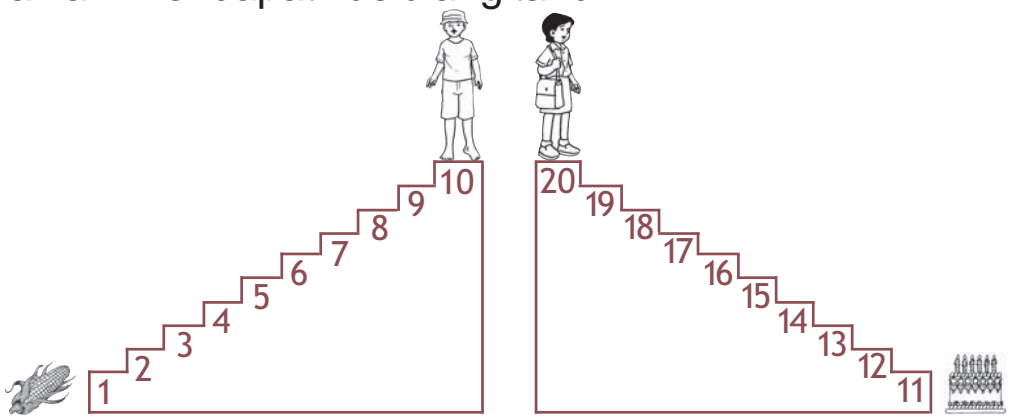

kelima anak itu bermain bersama
mereka memakai kaos
kaos itu bertuliskan bilangan

coba kalian baca
bilangan bilangan yang tertulis
di kaos mereka
mereka berderet dari kiri ke kanan
mulai dari anak yang kaosnya
bertuliskan bilangan yang terbesar
yaitu 15 13 11 7 4
ayo urutkan bilangan yang terbesar
agar petani mendapat jagung
dan ani mendapat kue ulang tahun

tahukah kalian swipoa
swipoa adalah alat bantu hitung
kalian juga dapat belajar mengurutkan bilangan
dengan menggunakan swipoa

uji mandiri 7

ayo berlatih mengurutkan bilangan berikut dari yang terkecil

1	5	8	6	3	10	7	4	9
	....	....	....	....	....	....	....	....
2	7	10	6	12	8	13	9	11
	....	....	....	....	....	....	....	....

3	11	17	7	18	13	9	16	12
	....	....	....	....	....	....	....	....
4	14	10	17	12	8	16	20	18
	....	....	....	....	....	....	....	....
5	13	9	17	4	11	7	19	10
	....	....	....	....	....	....	....	....

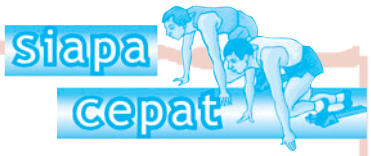

ayo buatlah kelompok
tiap kelompok beranggota lima anak
bagilah tugas menulis bilangan
1 sampai 20 pada kertas
seperti berikut

1	2	3	4	5	6	7	8	9	10
11	12	13	14	15	16	17	18	19	20

tiap anak menulis lima angka
lalu urutkan angka angka
mulai dari yang terbesar
pada kertas seperti berikut
dari kiri ke kanan

ayo berlombalah dengan kelompok lain
siapa yang cepat jadi pemenang

tugas

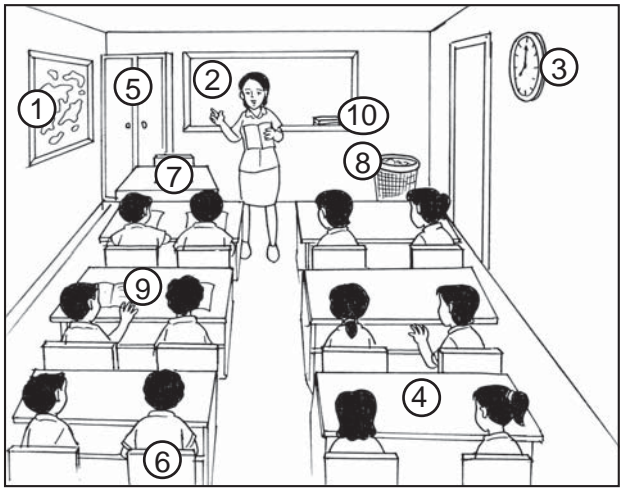

rosa sekolah kelas satu
di sd ceria
ibu guru mengajar di kelas rosa
ibu guru meminta rosa
menyebutkan nama benda
di dalam kelas
yang bertuliskan bilangan
ia harus menyebutkan nama benda
urut mulai dari benda
yang bertuliskan bilangan terkecil
ayo siapa yang dapat
membantu rosa menyebutkannya

1	peta	6	kursi
2	....	◯	meja guru
3	....	◯	tempat sampah
4	....	◯	buku tulis
5	....	◯	penghapus kapur

rangkuman

- membilang bilangan berarti
  menyatakan besar suatu bilangan
- membaca bilangan berarti
  menyebutkan nama suatu bilangan
- menuliskan bilangan berarti
  menyatakan bilangan dalam bentuk lambangnya
- jumlah dua kumpulan benda
  dapat lebih banyak
  dapat lebih sedikit
  dapat sama
- urutan jumlah benda
  dapat dimulai dari
  yang paling banyak
  atau paling sedikit

refleksi

setelah mempelajari bab ini
coba kemukakan pendapat kalian
dengan menjawab pertanyaan berikut

- bagian manakah yang paling sulit
  untuk kalian pahami
- sudah bisakah kalian
  membilang dan mengurutkan bilangan
- hingga bilangan berapa
  kalian mampu membilang bilangan
- sudah mampukah kalian
  menuliskan lambang sebuah bilangan

ulangan harian bab 1

isilah titik titik berikut dengan jawaban yang benar

1 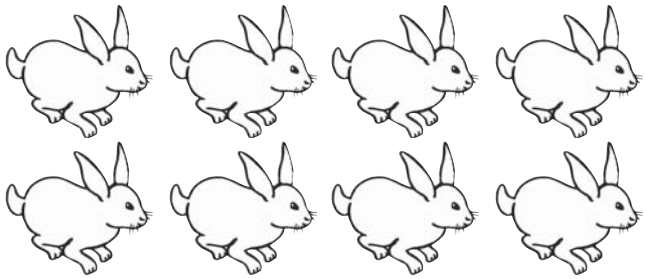

banyaknya kelinci ada .....

2 jari tangan saya ada .....

3 5 adalah lambang bilangan .....

4 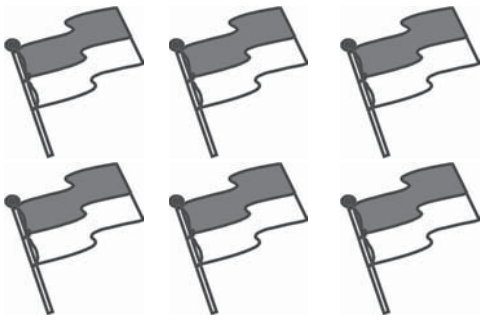

banyak bendera ada.....

5 veni mempunyai 7 pensil
sita mempunyai 9 pensil
doni mempunyai 4 pensil
pensil doni lebih ..... dari pensil sita
pensil sita lebih ..... dari pensil veni

6 lambang bilangan sembilan adalah .....

7 cita memiliki 6 donat
dona memiliki 5 donat
fara memiliki 8 donat
anak yang memiliki donat
paling sedikit adalah .....

8

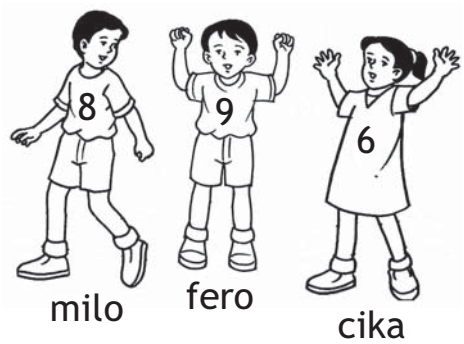

anak yang memakai kaos bertuliskan
bilangan enam adalah .....

9

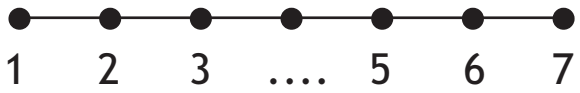

titik titik di atas berisi bilangan.....

10

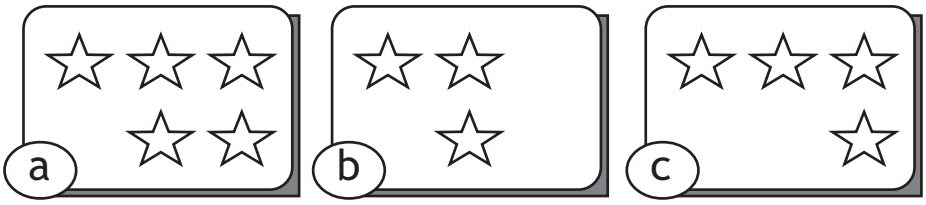

kotak yang di dalamnya
ada empat bintang adalah kotak .....

❖ ***kerjakan soal soal berikut dengan benar***

1 tulislah lambang bilangan sembilan belas
2 apakah nama bilangan 9

3 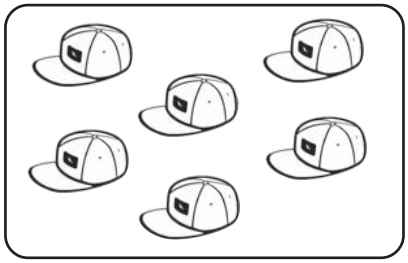

berapakah banyak topi
yang ada di dalam kotak

4 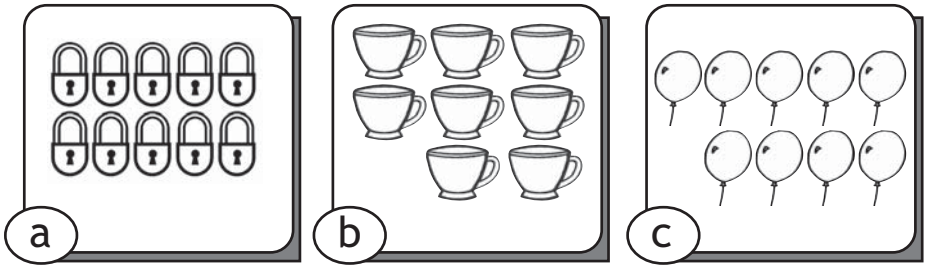

urutkan benda di atas
mulai dari yang paling sedikit

5 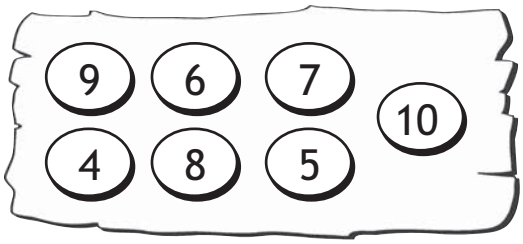

urutkan bilangan bilangan di atas
mulai dari yang terbesar

tugas proyek

1 sebutkan banyak pintu yang ada di rumah kalian
2 lebih banyak manakah antara piring dengan mangkok yang ada di rumah kalian

3 sebutkan alat tulis kalian
mulai dari yang jumlahnya
paling banyak

4 berapakah jumlah teman perempuan kalian
berapakah jumlah teman
laki laki kalian
lebih banyak manakah
antara teman laki laki
dan teman perempuan kalian

5 berapa lembarkah buku gambar
yang kalian miliki
samakah jumlahnya dengan
buku gambar teman kalian

kunci

ulangan harian bab 1

❋ **2** 10
4 6
6 9
8 cika
10 c

❖ **2** sembilan
4 b c a