Svenska Final Prov 6

Svenska

Till översikt frågor >>

Till avsluta prov >>

Se svar

Markera frågan

En ung förare reagerar i allmänhet långsammare när det händer något oväntat i trafiken än vad en erfaren förare i 50-årsåldern gör.

Vad kan det bero på?

A Erfarna förare kör oftast betydligt långsammare

B Erfarna förare är oftast mera beredda på att det kan hända något oväntat

C Unga förare är oftast osäkra på sig själva

1/70

Nästa

Svenska Final Prov 6

Svenska

Till översikt frågor >>

Till avsluta prov >>

Se svar

Markera frågan

Är detta påstående sant?

"Två personer som dricker samma mängd alkohol under samma tidsrymd får alltid samma alkoholhalt i blodet."

A Ja

B Nej

Föregående

2/70

Nästa

Svenska Final Prov 6

Svenska

Till översikt frågor >>

Till avsluta prov >>

Se svar

Markera frågan

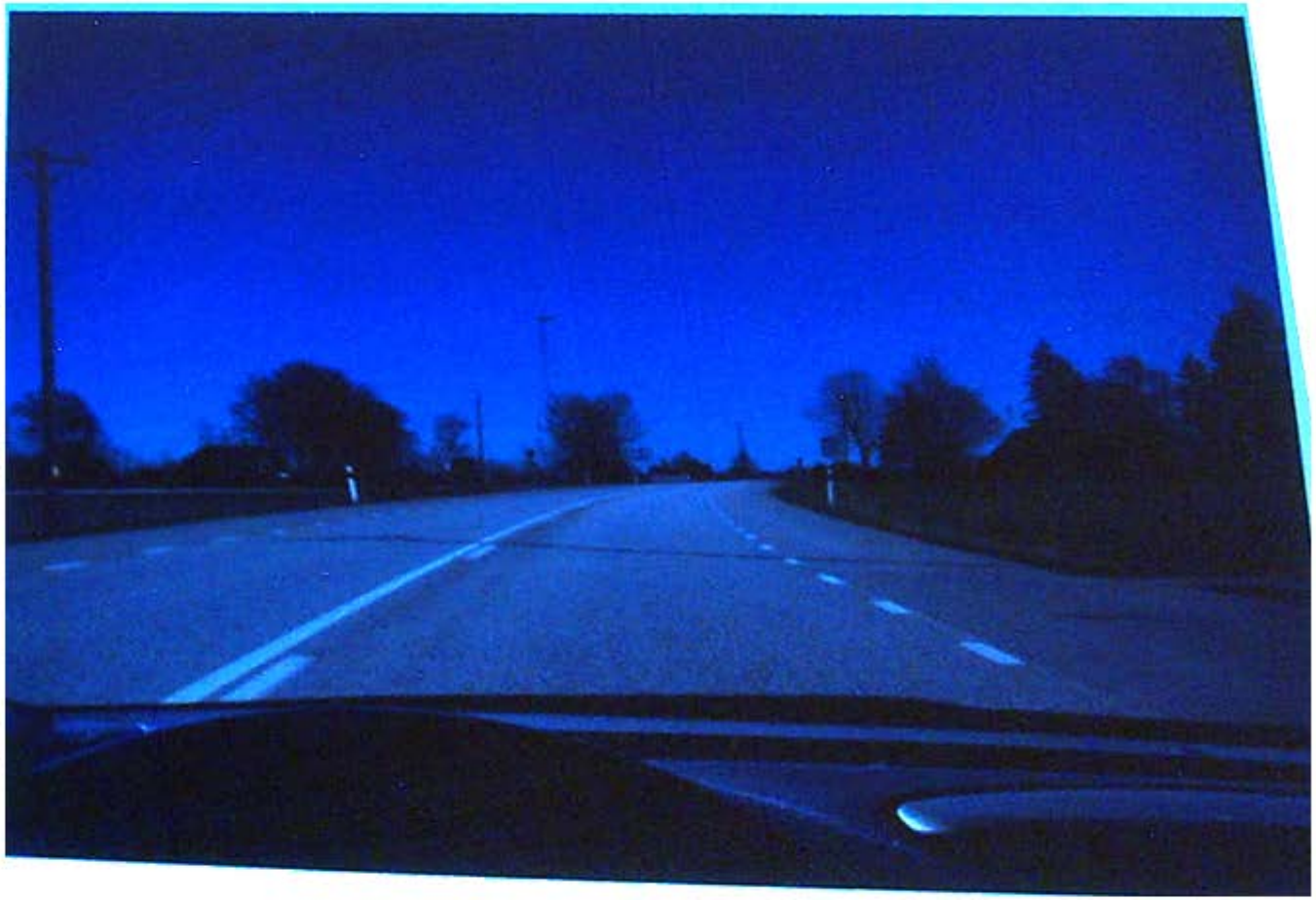

Du ska svänga till vänster i korsningen på bilden. Det finns ingen trafik bakom dig.

Var ska du placera bilen?

A Nära mittlinjen

B Till höger i körfältet

C Till höger på vägrenen

D Mitt i körfältet

Föregående

3/70

Nästa

Svenska Final Prov 6

Svenska

Till översikt frågor >>

Till avsluta prov >>

Se svar

Markera frågan

Bromssträckan vid en viss hastighet är 40 meter.

Hur lång blir bromssträckan om du sänker hastigheten till hälften?

A Ca 5 meter

B Ca10 meter

C Ca 20 meter

D Ca 30 meter

Föregående

4/70

Nästa

Svenska Final Prov 6

Svenska

Till översikt frågor >>

Till avsluta prov >>

Se svar

Markera frågan

Bilen har fått motorfel och du tvingas stanna i mörker på en väg som saknar gatubelysning.

Vilket ljus, utöver varningsblinkers och baklyktor, ska du ha tänt på bilen när du stannat?

A Helljus

B Halvljus

C Parkeringsljus

Föregående

5/70

Nästa

Svenska Final Prov 6

Svenska

Till översikt frågor >>

Till avsluta prov >>

Se svar

Markera frågan

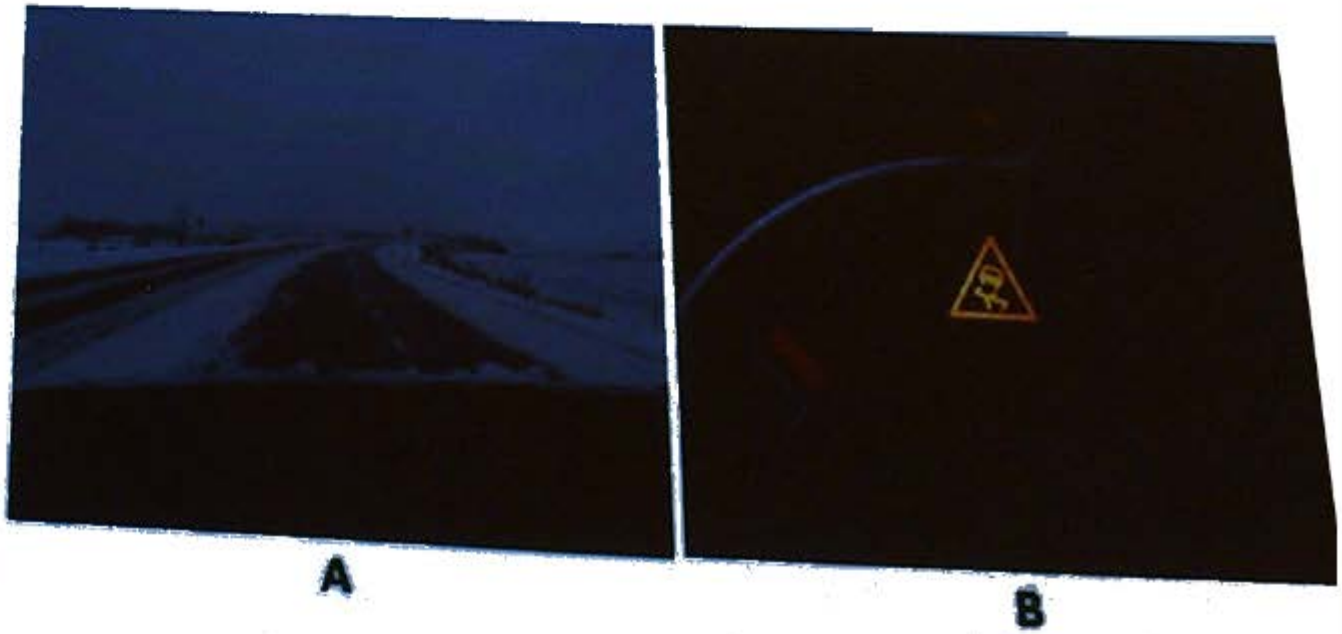

Du kör i situationen på bild A. Plötsligt börjar den här kontrollampan blinka på instrumentpanelen (bild B).

Vad bör du göra?

- A Växla ned och motorbromsa
- B Gasa
- C Bromsa
- D Lätta på gasen

Föregående

6/70

Nästa

Svenska Final Prov 6

Svenska

Till översikt frågor >>

Till avsluta prov >>

Se svar

Markera frågan

Du kör i 100 km/tim på en motorväg. Det är torrt väglag.

Vilket är det ***minsta*** avstånd du bör ha till fordonet framför dig?

- A Cirka 25 meter
- B Cirka 50 meter
- C Cirka 100 meter
- D Cirka 200 meter

Föregående

7/70

Nästa

Svenska Final Prov 6

Svenska

Till översikt frågor >>

Till avsluta prov >>

Se svar

Markera frågan

Du backar på en parkerad bil och hör i samband med detta en lätt duns.

Vad ska du göra?

A Jag ska alltid kontakta polisen

B Jag ska underrätta polisen om jag inte lyckas få kontakt med bilägaren

C Jag ska kontakta bilägaren om jag tydligt kan se någon skada, annars behöver jag inte göra något

Föregående

8/70

Nästa

Markera frågan

Du har långt till en tvätthall och väljer därför att tvätta bilen med miljötvättmedel hemma vid villatomten.

Vilken av de här platserna bör du helst välja?

- A Den asfalterade gatan, där smutsvattnet rinner ner i en dagvattenbrunn
- B Garageuppfarten, där brunnen är kopplad till kommunens dagvattenledningar
- C Gräsmattan, där smutsvattnet tas upp av växter och jord

Svenska Final Prov 6

Svenska

Till översikt frågor >>

Till avsluta prov >>

Se svar

Markera frågan

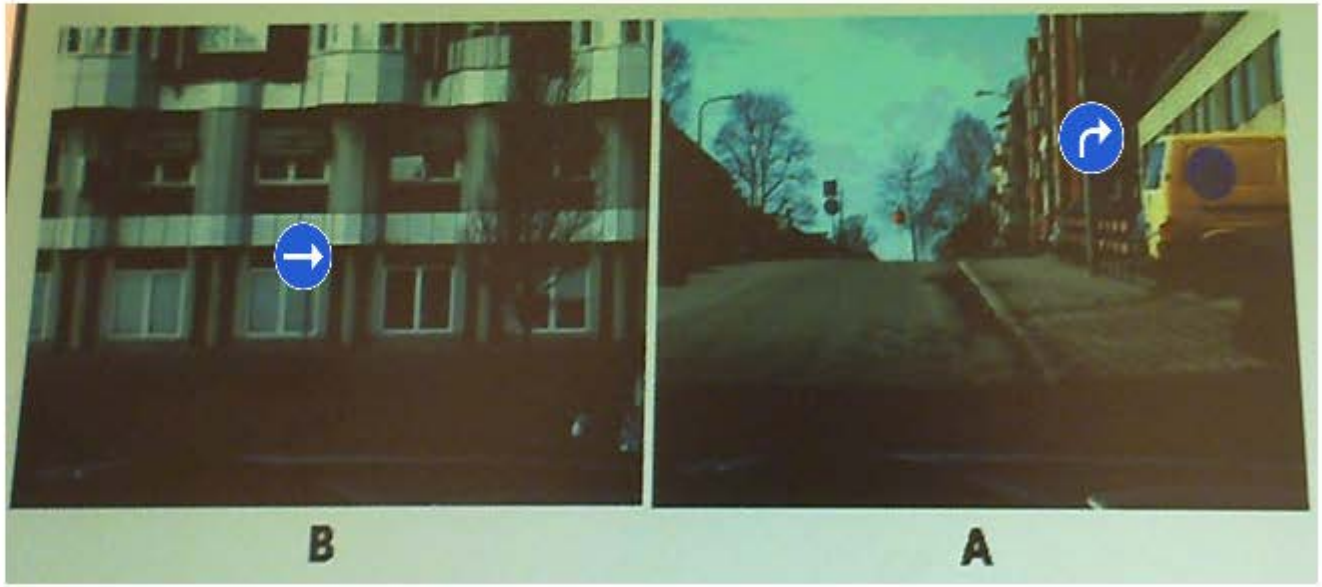

Måste du svänga till höger i någon av situationerna?

A Ja, men enbart i situation A

B Ja, men enbart i situation B

C Ja, i båda situationerna

D Nej

Föregående

10/70

Nästa

Svenska Final Prov 6

Svenska

Till översikt frågor >>

Till avsluta prov >>

Se svar

Markera frågan

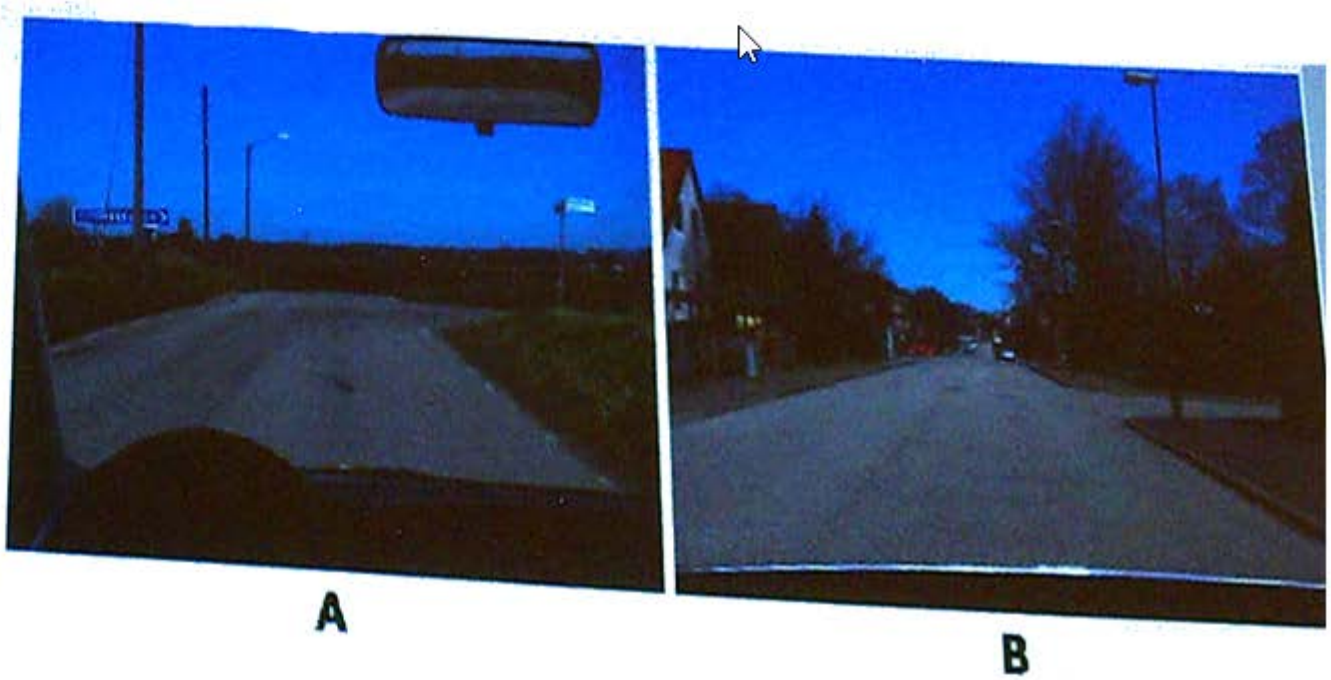

Du ska fortsätta rakt fram.

Gäller högerregeln i någon av korsningarna?

- A Ja, men enbart i situation A
- B Ja, men enbart i situation B
- C Ja, i båda situationerna
- D Nej

Föregående

11/70

Nästa

Svenska Final Prov 6

Svenska

Till översikt frågor >>

Till avsluta prov >>

Se svar

Markera frågan

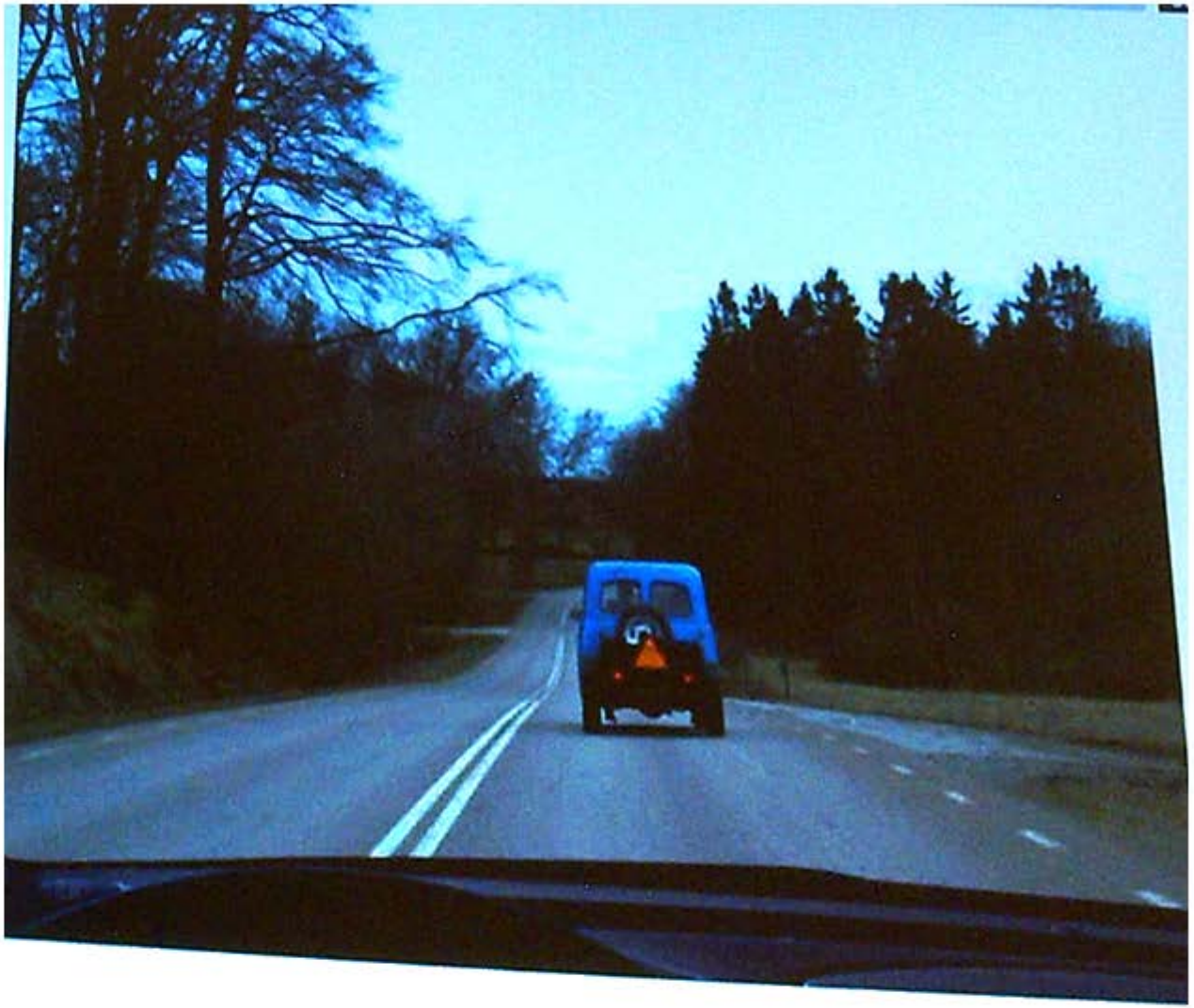

Får du köra om fordonet på bilen i den här situationen?

A Ja, eftersom det finns dubbel heldragen linje

B Ja, eftersom fordonet kör långsamt

C Nej

D Ja, eftersom sikten är bra och ingen trafik syns

Föregående

12/70

Nästa

Svenska Final Prov 6

Svenska

Till översikt frågor >>

Till avsluta prov >>

Se svar

Markera frågan

Bilderna visar bland annat motortemperaturen vid olika tillfällen.

Vilken bild visar en normal arbetstemperatur efter några mils körning?

- A Bild A
- B Bild B
- C Bild C

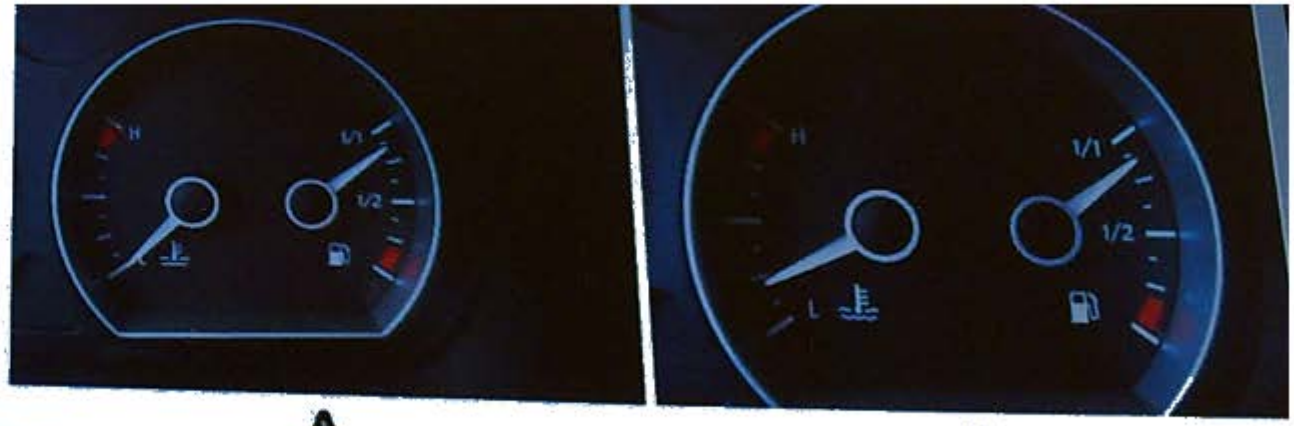

A

B

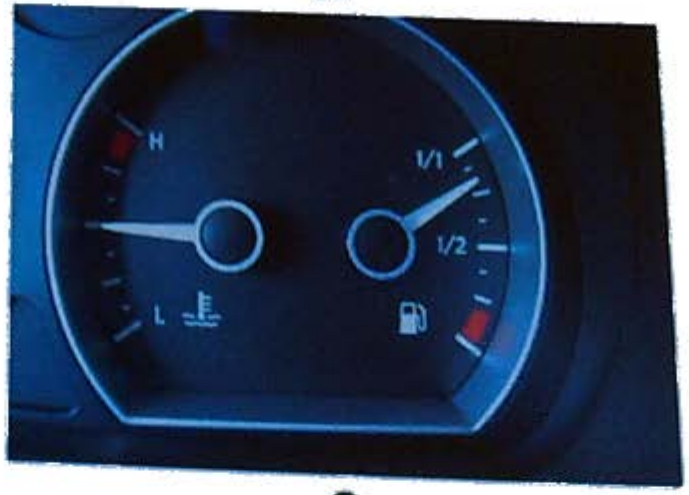

C

Föregående

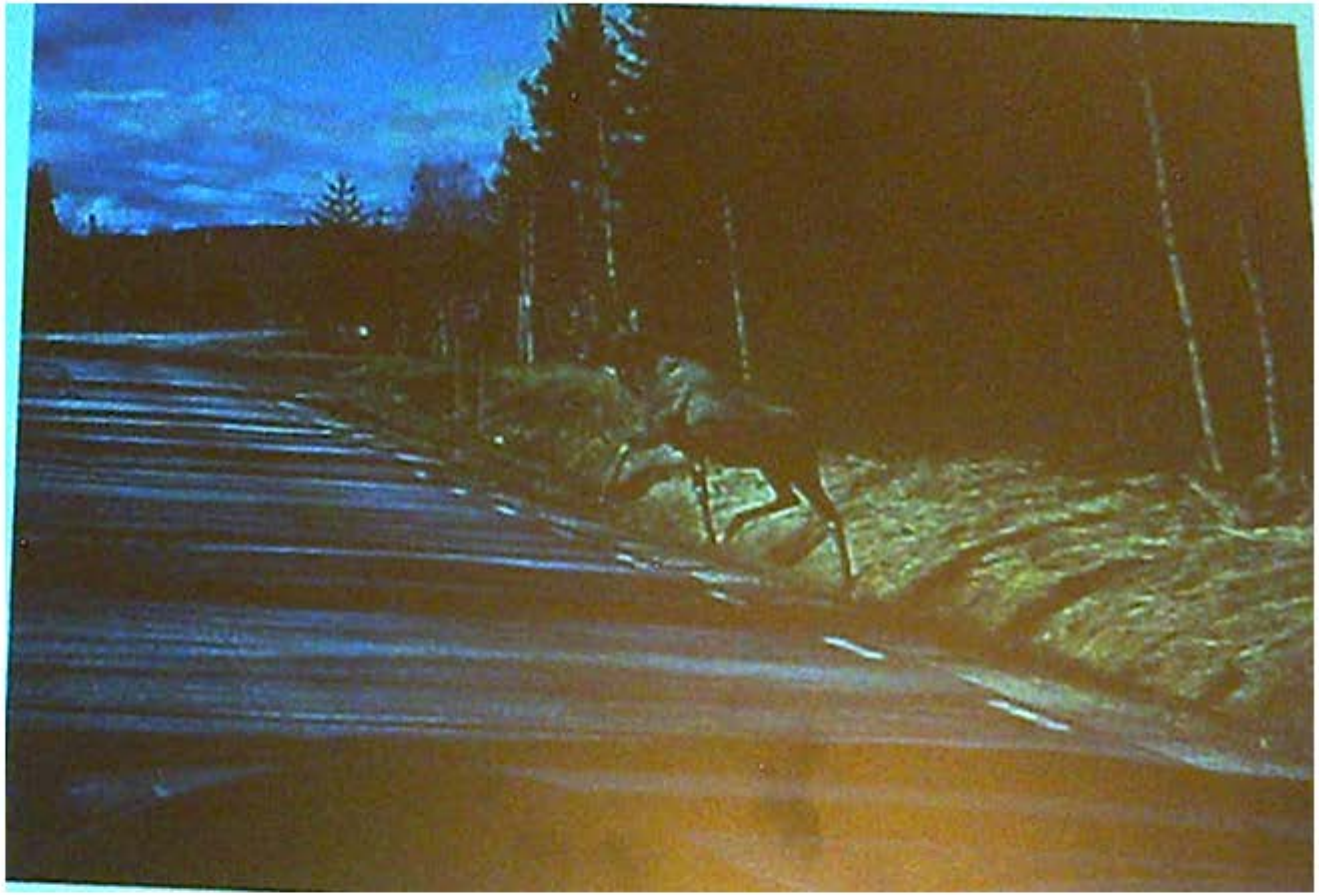

13/70

Nästa

Svenska Final Prov 6

Svenska

Till översikt frågor >>

Till avsluta prov >>

Se svar

Markera frågan

Du kör i 70 km/tim när älgen på bilden plötsligt dyker upp.

Ungefär hur långt rullar bilen innan du hinner börja bromsa?

A Cirka 10 meter

B Cirka 20 meter

C Cirka 30 meter

D Cirka 40 meter

Föregående

14/70

Nästa

Svenska Final Prov 6

Svenska

Till översikt frågor >>

Till avsluta prov >>

Se svar

Markera frågan

Varför bör du kontrollera lufttrycket i däcken ofta?

A För att lufttrycket inte får bli för högt under körning

B För att lagen kräver det

C För att högt lufttryck i däcken är bra för både miljön och min ekonomi

Föregående

15/70

Nästa

Svenska Final Prov 6

Svenska

Till översikt frågor >>

Till avsluta prov >>

Se svar

Markera frågan

Är någon av bilarna rätt parkerad utifrån det du ser på bilderna?

- A Ja, bilen på bild A
- B Ja, bilen på bild B
- C Ja, bilen på bild C
- D Ja, bilen på bild D
- E Nej

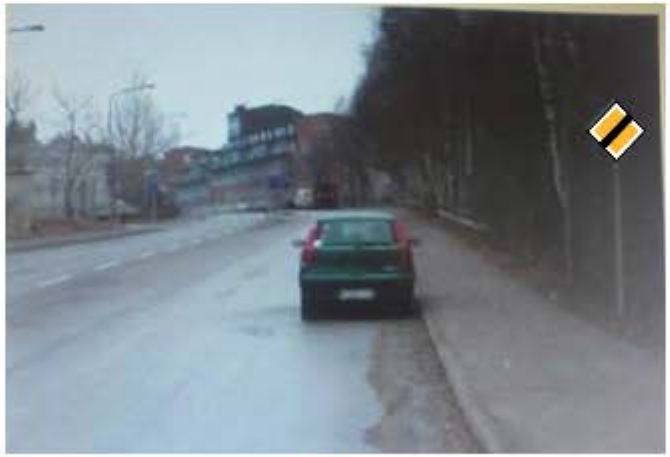

A

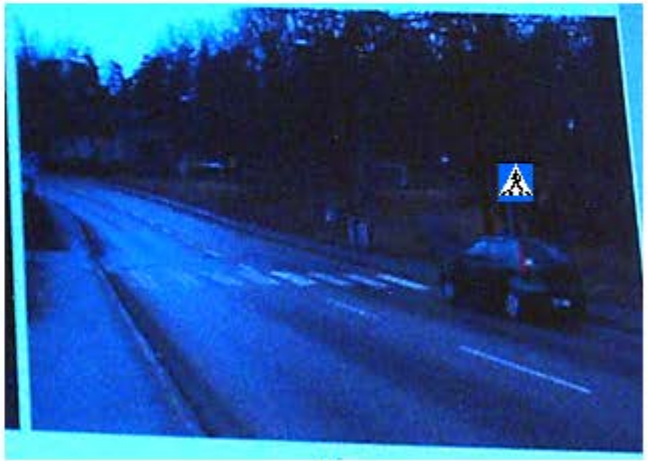

B

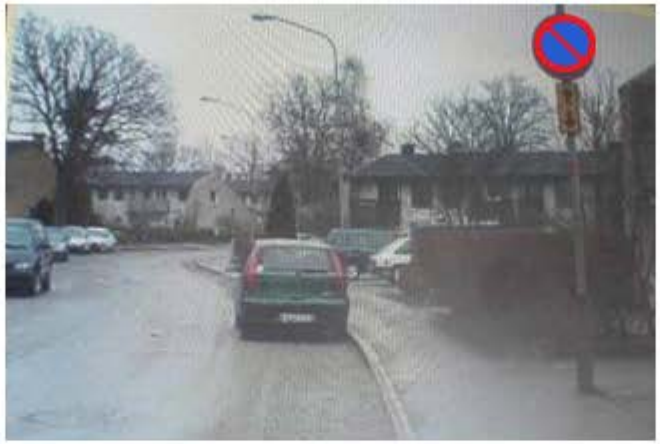

C

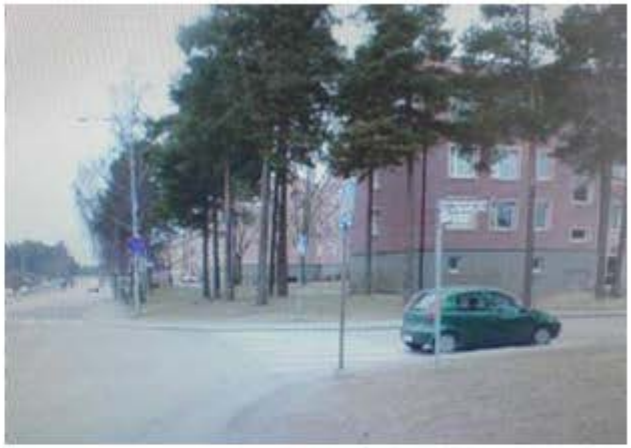

D

Föregående 16/70 Nästa

Svenska Final Prov 6

Svenska

Till översikt frågor >>

Till avsluta prov >>

Se svar

Markera frågan

Vilken är den största risken när man drabbas av fartblindhet?

A Att man har för stort avstånd till fordonen framför

B Att man underskattar bromssträckans längd

C Att man inte hinner se vägmärken och andra anvisningar

D Att reaktionsförmågan försämras

E Att man blir trött fort

Föregående

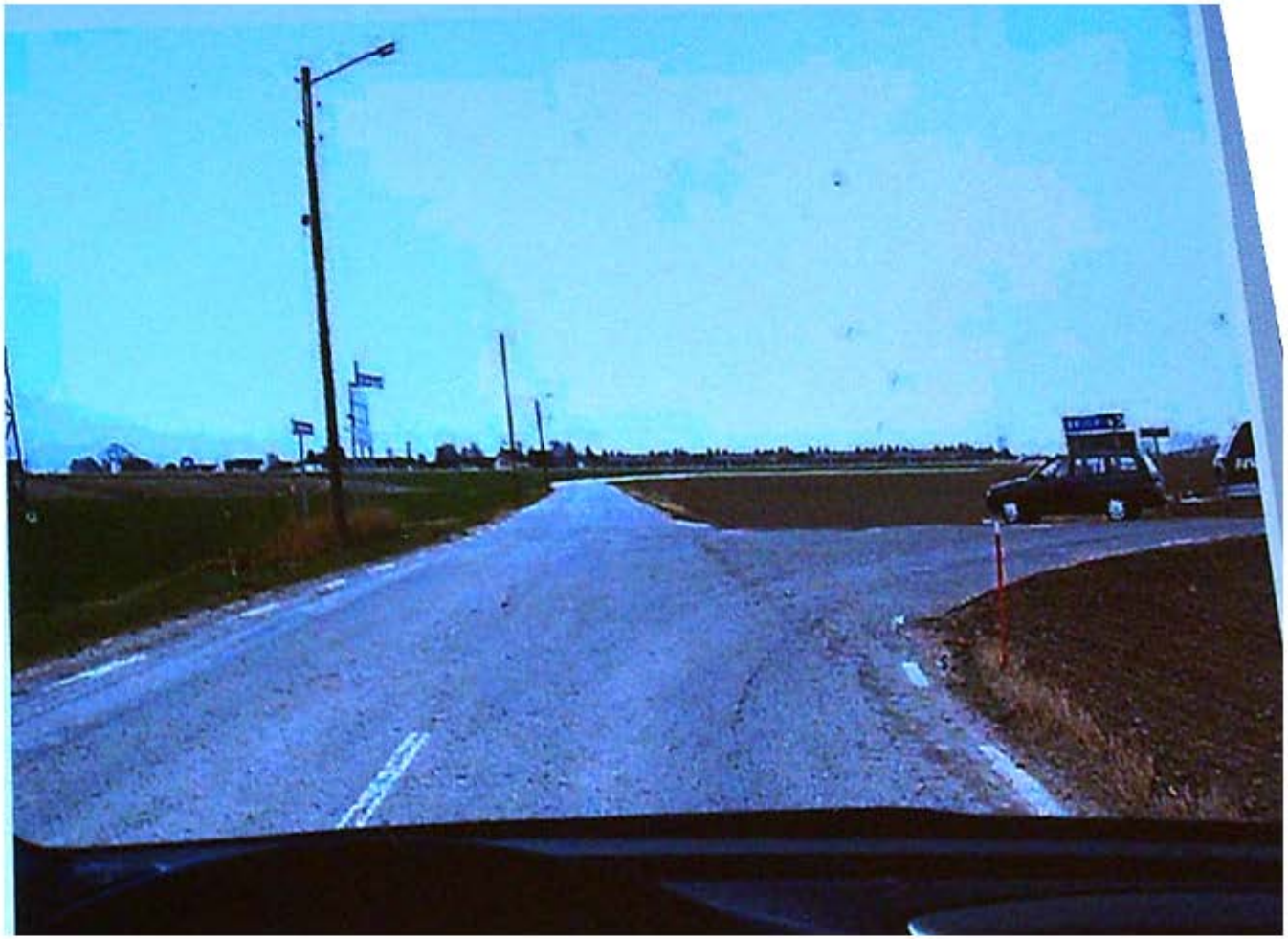

17/70

Nästa

Svenska Final Prov 6

Svenska

Till översikt frågor >>

Till avsluta prov >>

Se svar

Markera frågan

Du ska fortsätta rakt fram och den mörka bilen kör sakta.

Hur ska du göra?

A Jag kör först eftersom jag kör på den större vägen

B Jag låter den mörka bilen köra först eftersom högerregeln gäller

C Jag kör först eftersom jag ska fortsätta rakt fram

Föregående

18/70

Nästa

Svenska Final Prov 6

Svenska

Till översikt frågor >>

Till avsluta prov >>

Se svar

Markera frågan

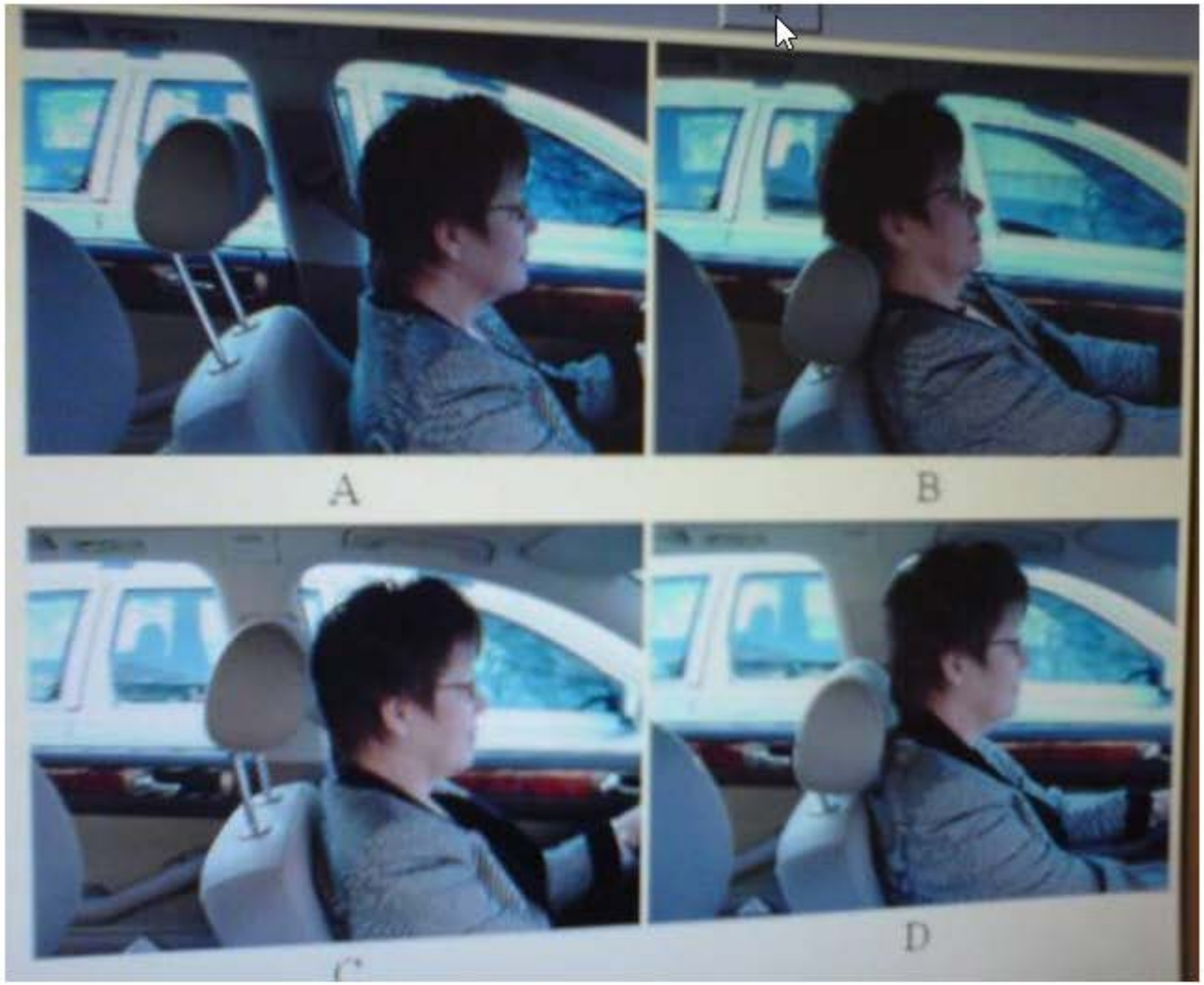

Hur bör du ställa in ryggstödet och huvudstödet (nackskyddet) i bilen?

- A Enligt bild A
- B Enligt bild B
- C Enligt bild C
- D Enligt bild D

Föregående

19/70

Nästa

Svenska Final Prov 6

Svenska

Till översikt frågor >>

Till avsluta prov >>

Se svar

Markera frågan

Du kommer till en korsning där en militärkolonn korsar din väg.

Får du passera i en lucka i kolonnen?

A Ja, men enbart om polis ger mig tecken att passera

B Ja, men enbart om militärpolis ger mig tecken att passera

C Nej, hela militärkolonnen måste passera innan jag får köra

D Ja, men enbart om det kan ske utan att jag bryter eller hindrar kolonnen

Föregående

21/70

Nästa

Svenska Final Prov 6

Svenska

Till översikt frågor >>

Till avsluta prov >>

Se svar

Markera frågan

Hur lång sträcka
kör du på ***3 sekunder***
när du kör i 70 km/tim?

- A Ca 20 meter
- B Ca 40 meter
- C Ca 60 meter
- D Ca 90 meter

Föregående

22/70

Nästa

Svenska Final Prov 6

Svenska

Till översikt frågor >>

Till avsluta prov >>

Se svar

Markera frågan

Vilken är den vanligaste olyckstypen när förare ska svänga vänster på en landsväg?

- A Krock med fordon som kommer från höger i korsningen
- B Krock med fordon som kommer bakifrån
- C Krock med fordon som kommer från vänster i korsningen
- D Krock med fordon som kör framför dem
- E Krock med ett mötande fordon

Föregående

23/70

Nästa

Svenska Final Prov 6

Svenska

Till översikt frågor >>

Till avsluta prov >>

Se svar

Markera frågan

Vilket stämmer bäst in på hur människan påverkas av alkohol?

A Självförtroendet blir bättre

B Förmågan att reagera snabbt blir bättre

C Förmågan att bedöma risker blir bättre

D Förmågan att anpassa hastigheten blir bättre

Föregående

24/70

Nästa

Svenska Final Prov 6

Svenska

Till översikt frågor >>

Till avsluta prov >>

Se svar

Markera frågan

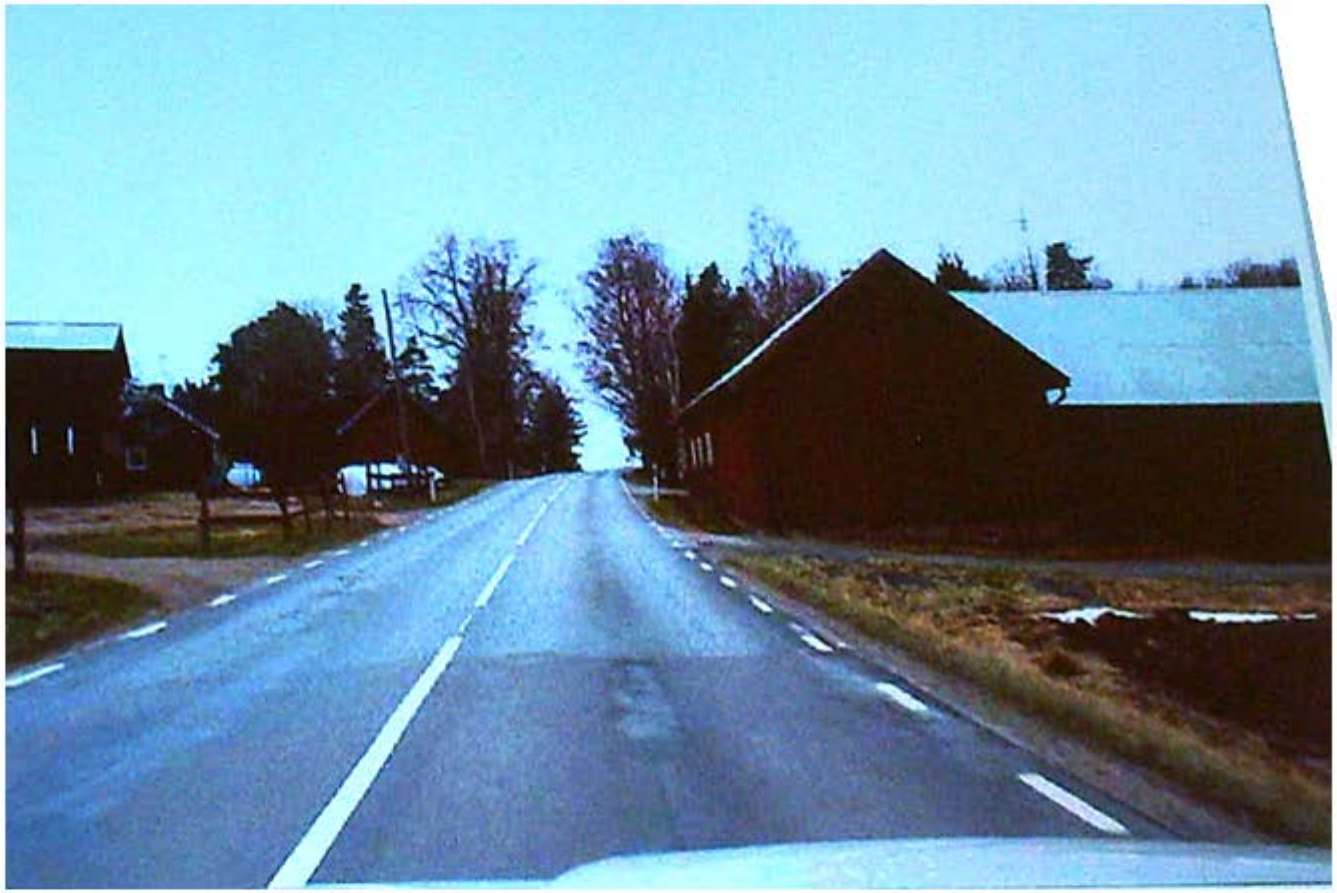

Vad är **mest** förrädiskt i denna situation?

- A Utfarten från höger före ladan.
- B Utfarterna på vänster sida från gårdsplanen.
- C Utfarten från höger efter ladan.

Föregående

25/70

Nästa

Svenska Final Prov 6

Svenska

Till översikt frågor >>

Till avsluta prov >>

Se svar

Markera frågan

Vilket av dessa vägmärken upphör att gälla efter nästa korsning om inget annat anges?

- A Vägmärke A
- B Vägmärke B
- C Vägmärke C

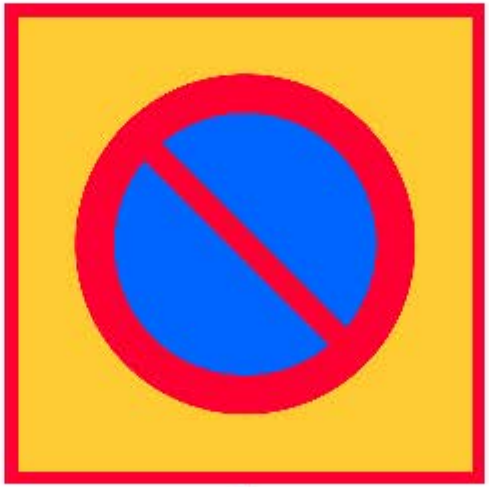

A

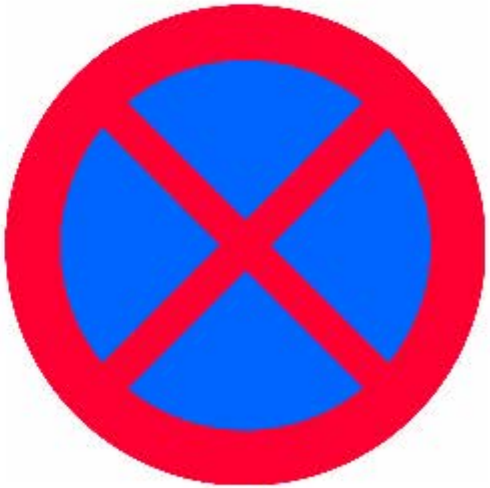

B

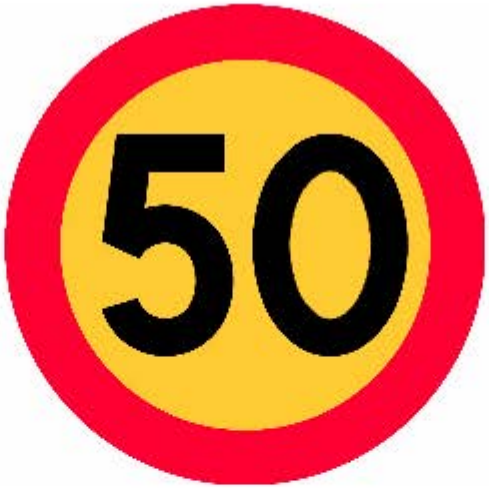

C

Föregående

26/70

Nästa

Svenska Final Prov 6

Svenska

Till översikt frågor >>

Till avsluta prov >>

Se svar

Markera frågan

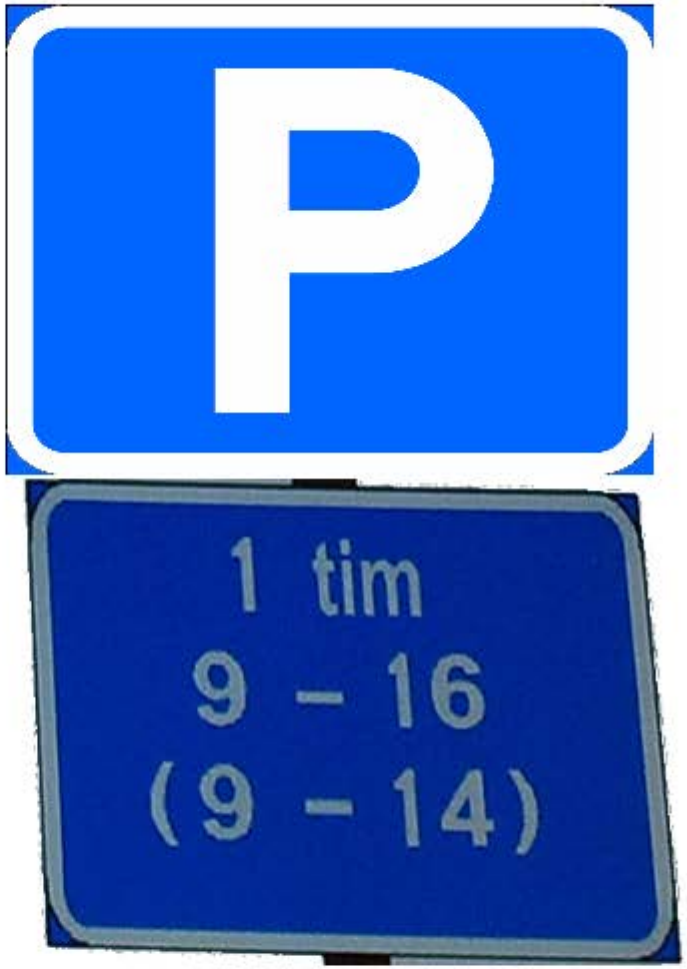

Du parkerar din bil en lördag klockan 14.30.

När måste du senaste hämta bilen?

- A Lördag kl.15.30
- B Söndag kl.09.00
- C Söndag kl.10.00
- D Måndag kl.09.00
- E Måndag kl.10.00

Föregående

27/70

Nästa

Svenska Final Prov 6

Svenska

Till översikt frågor >>

Till avsluta prov >>

Se svar

Markera frågan

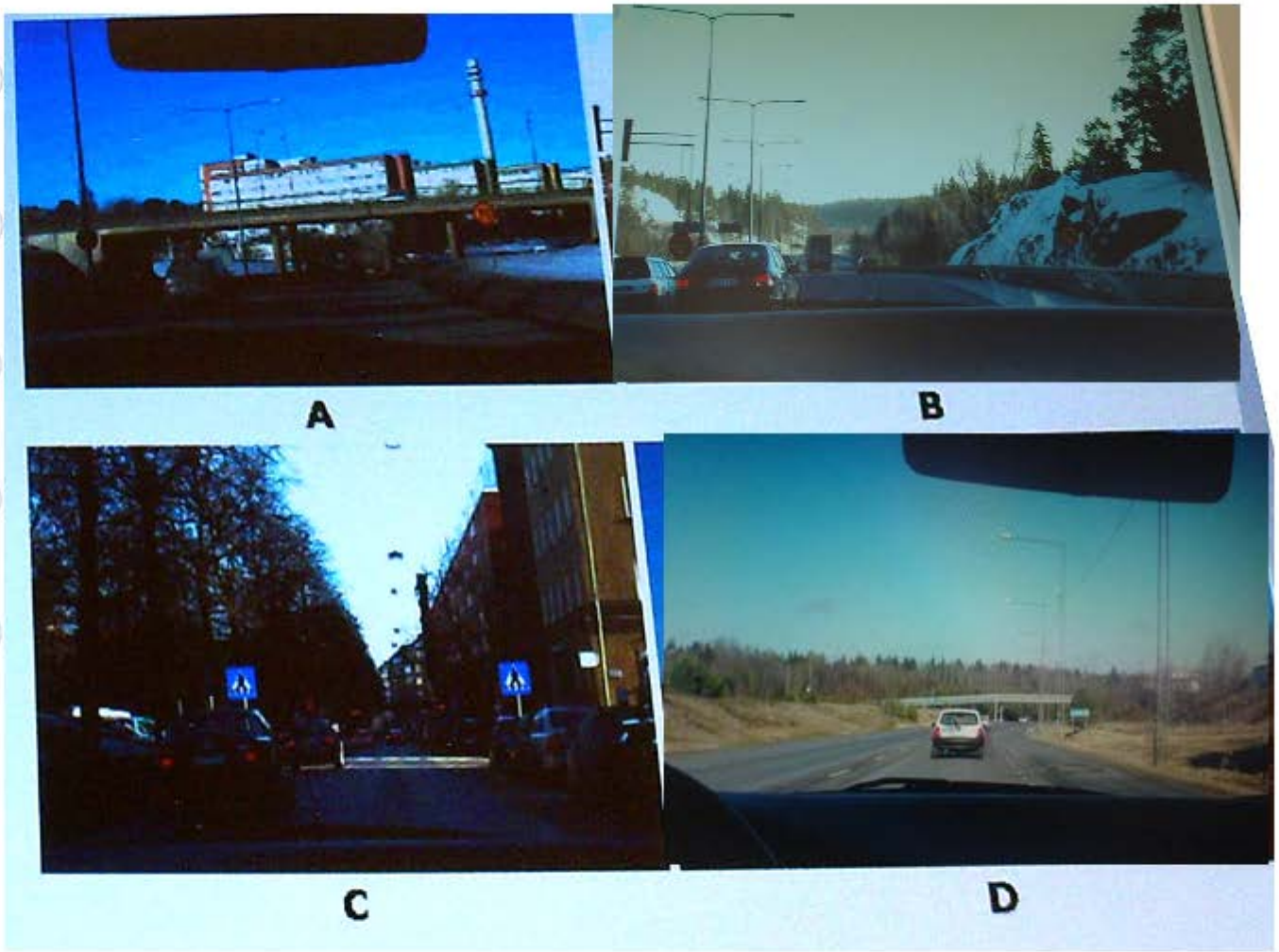

Vilken av bilderna visar en situation där det är tillåtet att köra om till höger?

- A Bild A
- B Bild B
- C Bild C
- D Bild D

Föregående

28/70

Nästa

Svenska Final Prov 6

Svenska

Till översikt frågor >>

Till avsluta prov >>

Se svar

Markera frågan

Vad avgör om du ska använda en bilbarnstol eller bälteskudde?

A Barnets förmåga att sitta utan stöd

B Barnets längd

C Barnets vikt

D Barnets ålder

Föregående

29/70

Nästa

Svenska Final Prov 6

Svenska

Till översikt frågor >>

Till avsluta prov >>

Se svar

Markera frågan

Vilken väg bör du välja för att påverka miljön så lite som möjligt?

A En väg där jag måste stanna ofta, så att motorn får gå mycket på tomgång

B En väg där jag ofta måste köra på låga växlar

C En väg där jag måste växla mycket

D En väg där jag kan hålla jämn fart och där jag behöver stanna få gånger

Föregående

30/70

Nästa

Svenska Final Prov 6

Svenska

Till översikt frågor >>

Till avsluta prov >>

Se svar

Markera frågan

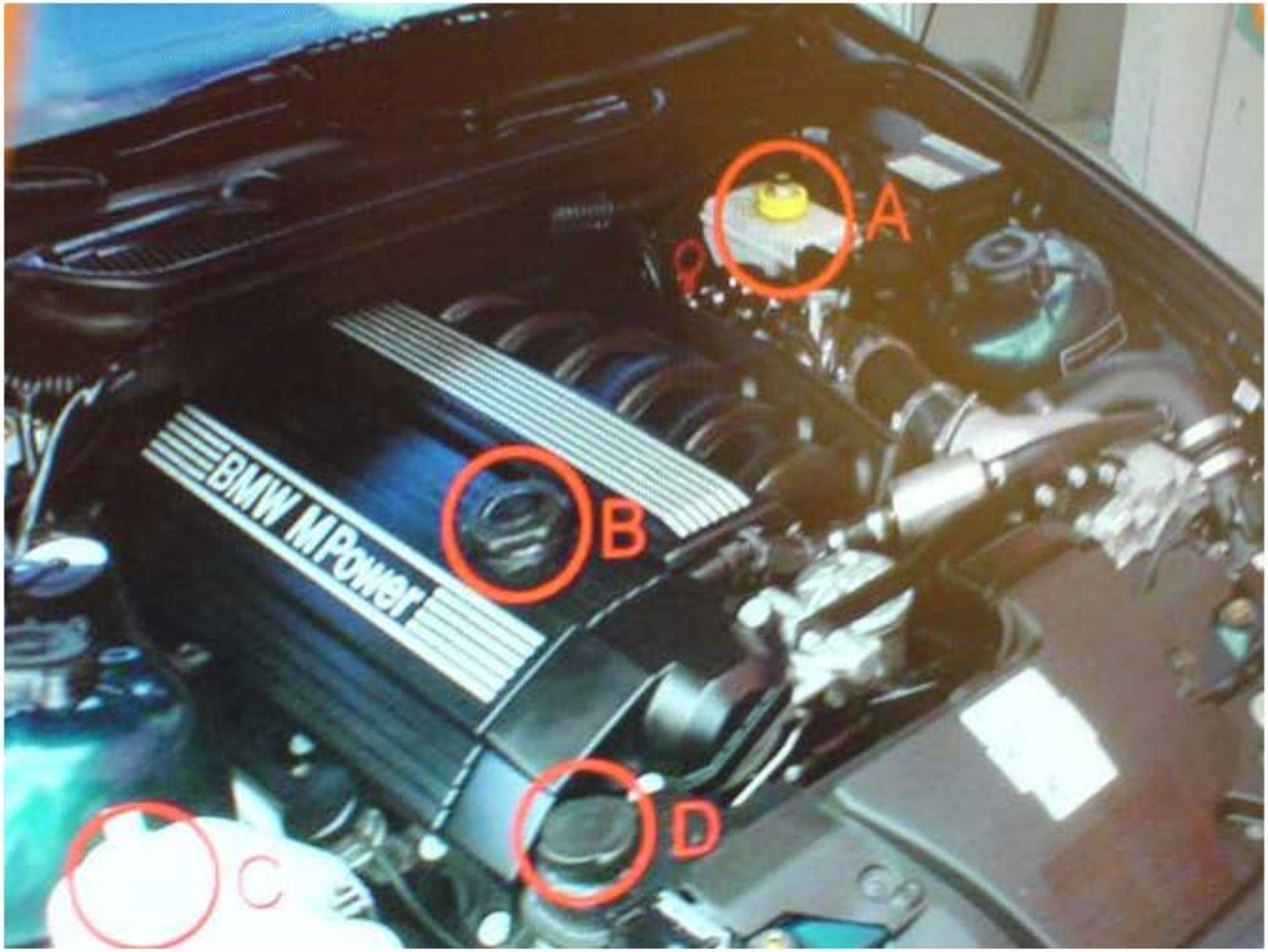

Var ska du fylla på motorolja?

A Vid ring A

B Vid ring B

C Vid ring C

D Vid ring D

Föregående

31/70

Nästa

Svenska Final Prov 6

Svenska

Till översikt frågor >>

Till avsluta prov >>

Se svar

Markera frågan

Du befinner dig på en landsväg som är huvudled. Hastigheten är begränsad till 90 km/tim. Något är del på bilen och du har blivit stående på vägrenen.

Måste du sätta ut varningstriangel?

A Ja, på bilens tak

B Nej, det behövs inte eftersom bilen står på vägrenen

C Ja, lämpligen 100-200 meter bakom bilen

D Ja, strax bakom bilen vid vänster bakhjul

E Ja, lämpligen 10-15 meter bakom bilen

Föregående

32/70

Nästa

Svenska Final Prov 6

Svenska

Till översikt frågor >>

Till avsluta prov >>

Se svar

Markera frågan

En person som kör bil efter alkoholförtäring kan dömas för rattfylleri.

Var går gränsen för rattfylleri (promillehalten mätt i blodet)?

A Vid 0 promille

B Vid 0,2 promille

C Vid 0,5 promille

D Vid 0,8 promille

Föregående

33/70

Nästa

Svenska Final Prov 6

Svenska

Till översikt frågor >>

Till avsluta prov >>

Se svar

Markera frågan

Vilket av de här fordonen får du ***inte*** bogsera?

A Lätt lastbil

B Personbil

C Tvåhjulig motorcykel

Föregående

34/70

Nästa

Svenska Final Prov 6

Svenska

Till översikt frågor >>

Till avsluta prov >>

Se svar

Markera frågan

Du har precis svängt in på en bred landsväg. Du är osäker på vilken hastighetsbegränsning som gäller, så du kör i 70 km/tim.
En lastbil närmar sig bakifrån.

Hur bör du uppträda?

A Jag håller väl till höger så att lastbilen kan köra om

B Jag ökar till 90km/tim eftersom lastbilen kommer ifatt mig

C Jag ökar til 80 km/tim eftersom lastbilar inte får köra fortare

Föregående

35/70

Nästa

Svenska Final Prov 6

Svenska

Till översikt frågor >>

Till avsluta prov >>

Se svar

Markera frågan

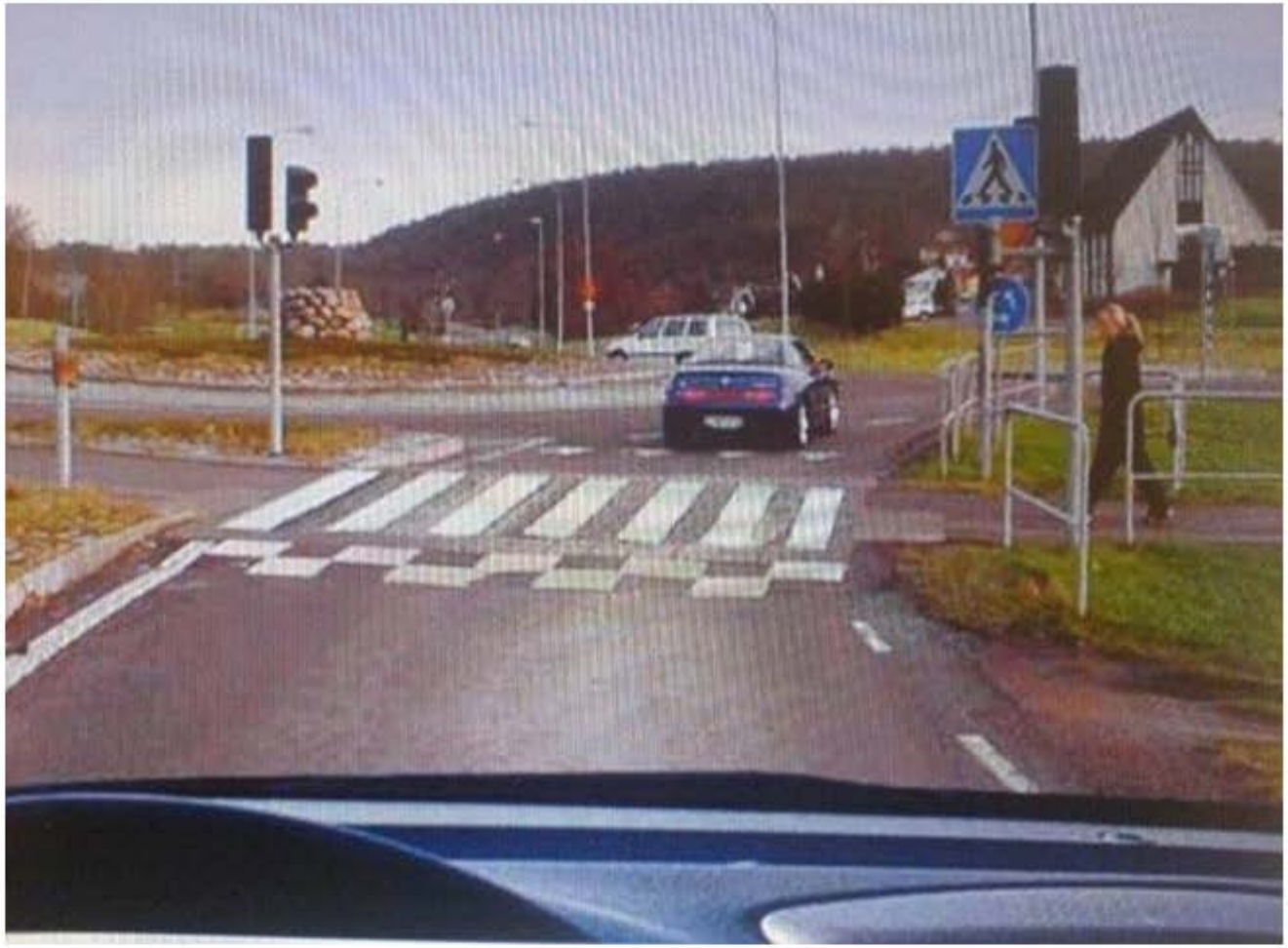

Har du väjningsplikt mot fotgängaren i den här situationen?

A Nej, eftersom fotgängaren ännu inte är ute på övergångsstället

B Ja, eftersom övergångsstället är obevakat

C Nej, eftersom det finns trafiksignal

Föregående

36/70

Nästa

Svenska Final Prov 6

Svenska

Till översikt frågor >>

Till avsluta prov >>

Se svar

Markera frågan

Dett finns ett klart samband mellan olika typer av personer och vårdslösthet i trafiken.

I vilken av de här situationerna är det vanligast att föraren kör vårdslöst?

- A En äldre kvinna med sina väninnor i bilen
- B En ung man med sina vänner i bilen
- C En småbarnsmamma med sina barn i bilen
- D En medelålders man på tjänsteresa

Föregående 37/70 Nästa

Svenska Final Prov 6

Svenska

Till översikt frågor >>

Till avsluta prov >>

Se svar

Markera frågan

Är det bra för miljön om du vaxar din bil?

A Nej, miljöfarliga ämnen släpper från bilen när jag tvättar den

B Ja, för då behöver jag inte tvätta bilen så ofta

C Ja, jag förhindrar isbildning på bilen vintertid och det tar därför kortare tid att få bilen varm

D Nej, vax drar åt sig smuts och jag måste därför tvätta bilen oftare

Föregående

38/70

Nästa

Svenska Final Prov 6

Svenska

Till översikt frågor >>

Till avsluta prov >>

Se svar

Markera frågan

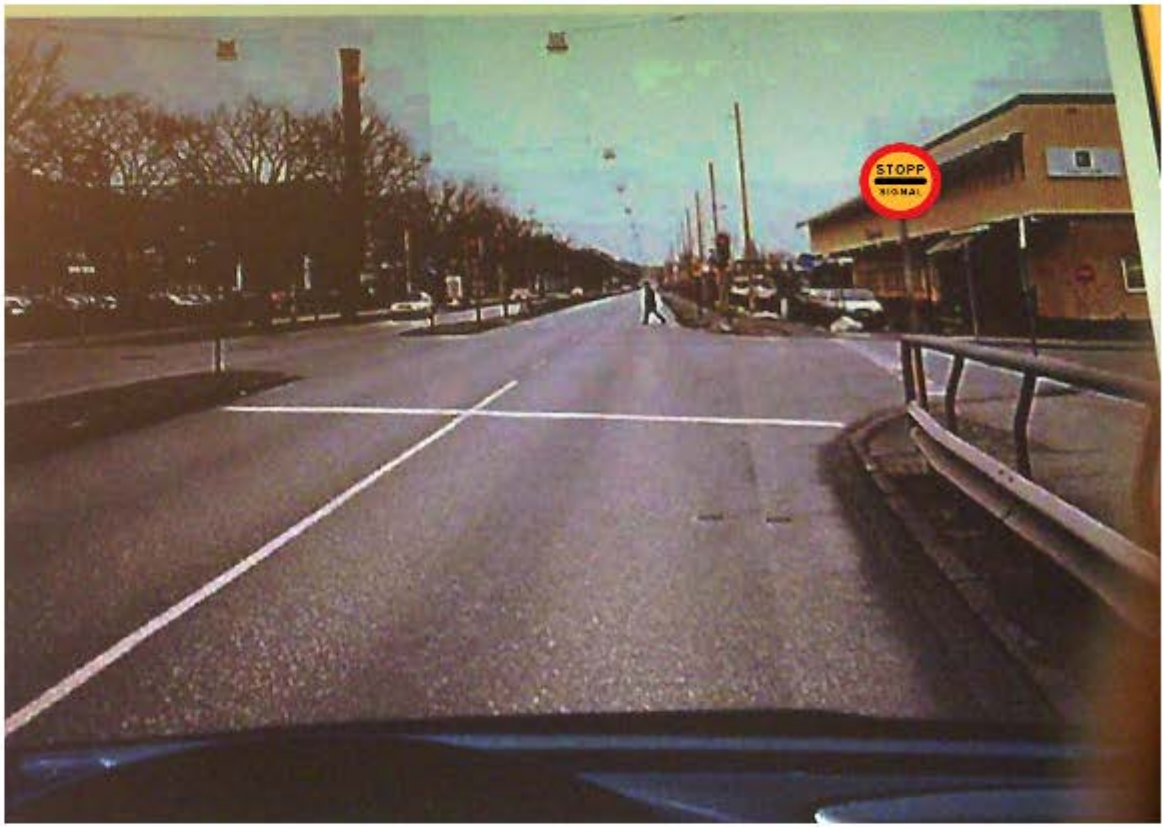

Du ska fortsätta rakt fram i korsningen. Hur ska du göra?

A Jag stannar vid stopplinjen och fortsätter när signalen visar grönt

B Jag kör vidare när fotgängaren passerat min körbana

C Jag stannar framme vid trafikljuset för att inte blockera för ev annan trafik som ska svänga

Föregående

39/70

Nästa

Svenska Final Prov 6

Svenska

Till översikt frågor >>

Till avsluta prov >>

Se svar

Markera frågan

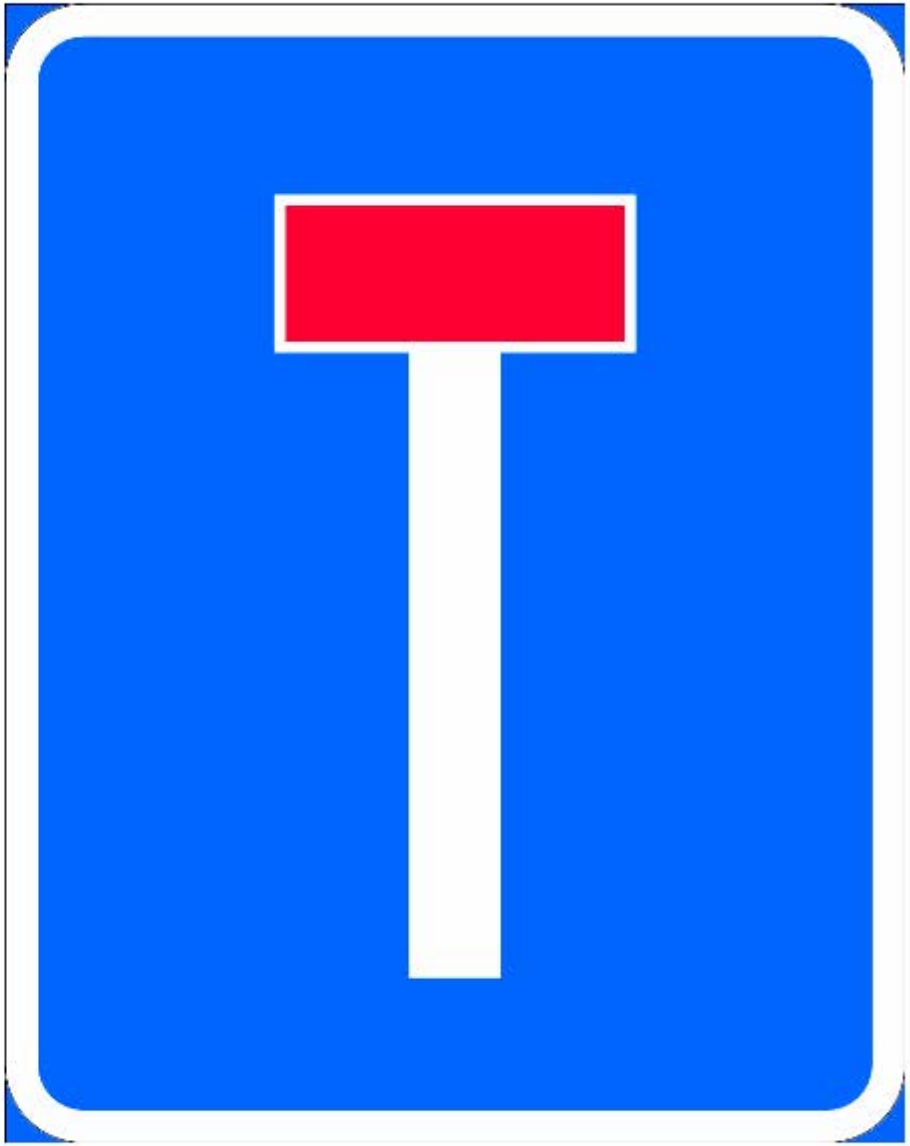

Vad betyder vägmärket?

A Förbud att stanna och parkera

B Förbud mot fordonstrafik

C Återvändsväg

D Förbud mot infart med fordon

Föregående

40/70

Nästa

Svenska Final Prov 6

Svenska

Till översikt frågor >>

Till avsluta prov >>

Se svar

Markera frågan

Vad innebär att en bil är utrustad med ett tvåkrets bromssystem?

A Att bilen inte förlorar all bromsverkan om en krets går sönder

B Att parkeringsbromsen verkar på alla hjulen

C Att bromsverkan fördubblas vid en kraftig inbromsning

D Att man inte behöver trampa lika hårt på bromspedalen som med ett enkrets bromssystem

Föregående

42/70

Nästa

Svenska Final Prov 6

Svenska

Till översikt frågor >>

Till avsluta prov >>

Se svar

Markera frågan

Hur kan du på bästa sätt sänka bränsleförbrukningen?

A Jag växlar till en lägre växel i alla uppförsbackar

B Jag använder bilens farthållare

C Jag försöker att hela tiden köra på höga motorvarv

D Jag släpper gasen i god tid för att undvika bromsning

Föregående

43/70

Nästa

Svenska Final Prov 6

Svenska

Till översikt frågor >>

Till avsluta prov >>

Se svar

Markera frågan

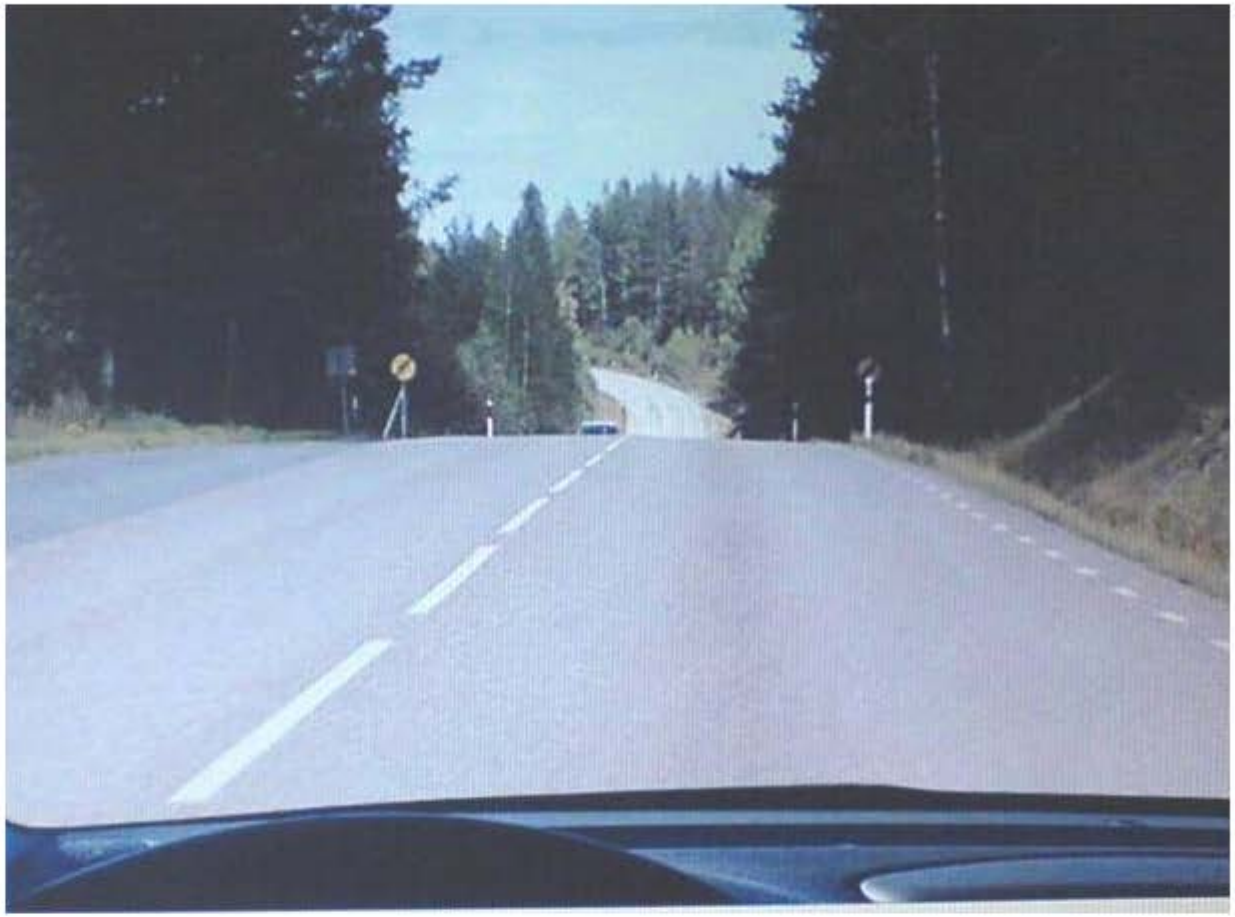

Vad bör du i första hand ha beredskap för i denna situation?

A Cyklister i mitt körfält

B Gående efter vägkanten

C Möte med omkörande fordon

Föregående

44/70

Nästa

Svenska Final Prov 6

Svenska

Till översikt frågor >>

Till avsluta prov >>

Se svar

Markera frågan

En person tar en öl tillsammans med arbetskamraterna på väg hem från jobbet.

Han dricker 50 cl starköl (7 % alkohol).

Hur mycket motsvarar detta ungefär i starksprit (40 % alkohol)?

- A Cirka 2 cl
- B Cirka 4 cl
- C Cirka 9 cl
- D Cirka 18 cl

Föregående

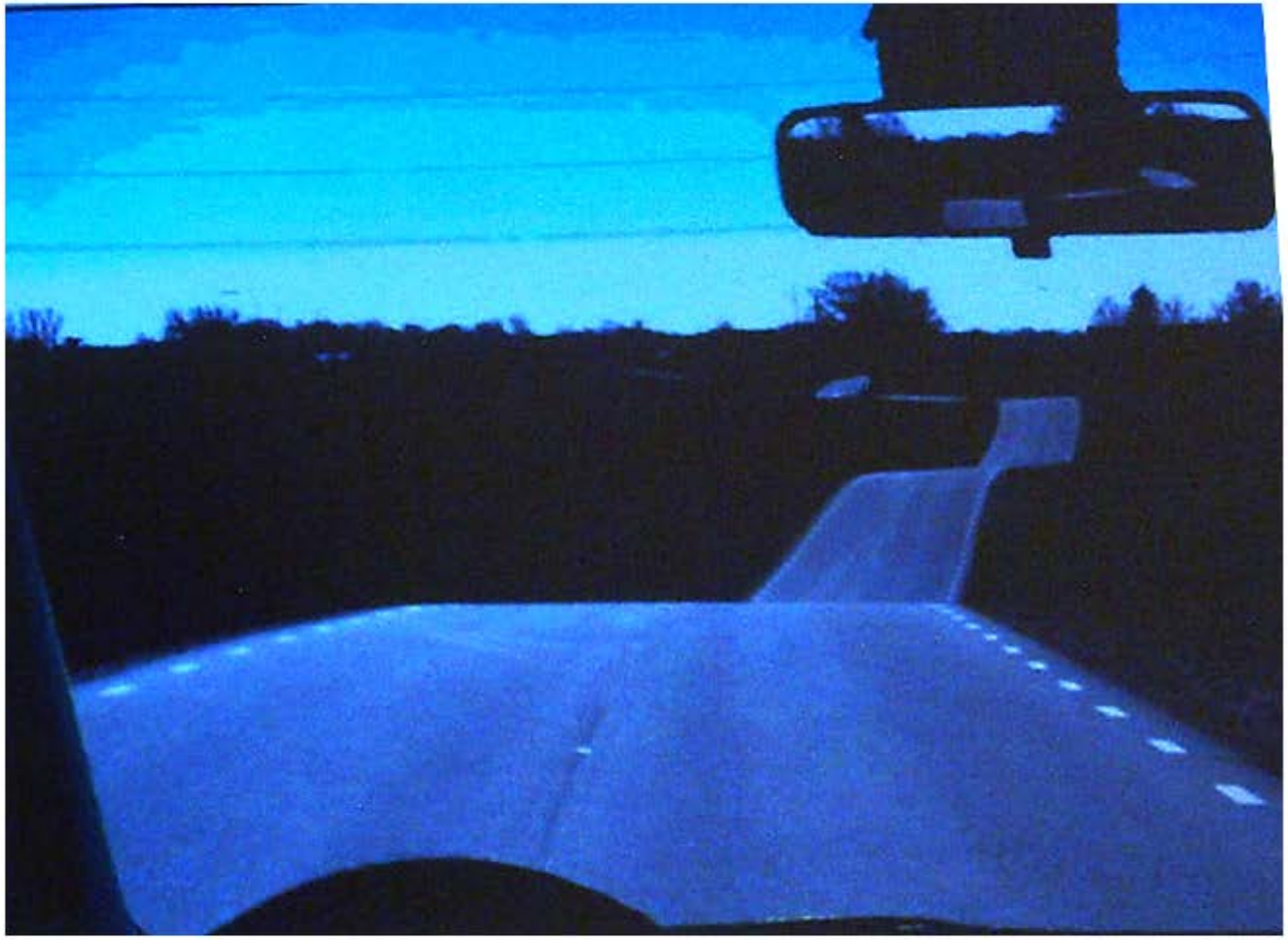

45/70

Nästa

Svenska Final Prov 6

Svenska

Till översikt frågor >>

Till avsluta prov >>

Se svar

Markera frågan

Du kör i ett kuperat landskap.

Hur bör du köra för att skona miljön mest?

A Jag använder alltid farthållaren

B Jag utnyttjar i största mån bilens rörelseenergi

C Jag accelererar kraftigt i början av uppförsbackar

D Jag försöker alltid hålla samma hastighet

Föregående

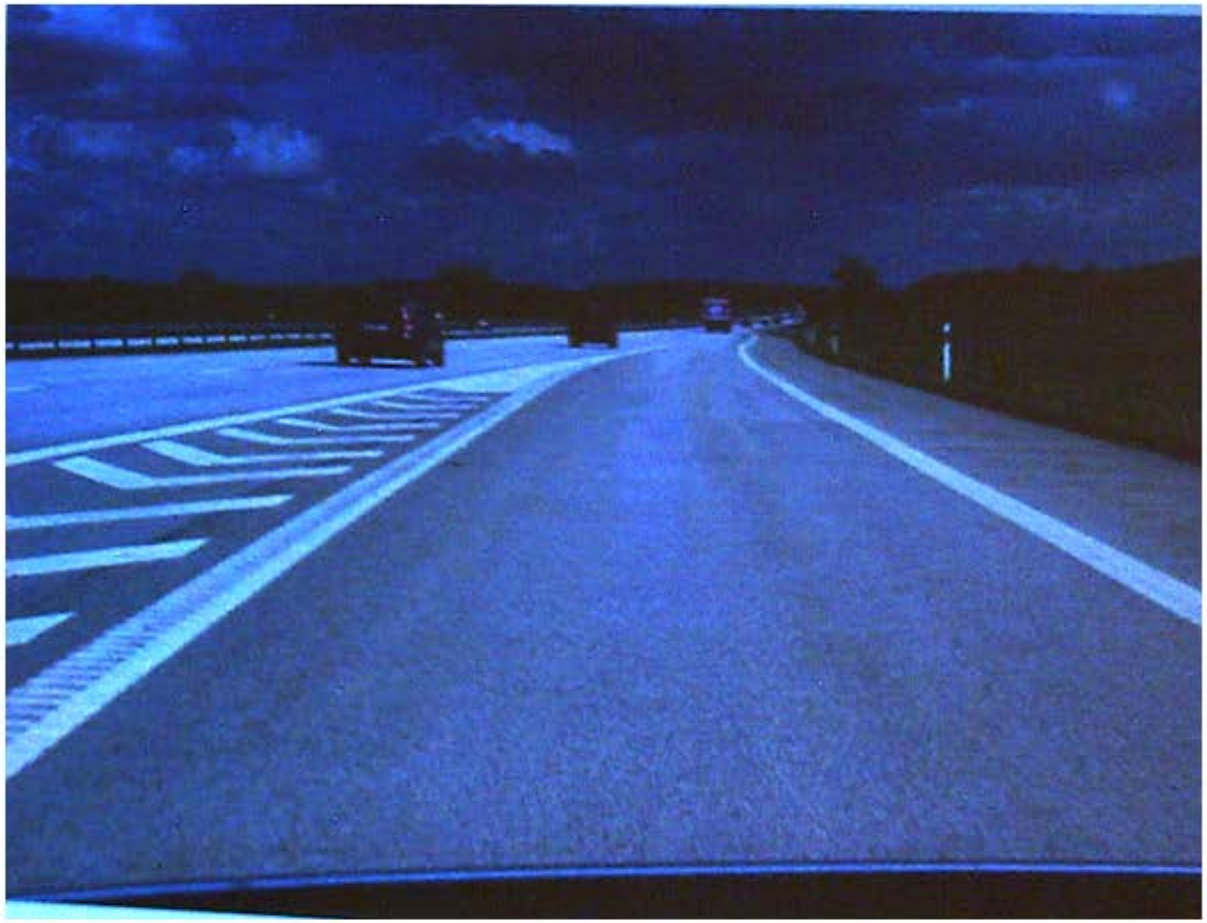

46/70

Nästa

Svenska Final Prov 6

Svenska

Till översikt frågor >>

Till avsluta prov >>

Se svar

Markera frågan

Du ska köra in på motorvägen från påfarten.

Hur ska du uppträda i situationen på bilden?

A Jag accelererar på påfarten för att försöka anpassa hastigheten till trafiken på motorvägen

B Jag sänker hastigheten för att ha möjlighet att stanna vid påfartssträckans slut

C Jag väntar med att accelerera tills jag lämnat påfarten

Föregående

47/70

Nästa

Markera frågan

Du har varit och besiktat din bil.
Du fick inget föreläggande men bilen hade enklare fel.

Vad ska du göra?

- A Åtgärda felen snarast men jag behöver inte besikta om bilen
- B Åtgärda felen snarast och besikta om bilen
- C Lämna bilen till en verkstad eftersom enbart en verkstad får åtgärda bristerna
- D Betala en straffavgift till bilprovningen

Svenska Final Prov 6

Svenska

Till översikt frågor >>

Till avsluta prov >>

Se svar

Markera frågan

Du har varit och besiktat din bil.
Du fick inget föreläggande men bilen hade enklare fel.

Vad ska du göra?

A Åtgärda felen snarast men jag behöver inte besikta om bilen

B Åtgärda felen snarast och besikta om bilen

C Lämna bilen till en verkstad eftersom enbart en verkstad får åtgärda bristerna

D Betala en straffavgift till bilprovningen

Föregående

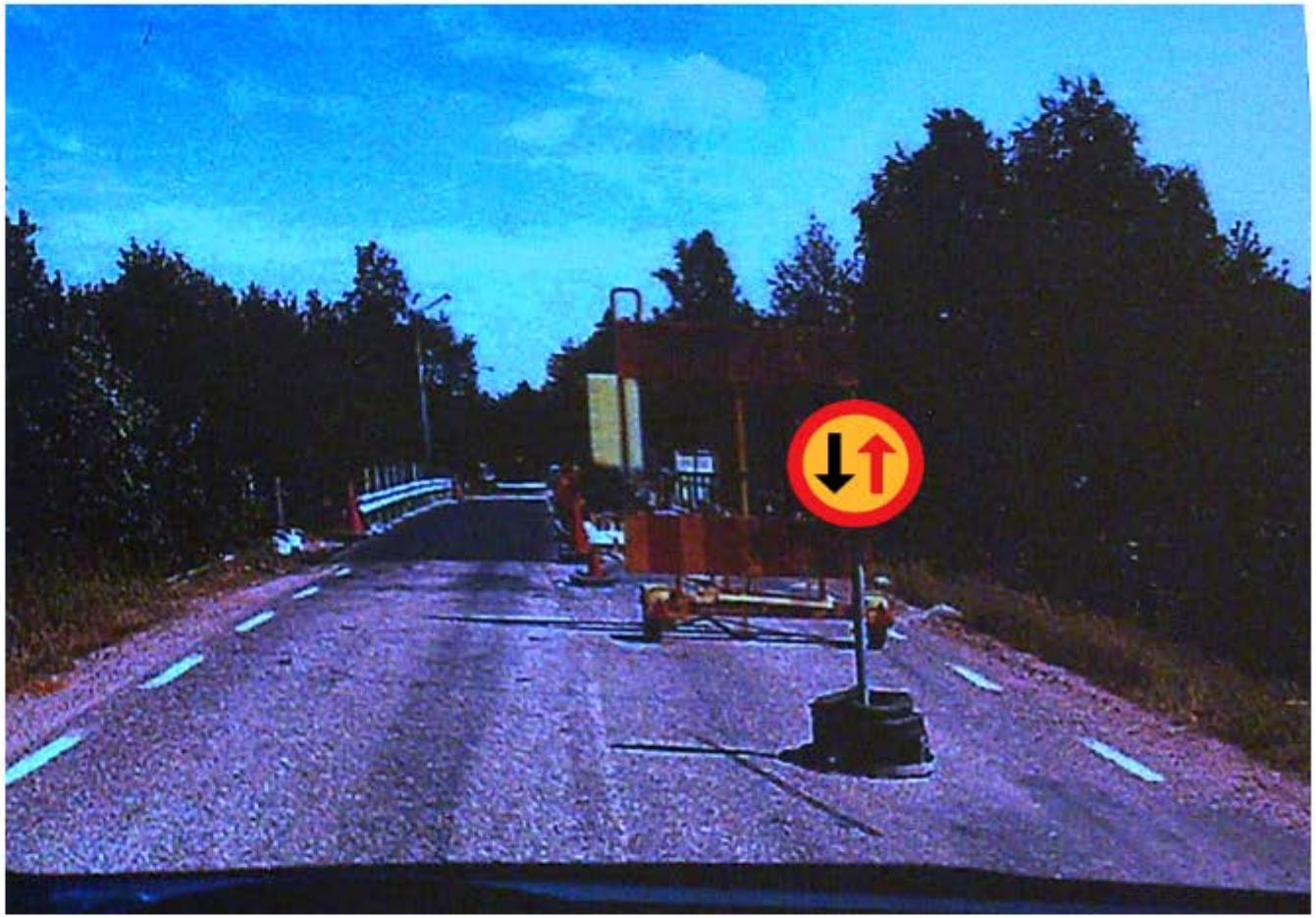

48/70

Nästa

Svenska Final Prov 6

Svenska

Till översikt frågor >>

Till avsluta prov >>

Se svar

Markera frågan

Vad innebär vägmärket?

A Endast vägarbetsfordon får passera märket

B Jag ska lämna mötande trafik förträde om det inte finns utrymme för möte

C Mötande trafik ska lämna mig förträde om det inte finns utrymme för möte

Föregående

49/70

Nästa

Svenska Final Prov 6

Svenska

Till översikt frågor >>

Till avsluta prov >>

Se svar

Markera frågan

På vilken av de här vägarna bör du vara ***extra*** beredd på vattenplaning?

A En grusväg

B En nyasfalterad väg

C En väg med sliten körbana

Föregående

50/70

Nästa

Svenska Final Prov 6

Svenska

Till översikt frågor >>

Till avsluta prov >>

Se svar

Markera frågan

Varför är det bra för miljön om du använder motorvärmare när det är kallt och du kör en bil med katalysator?

A Avgaserna är redan från start helt fria från giftiga ämnen

B Utsläppen av koldioxid halveras jämfört med om motorn är kall

C Utsläppen av kolväten och koloxid halveras redan från start, jämfört med om motorn är kall

D Avgaserna omvandlas till vattenånga och koldioxid redan när motorn startas

Föregående

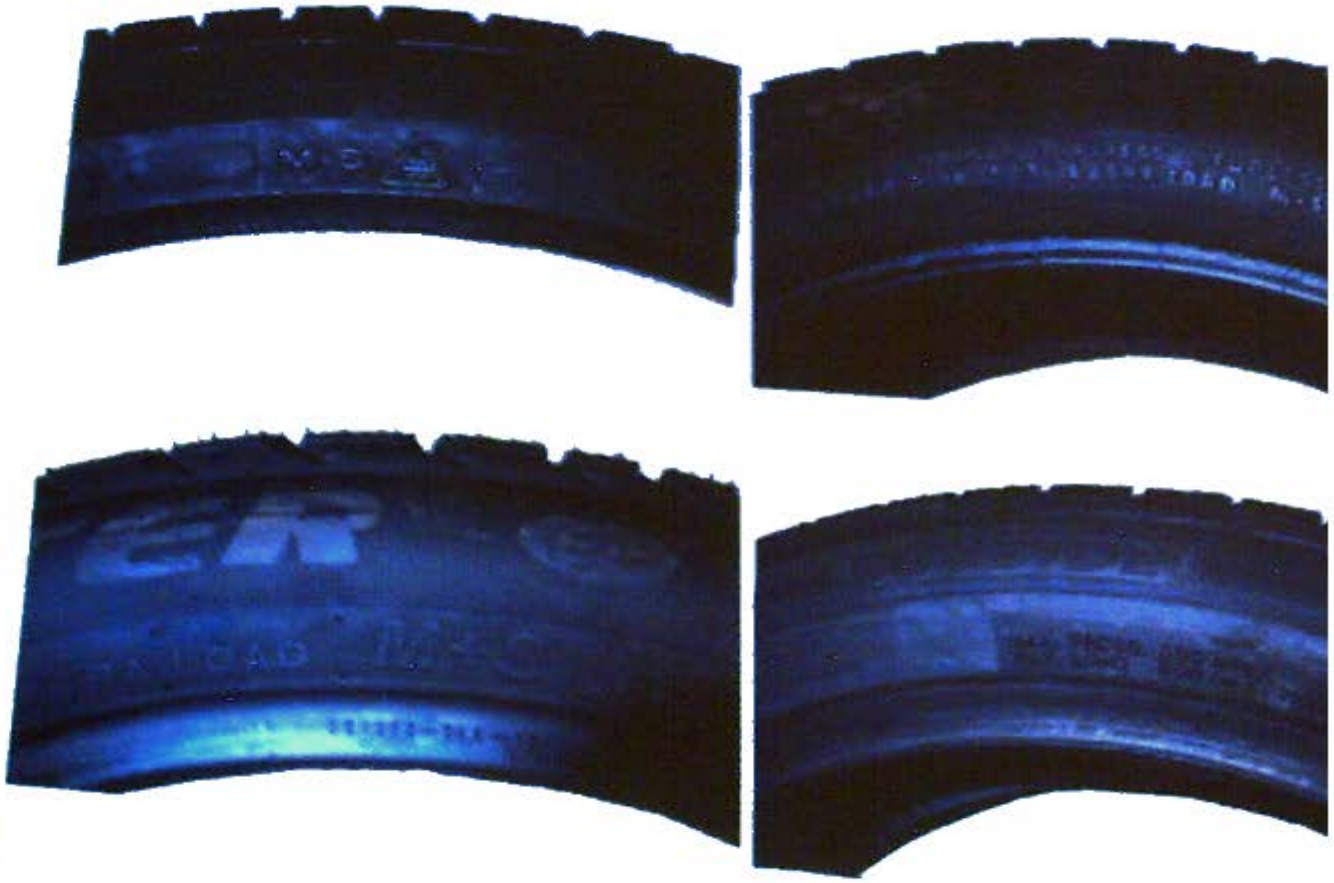

51/70

Nästa

Svenska Final Prov 6

Svenska

Till översikt frågor >>

Till avsluta prov >>

Se svar

Markera frågan

Däcken på bilderna har ett mönsterdjup som överstiger 3mm.

Vilket av däcken är ***inte*** tillåtet att använda under perioden 1 december - 31 mars om vinterväglag råder?

- A Däck A
- B Däck B
- C Däck C
- D Däck D

Föregående

52/70

Nästa

Svenska Final Prov 6

Svenska

Till översikt frågor >>

Till avsluta prov >>

Se svar

Markera frågan

Var är det förbjudet att stanna för att släppa av en passagerare?

A På huvudled

B På körbanan bredvid ett parkerat fordon

C Framför infarten till en fastighet

D Där bilen skymmer ett vägmärke

Föregående

53/70

Nästa

Svenska Final Prov 6

Svenska

Till översikt frågor >>

Till avsluta prov >>

Se svar

Markera frågan

Hur kör du om du har ett defensivt körsätt?

A Jag lämnar alltid företräde till all korsande trafik

B Jag planerar min körning och visar i god tid vad jag ska göra

C Jag kör alltid med låg hastighet inom tättbebyggt område

Föregående

54/70

Nästa

Svenska Final Prov 6

Svenska

Till översikt frågor >>

Till avsluta prov >>

Se svar

Markera frågan

Hur kan ditt avstånd till framförvarande fordon öka trafiksäkerheten?

A Ett kort avstånd hindrar farliga omkörningar

B Ett långt avstånd underlättar omkörning för trafik bakom mig

C Ett kort avstånd ökar säkerheten när jag ska göra en omkörning

Föregående

55/70

Nästa

Svenska Final Prov 6

Svenska

Till översikt frågor >>

Till avsluta prov >>

Se svar

Markera frågan

På en olycksplats kan det finnas personer med olika typer av skador.

Vilken person är det viktigast att försöka hjälpa först?

A Skadad med benbrott

B Skadad med andningssvårigheter

C Skadad med skärsår

D Psykiskt chockad

Föregående

57/70

Nästa

Svenska Final Prov 6

Svenska

Till översikt frågor >>

Till avsluta prov >>

Se svar

Markera frågan

Kan du påverka bränsle-förbrukningen genom att välja tidpunkt för din bilresa?

A Ja, om jag kör när det är lite trafik kan jag minska förbrukningen

B Ja, om jag kör när det är mycket trafik kan jag minska förbrukningen

C Nej, det sperlar ingen roll vilken tid på dagen jag kör

Föregående

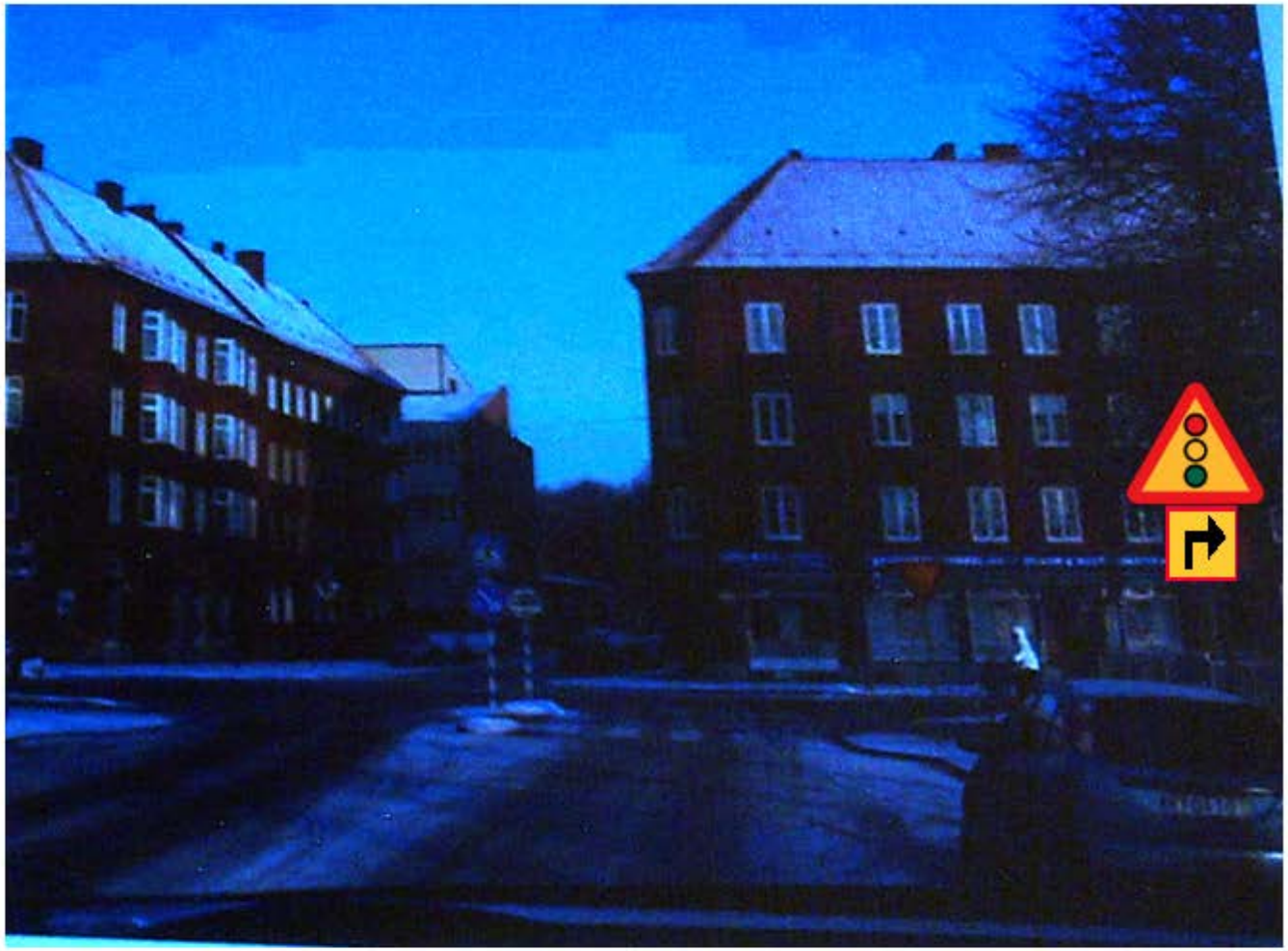

58/70

Nästa

Svenska Final Prov 6

Svenska

Till översikt frågor >>

Till avsluta prov >>

Se svar

Markera frågan

Vilken information får du av varningsmärket och tilläggstavlan?

A Om jag svänger till höger, ska jag vara beredd på att det strax finns en trafiksignal

B Jag måste svänga till höger

C Om jag ska svänga till höger, måste jag stanna före korsningen för att kontrollera om det finns en trafiksignal

Föregående

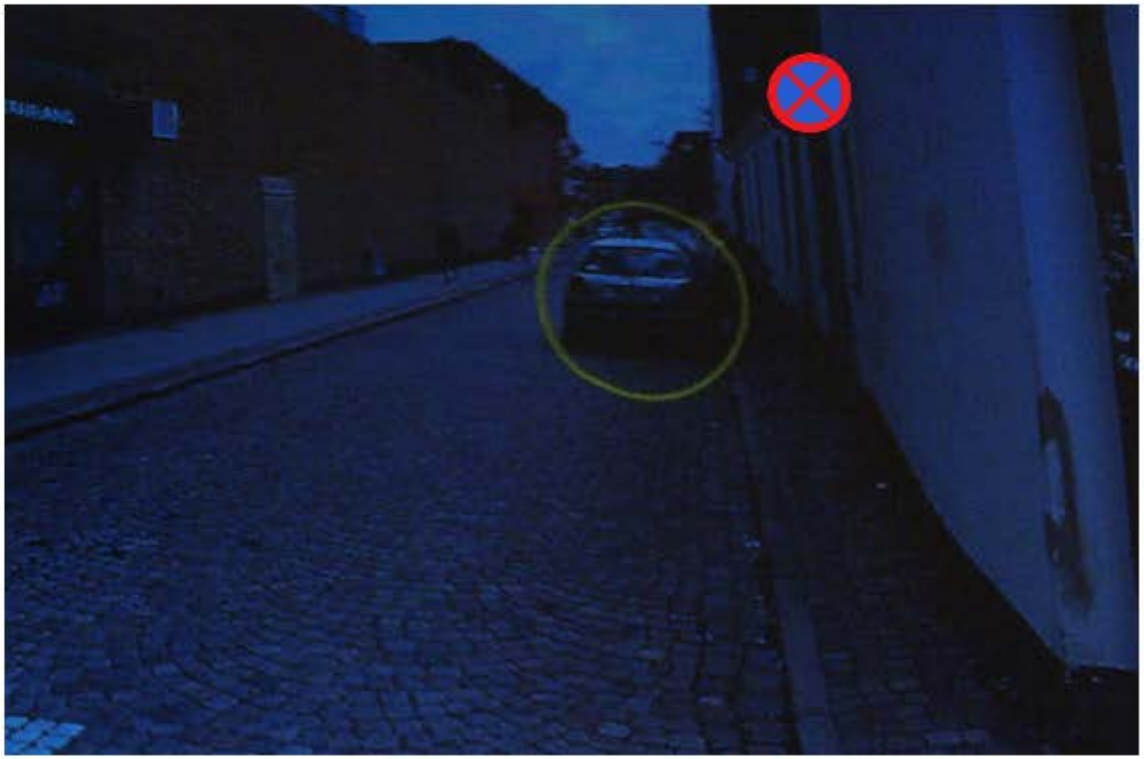

59/70

Nästa

Svenska Final Prov 6

Svenska

Till översikt frågor >>

Till avsluta prov >>

Se svar

Markera frågan

Har föraren i den inringade bilen stannat på ett tillåtet sätt?

A Nej, det är inte tillåtet att stanna

B Ja, det är tillåtet att stanna för att släppa av eller på passagerare

C Ja, det är tillåtet att stanna, men i högst fem minuter

Föregående

60/70

Nästa

Svenska Final Prov 6

Svenska

Till översikt frågor >>

Till avsluta prov >>

Se svar

Markera frågan

Finns det något yttre kännetecken på att en fotgängare kan vara synskadad?

A Ja, en vit käpp

B Nej

C Ja, en vit bindel på armen

D Ja, en röd käpp

Föregående

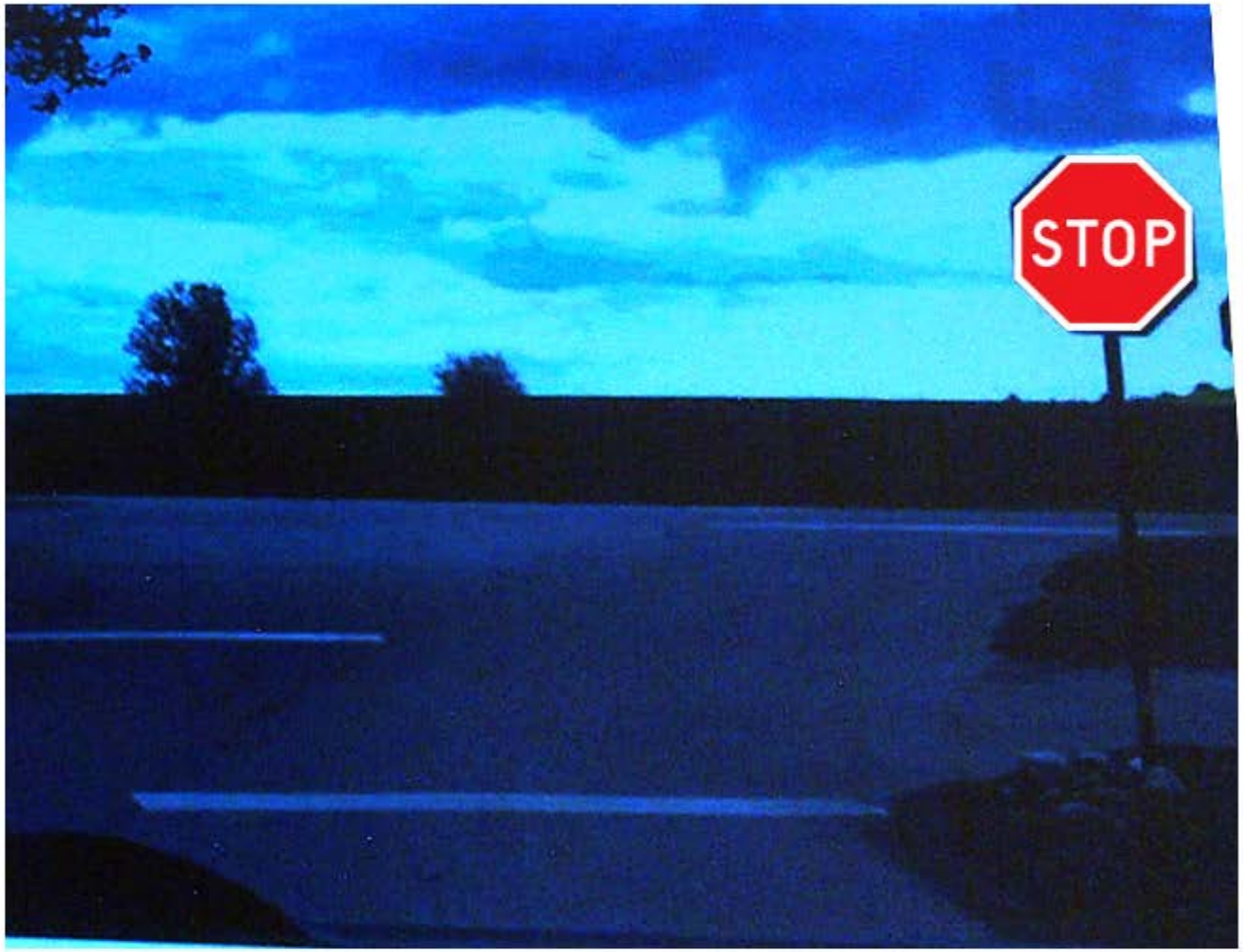

61/70

Nästa

Svenska Final Prov 6

Svenska

Till översikt frågor >>

Till avsluta prov >>

Se svar

Markera frågan

Du ska svänga till höger i korsningen längst bort.

Hur ska du uppträda?

A Jag måste stanna vid den närmaste stopplinjen men vid linjen längst bort enbart om det finns trafik i korsningen

B Jag behöver bara stanna vid stopplinjen längst bort, eftersom det första stoppmärket enbart är en förvarning

C Jag måste stanna vid båda stopplinjerna

Föregående

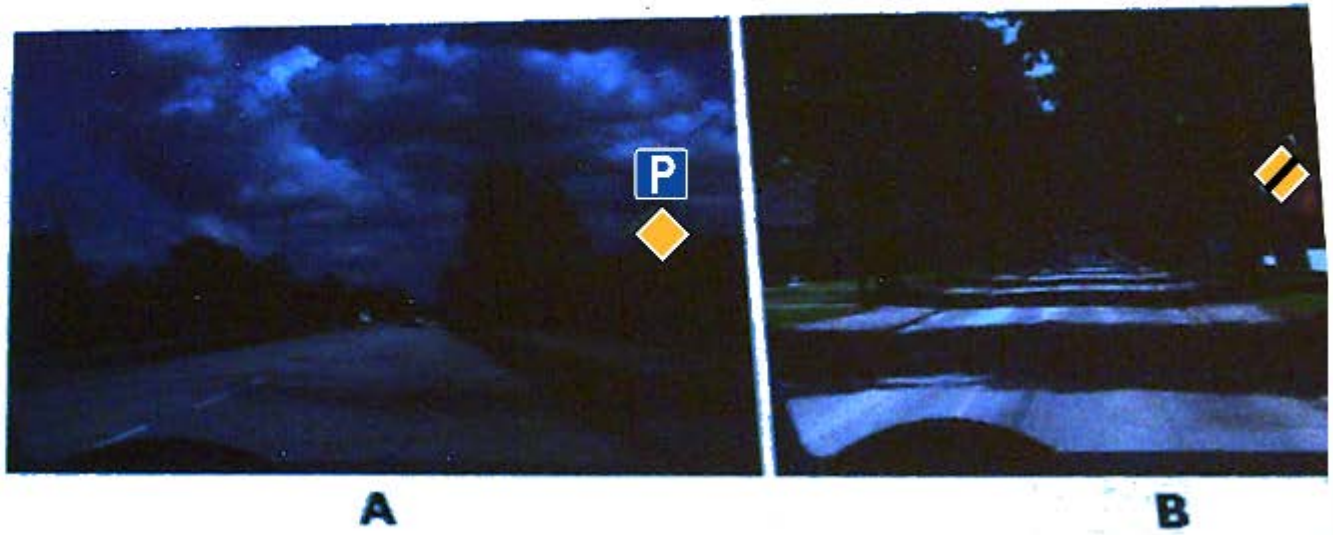

62/70

Nästa

Svenska Final Prov 6

Svenska

Till översikt frågor >>

Till avsluta prov >>

Se svar

Markera frågan

Du ska parkera bilen i ungefär två timmar.

Får du parkera bilen på någon av de här gatorna?

A Ja, men enbart på gata A

B Ja, men enbart på gata B

C Ja, på båda gatorna

D Nej

Föregående

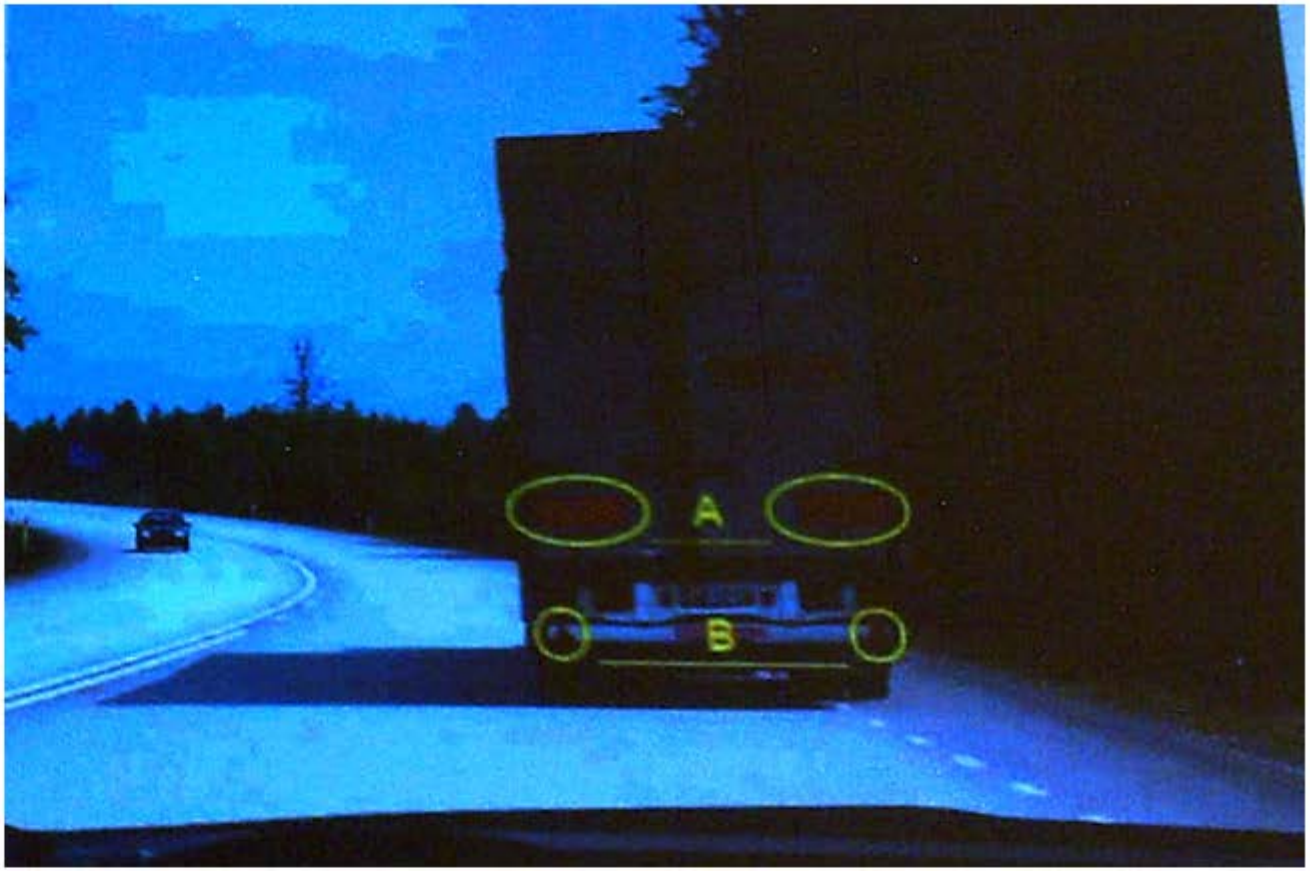

63/70

Nästa

Svenska Final Prov 6

Svenska

Till översikt frågor >>

Till avsluta prov >>

Se svar

Markera frågan

Vad betyder de inringade reflexerna markerade med A respektive B?

- A B visar att fordonet är lastat med farligt gods
- B A visar att fordonet får köras i 100 km/tim
- C Både A och B visar att fordonet är ett tillkopplat släp
- D B visar att fordonet är en bred transport
- E B visar att fordonet är en bred transport

Föregående

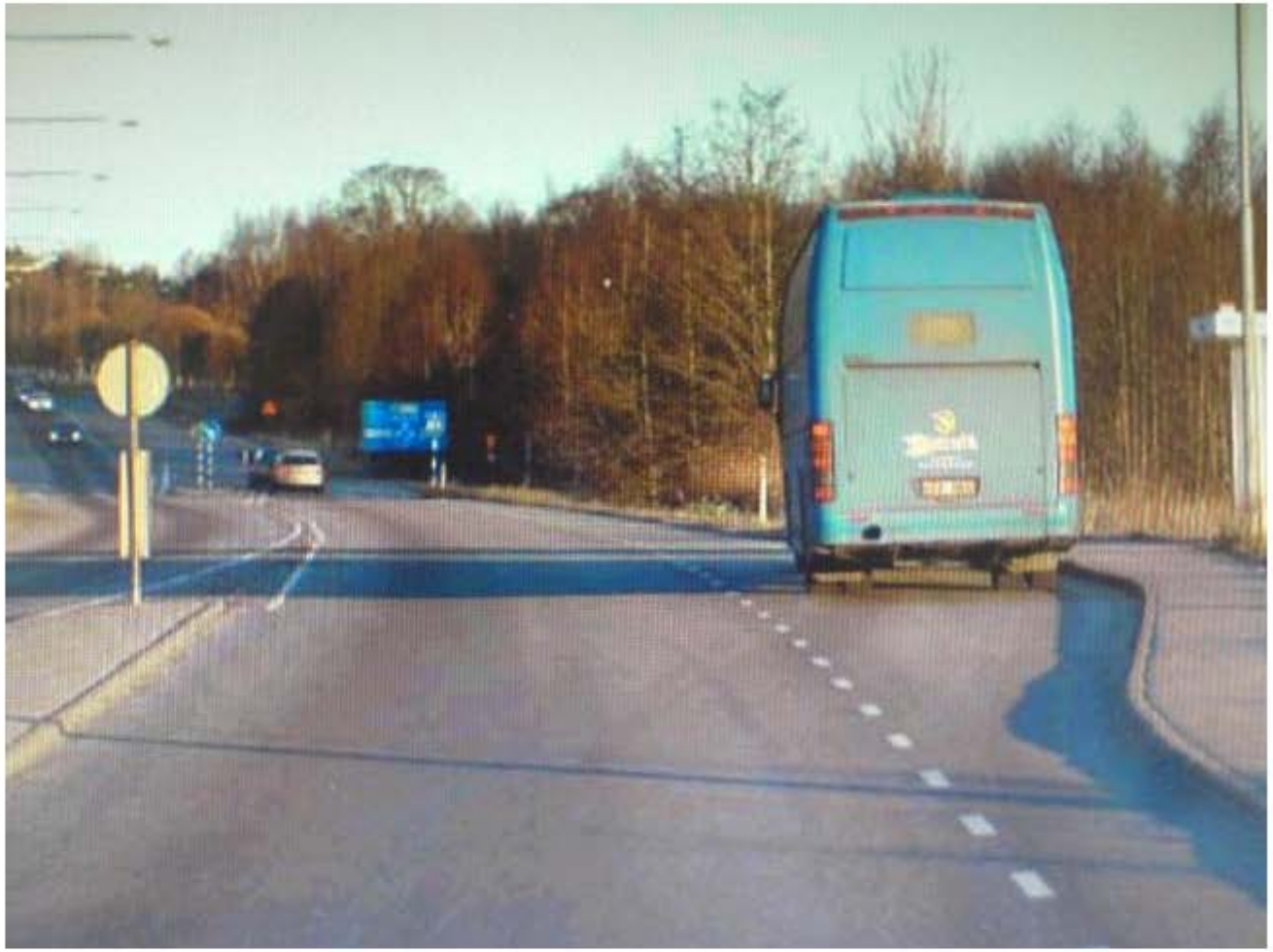

64/70

Nästa

Svenska Final Prov 6

Svenska

Till översikt frågor >>

Till avsluta prov >>

Se svar

Markera frågan

Du ska passera bussen på bilden.
Du kör i 50 km/tim.När du är vid bussens bakända springer ett barn ut framför bussen. Du bromsar så snabbt som möjligt.

Vilken hastighet har du när du är framme vid barnet?

A 0 km/tim

B 10 km/tim

C 30 km/tim

D 50 km/tim

Föregående

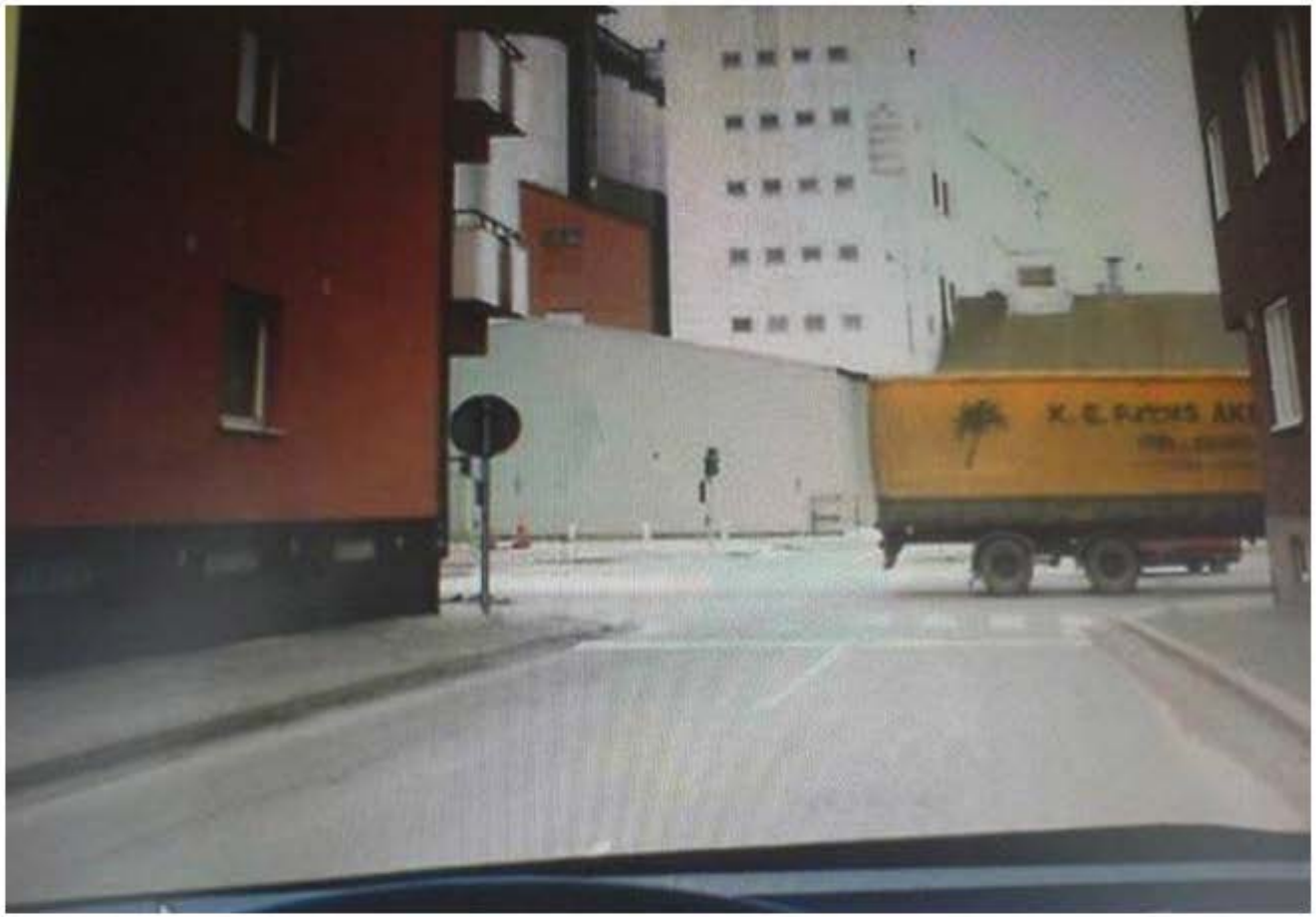

65/70

Nästa

Svenska Final Prov 6

Svenska

Till översikt frågor >>

Till avsluta prov >>

Se svar

Markera frågan

Du ska svänga vänster och kör på en enkelriktad väg. Vilket körfält ska du ta?

A Vänstra körfältet

B Högra körfältet

C Du kan välja antigen högra eller vänstra körfältet

Föregående

66/70

Nästa

Svenska Final Prov 6

Svenska

Till översikt frågor >>

Till avsluta prov >>

Se svar

Markera frågan

Vad ingår i bilens totalvikt?

A Bruttovikten men inte maxlasten

B Tjänstevikten och förarens vikt

C Tjänstevikten och maxlasten

D Bruttovikten men inte förarens vikt

Föregående

67/70

Nästa

Svenska Final Prov 6

Svenska

Till översikt frågor >>

Till avsluta prov >>

Se svar

Markera frågan

När får du använda varningsblinkers?

A. När jag stannat för att ta upp passagerare

B. När jag backar

C. När jag parkerat i mörker för att ta en paus

D. När bilens har fått motorhaveri

Föregående

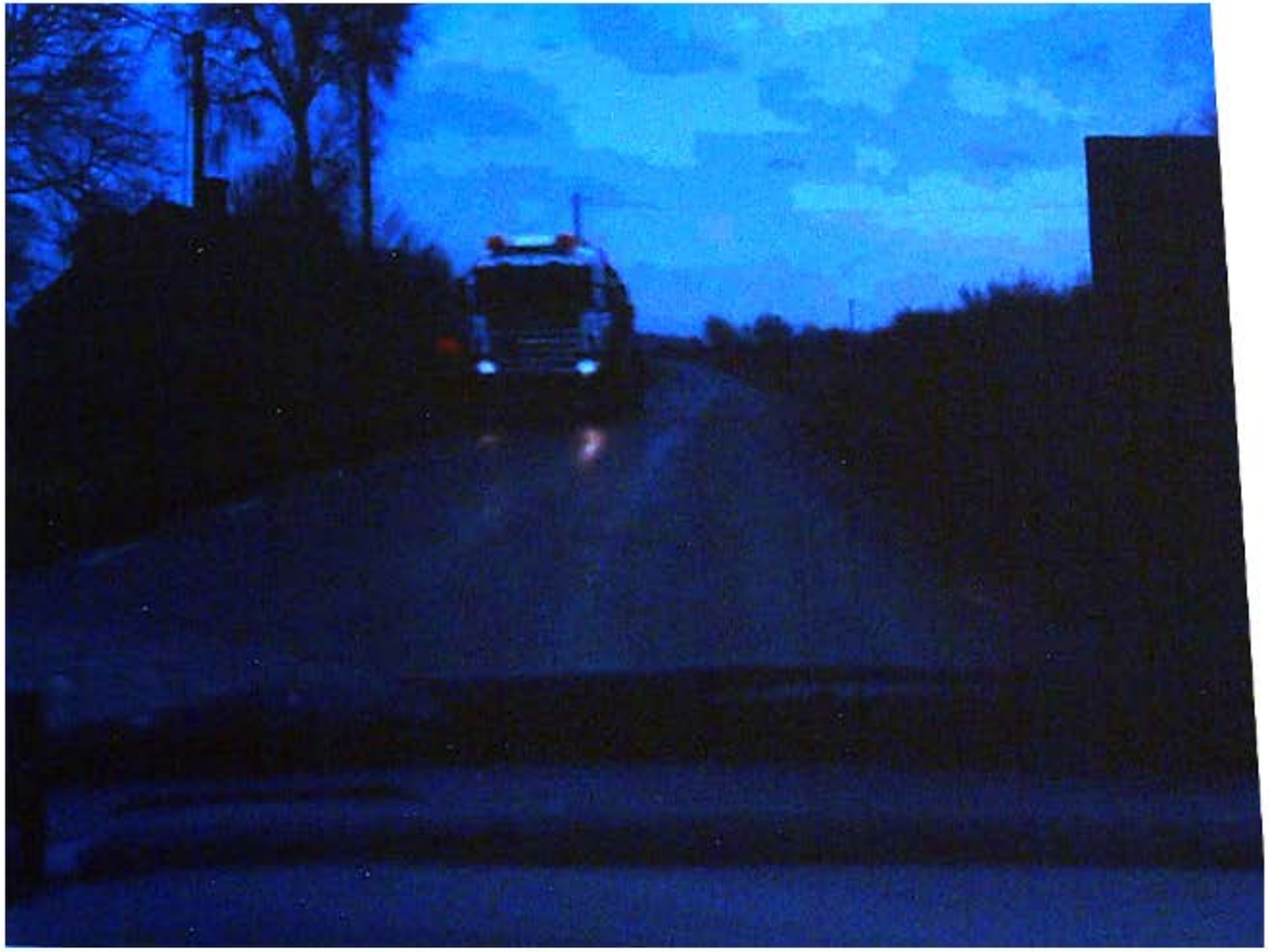

68/70

Nästa

Svenska Final Prov 6

Svenska

Till översikt frågor >>

Till avsluta prov >>

Se svar

Markera frågan

Du ska förtsätta rakt fram.

Vad måste du ***först*** vara beredd på i den här situationen?

- A Fotgängare kan gå ut bakom lastbilen
- B En mötande kör om lastbilen
- C Det kan komma ut fotgängare och fordon bakom häcken
- D Lastbilsföraren startar och kör iväg

Föregående

69/70

Nästa

Svenska Final Prov 6

Svenska

Till översikt frågor >>

Till avsluta prov >>

Se svar

Markera frågan

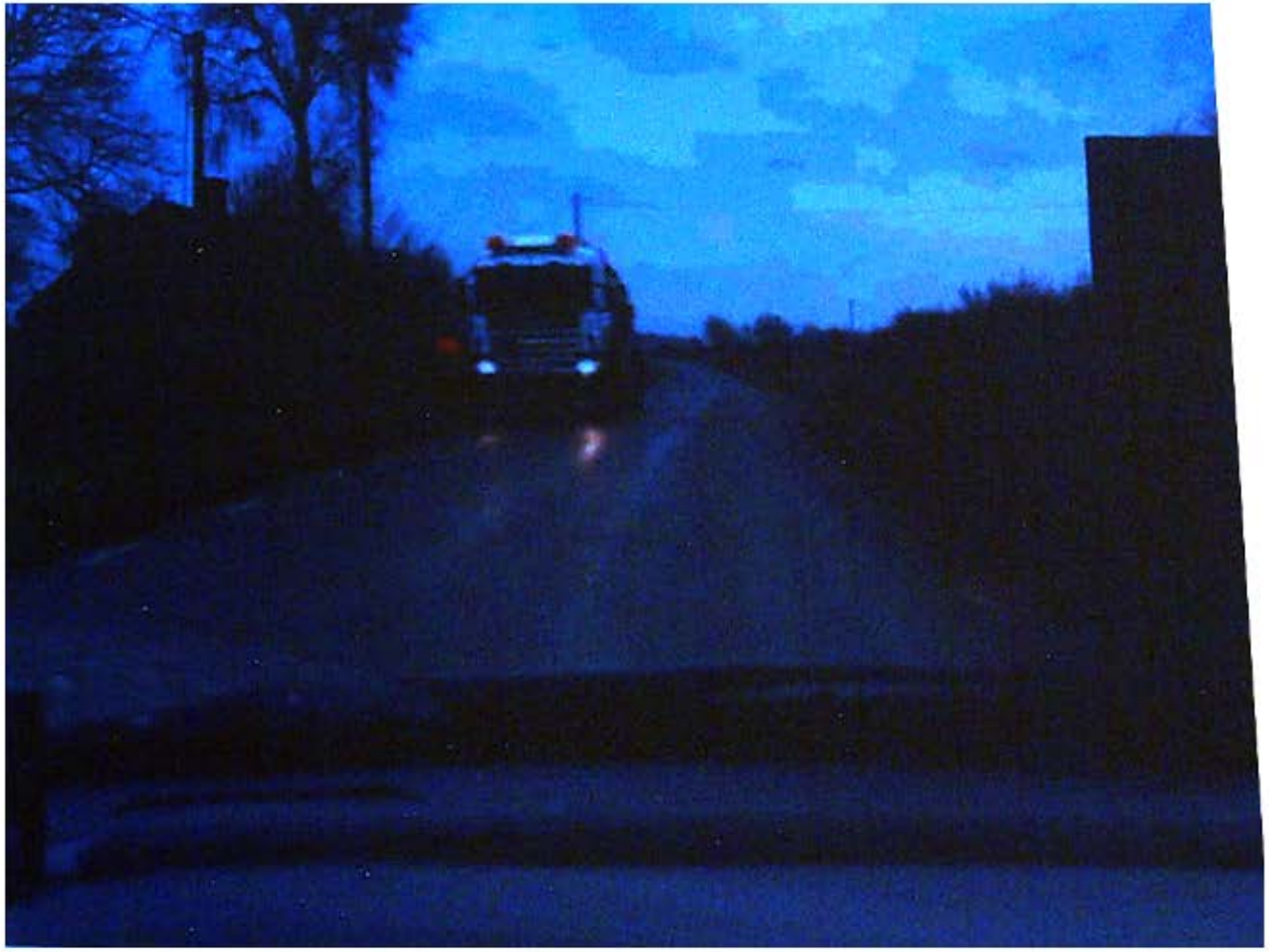

Du ska förtsätta rakt fram.

Vad måste du ***först*** vara beredd på i den här situationen?

- A Fotgängare kan gå ut bakom lastbilen
- B En mötande kör om lastbilen
- C Det kan komma ut fotgängare och fordon bakom häcken
- D Lastbilsföraren startar och kör iväg

Föregående

69/70

Nästa

Svenska Final Prov 6

Svenska

Till översikt frågor >>

Till avsluta prov >>

Se svar

Markera frågan

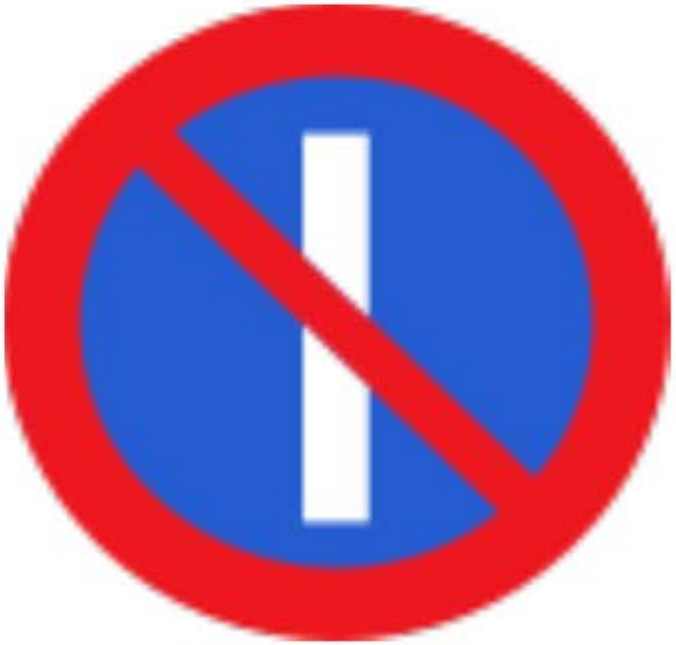

Du tänker parkera din bil den 28 januari.

Får du parkera där vägmärket gäller?

A Ja

B Nej

Föregående

70/70

Nästa